Различение треугольников по длинам сторон

Урок геометрии в 5 классе
коррекционной школы VIII вида

Автор: Морозова Людмила Николаевна
Учитель математики
ГБС(К)ОУ школы-интерната
ст.Калининской
Краснодарского края

Работаем устно

- Назовите геометрические фигуры

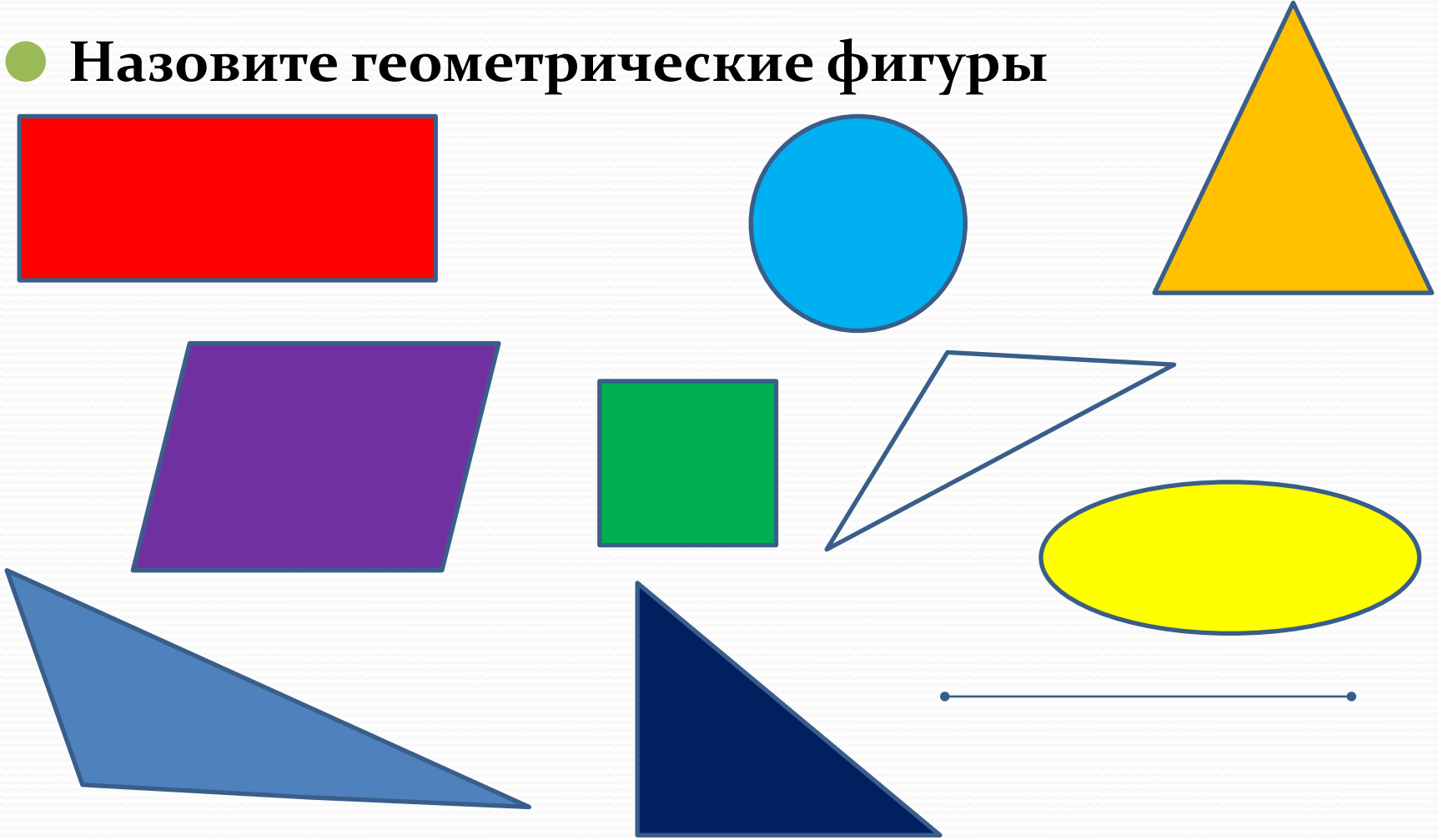

- **Найдите прямоугольный треугольник**

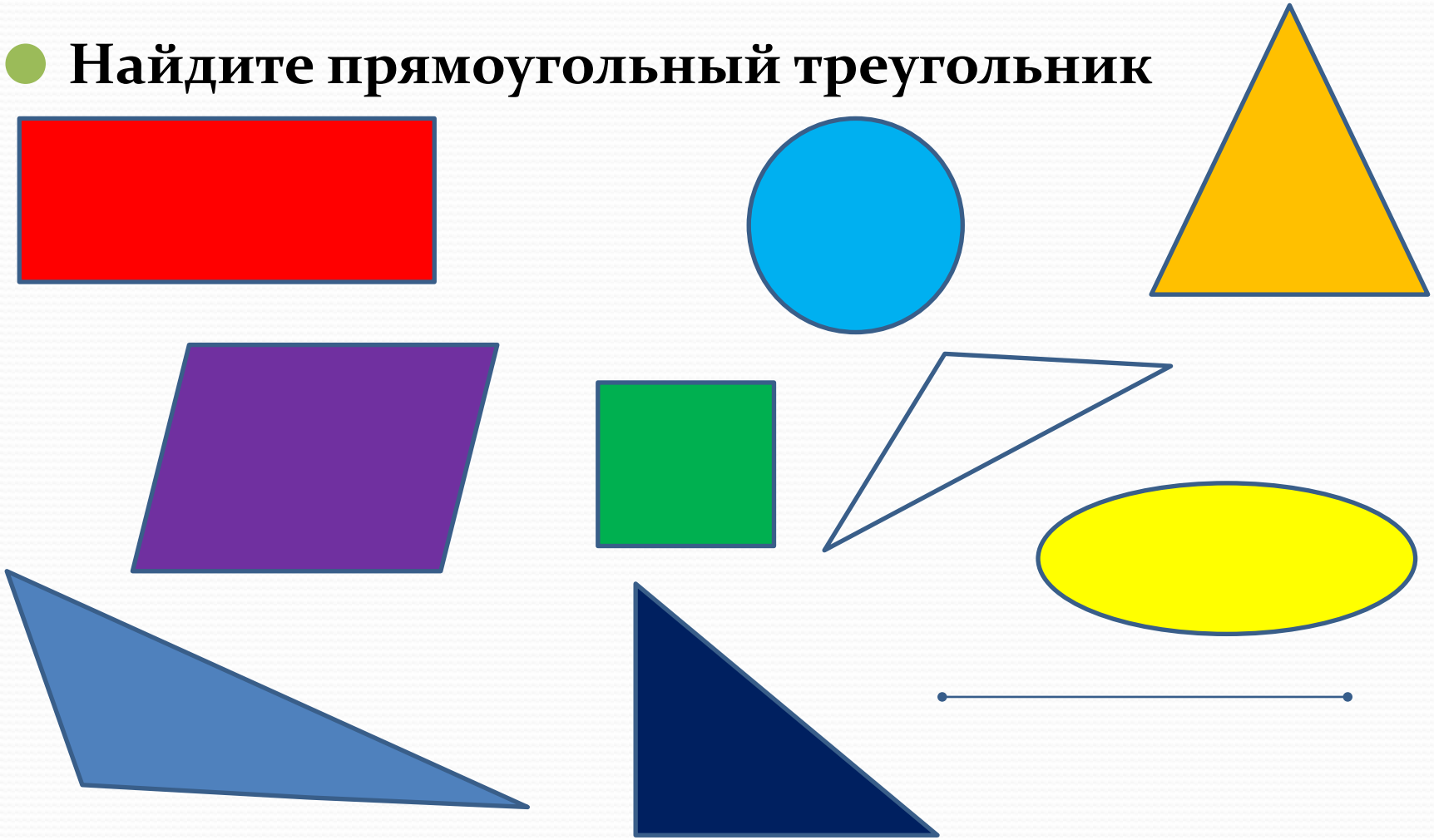

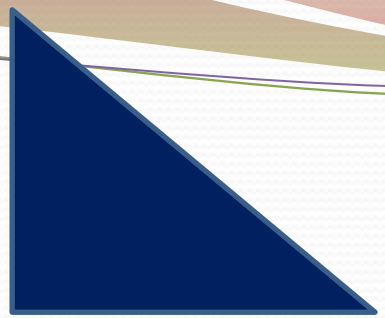

- **Найдите тупоугольный треугольник**

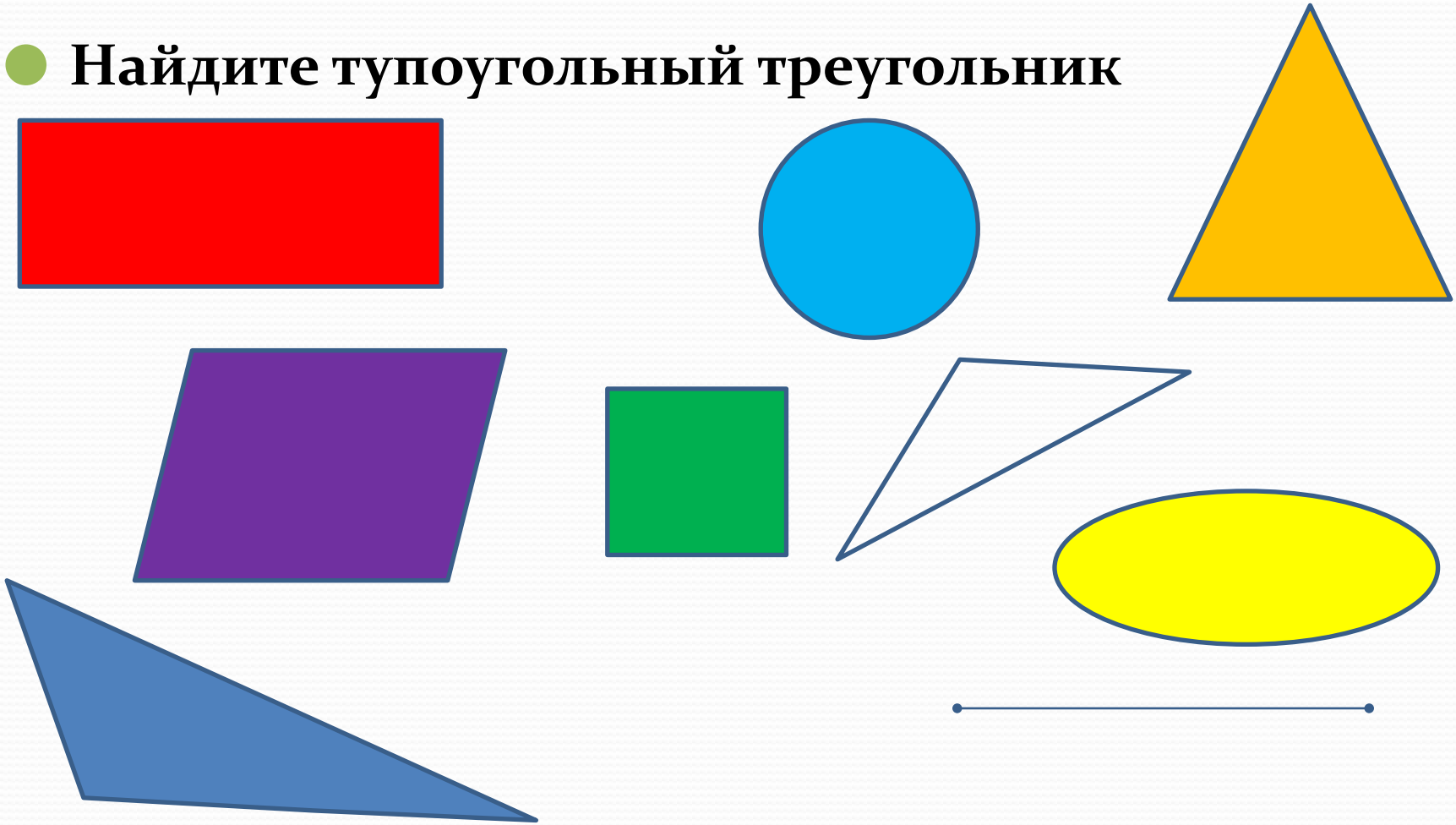

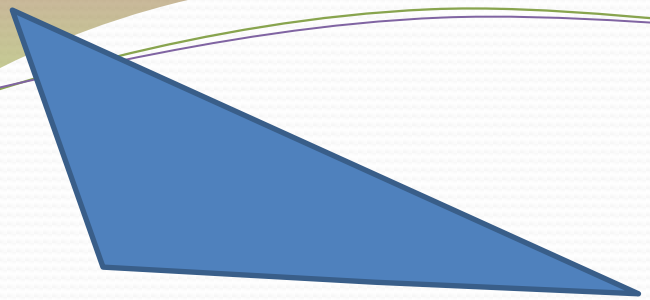

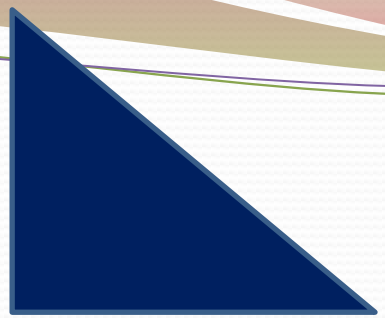

- **Найдите остроугольный треугольник**

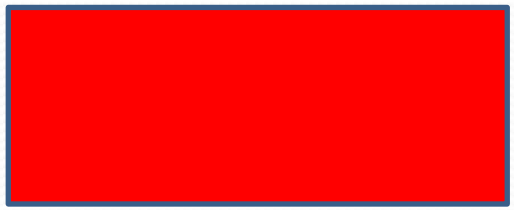

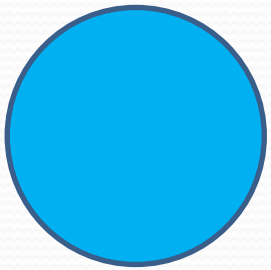

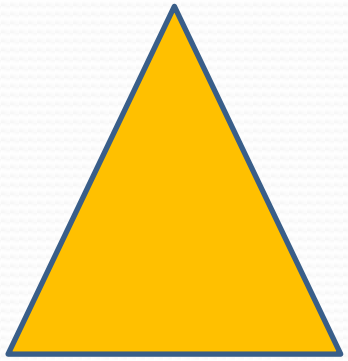

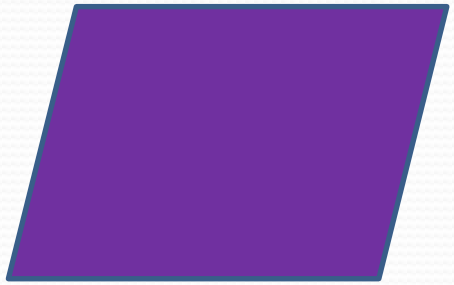

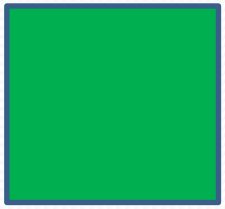

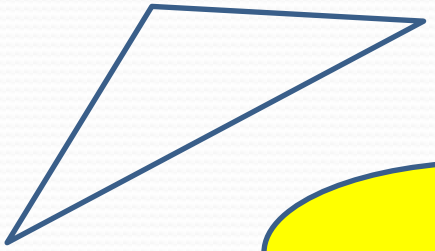

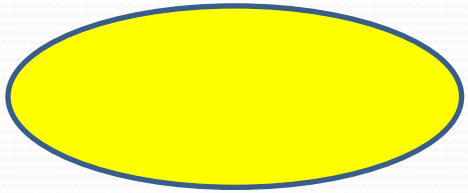

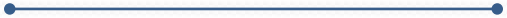

Сколько сторон в треугольнике?

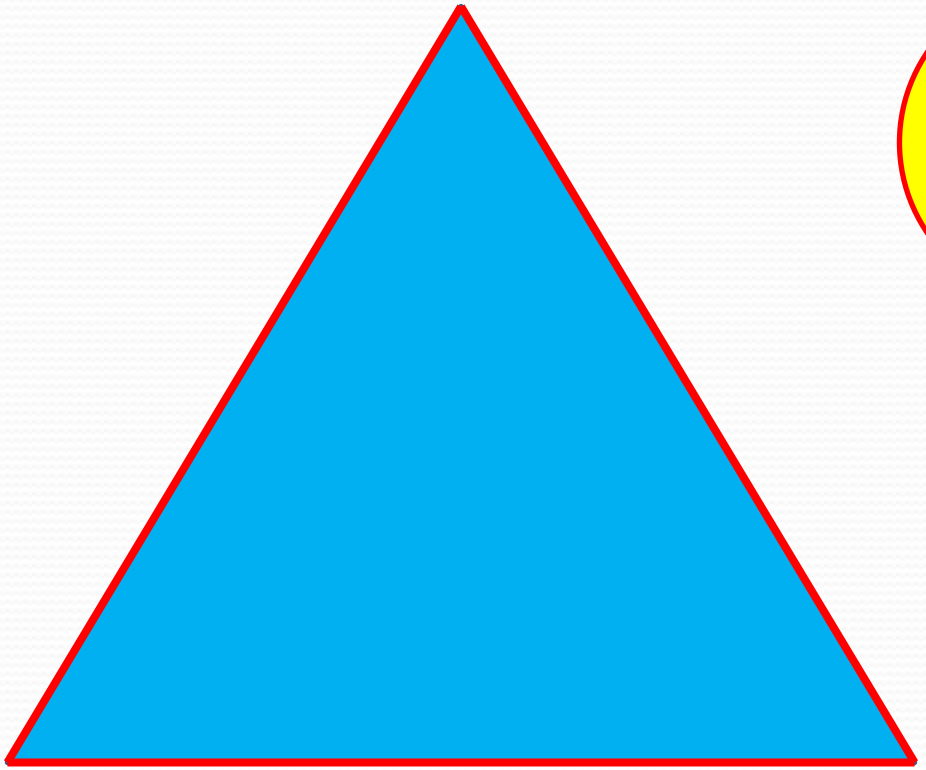

3

Сколько вершин в треугольнике?

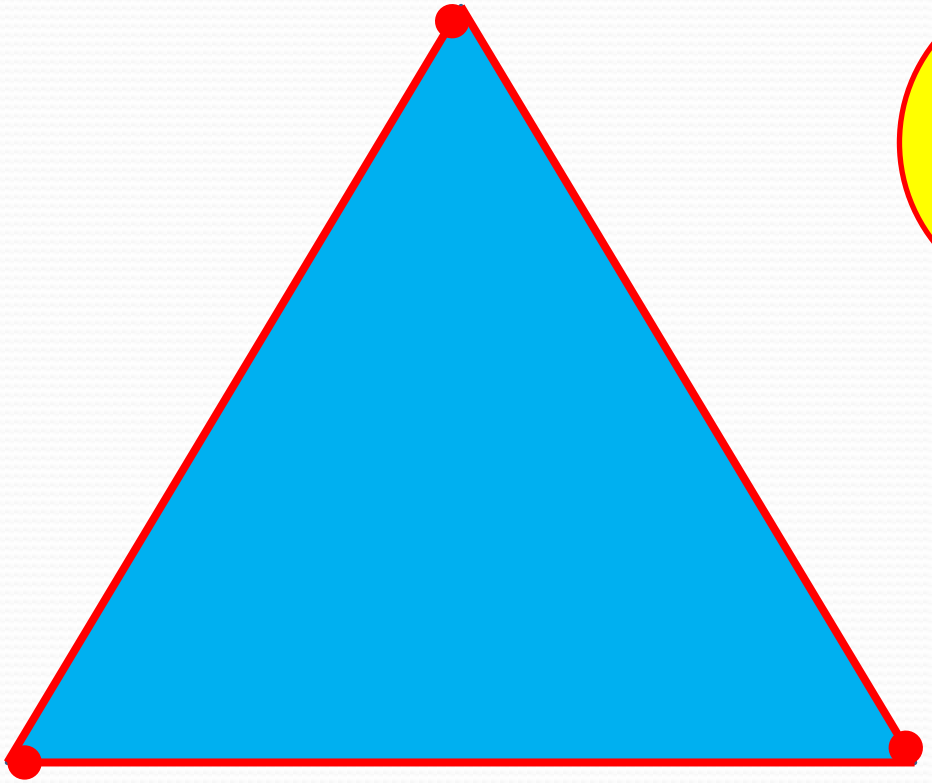

3

Сколько углов в треугольнике?

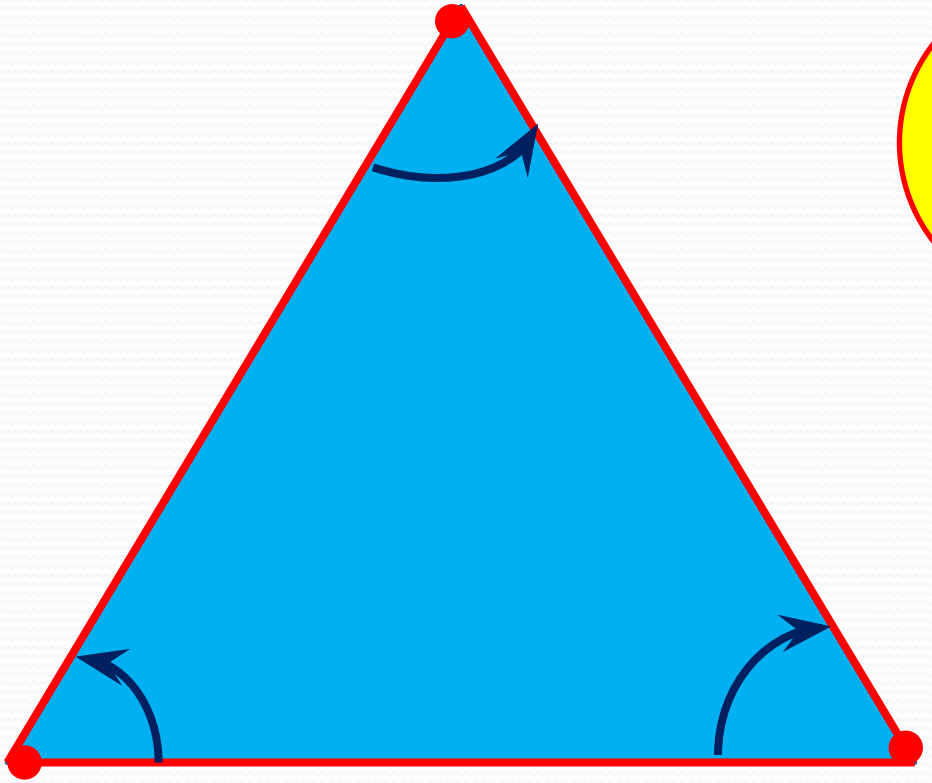

3

Работа по карточкам

1) Измерьте длины отрезков и сравните их.

2) Измерьте стороны треугольника

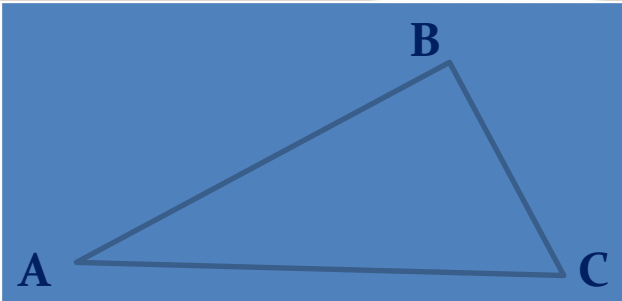

РАЗНОСТОРОННИЙ

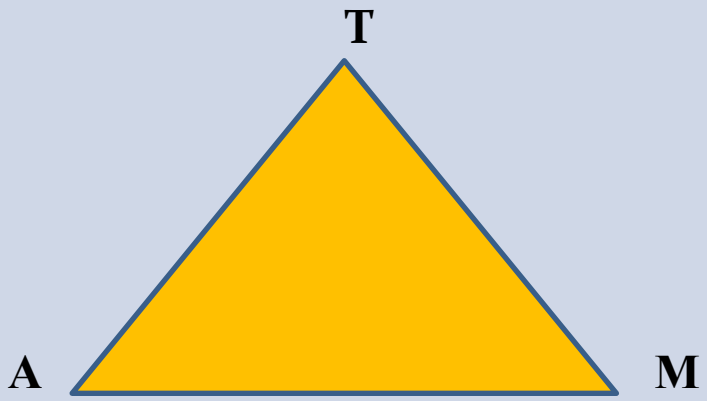

РАВНОБЕДРЕННЫЙ

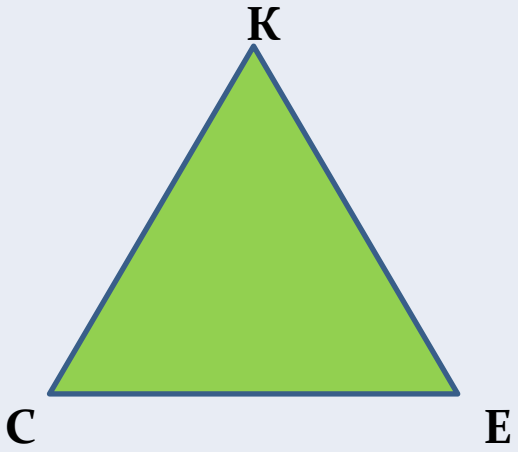

РАВНОСТОРОННИЙ

ФИЗМИНУТКА

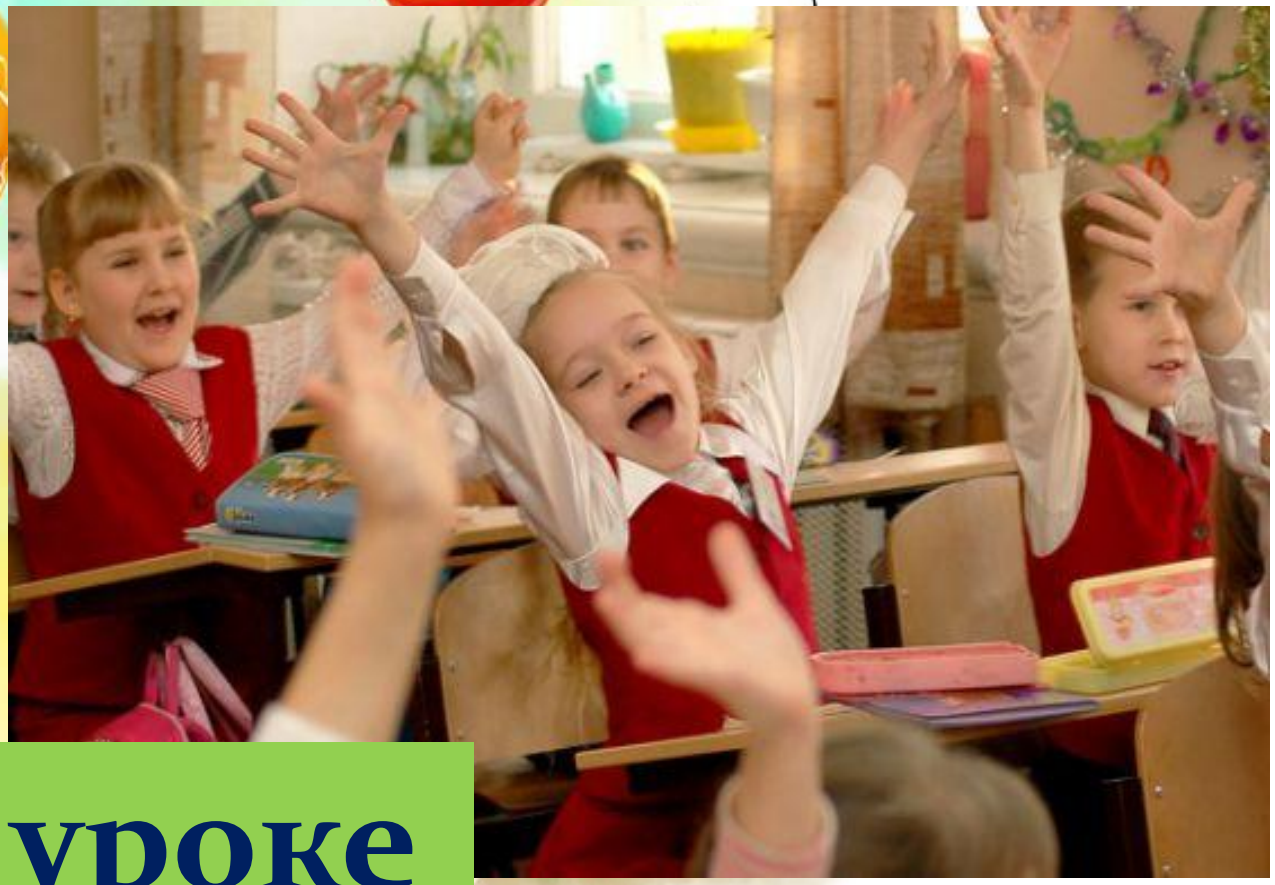

На уроке

КВАДРАТ

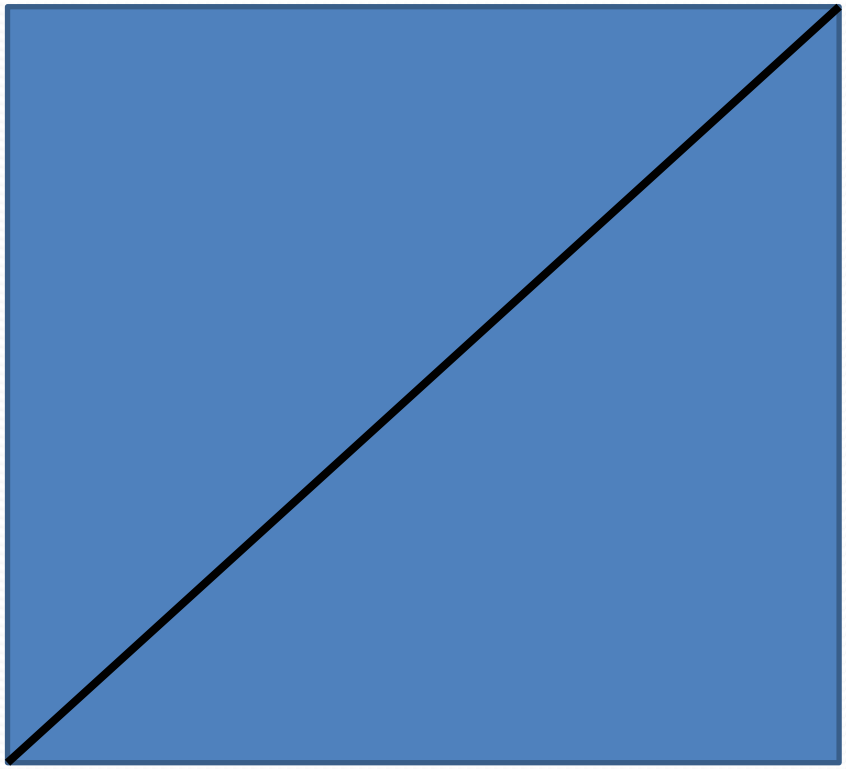

КВАДРАТ

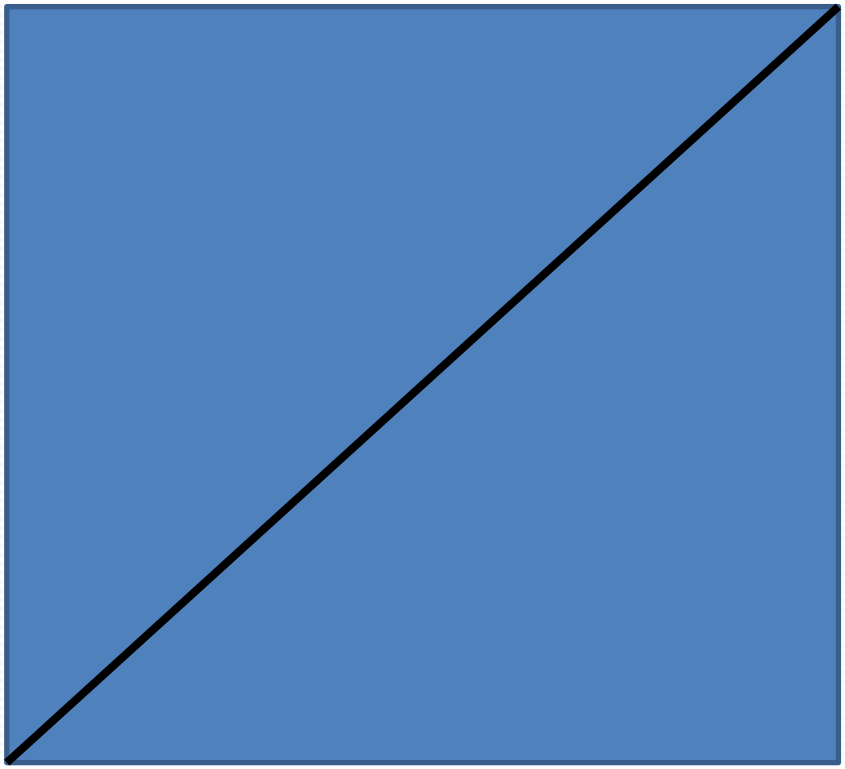

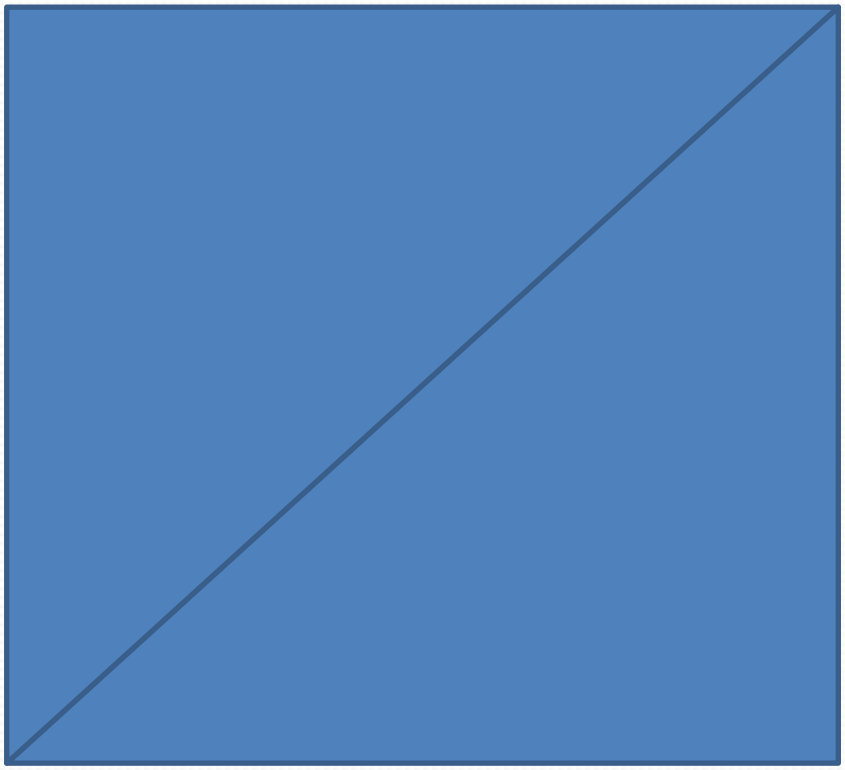

Известны длины всех трех сторон треугольника. Определите его вид.

ABC - треугольник

AB = 5 см
BC = 3 см
AC = 6 см

РАЗНОСТОРОННИЙ

MCB - треугольник

MC = 10 дм
CB = 12 дм
MB = 10 дм

РАВНОБЕДРЕННЫЙ

BCE - треугольник

BC = 50 см
CE = 5 дм
BE = 50 см

РАВНОСТОРОННИЙ

Графический диктант

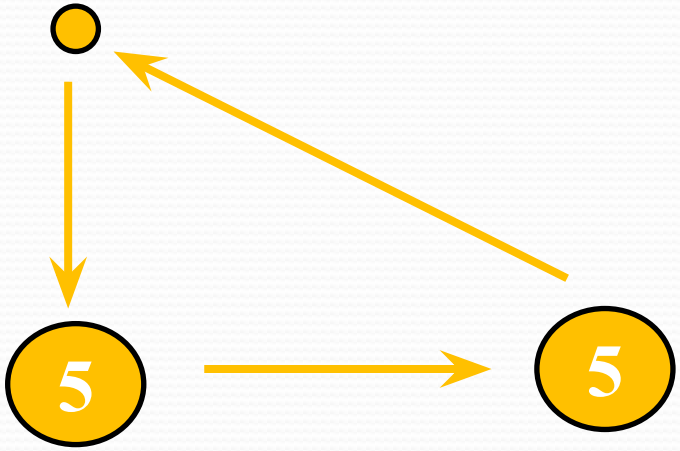

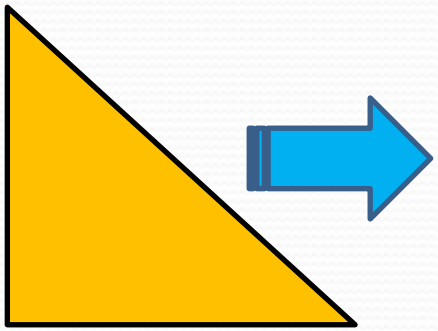

РАВНОБЕДРЕННЫЙ

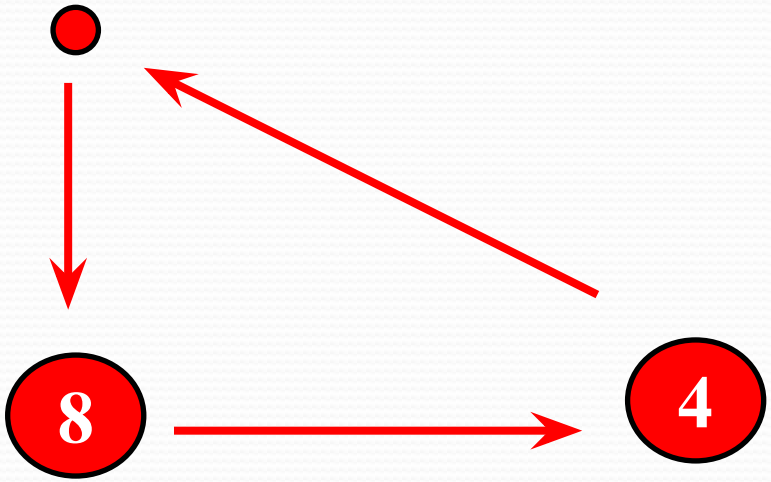

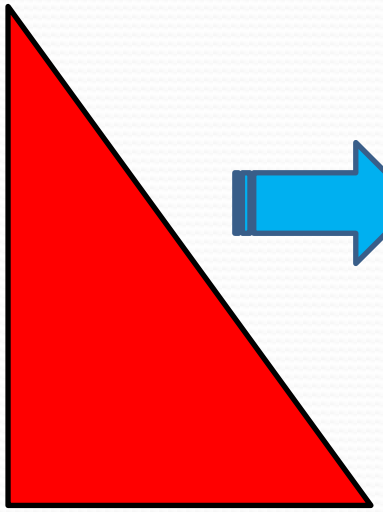

РАЗНОСТОРОННИЙ

Графический диктант

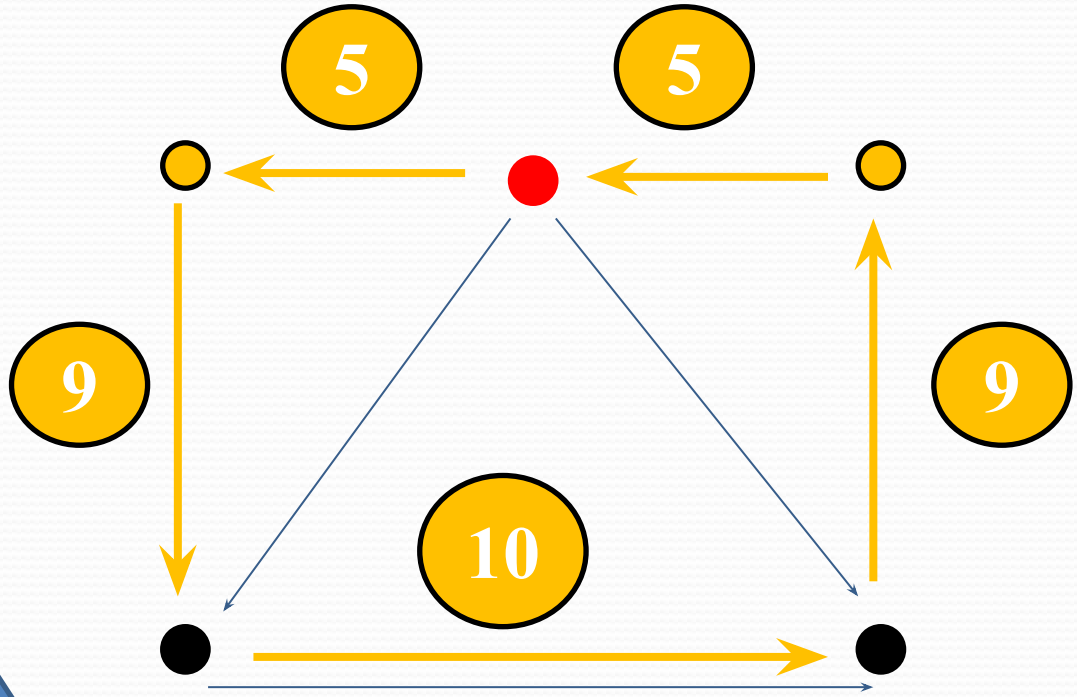

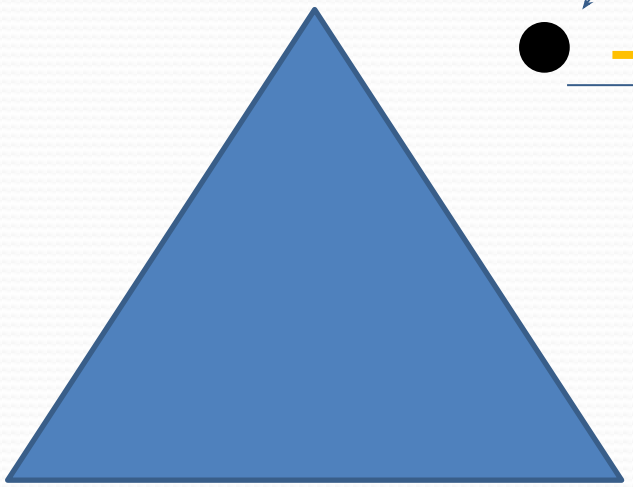

РАВНОСТОРОННИЙ

ЗАНИМАТЕЛЬНЫЕ ТРЕУГОЛЬНИКИ

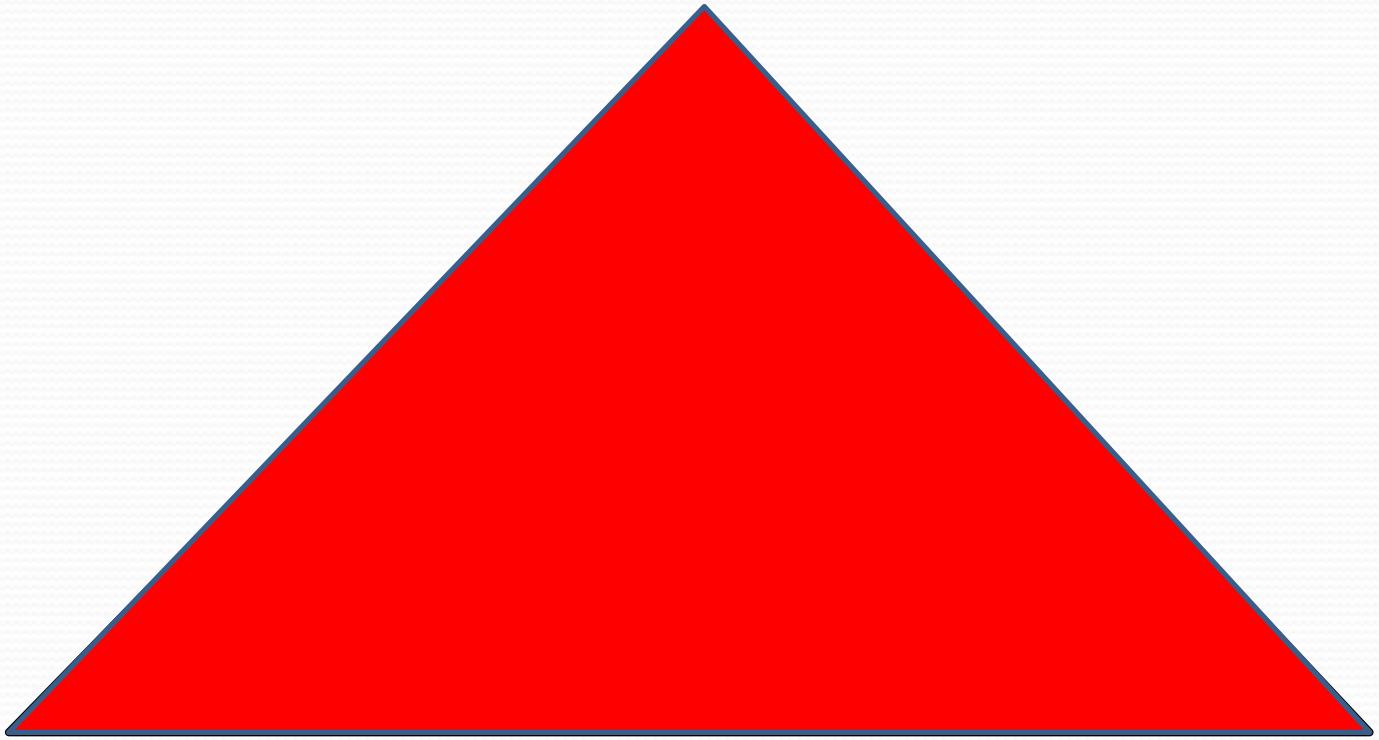

ЗАНИМАТЕЛЬНЫЕ ТРЕУГОЛЬНИКИ

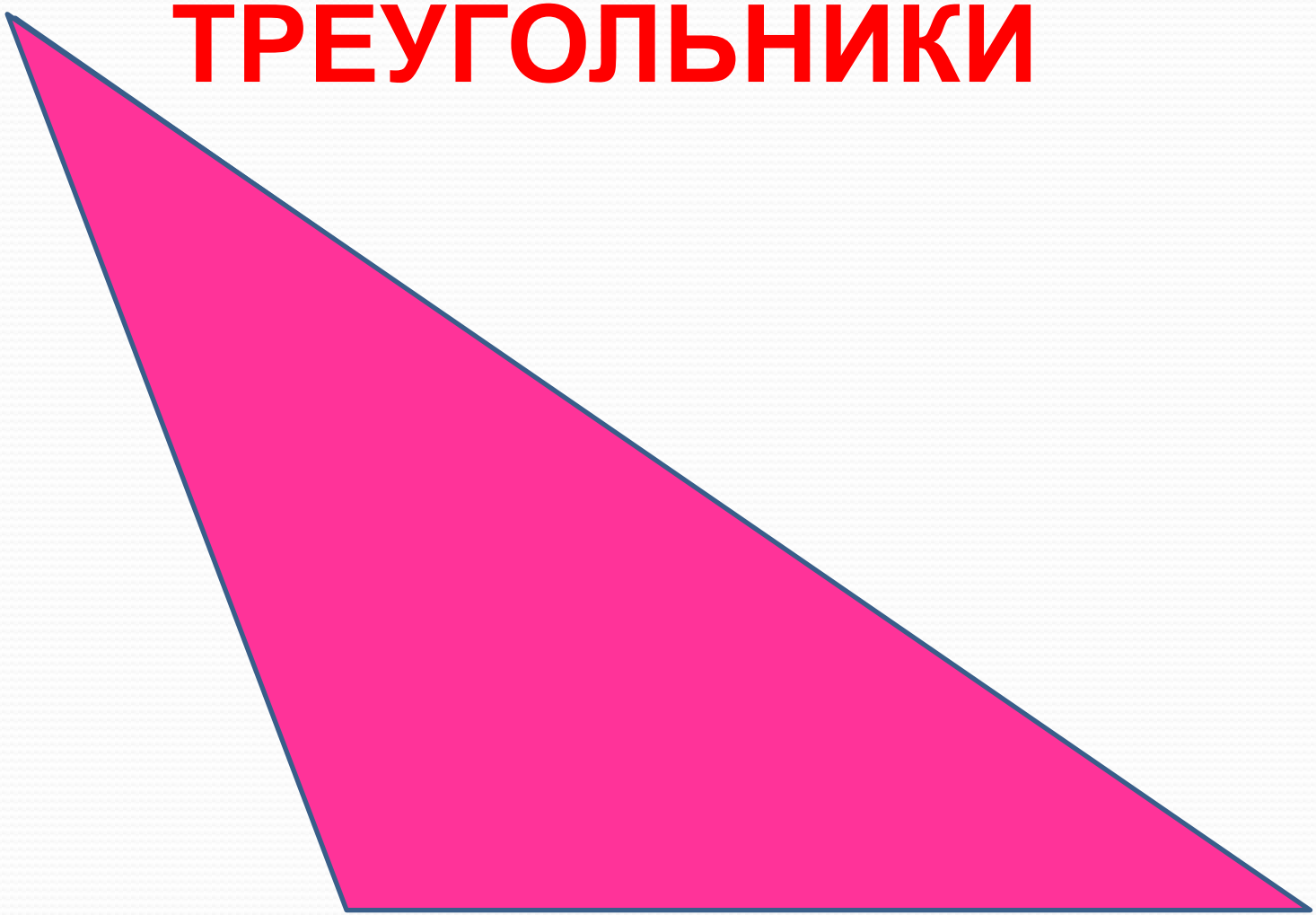

ЗАНИМАТЕЛЬНЫЕ ТРЕУГОЛЬНИКИ

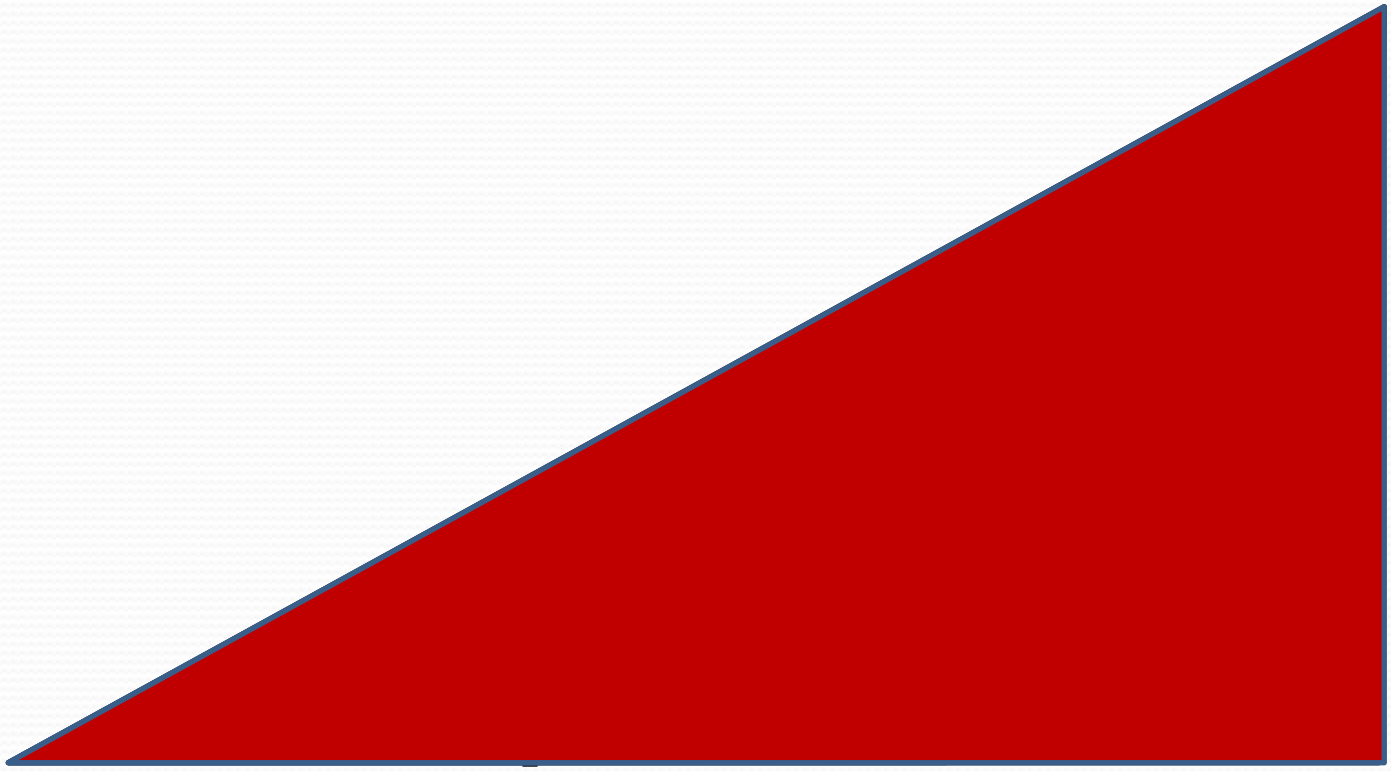

Домашнее задание:

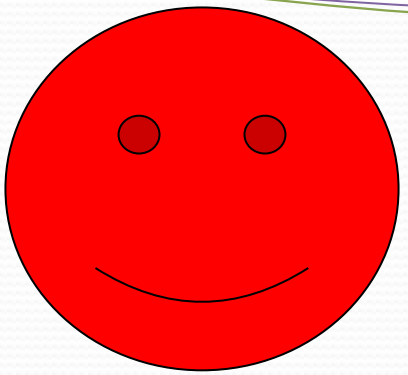

№ 263 стр. 82,
учить правила стр.79, 80, 81.

СПАСИБО ЗА УРОК !

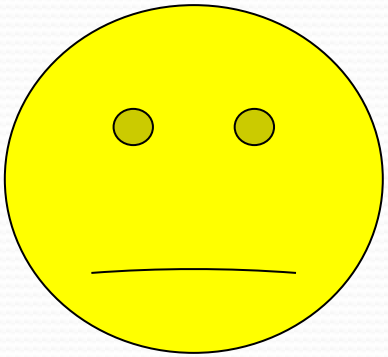

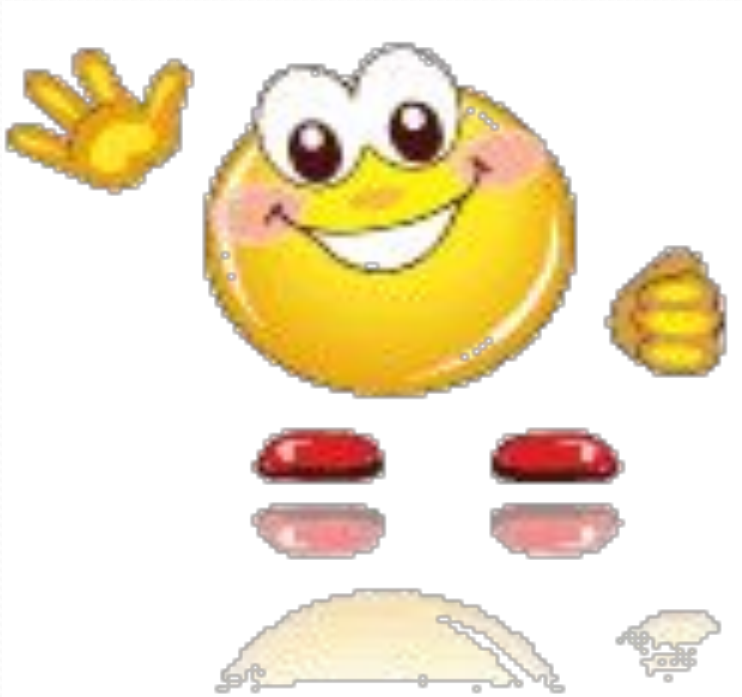

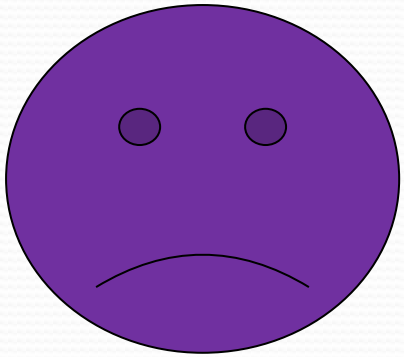

Использованные интернет-ресурсы

- http://900igr.net шарики
- http://vneformat.ru/gallery/displayimage.php дети на уроке (фото)
- http://www.edu54.ru/node/114211 смайлики