Случаи сложения вида + 4

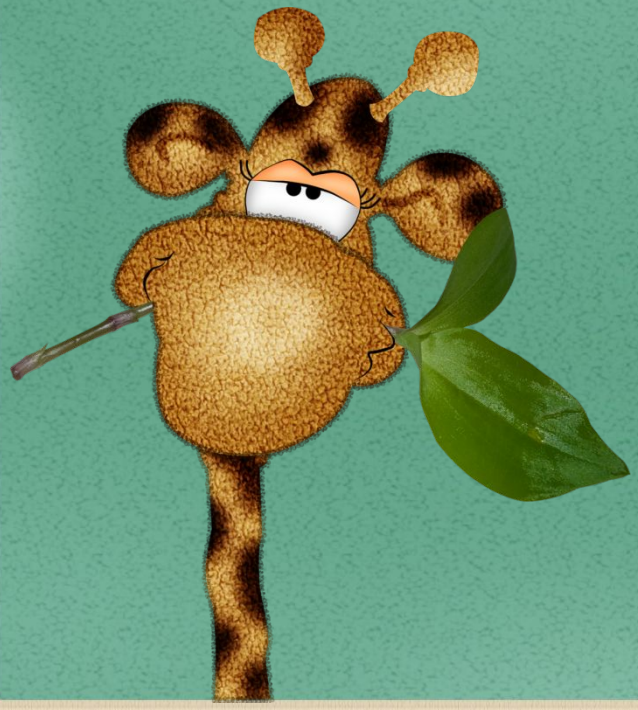

УСТНЫЙ СЧЁТ

2 + 2 =

6 – 4 =

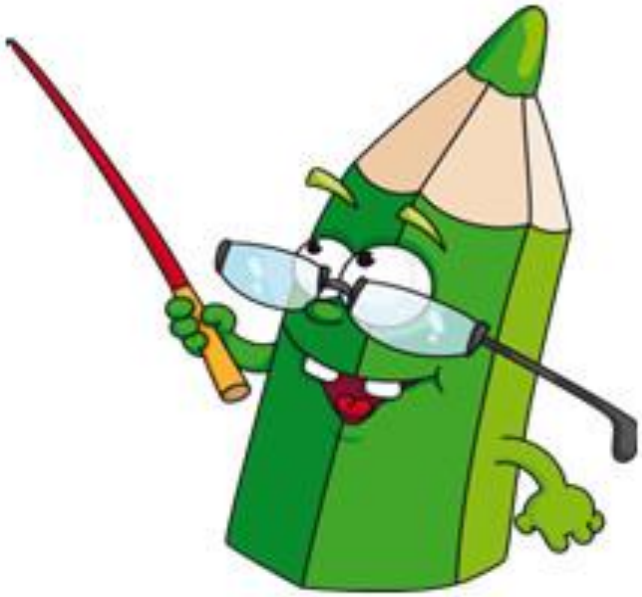

□ – 3 = 8

11 – □ = 9

□ - 3 = 9

Вставь пропущенные числа.

Прочитай примеры разными способами.

$$11 - 3 = 8$$

$$8 + 4 = 12$$

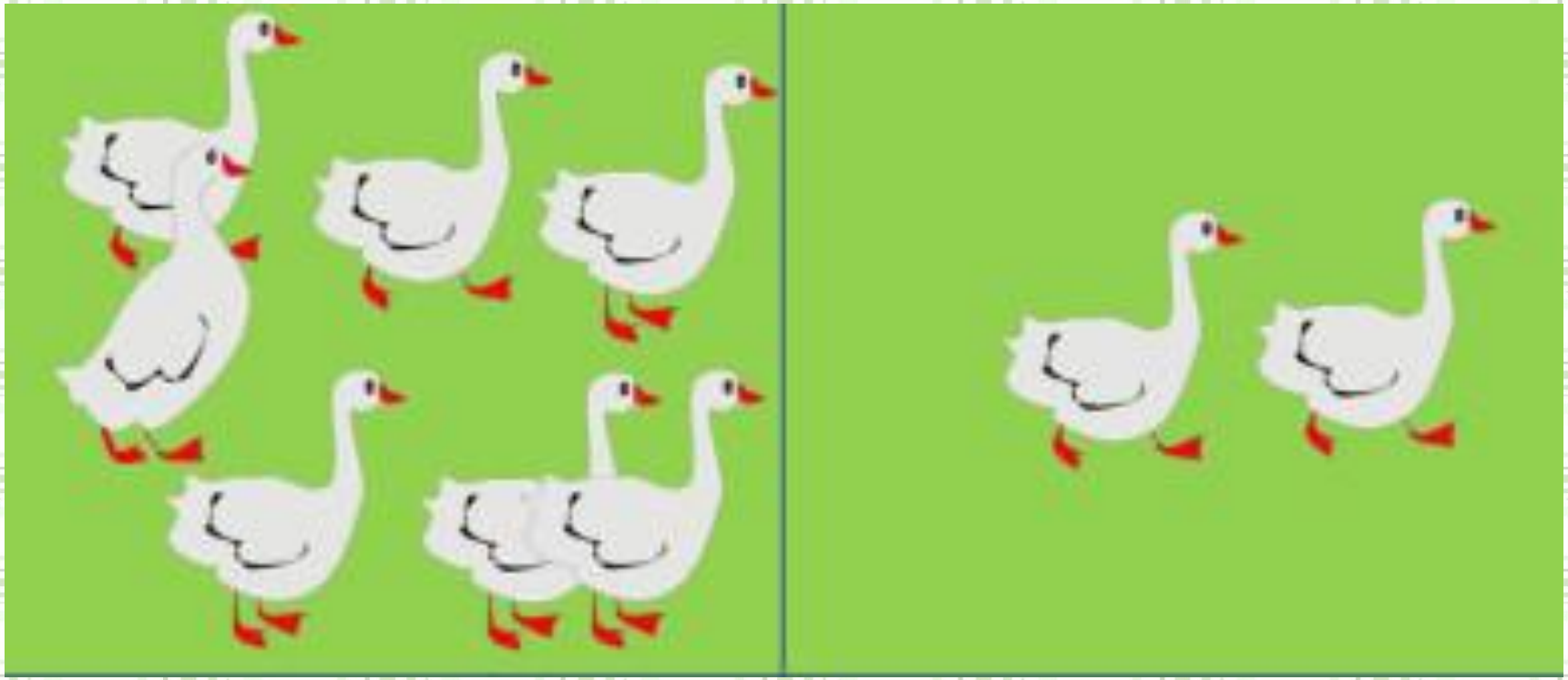

Составь задачи по решению.

9 – 2 = 7

7 – 2 = 5

7 + 2 = 9

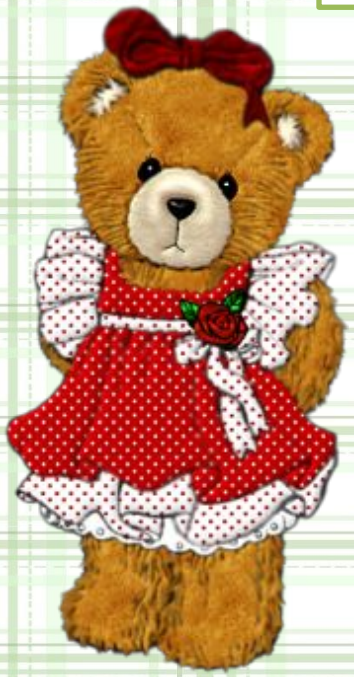

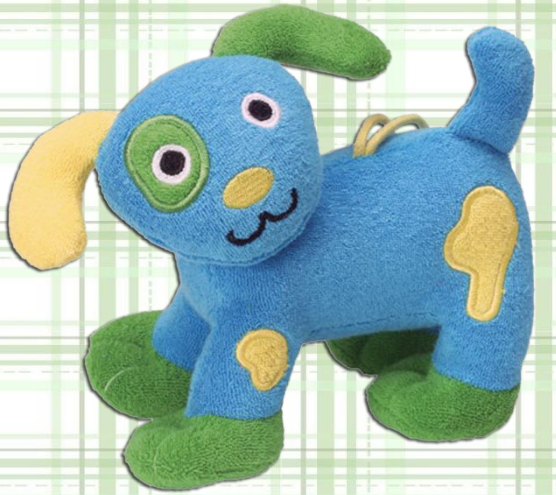

Для детского сада купили 4 мишки, 5 собачек и 3 утёнка. Сколько всего игрушек купили для детского сада?

12

4 + 5 + 3 = 12

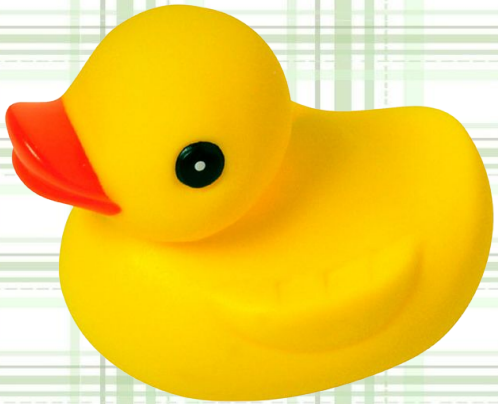

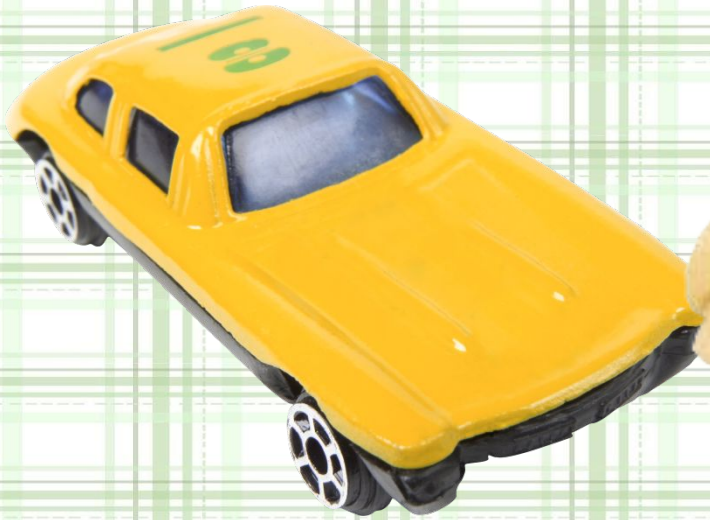

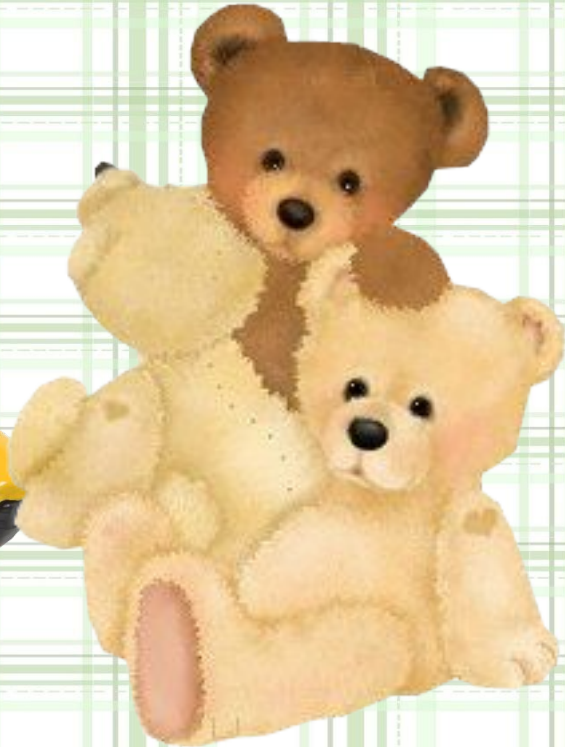

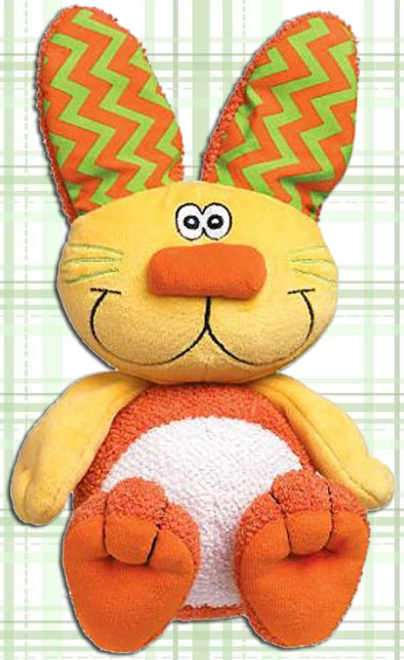

Купили 7 машинок, 4 зайки, а мишек столько, сколько машинок и зайчат вместе. Сколько купили мишек?

11

7 + 4 =11

НОВЫЙ МАТЕРИАЛ

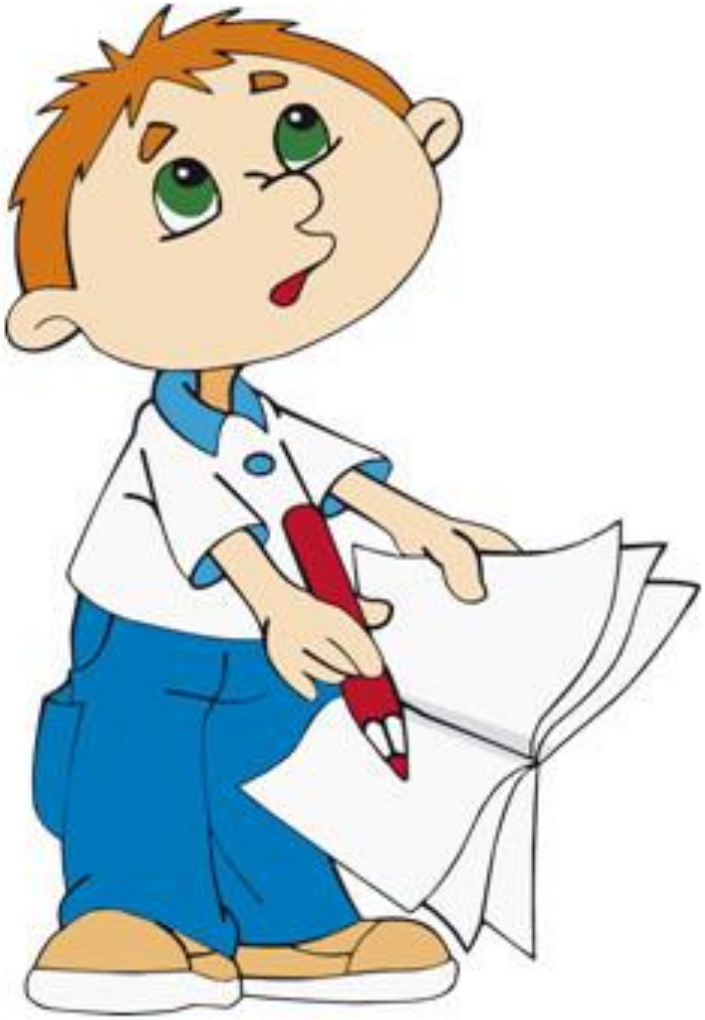

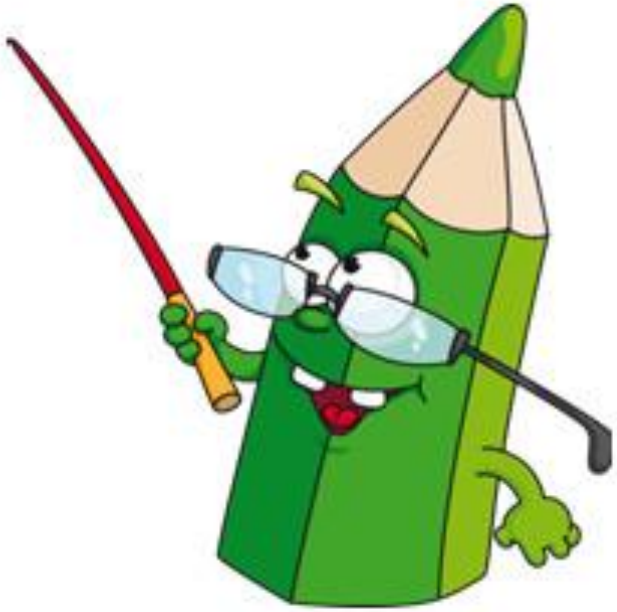

Засели домики.

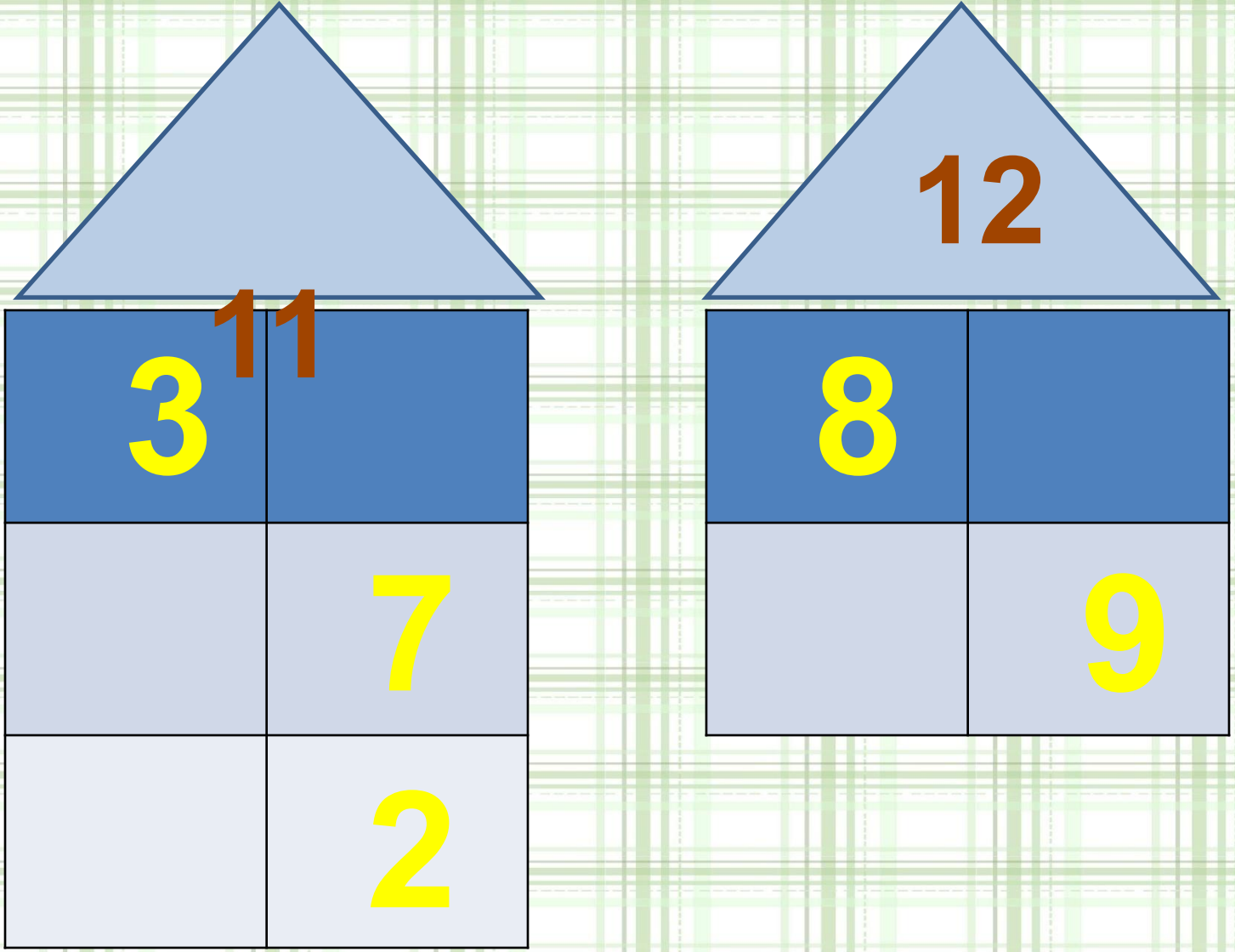

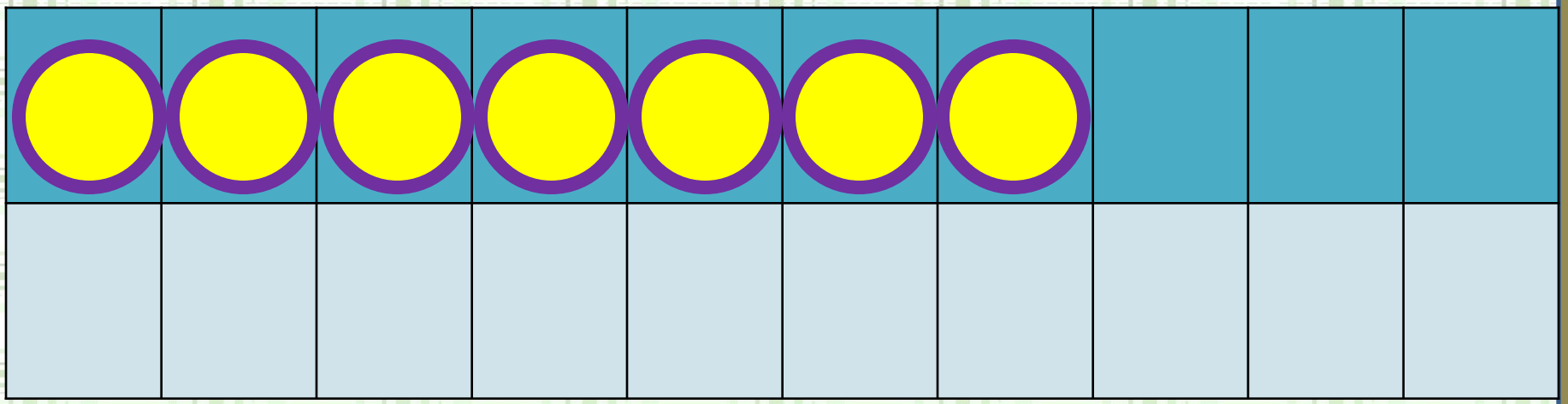

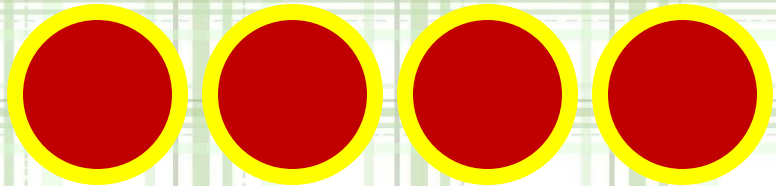

7 + 4

7 + 3 + 1

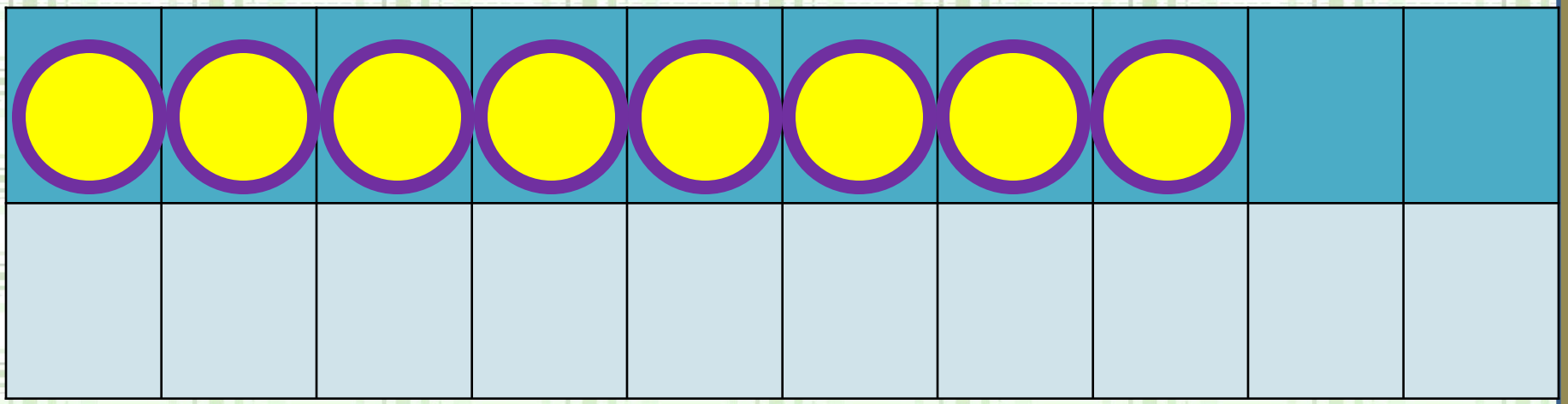

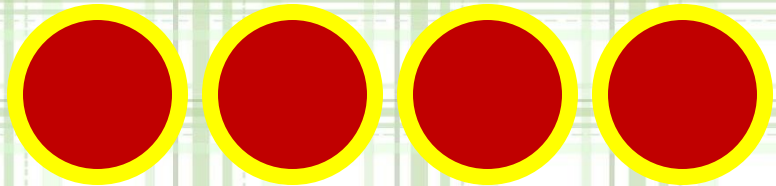

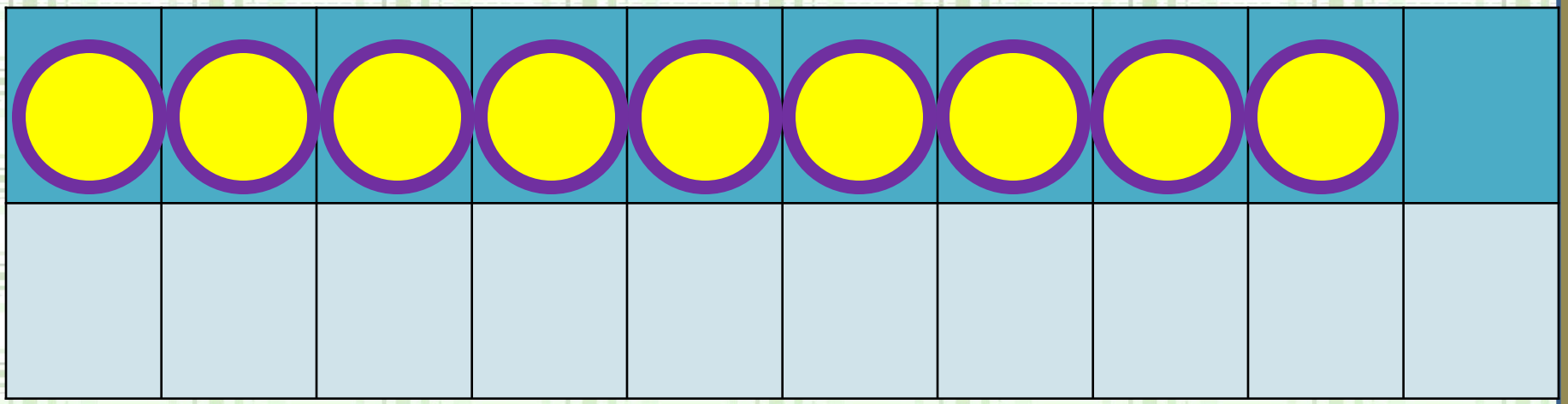

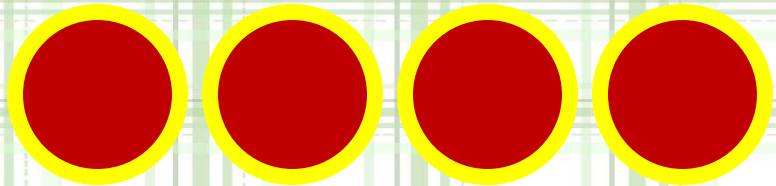

8 + 4

8 + 2 + 2

9 + 4

9 + 1 + 3

Запомни!

$7 + 4 = 11$

$8 + 4 = 12$

$9 + 4 = 13$

ЗАДАНИЯ ПОВЫШЕННОЙ ТРУДНОСТИ

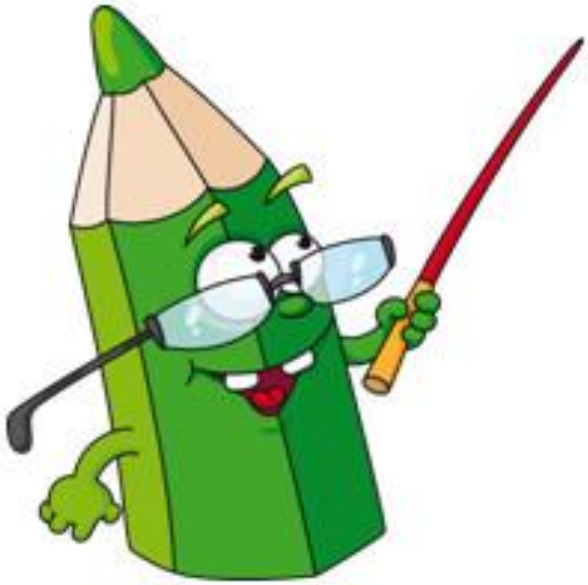

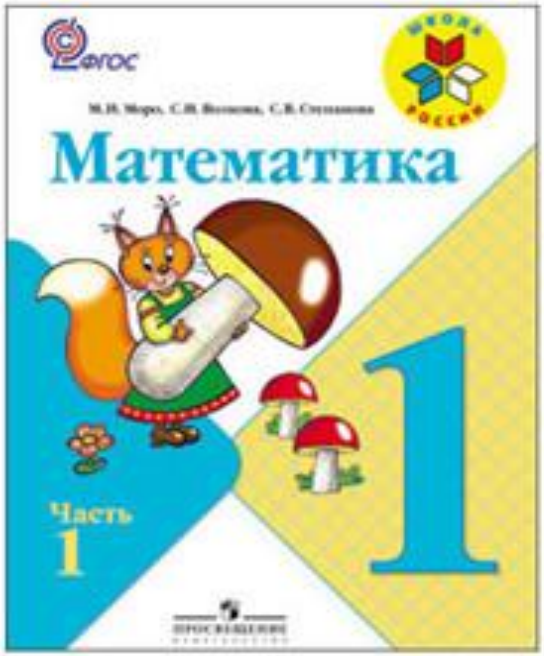

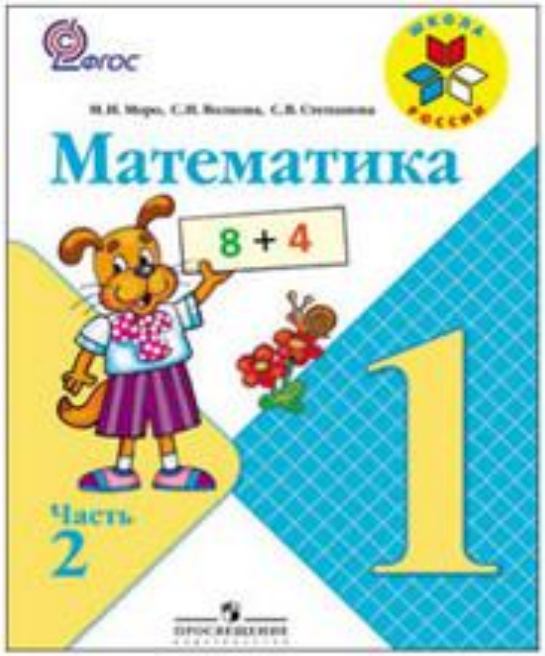

В первой клетке сидят 4 цыплёнка и 2 кролика, а во второй 5 цыплят. Где больше глаз и на сколько?

на 2 больше в 1 клетке

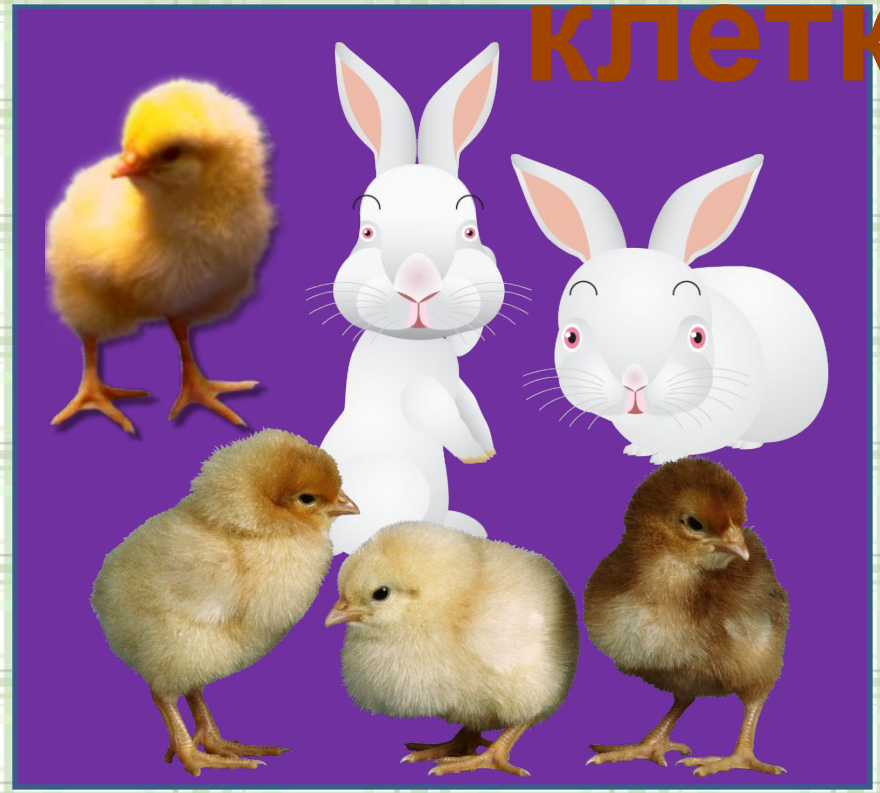

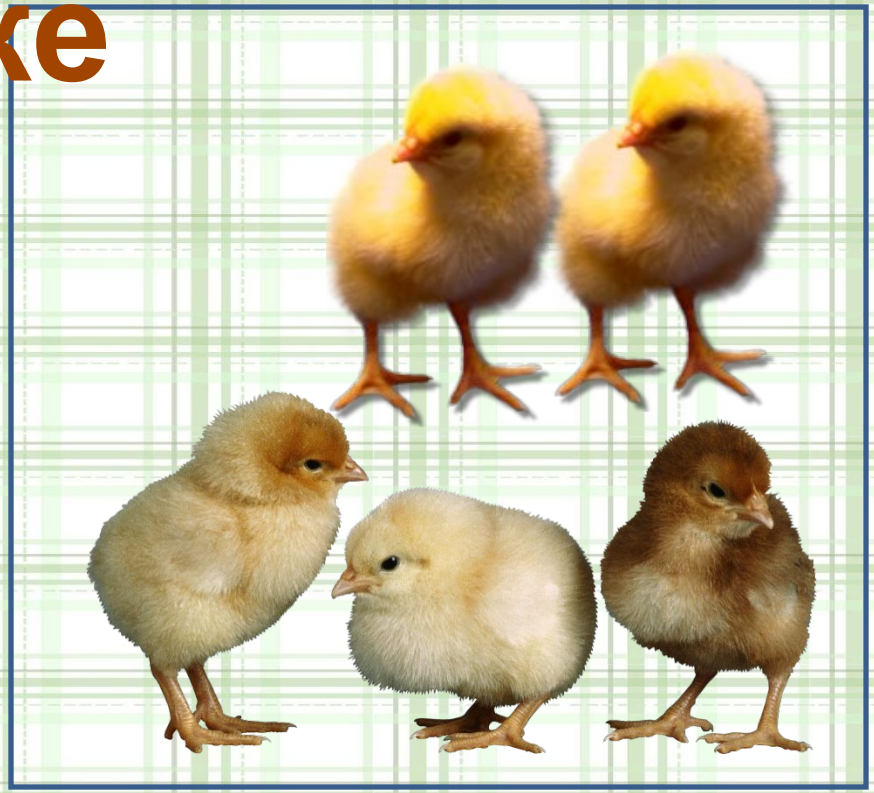

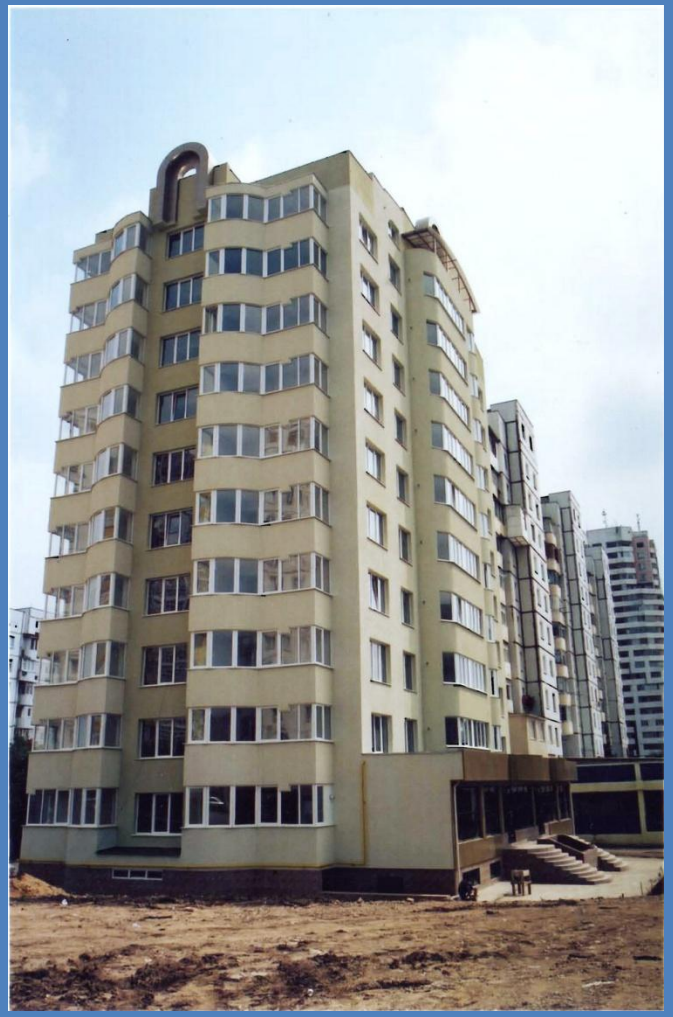

Каким этажом сверху будет **пятый** этаж десятиэтажного дома?

шестым

конец