УСТНАЯ РАБОТА

Т Е М А :

"Площадь прямоугольника. Площадь параллелограмма и ромба."

УДАЧИ, Дорогой школьник!

Найдите площадь всей фигуры:

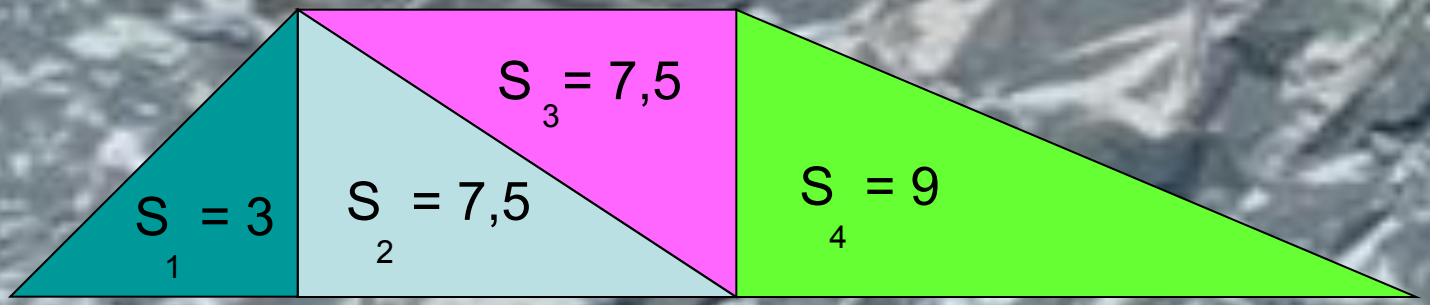

- *Сформулируйте свойство площади, применённое при выполнении задания.*

Найдите неизвестные величины:

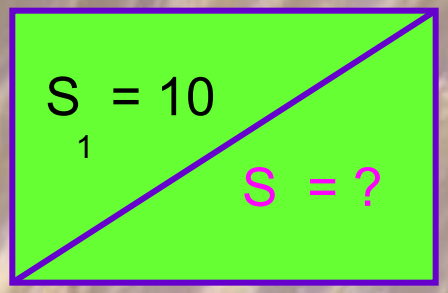

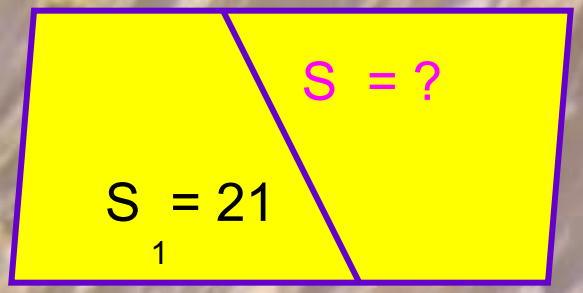

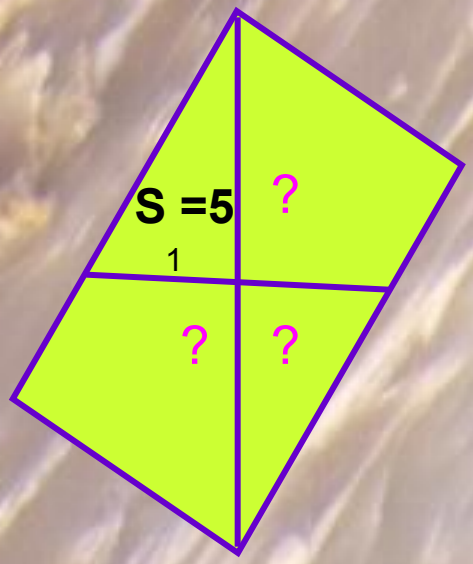

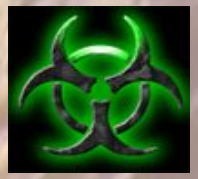

Сформулируйте свойство площади, применённое при выполнении задания.

Укажите верный вариант ответа:

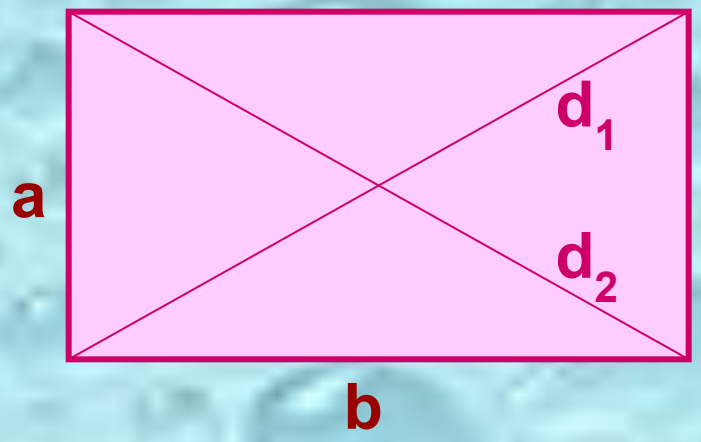

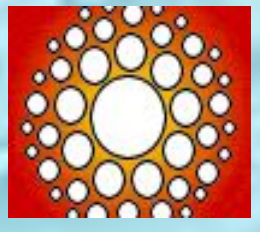

Площадь ПРЯМОУГОЛЬНИКА

а) $S=a^2$

б) $S=ab$

в) $S=(d_1 \cdot d_2):2$

- ***Сформулируйте теорему о площади прямоугольника***

Укажите верный вариант ответа:

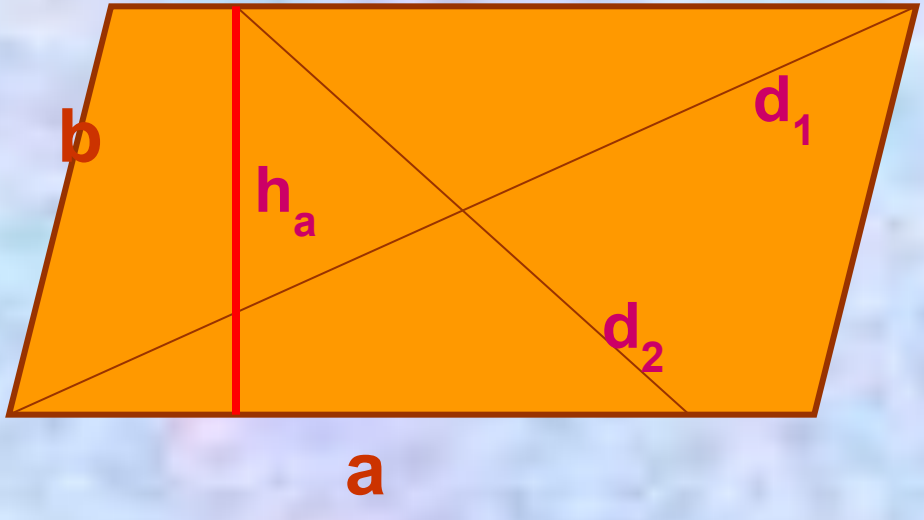

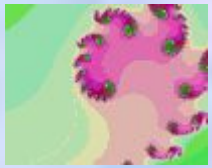

Площадь ПАРАЛЛЕЛОГРАММА

а) $S = ab$

б) $S = \dfrac{d_1 \cdot d_2}{2}$

в) $S = ah_a$

г) $S = bh_a$

Сформулируйте теорему о площади параллелограмма.

Укажите верный вариант ответа:

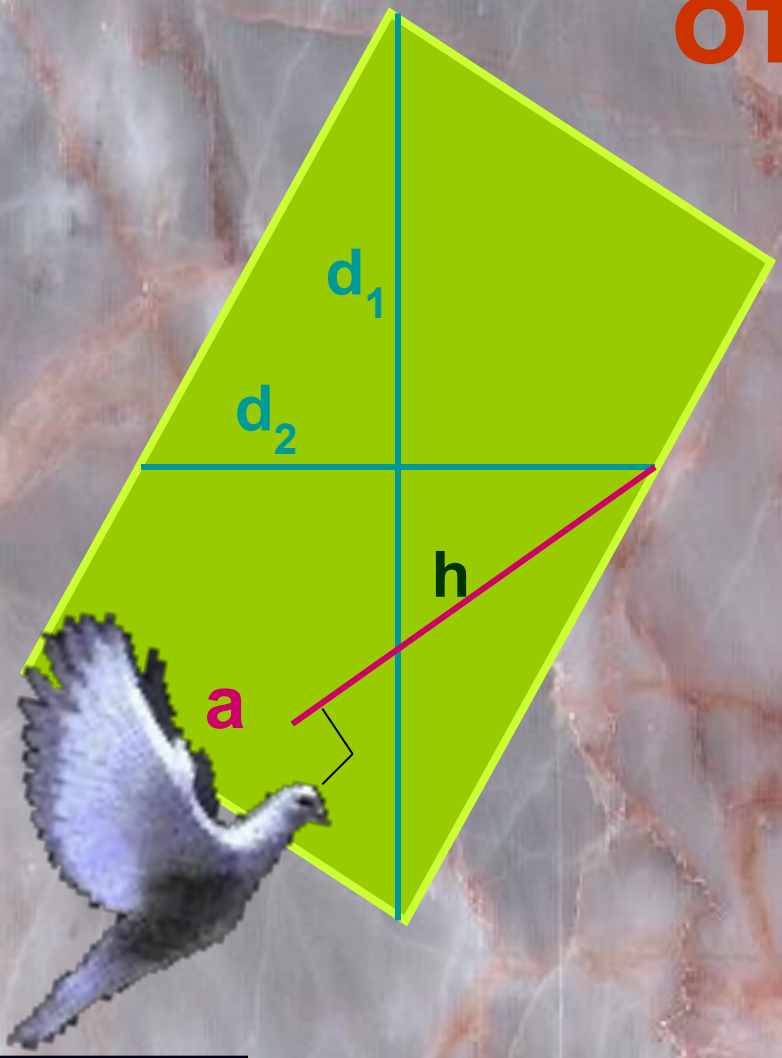

Площадь РОМБА

а) $S = a^2$

б) $S = \frac{d_1 d_2}{2}$

в) $S = a h_a$

РЕШАЕМ УСТНО

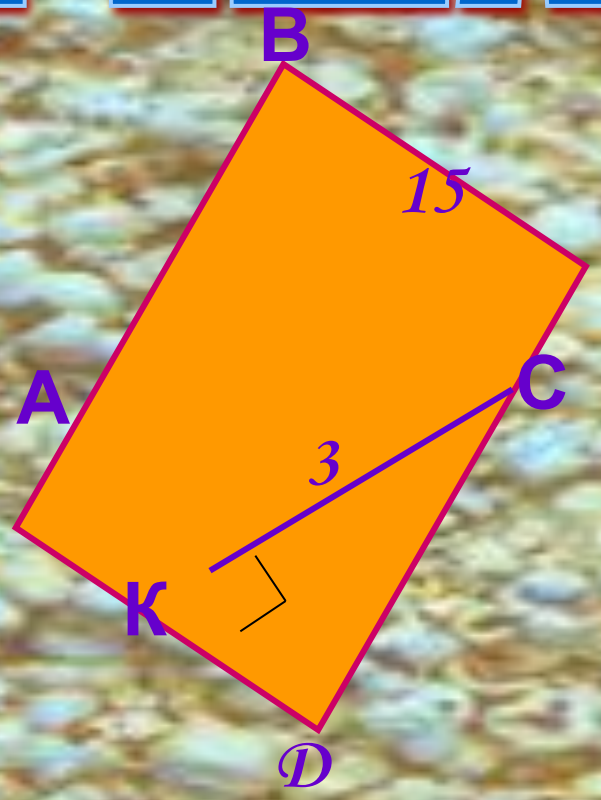

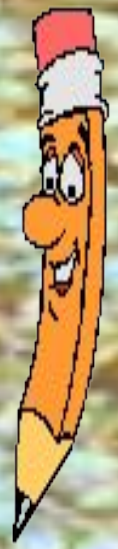

Дано: ABCD – ромб,

СК – высота,

ВС = 15см,
СК = 3см,

Найти: S_{ABCD}

РЕШАЕМ УСТНО

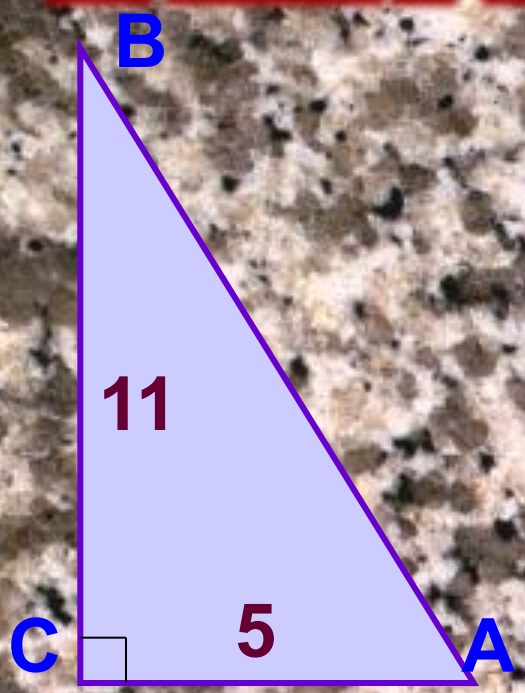

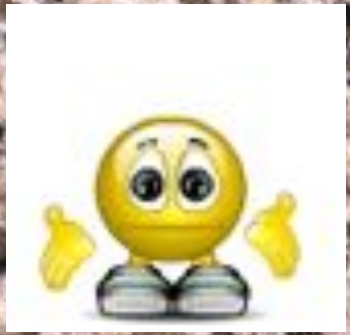

- **Дано:** Δ **ABC-**

прямоугольный;

AC=5см,

BC=11см.

Найти: S_{ABC}

РЕШАЕМ УСТНО

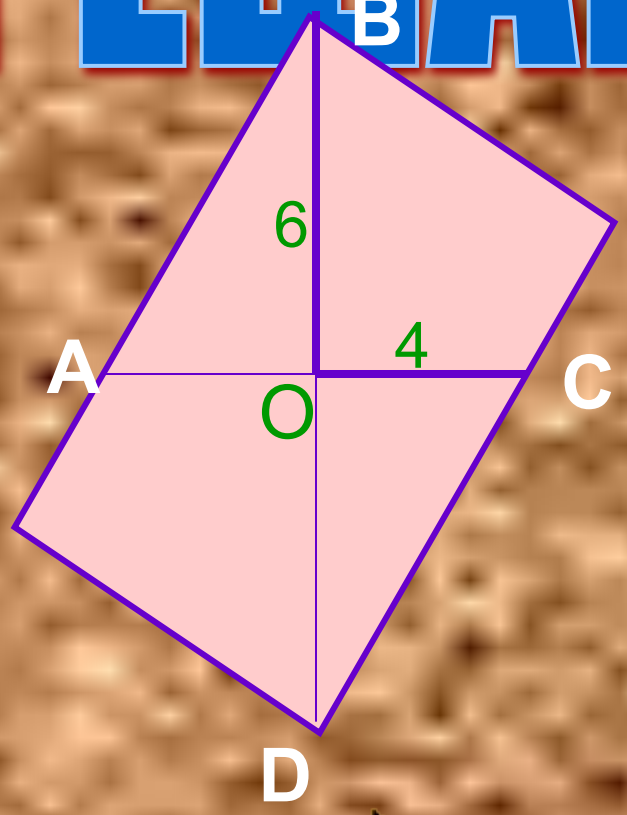

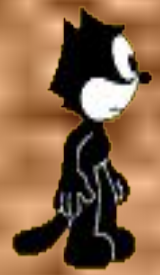

Дано: ABCD –
ромб,

AC и BD –
диагонали,

OC =4м , OB =6м.

Найти: S_{ABCD}

Предложите несколько способов решения задачи.

РЕЛАКСАЦИЯ

Закрой глаза до окончания мелодии!

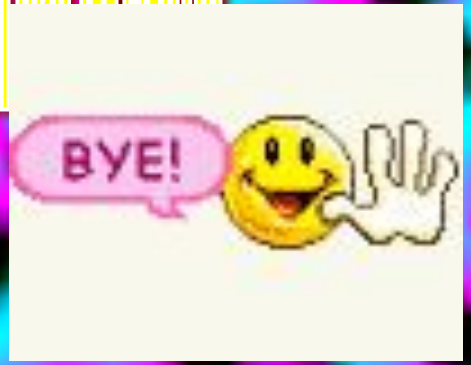
BYE!