Угол. Измерение углов

урок математики в 5 классе

Авторы: Маяк И. В.
Плешакова Г. И.
Семченко В. П

Орловский район

Цели урока:

- Формирование учебно-познавательной компетенции (выдвижение гипотез, осуществление их проверки, исследование несложных связей и зависимостей, выбор критериев сравнения, сопоставления, оценки и классификации объектов);

- Формирование коммуникативной компетенции (ведение диалога, отстаивание точки зрения, работа в парах);

- Формирование информационной компетенции (анализ информации, использование мультимедийных ресурсов в получении, систематизации информации)

Структура урока

- Организационный момент

  историческая справка
- Актуализация знаний

  игра «Собери определения»;

  задания по готовым чертежам.
- Применение знаний и умений
- Повторение

  устный счет
- Усвоение новых знаний
- Подведение итогов урока

Ход урока

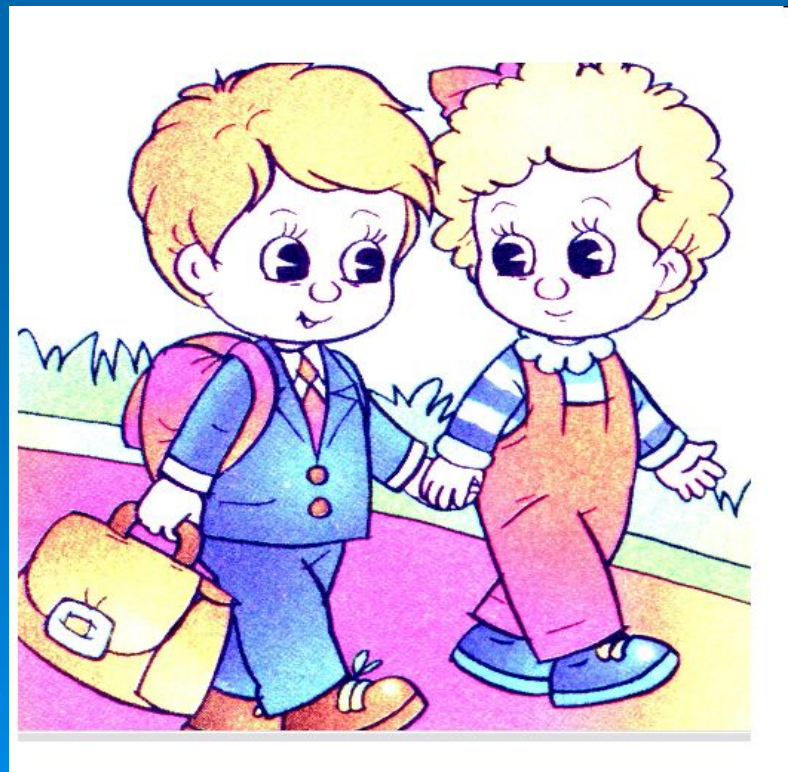

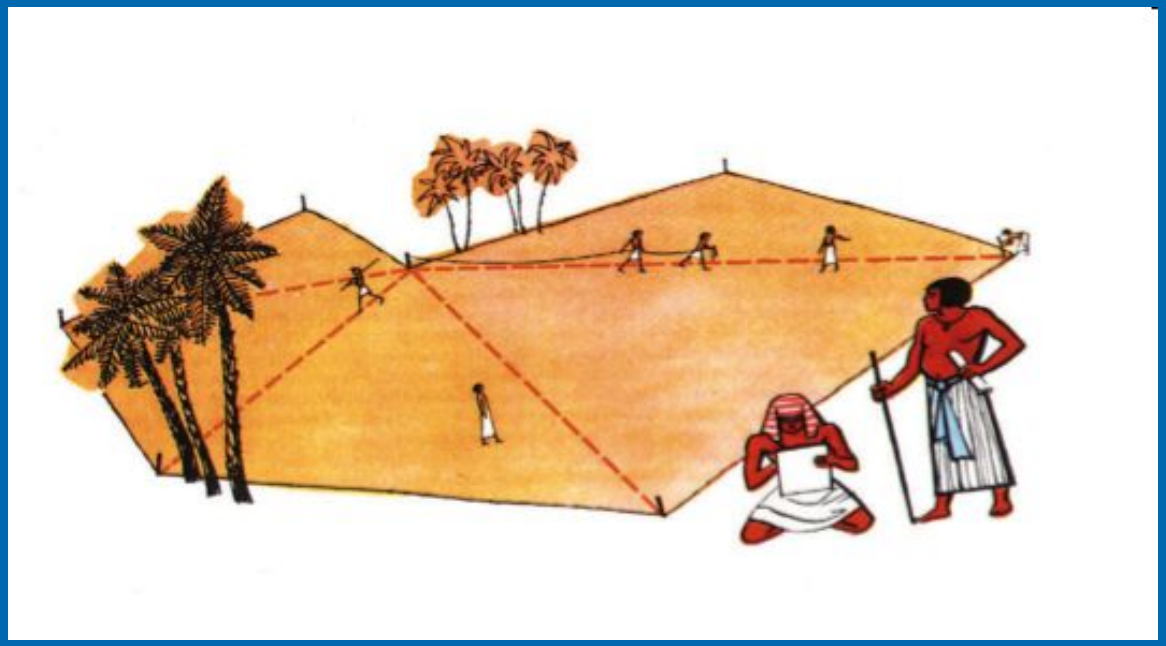

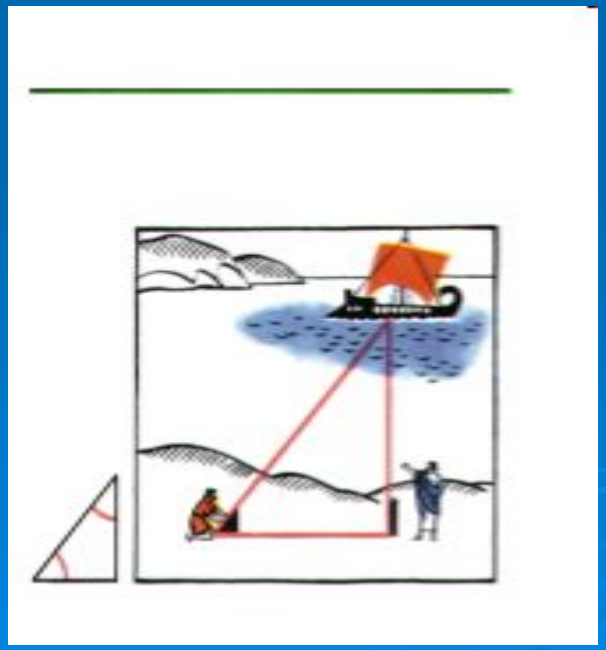

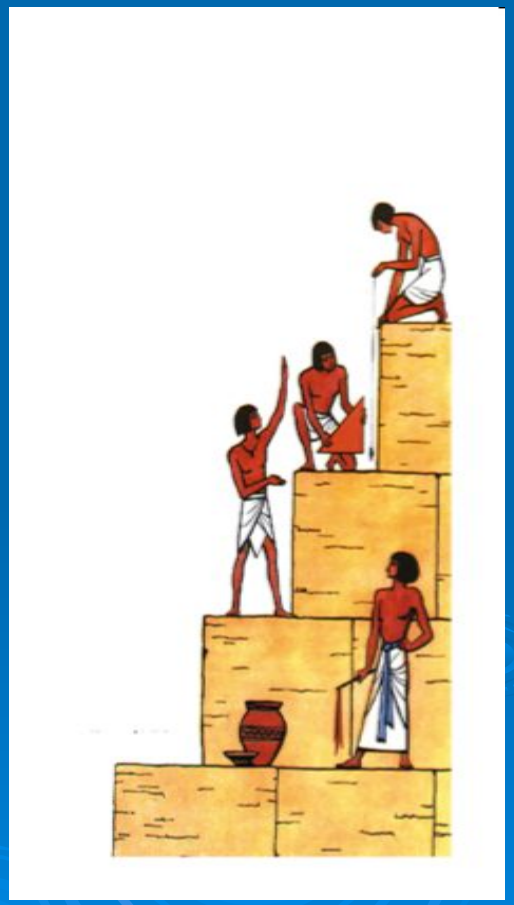

Собери определения!

- Отрезок – это часть прямой, …
- Луч – это часть прямой, …
- Угол – это геометрическая фигура, …

Варианты ответов:

а) образованная двумя лучами, имеющими общую точку;

б) линия, имеющая начало и конец;

в) ограниченная двумя ее точками;

г) состоящая из двух лучей, выходящих из одной точки;

д) образованная тремя лучами с общим началом;

е) ограниченная с одной стороны точкой.

Элементы угла. Обозначения угла.

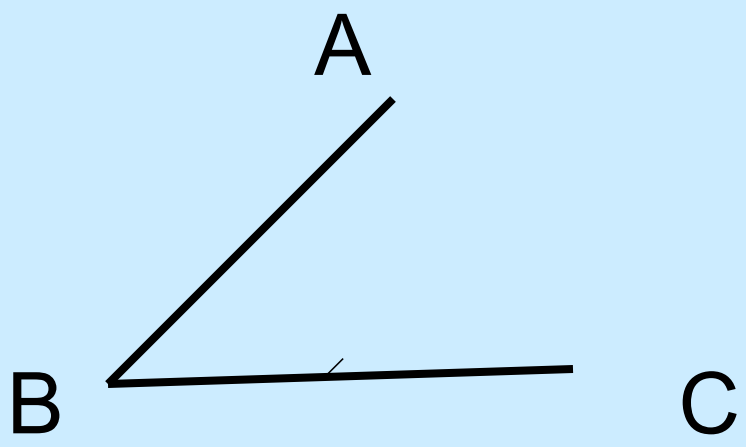

Стороны угла – лучи BA и BC

Вершина угла – точка B

Обозначения угла - $\angle ABC$, $\angle BCA$, $\angle B$

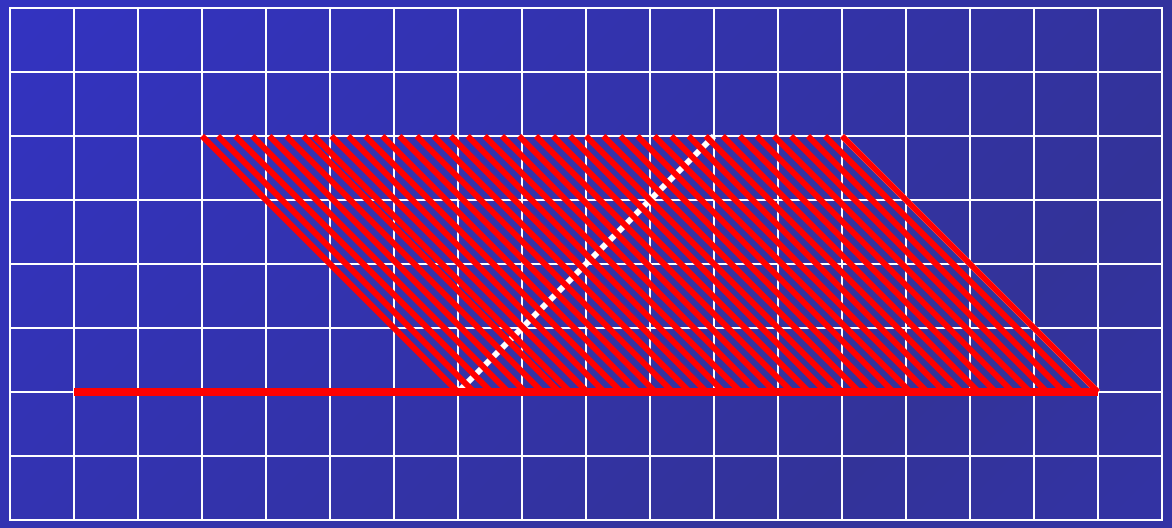

Углы равны → **их можно совместить так, что они совпадут**

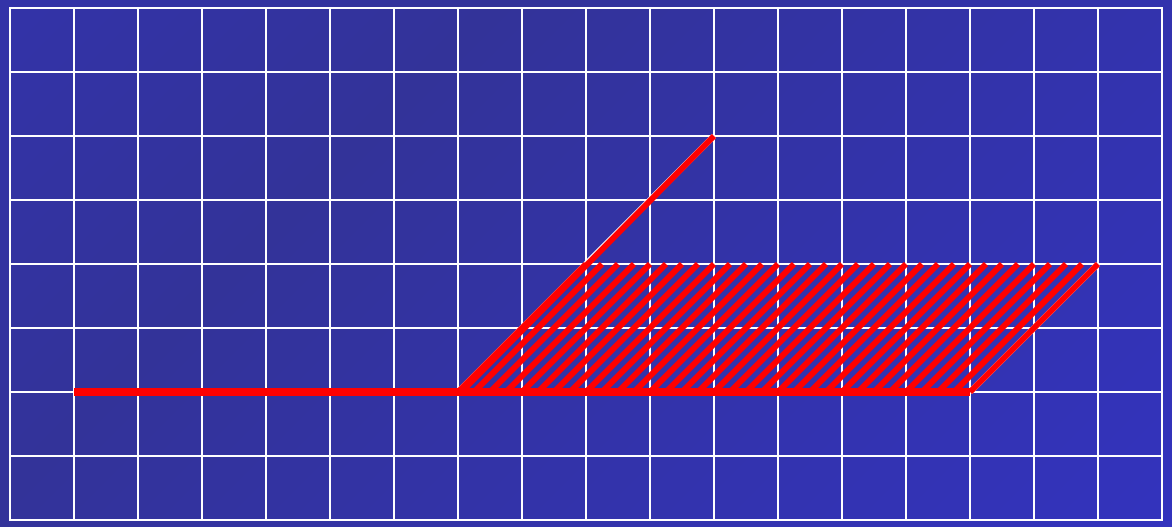

Выберите правильный ответ и заполните таблицу. Зашифрованное слово – название инструмента, который служит для измерения углов.

26 + 33

69

68

59

1	2	3	4	5	6	7	8	9	10	11

58 – 34

24

34

28

1	2	3	4	5	6	7	8	9	10	11
T										

$18 \cdot 3$

32

44

54

1	2	3	4	5	6	7	8	9	10	11
T	P									

42 : 7

28

6

7

1	2	3	4	5	6	7	8	9	10	11
T	P	A								

$15 \cdot 5$

75

20

25

1	2	3	4	5	6	7	8	9	10	11
T	P	A	H							

32 – 16

26

16

22

1	2	3	4	5	6	7	8	9	10	11
T	P	A	H	C						

36 · 4

72

144

96

1	2	3	4	5	6	7	8	9	10	11
Т	Р	А	Н	С	П					

72 : 9

8

7

9

1	2	3	4	5	6	7	8	9	10	11
Т	**Р**	**А**	**Н**	**С**	**П**	**О**				

44 + 56

100

90

82

1	2	3	4	5	6	7	8	9	10	11
Т	Р	А	Н	С	П	О	Р			

280 : 4

7

70

80

1	2	3	4	5	6	7	8	9	10	11
Т	Р	А	Н	С	П	О	Р	Т		

35 · 20

70

700

150

1	2	3	4	5	6	7	8	9	10	11
Т	Р	А	Н	С	П	О	Р	Т	И	

МОЛОДЦЫ!

1	2	3	4	5	6	7	8	9	10	11
Т	Р	А	Н	С	П	О	Р	Т	И	Р

Виды углов

Острый

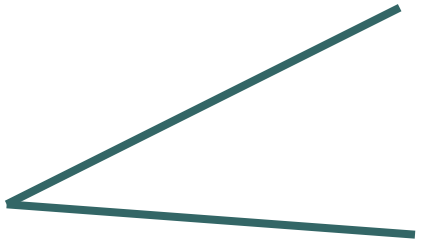

Прямой

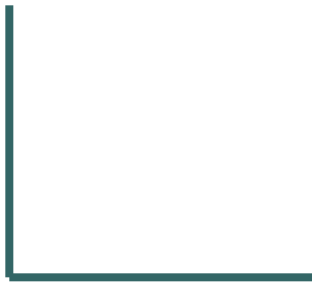

Тупой

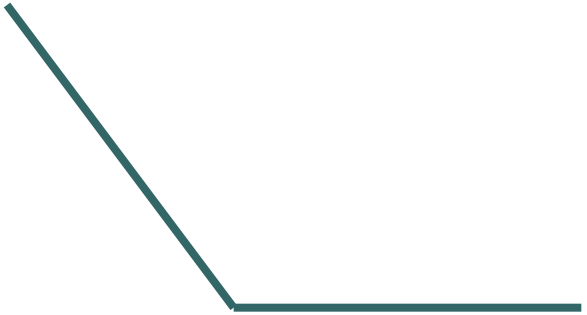

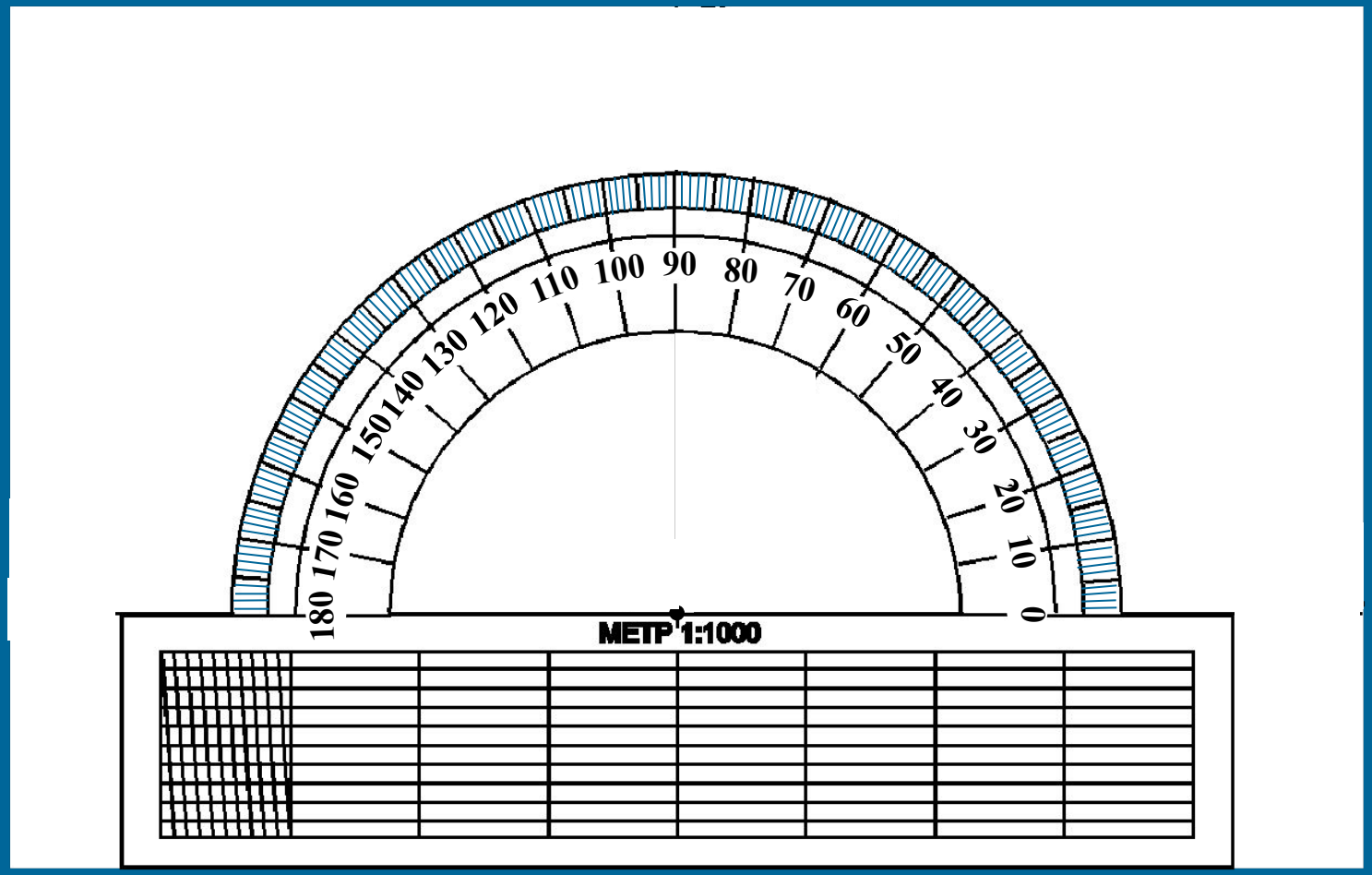

Одно деление транспортира = 1° (один градус)

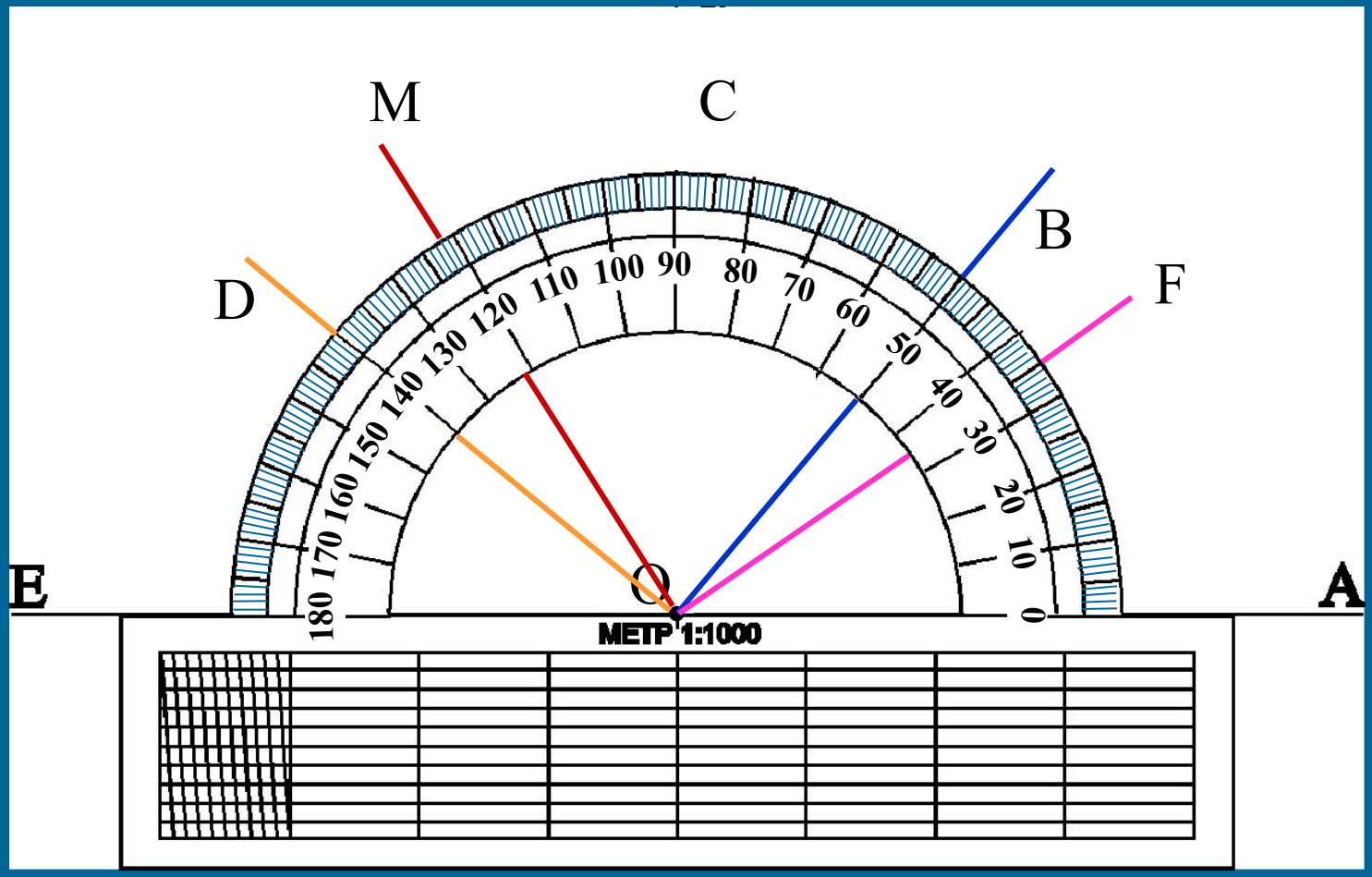

$\angle AOE = 180°$

$\angle AOD = 140°$

$\angle AOB = 50°$

$\angle AOF = 35°$

$\angle AOC = 90°$

$\angle AOM = 122°$

Домашнее задание

стр. 140
№ 516
№ 522

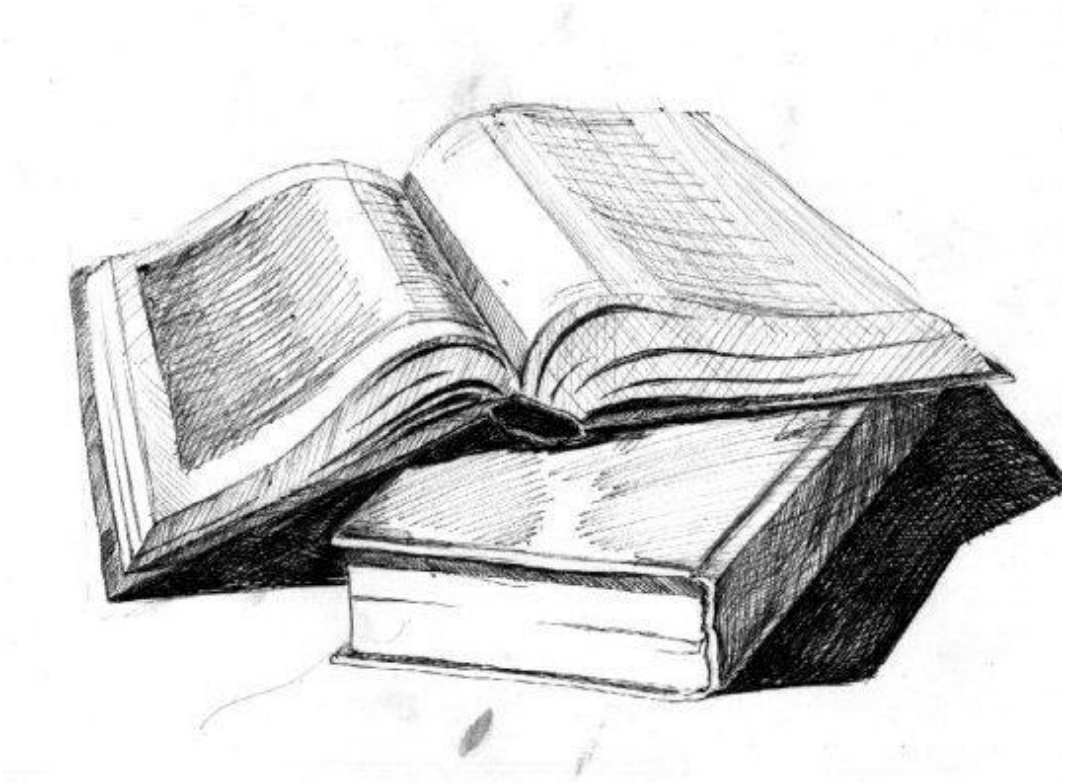

ОШИБКА!