81 : 9	С	15 × 0	П	7000 + 90 + 6	Л
15 × 3	С	32 : 32	Р	30 000 + 4000 + 9	Ч
17 - 9	О	17 × 10	М	10 000 + 900 + 1	У
33 + 16	Т	90 : 10	Я		
44 × 0	П	16 + 14	А		
13 × 1	К	90 - 30	Я		
63 : 63	Л				
96 × 100	Ь				
300 : 10	О				

ПРЯМАЯ. ОТРЕЗОК. ЛУЧ.

Прямая

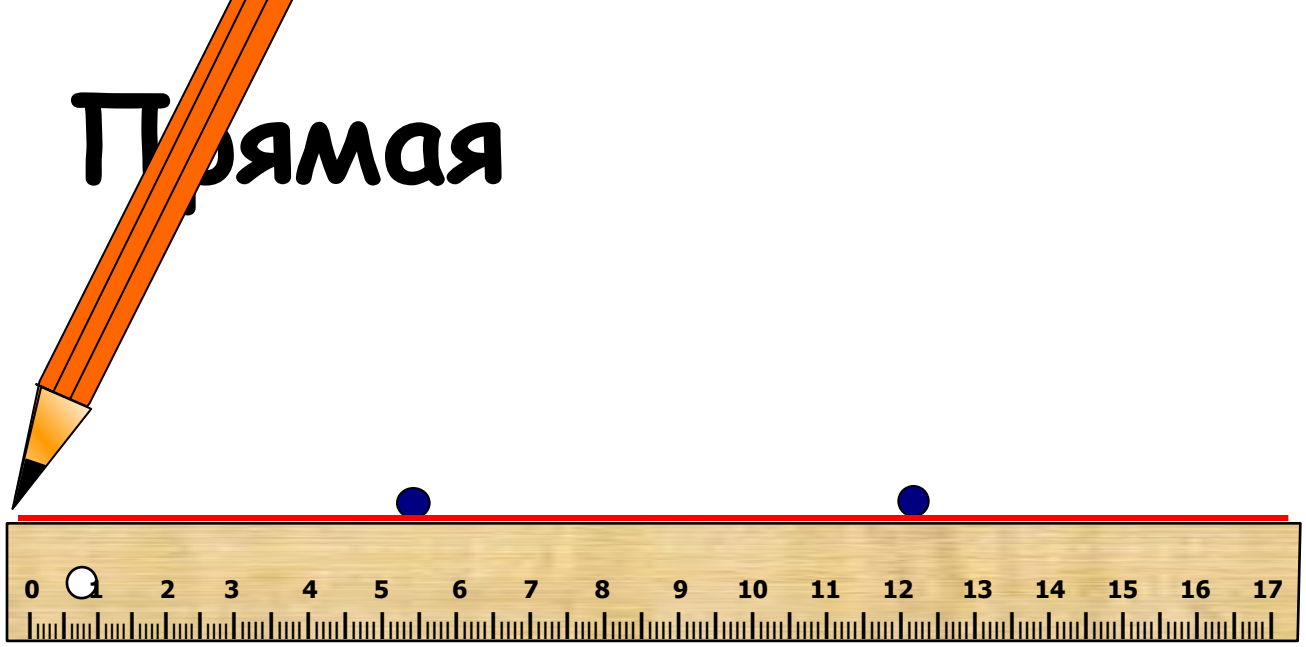

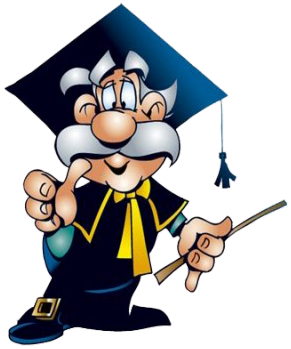

Отрезок

- Отрезок – часть прямой, ограниченная двумя точками.

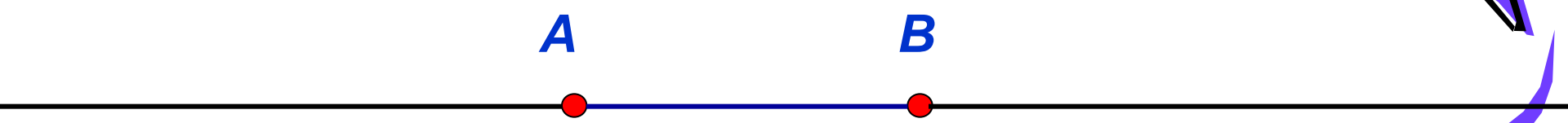

- Отрезок AB или BA

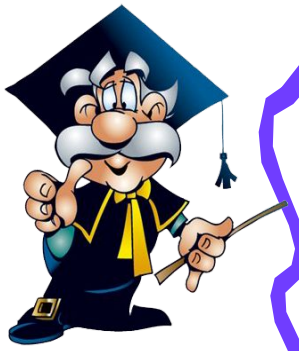

Луч

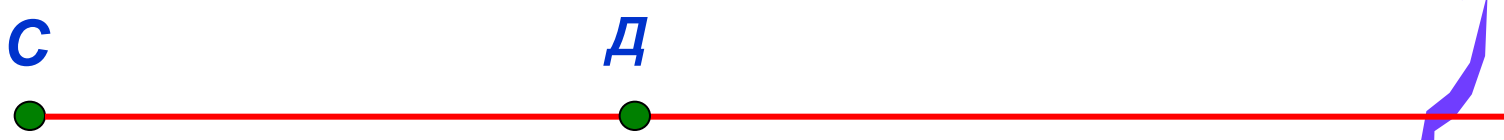

Луч – часть прямой, имеющая начало и не имеющая конца.

Луч СД, где точка С – начало.

Запиши отрезки, прямые и лучи

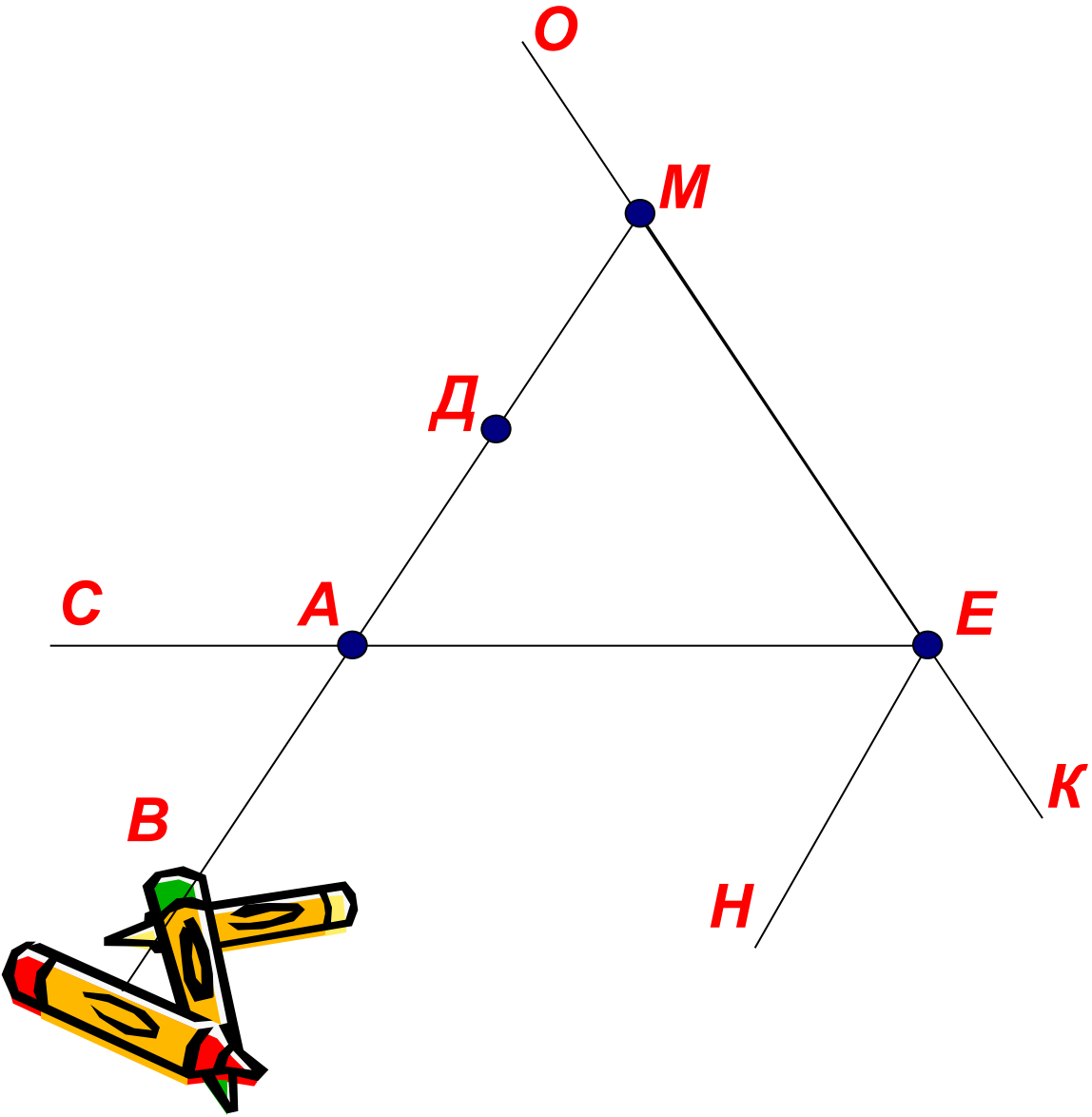

АД, ДМ, АМ, МЕ, АЕ.

МЕ.

АС, АВ, МВ, ЕС, ЕН, ЕК, МО, МК.

- Точки, которые принадлежат прямой КС
- Точки, которые принадлежат отрезку КС
- Точки, принадлежащие отрезкам
- Точки, принадлежащие лучу

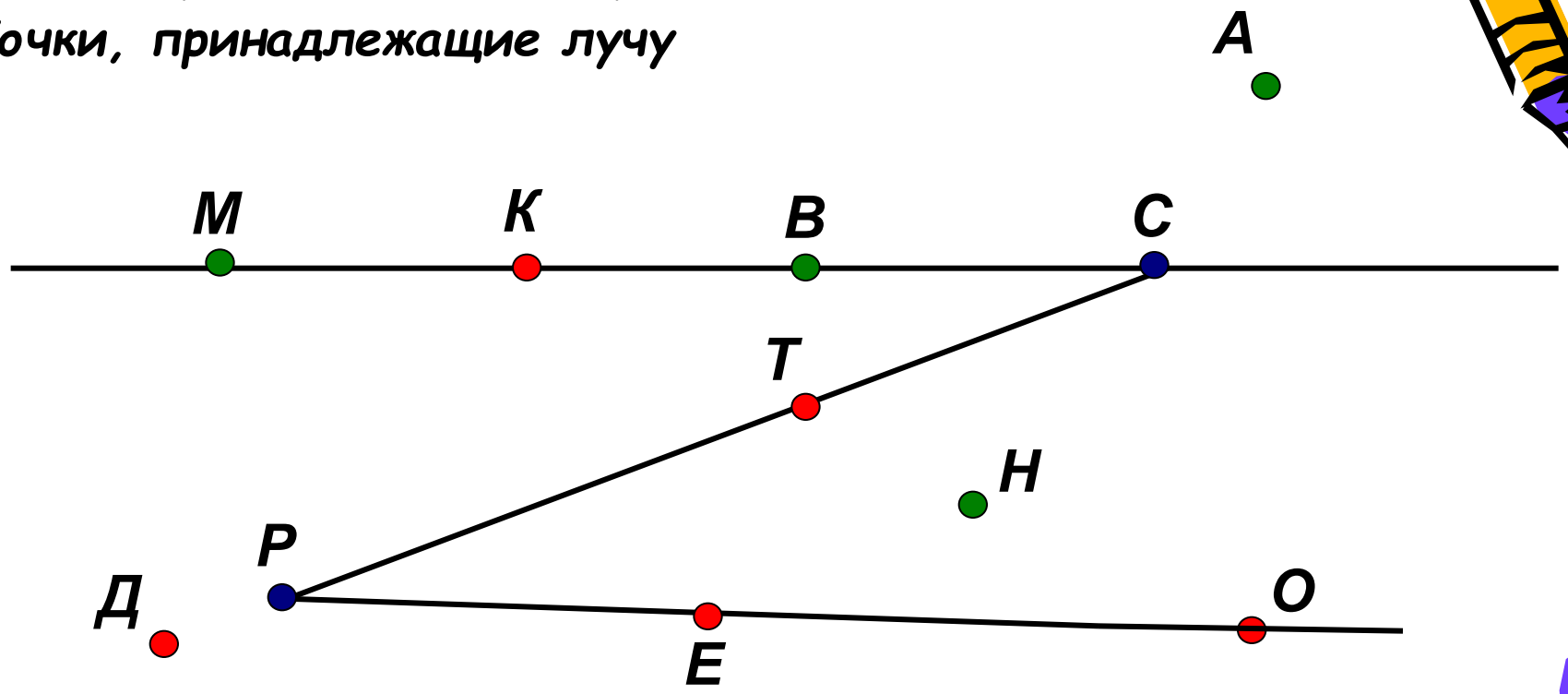

Длина бревна 5 метров. В одну минуту от этого бревна отпиливают по одному метру.

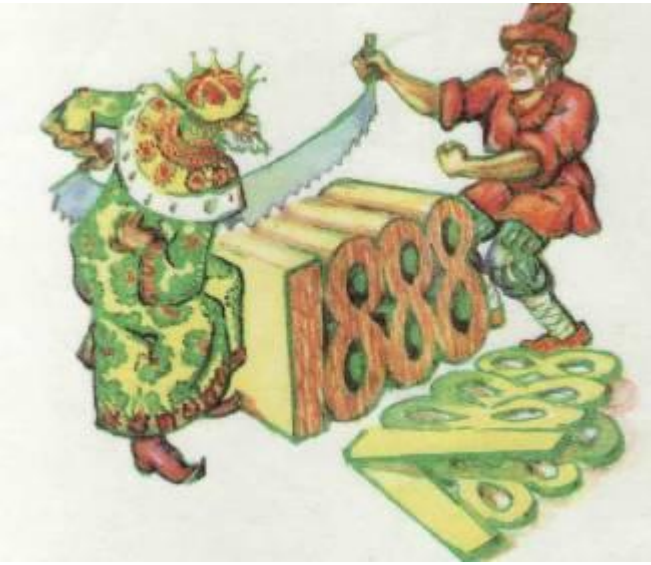

За сколько минут будет распилено всё бревно?

За 4 минуты

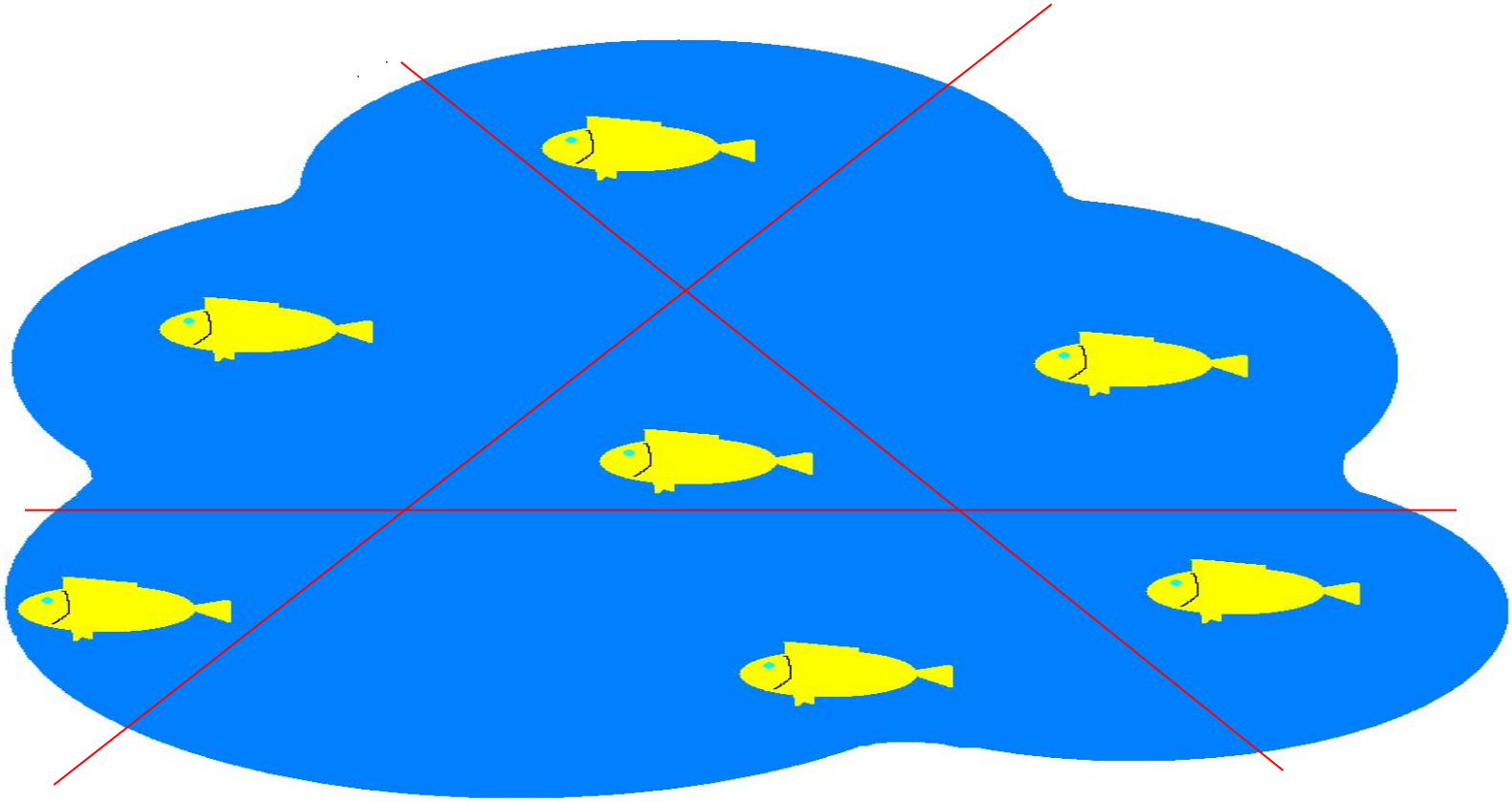

Семь рыбок в пруду постоянно ссорятся. Как разделить рыбок тремя линиями, чтобы прекратить ссоры?

Найдите ошибки в решении примера:

$$270 + 300 \cdot 60 - 840 : 6 = \boxed{18130}$$

1) $270 + 300 = 570$;

2) $840 : 6 = 140$;

3) $570 \cdot 60 - 140 = 34200$;

4) $34200 - 16000 = 18200$.

$$270 + 300 \cdot 60 - 840 : 6 = 18270$$

$$270 + 300 \cdot 60 - 840 : 6 = 18360$$

$$270 + 300 \cdot 60 - 840 : 6 = 18130$$

Молодцы!