Случаи сложения вида + 4

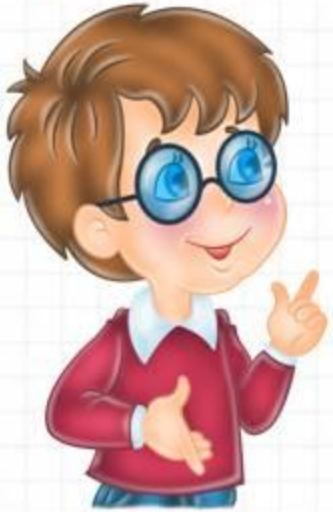

Школа России

Математика 1 класс

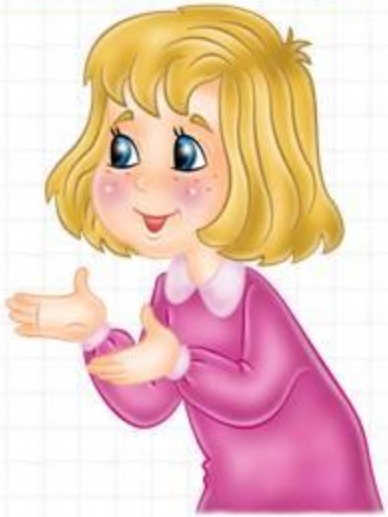

□ – 3 = 8

11 – □ = 9

□ - 3 = 9

Вставь пропущенные числа(устно).

Прочитай примеры разными способами(устно).

$$11 - 3 = 8$$

$$8 + 4 = 12$$

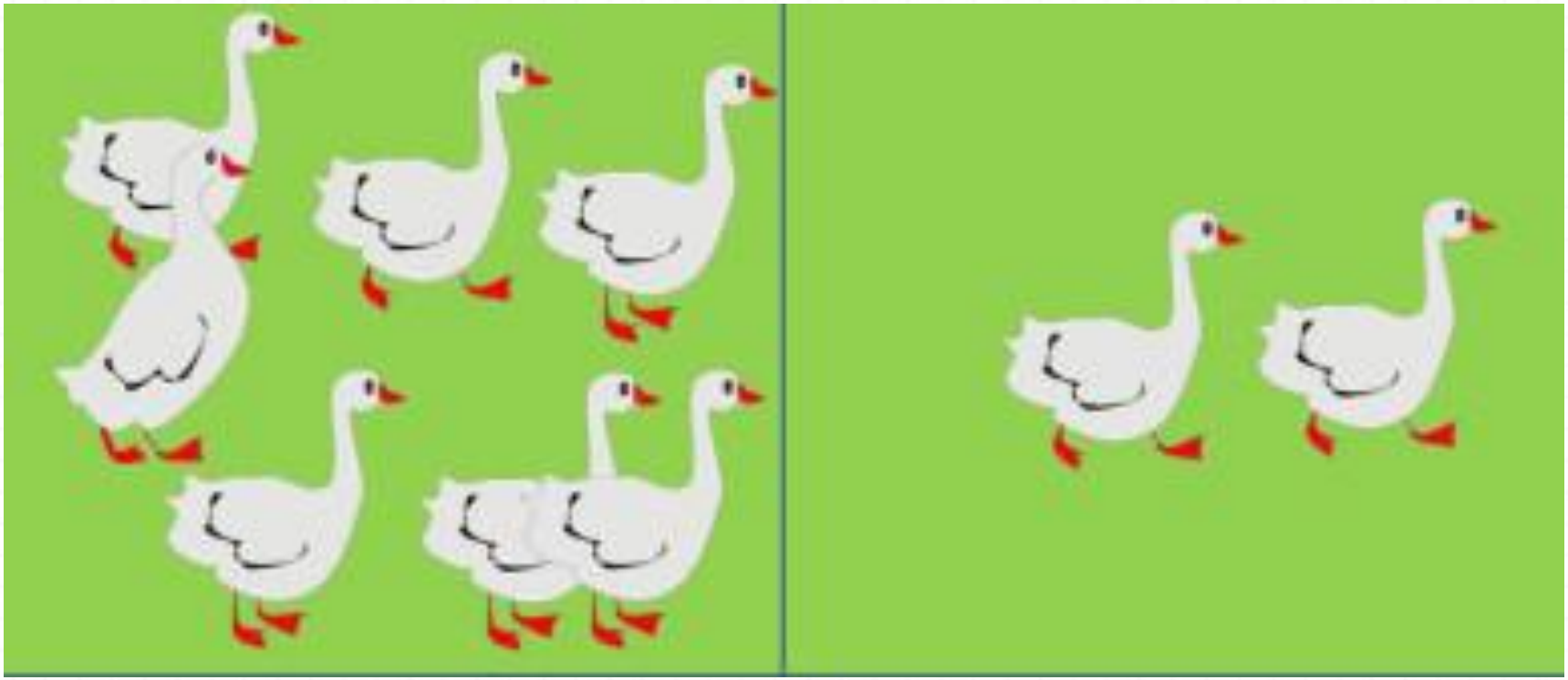

Составь задачи по решению(устно).

9 – 2 = 7

7 – 2 = 5

7 + 2 = 9

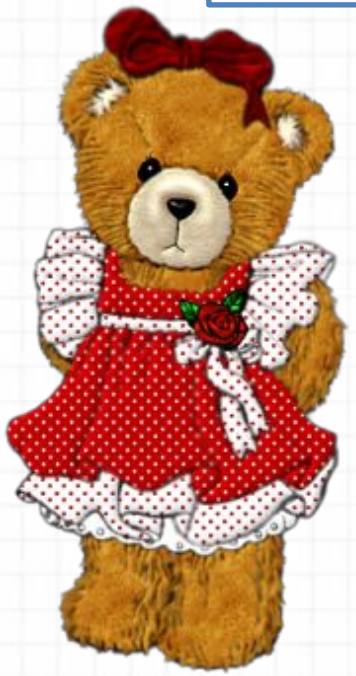

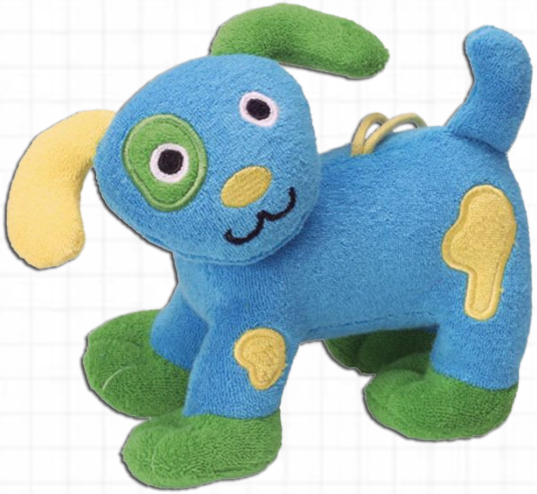

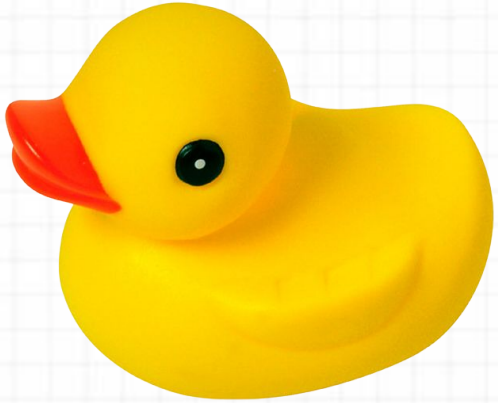

Для детского сада купили 4 мишки, 5 собачек и 3 утёнка. Сколько всего игрушек купили для детского сада? (устно)

12

Купили 7 машинок, 4 зайки, а мишек столько, сколько машинок и зайчат вместе. Сколько купили мишек? (устно)

11

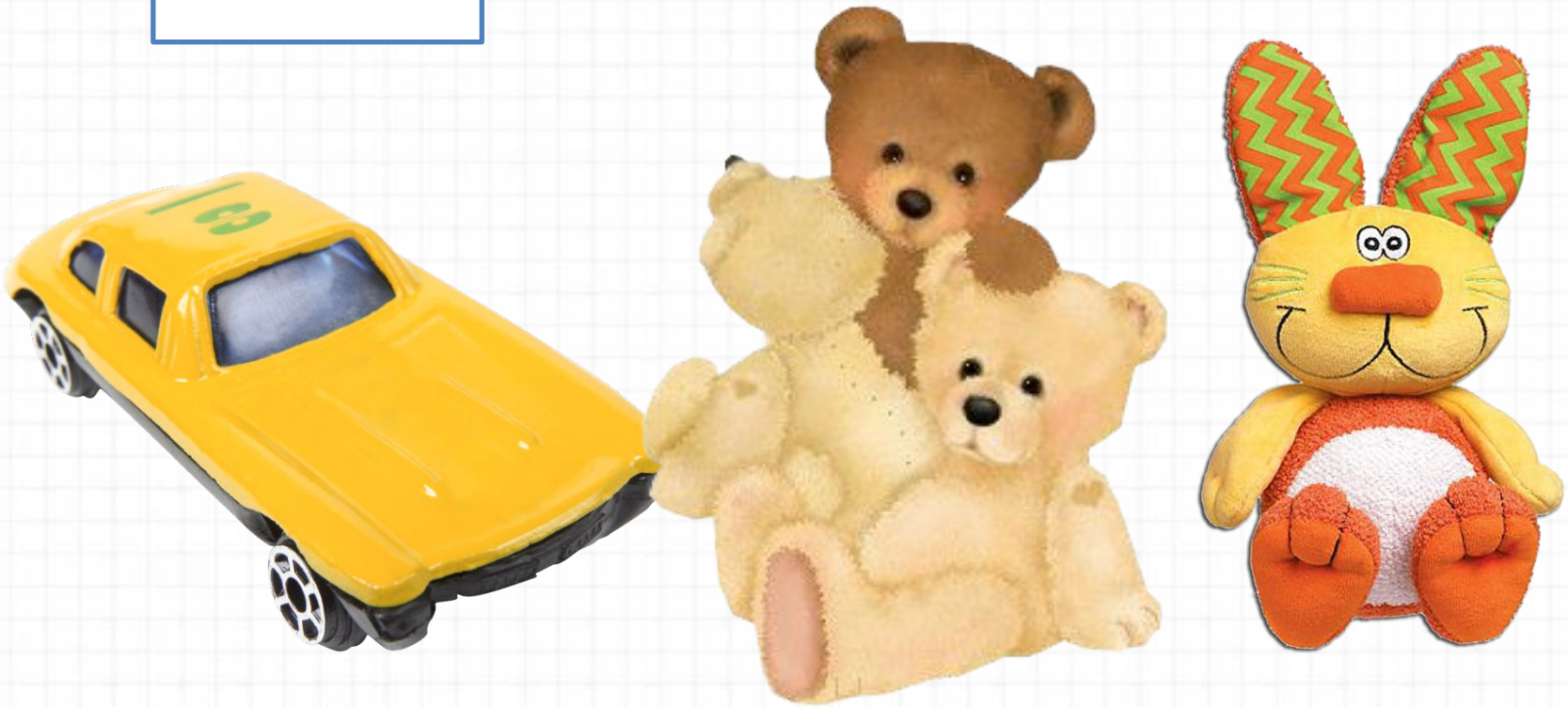

Засели домики(устно).

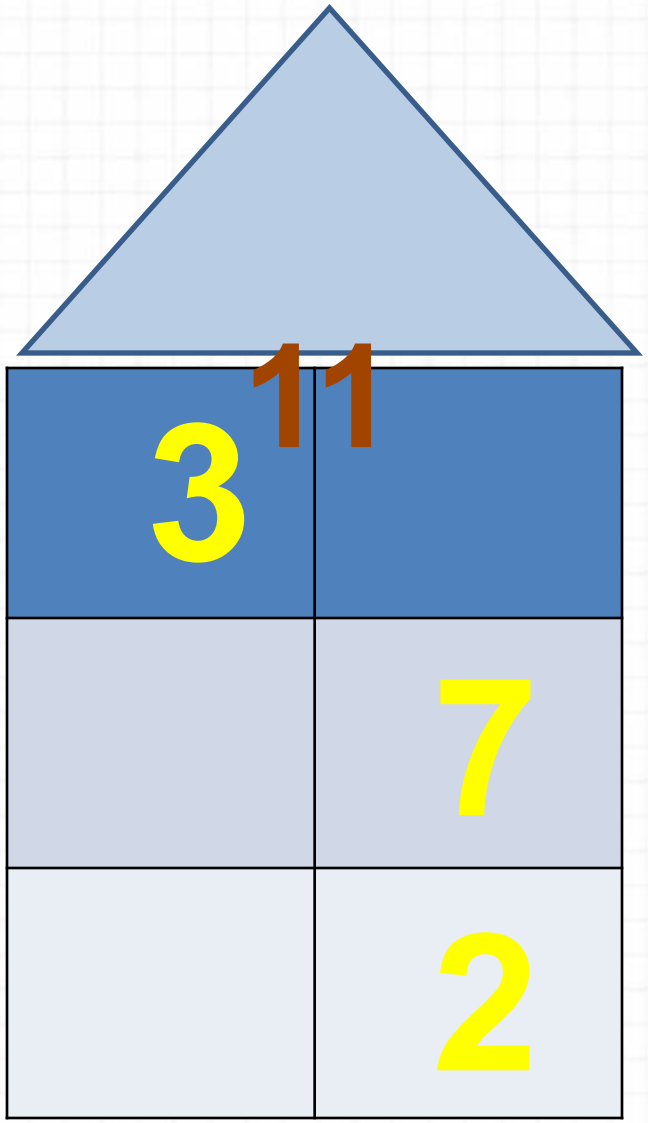

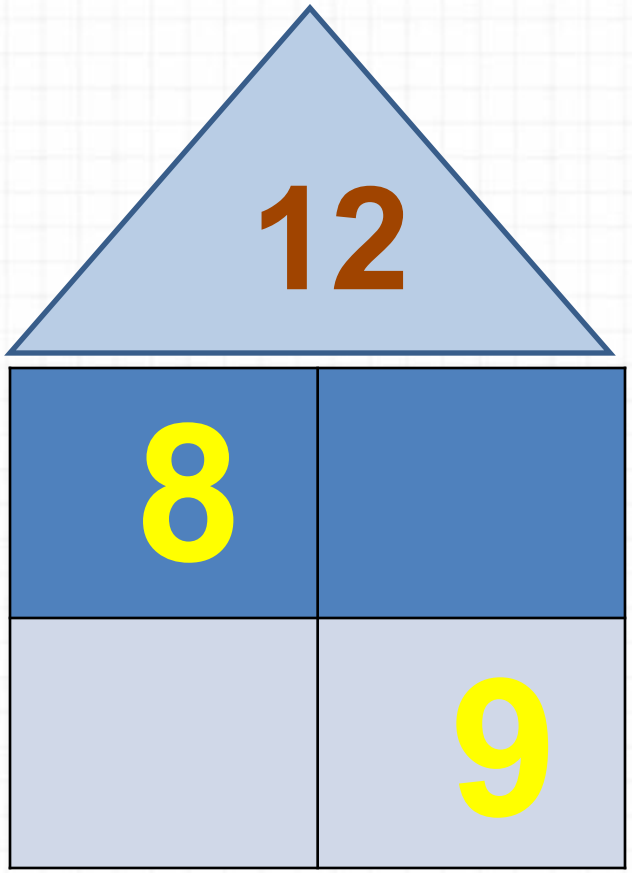

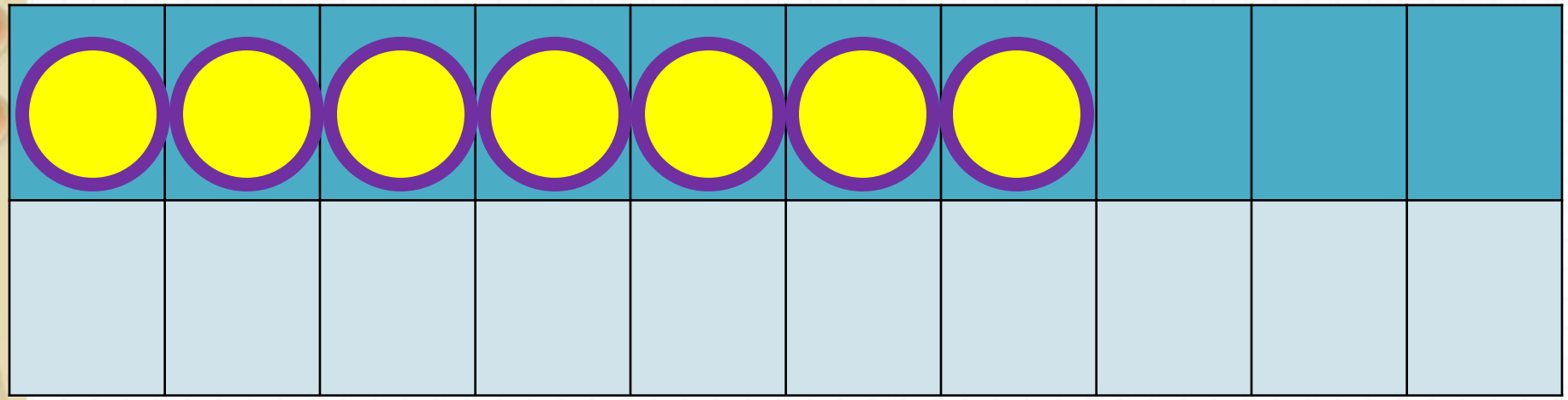

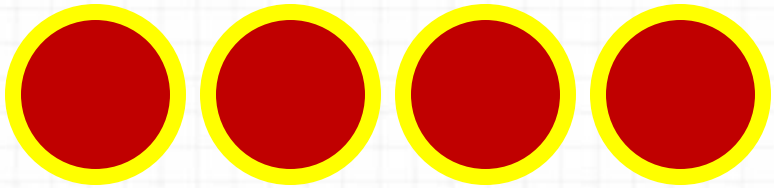

7 + 4

7 + 3 + 1

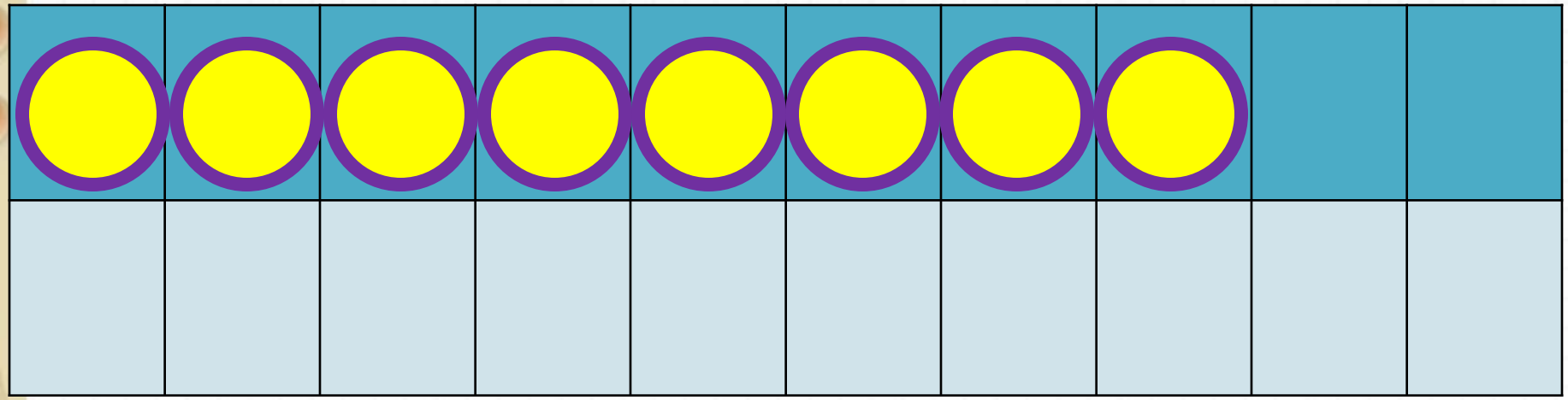

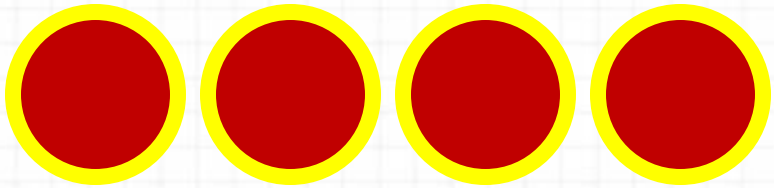

8 + 4

8 + 2 + 2

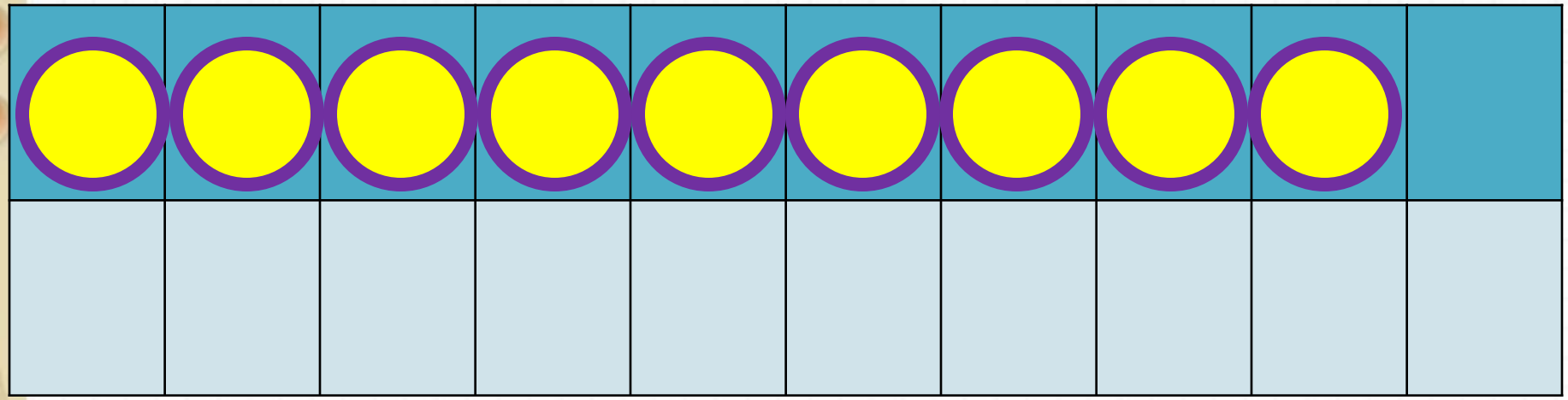

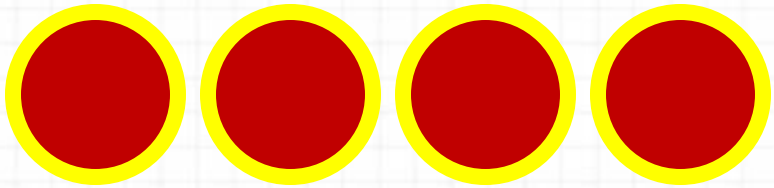

9 + 4

9 + 1 + 3

Запомни!

$7 + 4 = 11$

$8 + 4 = 12$

$9 + 4 = 13$

Какое число учимся сегодня прибавлять? Выучи наизусть!

Открой учебник на стр. 67.

Вверху страницы объясни, как прибавить к числу 4. Заучи выражения в рамке наизусть.

Стр. 76 № 2,3,4,5 – выполни в тетрадь.

Стр 76 № 6,7 - устно.

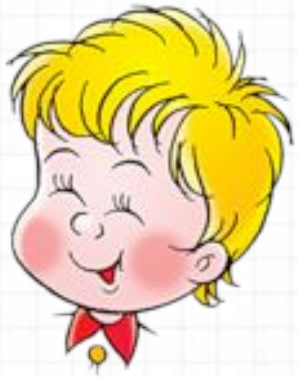

Найдите примеры с ответом 12. Нажмите на прямоугольник.

9 + 3 =

9 + 4 =

8 + 4 =

10 + 2 =

10 - 2

9 + 2 =

5 + 5 =

10 + 7 =

14 -2 =

Работа в тетради

стр. 35

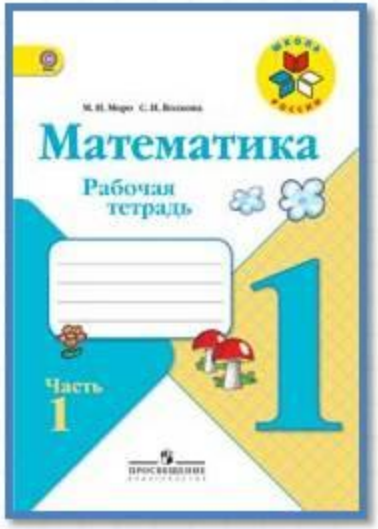

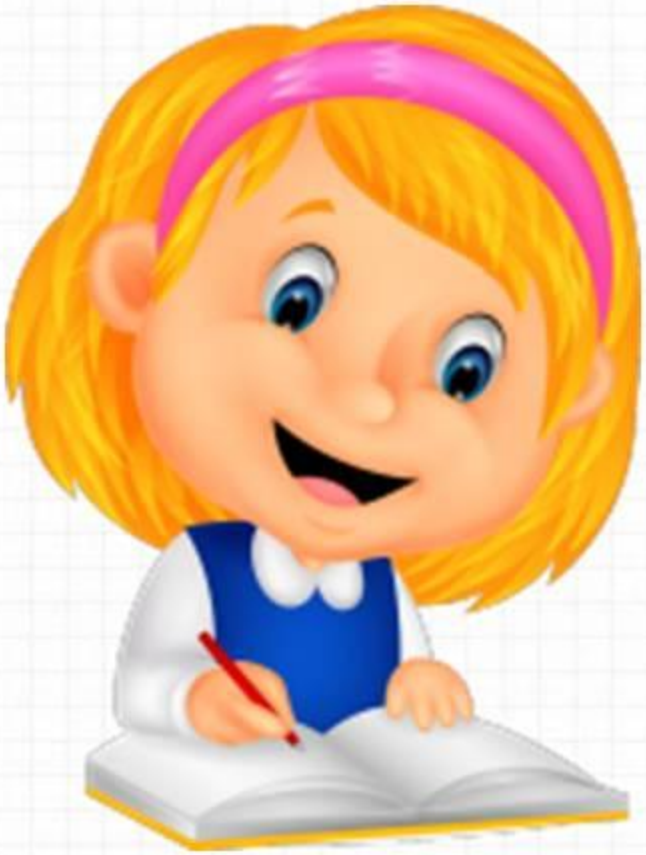

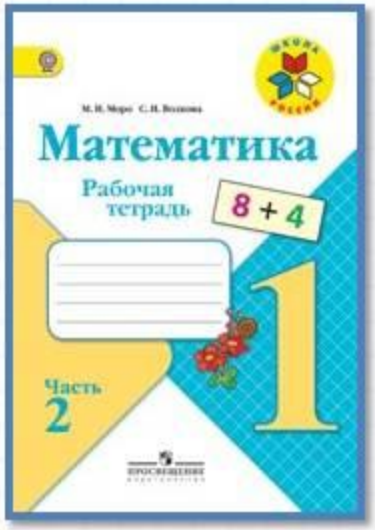

В первой клетке сидят 4 цыплёнка и 2 кролика, а во второй 5 цыплят. Где больше глаз и на сколько?(устно)

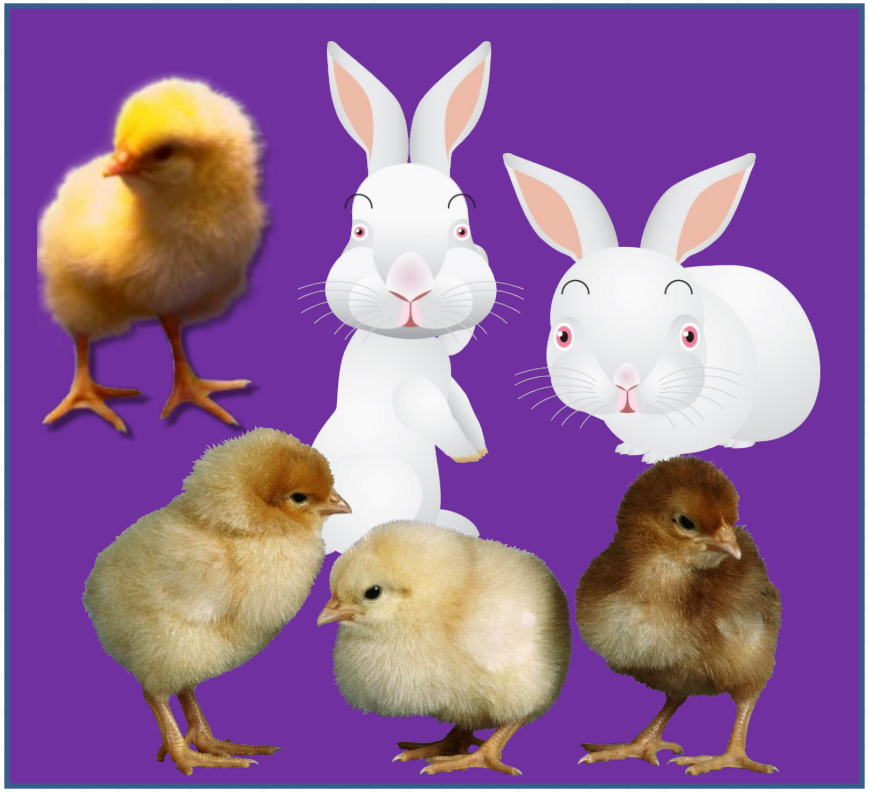

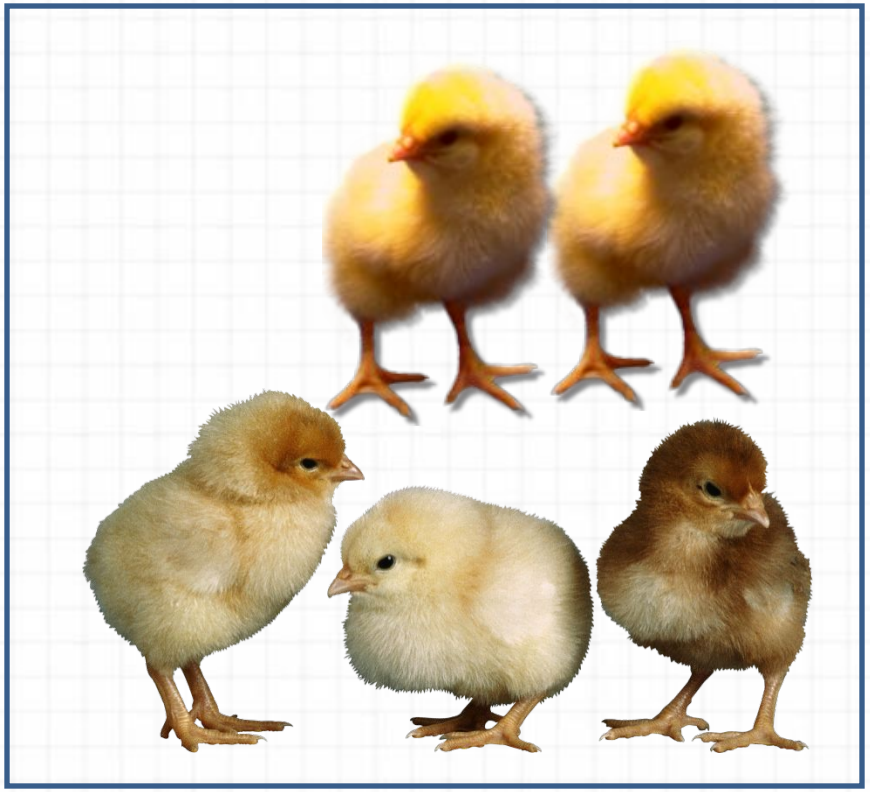

Каким этажом сверху будет пятый этаж десятиэтажного дома?

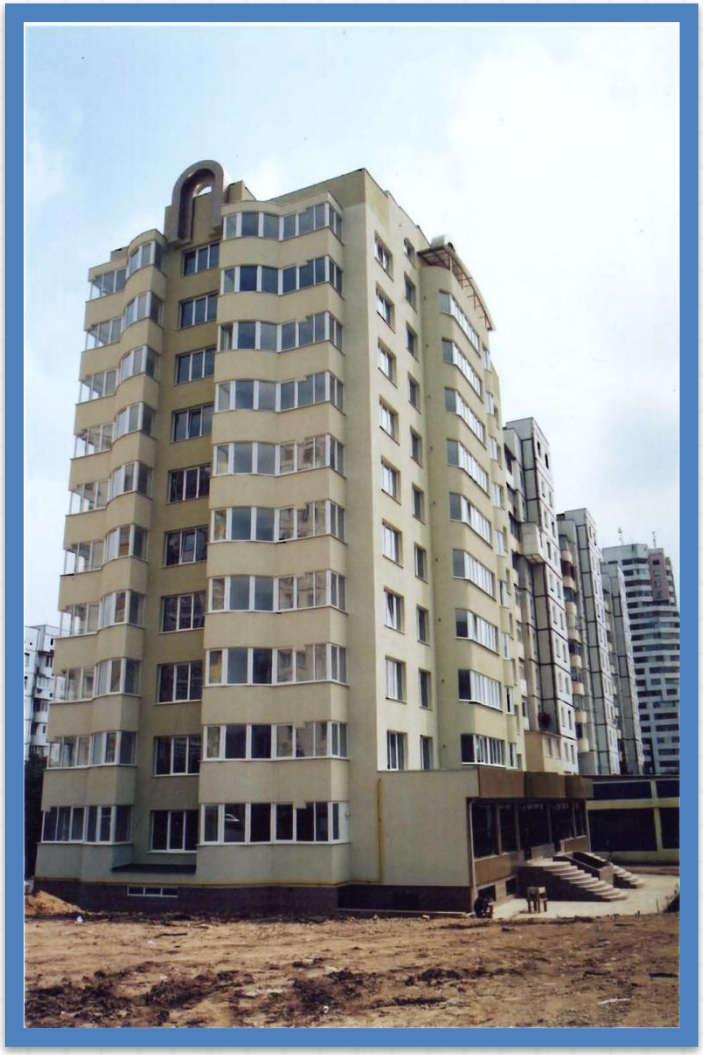

Рефлексия

Какие примеры мы решали сегодня на уроке?

Почему они записаны в красной рамочке?

Кто смог их запомнить?

Оцените свою работу на уроке.

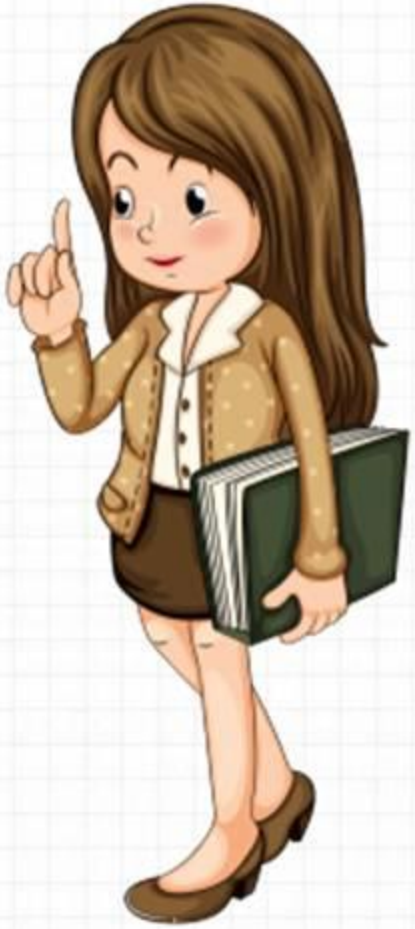

Поставь себе оценку в тетради.