Тренажер-раскраска по математике

«Скобки. Порядок выполнения действий.»

Лиса и журавль

2 класс

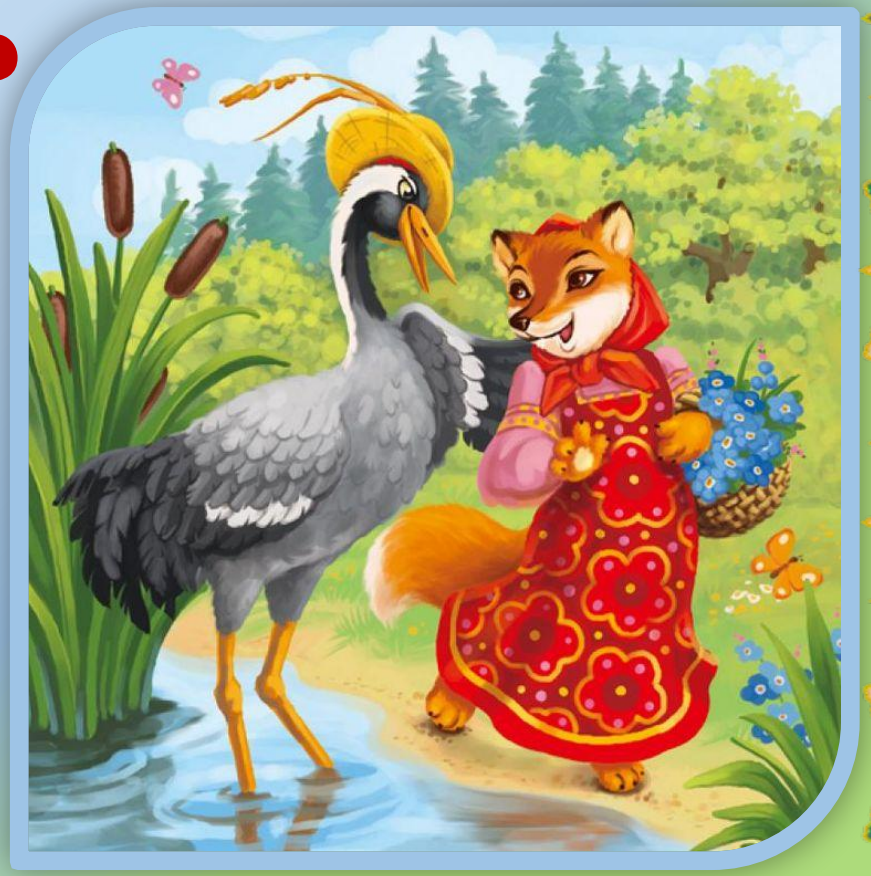

Дорогие ребята!

Сегодня вы будете выполнять необычное задание. Вы не только повторите порядок выполнения действий в примерах со скобками, но и увидите как оживает картинка.

Для этого нужно нажать на правильный ответ.

Начать

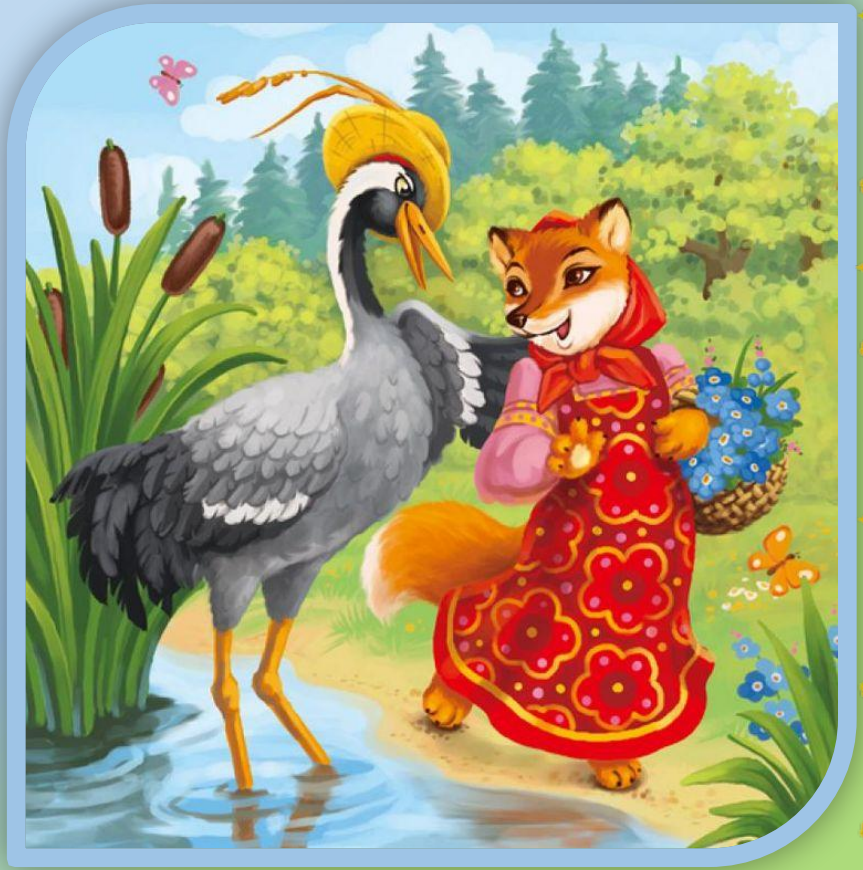

ЖЕЛАЮ

Сумму чисел 5 и 7 уменьшить на 2

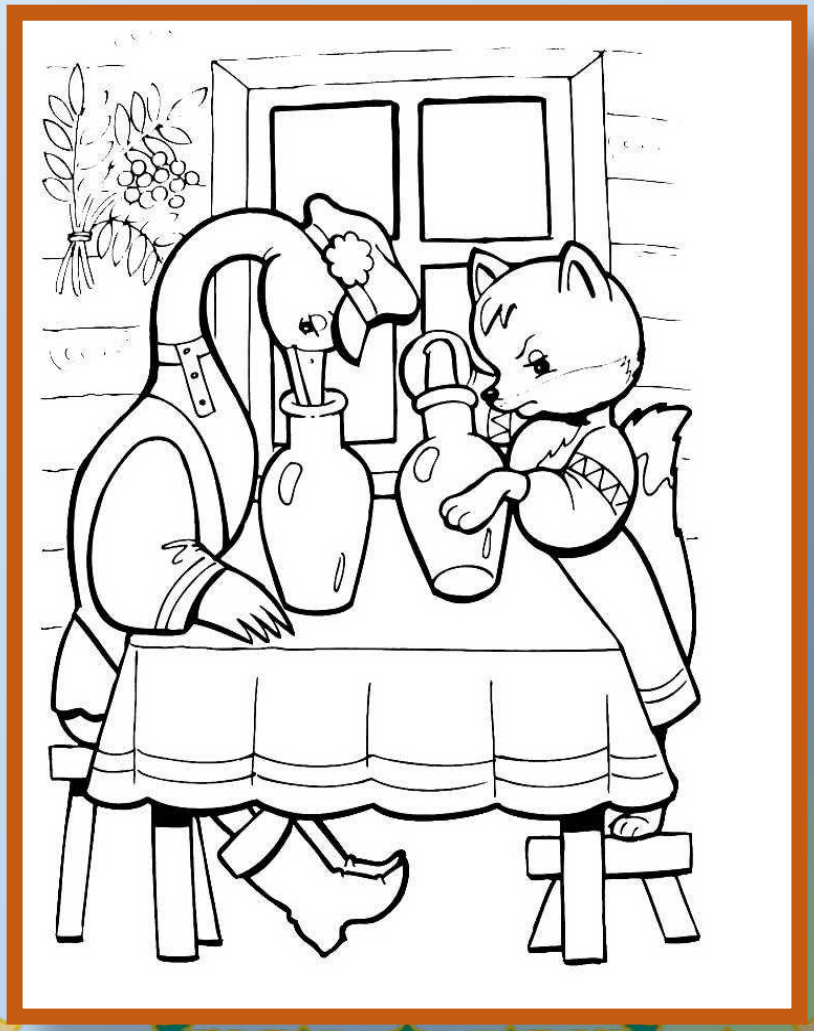

10

11

12

13

14

15

К разности чисел 11 и 8 прибавить 10

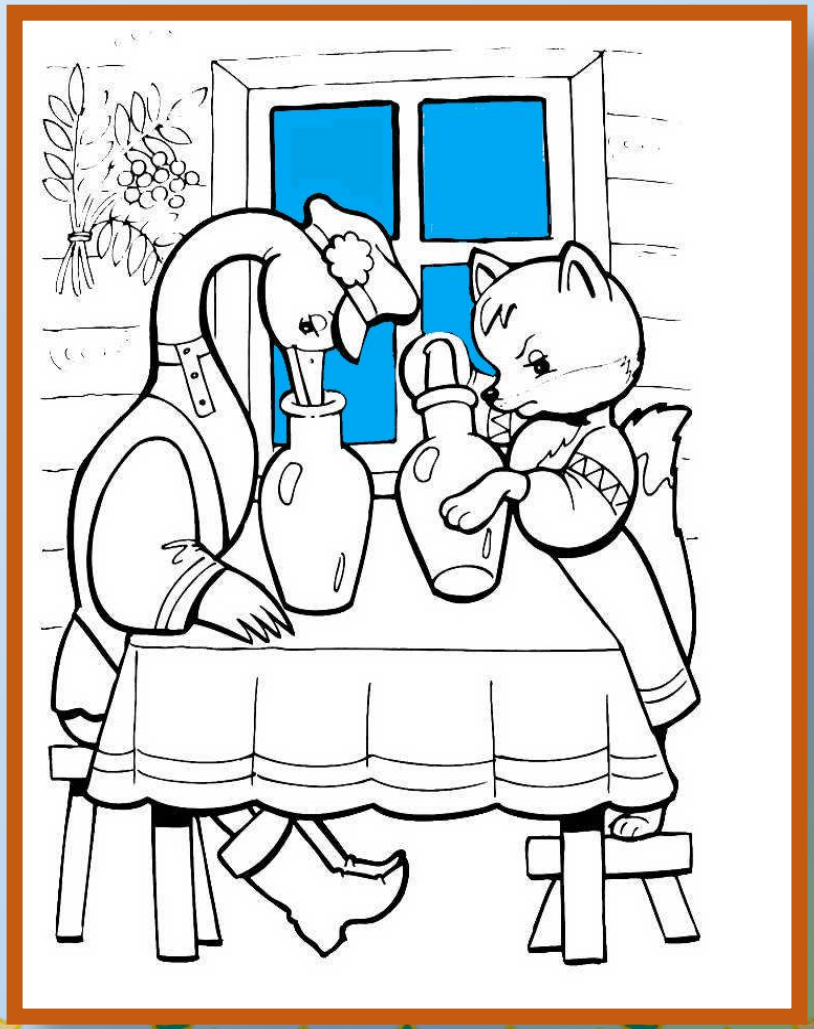

10

11

12

13

14

15

К 6 прибавить разность чисел 15 и 7

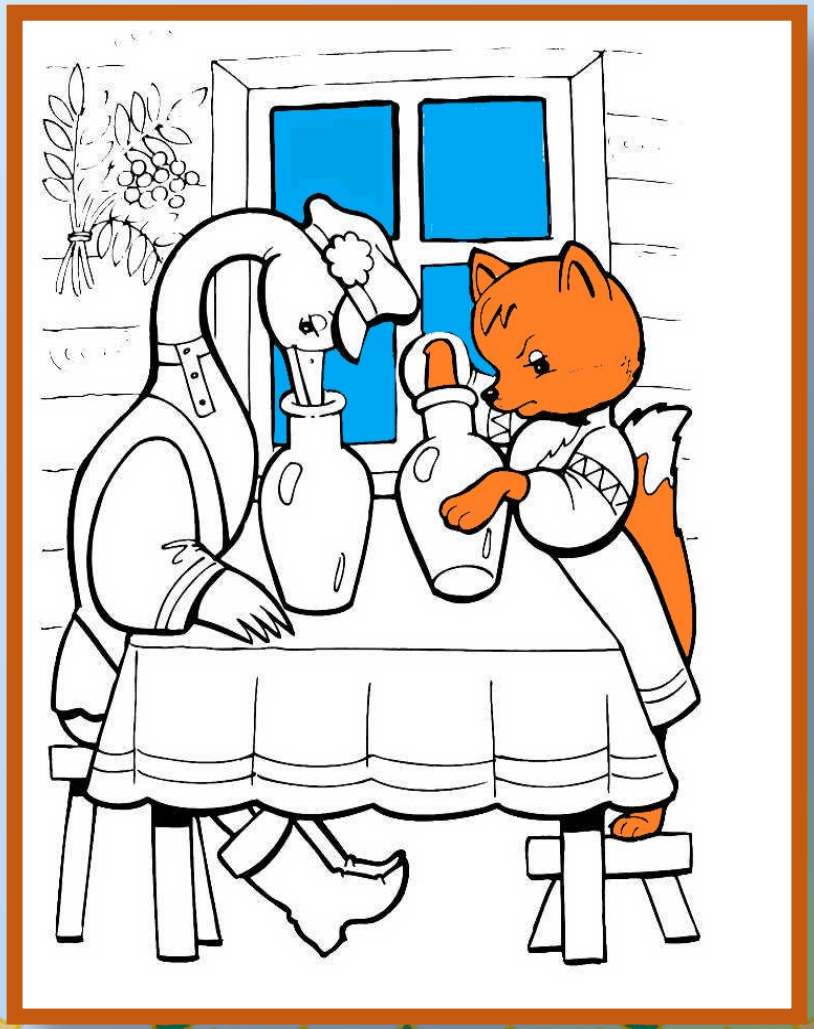

10

11

12

13

14

15

9 увеличить на разность чисел 12 и 8

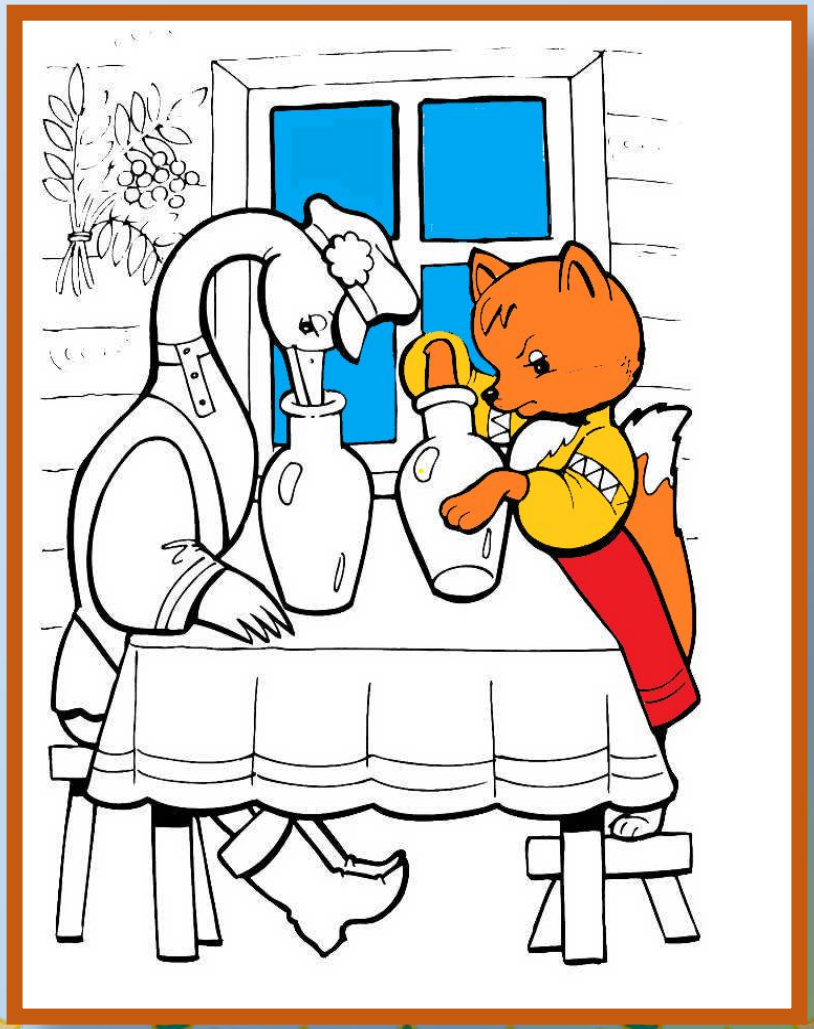

10

11

12

13

14

15

Из суммы чисел 9 и 6 вычесть 3

10

11

12

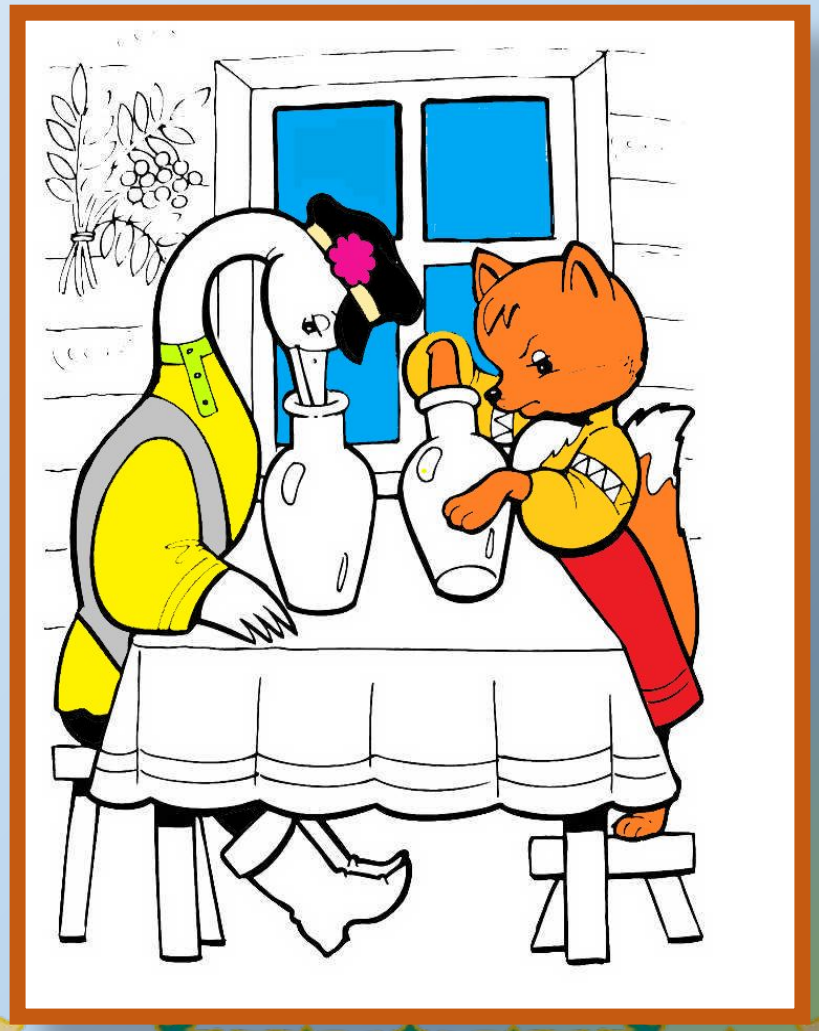

13

14

15

Разность чисел 15 и 8 увеличить на 6

10

11

12

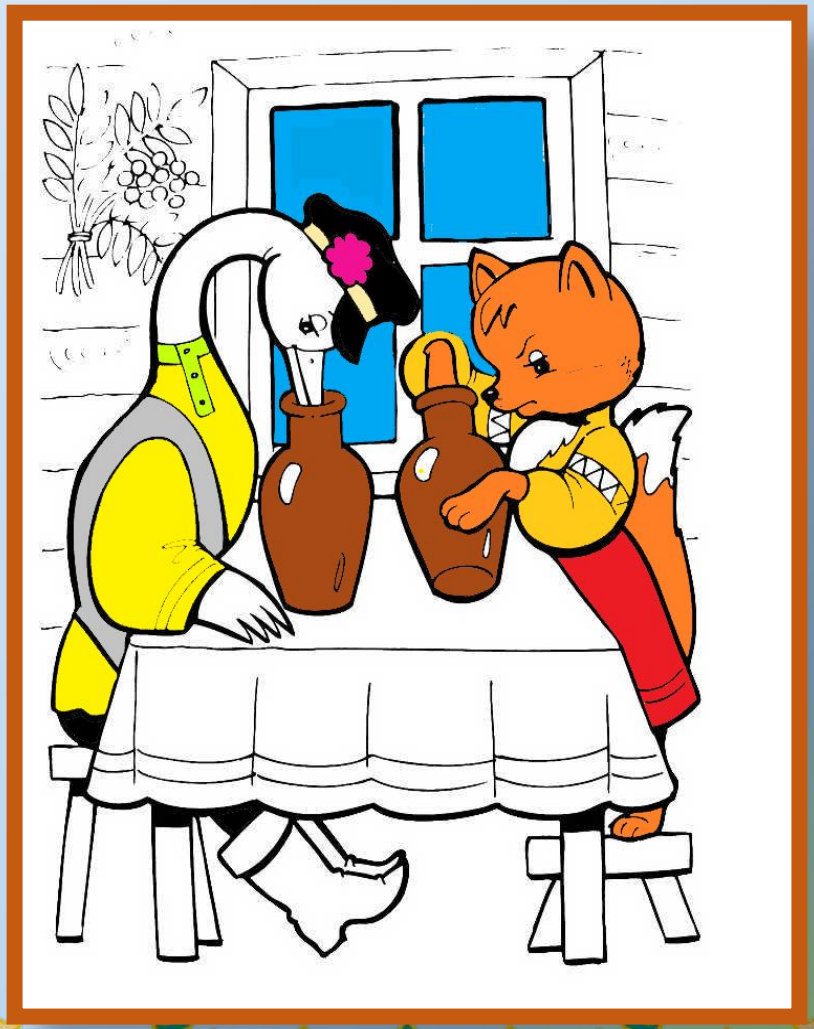

13

14

15

Из 18 вычесть разность чисел 13 и 9

10

11

12

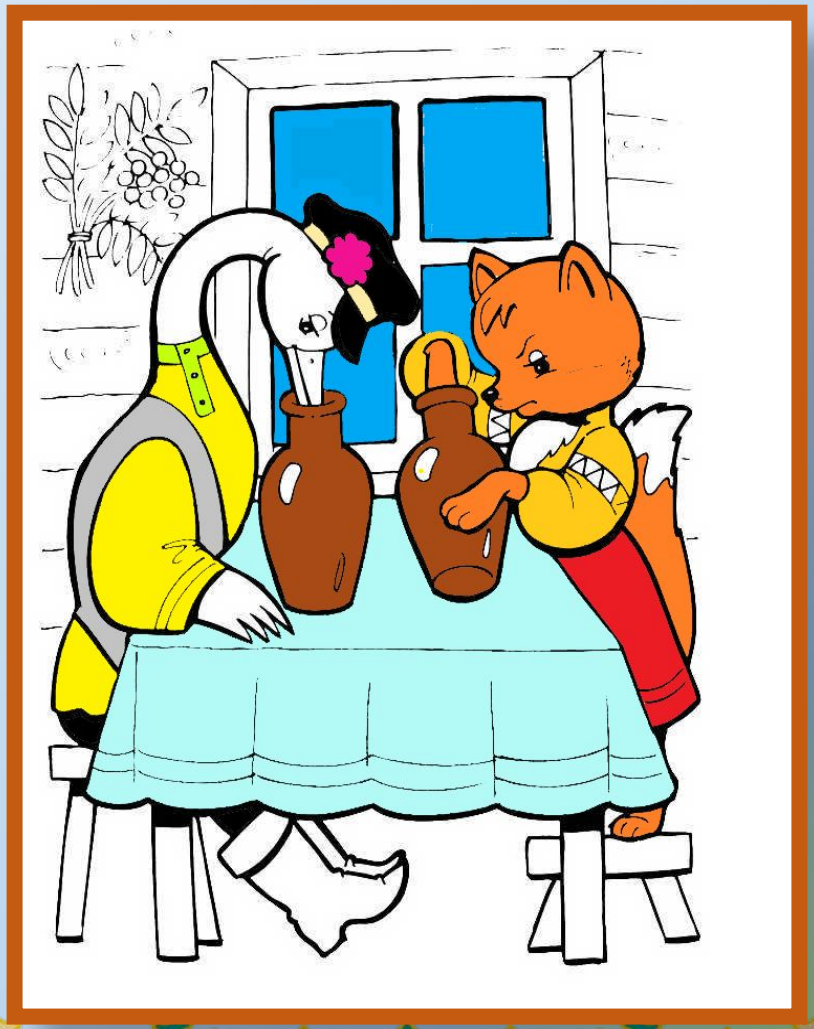

13

14

15

19 уменьшить на разность чисел 18 и 9

10

11

12

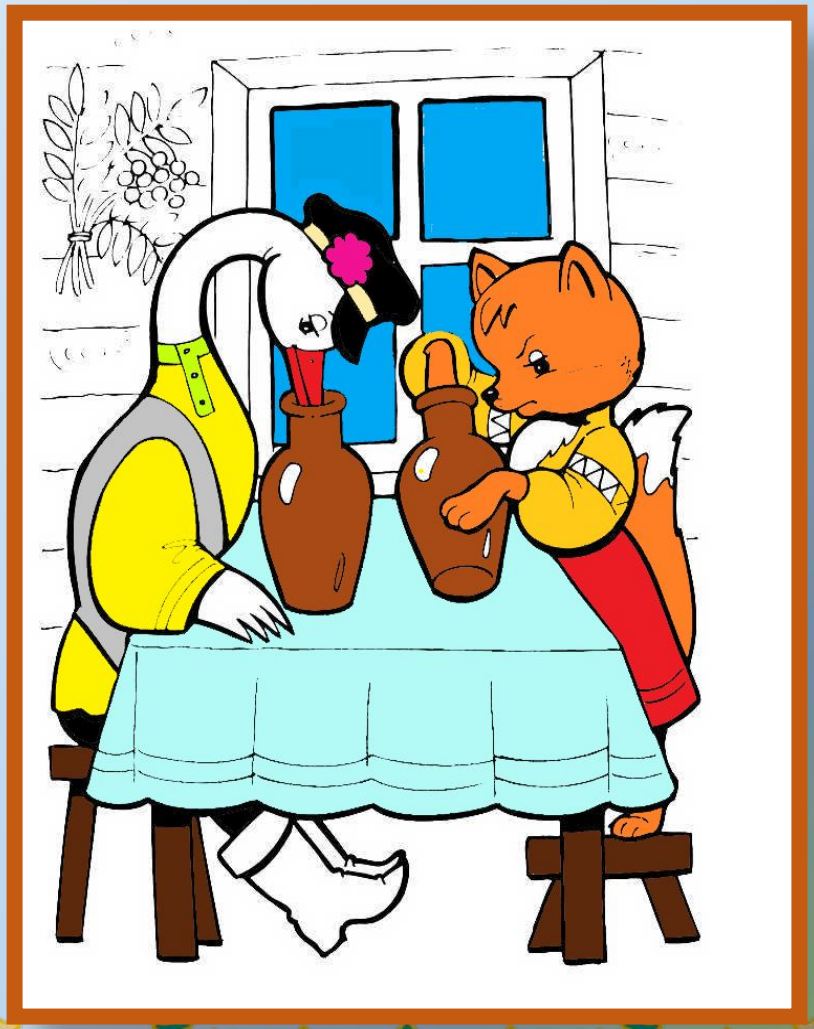

13

14

15

чисел 14 и 6,
второе слагаемое - разность чисел 13 и 9.
Найди сумму.

10

11

12

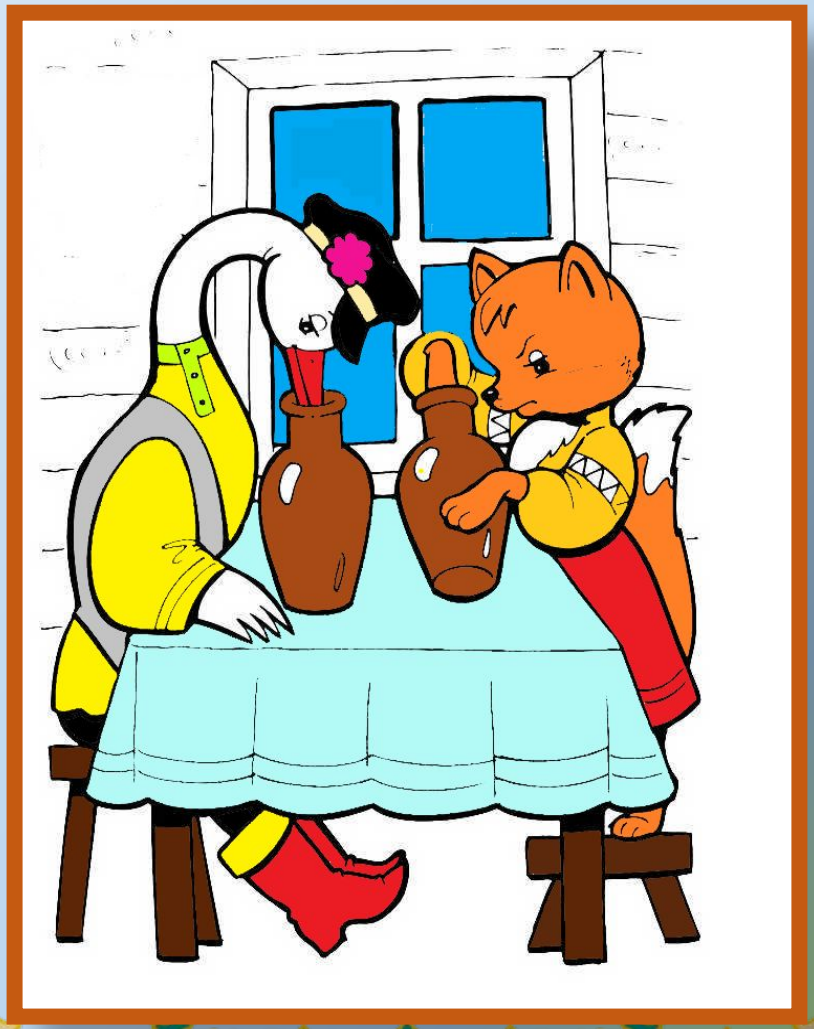

13

14

15

Молодцы!

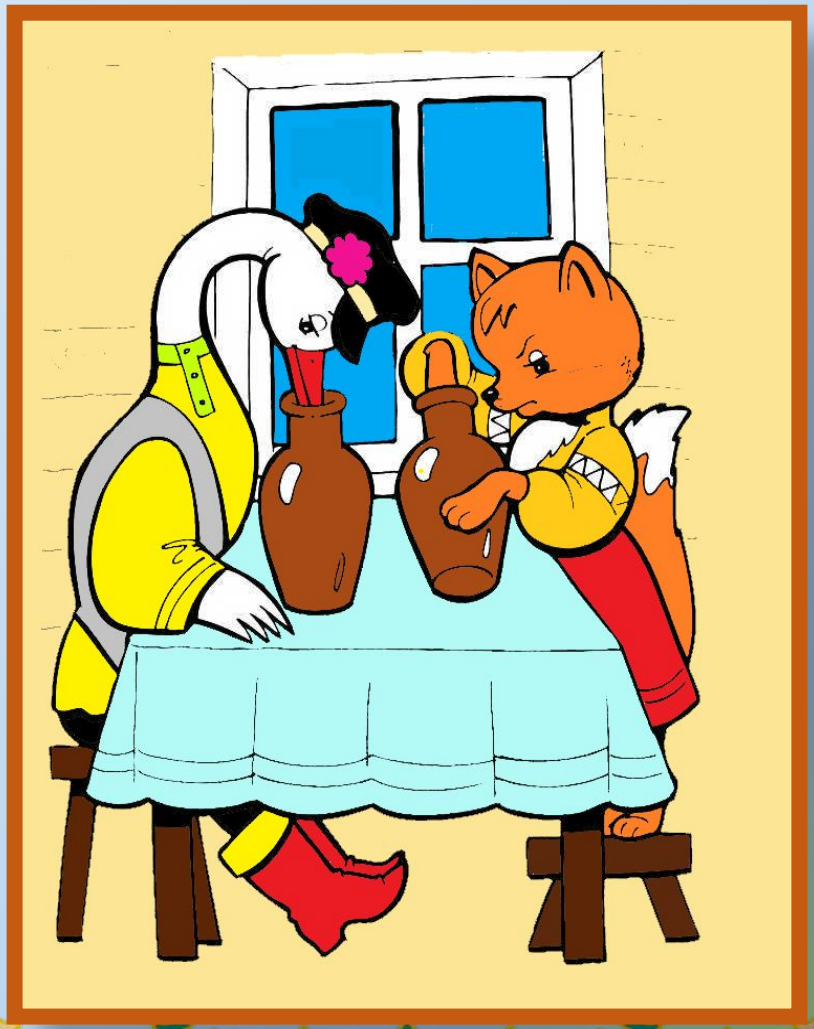

Рамка
https://avatars.mds.yandex.net/get-pdb/918543/ee2dca97-8b17-47cf-ad67-043587966046/s1200?webp=false
Иллюстрация
http://1.bp.blogspot.com/-_hlPjgxYV-I/U4IWU21z6SI/AAAAAAAADzs/JE3EnfJFD1E/s1600/lisa_i_zhuravl_1.jpg
Шаблон раскраски
https://2raskraski.ru/wp-content/uploads/Lisa-i-zhuravl-8.jpg

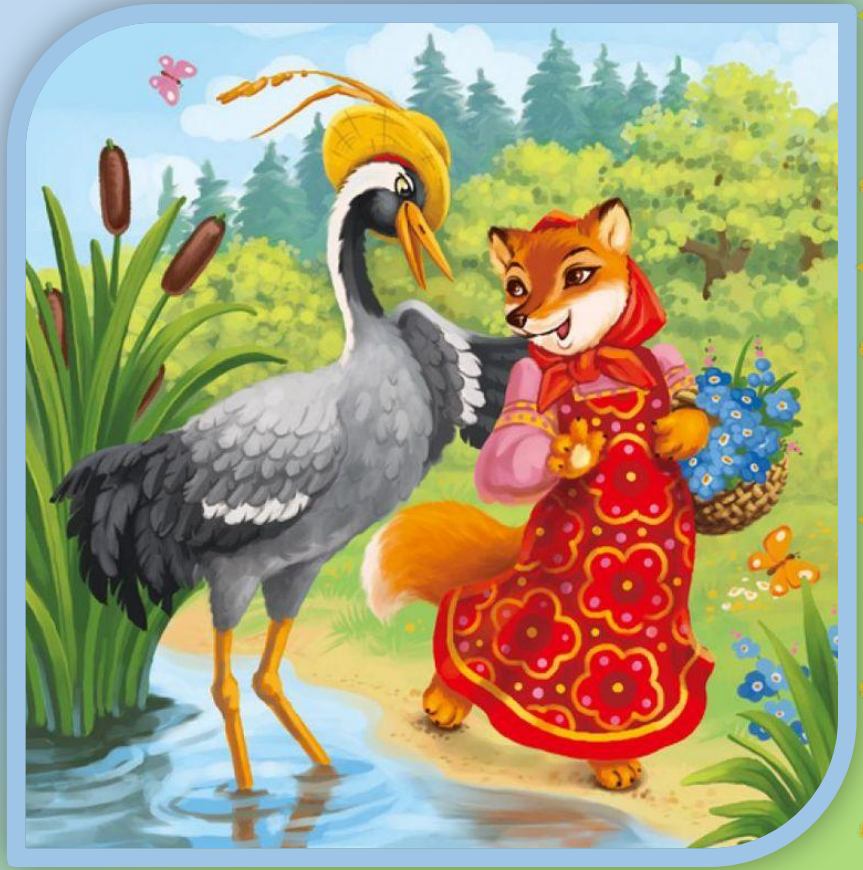