Первый признак равенства треугольников

Геометрия 7 класс

Цель урока

- Сформулировать и доказать первый признак равенства треугольников.
- Разъяснить смысл слов «теорема» и «доказательство теоремы».

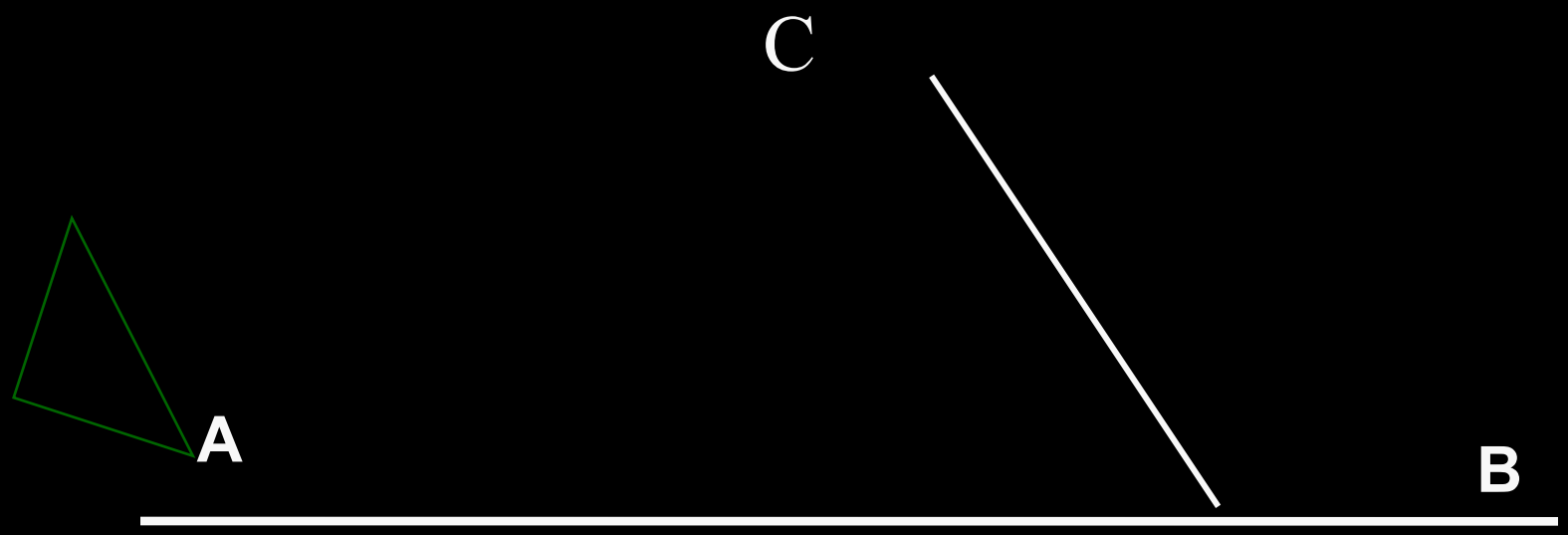

- Два угла называются **смежными**, если у них одна сторона общая, а две других образуют прямую линию. Сумма смежных углов равна 180˚.

< AOB – развернутый угол, < AOB = 180˚

OC – луч

< AOC и < COB – смежные углы.

- Два угла называются **вертикальными**, если они имеют общую вершину и стороны углов дополняют друг друга до прямой. Вертикальные углы равны.

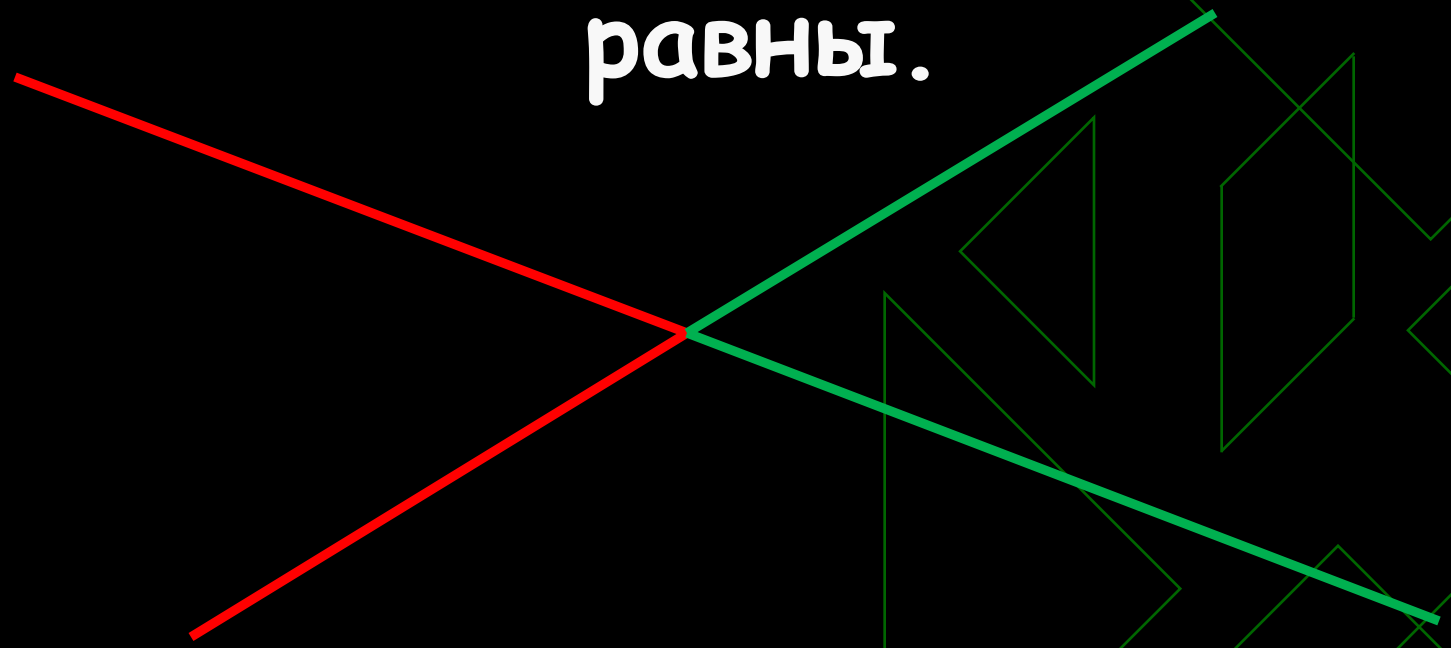

Угол АОД равен 45°. Чему равны остальные углы?

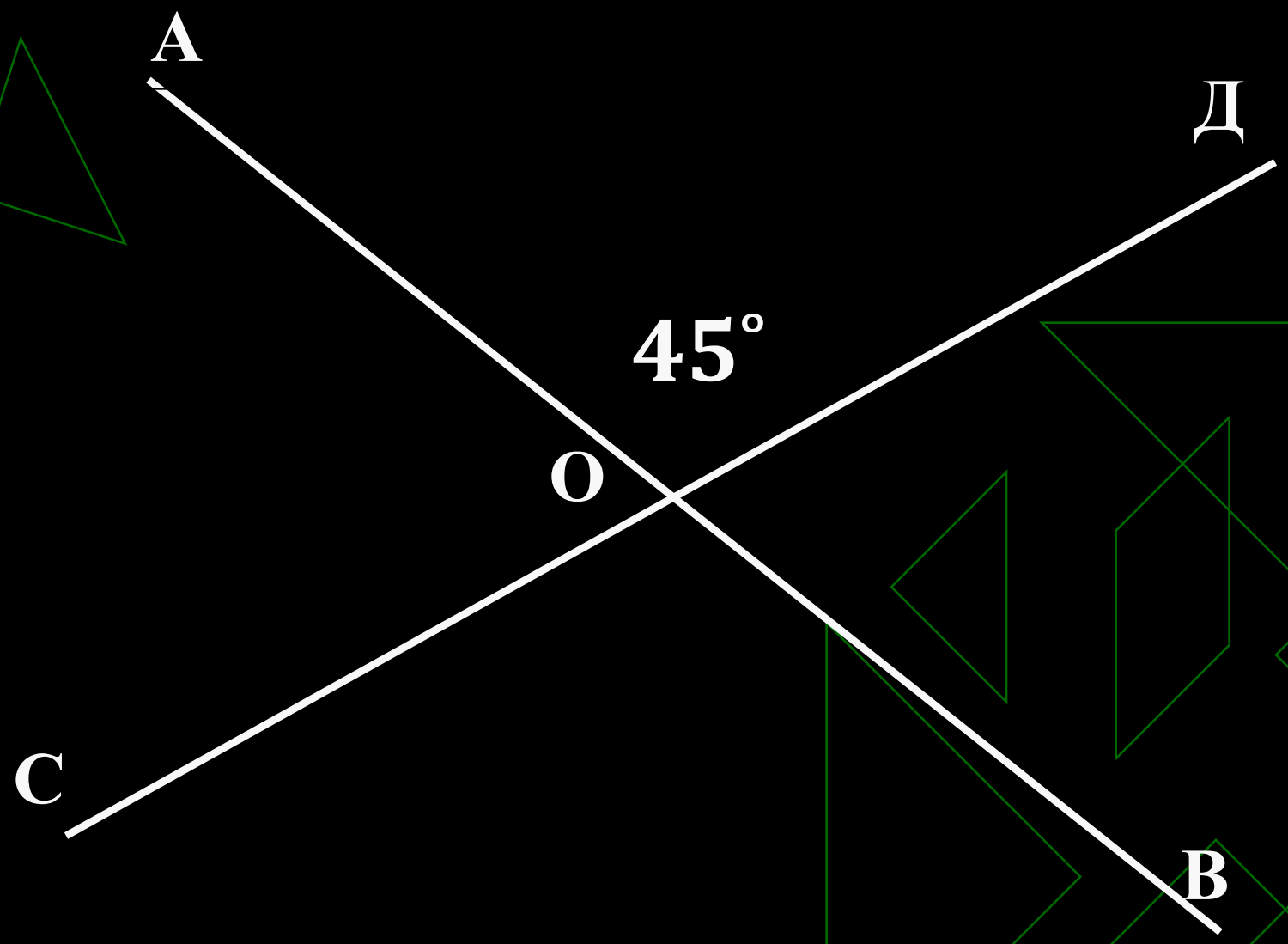

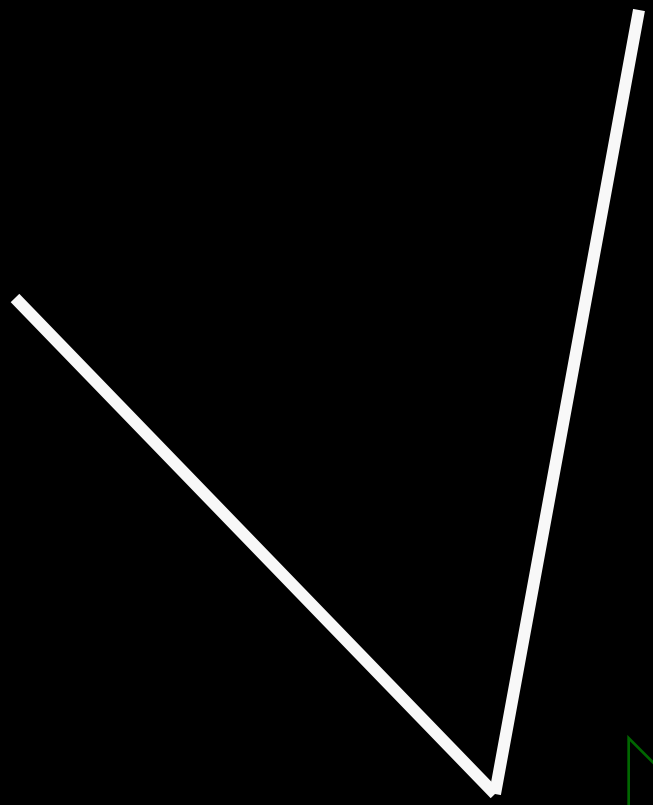

Какой угол называется острым

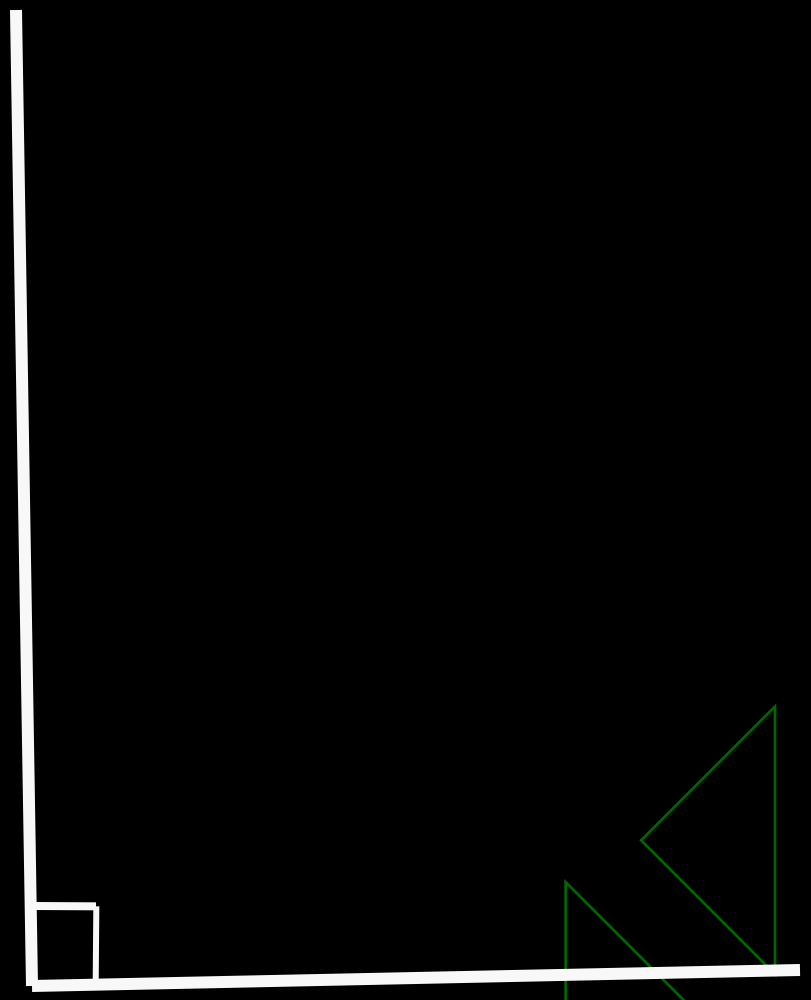

Какой угол называется прямым?

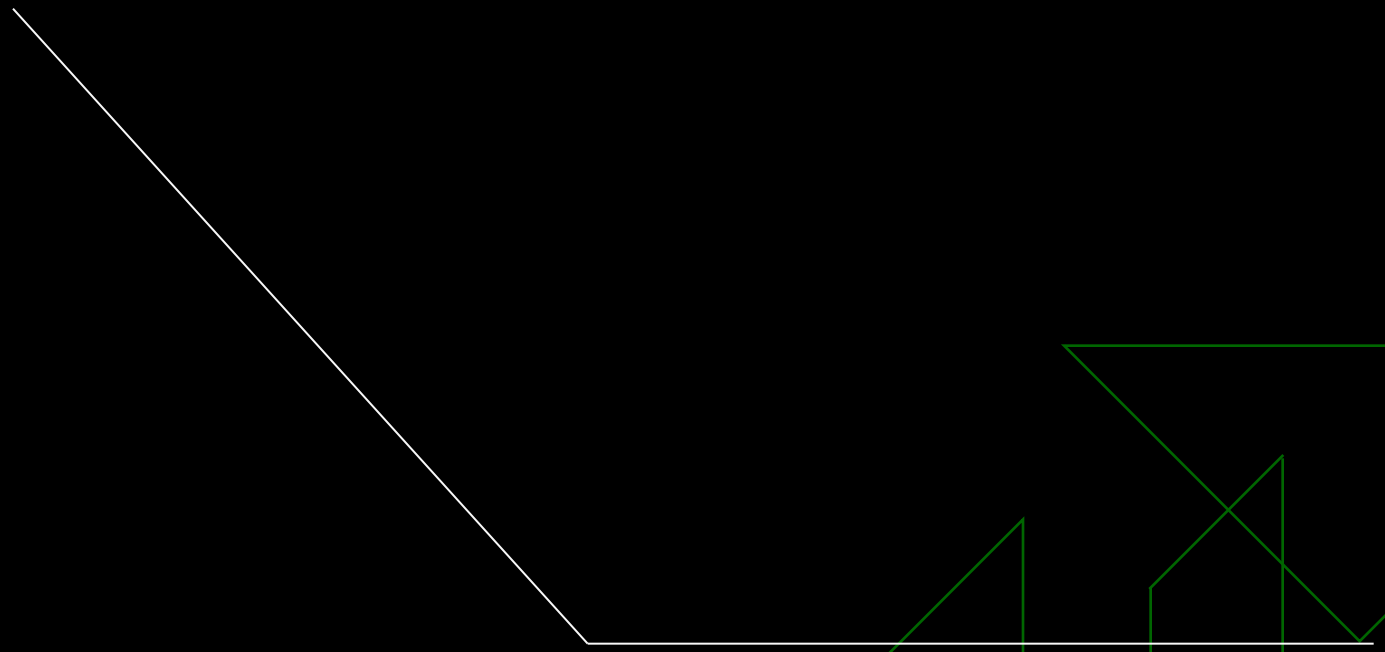

Какой угол называется тупым?

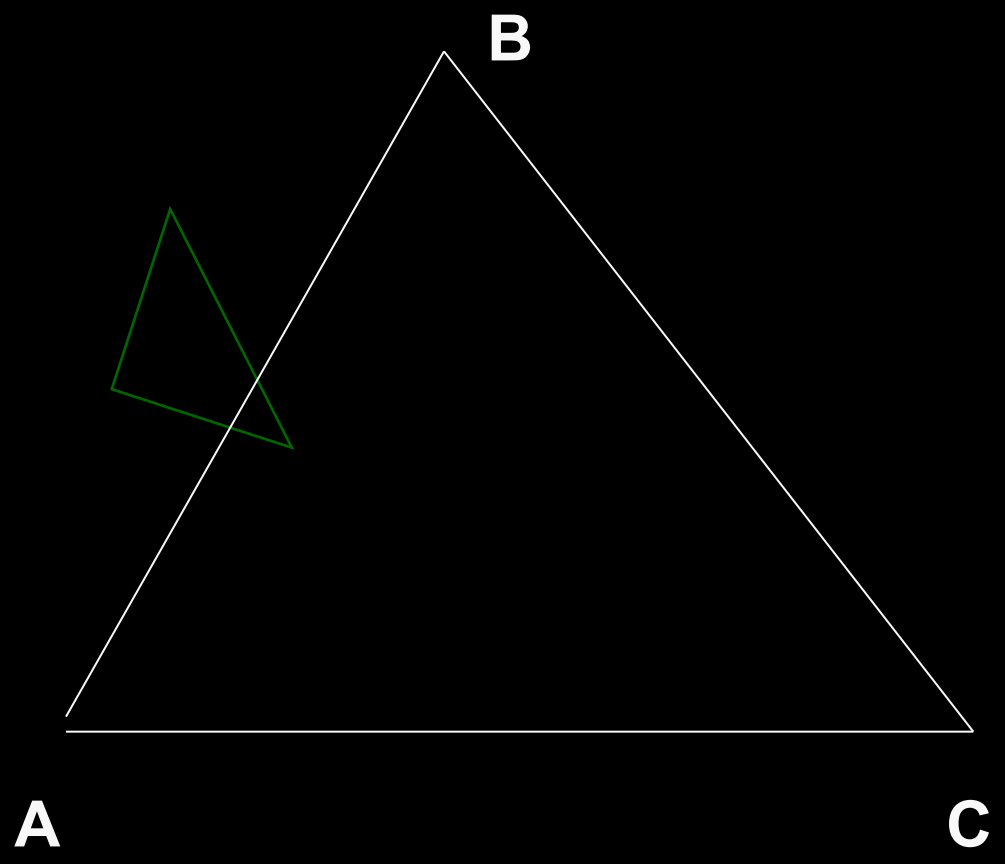

1 Дать определение треугольника

2 Назвать элементы треугольника

3 Какой угол лежить против стороны АВ?

4 Какая сторона лежит против угла ВАС

5 Сформулировать определение равных треугольников

Что такое теорема?

- Утверждение, справедливость которого устанавливается путем рассуждений, называется теоремой.

Доказательством теоремы

- Сами рассуждения называются….

Первый признак

- Если две стороны и угол между ними одного треугольника соответственно равен двум сторонам и углу между ними другого треугольника, то такие треугольники равны.

Даны два треугольника

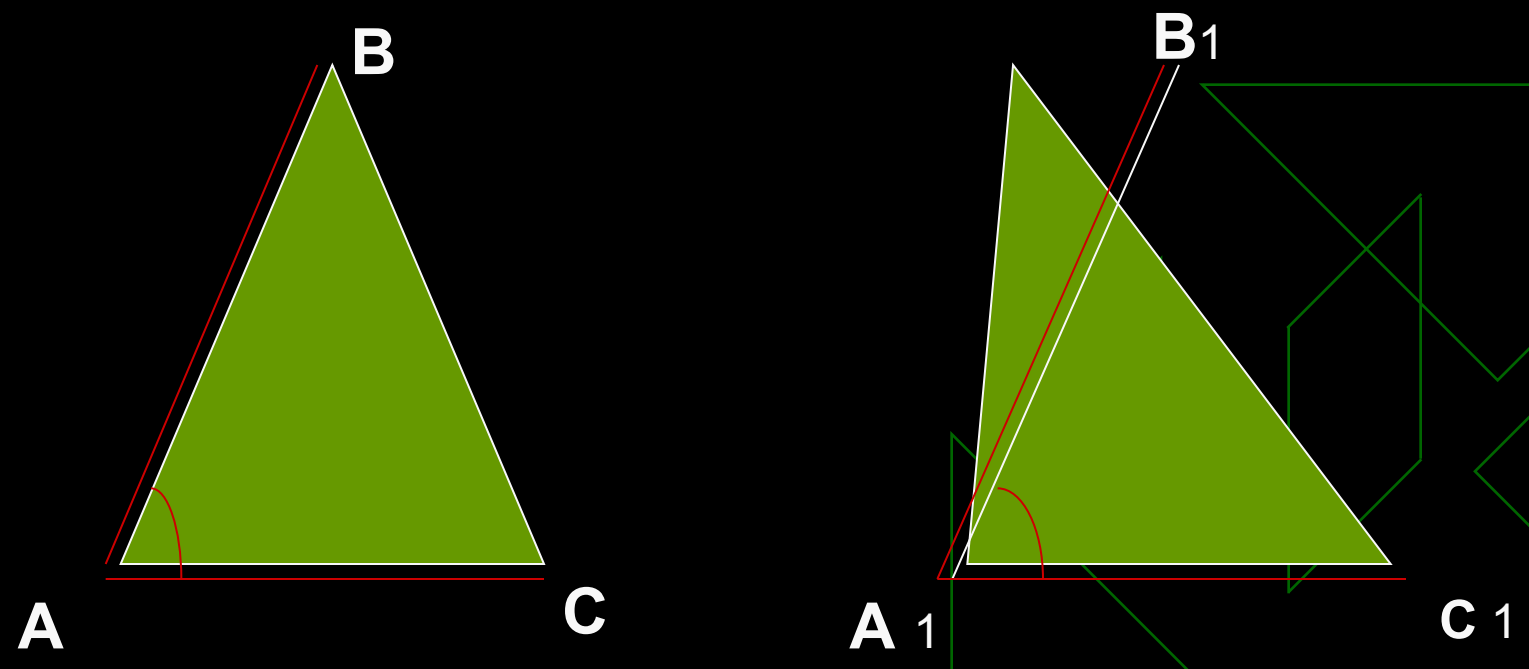

Доказать что они равны

Дано: треугольник ABC и треугольник **$A_1B_1C_1$** , угол A равен углу A_1, сторона $AB = A_1B_1$, $AC = A_1C_1$

Доказать: что треугольник , ABC = $A_1B_1C_1$

Доказательство: рассмотрим треугольник ABC и треугольник $A_1B_1C_1$, у которых $AB = A_1B_1$, $AC = A_1C_1$ и углы A и A_1 равны. Нужно доказать, что треугольники равны.

Так как угол $A = A_1$, то треугольник ABC можно наложить на треугольник $A_1B_1C_1$ так, что вершина A совместится с вершиной A_1, а сторона AB и AC наложится соответственно на лучи A_1B_1 и A_1C_1. Поскольку $AB = A_1B_1$, $AC = A_1C_1$, то сторона AB совместится со стороной A_1B_1, а сторона AC - со стороной A_1C_1, в точности совместятся точки B и B_1, C и C_1. Следовательно, совместятся стороны BC и B_1C_1. Итак, треугольники ABC и $A_1B_1C_1$ полностью совместятся, значит они равны. Теорема доказана.

Закрепление

- Повторите формулировку и доказательство теоремы.
- Работа в парах. Расскажите друг другу и оцените свои знания.

СПАСИБО ЗА

ВНИМАНИЕ!