Нейронные сети
Введение

Корлякова М.О.

2019

Физиологический нейрон

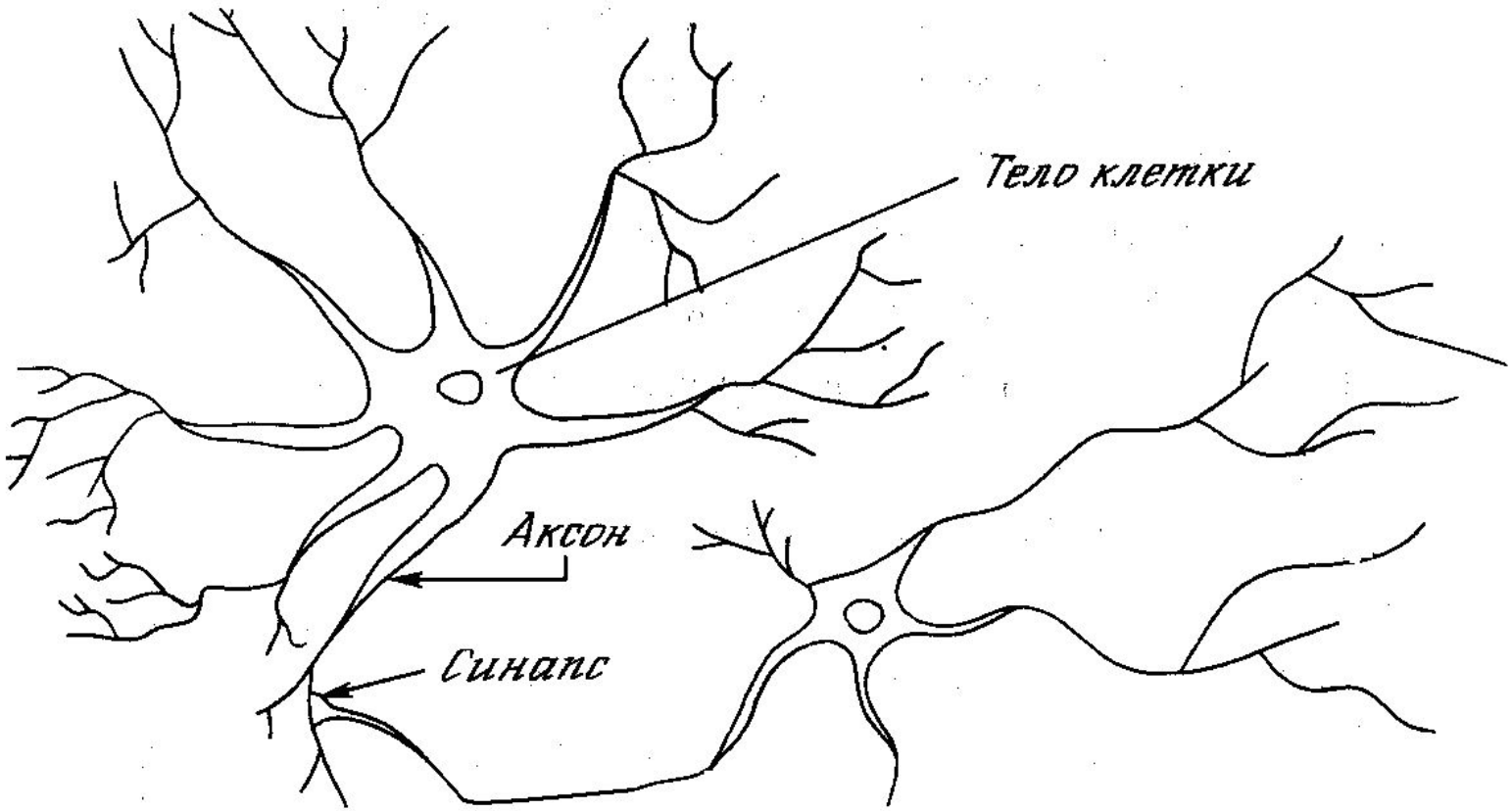

Блочная диаграмма нервной системы

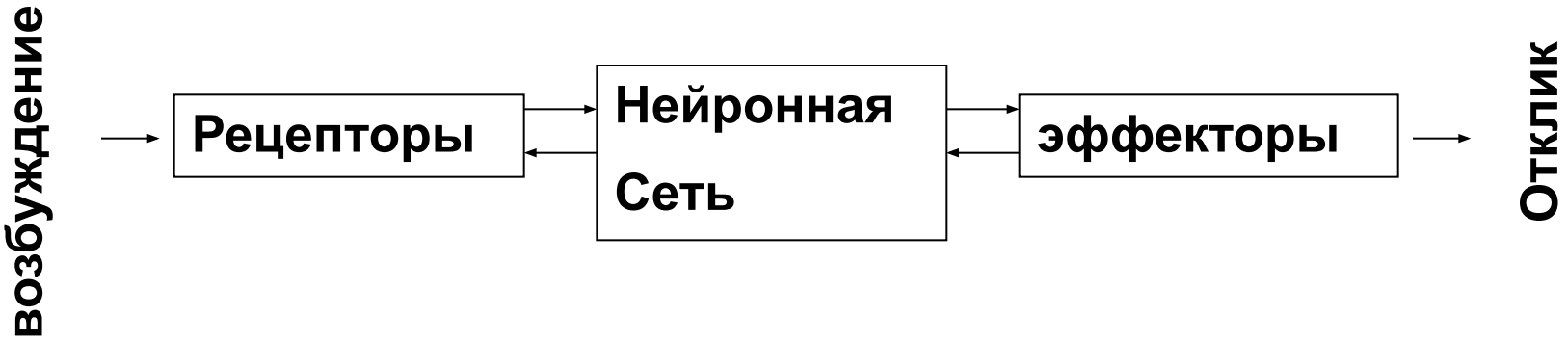

- 1942 – Мак-Каллок – Питц
- 1948 – Н.Винер – «Кибернетика»
- 1949 – Хебб
- 1949 – Аттли - обученная нейросеть
- 1960 – алгоритм обучения по наименьшим квадратам (Least mean-square - LMS)
- 1960-1970 – Розенблат – обучение перцептрона
- 1969 – Минский – Пайперт – фундаментальное ограничение линейных нейросетей.

- 1967 – Кован – сигмоидальная функция
- 1980 – Теория Адаптивного Резонанса – ART
- 1970-1980 – самоорганизация – Карты Кохонена
- 1980 – Гросберг – конкурентное обучение
- 1982 – Хопфилд – функция энергии для описания рекуррентных сетей
- 1986 – Алгоритм обратного распространения по ошибке

Нейроны

- Хебба
- Маккалока – Питца
- Сигмоидный
- Гросберга
- Радиальный
- WTA

Формальная модель нейрона

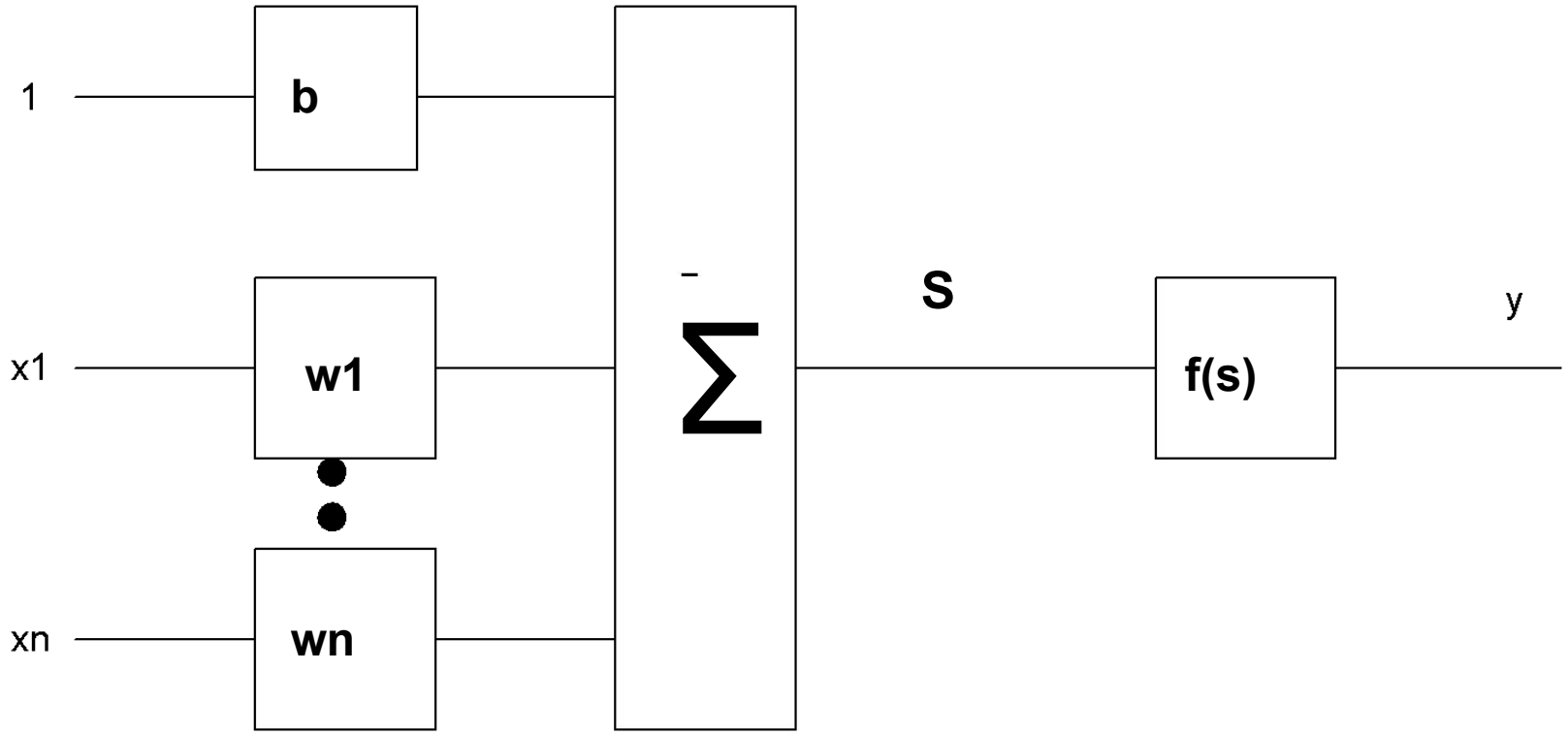

Формальная модель нейрона

$$y = f(S) = f\left(\sum_{i=1}^{n} w_i x_i + b\right)$$

Активационные функции

- Линейные.
- Нелинейные.

Модель нейрона Мак-Калока – Питца

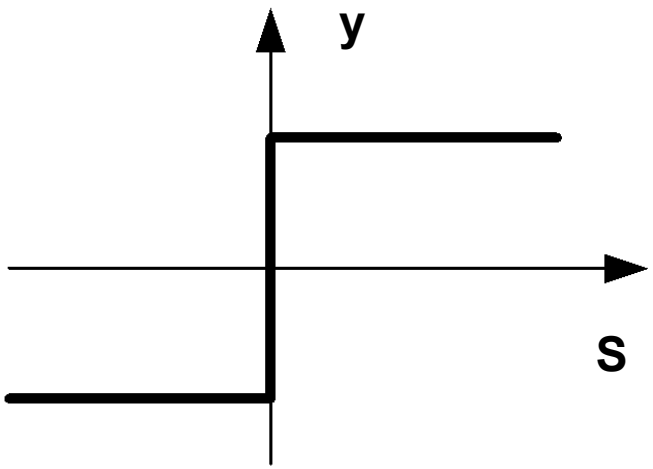

(-1,1)

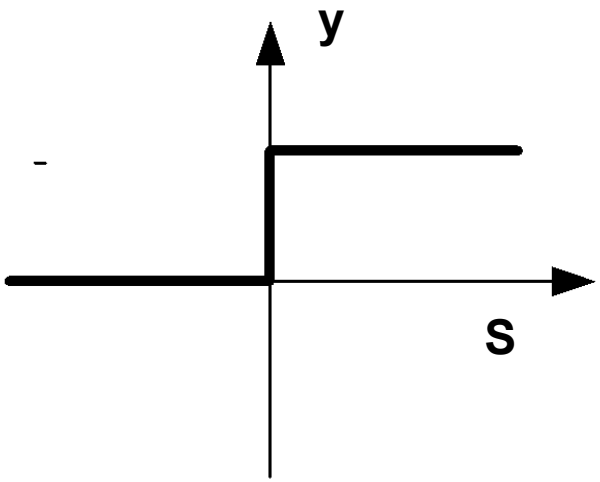

(0,1)

w1=0.1, q=0, k=0.1

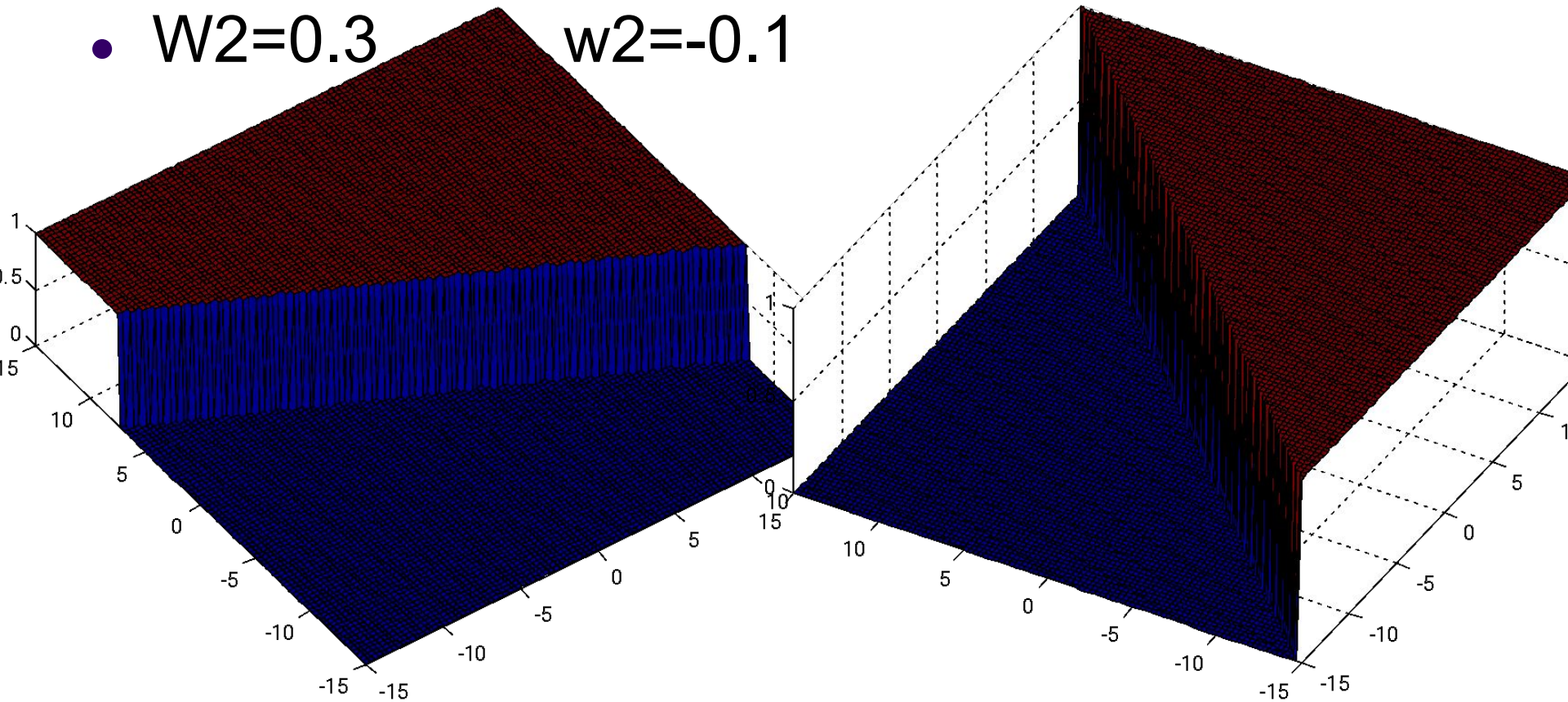

- S(i)=sum(X(:,i).*W);
- Если ((S(i)+q)*k)>=0 , y(i)=1, иначе y(i)=0
- W2=0.3 w2=-0.1

k=0.1, w1=0.1, w2=0.3

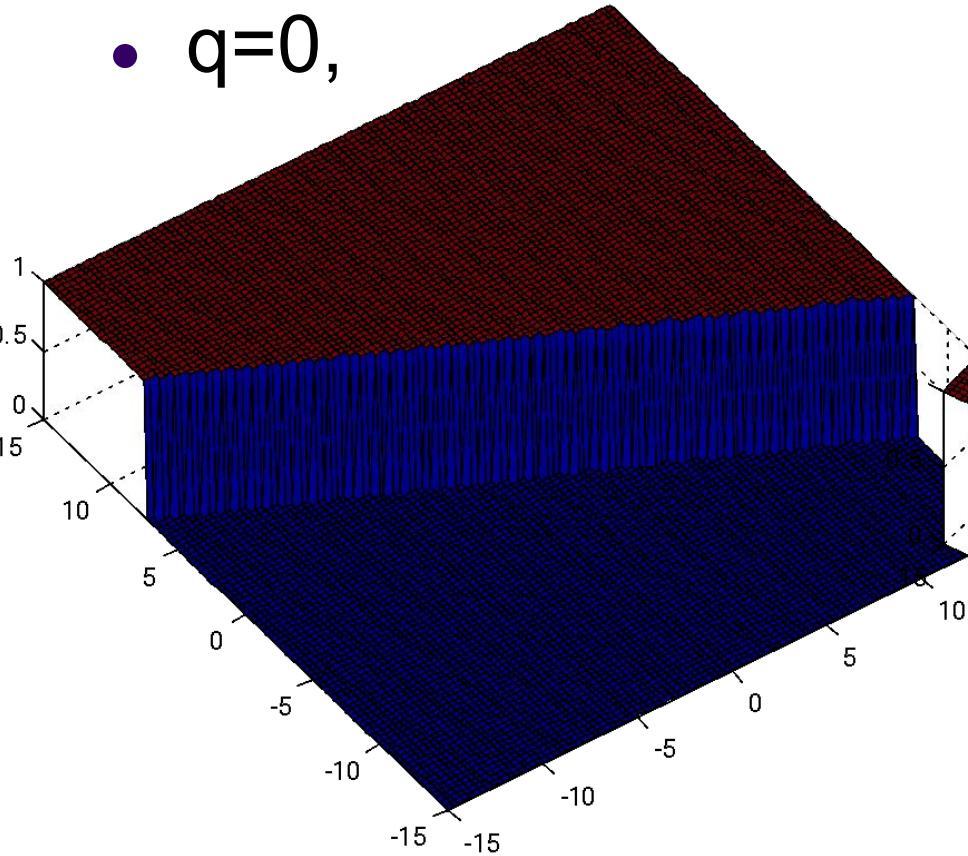

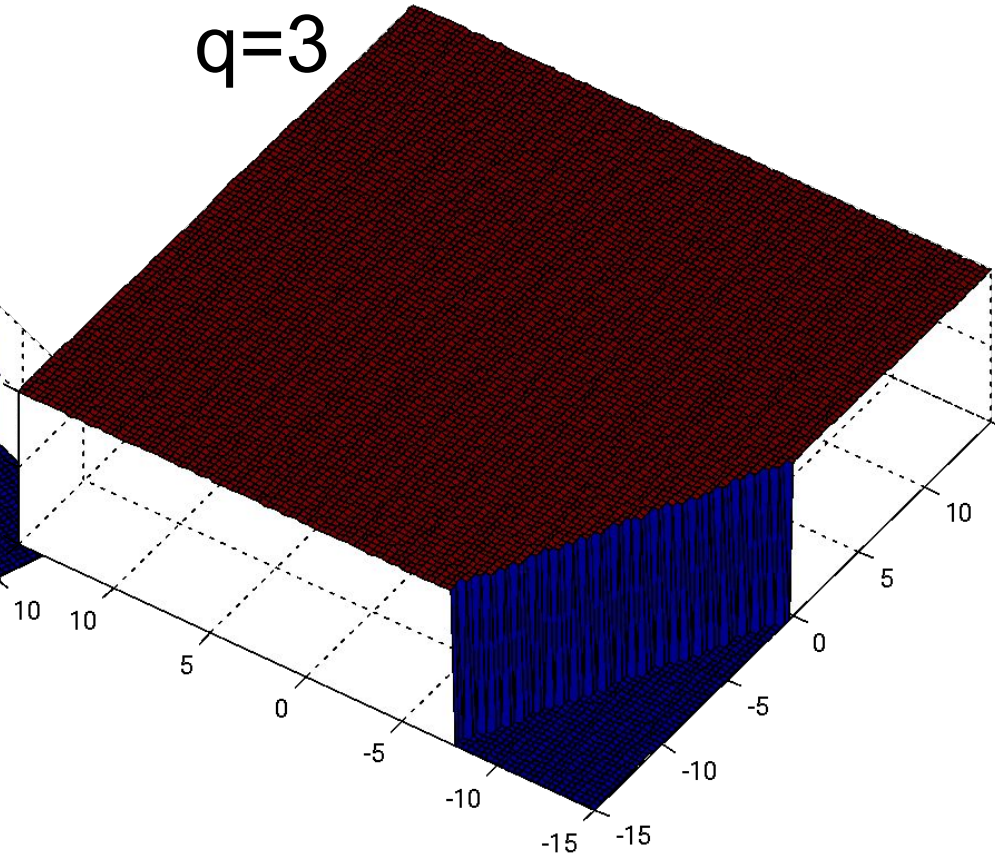

- S(i)=sum(X(:,i).*W);
- Если ((S(i)+q)*k)>=0 , y(i)=1, иначе y(i)=0
- q=0, q=3

Кусочно-линейная

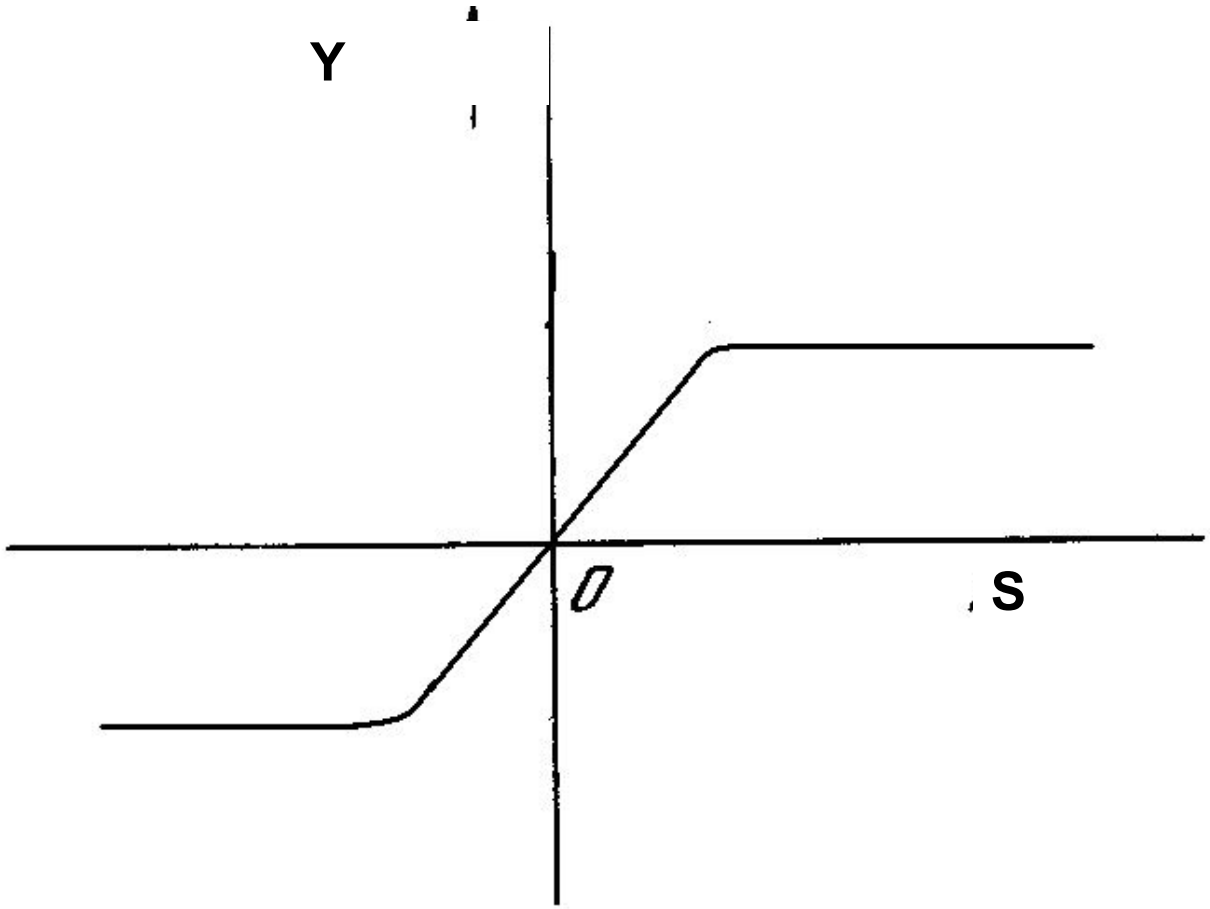

Сигмоидальная

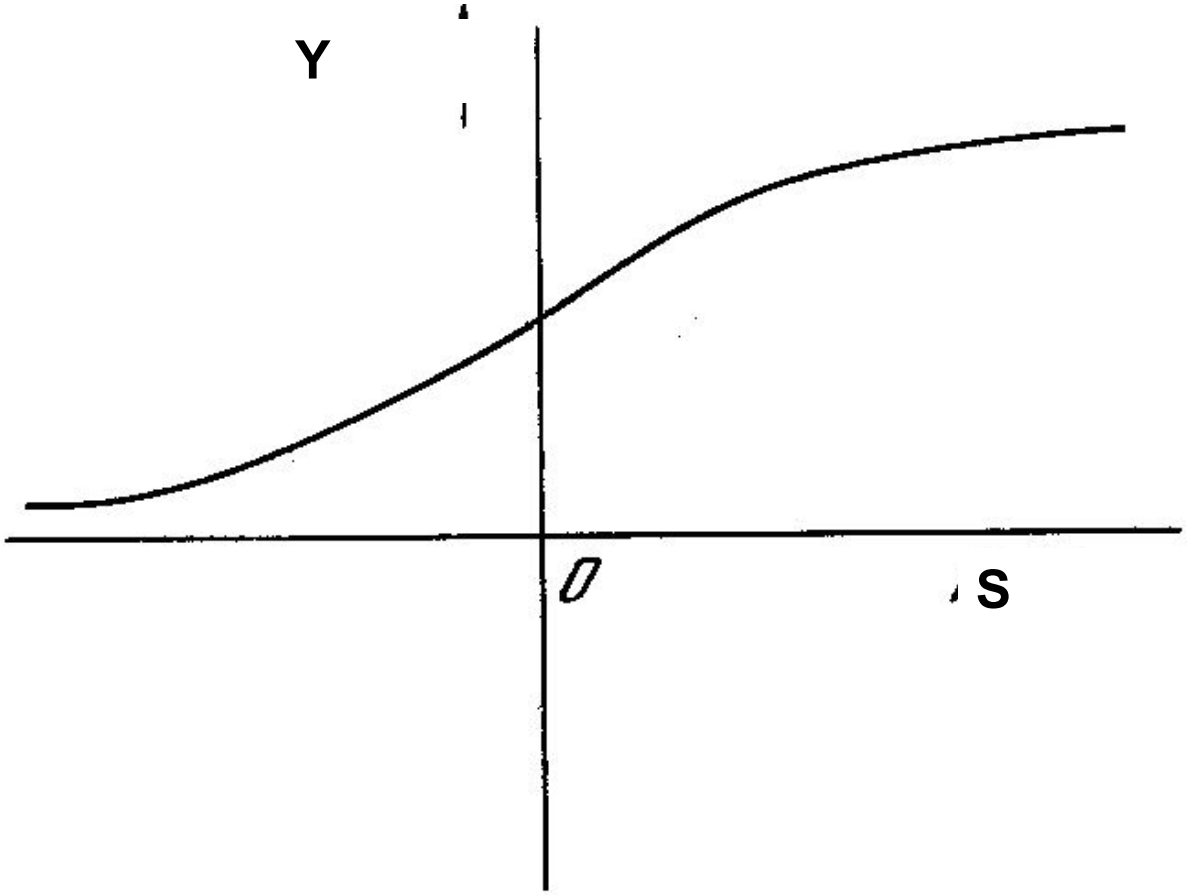

k=0.1, w1=0.1, w2=0.3

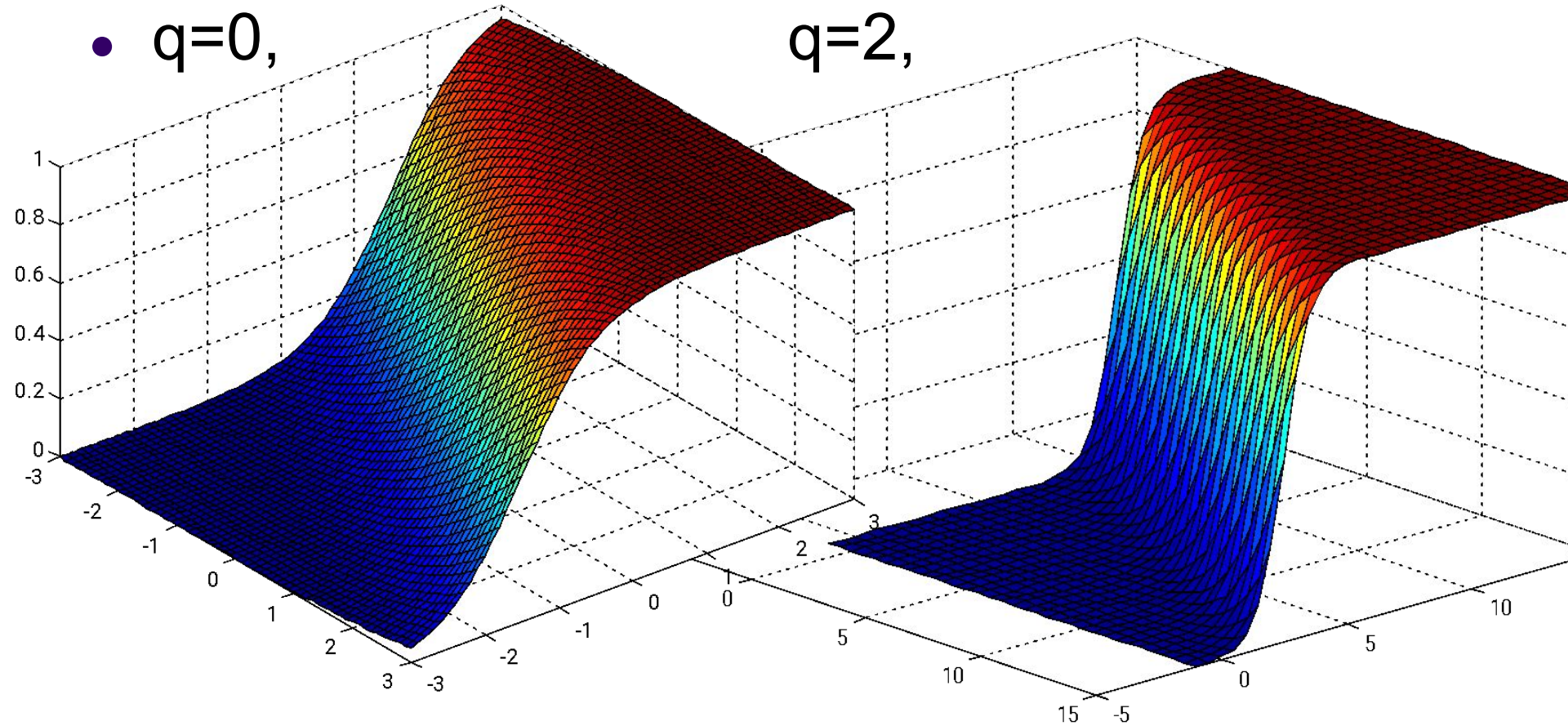

- S(i)=sum(X(:,i).*W);
- y(i)=1/(1+exp((-S(i)+q)/k));
- q=0, q=2,

q=0, , w1=0.1, w2=0.3

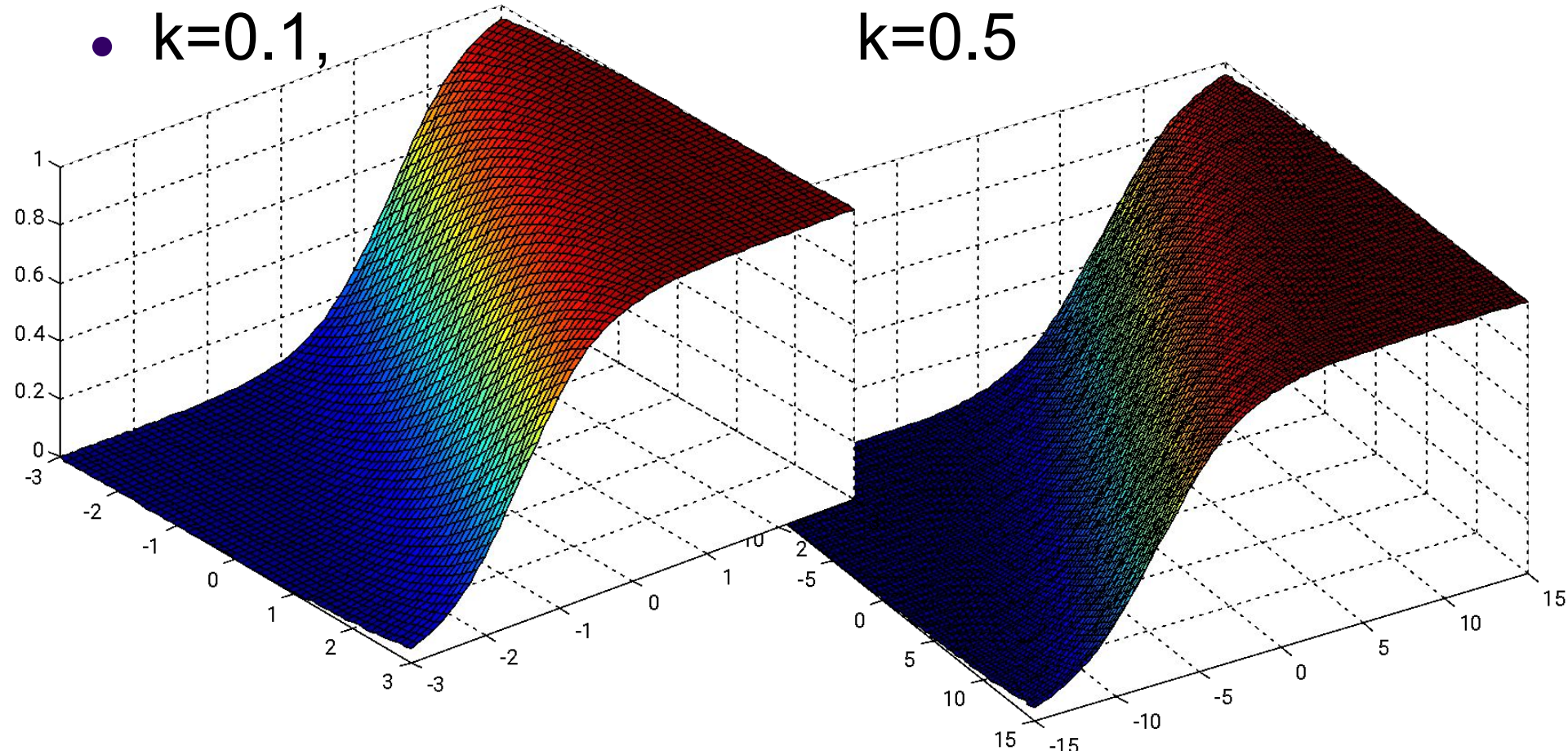

- S(i)=sum(X(:,i).*W);
- y(i)=1/(1+exp((-S(i)+q)/k));
- k=0.1, k=0.5

RBF (WTA)

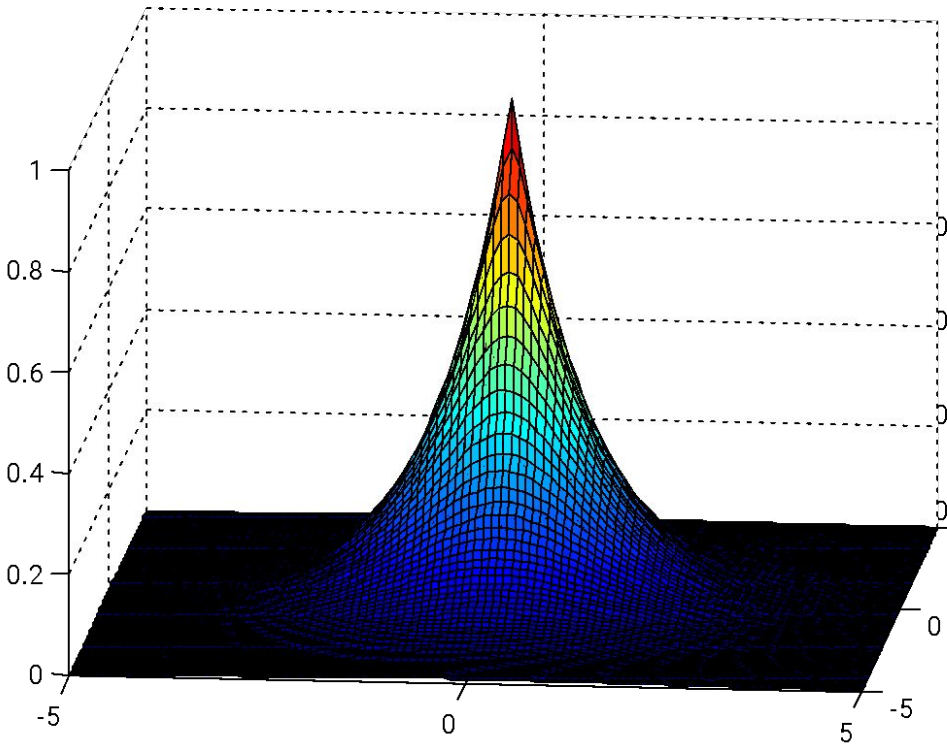

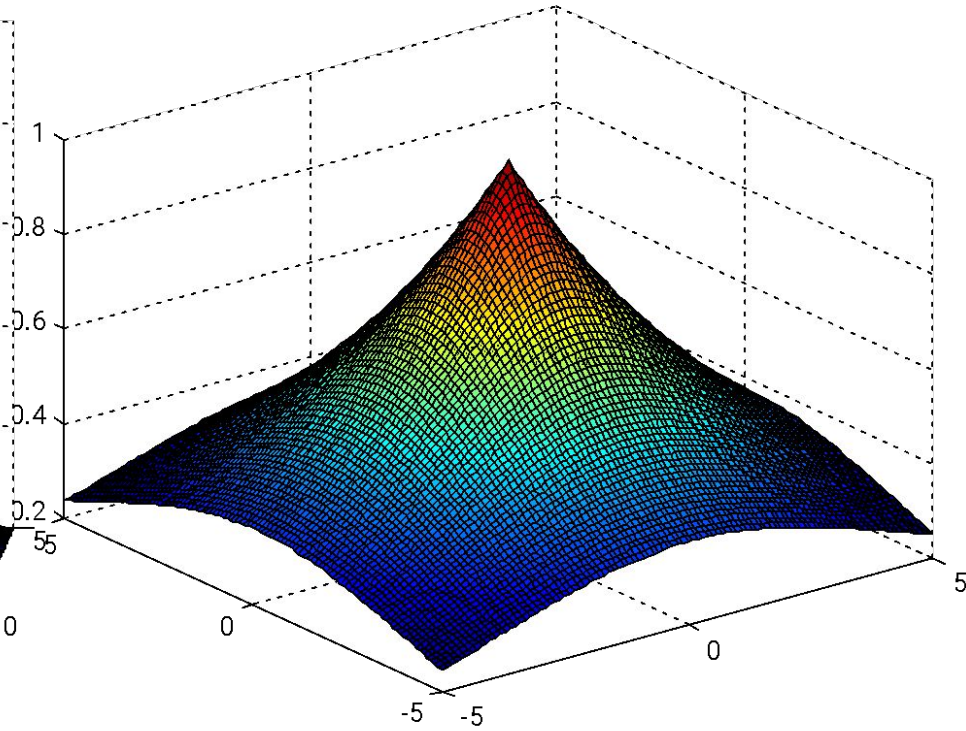

- $Y(r)=e^{(-r2/k)}$
- $r=||X-W||$
- $k=1$ $k=5$

Нейронная сеть

- Число слоев/число нейронов по слоям
- Обратные связи
- Активационные функции
- Число входов
- Число выходов
- Алгоритм настройки весов(обучения)
- Тип задачи, решаемой сетью

Слой нейросети

- Группа нейронов сети:
  - Общие функции (задачи)
  - Общие внешние связи
  - Общие входы

- Зачем выделять слой?

Режимы функционирования нейросетей

- Обучение
- Работа

Формальная модель сети

- f(X)=Net(X)

Архитектуры НС (классификация)

- Тип обучения
  - С учителем
  - Без учителя
- Класс алгоритмов оучения
- Число слоев:
  - Однослойные
  - многослойные.
- Обратные связи:
  - Нет – сети прямого распространения
  - Есть – рекуррентные сети.

Однослойная сеть

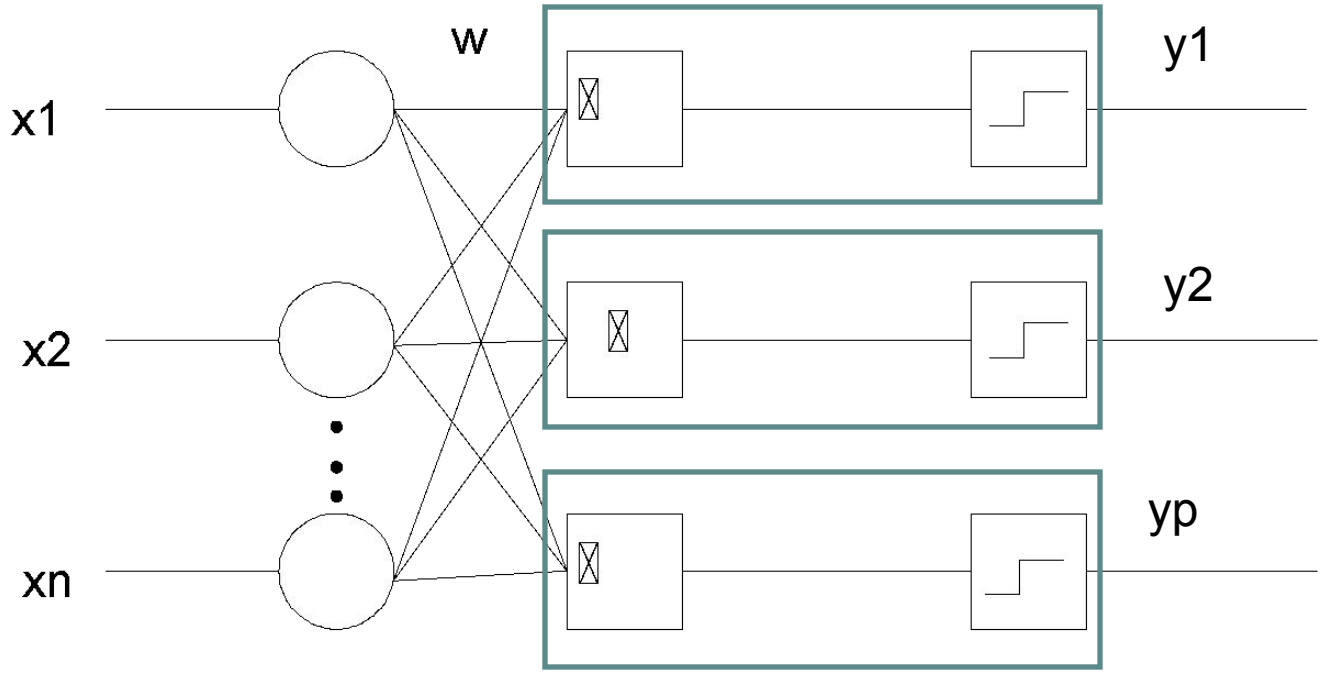

Слой 1

персептрон

$$y_i = f_i\left(\sum_{l=0,n} x_l w_l\right)$$

Многослойная сеть (2 слоя)

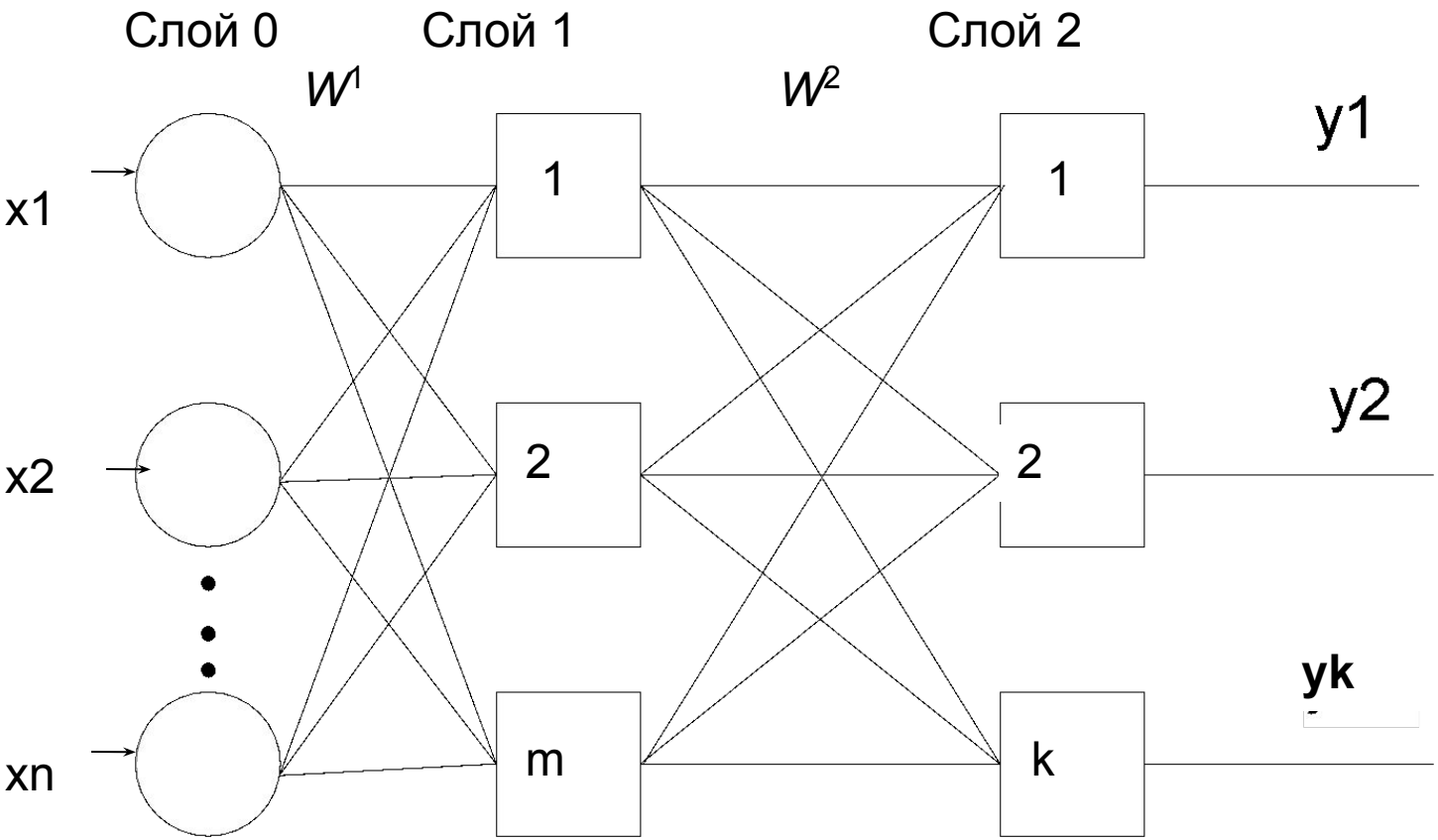

$$y_i = f_i^2\left(\sum_{j=0,m} f_j^1\left(\sum_{l=0,n} x_l w_l^1\right) W_j^2\right)$$

Сеть прямого распространения

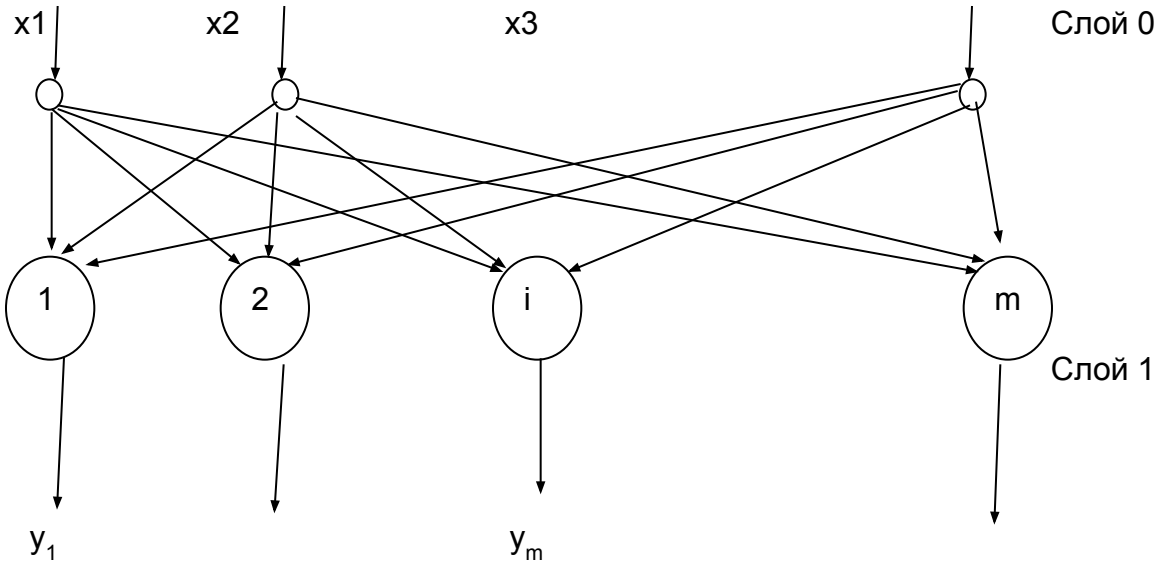

Многослойная сеть прямого распространения (к слоев)

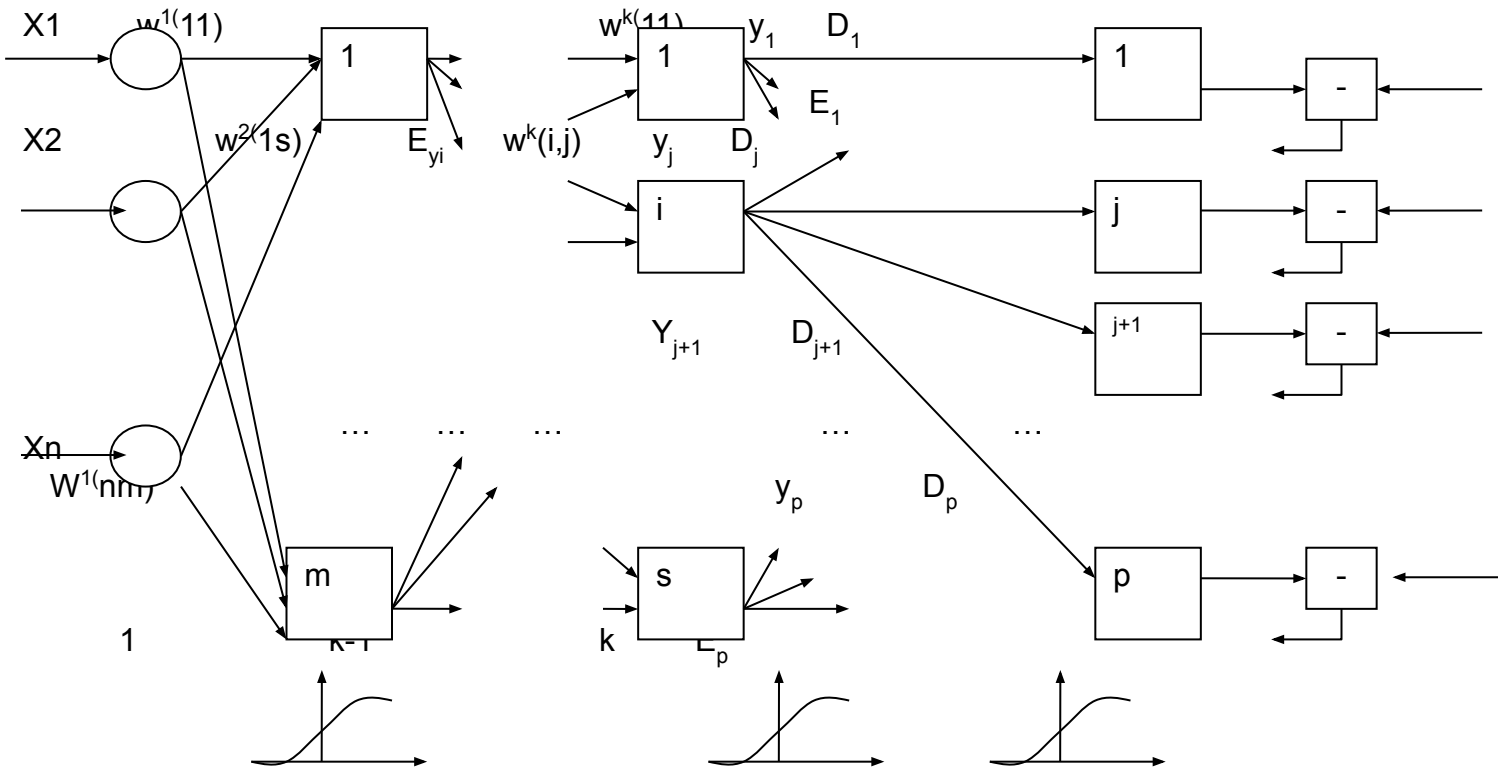

$$y_i = f_i\left(\sum_{j=0,m} f_j\left(\sum_{l=0,n} x_l w_l\right) W_j\right)$$

Рекуррентные сети

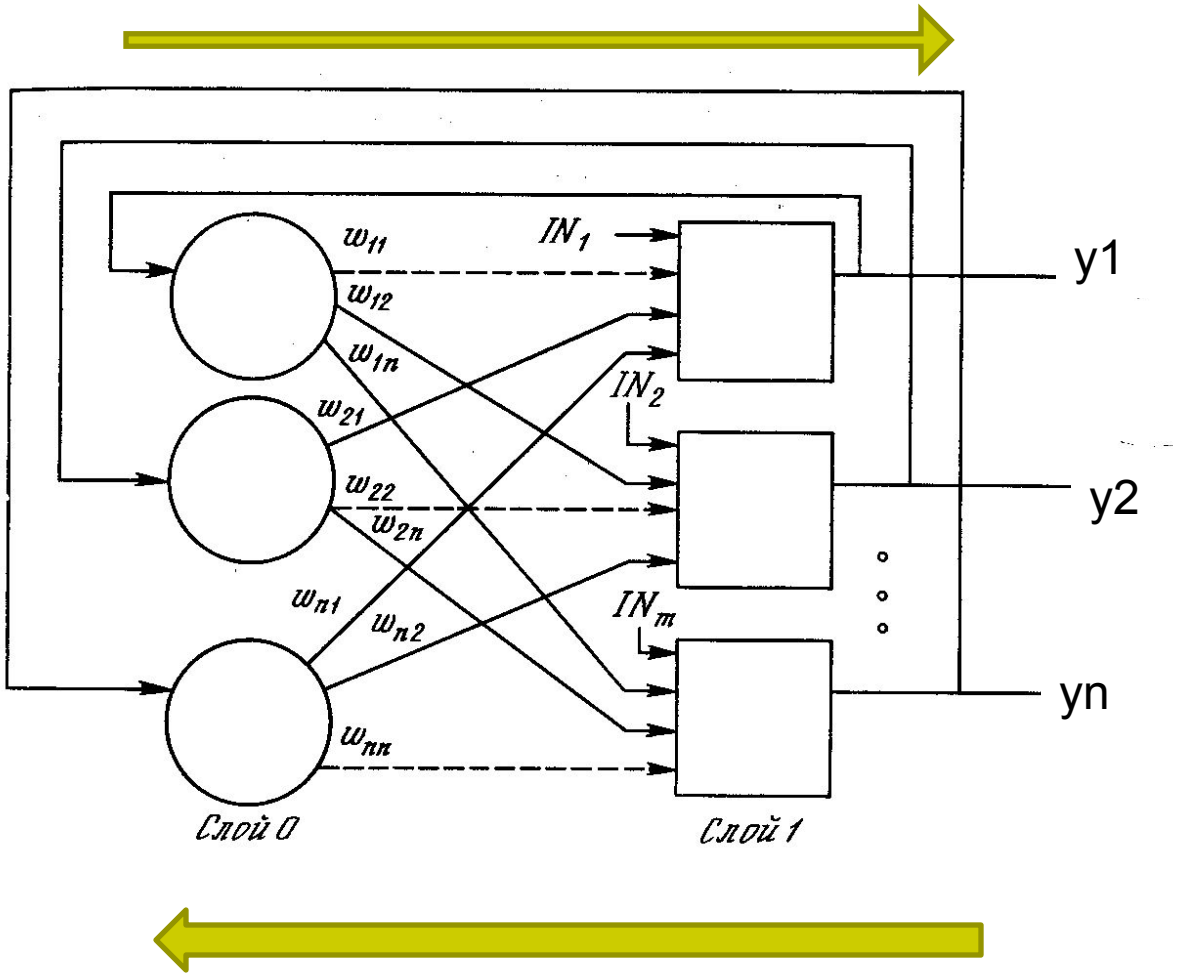

Многослойные рекуррентные сети

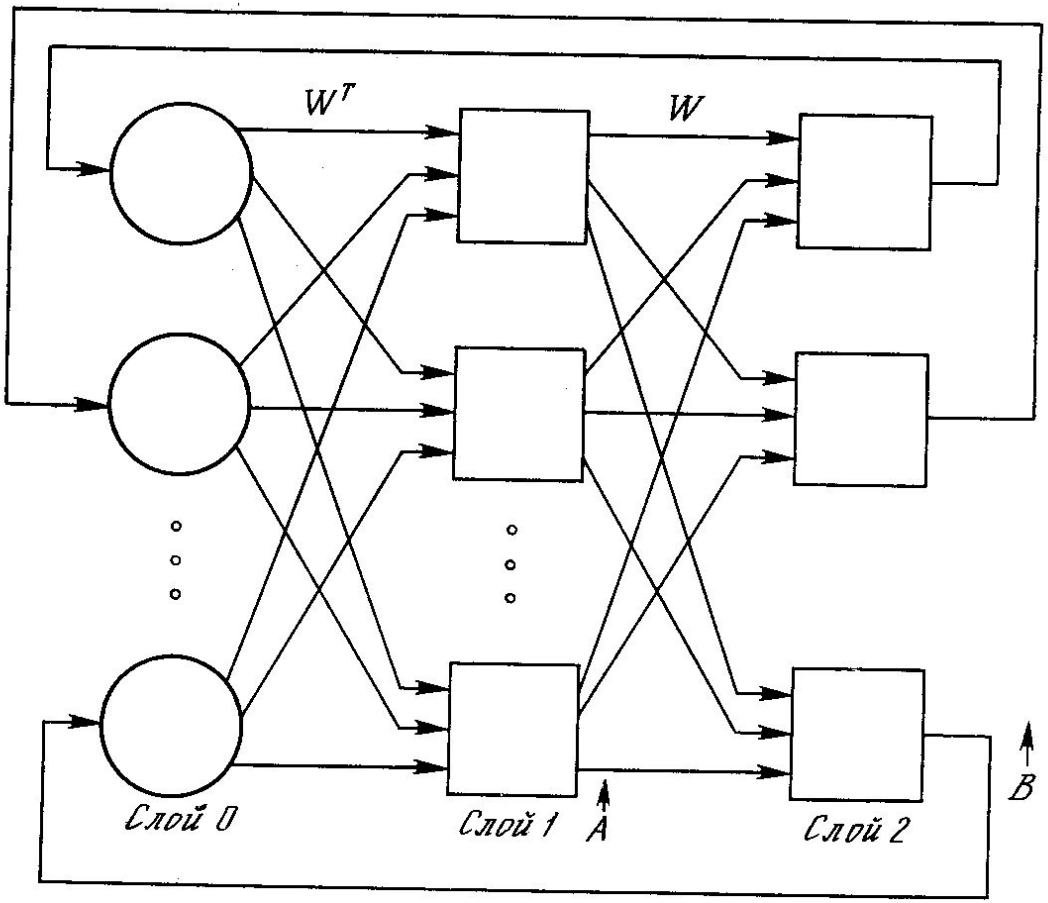

Виды обучения

- С учителем
  - T={(Xi,di)}, i=1,N
  - Xi- входной вектор
  - di – выходной вектор
- Без учителя
  - T={Xi}, i=1,N
  - Xi- входной вектор

Классы алгоритмов обучения нейронных сетей

- «Правило Хебба»

$$\Delta w_{kj} = \{\pm\delta\}$$

- Коррекция по ошибке

$$e = \left| y\left(X_i\right) - d_i \right|$$

- Стохастическое обучение

$$E = -\frac{1}{2}\sum_{j}\sum_{k(j\neq k)} w_{kj} x_k x_j$$

- «Правило соревнования» – конкурентное обучение

$$\Delta w_{kj} = \left\{\eta\left(x_i - w_{kj}\right), 0\right\}$$

Вселенский разум

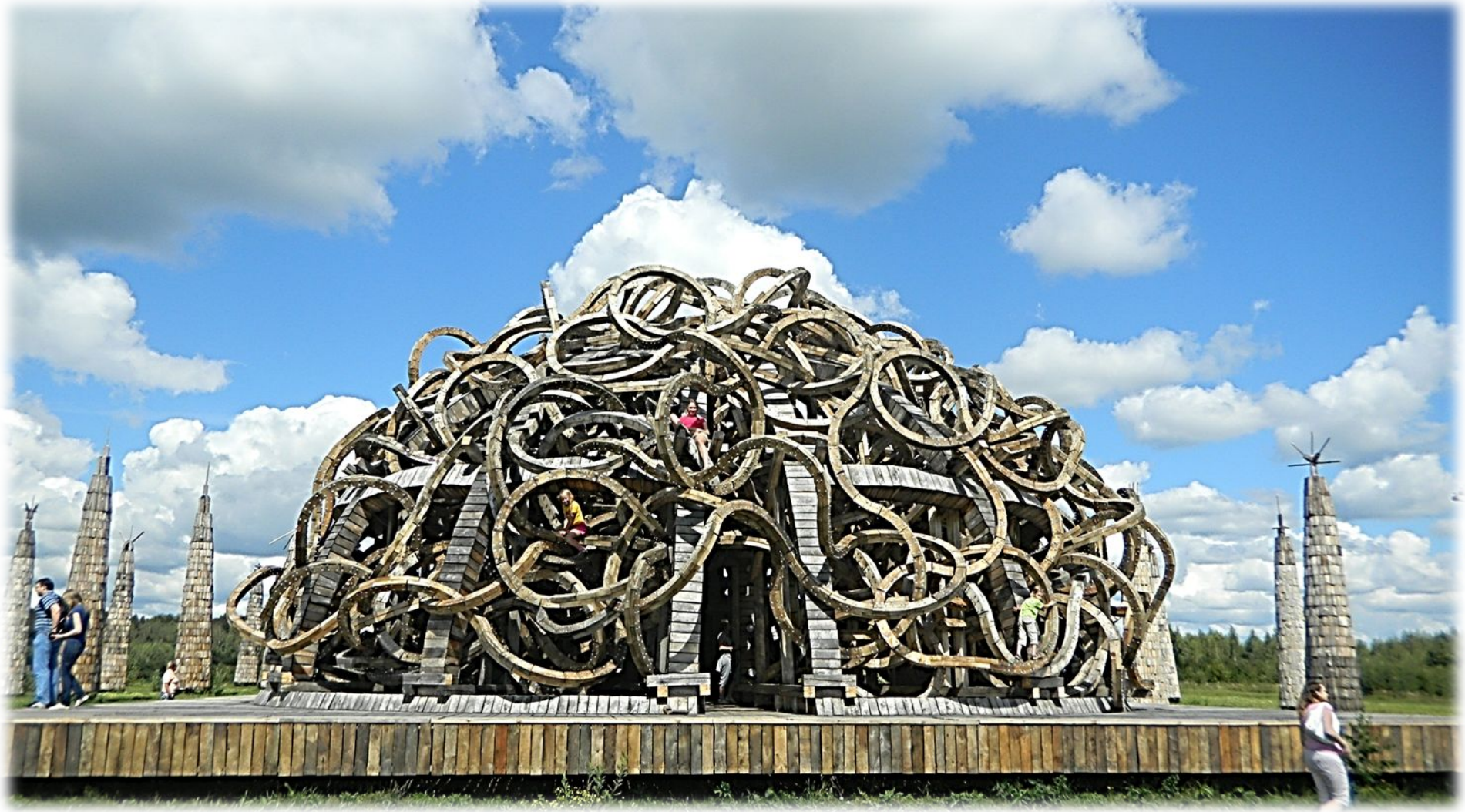

Вопрос

Вариант 1

- Вычислить реакцию порогового нейрона с W=[1 ,-1] на входное воздействие X=[0 ,1] с порогом $\Theta=0$

Вариант 2

- Вычислить реакцию сигмоидного нейрона с W=[-1 ,1] на входное воздействие X=[1 ,1] с порогом $\Theta=0$ и наклоном $k=1$

Вариант 3

- Вычислить реакцию линейного нейрона с W=[-1 ,-1] на входное воздействие X=[0 ,1] с порогом $\Theta=0$ и наклоном $k=1$

Вариант 4

- Вычислить реакцию радиального нейрона с W=[1 , 1] на входное воздействие X=[0 ,1] с радиусом $k=1$

литература

- *Комарцова Л.Г. Максимов А.В. Нейрокомпьютеры – М.:Из-во МГТУ - 2004.*

Темы рефератов

- Критика моделей искусственного интеллекта предложенных в НФ литературе
- Модели формальных нейронов (не Мак-Калока-Питца): их достоинства и недостатки.
- Модель обучения по Дельта-правилу: исследовать ограничения и возможнсти.