Математика на шахматной доске

СУСТАВОВ ФЁДОР
ШЕСТАКОВ ДМИТРИЙ
8Б

Вспоминая о связи математики и шахмат нельзя не вспомнить о легенде происхождения шахмат.

По легенде мудрец, который изобрёл шахматы, попросил"очень скромную" награду. За первое поле доски он просил одно зерно, за второе – два, за третье – четыре и т.д.

Думая, что речь идет о нескольких мешках, раджа велел придворным подсчитать, сколько потребуется зерен. Оказалось, однако, что если даже собрать урожай со всего мира, то и тогда не хватит зерен для мудреца.

Вот это число: **18 446 744 073 709 551 615**.

$$T_{64} = 1 + 2 + 4 + \cdots + 2^{63} = \sum_{i=0}^{63} 2^i = 2^{64} - 1$$

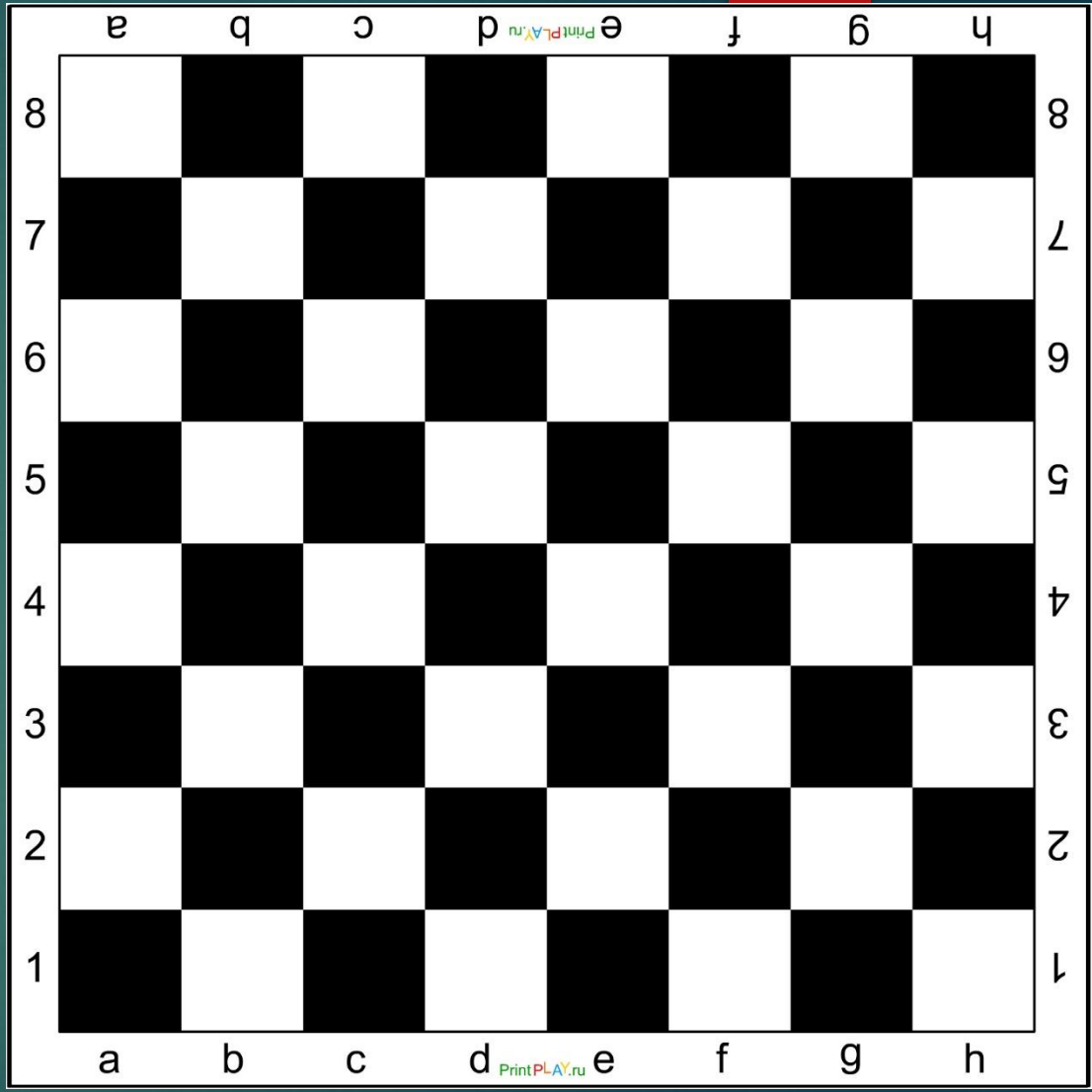

МАТЕМАТИКА НА ШАХМАТНОЙ ДОСКЕ

Без математики шахматист не может даже записать положение фигур. Шахматная доска как система координат: по оси x – буквы (от a до h), а по оси y идут цифры (от 1 до 8).

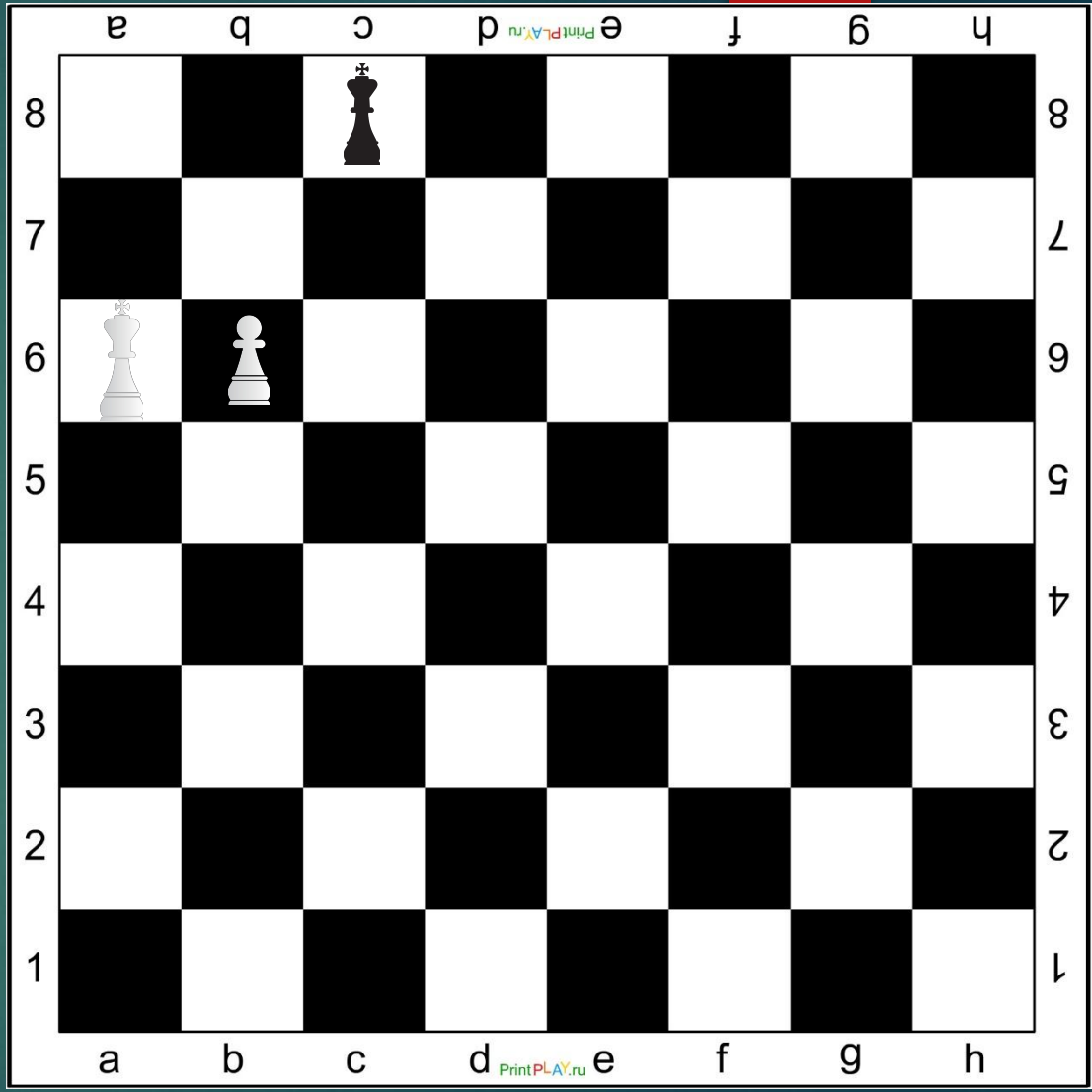

На картинке: чёрный король находится на поле c8, белый король - на поле a6, белая пешка – на поле b6 и т.д.

МАТЕМАТИКА НА ШАХМАТНОЙ ДОСКЕ

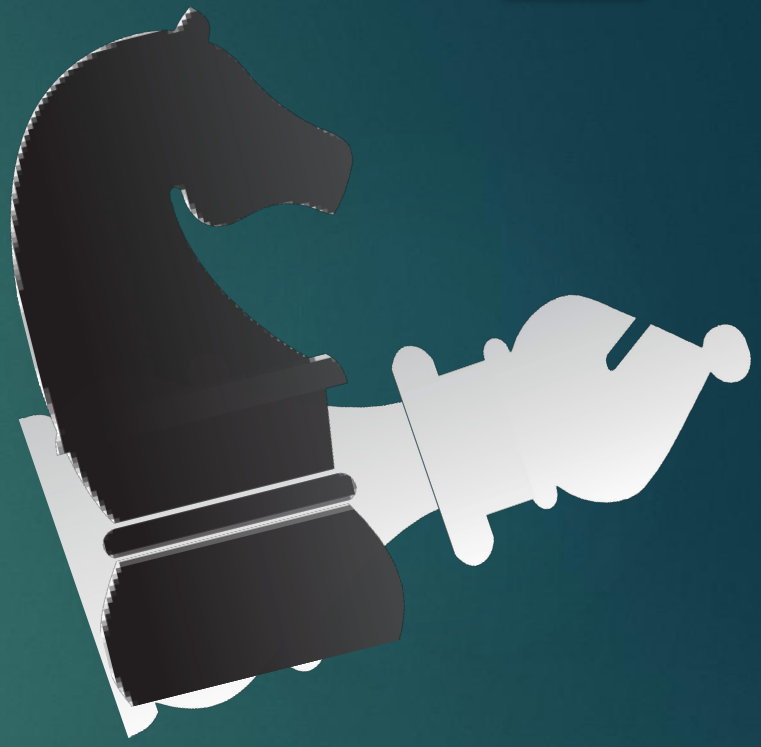

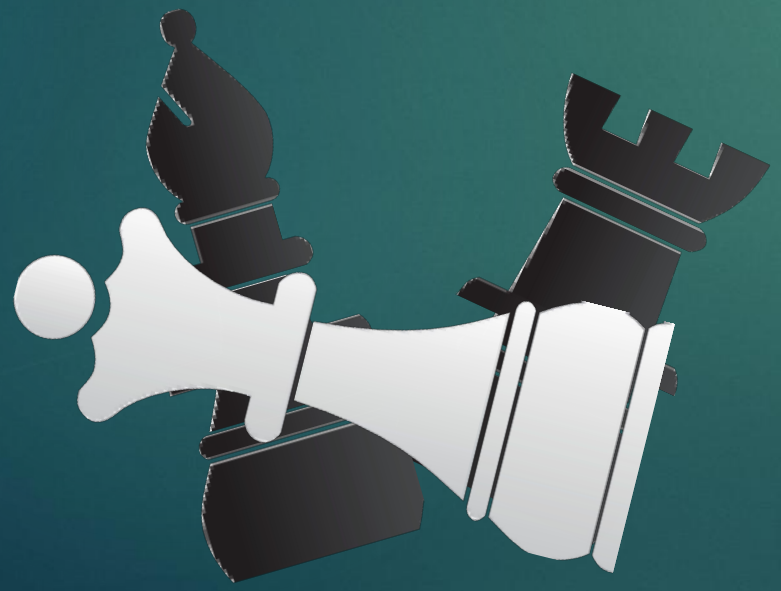

Также шахматисту помогут знания математики при различных разменах. В шахматах есть понятие стоимости фигур. Рассмотрим каждую фигуру повнимательнее.

Король

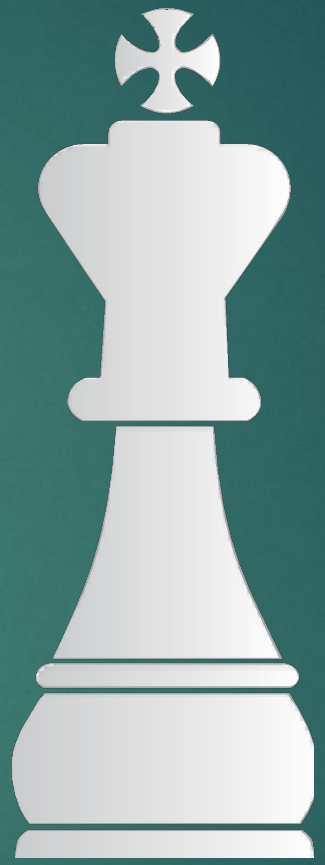

Король – самая слабая, но самая главная шахматная фигура. Цены не имеет. С потерей короля партия считается проигранной.

Пешка

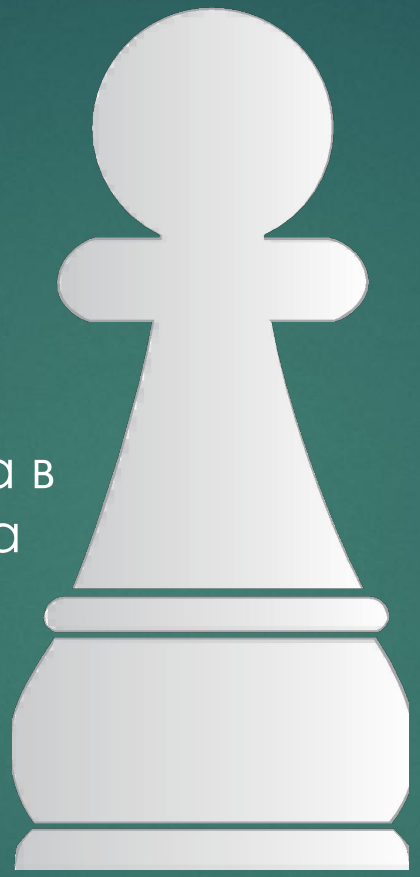

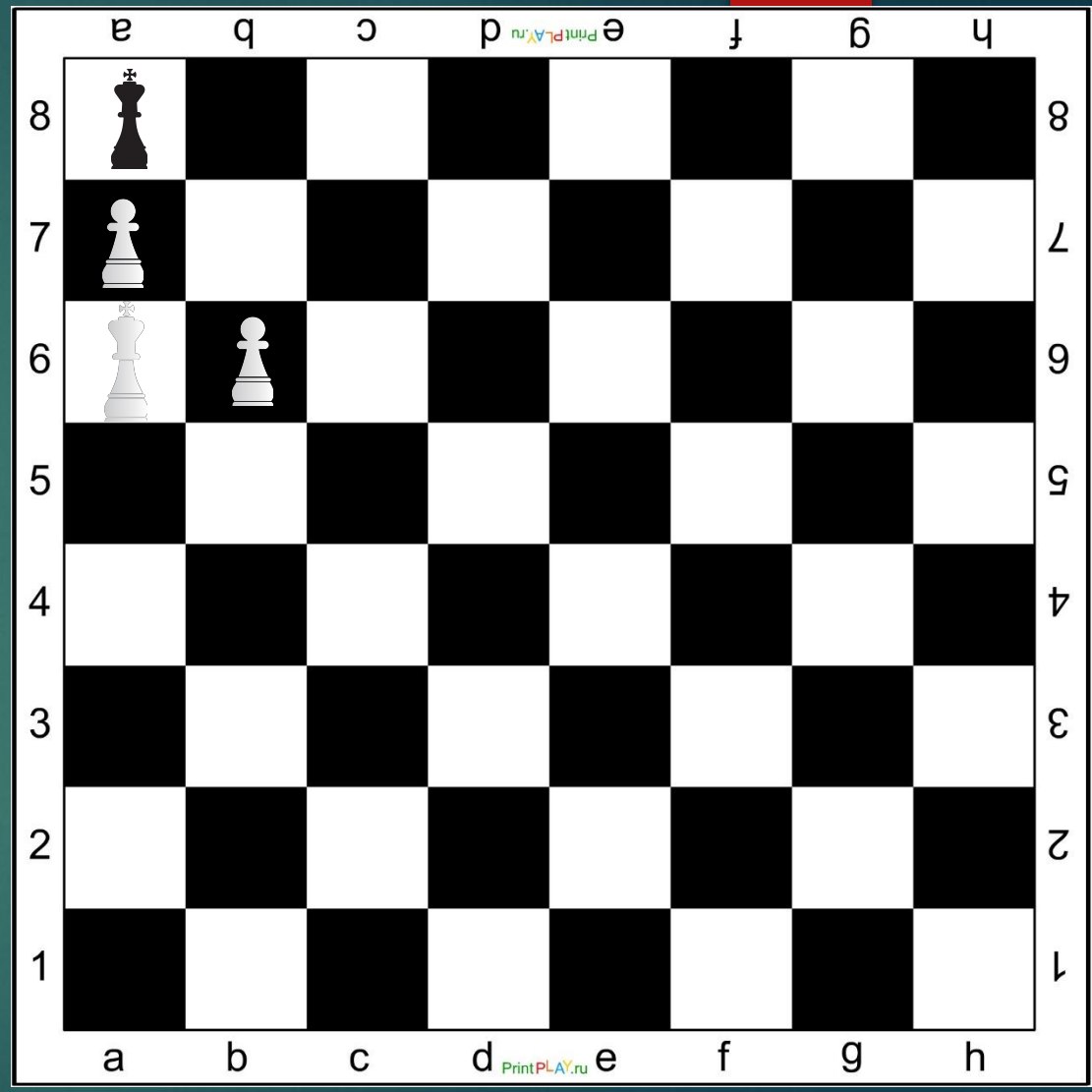

Пешка – самая слабая фигура в шахматах. Её стоимость – одна пешка. Нельзя забывать, что пешка может превратиться в любую фигуру

Слон

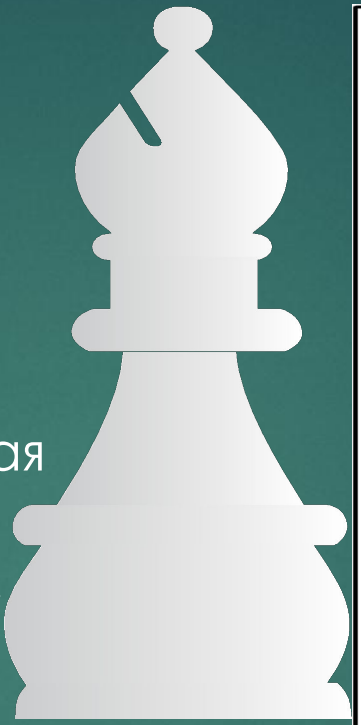

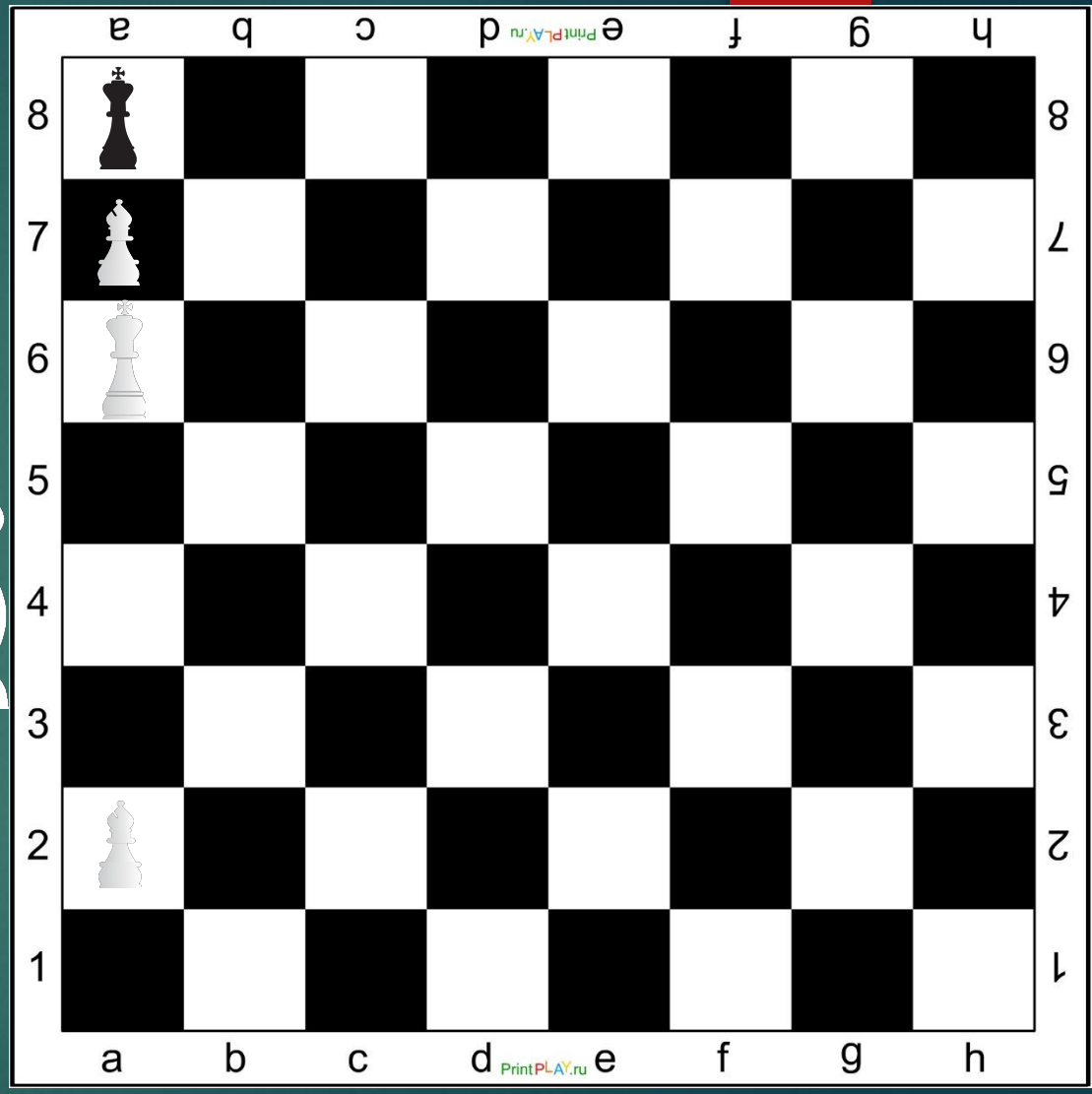

Слон (или офицер) – дальнобойная фигура. В начале игры стоит 2.5 пешки, а в конце игры – 3.5 пешки.

Конь

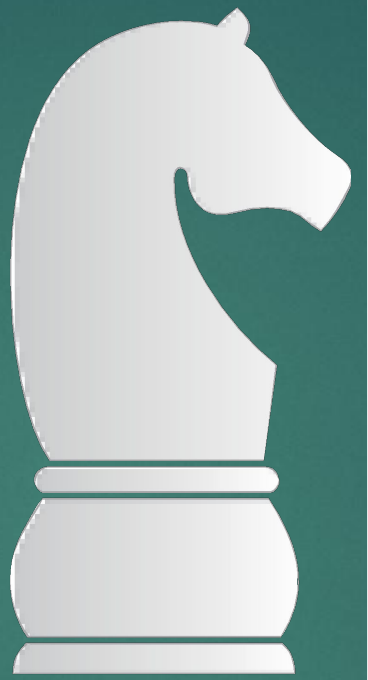

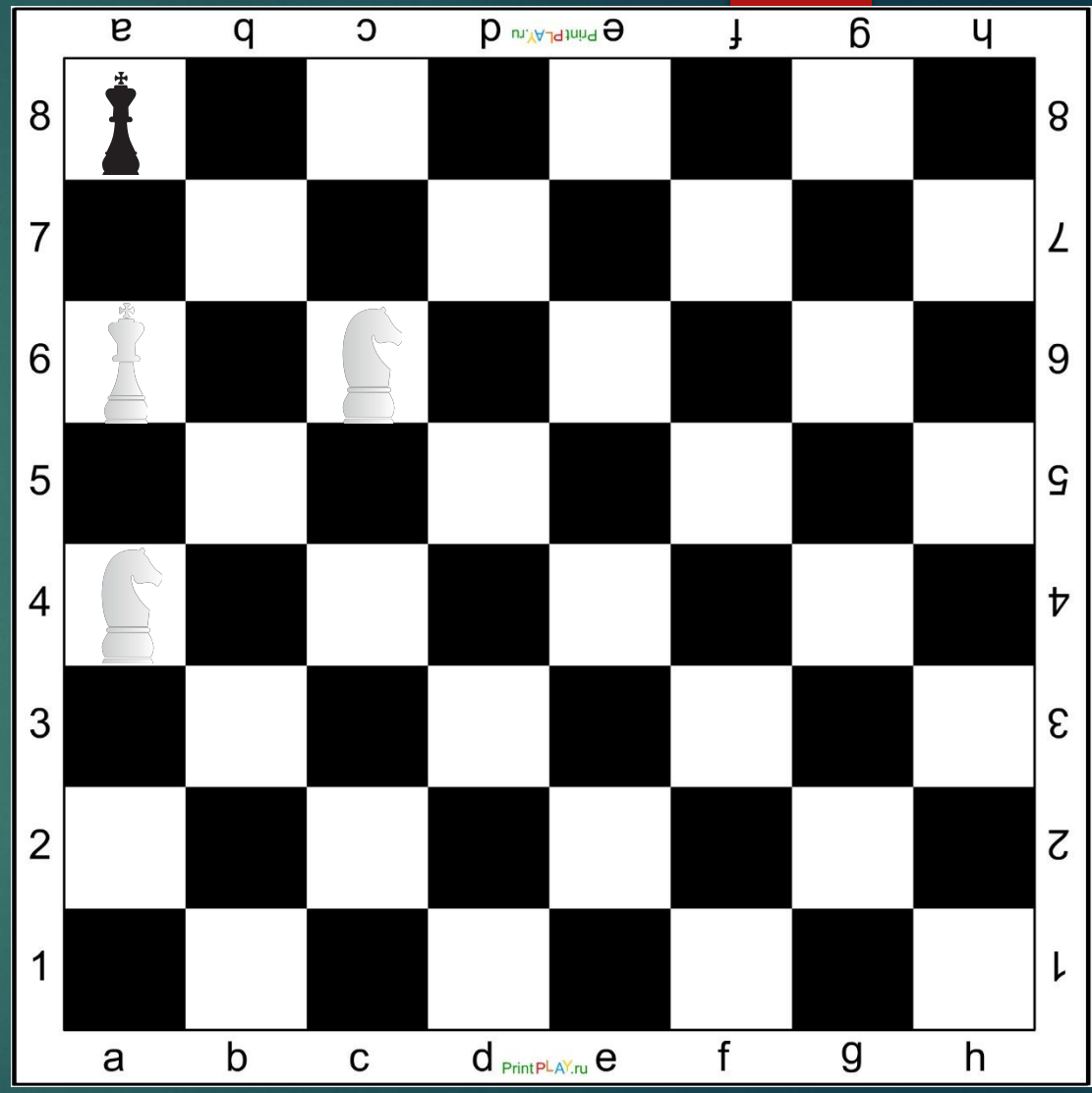

Конь в дебюте стоит 3.5 пешки,
а в эндшпиле – 2.5 пешки.

Ладья

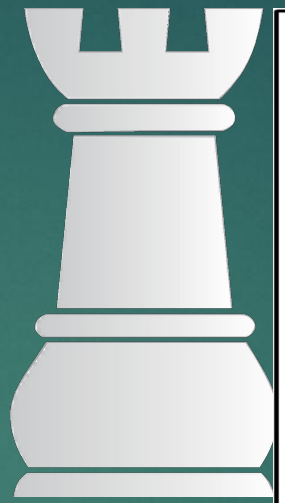

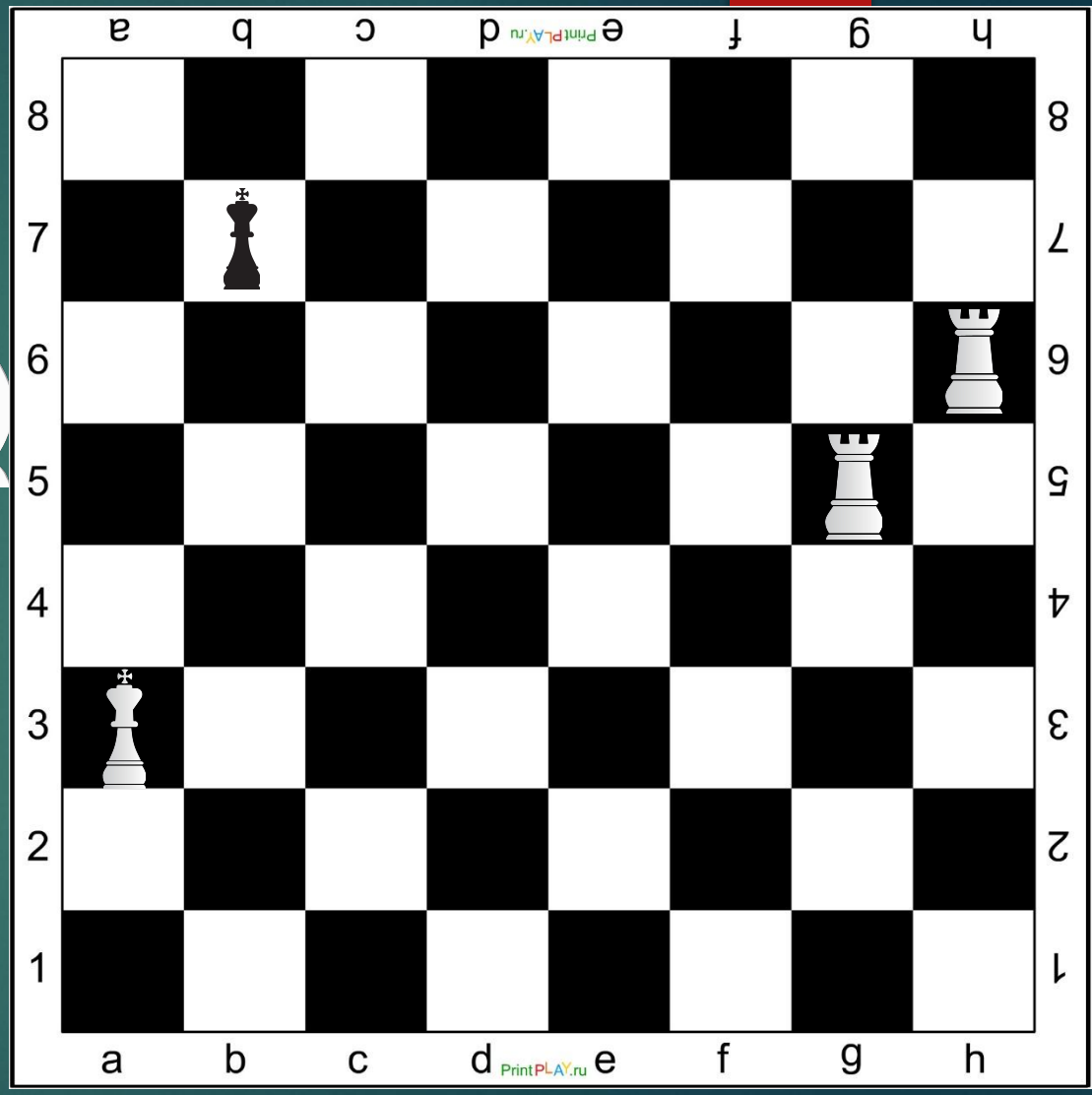

Ладья – дальнобойная шахматная фигура. Её стоимость – 5 пешек.

ферзь

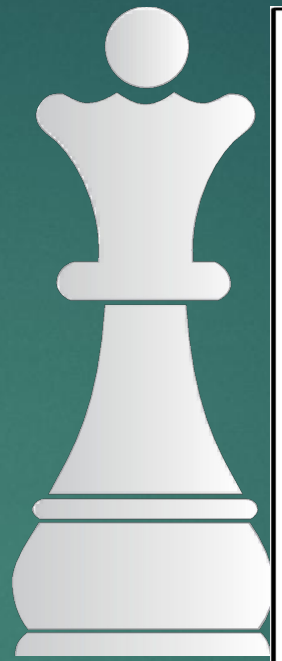

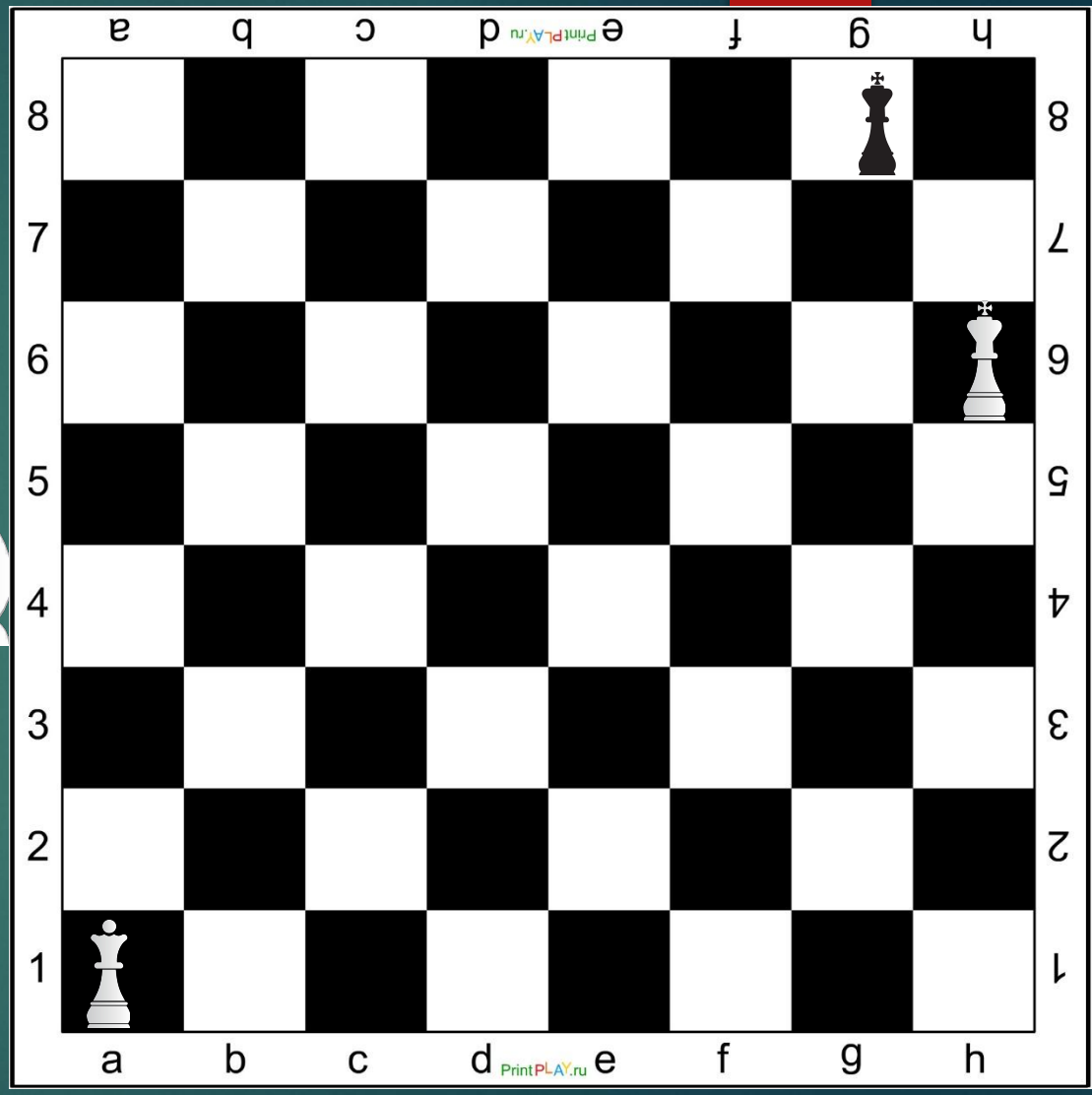

Ферзь – самая сильная дальнобойная шахматная фигура. Она стоит 9 пешек.

задача

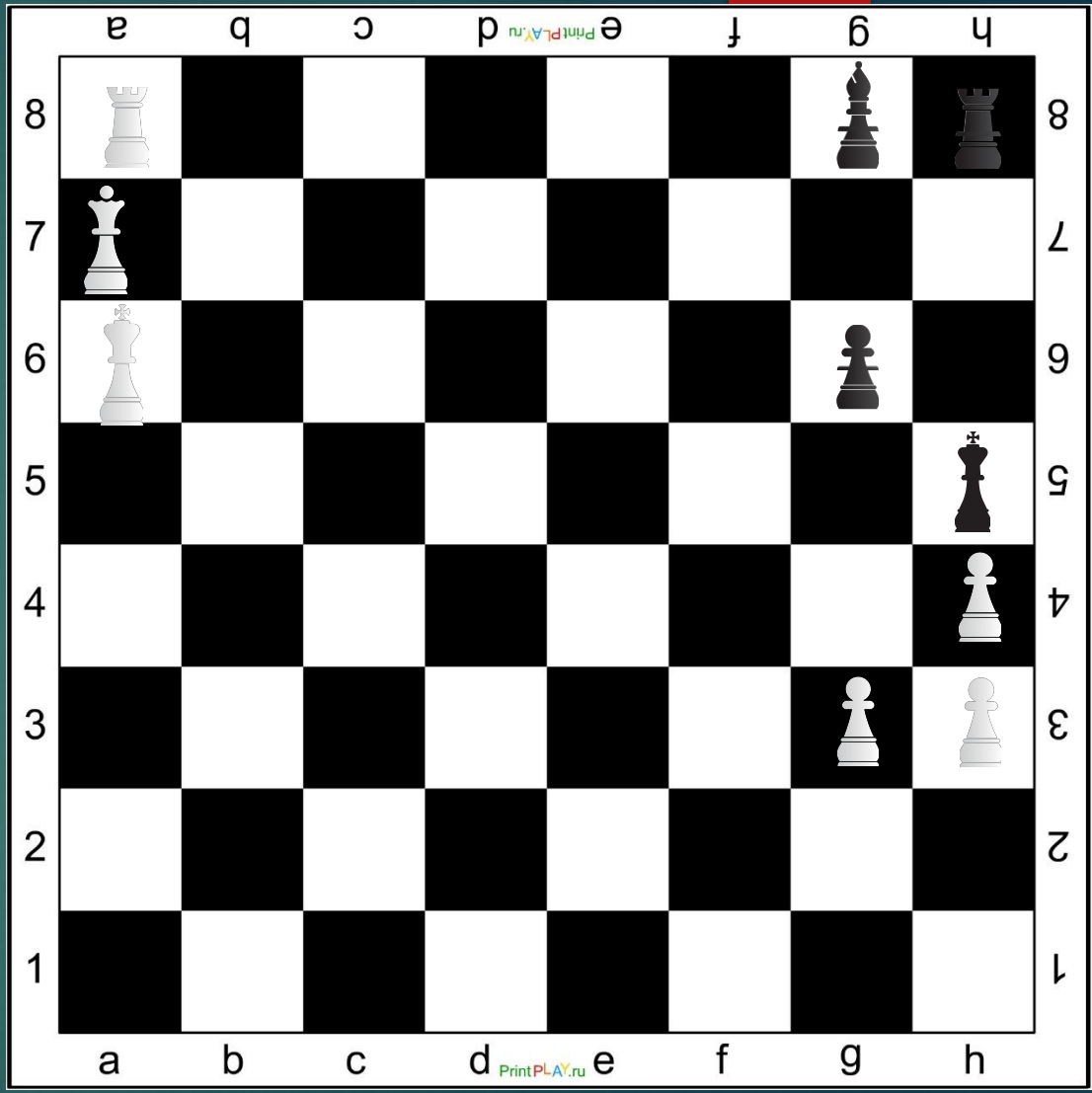

Представьте, что Вы играете в шахматы с другом. Вдруг он предлагает размен: ладью на слона. Согласитесь ли Вы?

Белые 1 ход.

задача

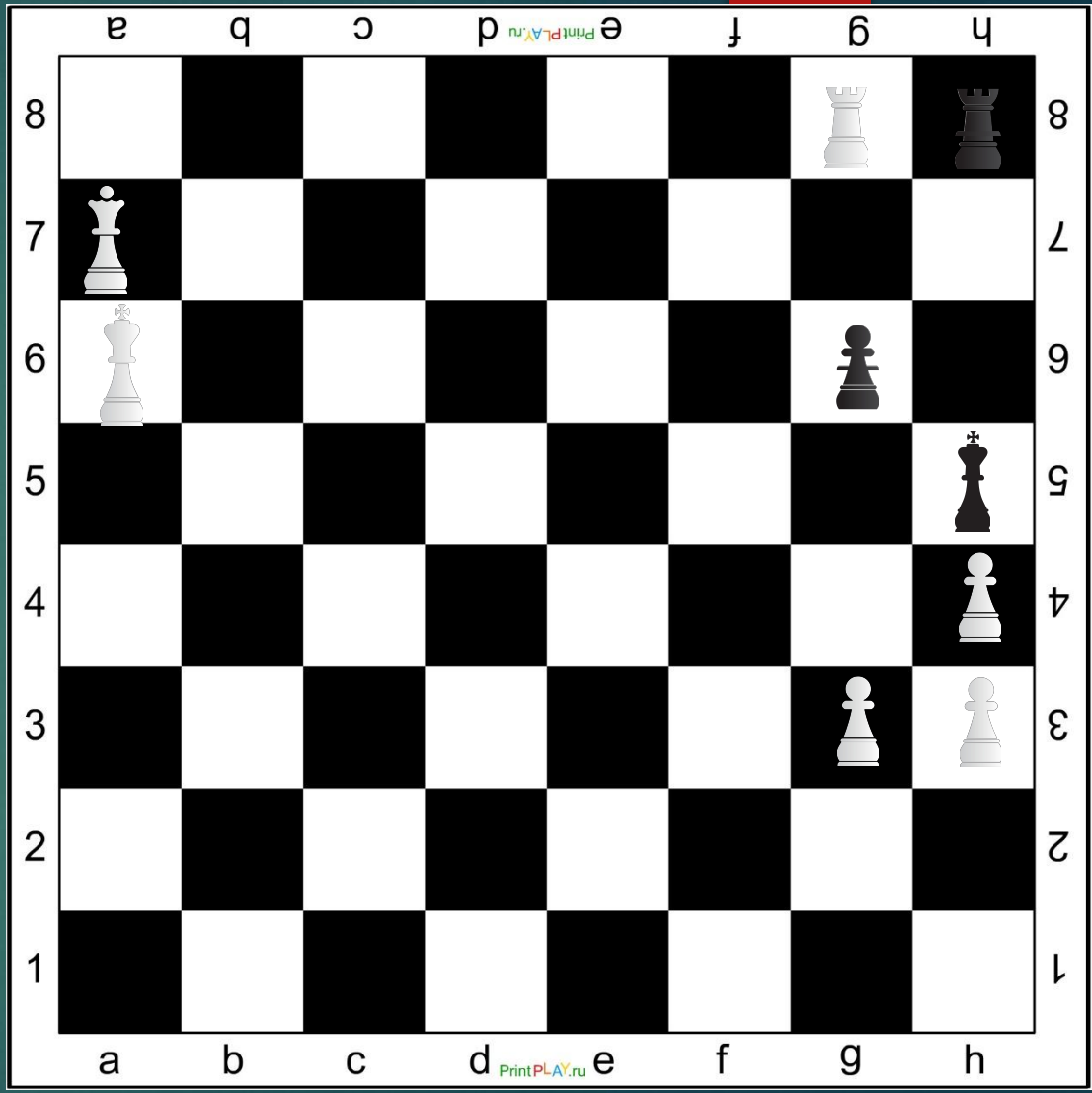

Чёрные 1 ход.

задача

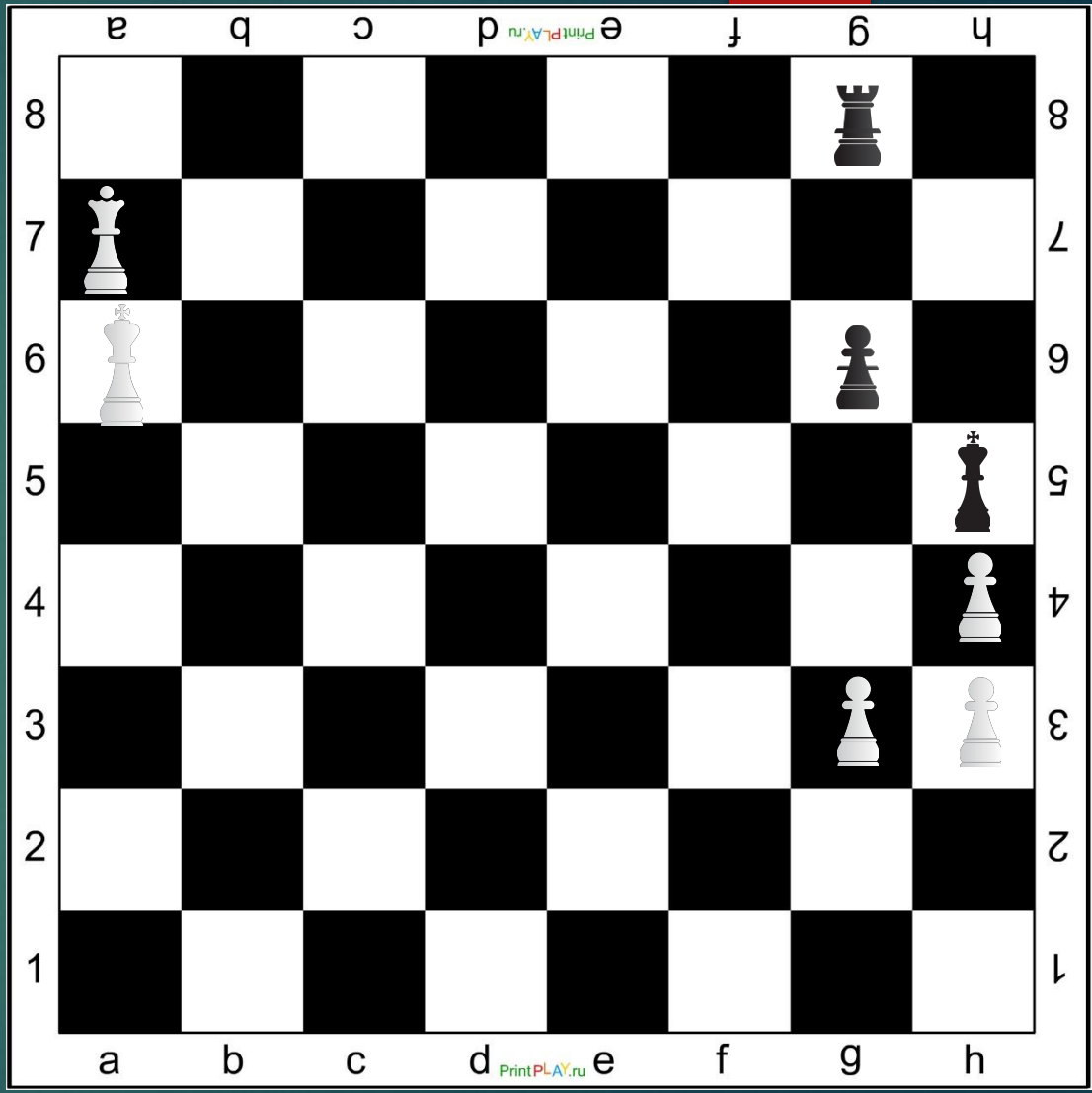

Белые 2 ход. Мат.

МАТЕМАТИКА НА ШАХМАТНОЙ ДОСКЕ

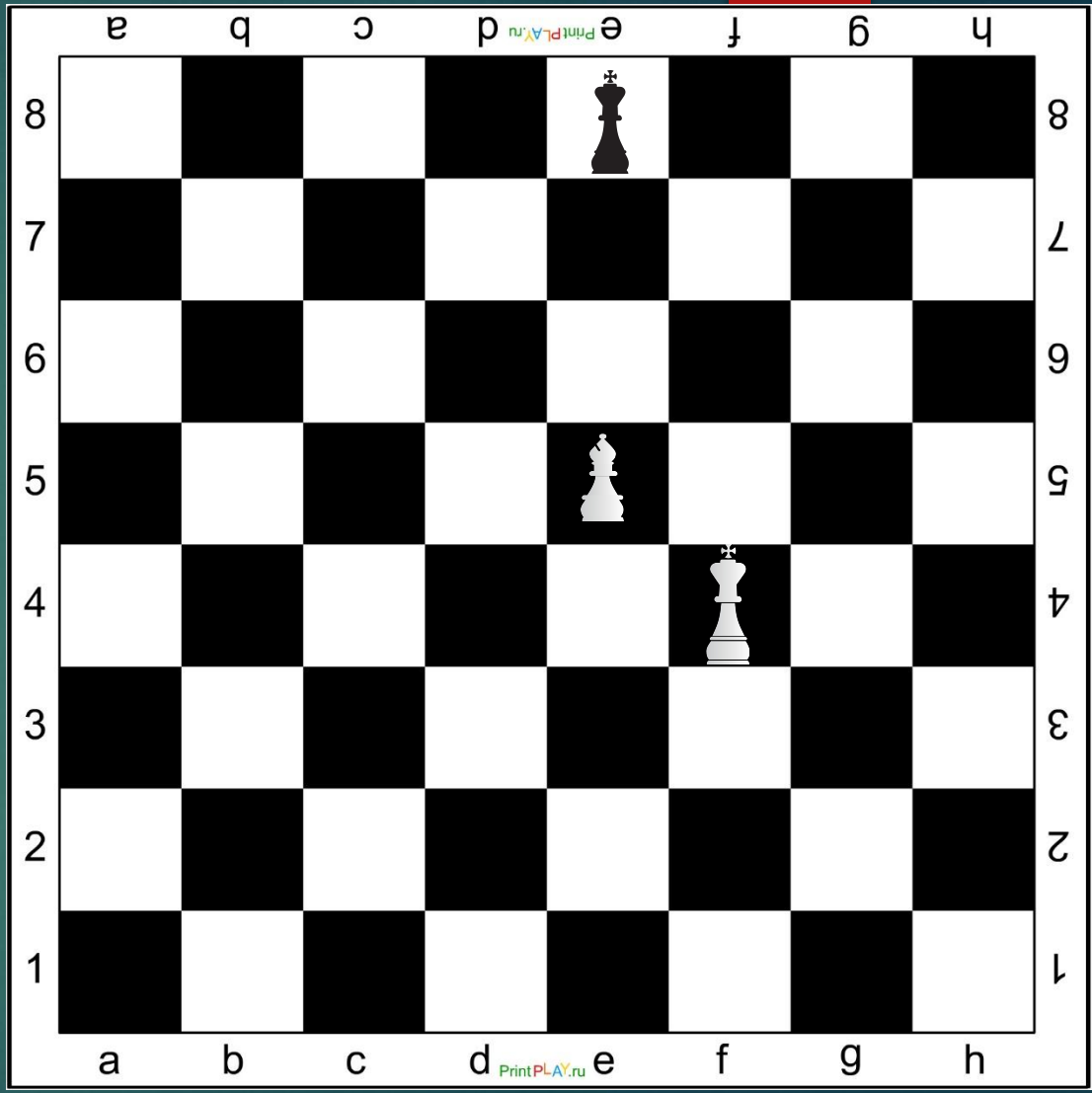

Также с помощью математики можно сыграть в различные вариации шахмат. Например проекционные шахматы. На картинке показан пример (Слон уходит на бесконечно удалённое поле и ставит мат).

МАТЕМАТИКА НА ШАХМАТНОЙ ДОСКЕ

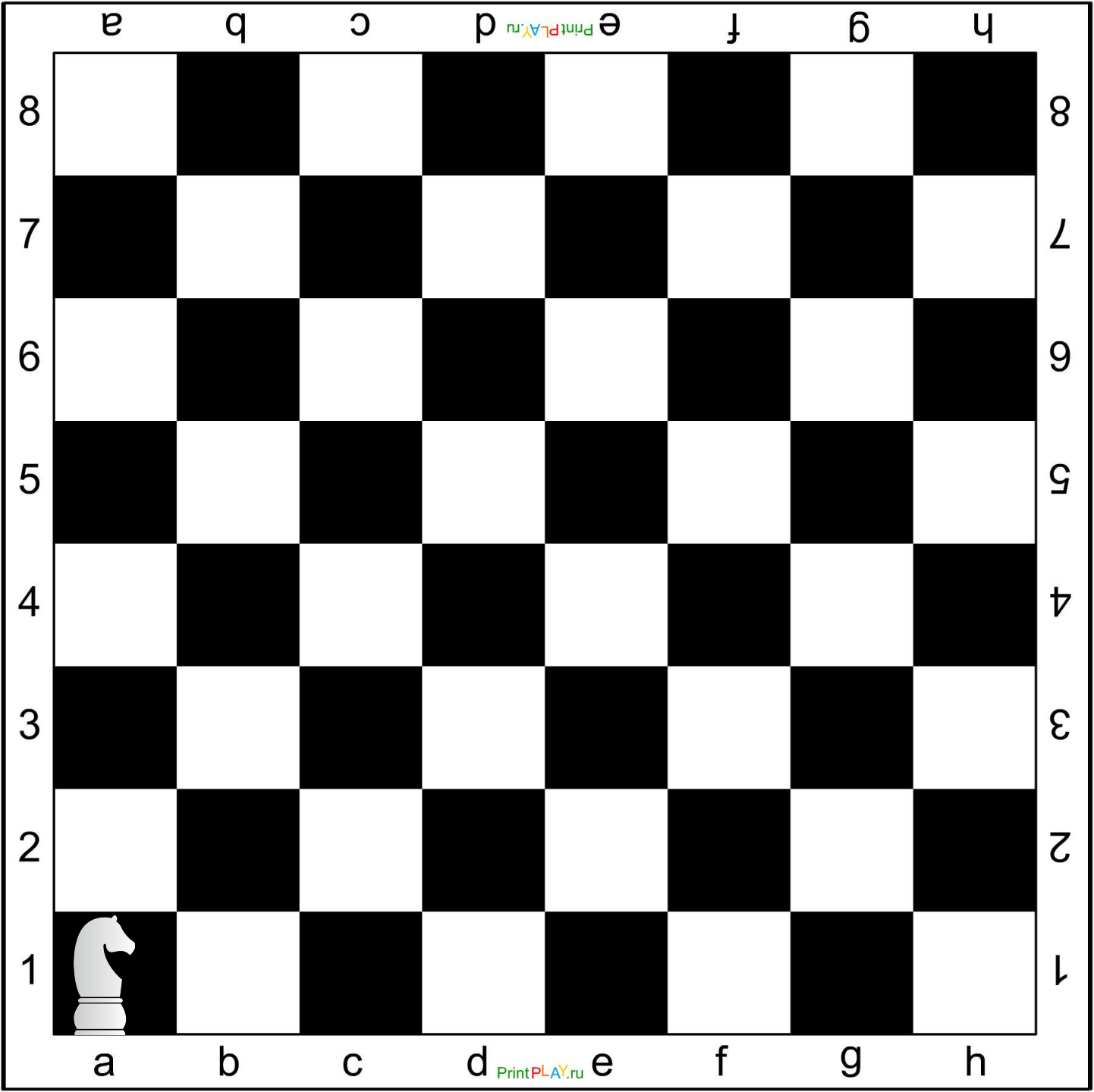

В различных олимпиадах по математике часто встречаются задачи о шахматной доске. Например задача: Коля Синицын пытается конём пройти с поля a1 на поле h8, обойдя все поля доски. Помогите ему.

Решение простое:конь каждый ход становится на поле другого цвета, значит после 63-х ходов он окажется на белом поле, а поле h8 – чёрное, значит решения нет.

МАТЕМАТИКА НА ШАХМАТНОЙ ДОСКЕ

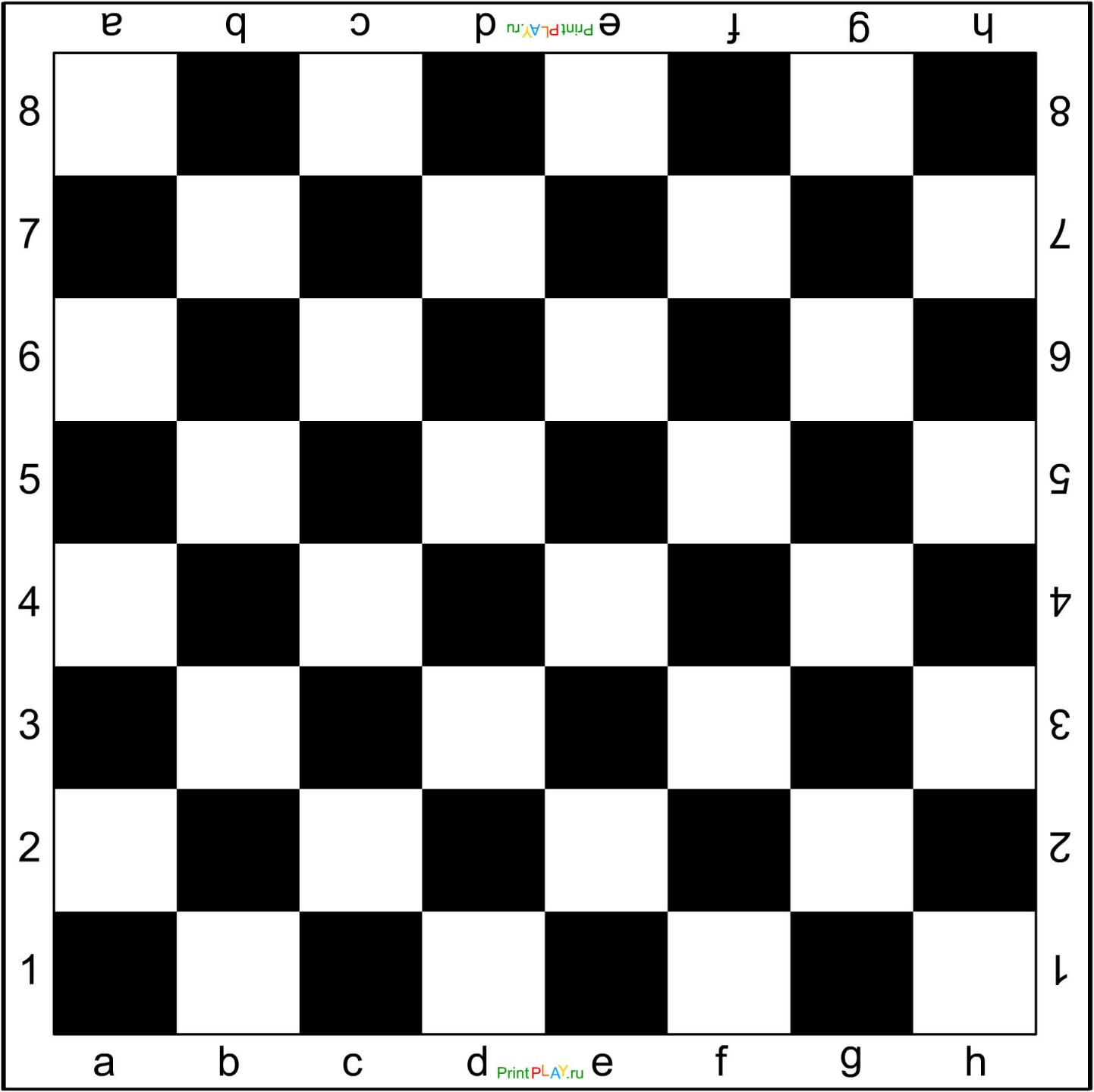

Есть ещё задача про домино. Можно ли расположить 31 домино, если поля a1 и h8 вырезаны (одна костяшка занимает 2 поля) ?

Опять нет решения. Потому что вырезаны поля одного цвета. одна костяшка занимает 2 поля – белое и чёрное, а у нас есть два белых поля без пары.

Правило квадрата

Очень часто в конце партии остаются только короли и одна-две пешки. Сможет ли король догнать пешку?

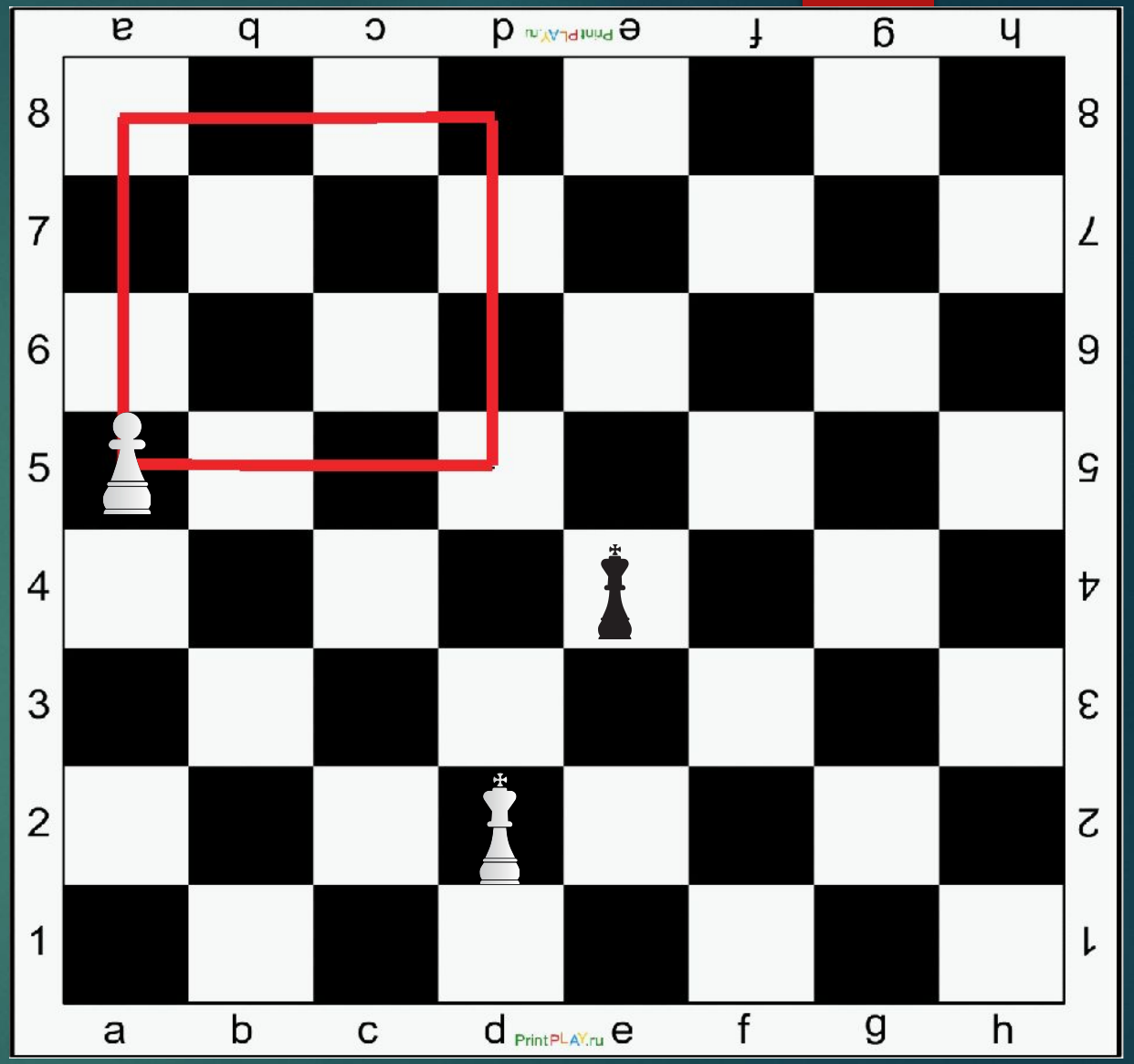

При ходе чёрных король успевает попасть на поле квадрата: Кр e4-d5, но если ход белых, то чёрный король “опаздывает на поезд” и пешка проходит в ферзи.

МАТЕМАТИКА НА ШАХМАТНОЙ ДОСКЕ

Вывод : шахматисту, знающему математику, легче выигрывать. Математику, знающему азы шахмат, легче решать разные интересные задачи.

СПАСИБО ЗА ВНИМАНИЕ !

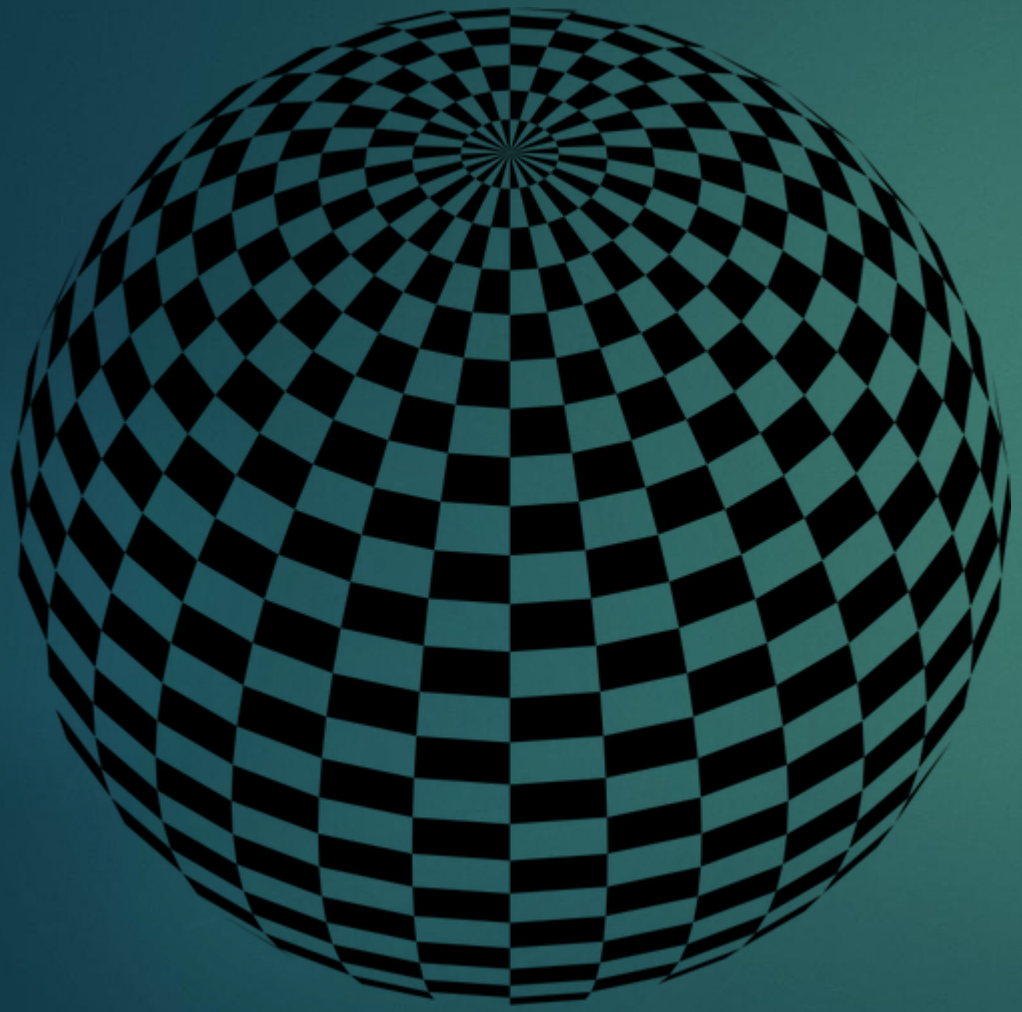

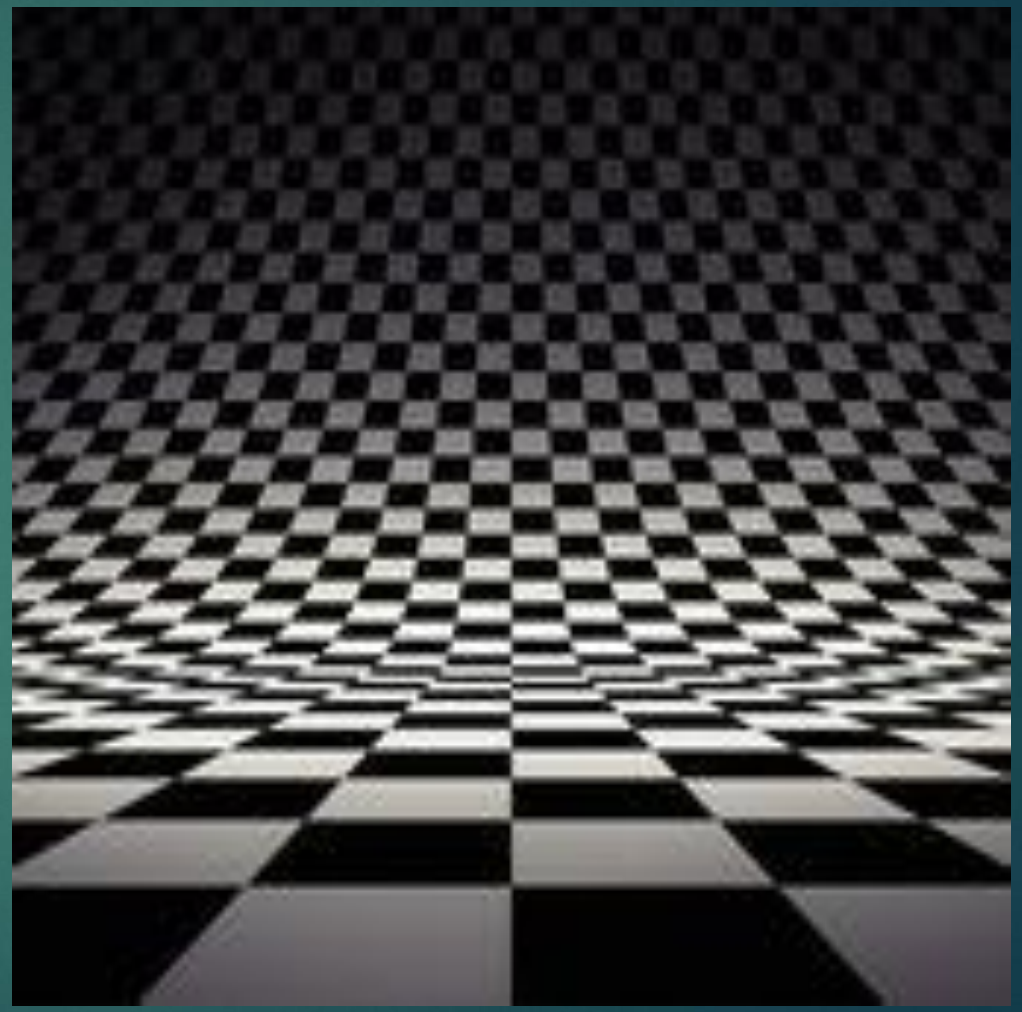