Р А Ф

И

К А

АФРИКА

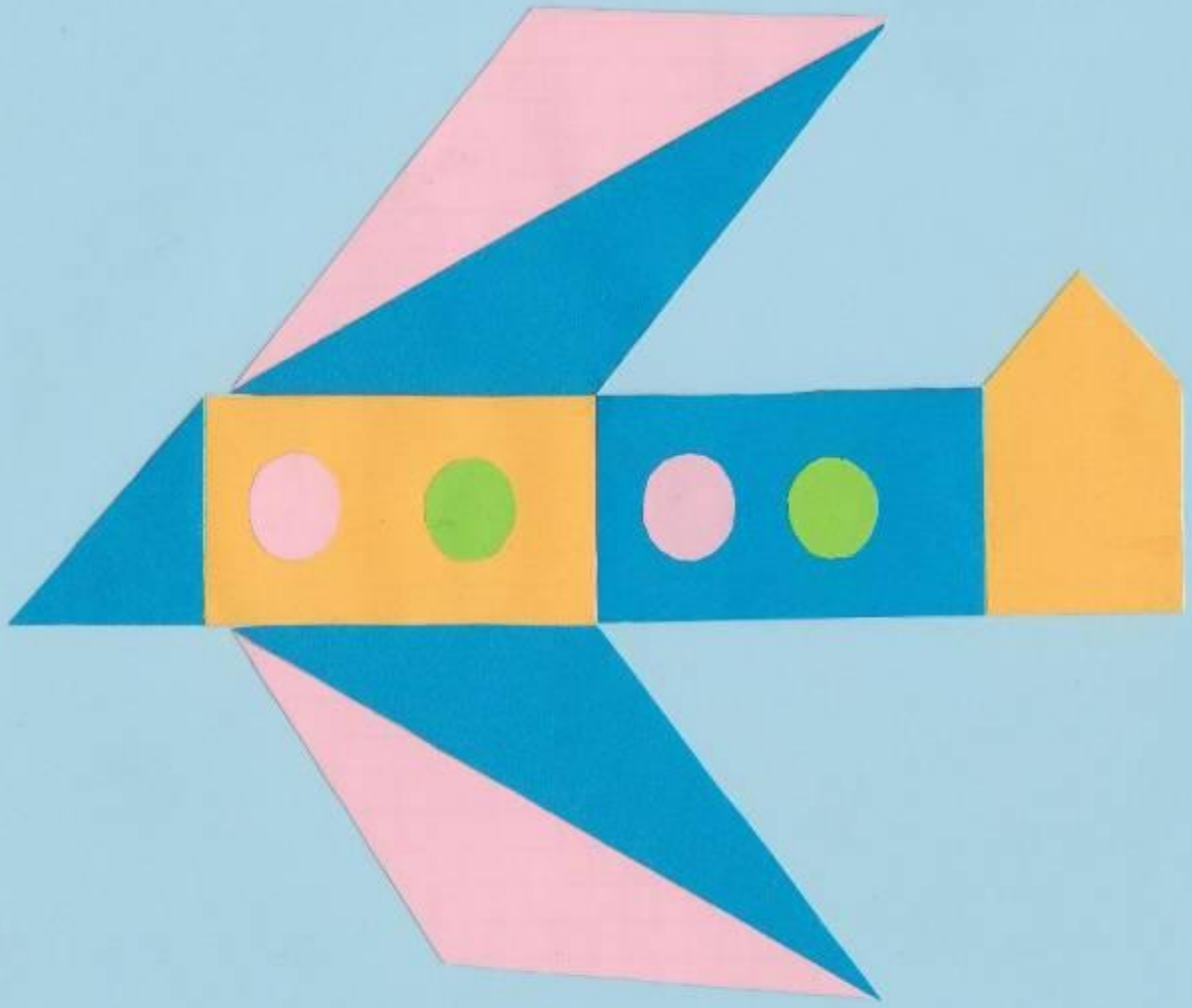

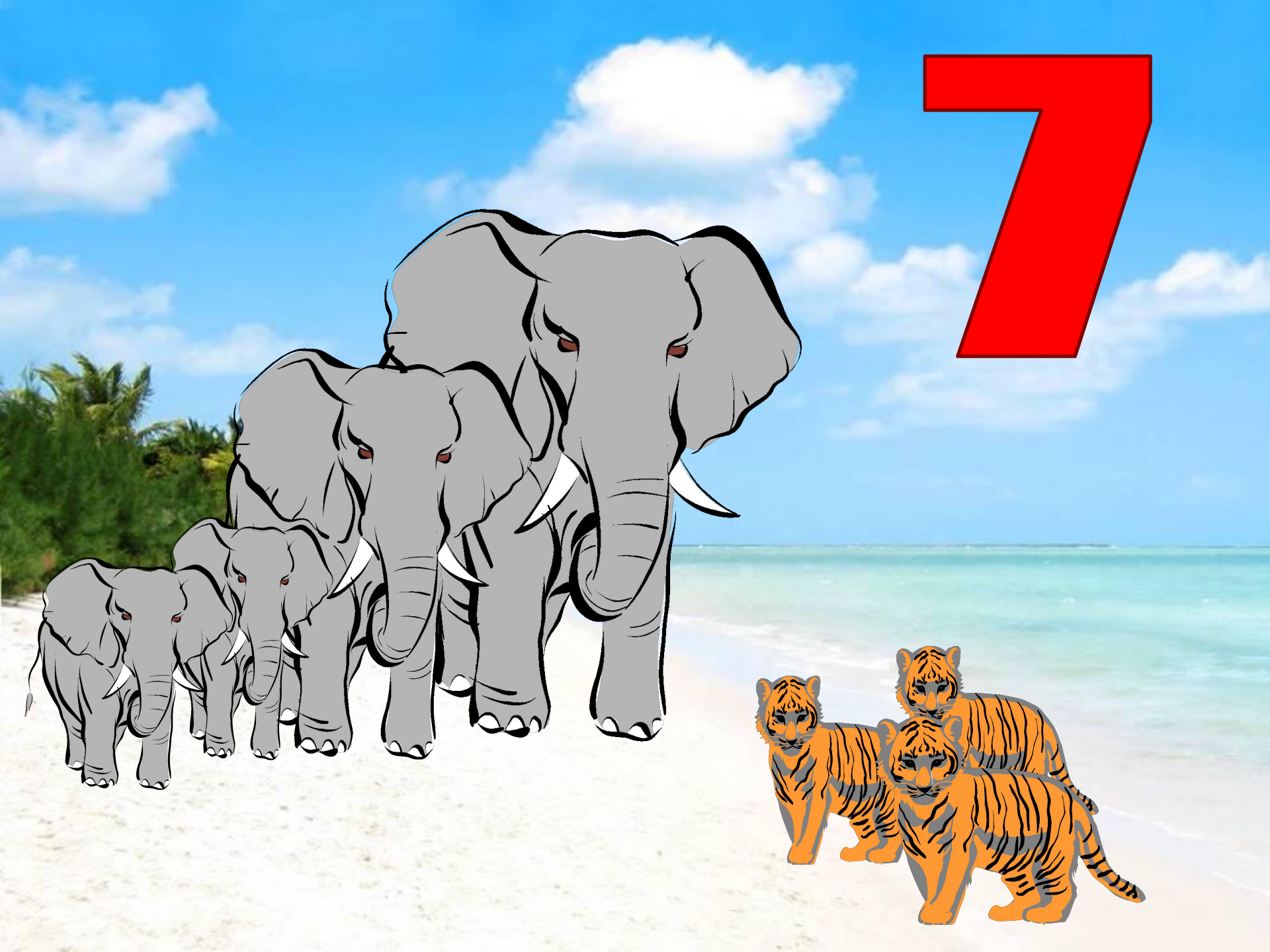
7

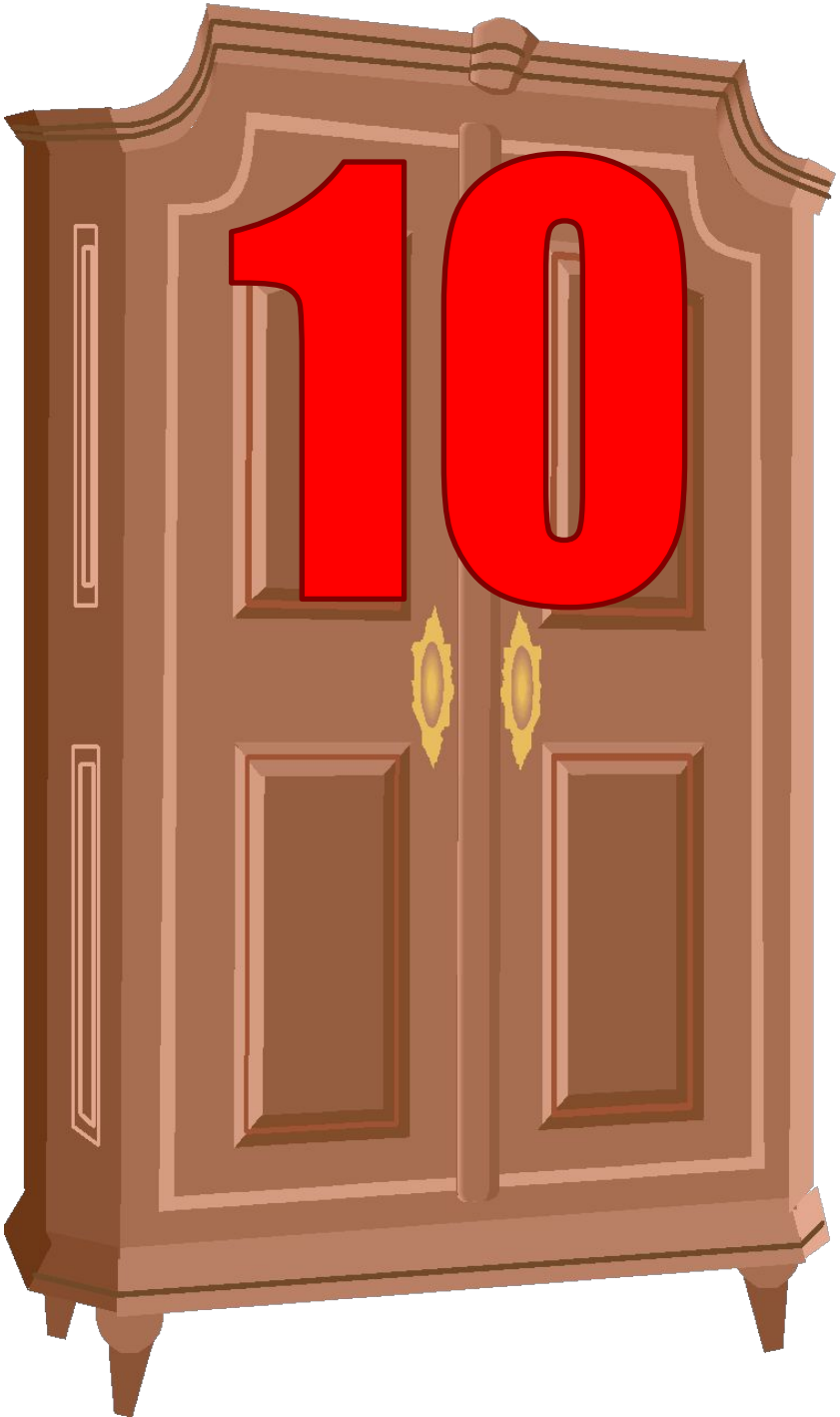
10

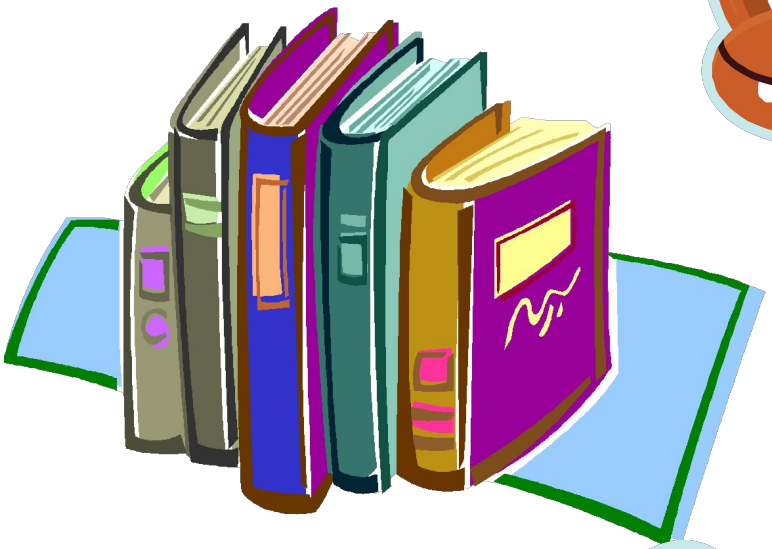

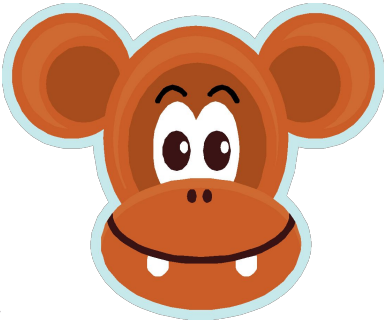

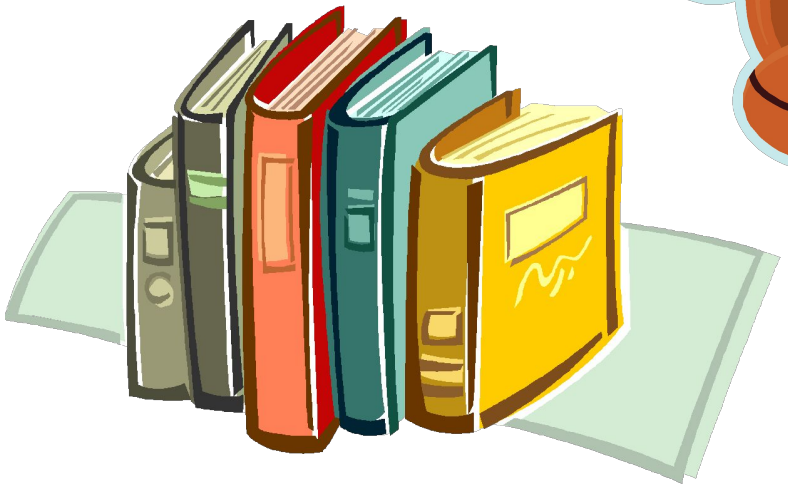

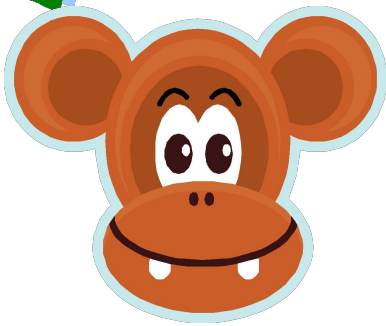

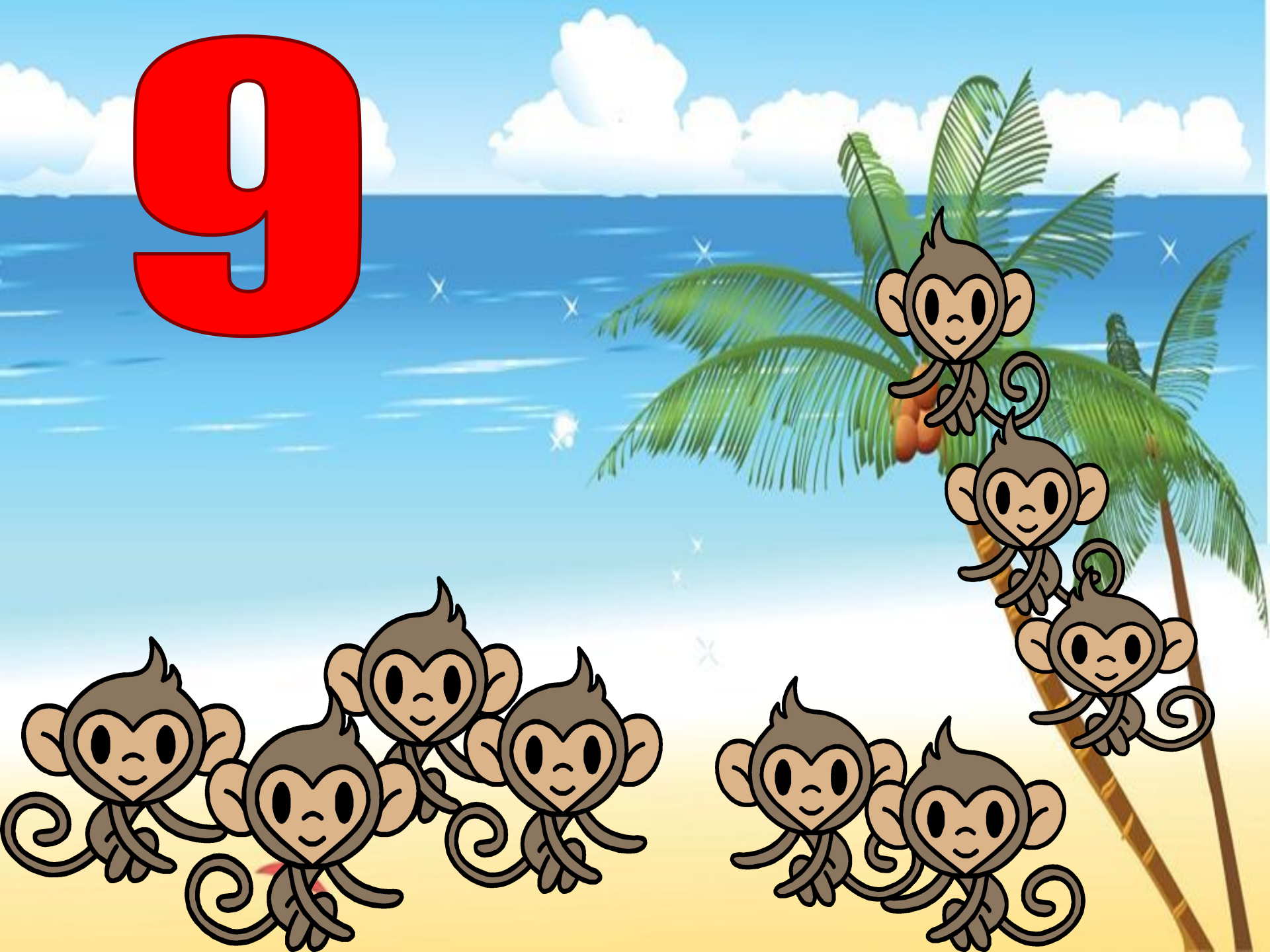
9

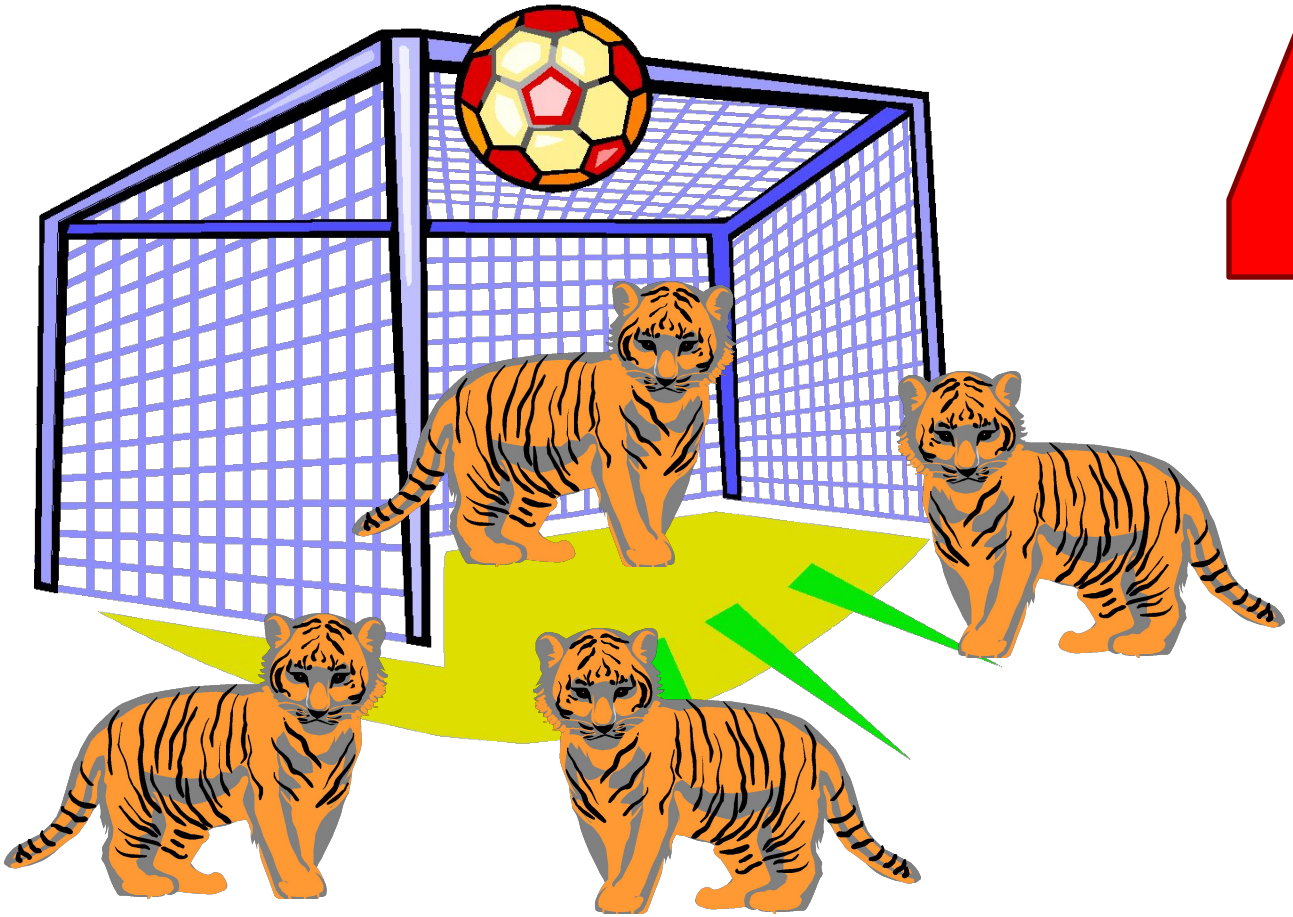

4

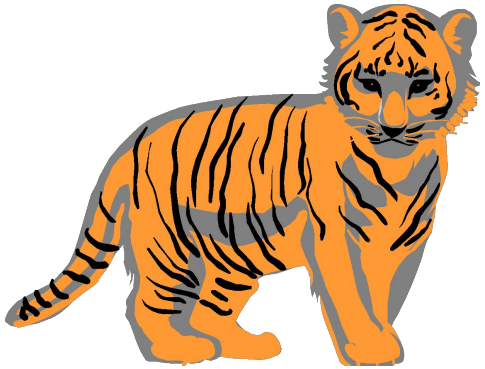

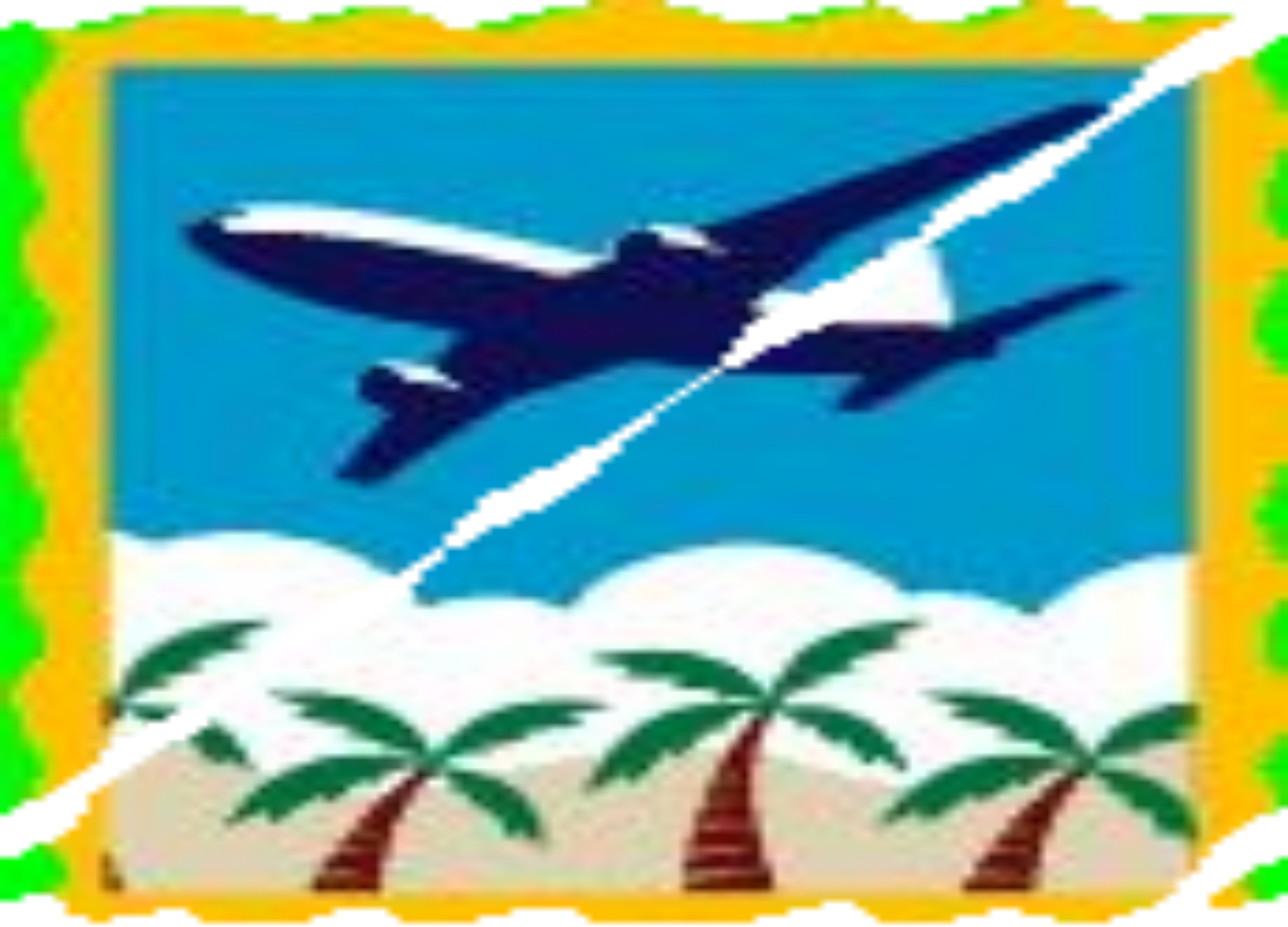

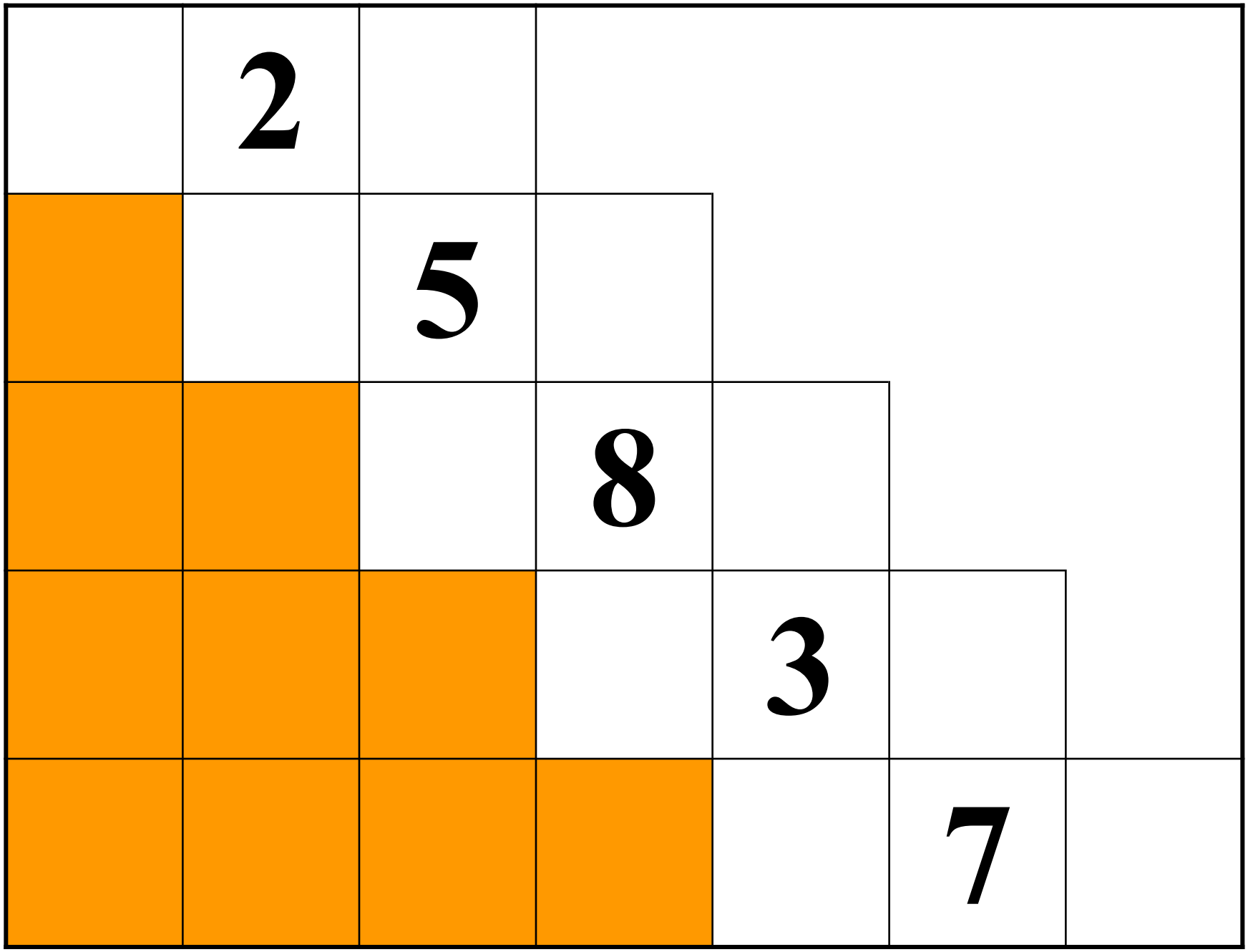
2
5
8
3
7

1	2	3				
		5				
			8			
				3		
					7	

1	2	3				
	4	5	6			
			8			
				3		
					7	

1	2	3				
	4	5	6			
		7	8	9		
				3		
					7	

1	2	3				
	4	5	6			
		7	8	9		
			2	3	4	
					7	

1	2	3				
	4	5	6			
		7	8	9		
			2	3	4	
				6	7	8

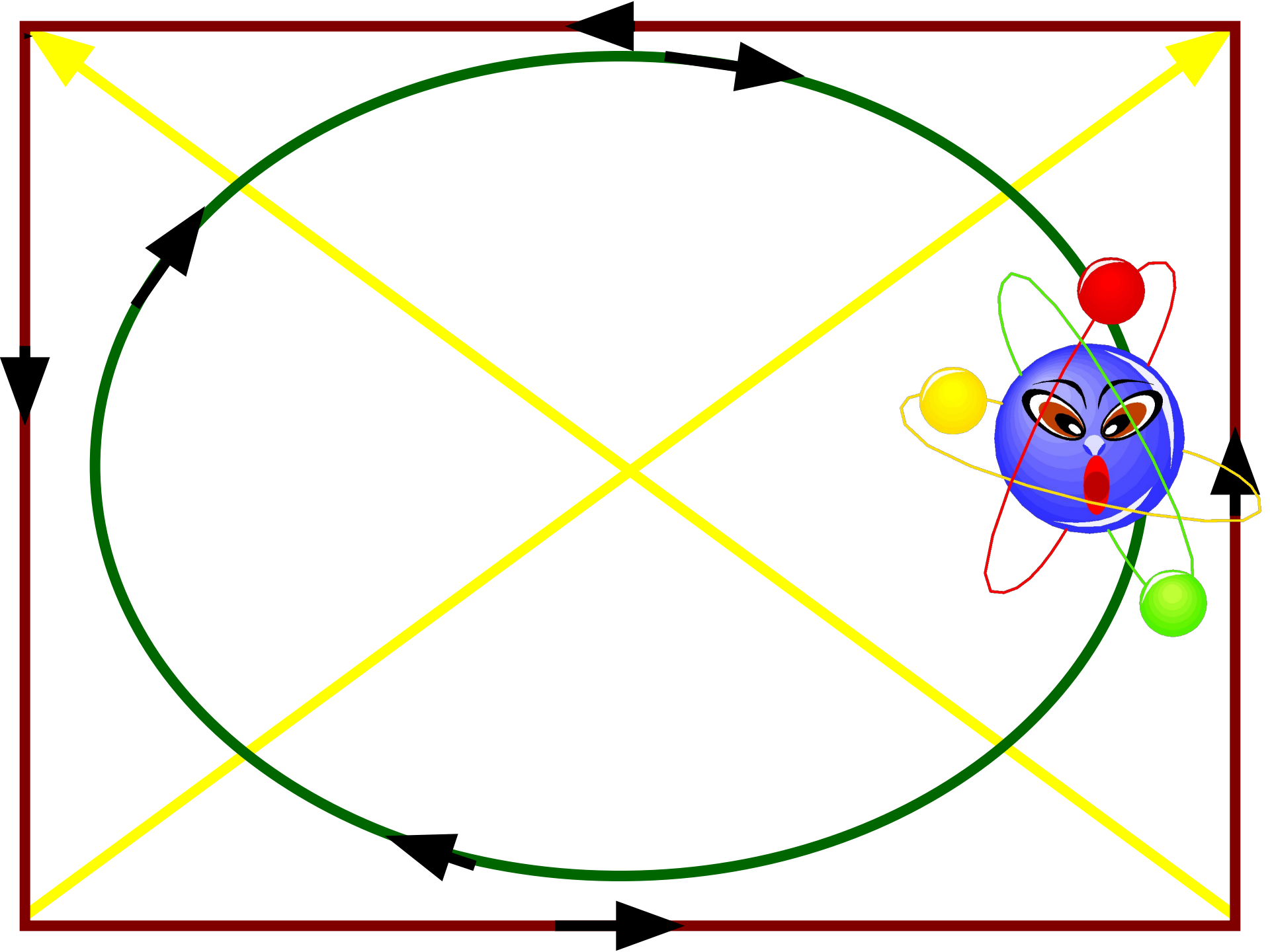

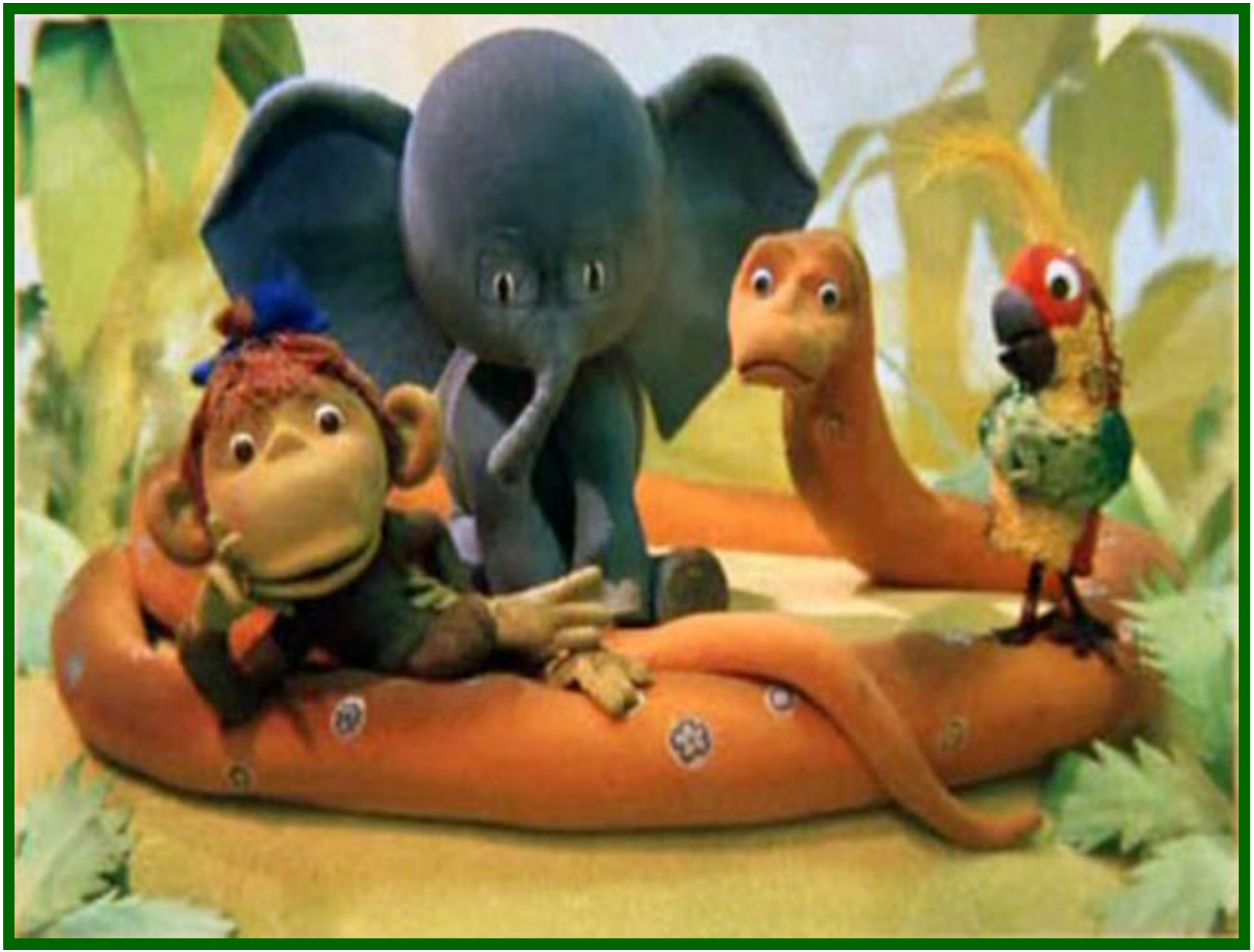

Найди единицы длины

кг ц т га

дм

г мг см л

Отрезок 10 см.

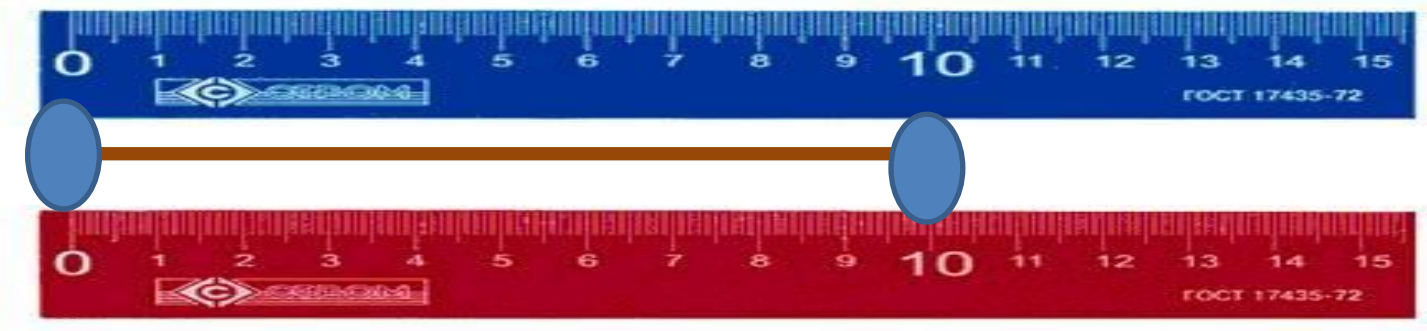

Учебник, с.62, № 1, 2, 3.

Дециметр

1 дм = 10 см

1 дм = 10 см

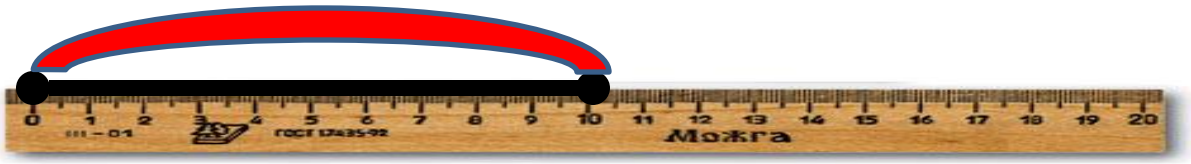

Тетрадь, с. 9, № 2, 3.

Где удобно использовать дециметр в жизни.

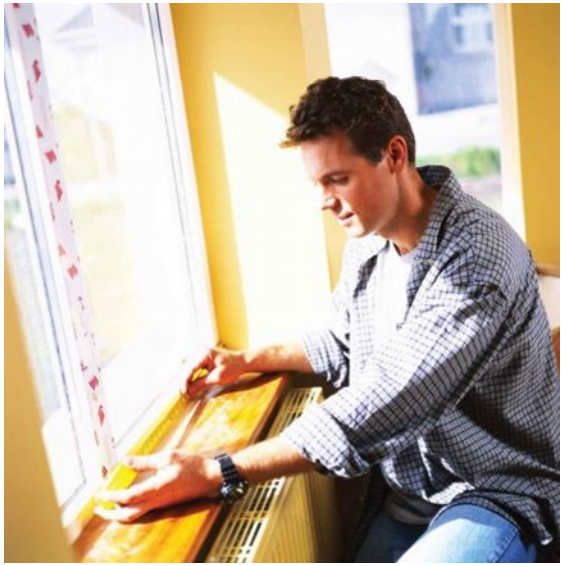

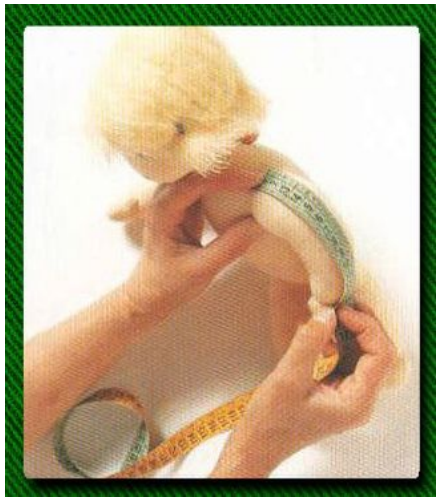

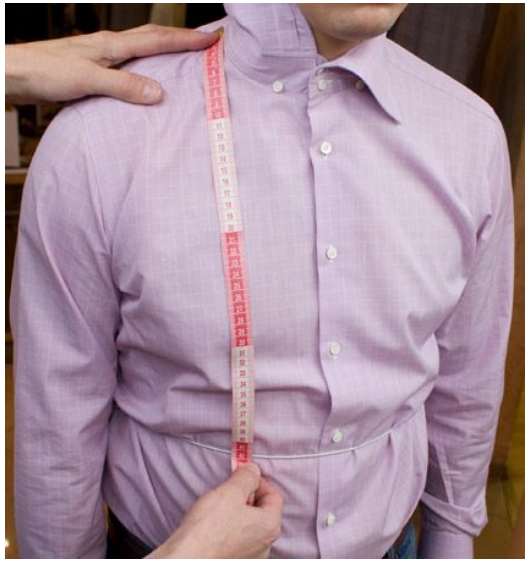

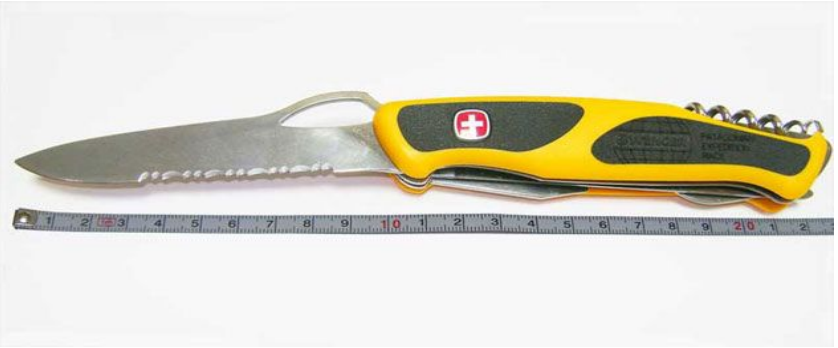

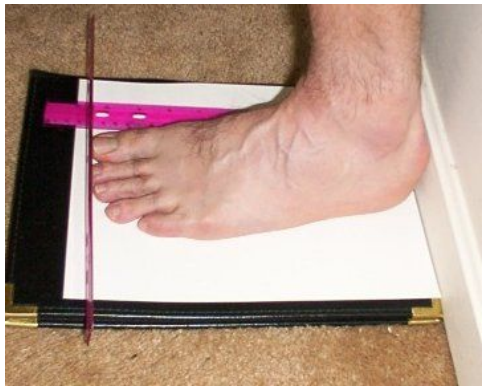

Что можно измерить с помощью дециметра?

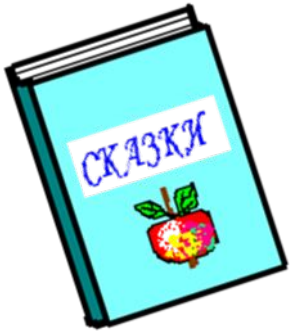

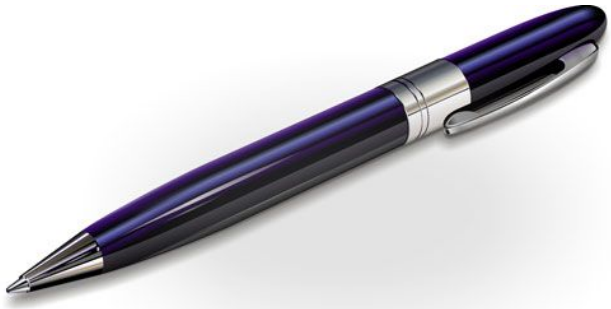

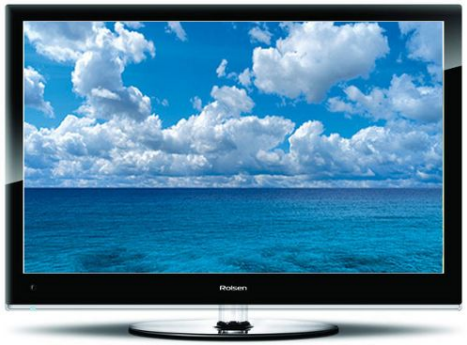

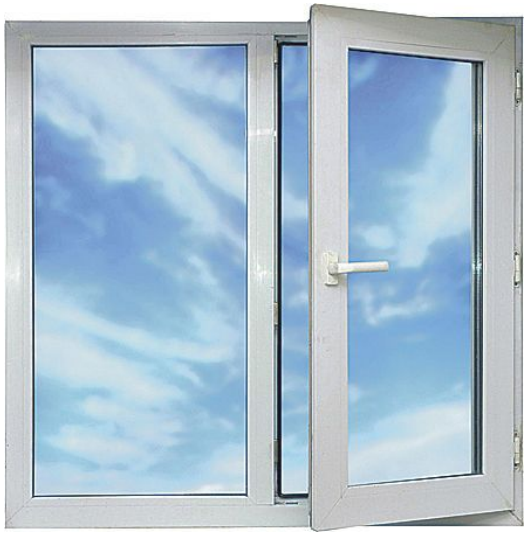

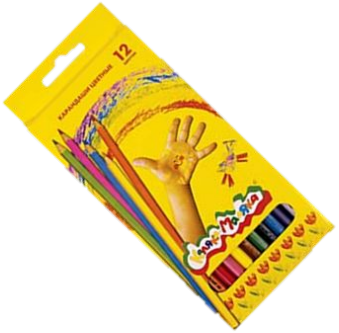

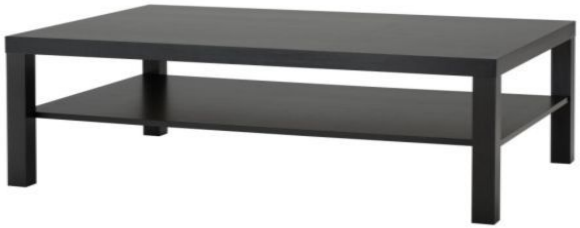

Оцени свою работу на уроке!

- *сегодня я узнал…*
- *было интересно…*
- *было трудно…*
- *я понял, что…*
- *теперь я могу…*
- *я научился…*
- *у меня получилось*
- *меня удивило*

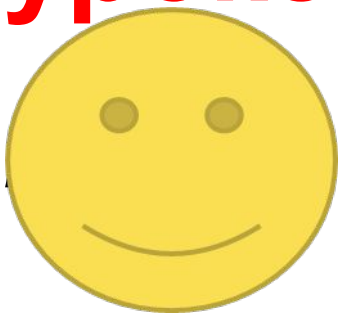

Получилось, но не так как хотелось

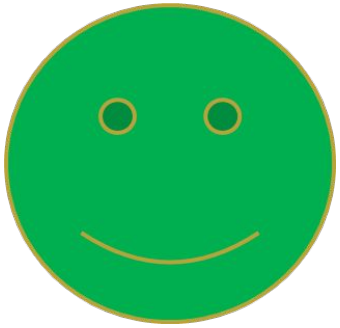

Все получилось

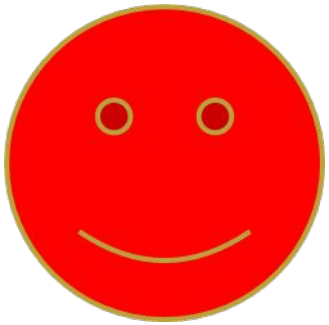

Требуется помощь