Построение параллельных прямых.

Повторение

- *Какие прямые называются параллельными?*
- *Назовите углы, образованные при пересечении параллельных прямых секущей*
- *Сформулируйте признаки параллельности прямых.*

Выберите верные утверждения:

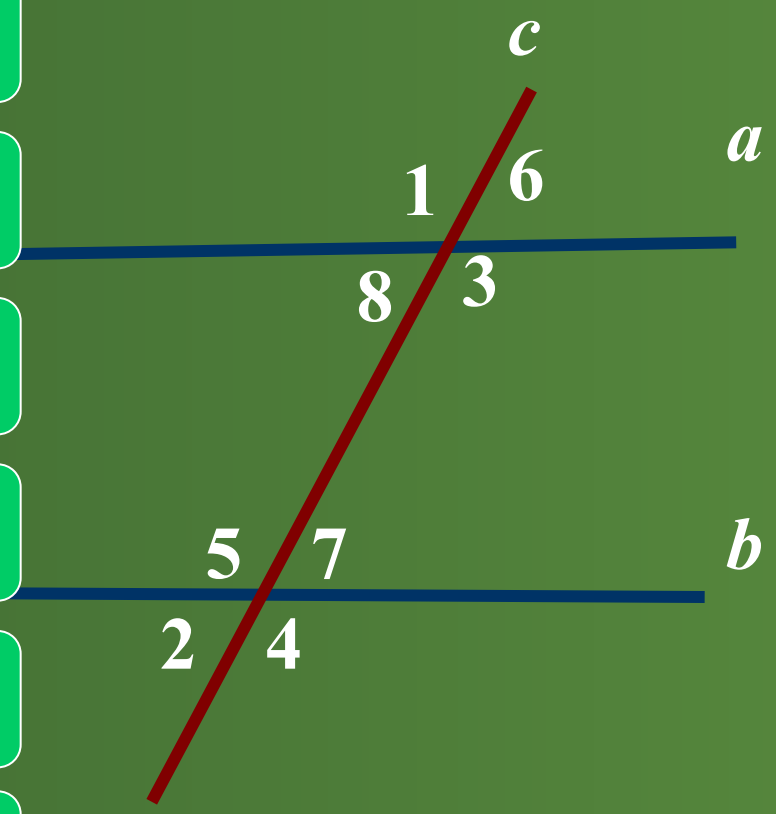

$\angle 1$ и $\angle 3$ - вертикальные

$\angle 5$ и $\angle 1$ - односторонние

$\angle 7$ и $\angle 6$ - соответственные

$\angle 5$ и $\angle 3$ - накрест лежащие

$\angle 2$ и $\angle 4$ - смежные

$\angle 7$ и $\angle 1$ - накрест лежащие

$\angle 3$ и $\angle 7$ - односторонние

Выберите верные утверждения: если $a \parallel b$,

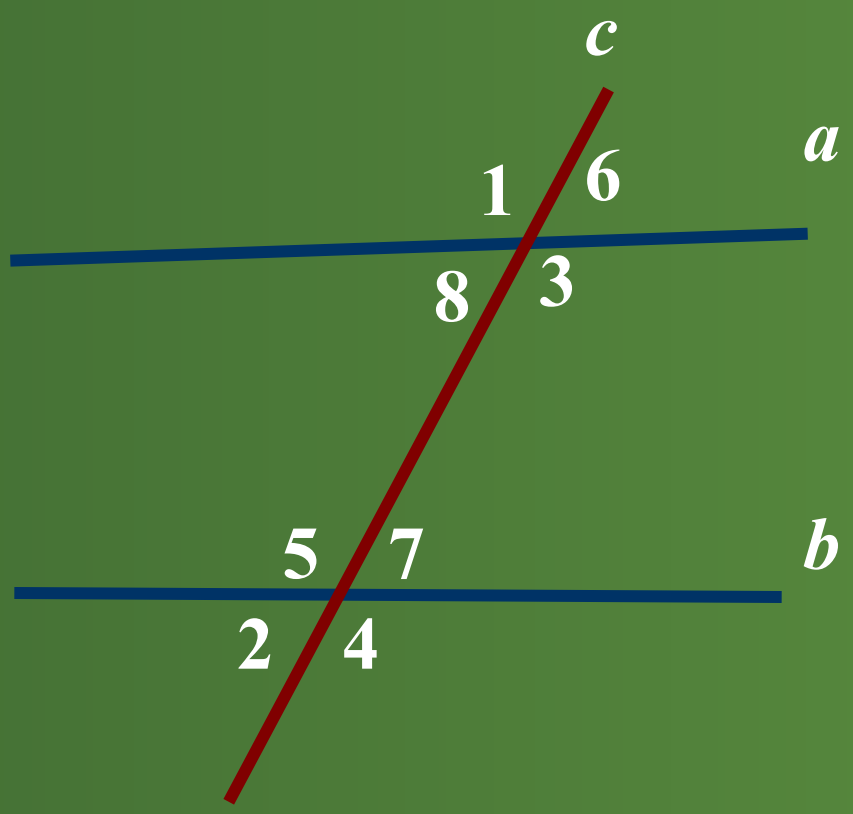

$\angle 1 = \angle 3$

$\angle 8 + \angle 5 = 180^0$

$\angle 7 = \angle 6$

$\angle 8 + \angle 3 = 180^0$

$\angle 5 = \angle 3$

$\angle 1 + \angle 4 = 180^0$

$\angle 2 = \angle 6$

Параллельны ли прямые a и b

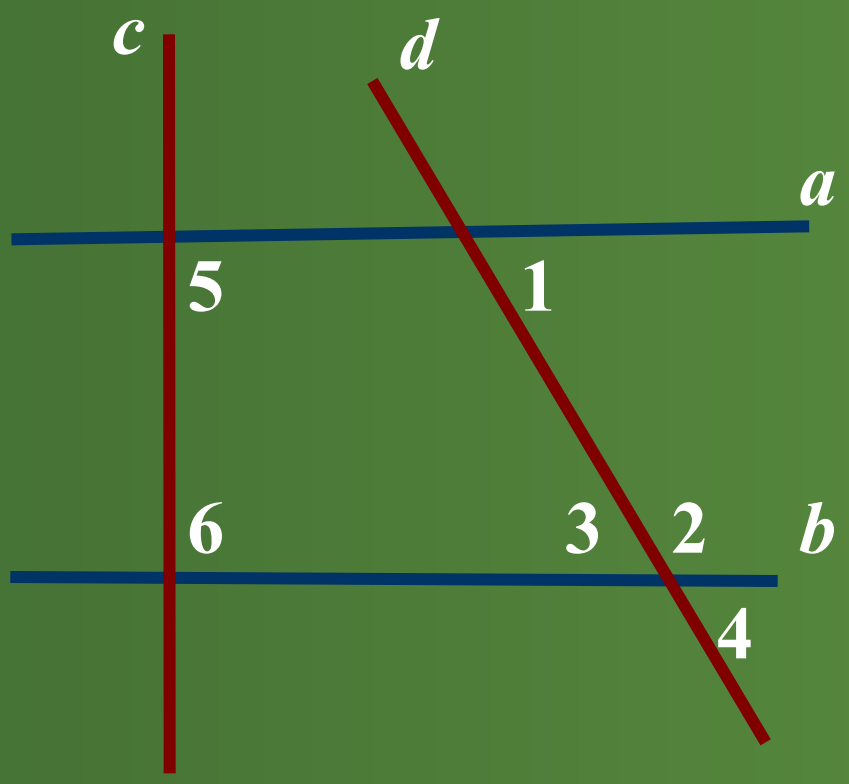

$\angle 1 = \angle 3$ ДА

$\angle 1 = \angle 4$ ДА

$\angle 1 + \angle 2 = 180^\circ$ ДА

$\angle 5 = \angle 6 = 90$ ДА

$\angle 1 = \angle 2$ НЕТ

Параллельны ли прямые a и b, если

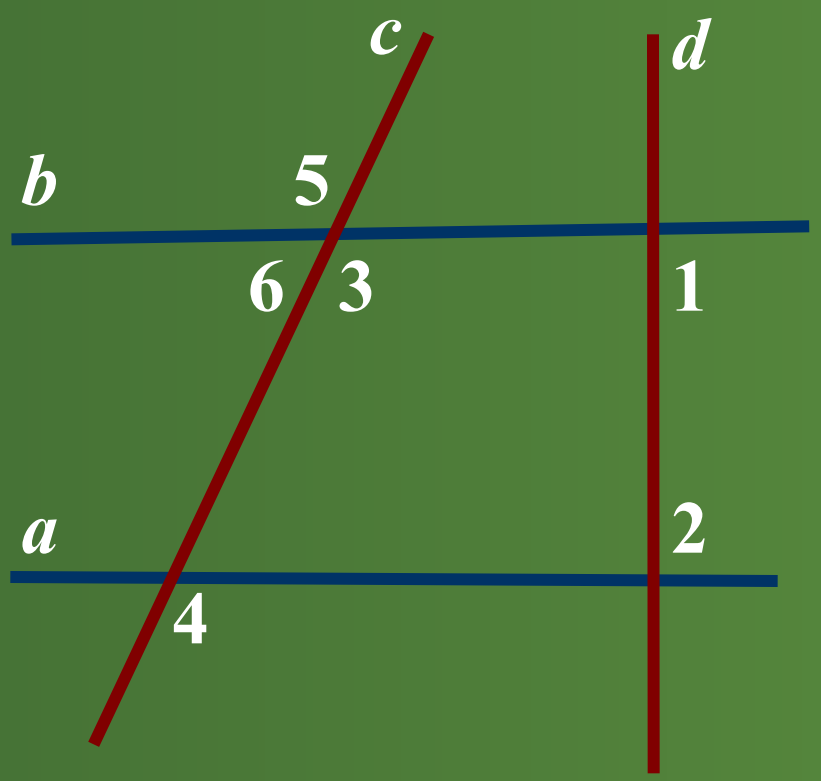

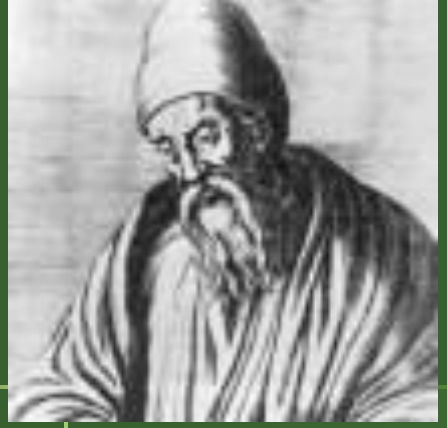

$\angle 3 = \angle 4$ ДА

$\angle 4 = \angle 5$ ДА

$\angle 6 = \angle 4$ НЕТ

$\angle 1 = \angle 2 = 90^0$ ДА

$\angle 4 + \angle 6 = 180$ ДА

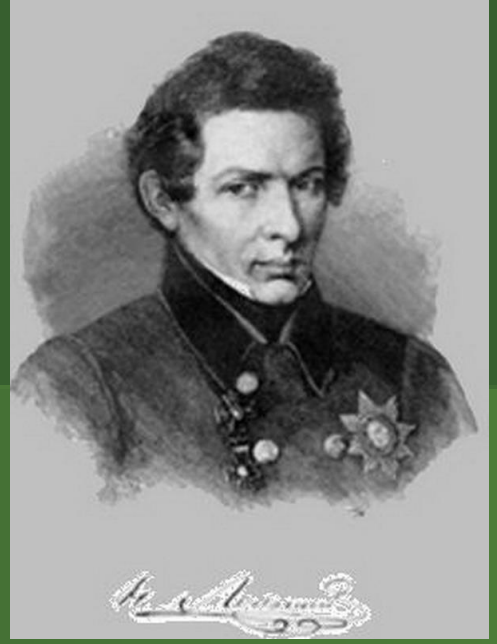

Евклид
III *век до н.э.*

Николай Иванович Лобачевский
1792 - 1856

Формулировка Евклида: И если прямая И если прямая, падающая на две прямые, образует внутренние и по одну сторону углы И если прямая, падающая на две прямые, образует внутренние и по одну сторону углы, меньшие двух прямых, то продолженные неограниченно эти прямые встретятся с той стороны, где углы меньше двух прямых.

Современная формулировка: Через точку, не лежащую на данной прямой, проходит не более одной прямой, лежащей с данной прямой в одной плоскости и не пересекающей её.

Аксиома Лобачевского: Через точку, не лежащую на данной прямой, проходят по крайней мере две прямые, лежащие с данной прямой в одной плоскости и не пересекающие её.

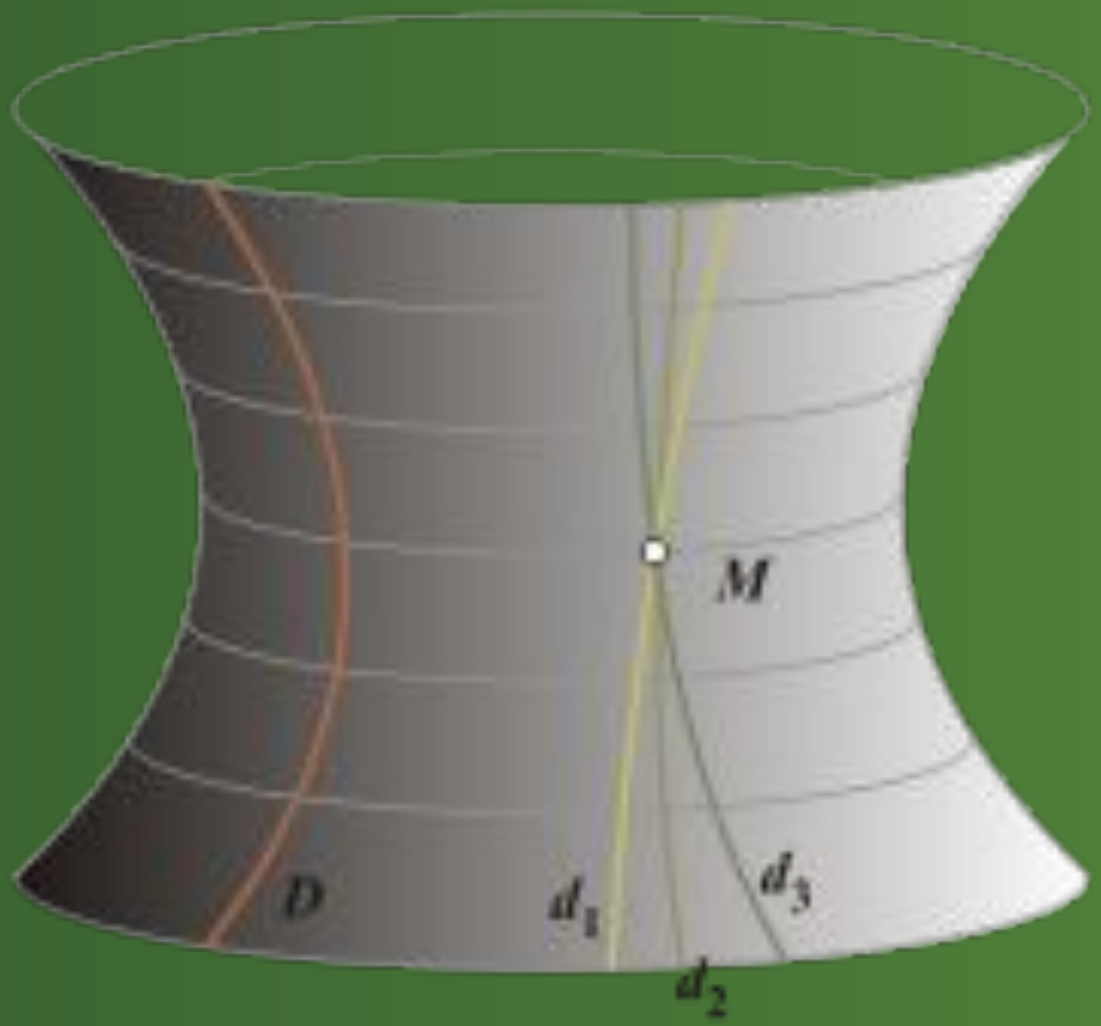

Наглядное представление геометрии Лобачевского: через точку M проходят две прямые, параллельные прямой D

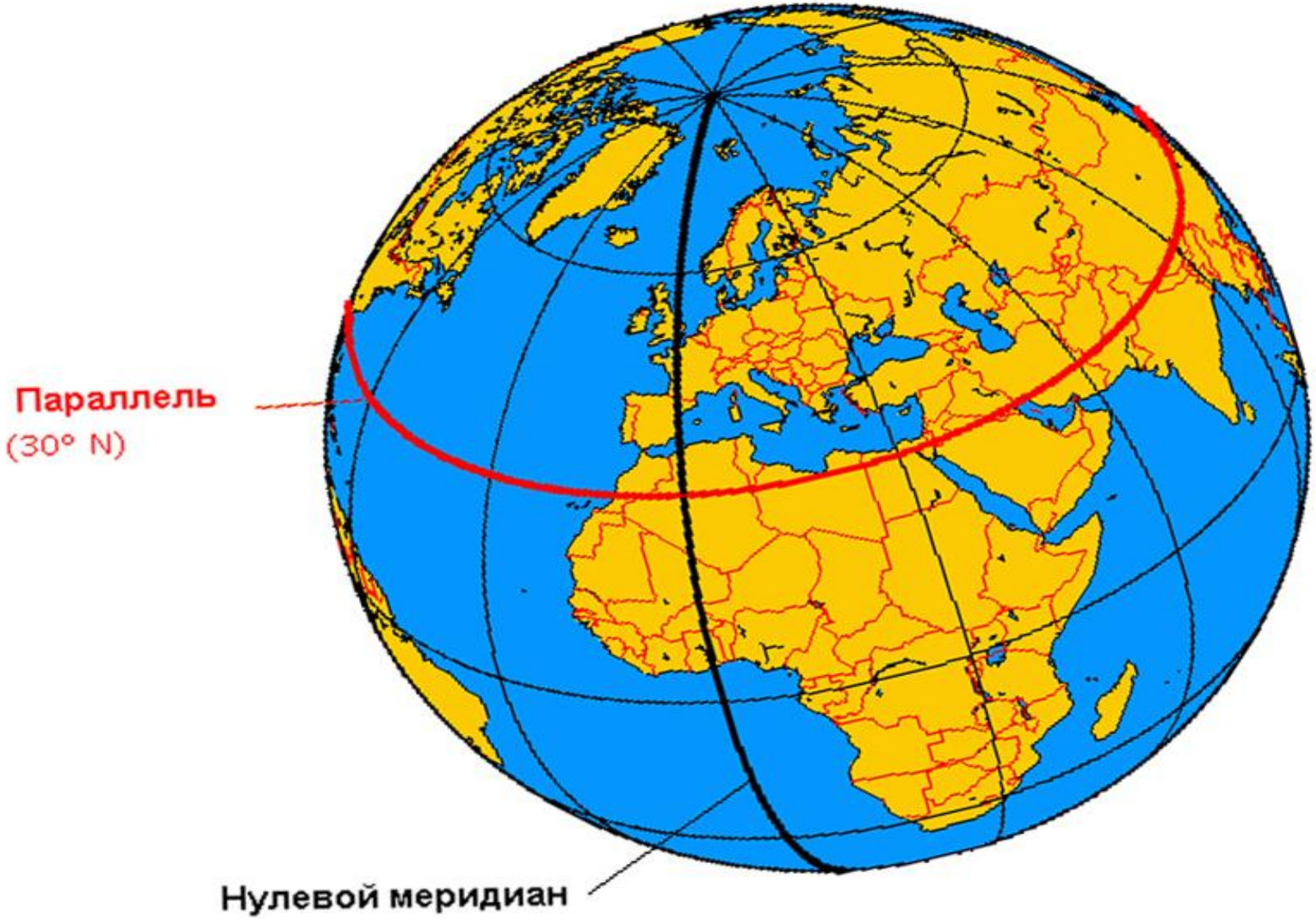
Параллель
(30° N)
Нулевой меридиан

1 способ построения параллельных прямых

Рейсшина

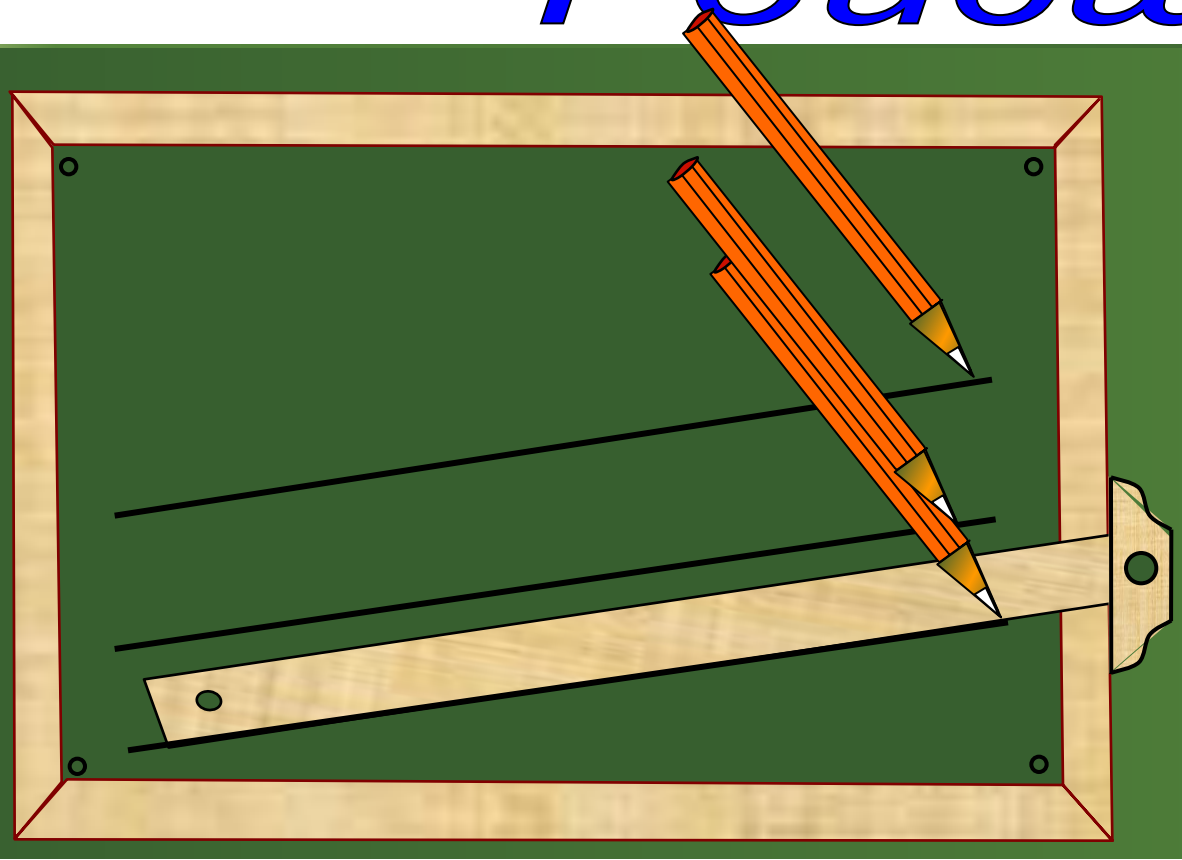

Рейсшина — чертёжная линейка с ортогональной перекладиной на одном конце, используется для проведения параллельных линий

2 способ построения параллельных прямых

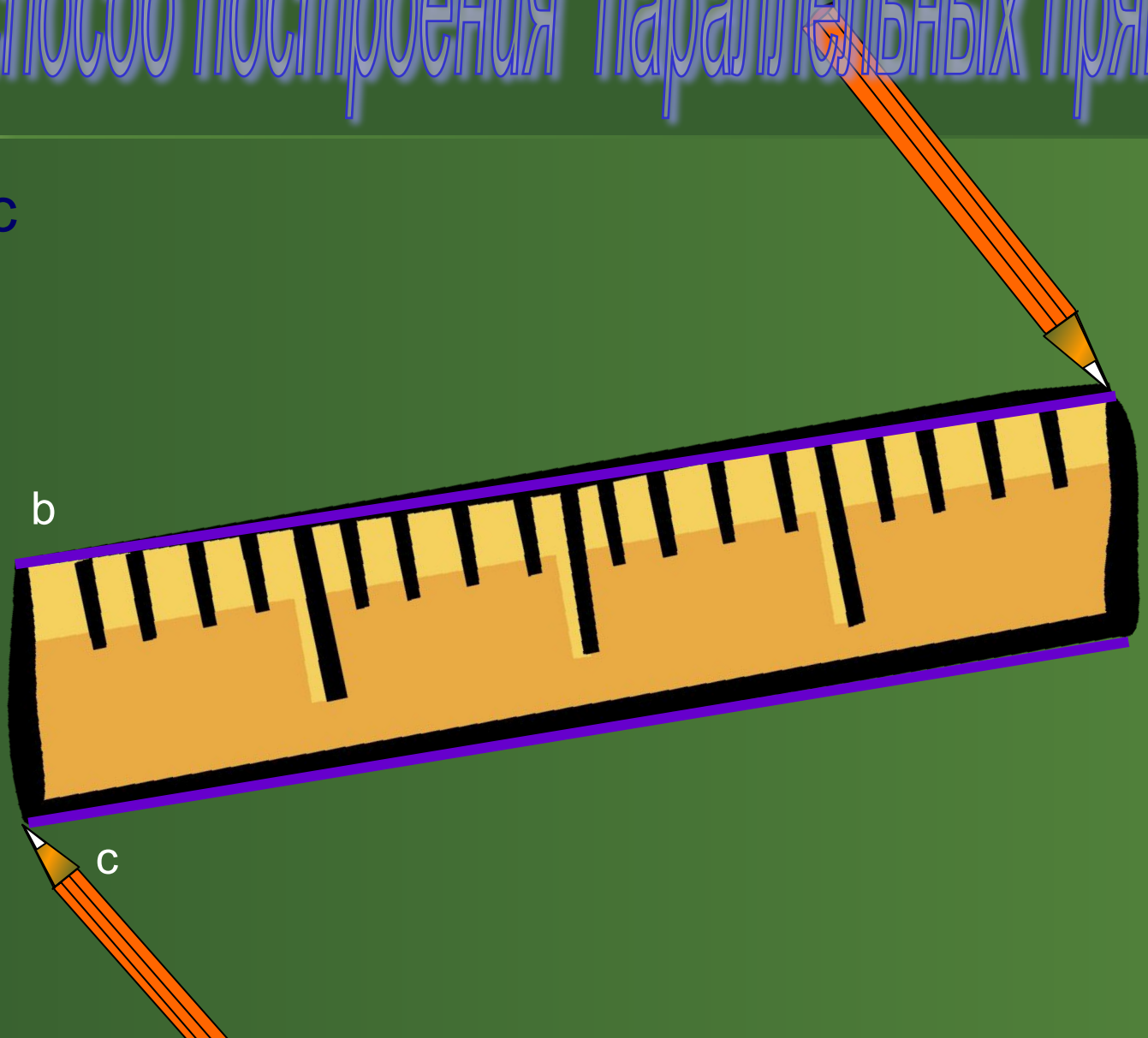

b||c

1 задание.

Постройте
с помощью линейки
параллельные прямые a и b.

3 способ построения параллельных прямых

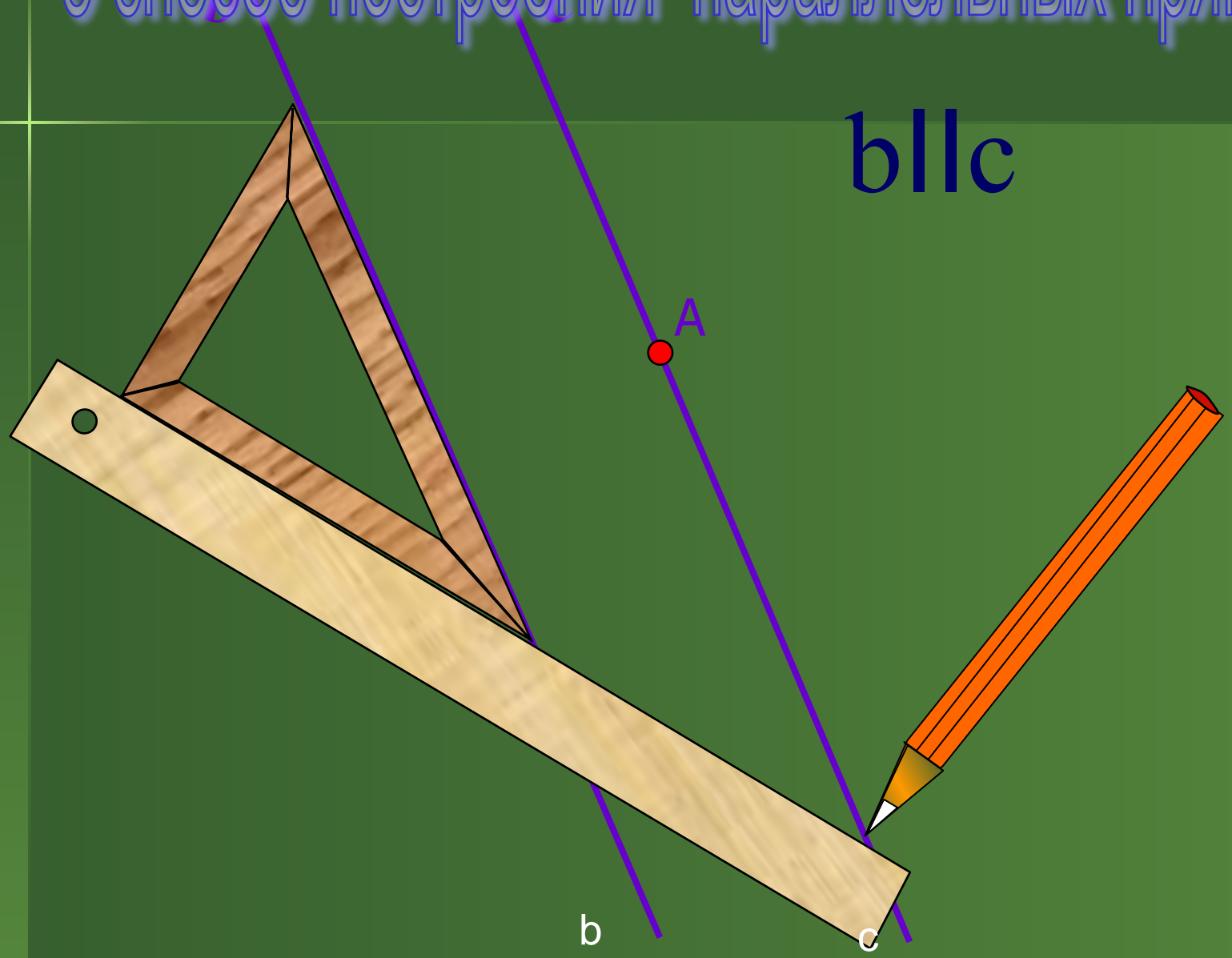

b||c

2 задание.

Постройте

с помощью угольника и линейки

параллельные прямые m и n.

Две прямые, перпендикулярные третьей, не пересекаются

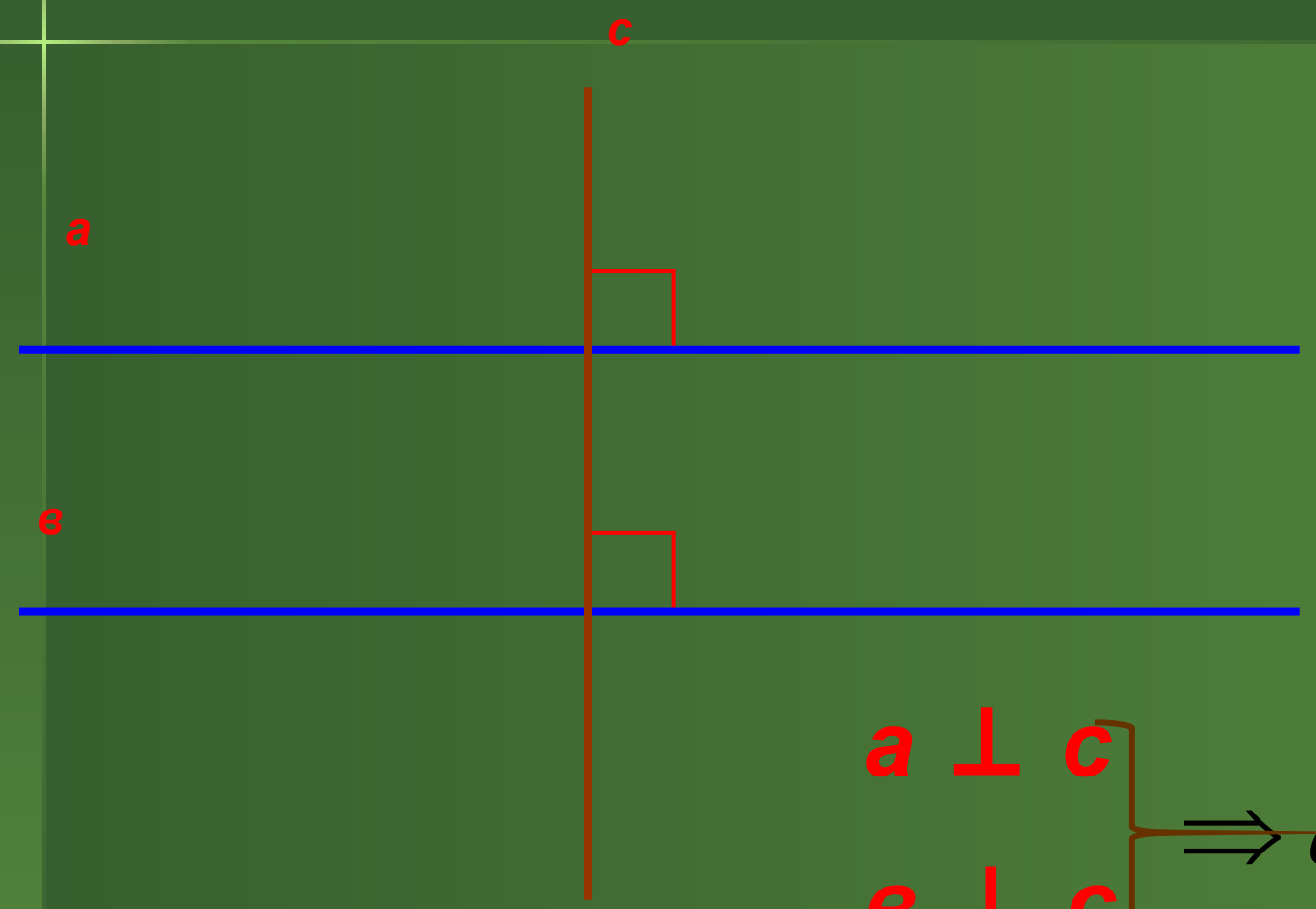

$$\left.\begin{array}{l} a \perp c \\ в \perp c \end{array}\right\} \Rightarrow a \,//\, в$$

3 задание.

Постройте с помощью угольника параллельные прямые p и t.

4 способ построения параллельных прямых

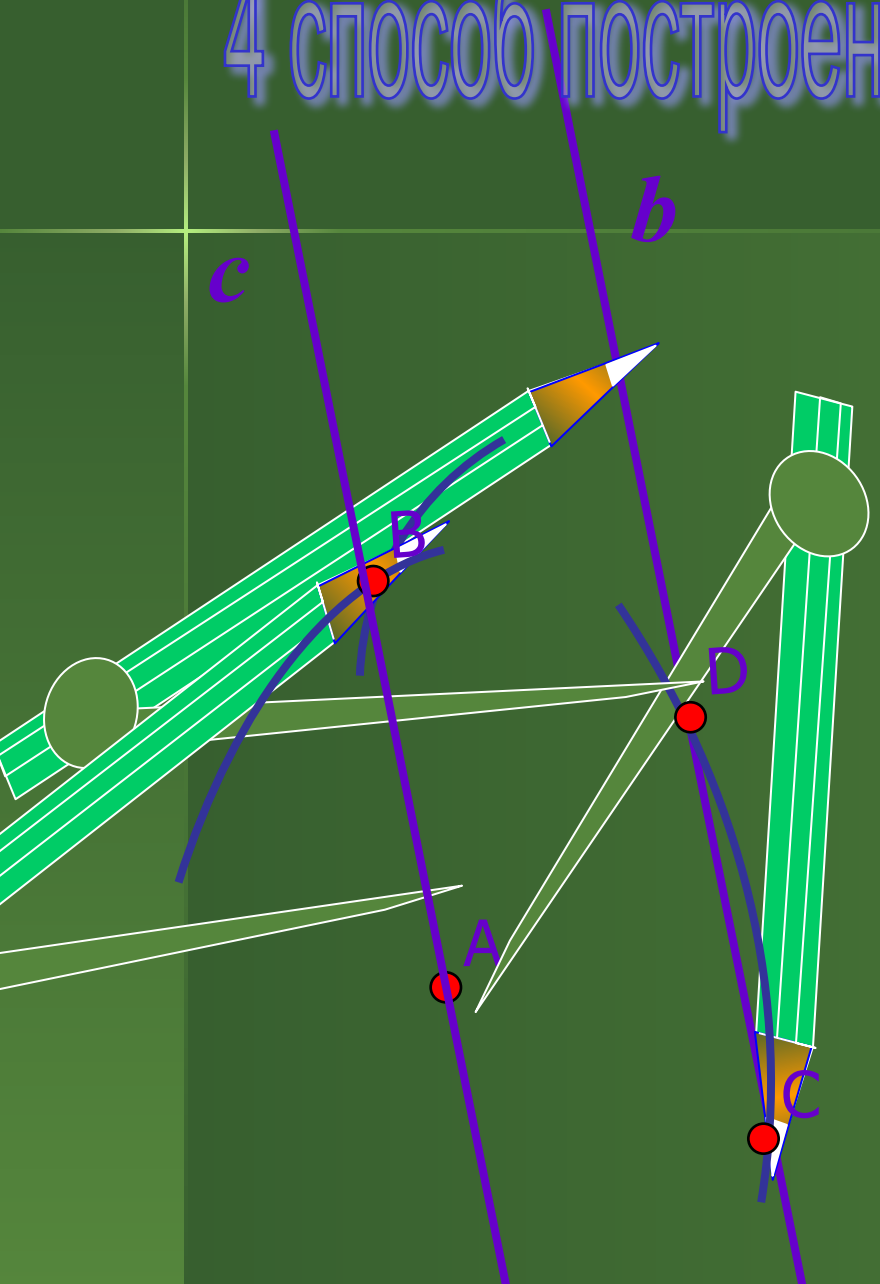

b||c

4 задание.

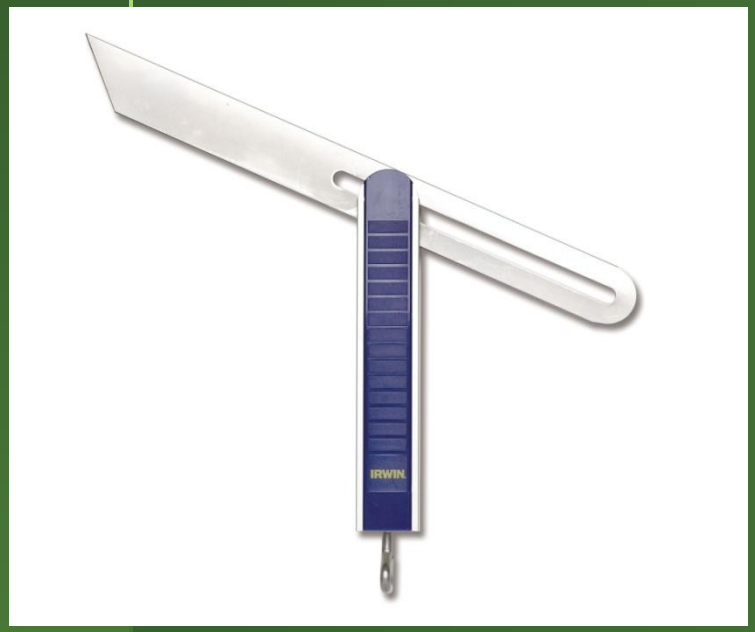

Постройте

с помощью циркуля и линейки

параллельные прямые x и y.

Малка -

инструмент для перенесения угловых размеров при разметке деталей, для построения параллельных прямых.

Электронный угломер (малка)

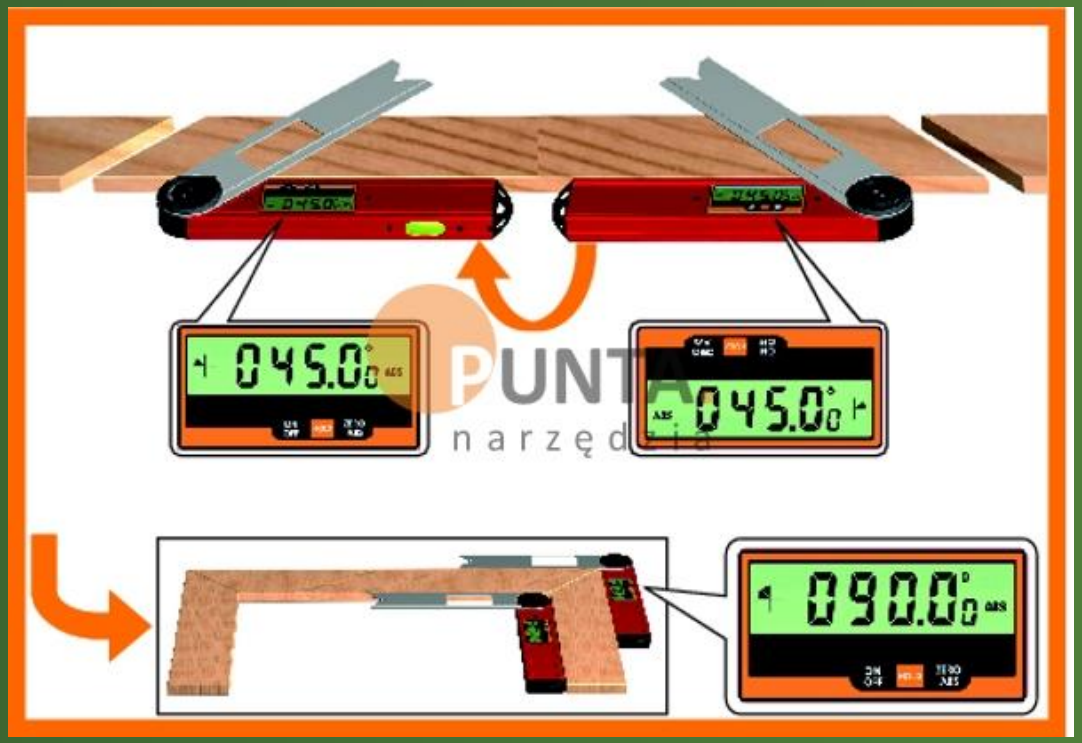

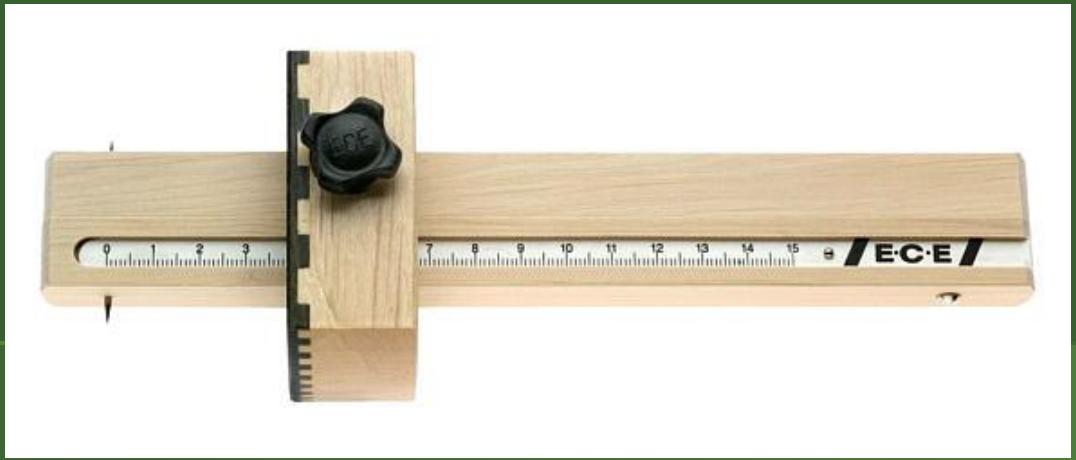

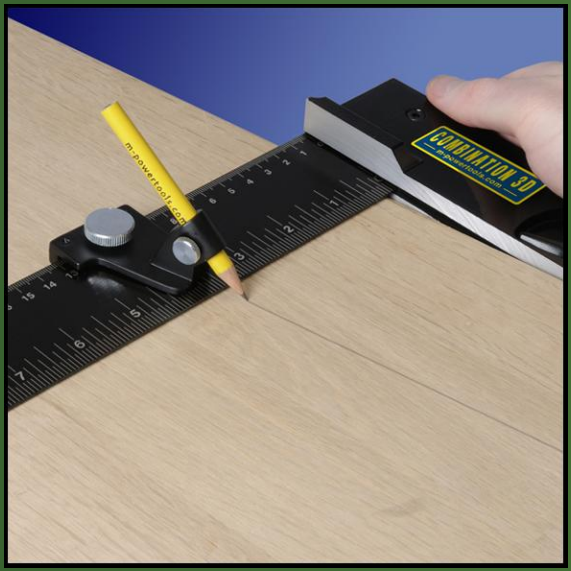

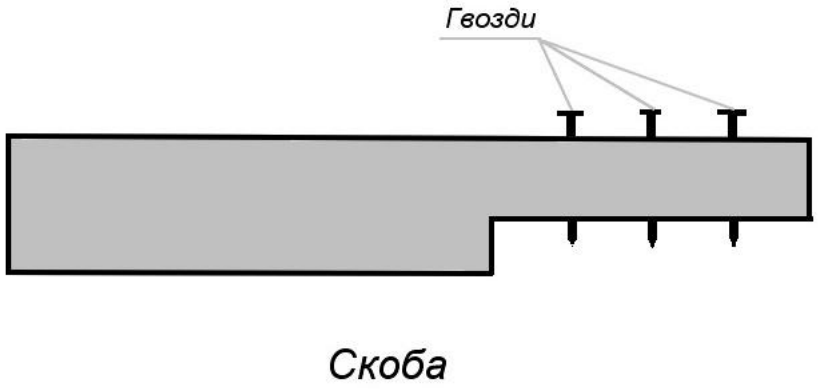

Рейсмус –

инструмент для проведения на заготовке разметочных линий, параллельных выбранной базовой линии

Скоба

Для одновременного прочерчивания большего количества линий или в случае, когда нет необходимости в изменении размеров, вместо рейсмуса может быть использована скоба. Скоба представляет собой деревянный брусок с выступом, в который забито необходимое количество гвоздей.

Проведение параллельных прямых на местности

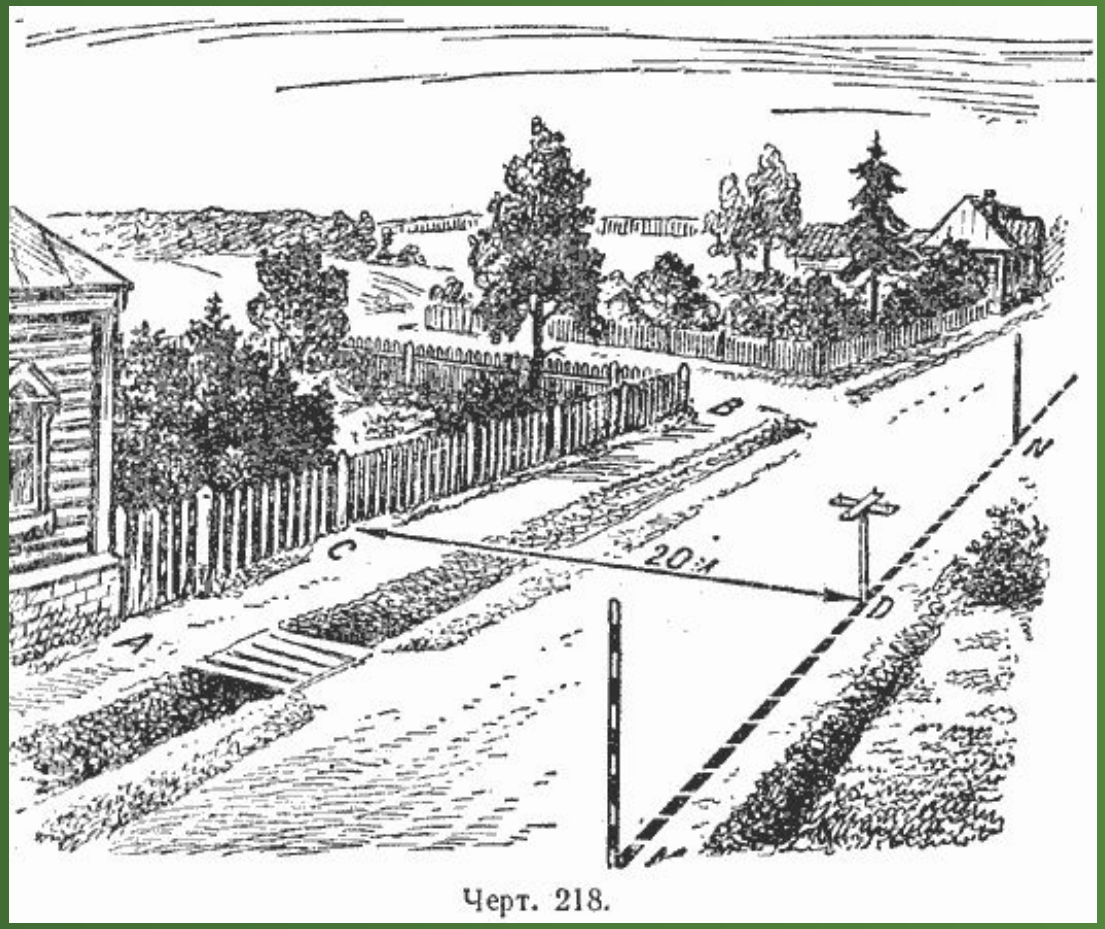

Черт. 218.

Эккер - прибор для построения на местности прямых углов, состоит из 2 взаимно перпендикулярных планок

Оптические иллюзии

Иллюзия кафе "Wall" Иллюзия обнаружена Р. Грегори в кафе "Wall" в Бристоле (Richard Gregory, 1979).

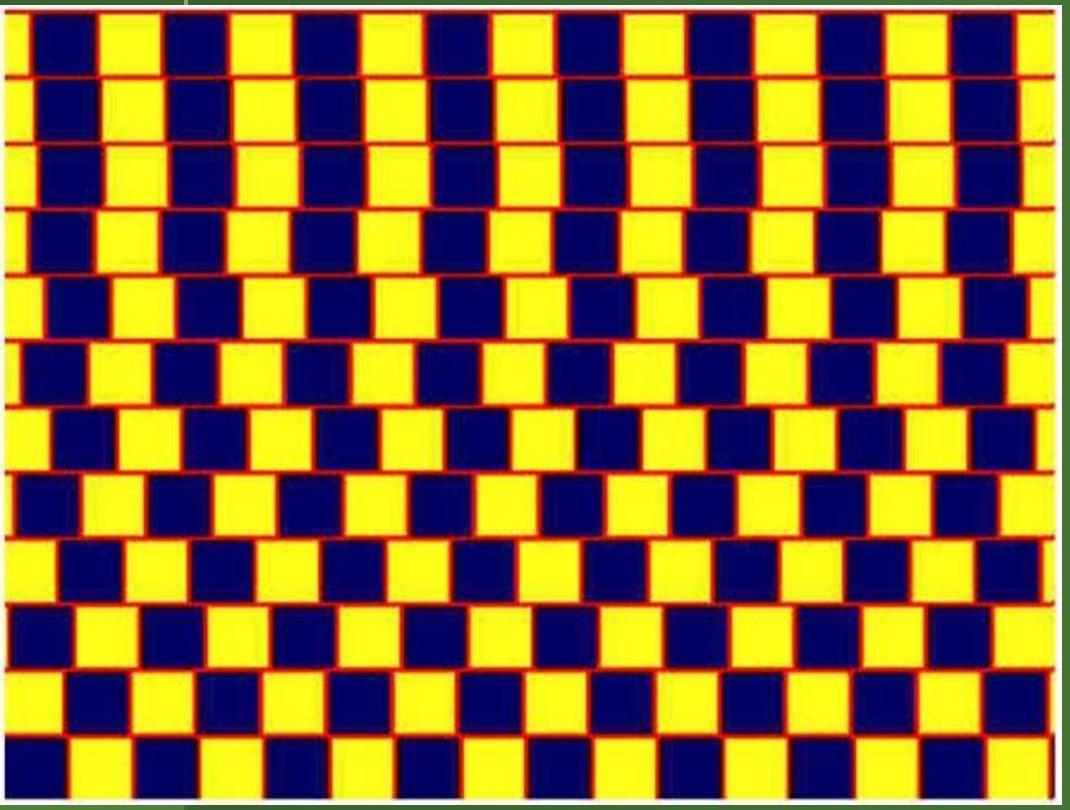

Иллюзия Геринга (иллюзия веера)

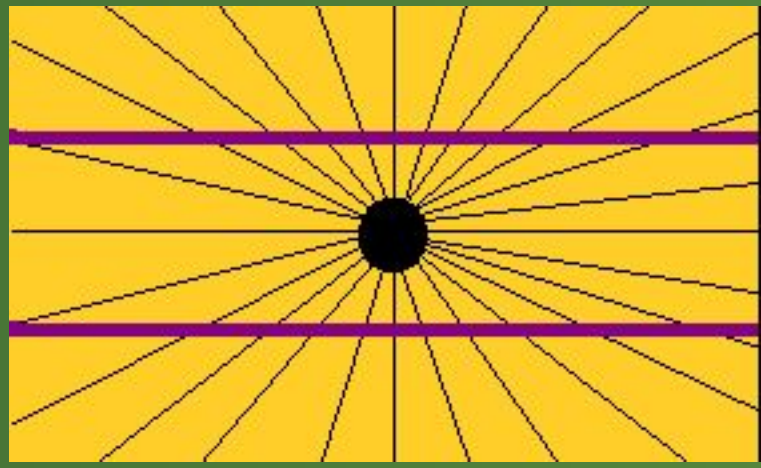

Иллюзия Цолльнера (Zolliner, 1860).

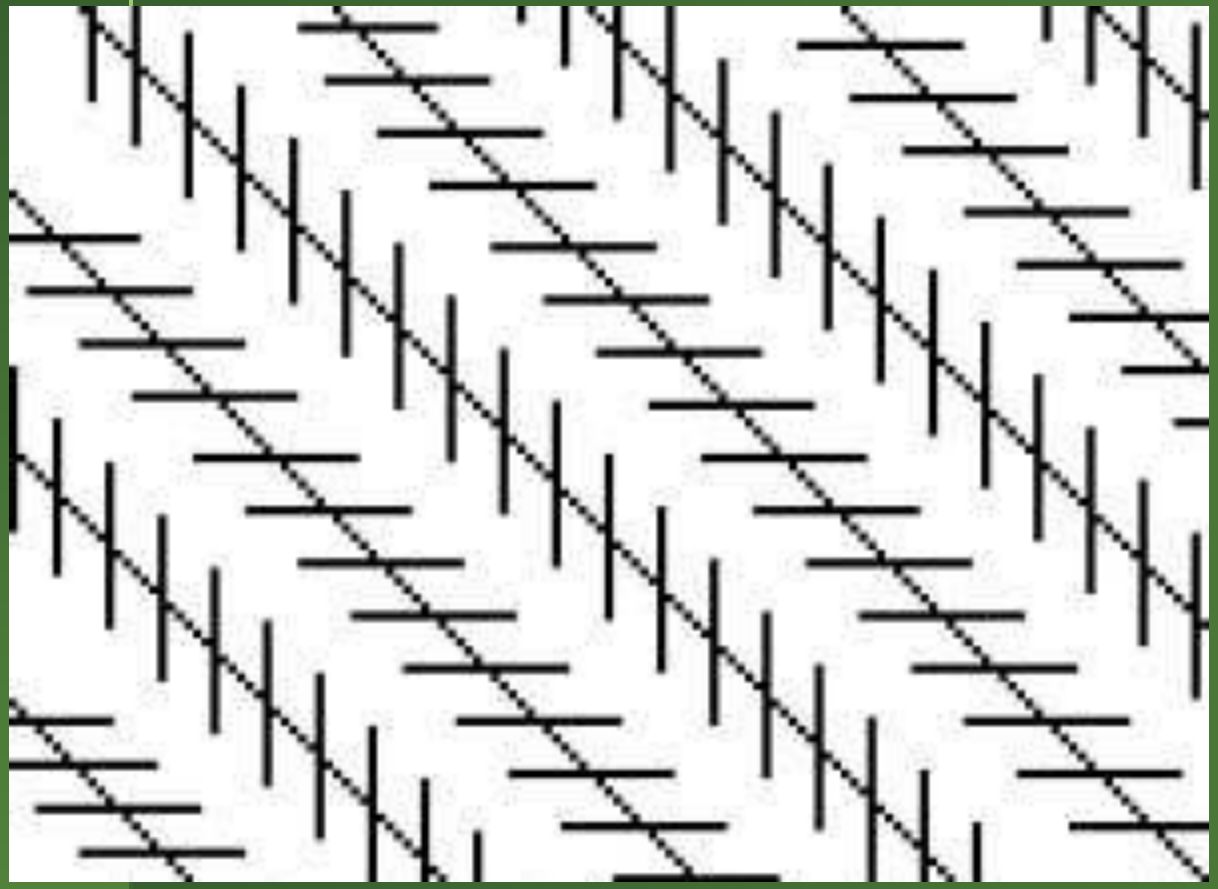

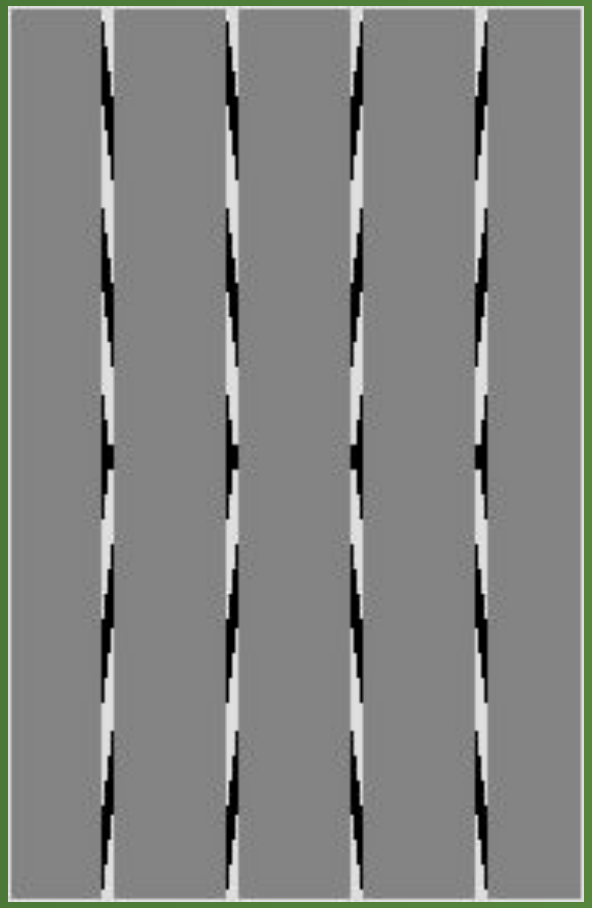

Иллюзия с витыми веревками (James Frazer, 1908).
Это прямые или нет?

Иллюзия Перельмана
Буквы на самом деле параллельны друг другу

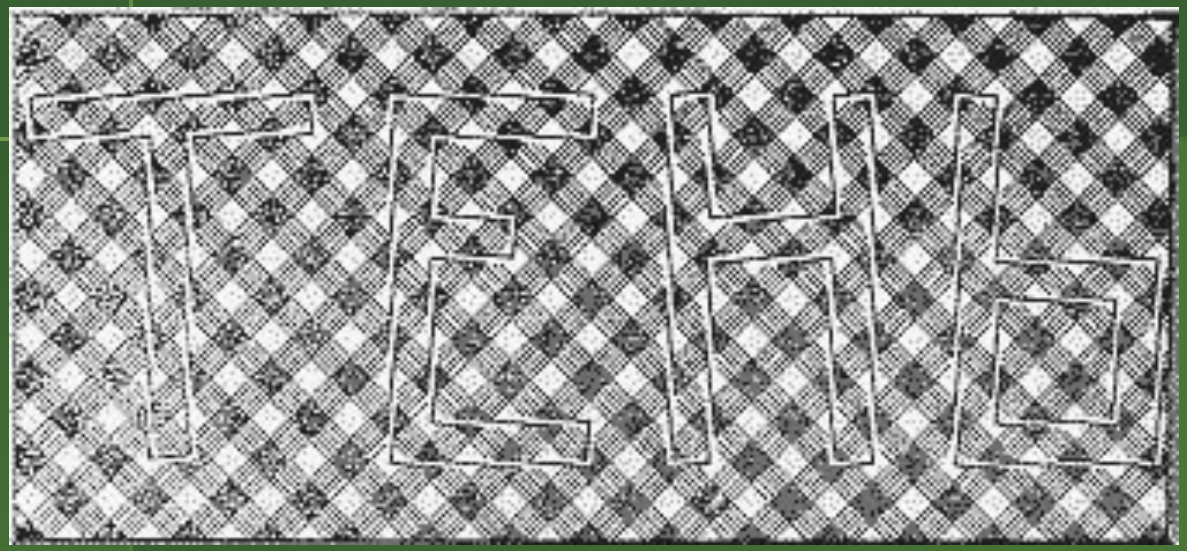

Иллюзия Липпса

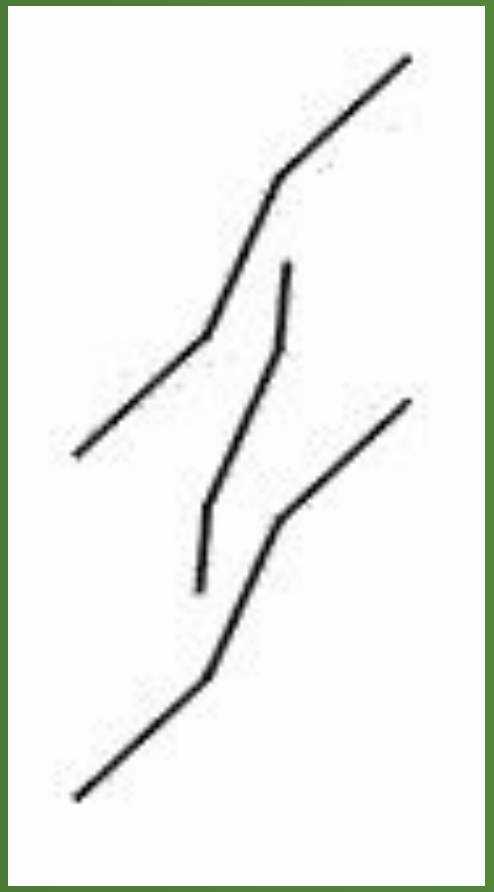