Проценты

Демонстрационный материал

5 класс

Проце

нт

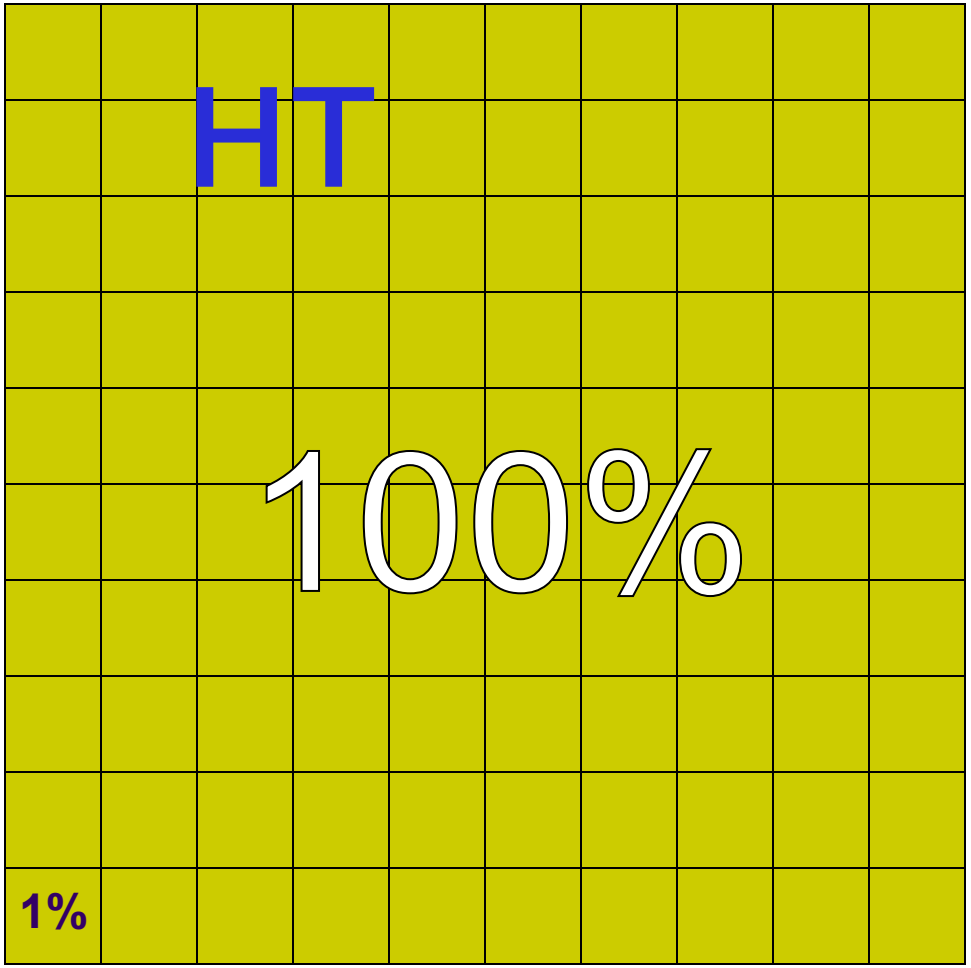

$$1\% = \frac{1}{100} = 0{,}01$$

$$\frac{1}{100}$$

Процентом называют одну сотую часть

Проце

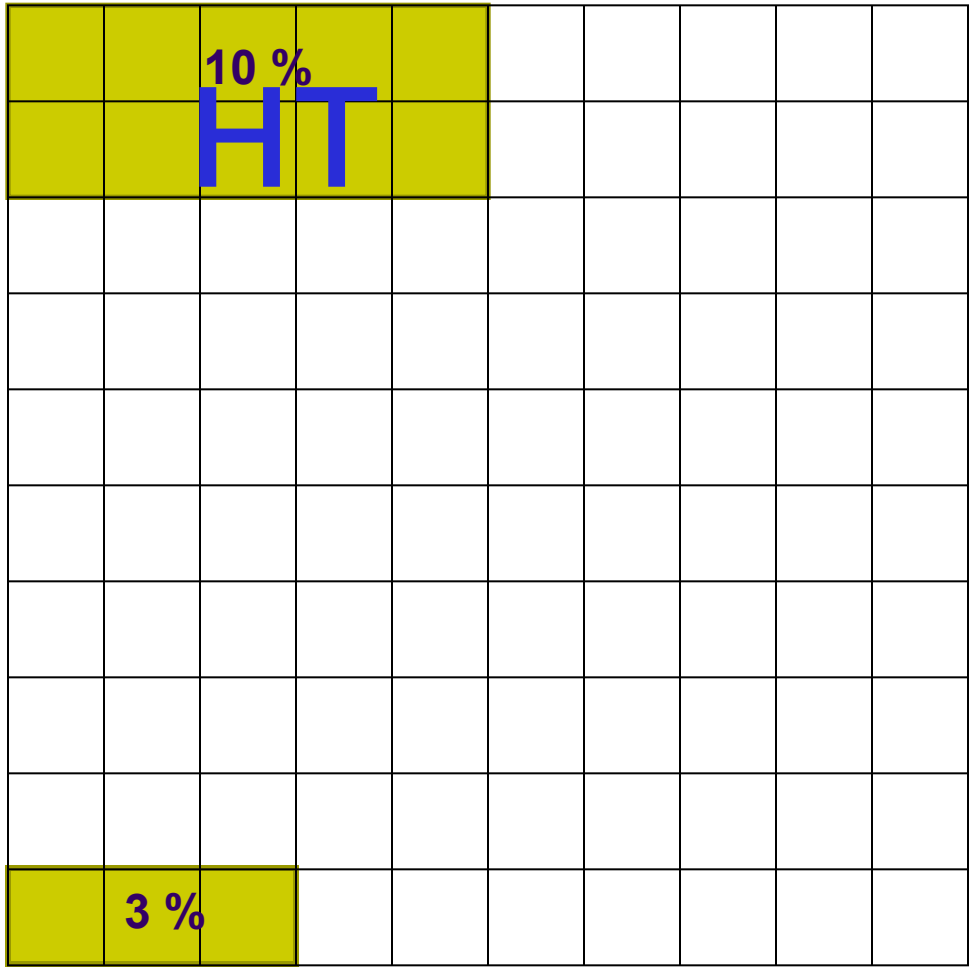

$$\frac{3}{100}$$

$$3\% = \frac{3}{100} = 0{,}03$$

$$10\% = \frac{10}{100} = 0{,}1$$

Задача 1. **Площадь поля 840 га. В первый день вспахали 15% всего поля. Сколько гектаров поля вспахали в первый день?**

Нахождение дроби от числа (умножением):

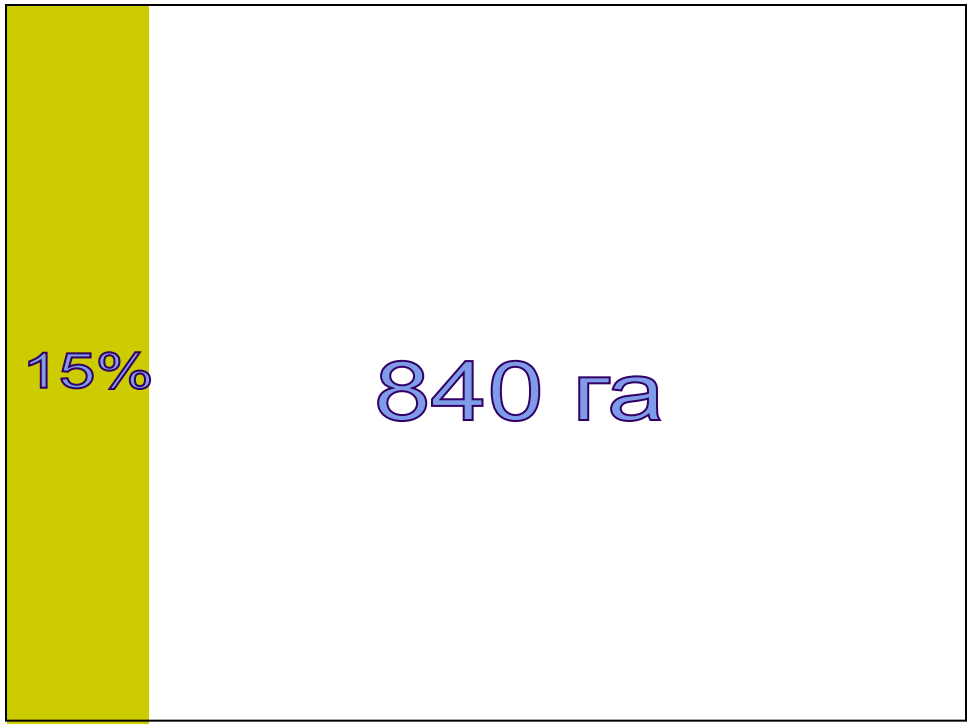

1) 15% = $\frac{15}{100}$;

2) *Какова площадь вспаханного поля?*

840 : 100 · 15 = 126 (га)

Ответ: 126 га.

Задача 2. В первый час было расчищено от снега 120 м^2 катка, что составило 30% всей его площади. Какова площадь катка?

Нахождение числа по его дроби (делением):

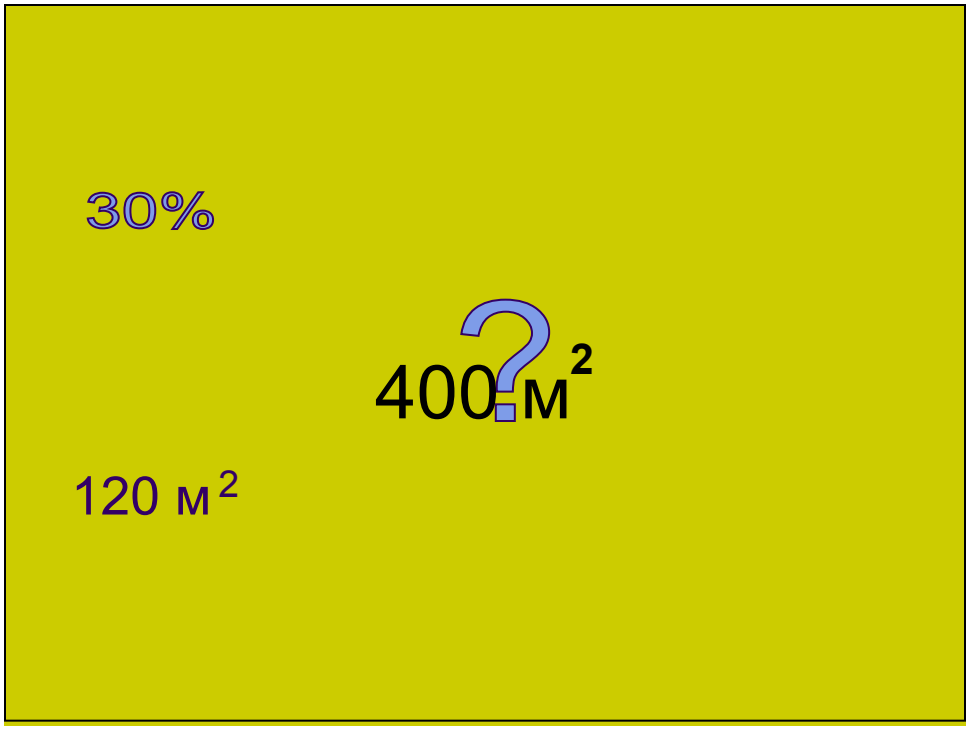

1) 30% = $\frac{30}{100}$;

2) *Какова площадь катка?*

120 : 30 ·100 = 400 (м^2)

Ответ: 400 м^2.

Задача 3.

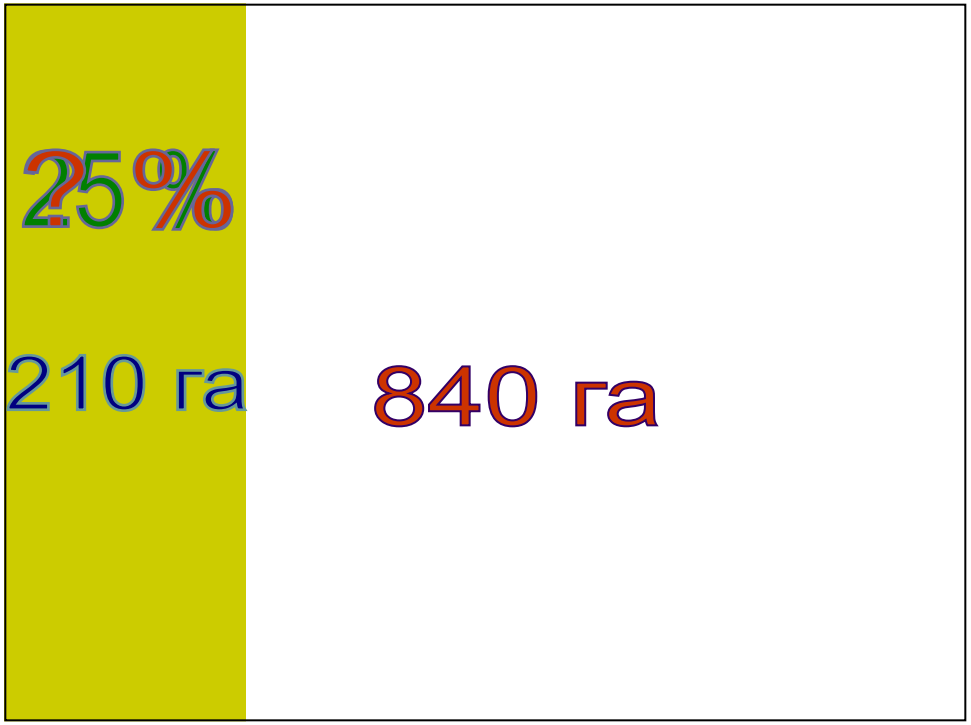

Площадь поля 840 га. Вспахали 210 га. Сколько процентов поля вспахали?

Процентное отношение

Сколько процентов поля вспахали?

$$\frac{210}{840} = 0{,}25 = 25\%$$

Ответ: 25 %.