Презентация к уроку
по математике в 5 классе

«Шкалы и координаты»

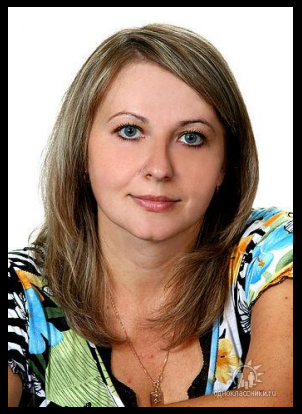

Автор: Листопадова Е.В.
учитель математики
МБОУ лицея № 82
п. Каменоломни

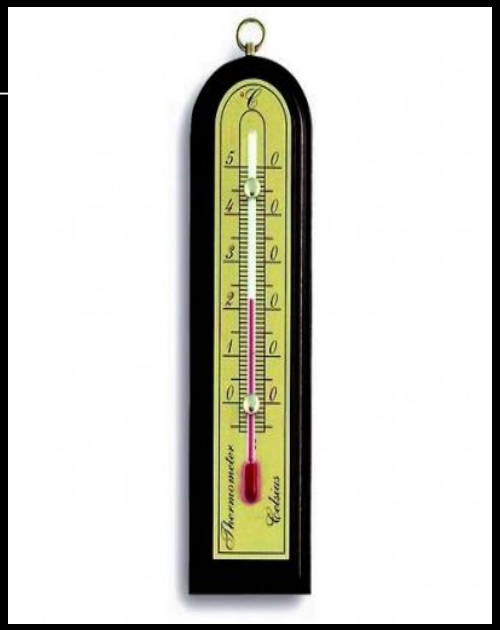

Вычислить устно:

37+27=	41-12=
44+19=	36-18=
28+18=	22-15=
54+26=	68-29=
27+15=	56-17=

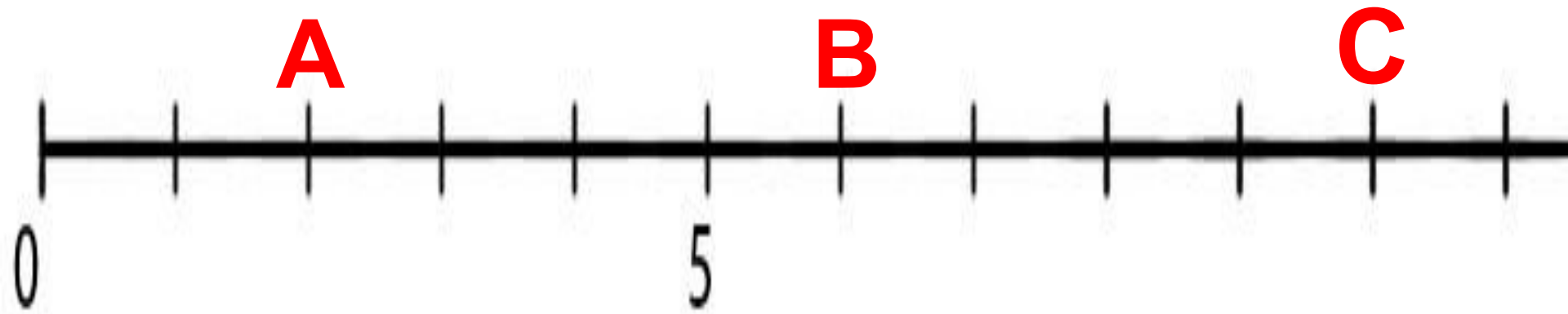
A
B
C
0
5

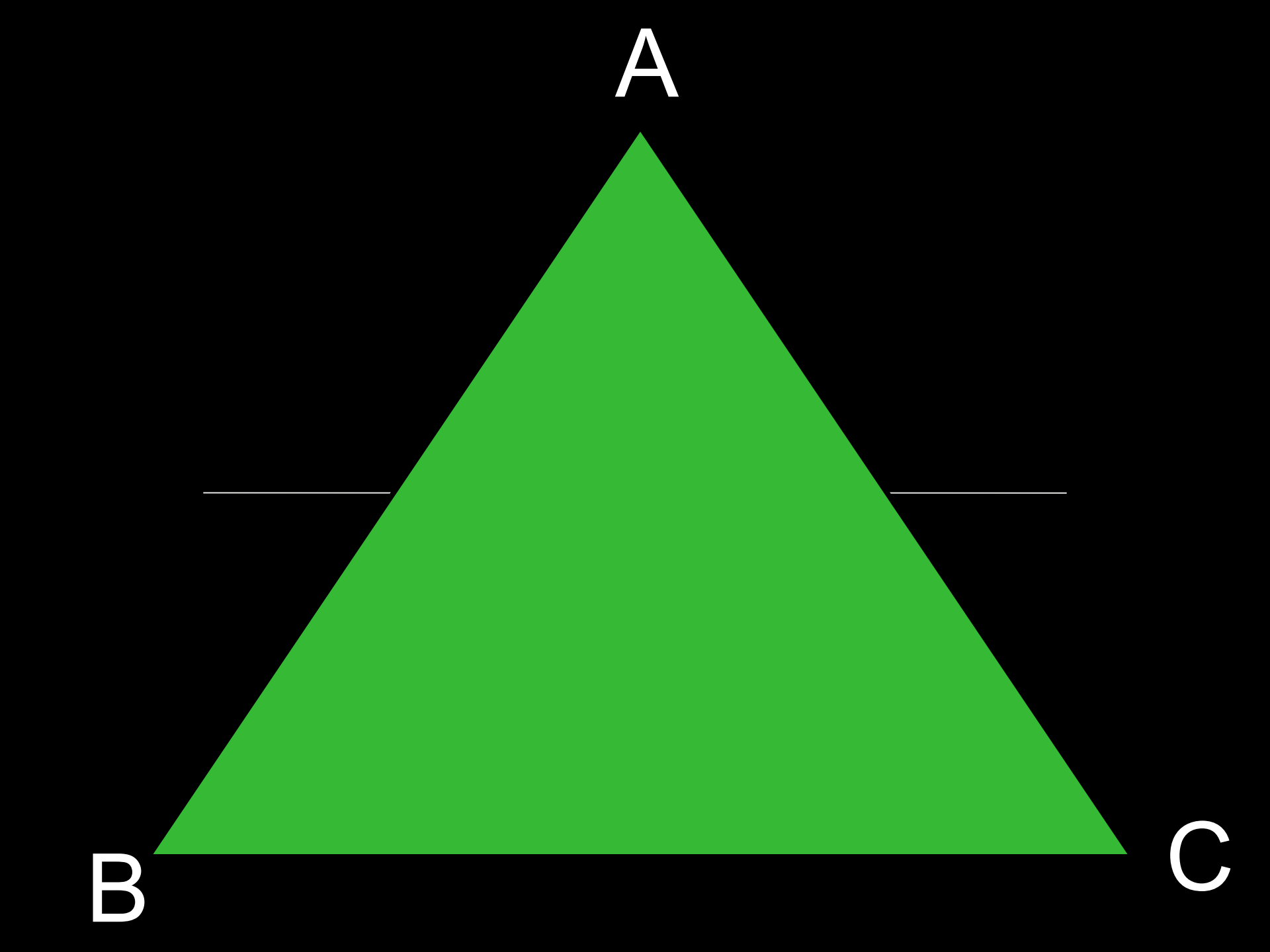
A
B
C

Геометрические фигуры

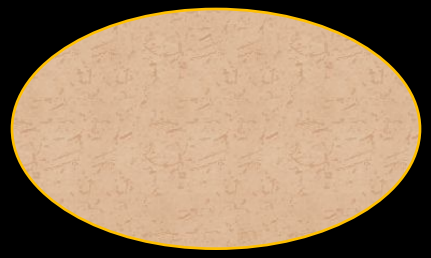

1

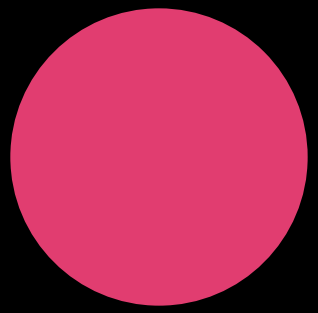

2

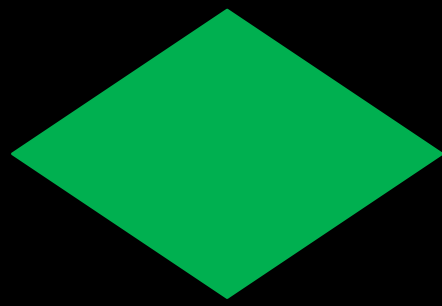

3

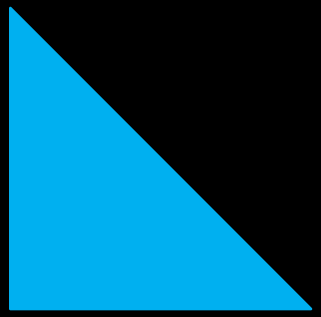

4

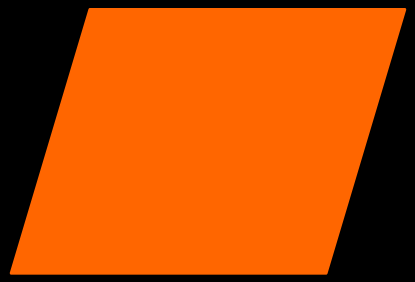

5

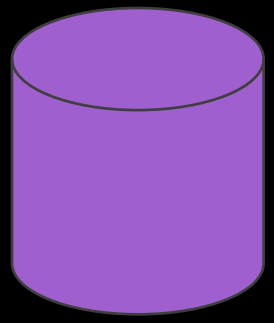

6

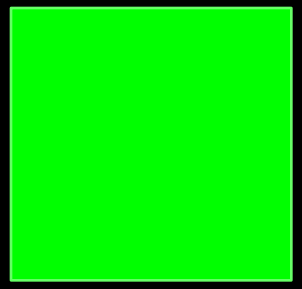

7

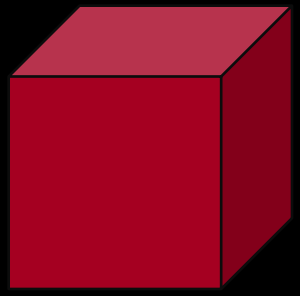

8

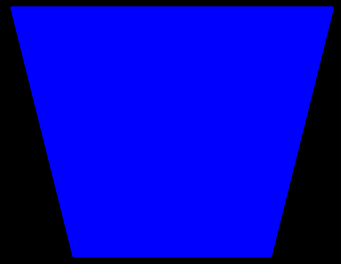

9

шкала

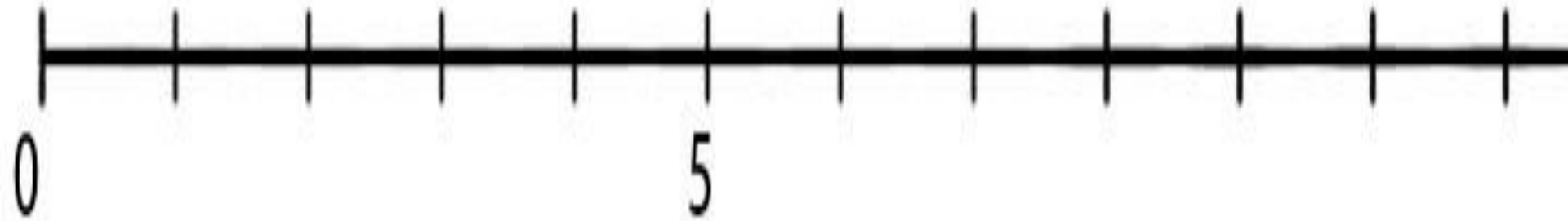

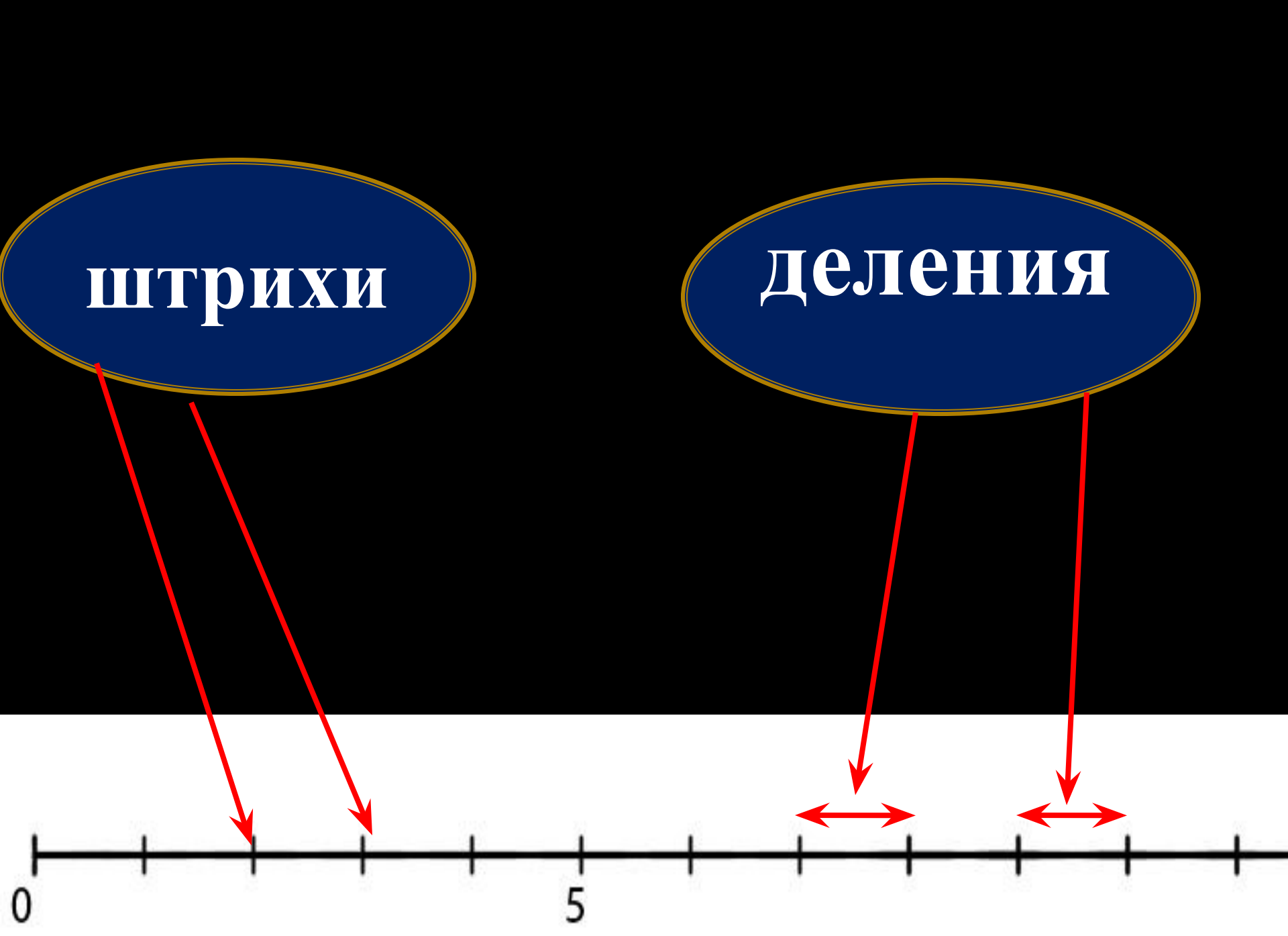
штрихи
деления
0
5

ЛИНЕЙКА

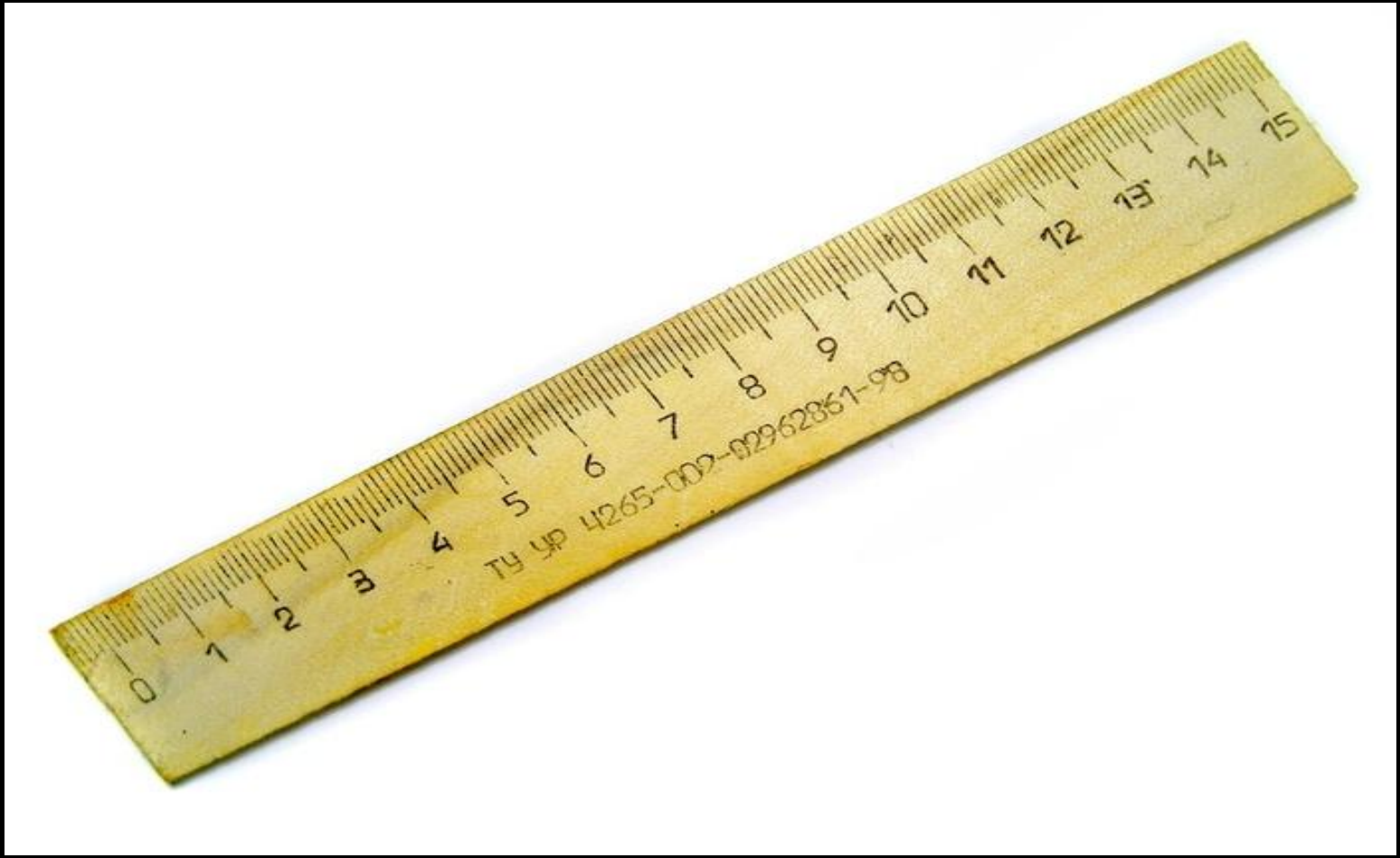

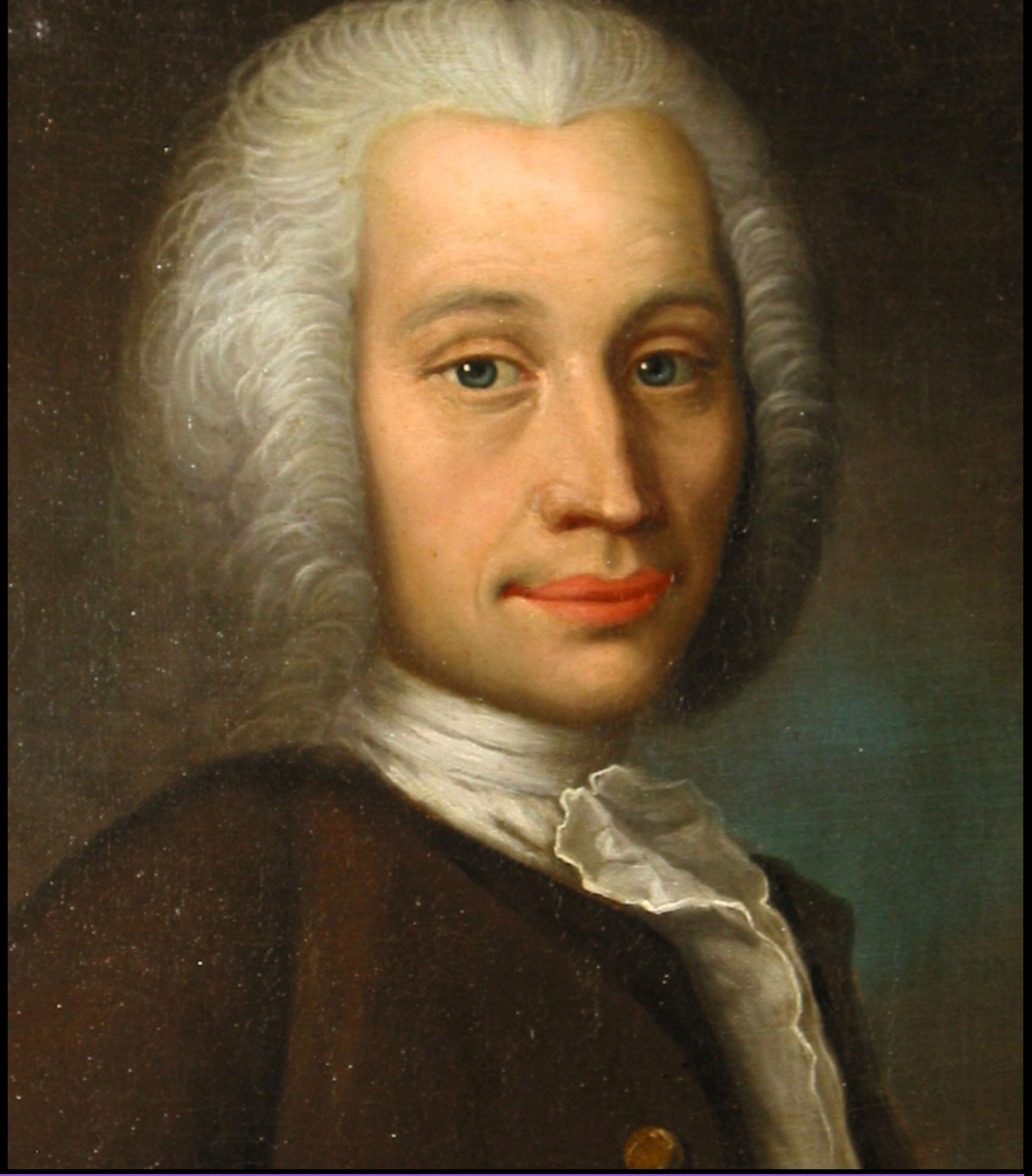

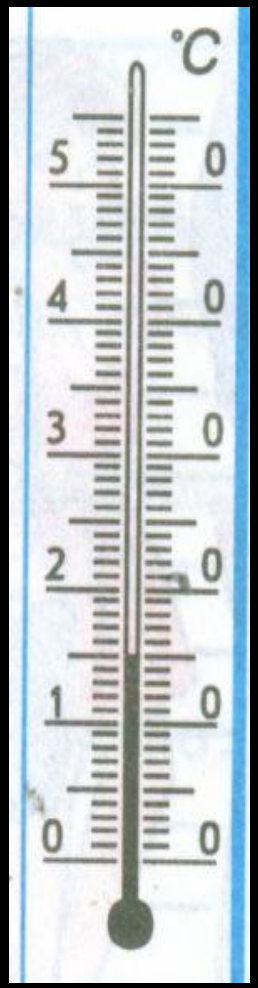

АНДРЕС ЦЕЛЬСИЙ
(1701-1744)

ТРАНСПОРТИР

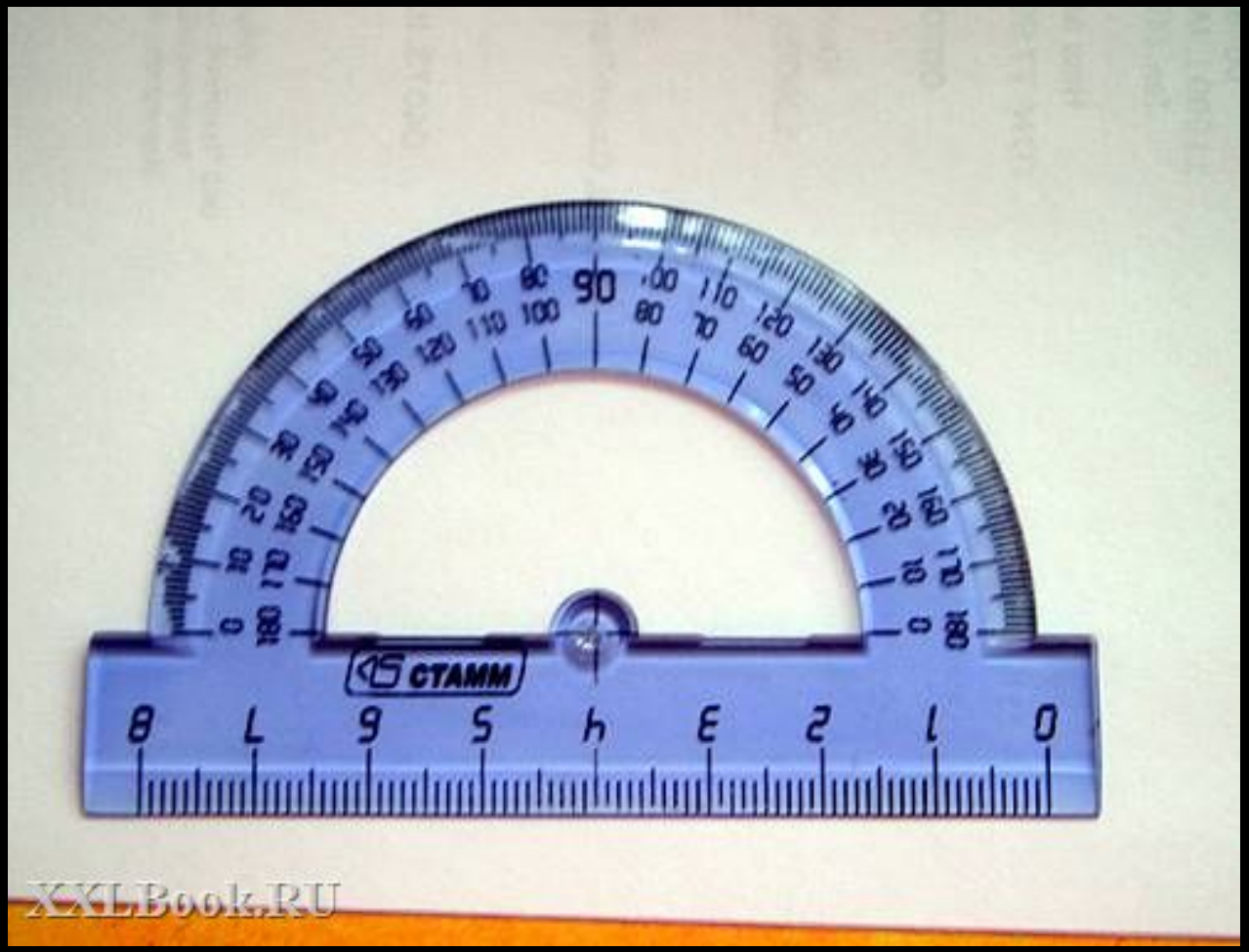

Измерительная рулетка

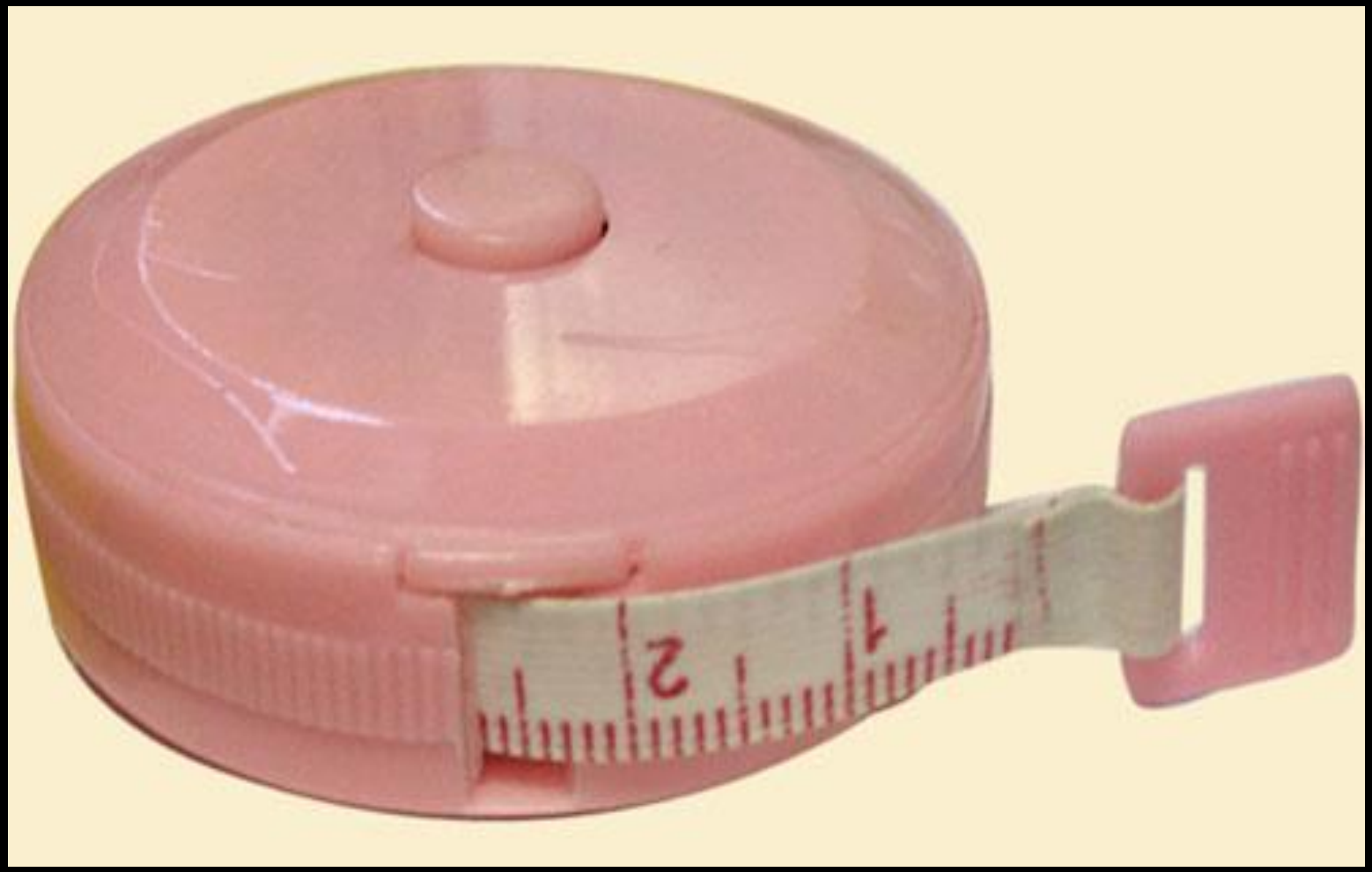

ТЕРМОМЕТР

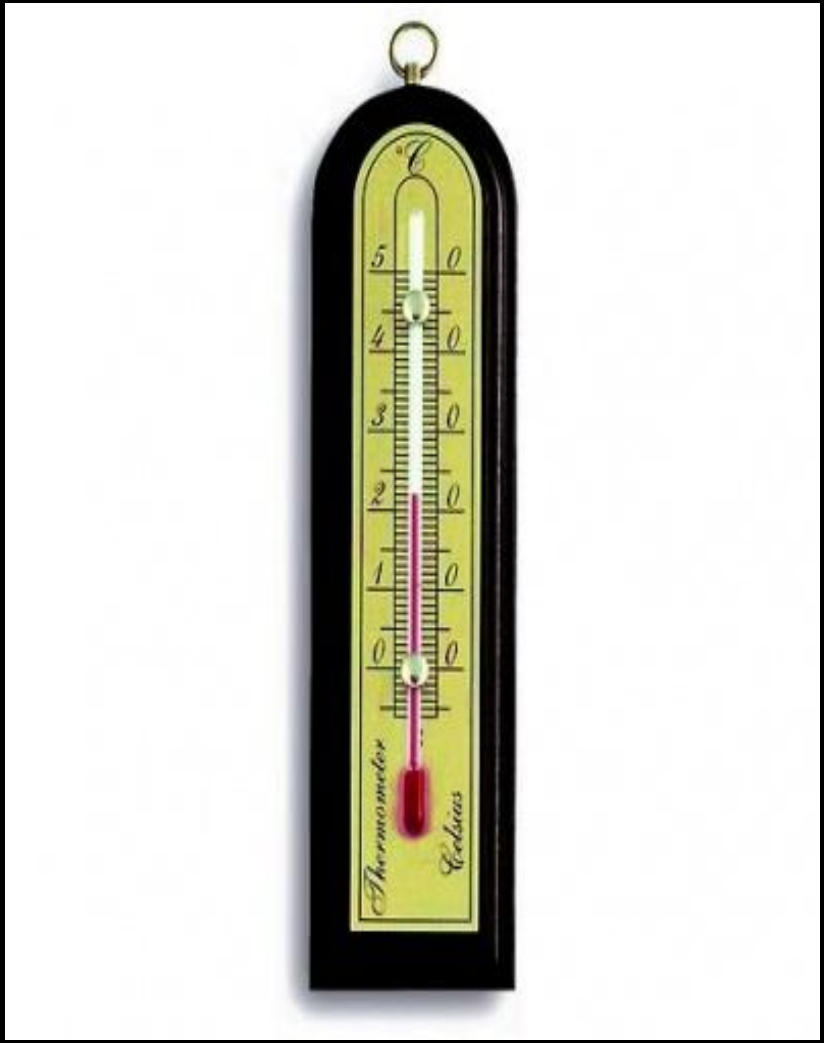

ШТАНГЕНЦИРКУЛЬ

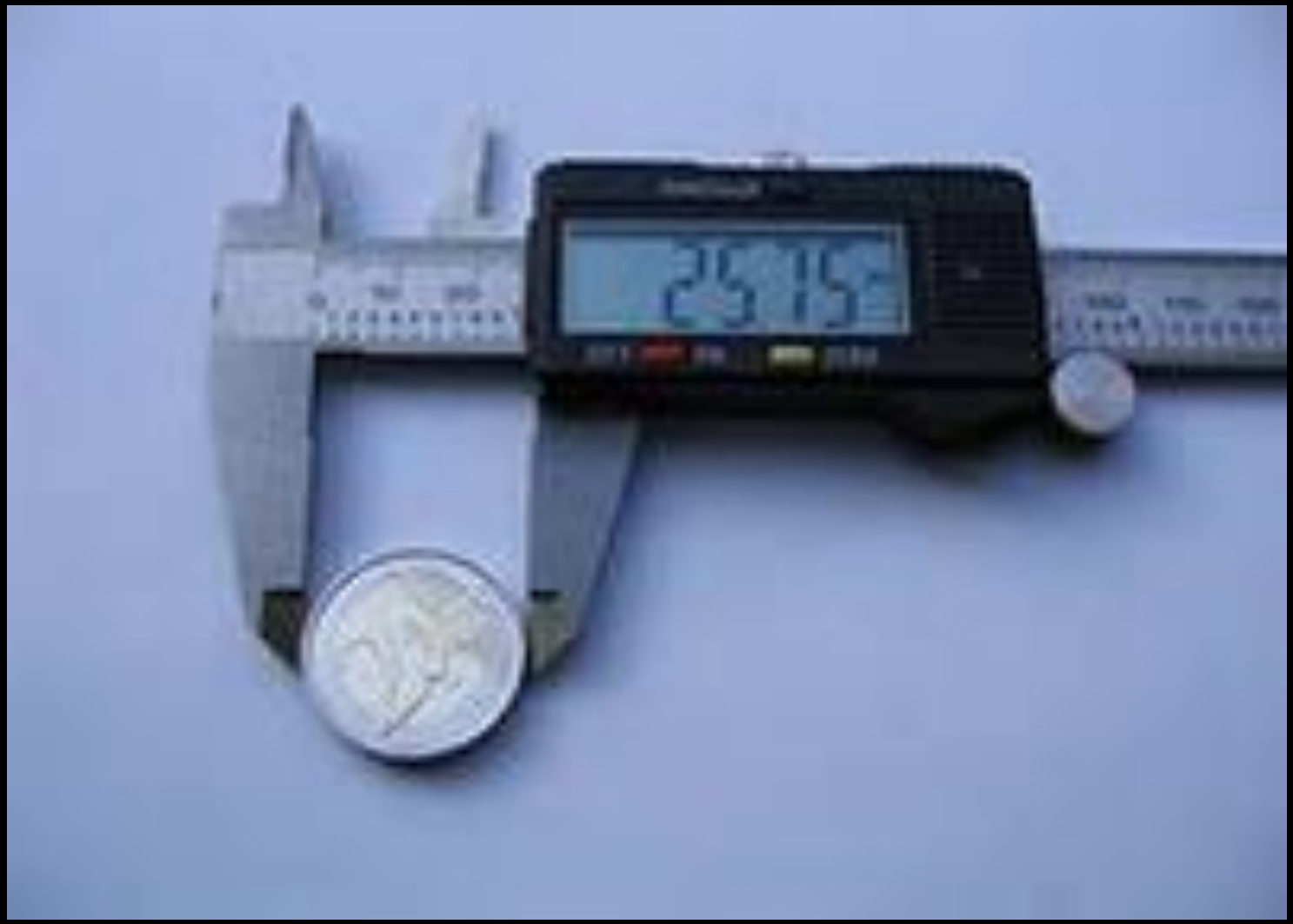

ЧАСЫ

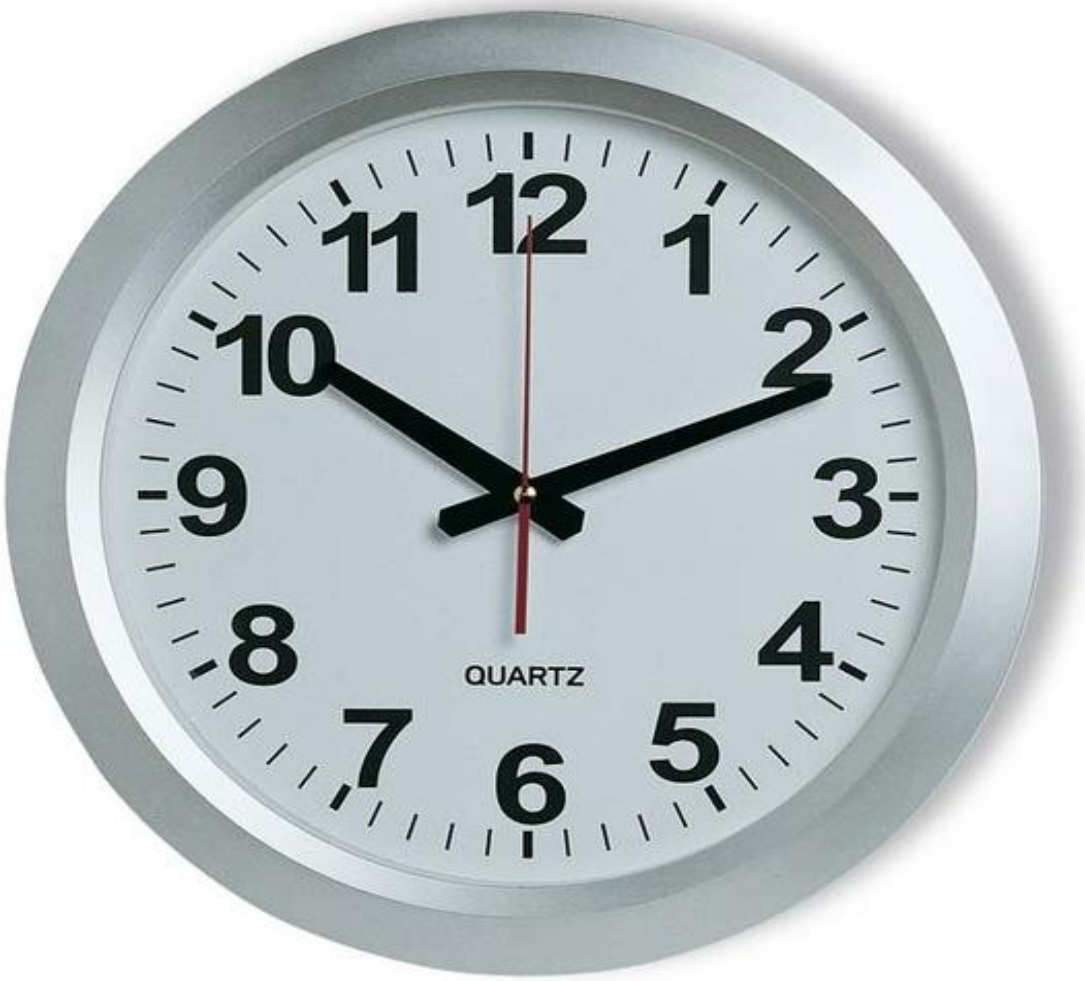

ВЕСЫ

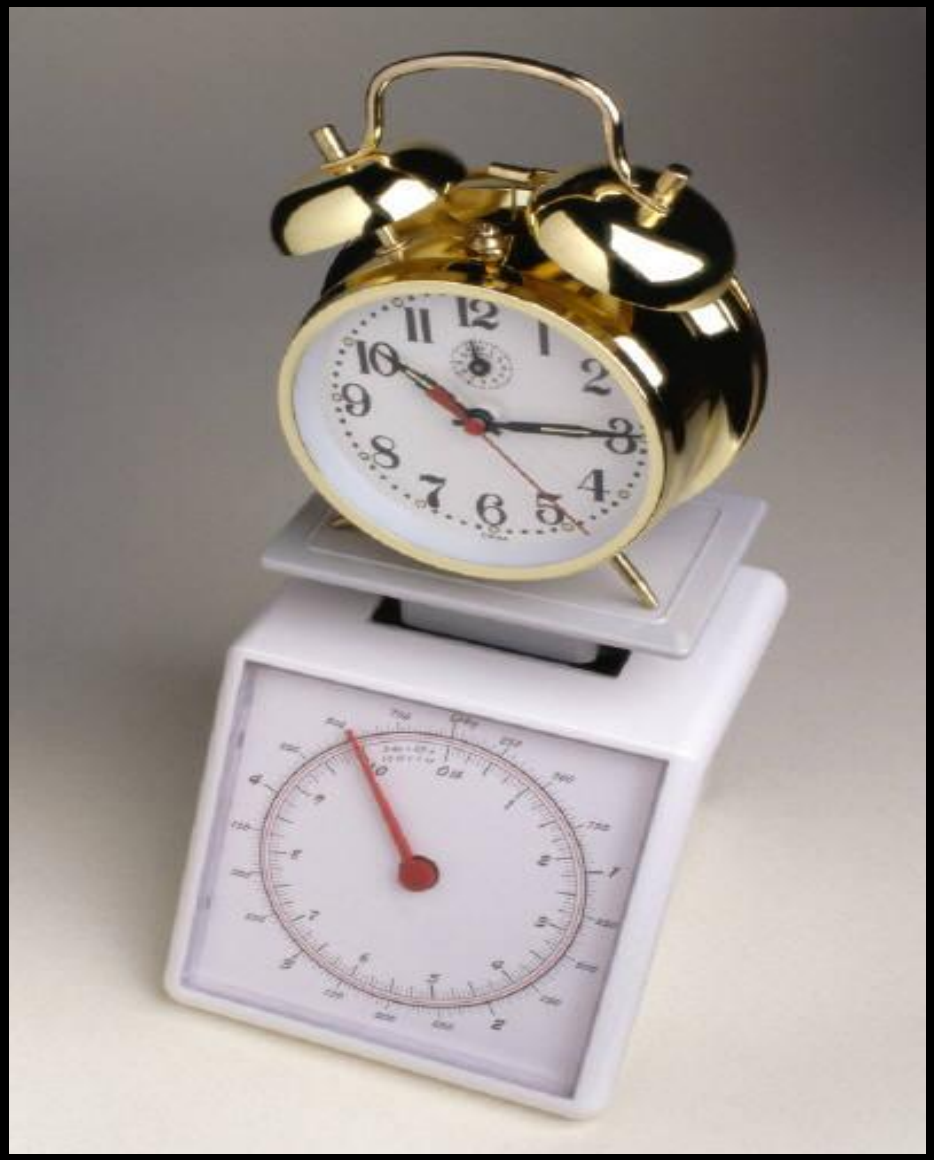

ВЕСЫ

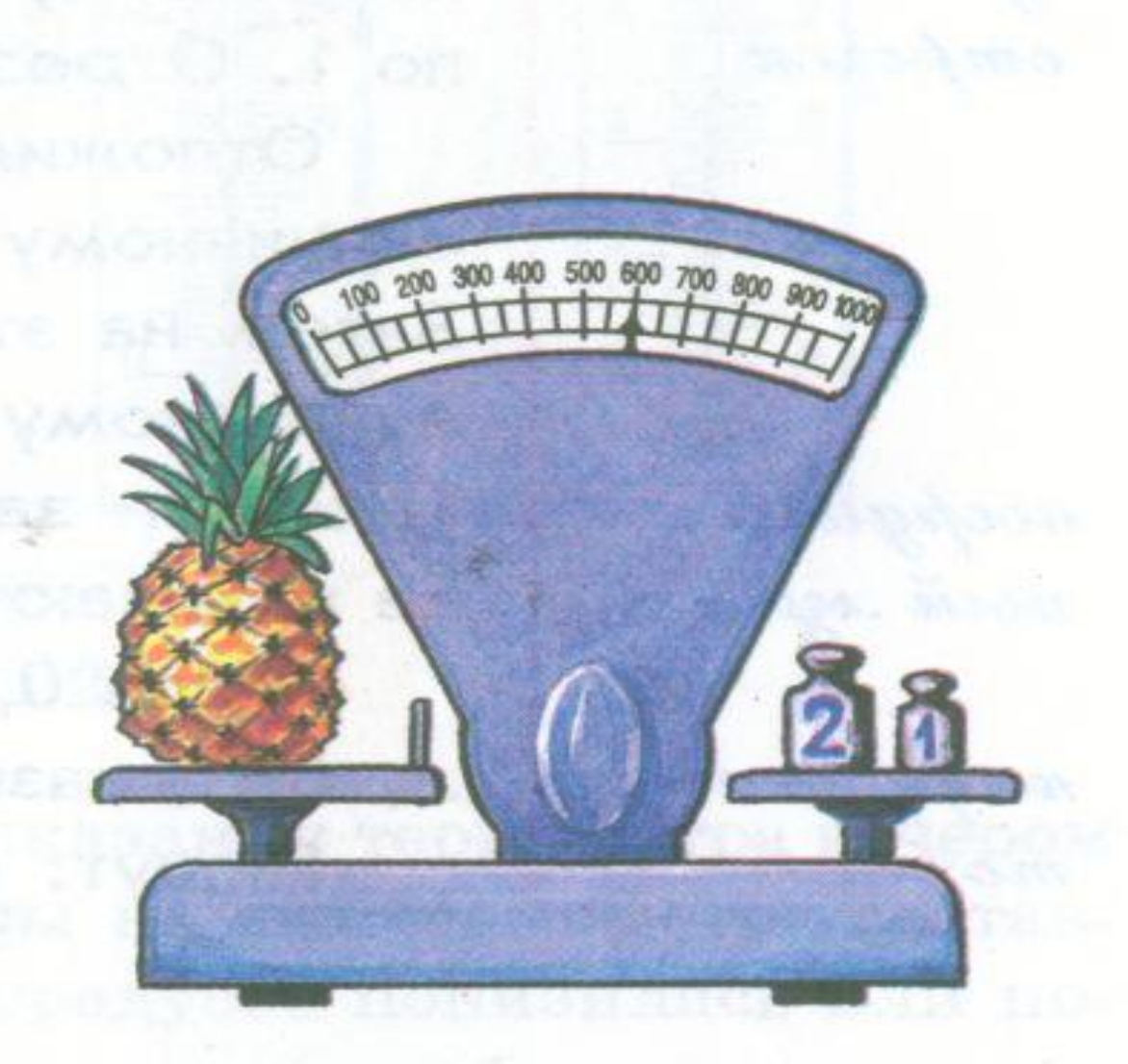

Датчики в салоне автомобиля

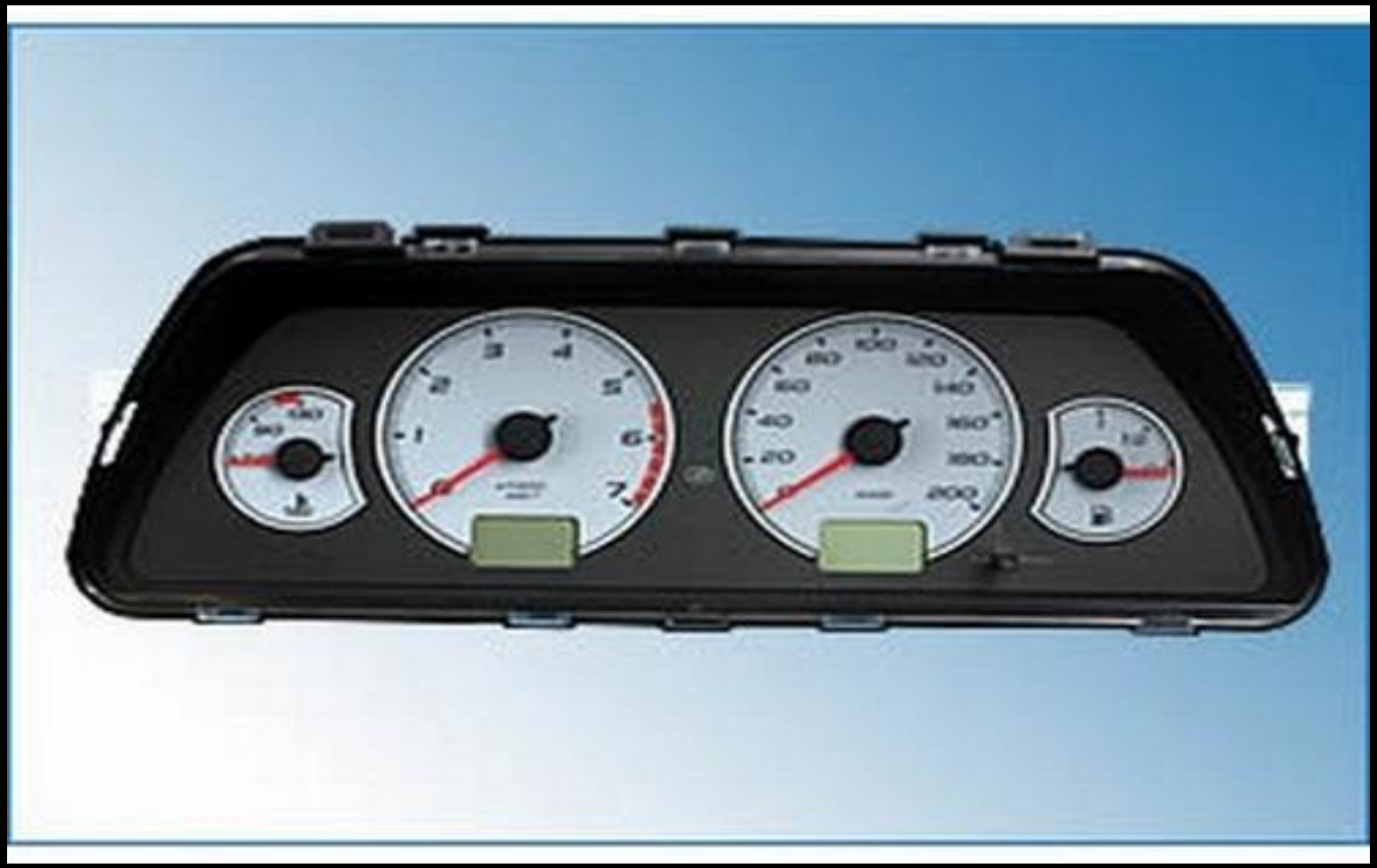

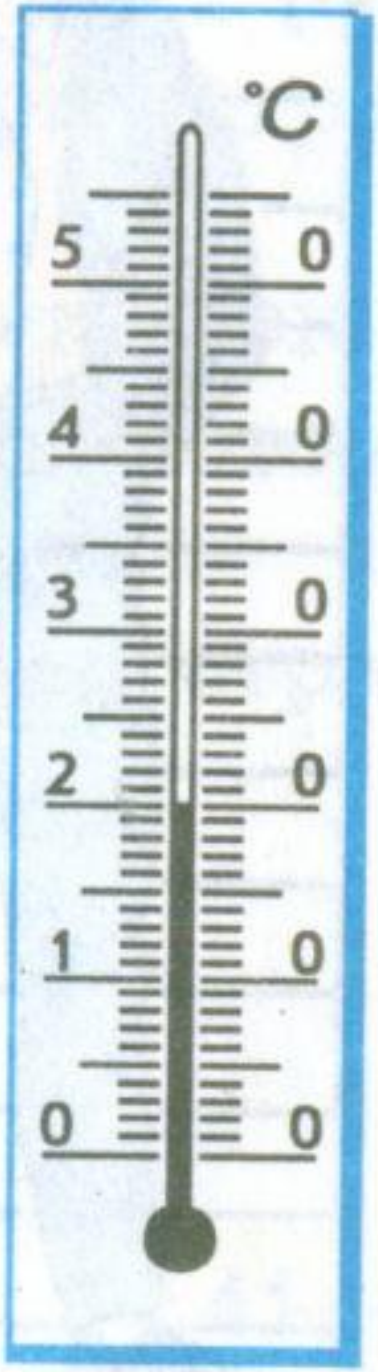
°C
5 0
4 0
3 0
2 0
1 0
0 0

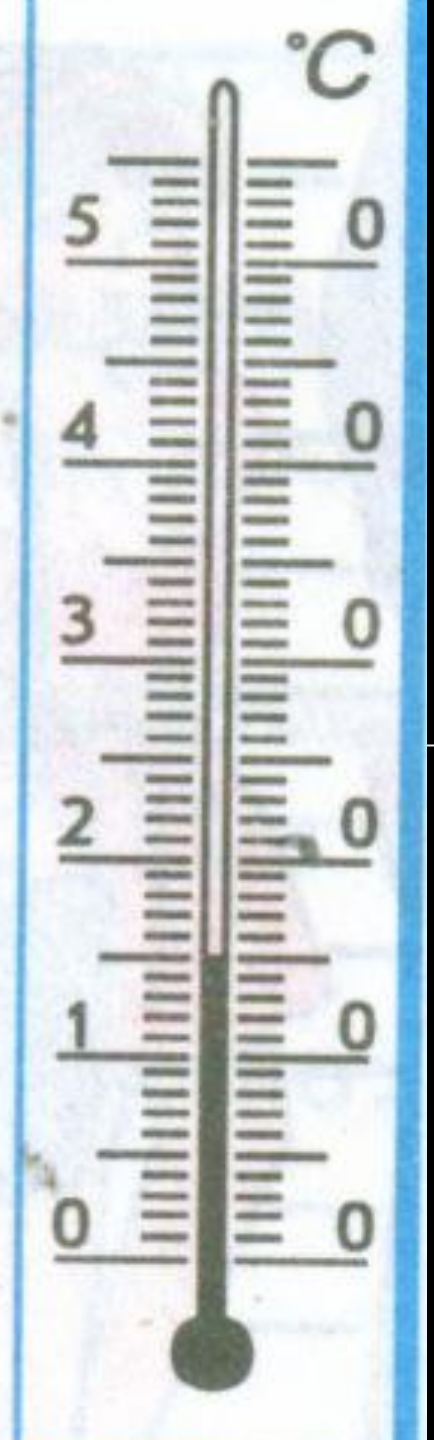
°C
5 0
4 0
3 0
2 0
1 0
0 0

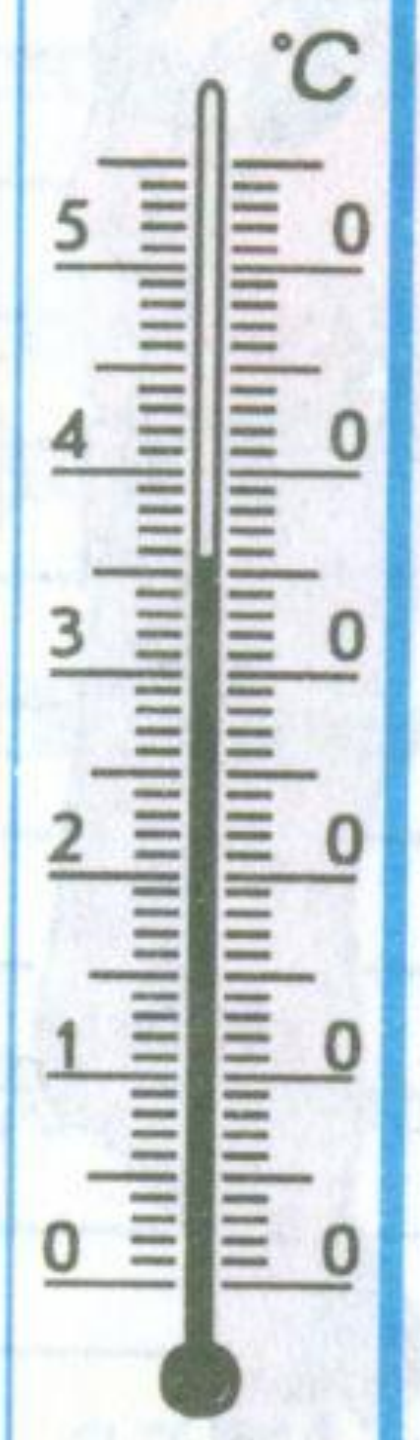
°C
5 0
4 0
3 0
2 0
1 0
0 0

Прочитать :

A(3)

B(45)

C(57)

P(2)

T(0)

Домашнее задание:

п.4 стр. 21-22
№137

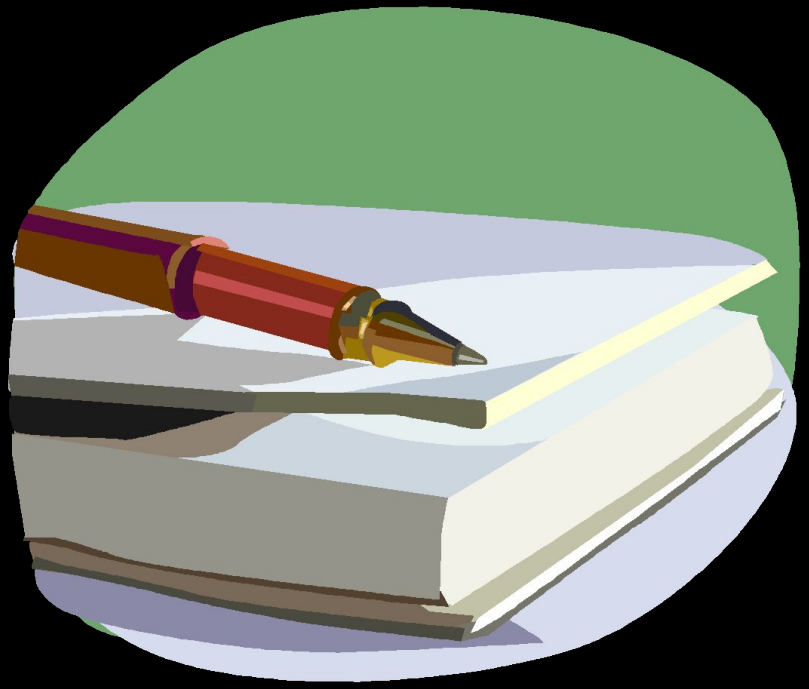

,138,144