Веселая математика

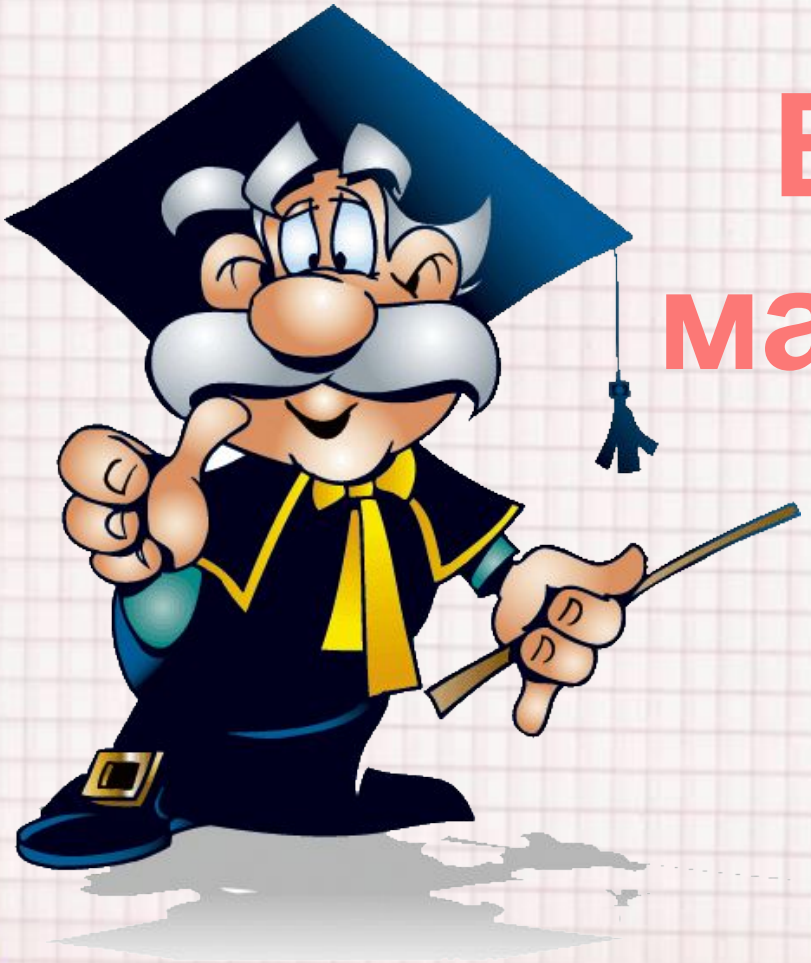

http://linda6035.ucoz.ru/

разминка

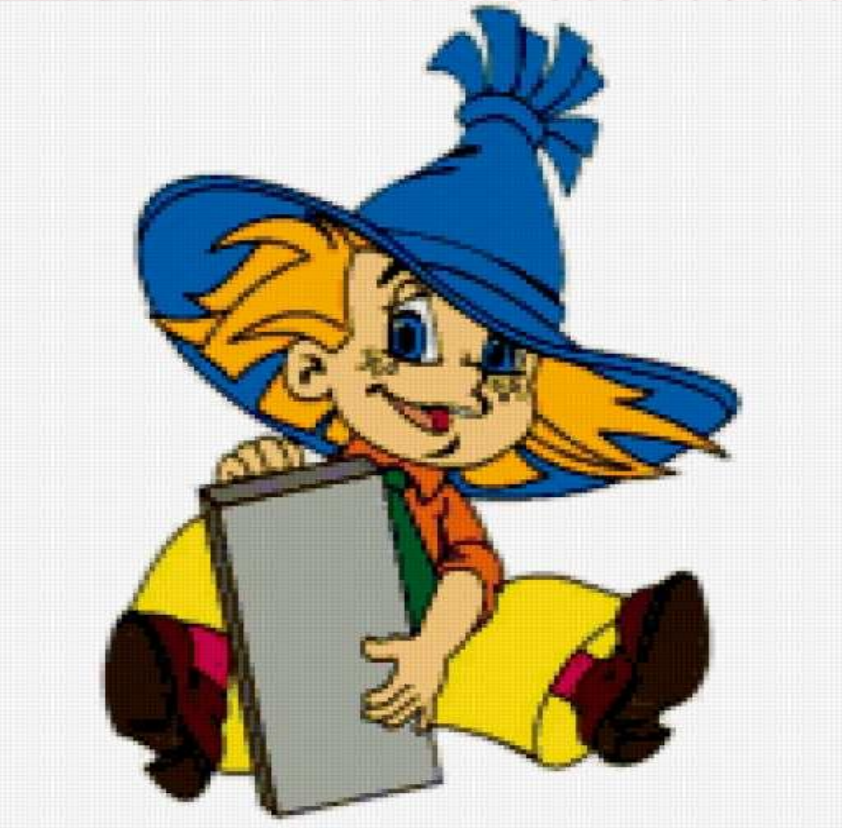

http://linda6035.ucoz.ru/

Математические вопросы

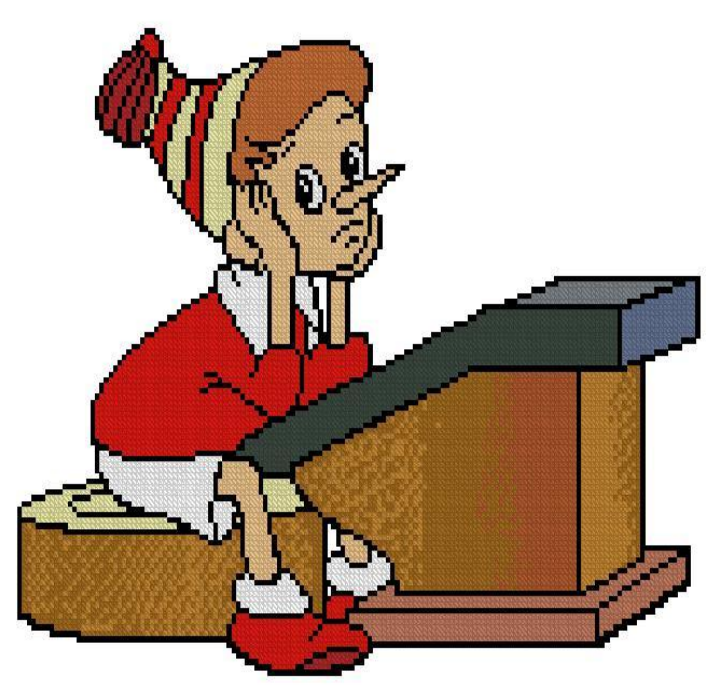

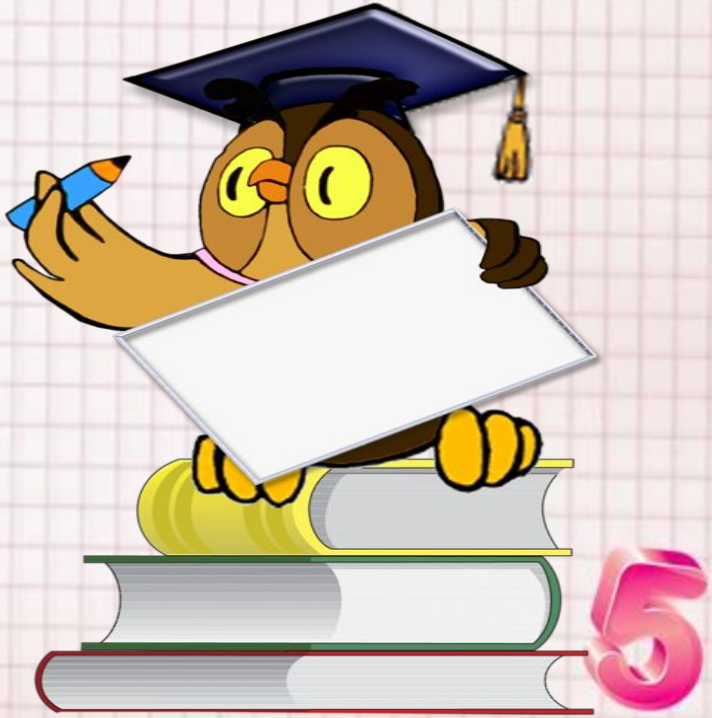

http://linda6035.ucoz.ru/

Вправочка

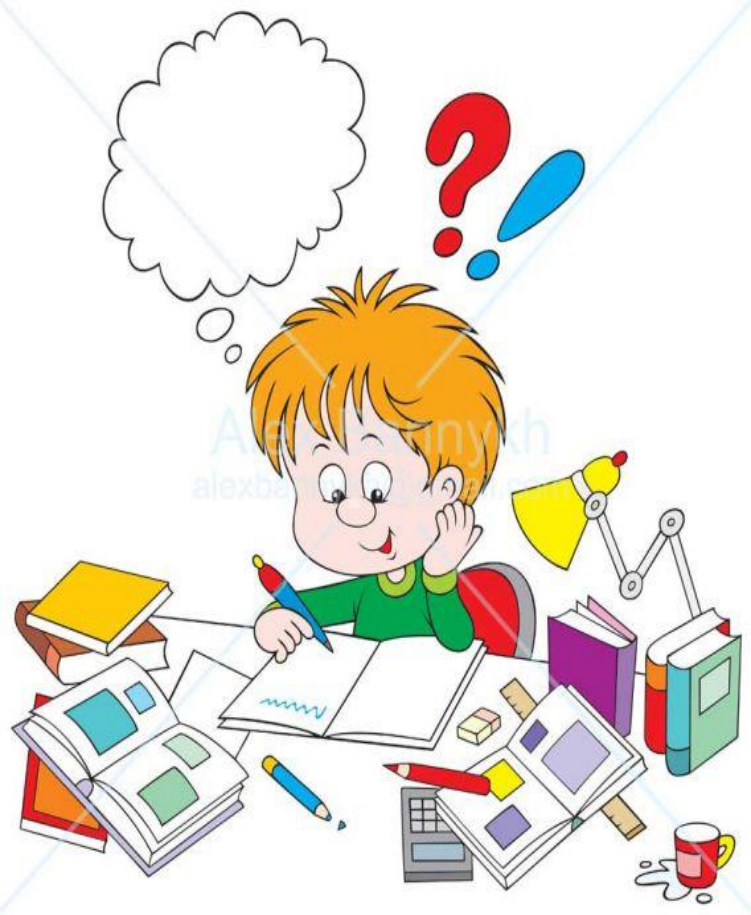

24 27 81

32 72 56

27 18 48

http://linda6035.ucoz.ru/

Отгадай ребус

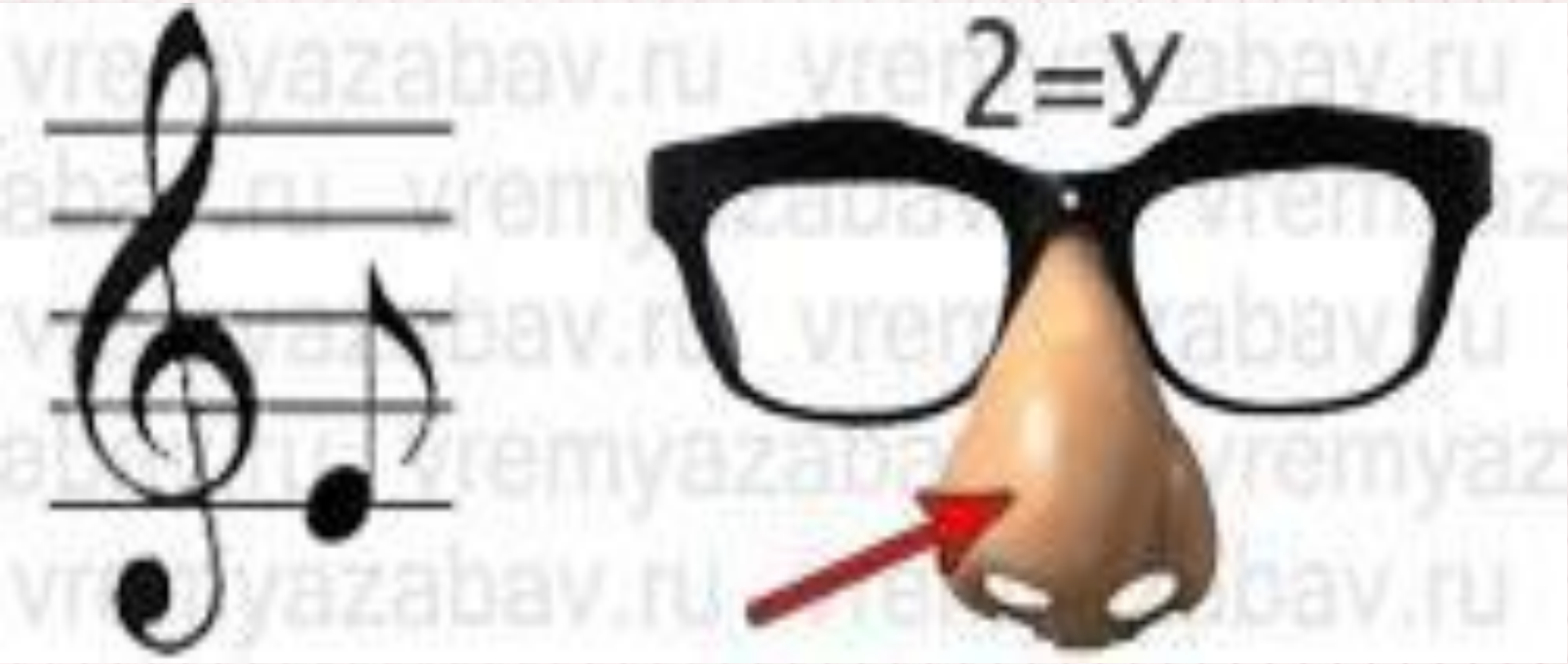

http://linda6035.ucoz.ru/

Отгадай ребус

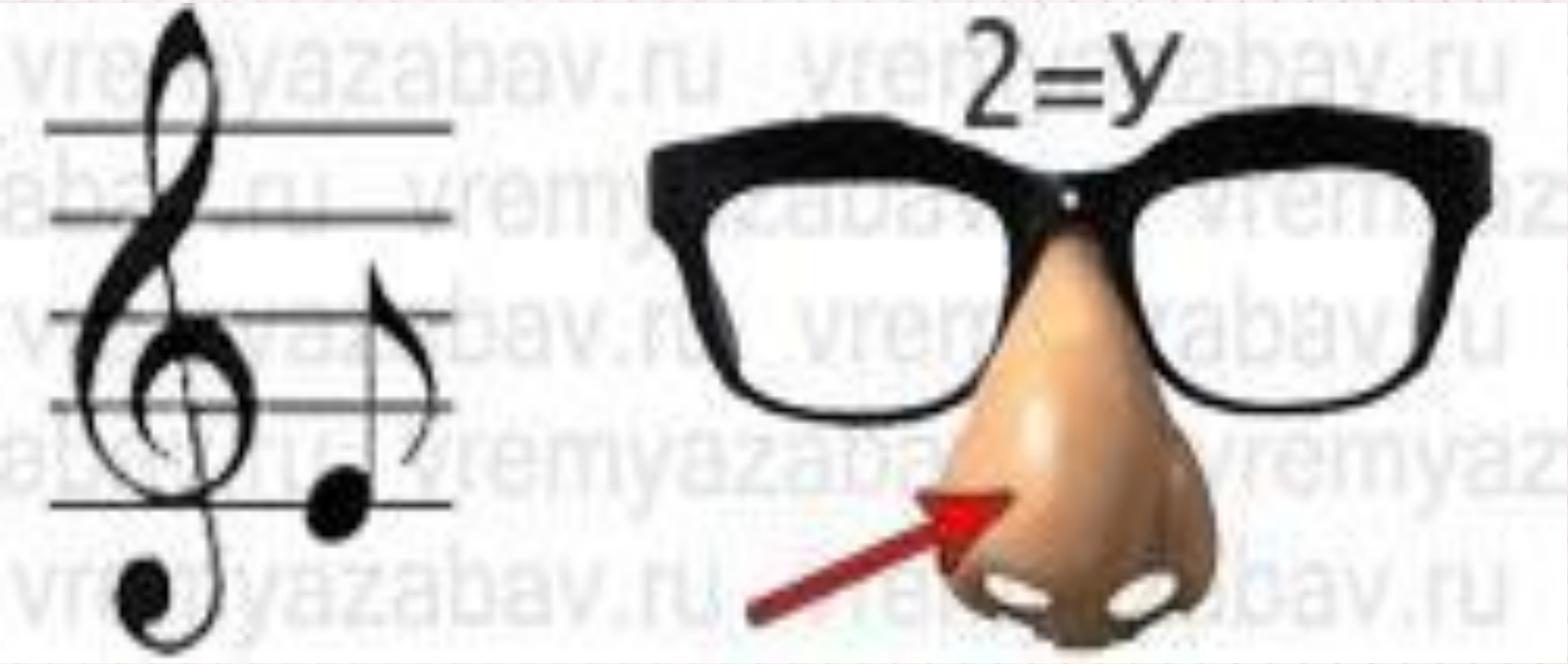

минус

http://linda6035.ucoz.ru/

Отгадай ребус

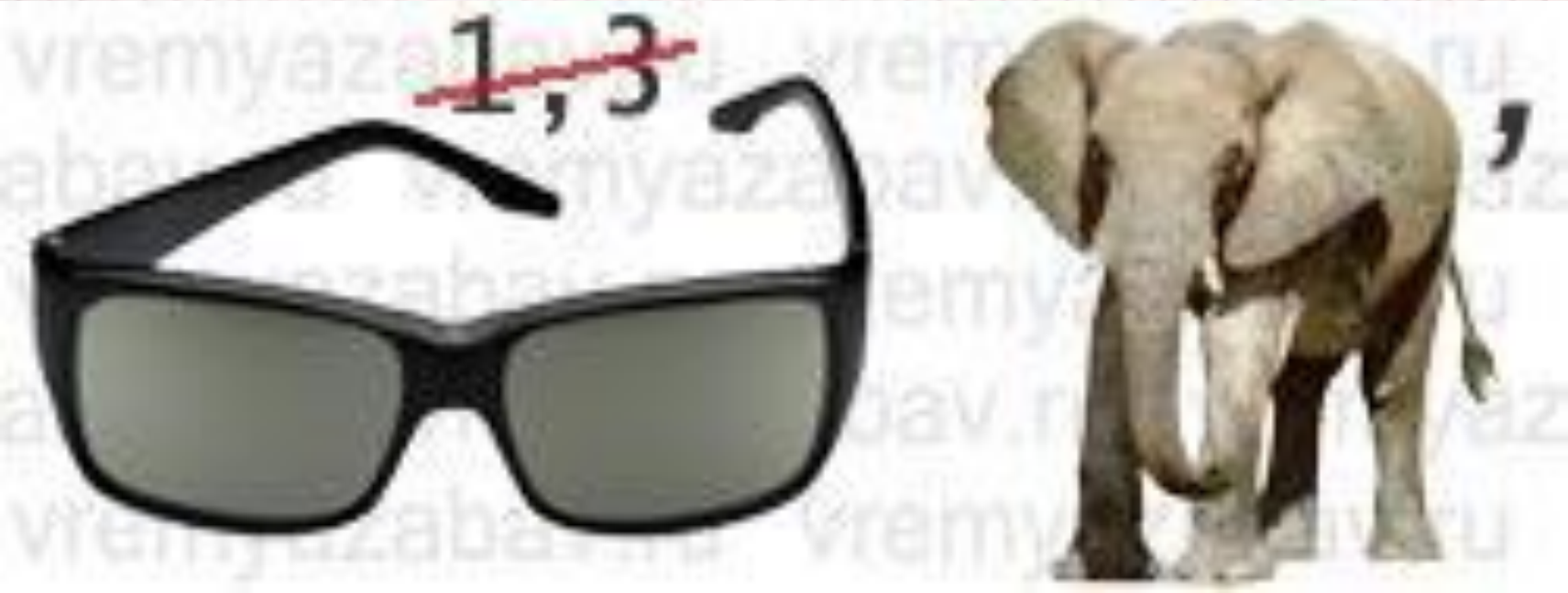

http://linda6035.ucoz.ru/

Отгадай ребус

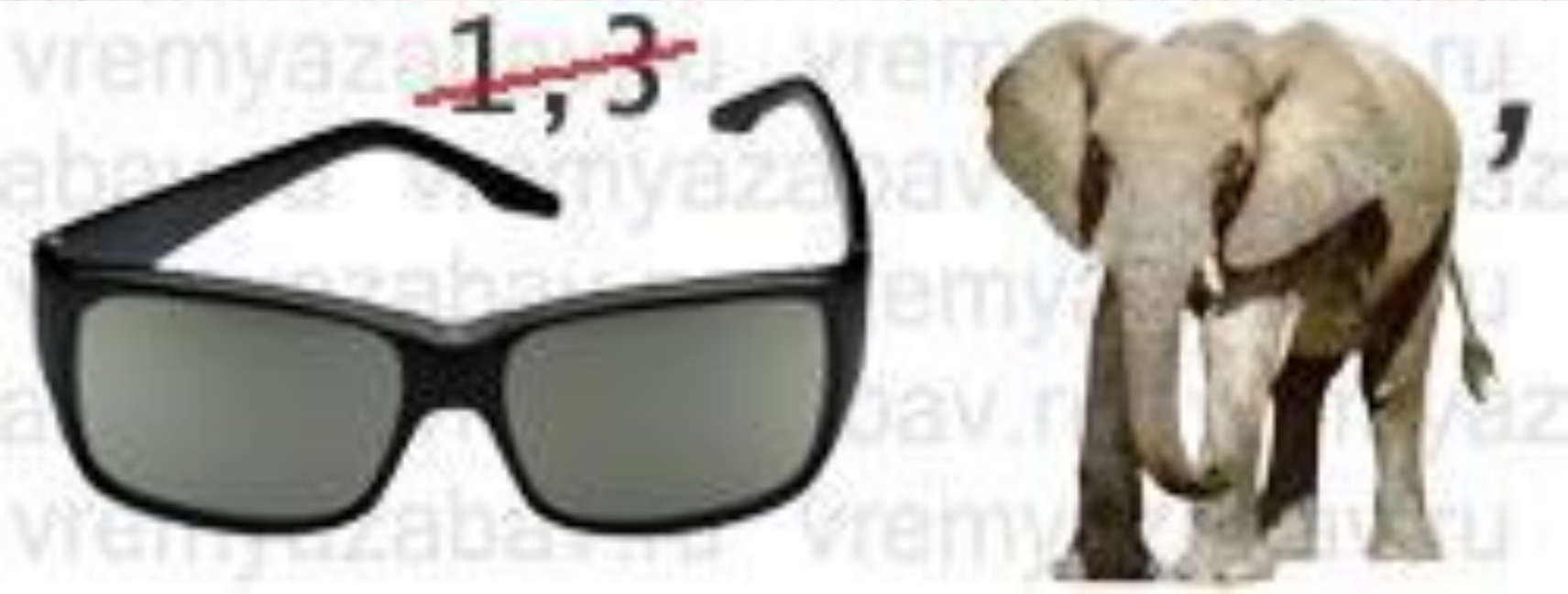

число

http://linda6035.ucoz.ru/

Отгадай ребус

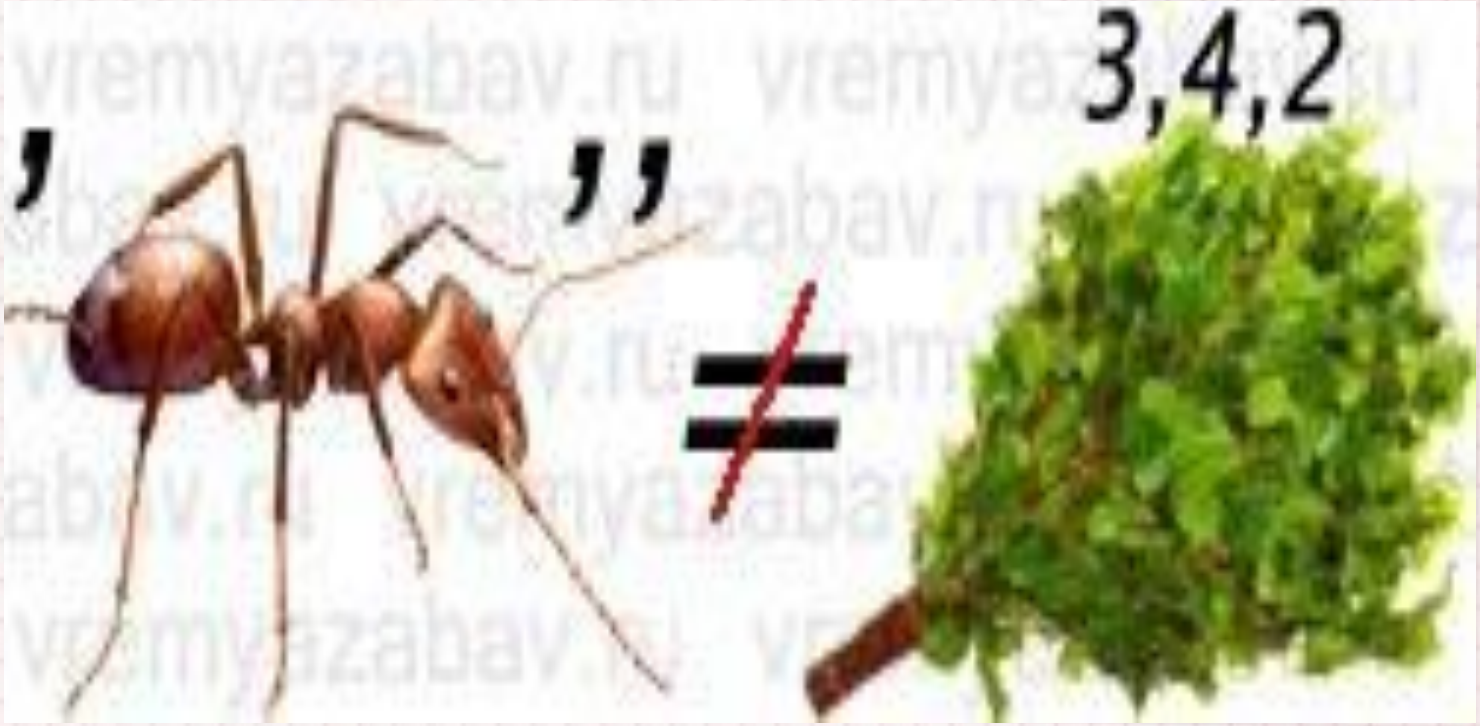

http://linda6035.ucoz.ru/

Отгадай ребус

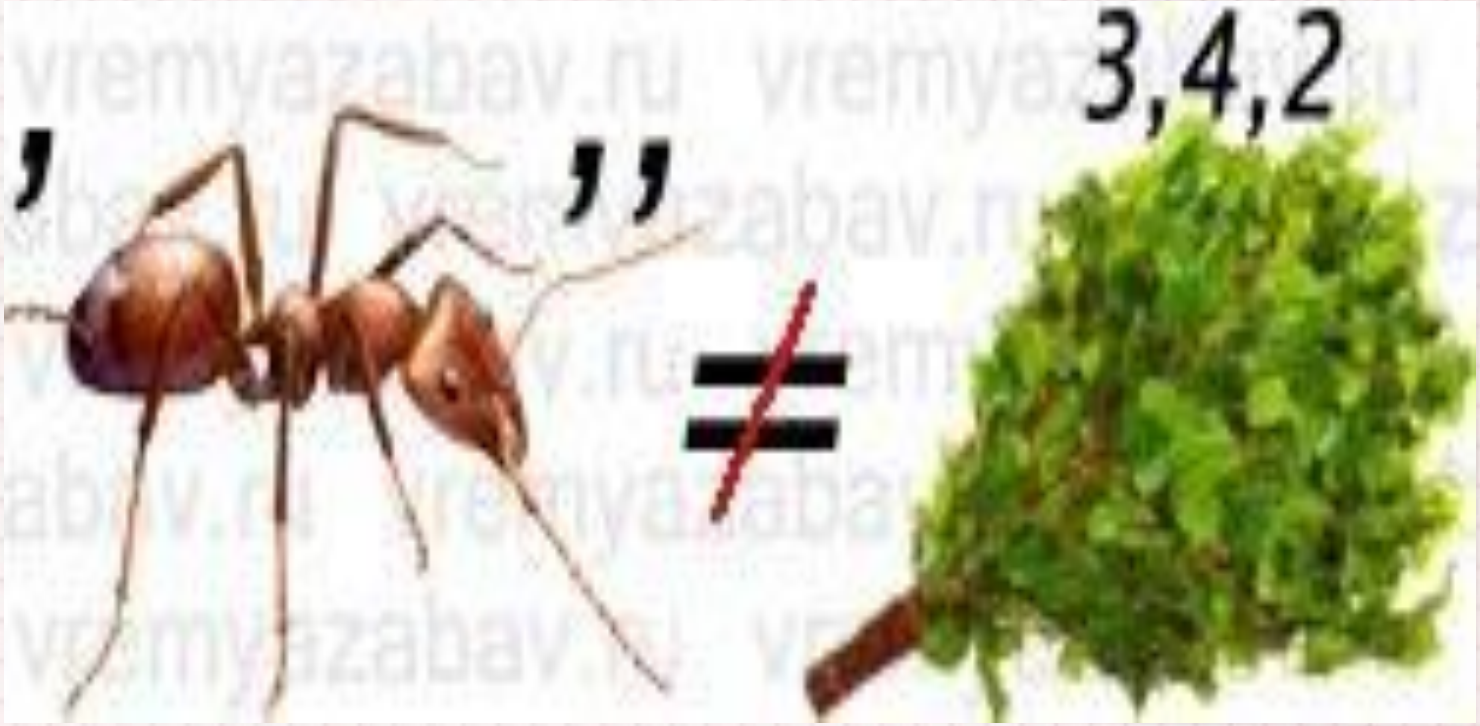

уравнение

http://linda6035.ucoz.ru/

Отгадай ребус

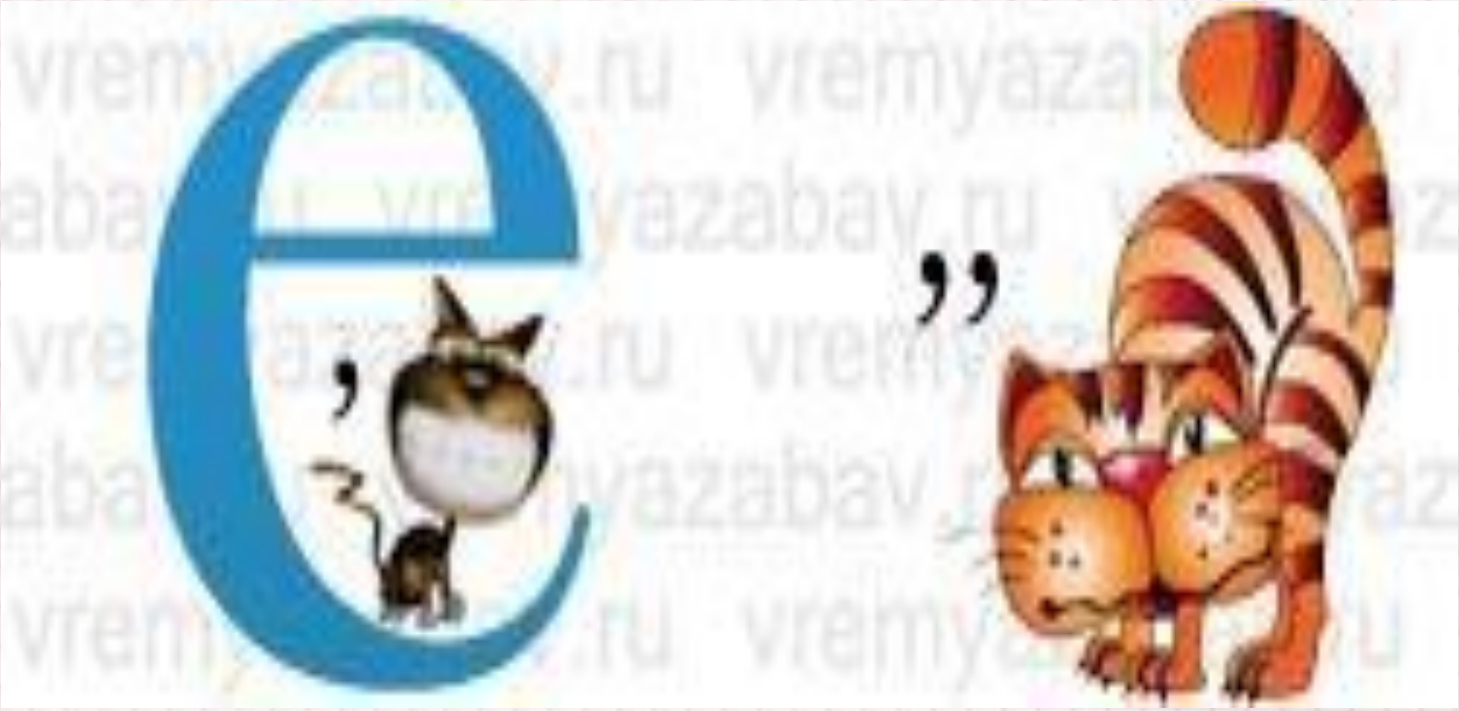

http://linda6035.ucoz.ru/

Отгадай ребус

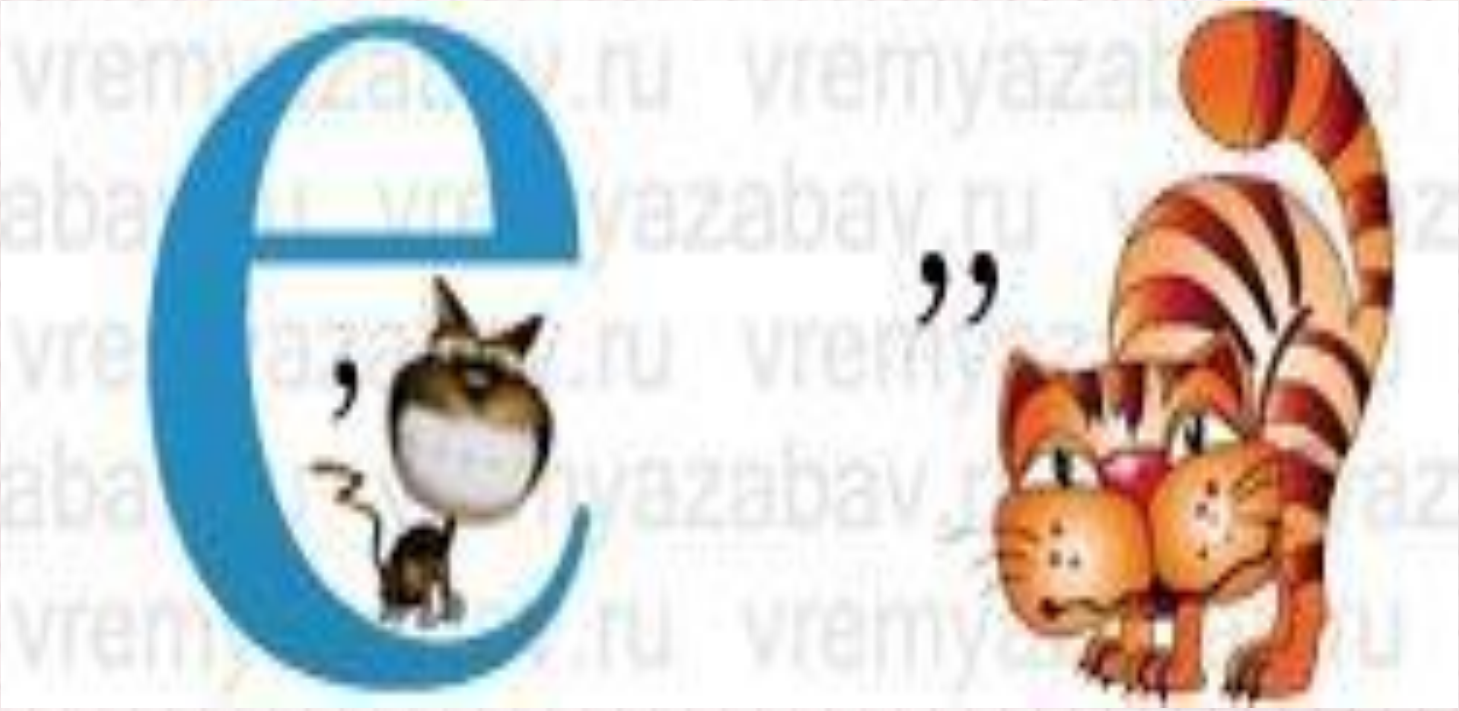

ответ

http://linda6035.ucoz.ru/

Отгадай ребус

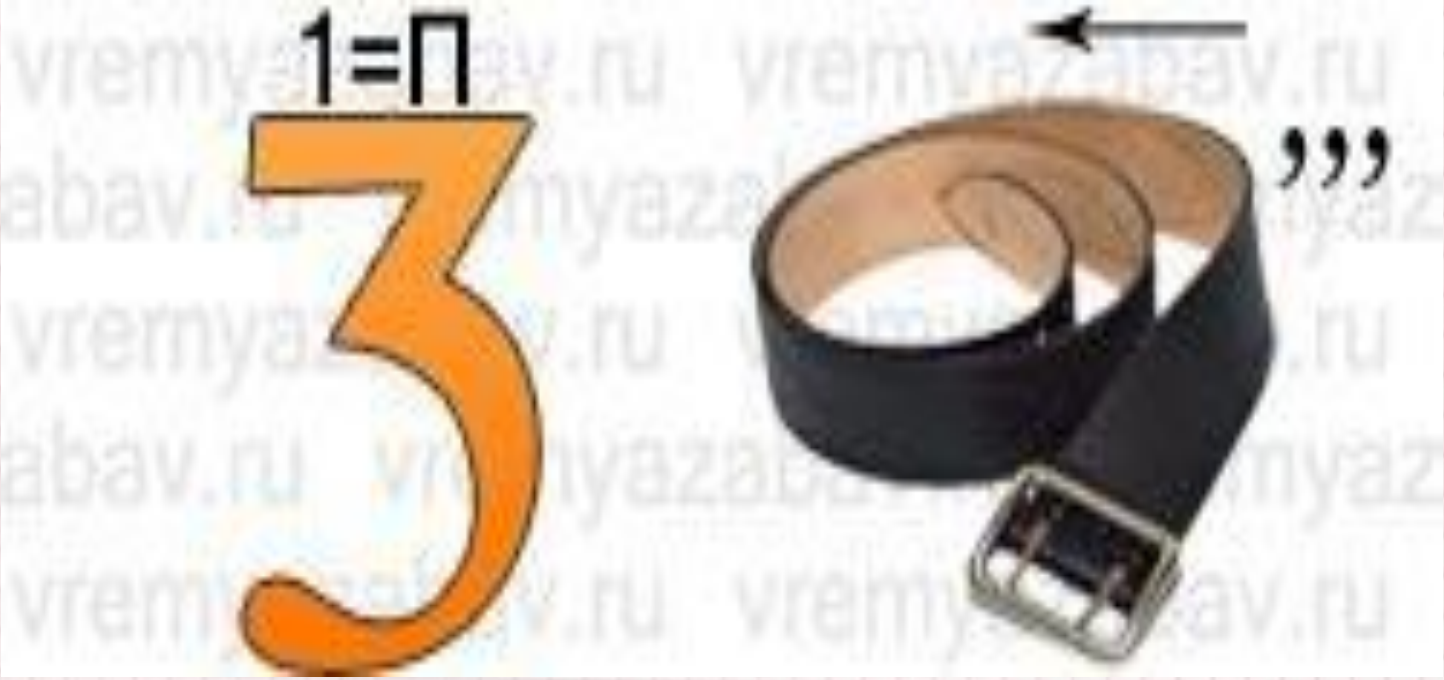

http://linda6035.ucoz.ru/

Отгадай ребус

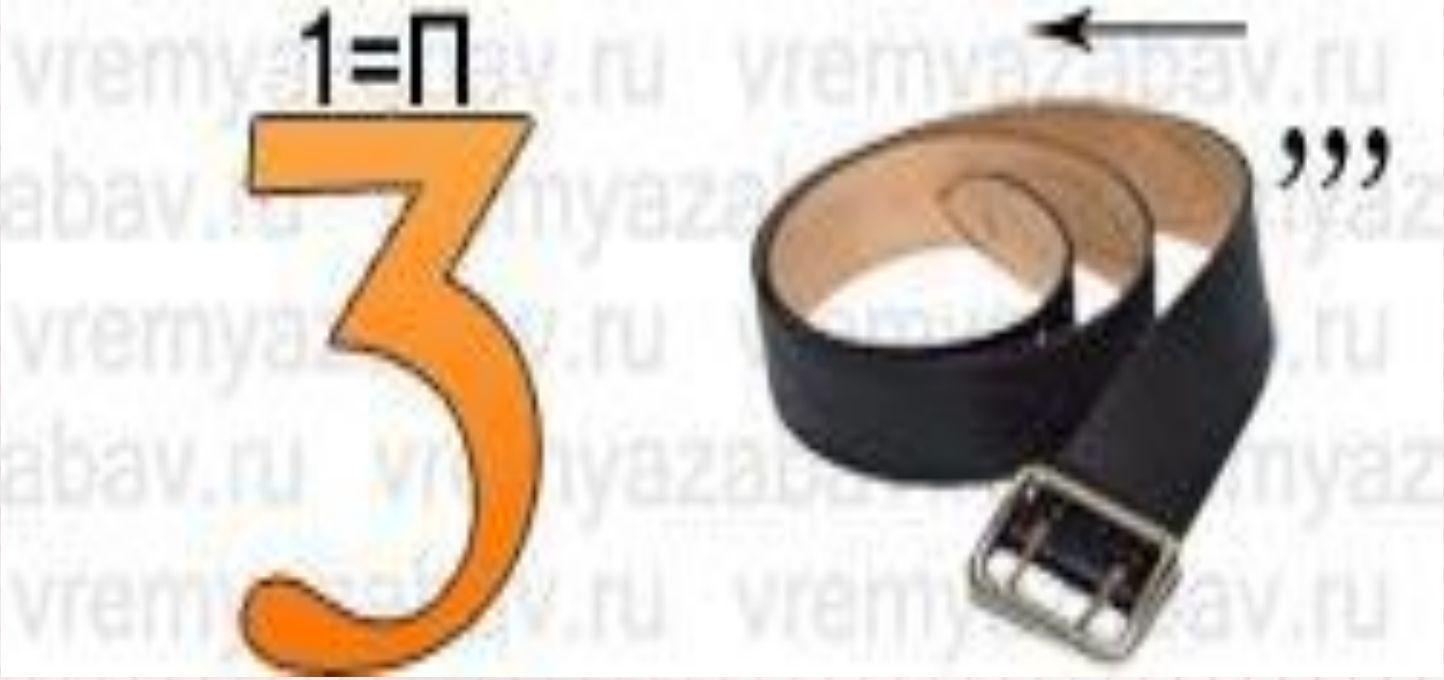

пример

http://linda6035.ucoz.ru/

Отгадай ребус

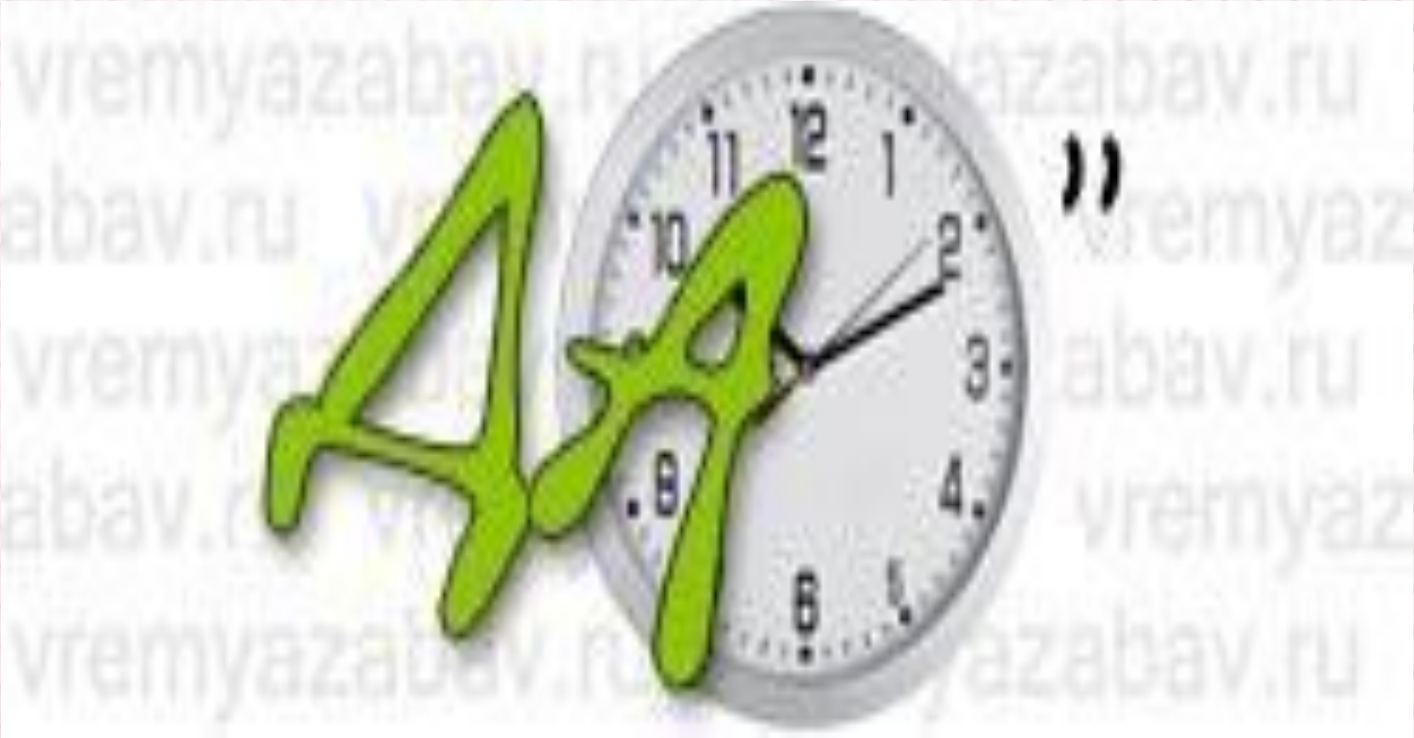

http://linda6035.ucoz.ru/

Отгадай ребус

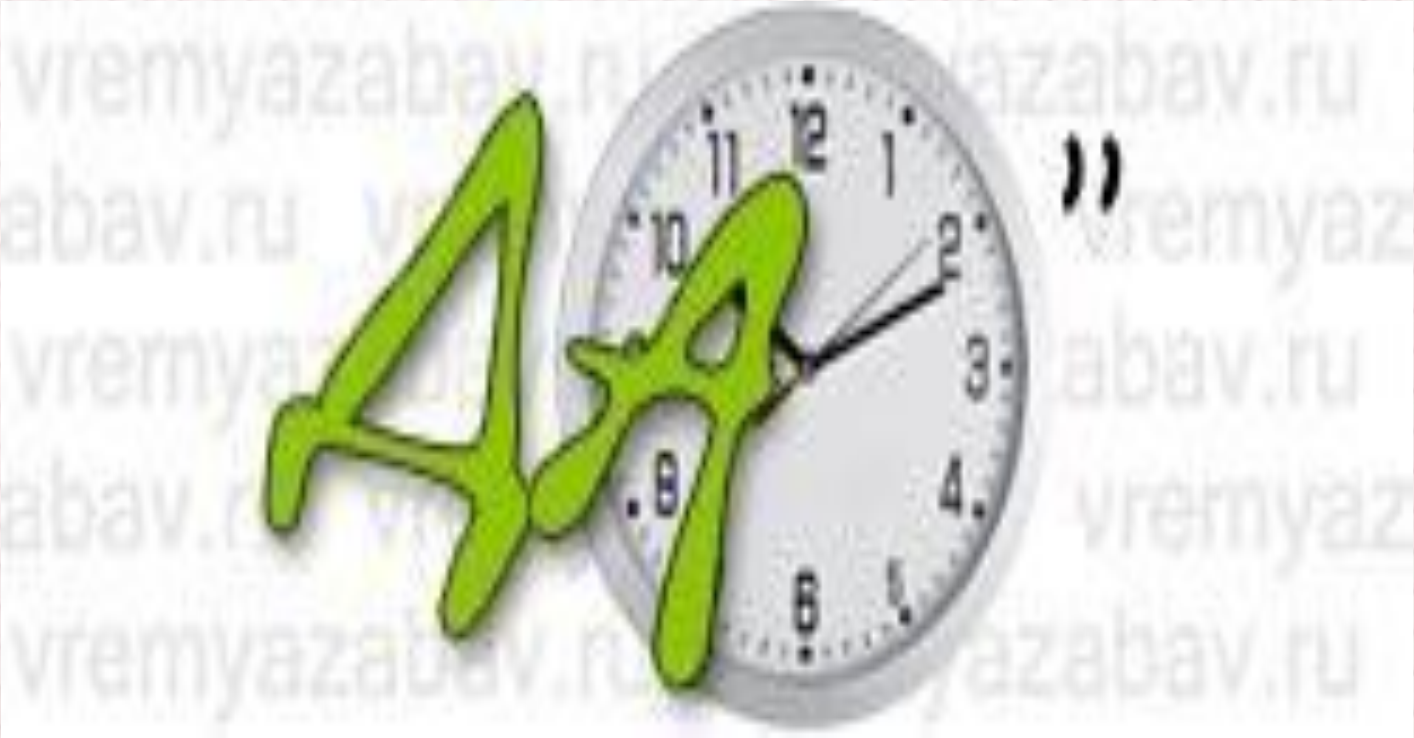

задача

http://linda6035.ucoz.ru/

Отгадай ребус

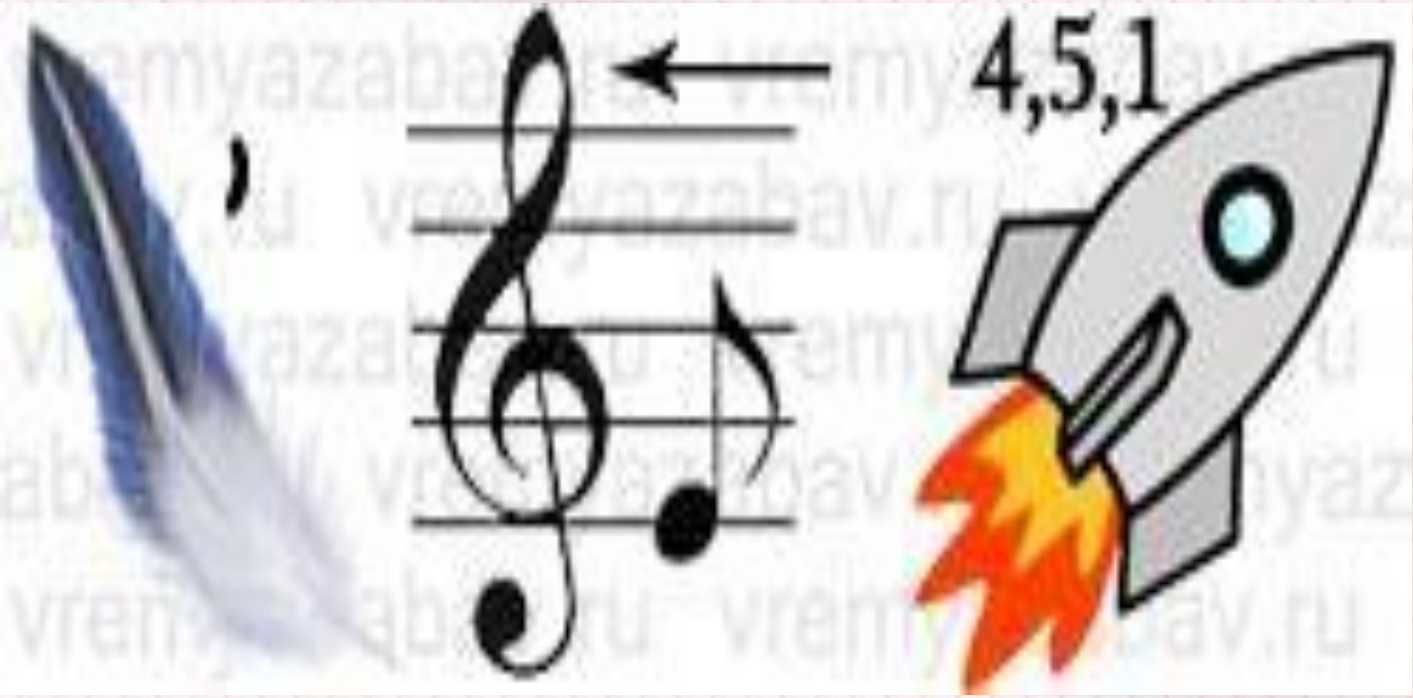

http://linda6035.ucoz.ru/

Отгадай ребус

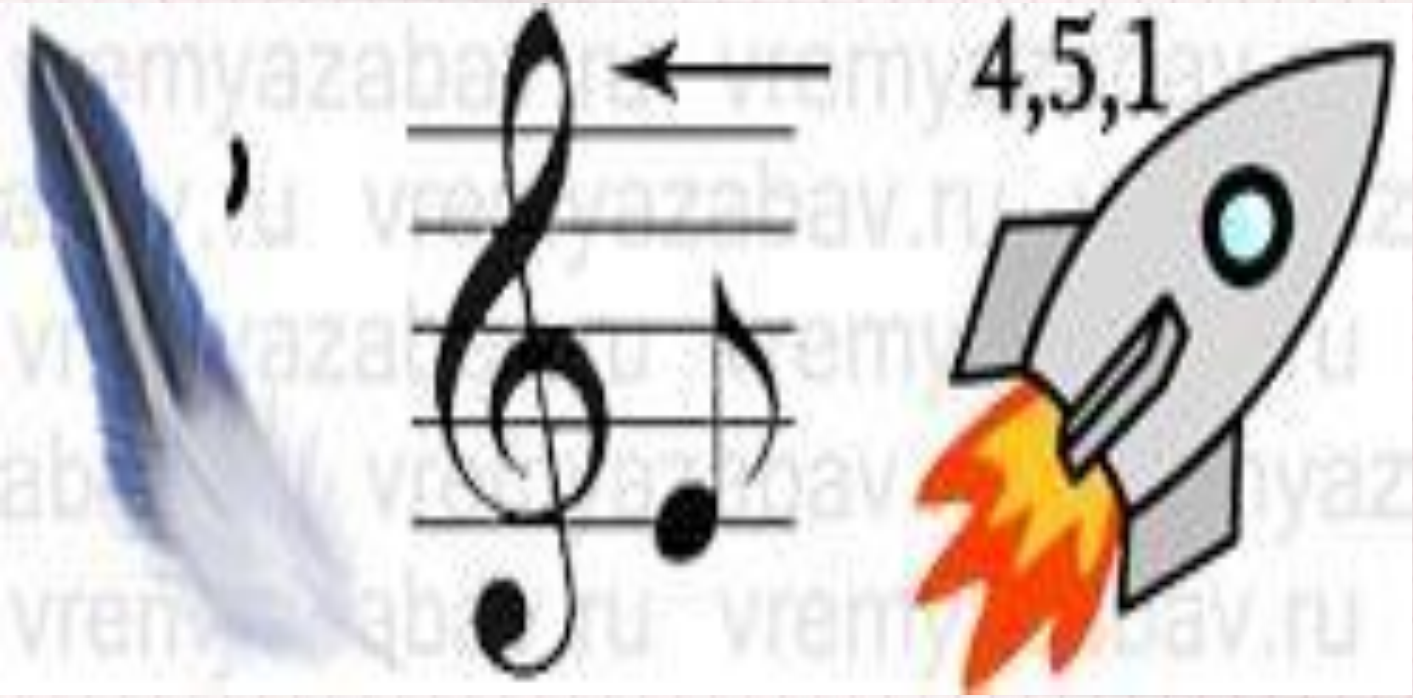

периметр

http://linda6035.ucoz.ru/

Отгадай ребус

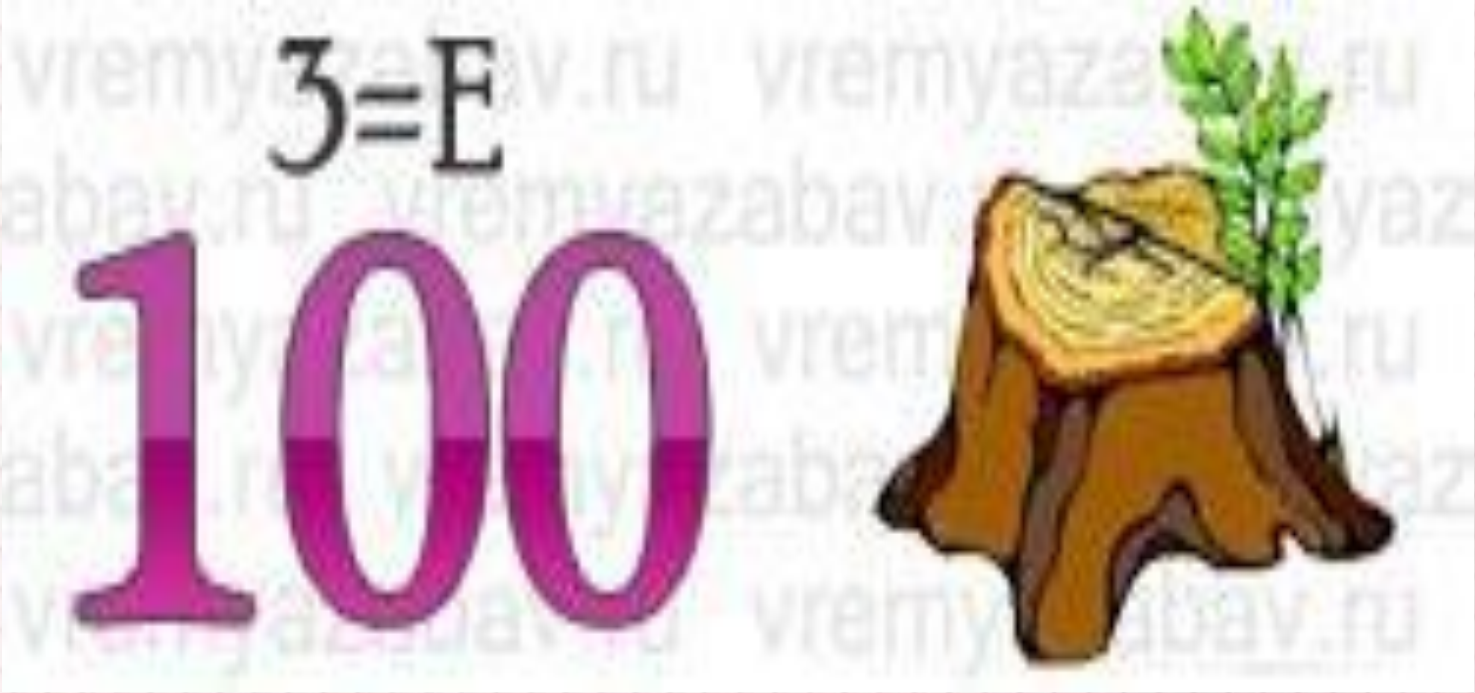

http://linda6035.ucoz.ru/

Отгадай ребус

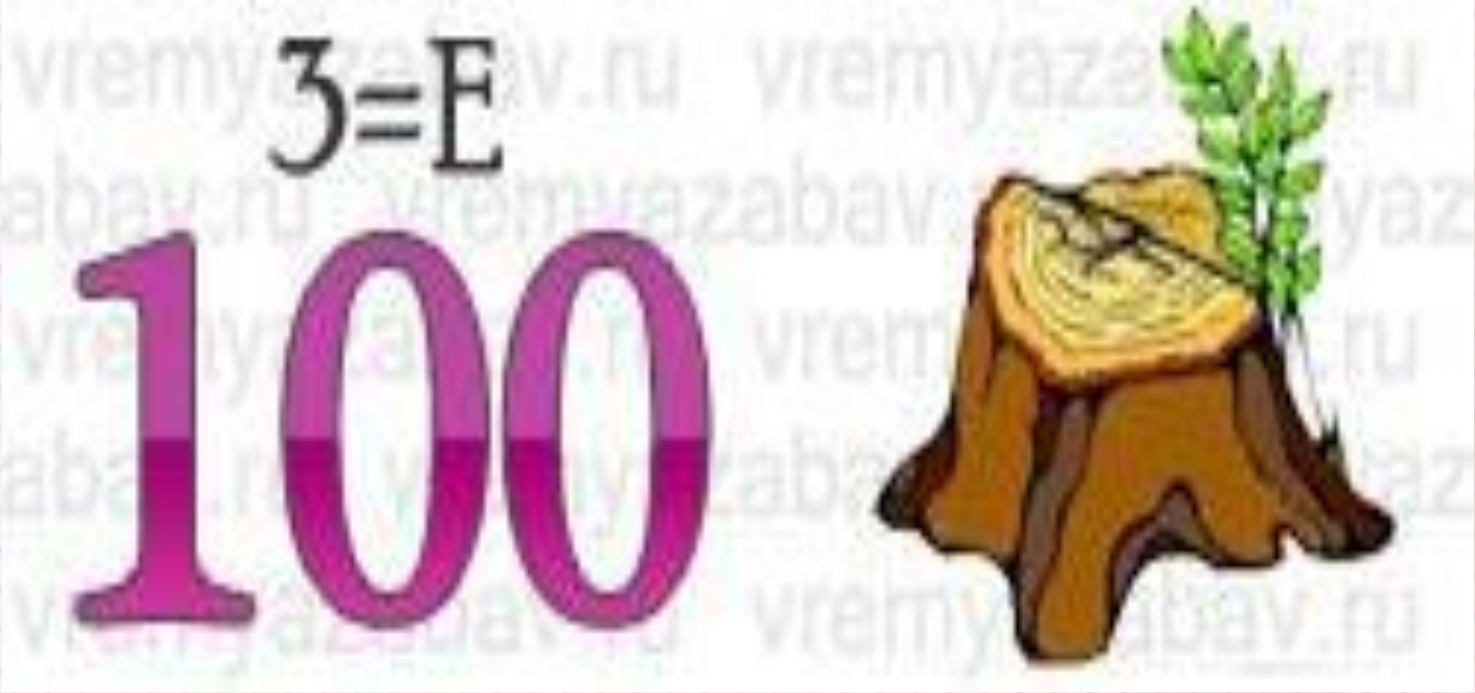

степень

http://linda6035.ucoz.ru/

Найди ответ

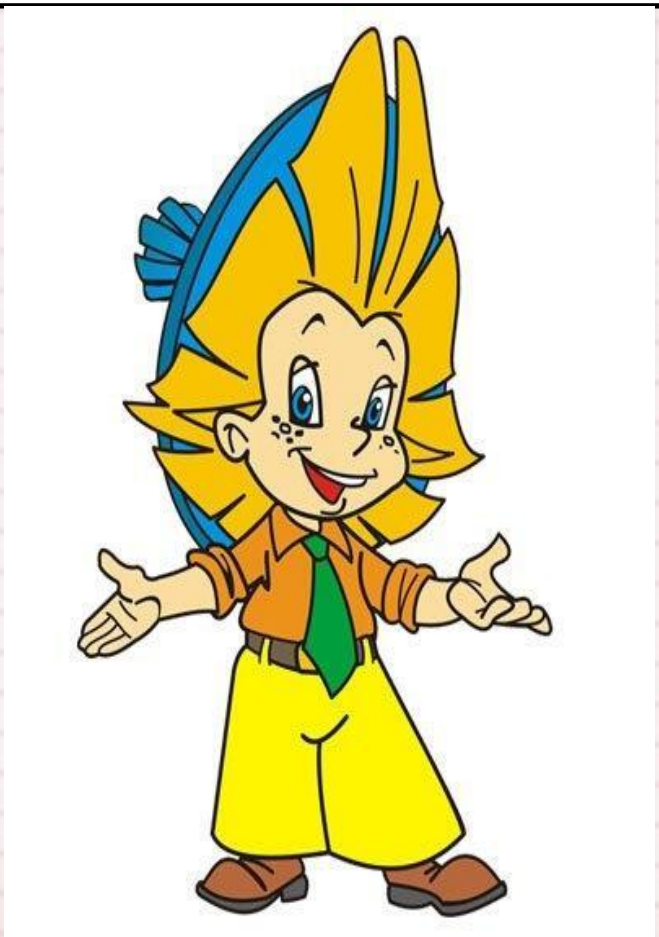

15,6-3,9=

8,7+5,8=

2:0,5=

2,1•0,1=

3,39:0,3=

3,5•0,4=

2,31-0,83=

1,46+7,9=

http://linda6035.ucoz.ru/

Спасибо за внимание!

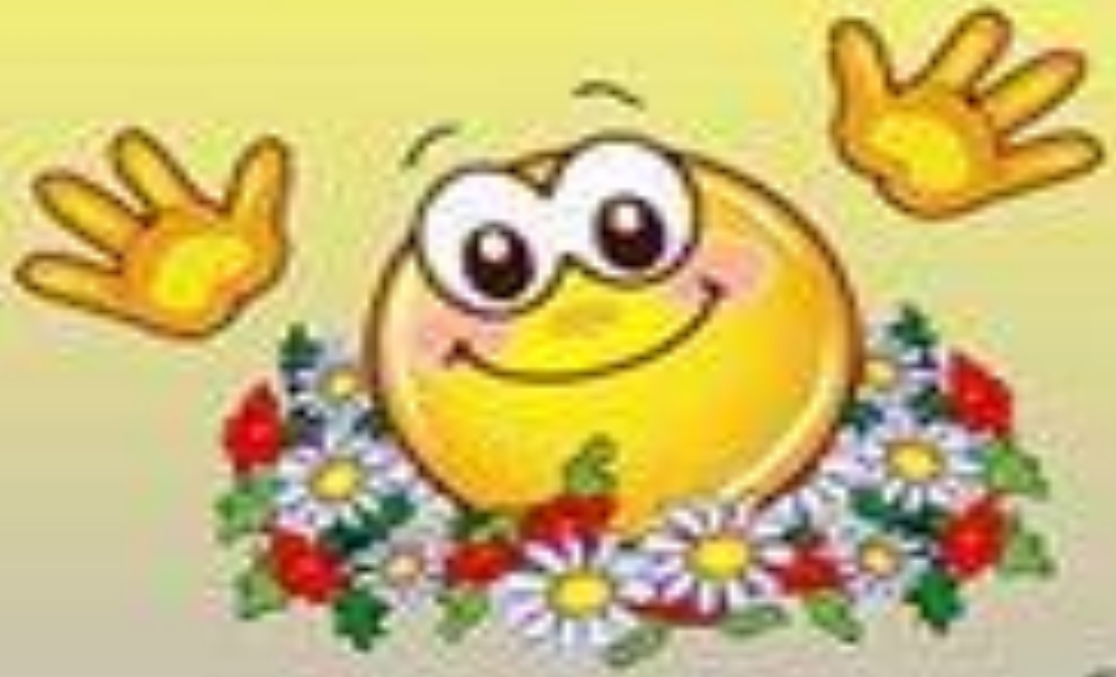

MyShared

http://linda8035.ucoz.ru/