Внеклассное занятие по математике . 3 класс.

Свойства треугольников и четырехугольников.

Учитель начальных классов
Огарцева Наталья Владимировна
МБОУ СОШ№27
г.Балаково Саратовской области.

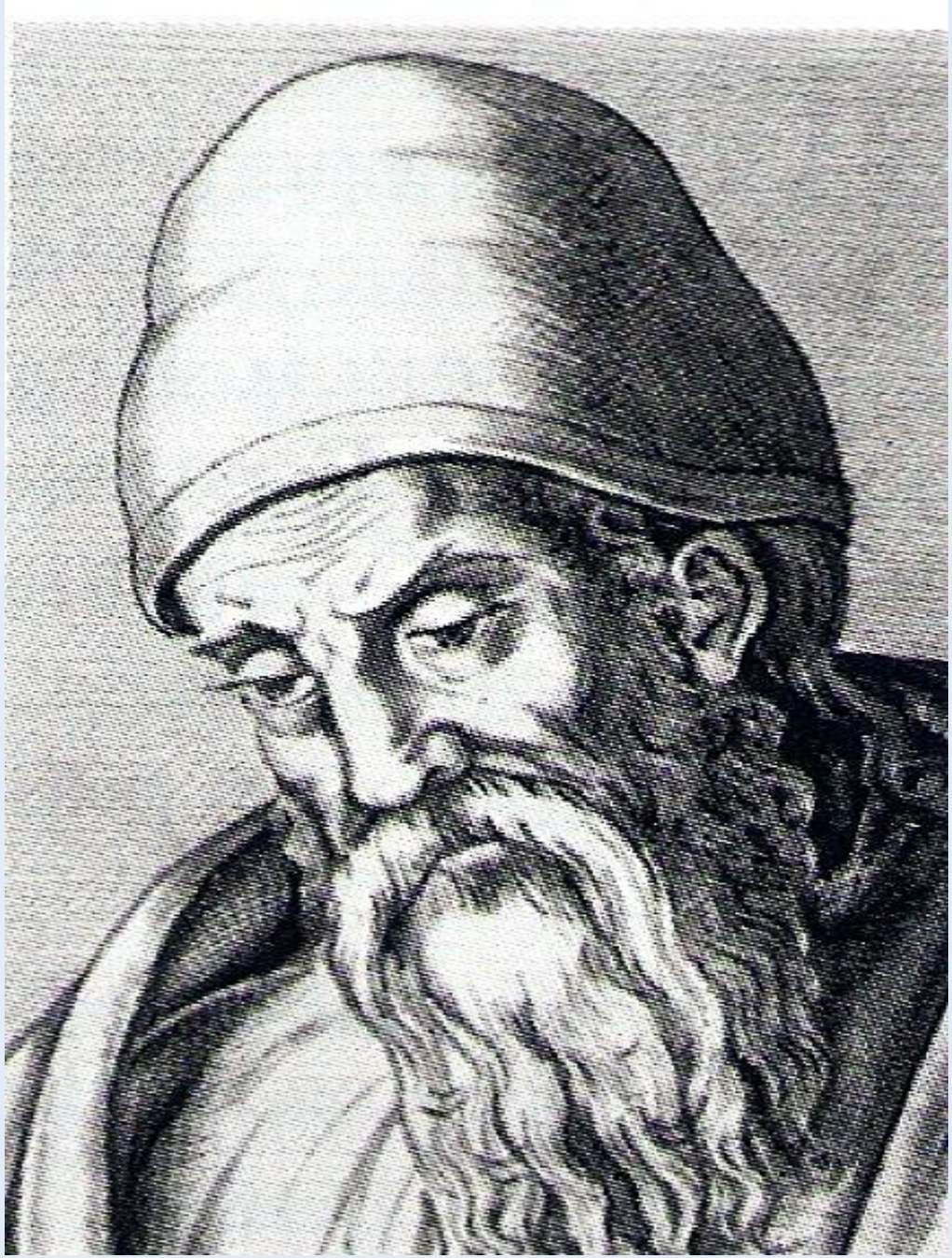

Запомни!

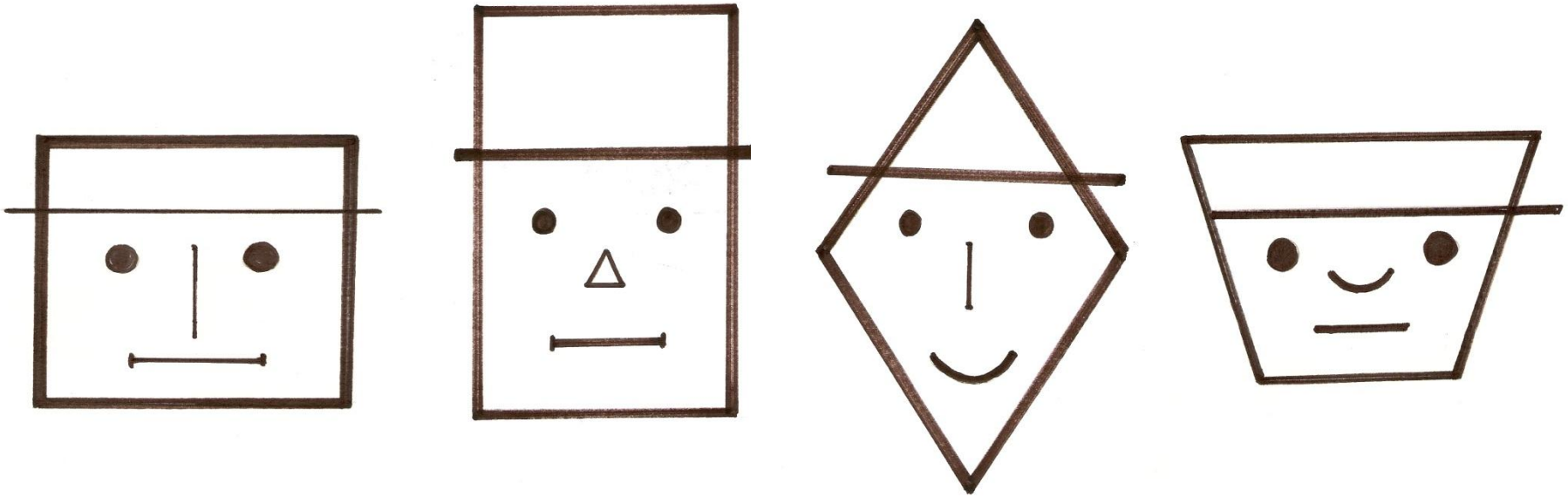

Проверь!

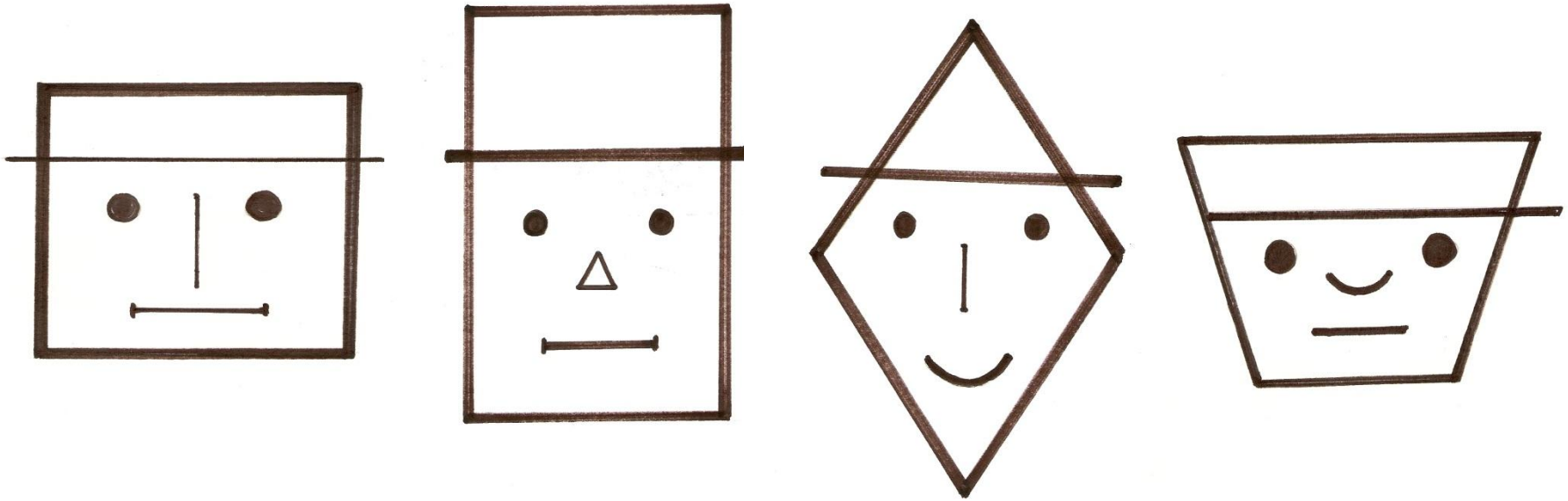

Съезд геометрических фигур.

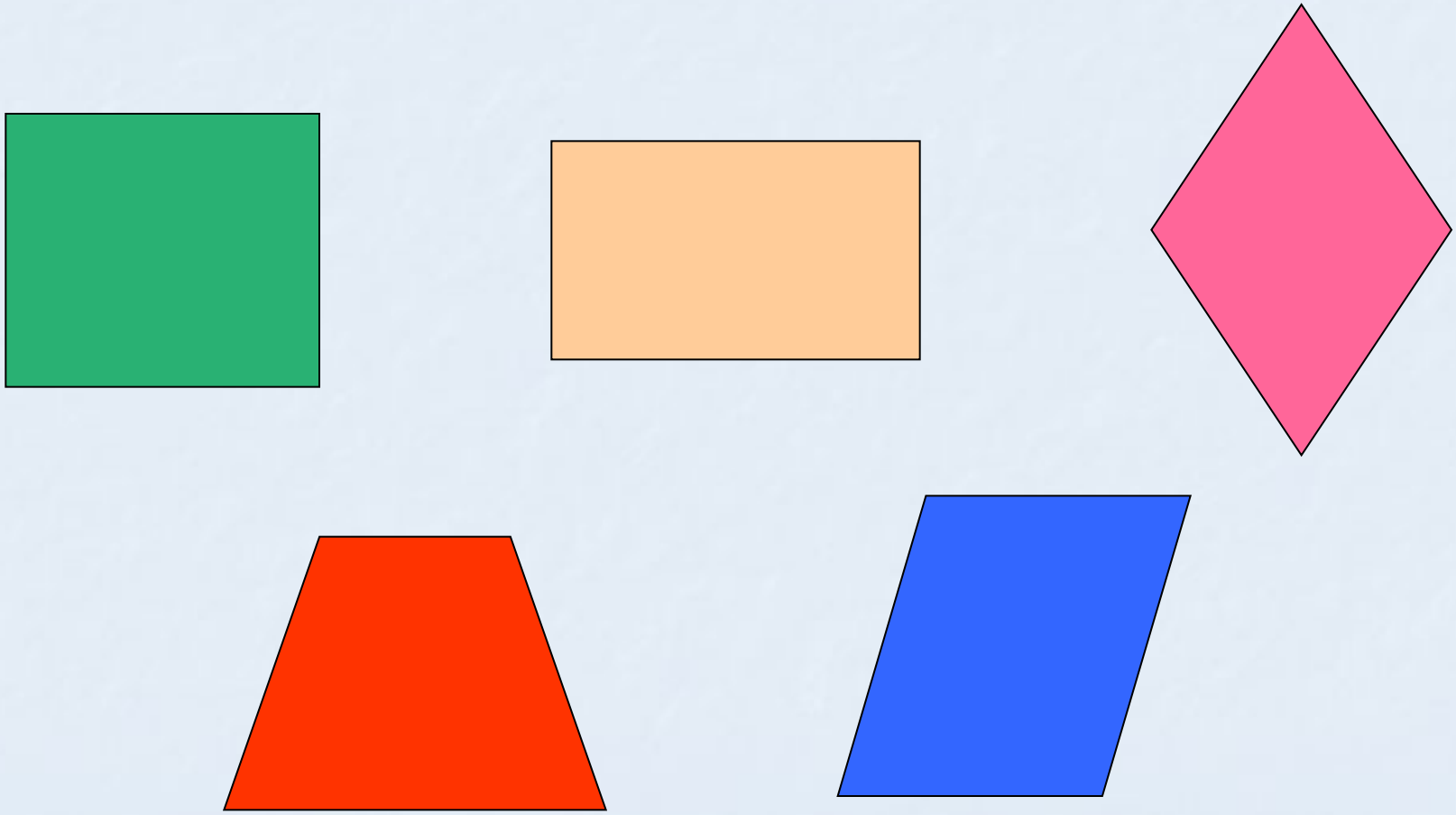

Свойства треугольников и четырехугольников.

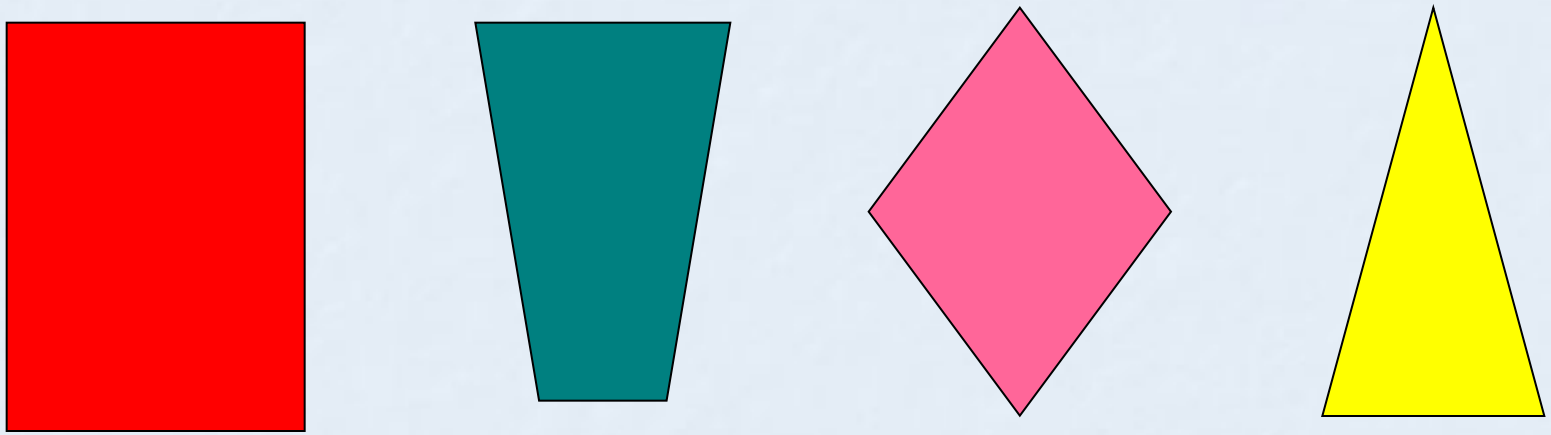

Признаки сходства четырехугольников

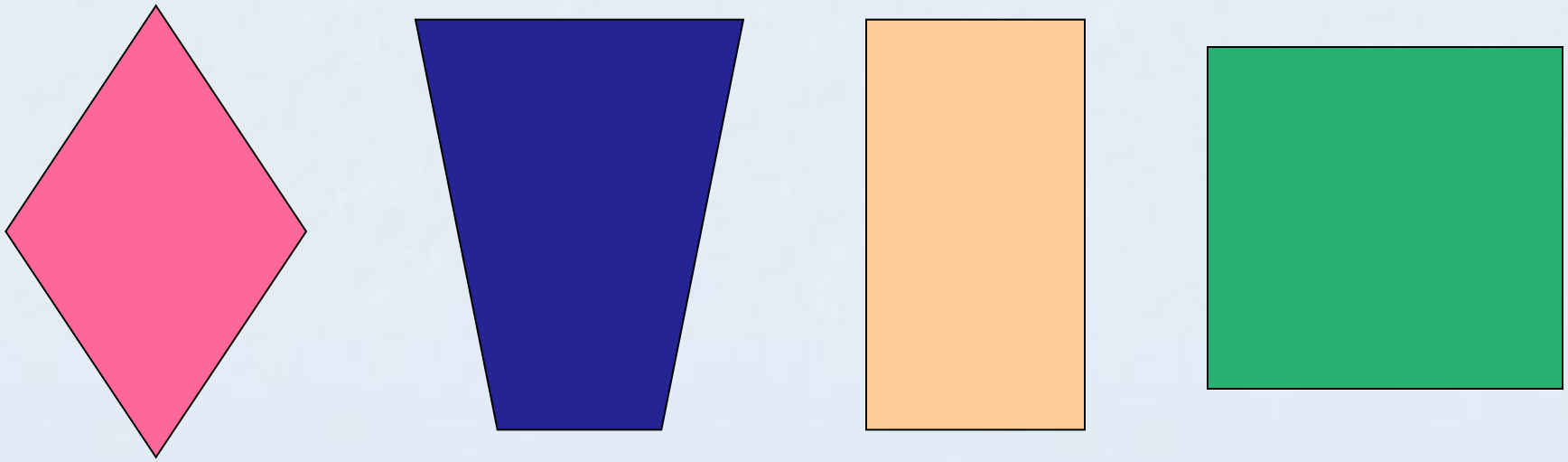

1. **Четыре угла**
2. **Четыре стороны**

Признаки сходства квадрата и прямоугольника

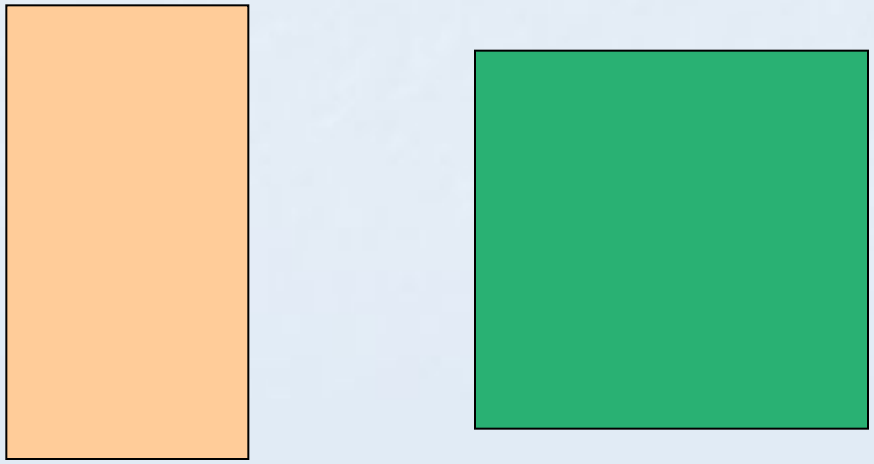

1. Четыре угла
2. Все углы прямые
3. Четыре стороны
4. Противоположные стороны равны

Выпиши номера фигур, которые являются:

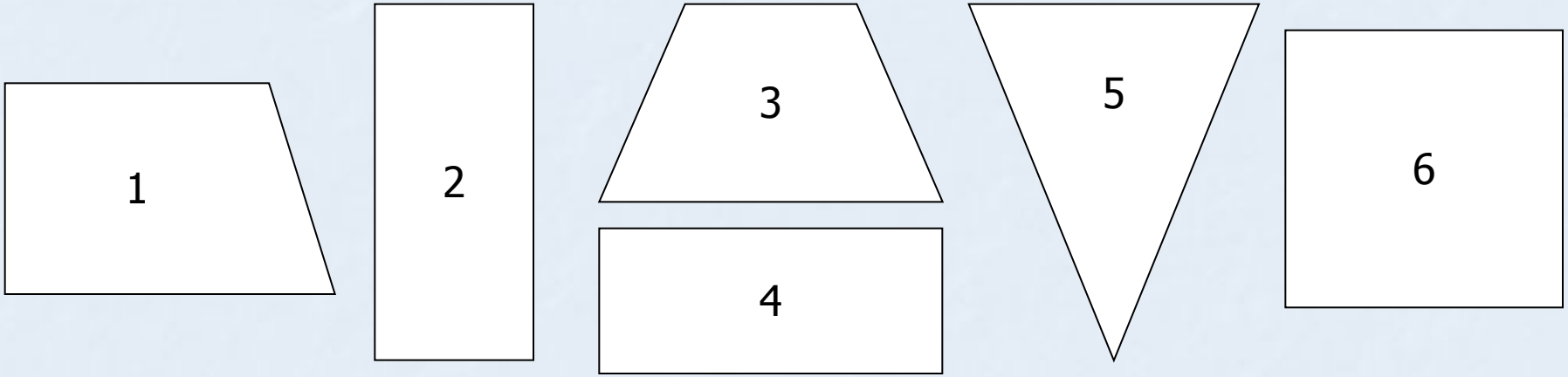

1) четырехугольниками
2) прямоугольниками

Ответ:

1) 1, 2, 3, 4, 6
2) 2, 4, 6

Посчитай сколько квадратов на рисунке?

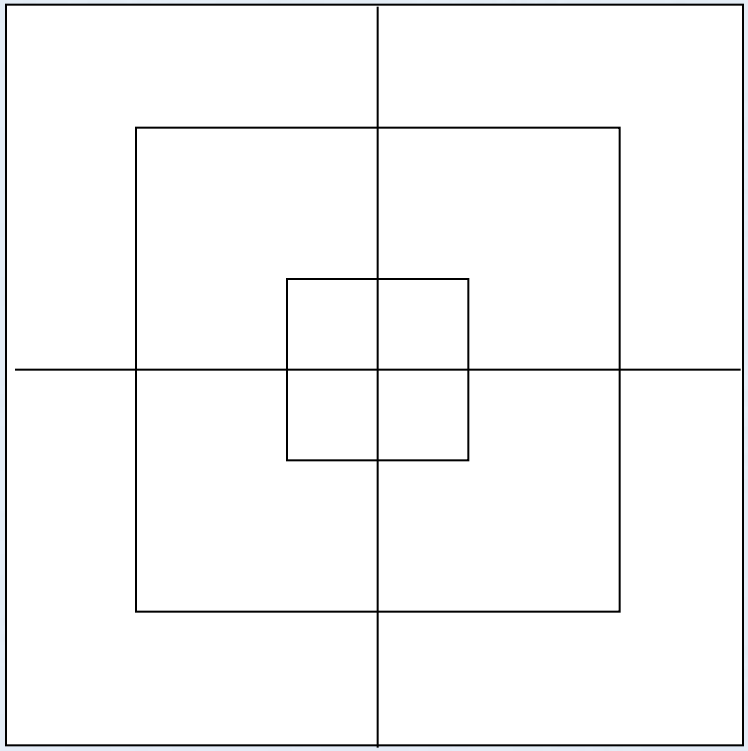

Начертите прямоугольник со сторонами 2см и 5 мм. Найдите его площадь.

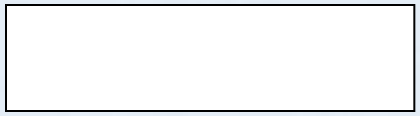

- а=2см=20мм
- в=5мм
- S= а х в
- S=20х5
- S=100мм^2 =1см^2

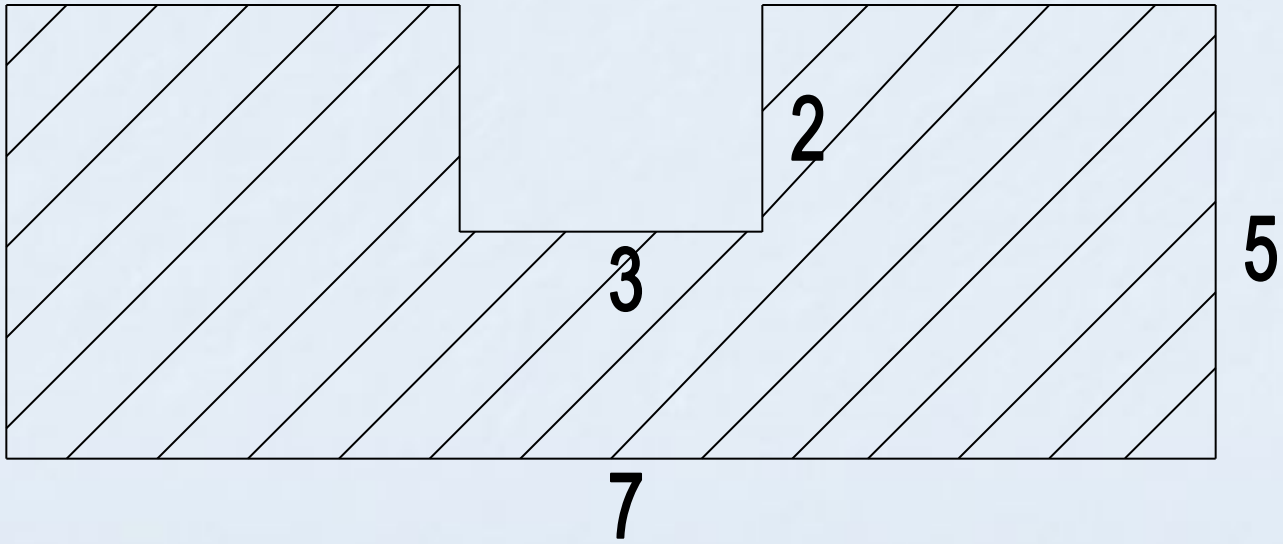

Найдите площадь заштрихованной фигуры.

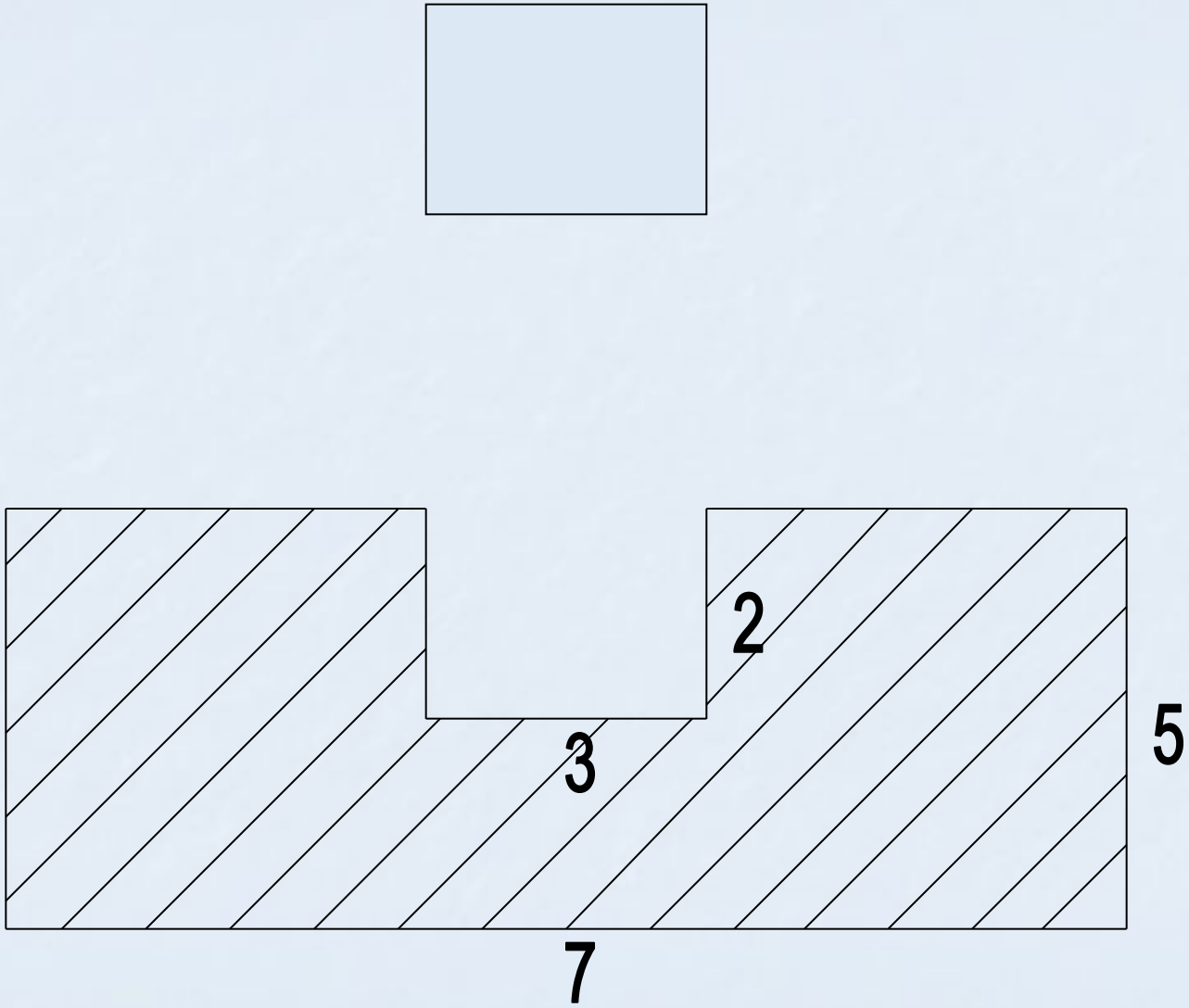

Найдите площадь заштрихованной фигуры.

Геометрия вокруг нас.

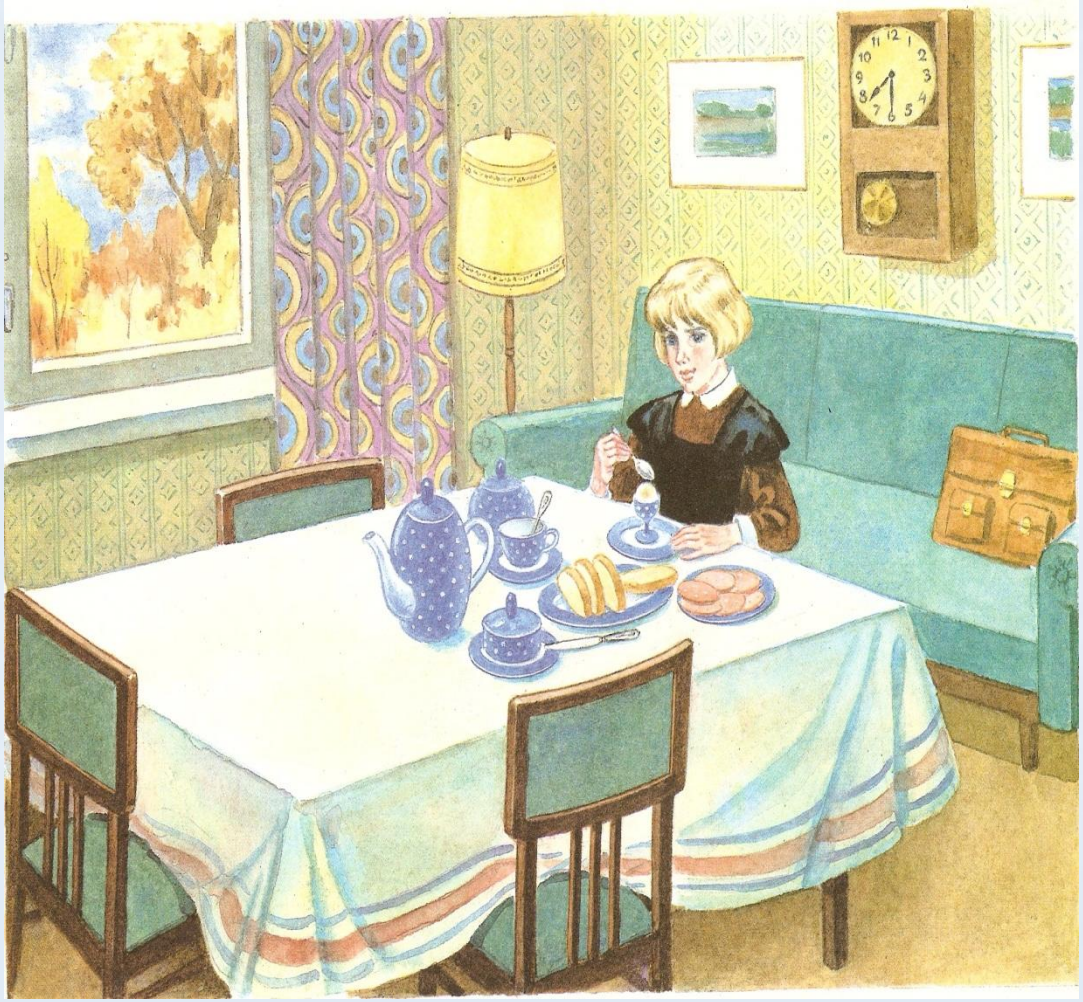

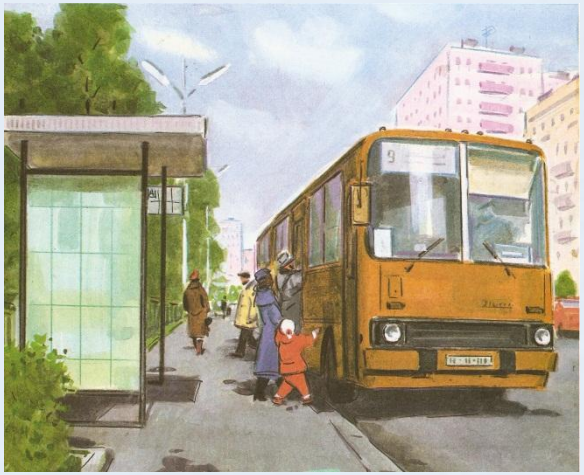

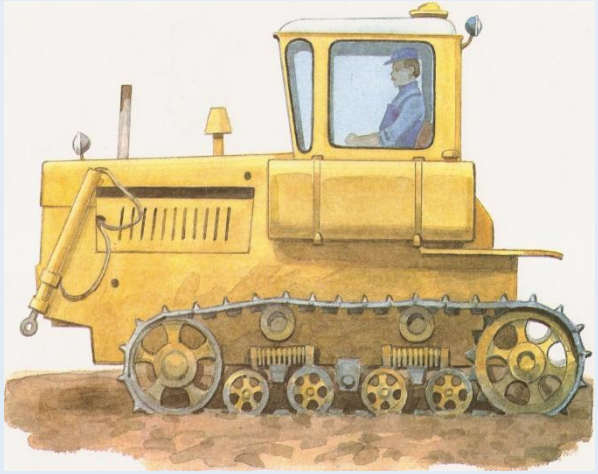

Виды треугольников.

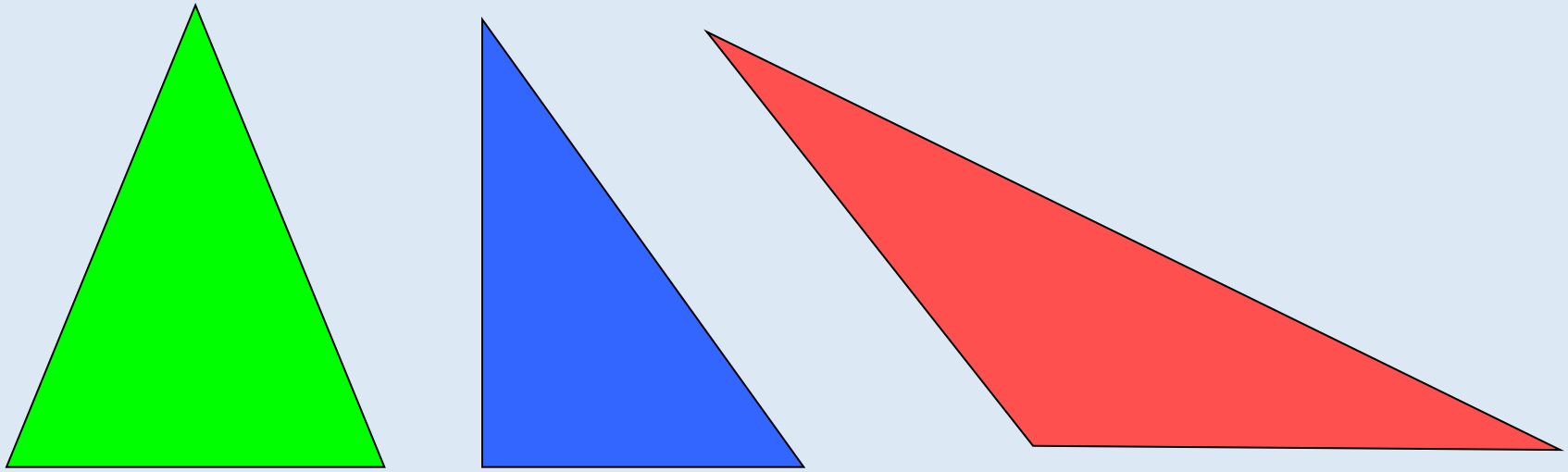

Источники

* 1.Жильцова Т.В., Обухова Л.А. Поурочные разработки по наглядной геометрии. М.; ВАКО, 2004.
* 2.Удодова Н.И. Занимательная математика. Волгоград: Учитель, 2008.
* 3.Подгорная С. Н., Перекатьева О.В. Тематические недели в начальной
* школе. М.;ИКЦ «МарТ», Ростов н/Д,2004.