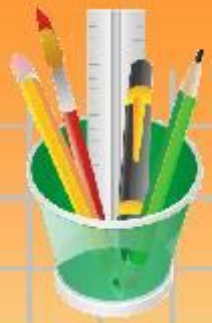

# Круг.
# Окружность.

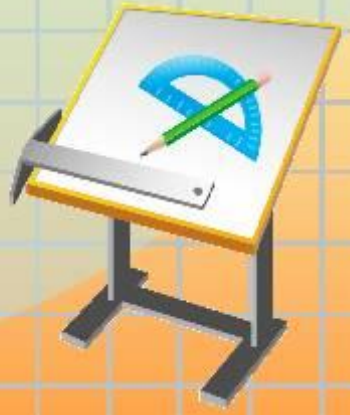

**Назовите, какие доли круга получились на каждом чертеже.**

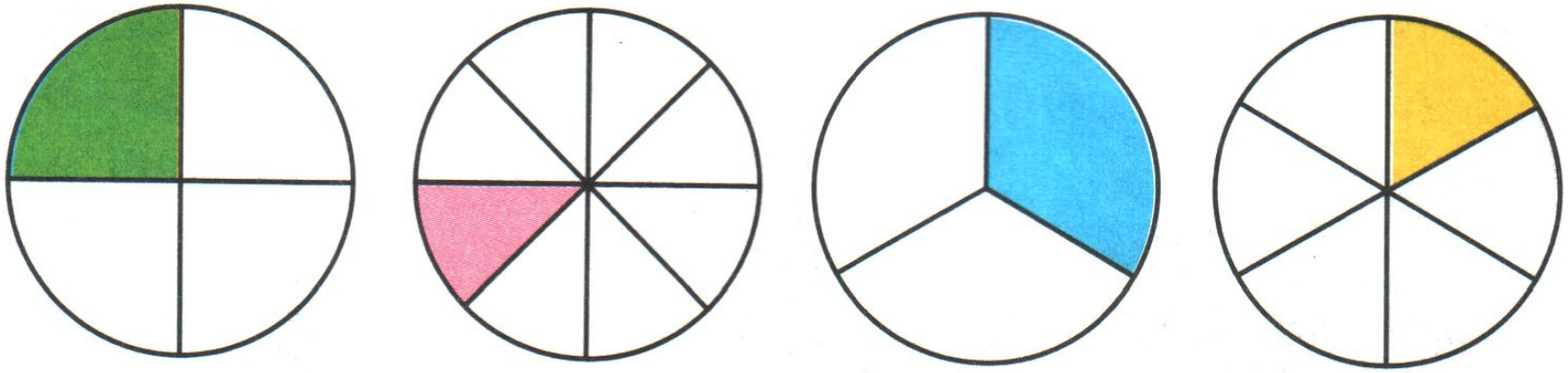

**Сравните, какая доля больше:**

***- одна восьмая или одна четвёртая;***

***- одна третья или одна шестая.***

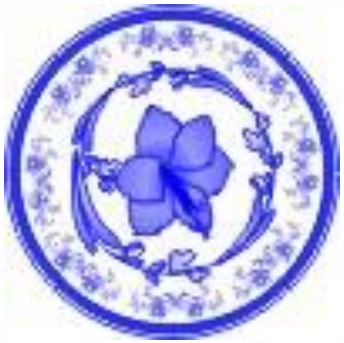

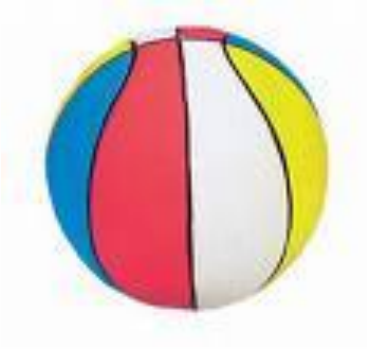

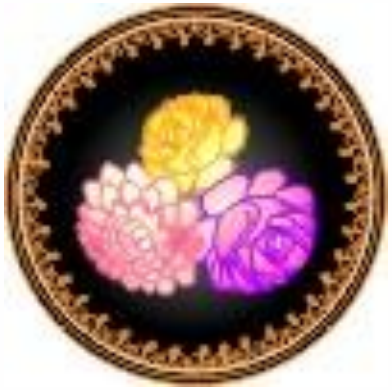

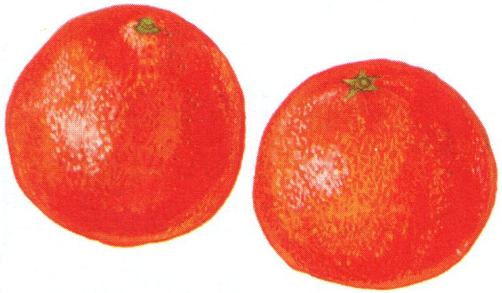

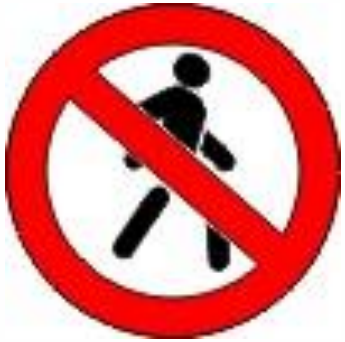

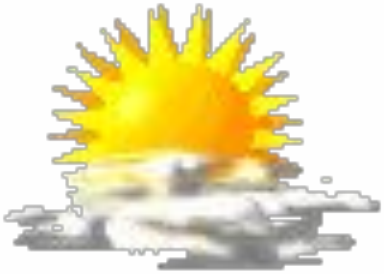

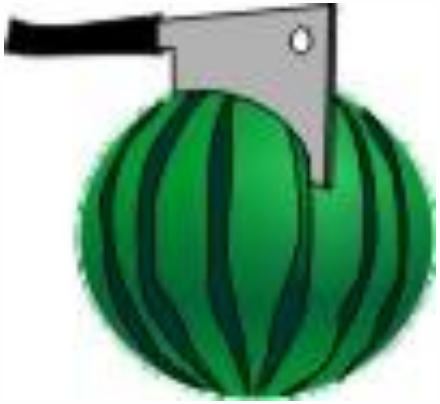

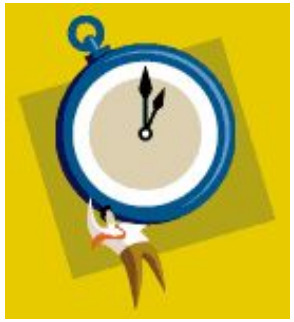

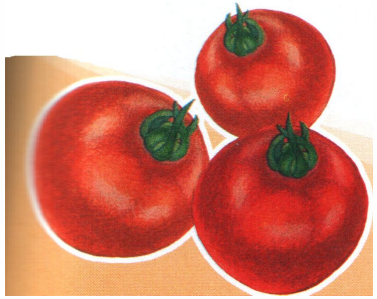

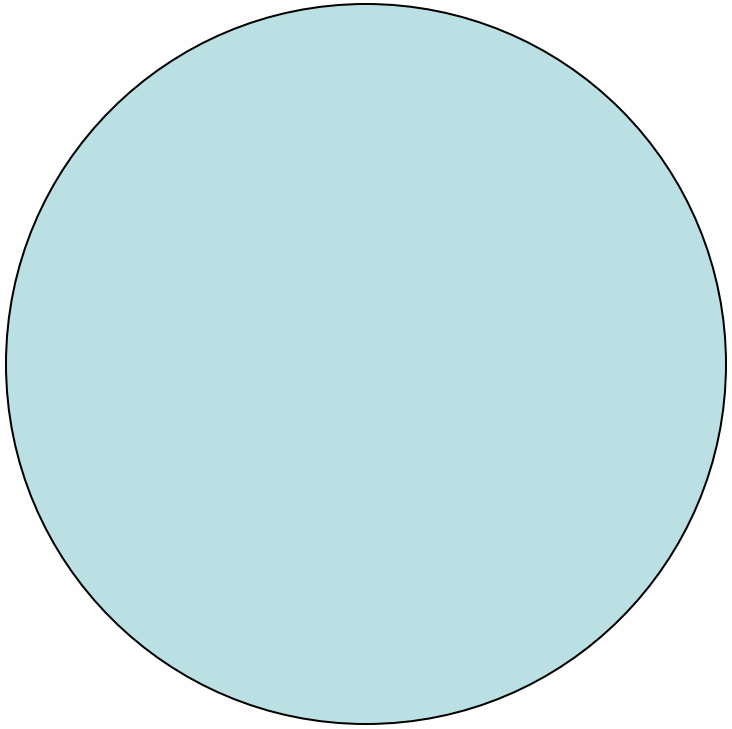

круг

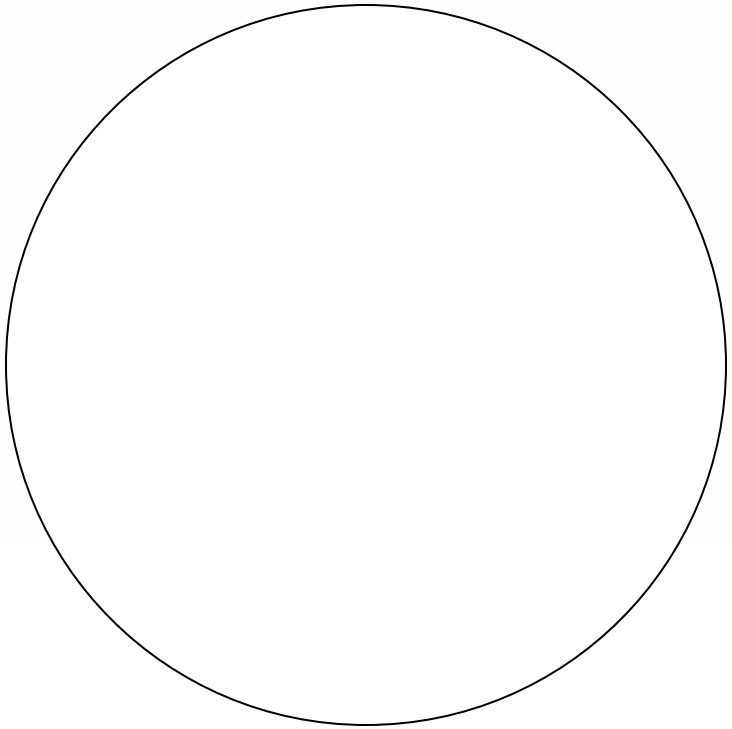

окружность

# Запомните!

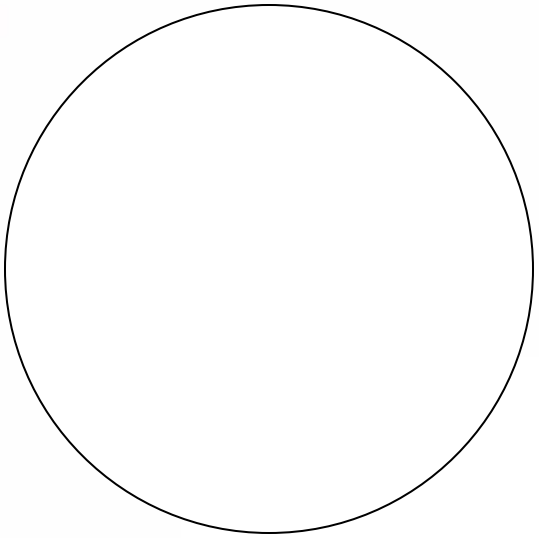

***Окружность*** **– это граница круга.**

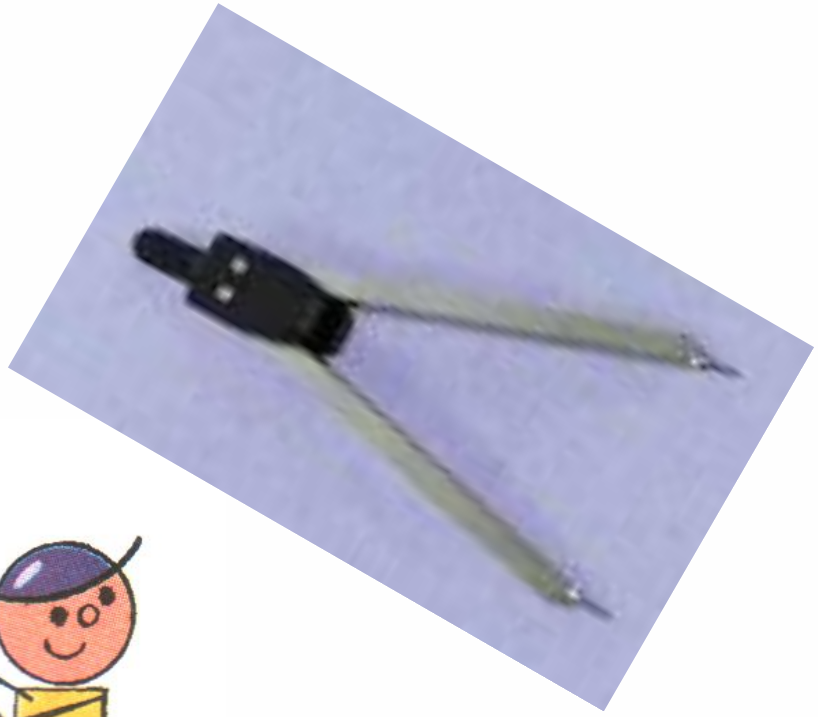

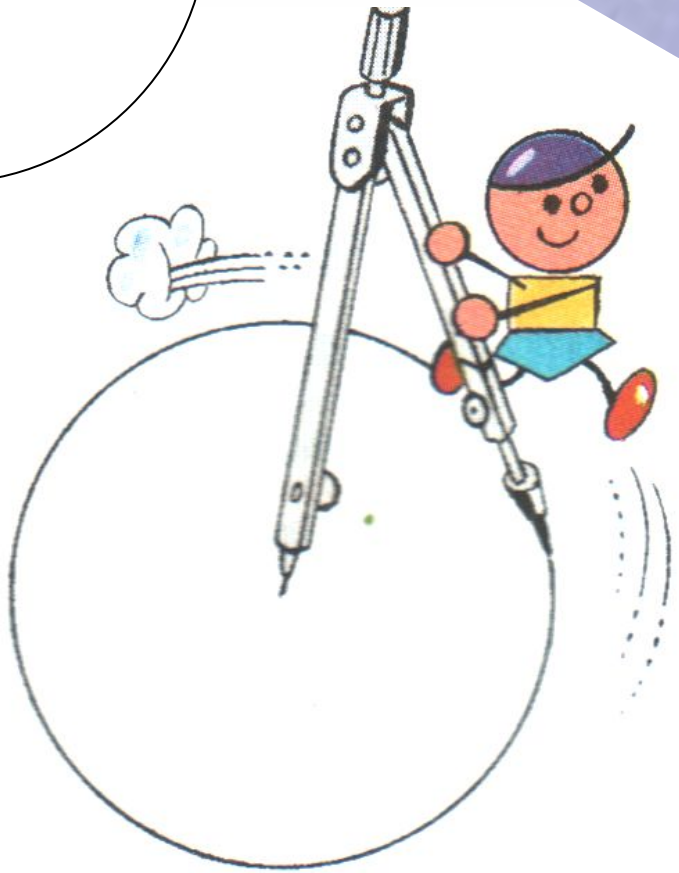

***Круг*** **– это часть плоскости, ограниченная окружностью.**

# Точка О – **центр окружности**

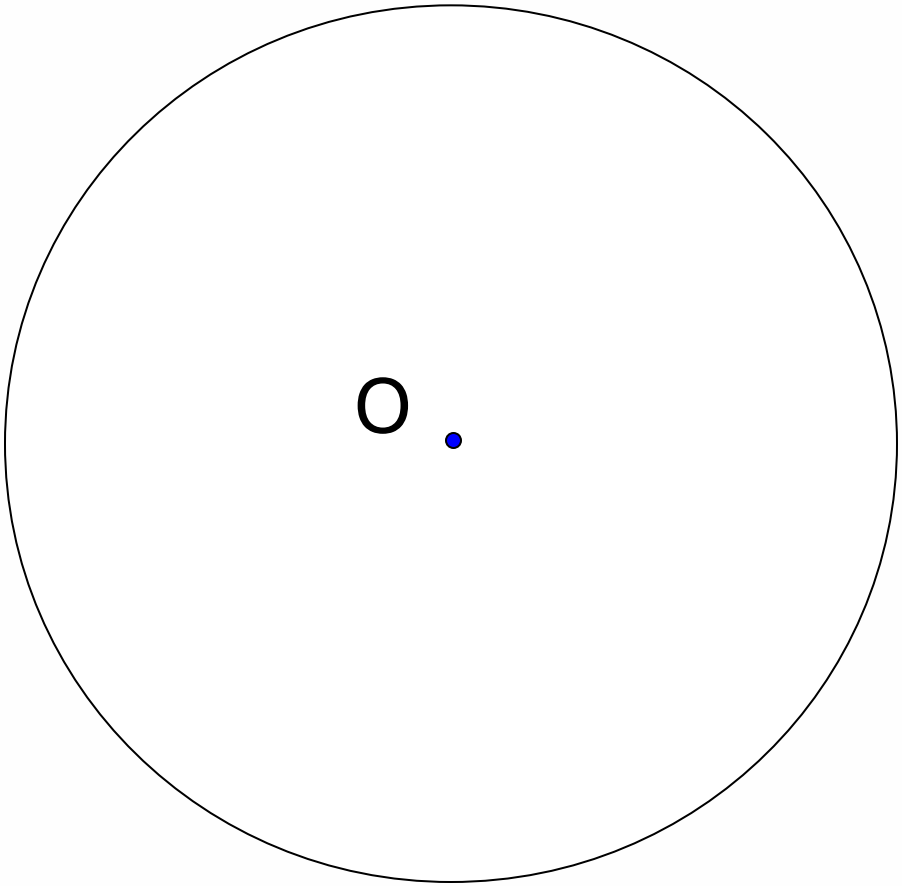

# Отрезок ОА – **радиус окружности**

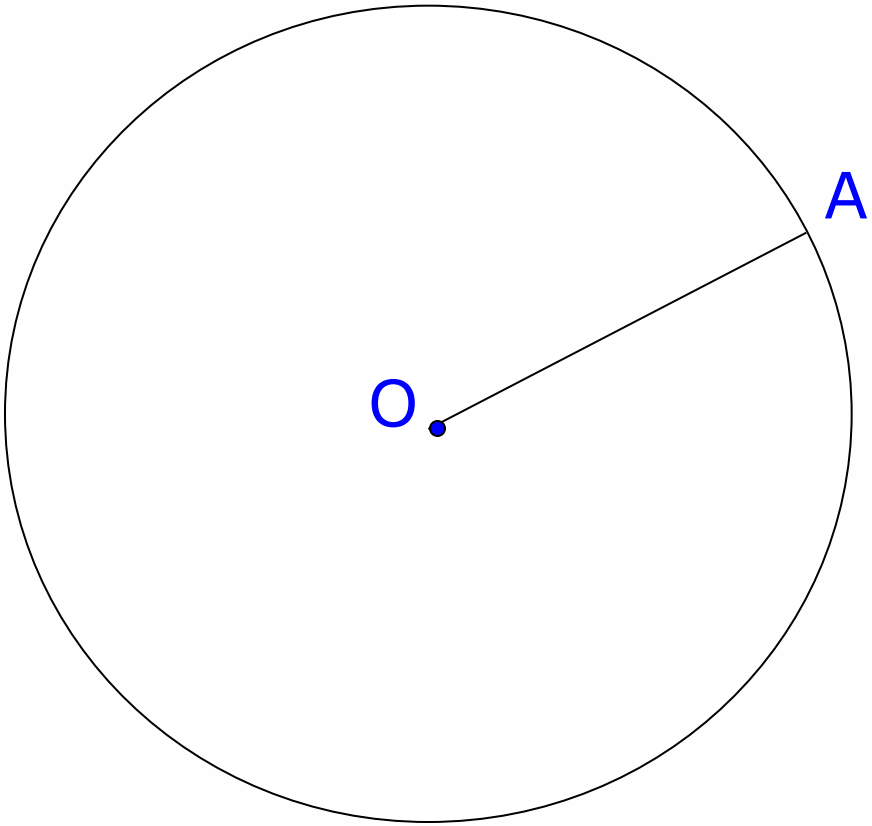

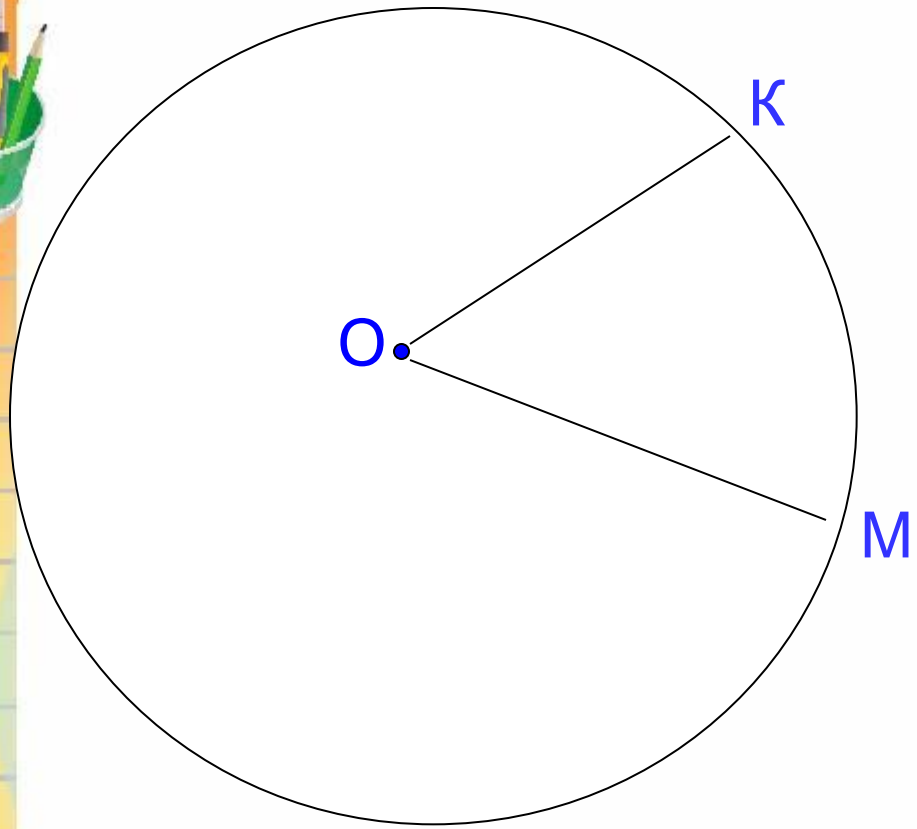


**Радиусы одной окружности (круга) равны.**

- Начертите окружность радиусом 2 см.
- Возьмите цветной карандаш и аккуратно выделите линию окружности.
- Как показать круг?

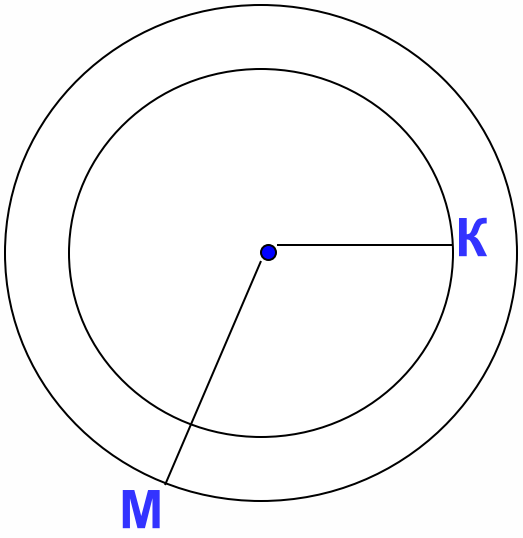

- Отметьте центр окружности и проведите её радиус. Обозначьте точками.

# Работа с учебником

**с. 83 №3**

**- Прочитайте задачу.**

**- Запишите схему:**

**30 кг – 6 кг**

**25 кг - ? кг**

**- Как найти четвёртое пропорциональное число?**

**1) 30 ? 6 = (кг)**

**2) 25 ?**

# Работа с учебником

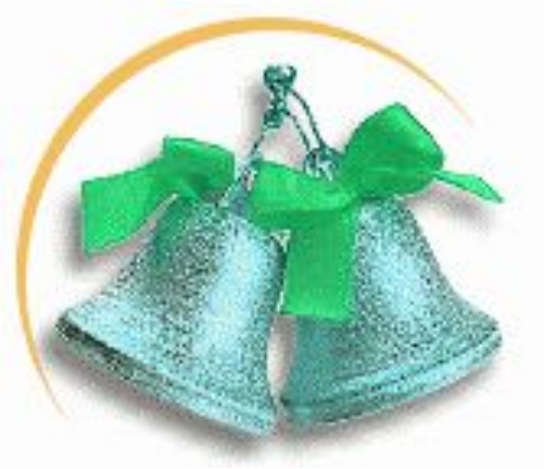

С. 83 № 5 (1, 2 столбик)

Домашнее задание

С. 83 № 2, № 4, № 5 (3 столб.)