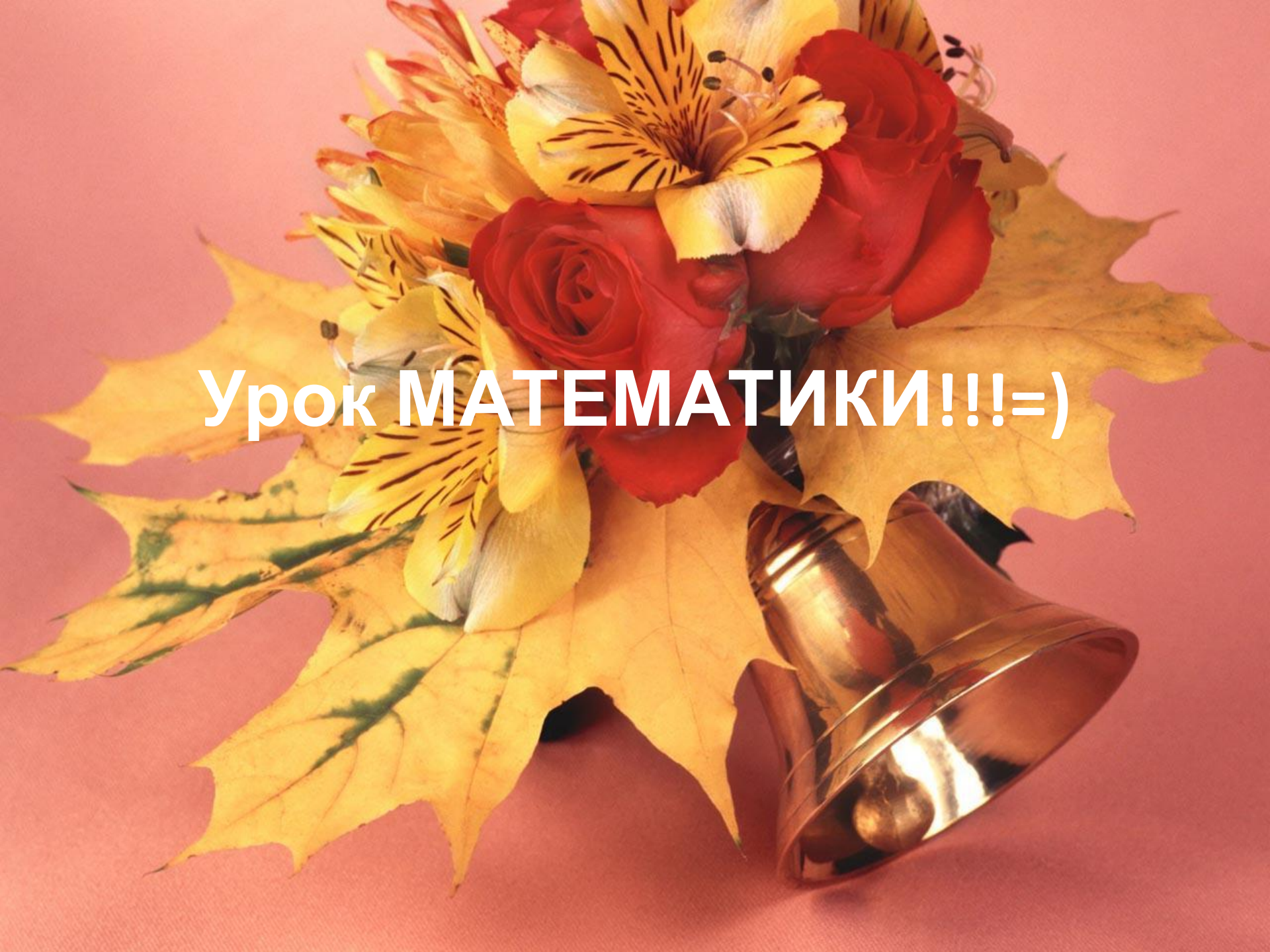

Урок МАТЕМАТИКИ!!!=)

Размести полученные результаты в порядке уменьшения. Отгадай слово.

15 —:3→ 5 —*2→ 10 —+84→ 94 —-15→ 79 — И

55 —-37→ 18 —:9→ 2 —:2→ 1 —+33→ 34 — В

9 —+9→ 18 —:3→ 6 —+81→ 87 —-9→ 78 — Е

36 —-26→ 10 —:2→ 5 —*3→ 15 —+85→ 100 — К

Р льтаты в
я.

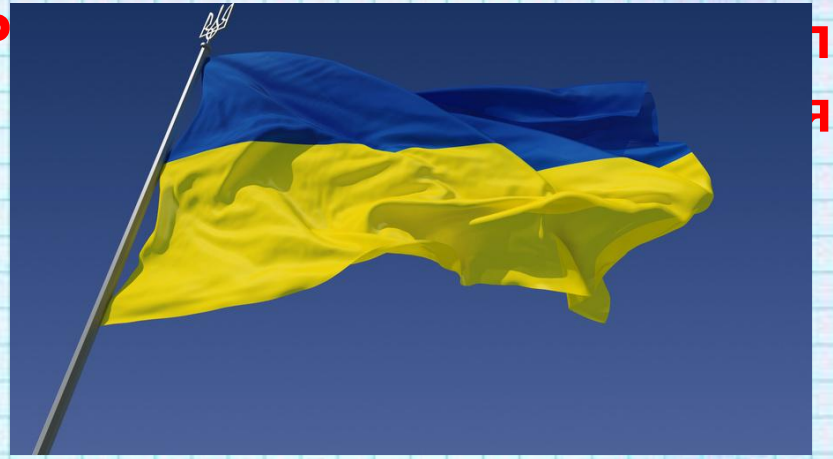

79

И

В

Е

К

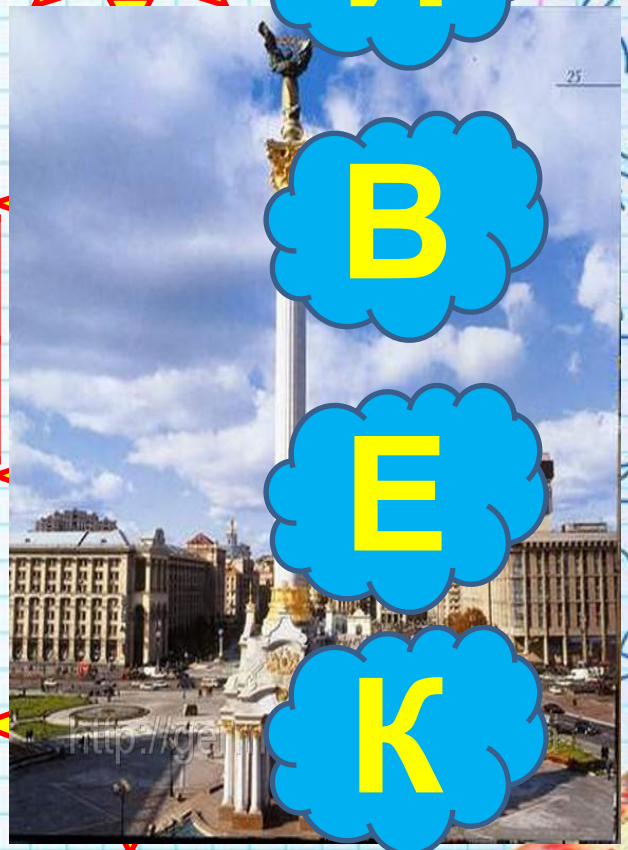

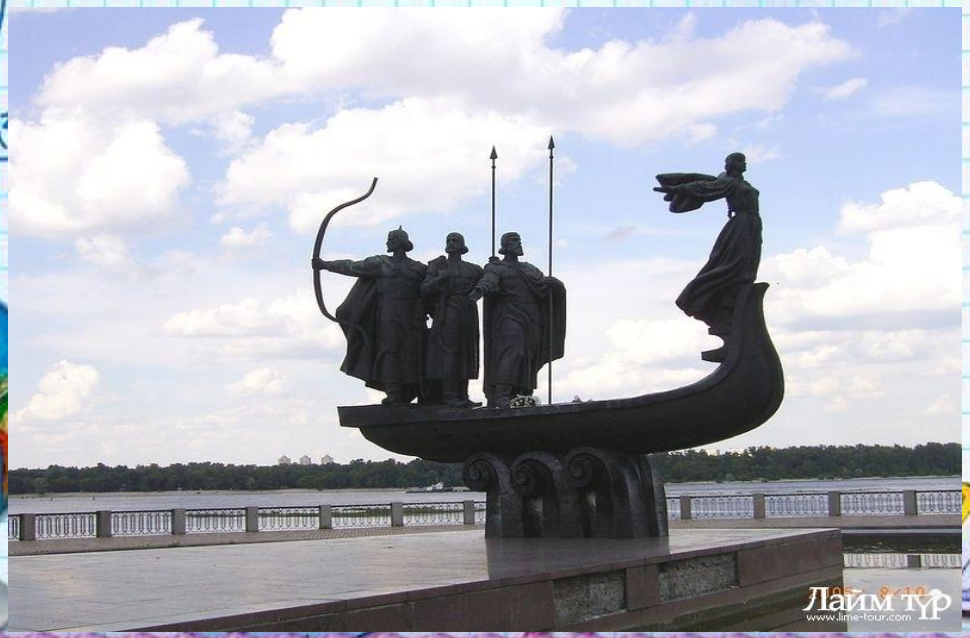

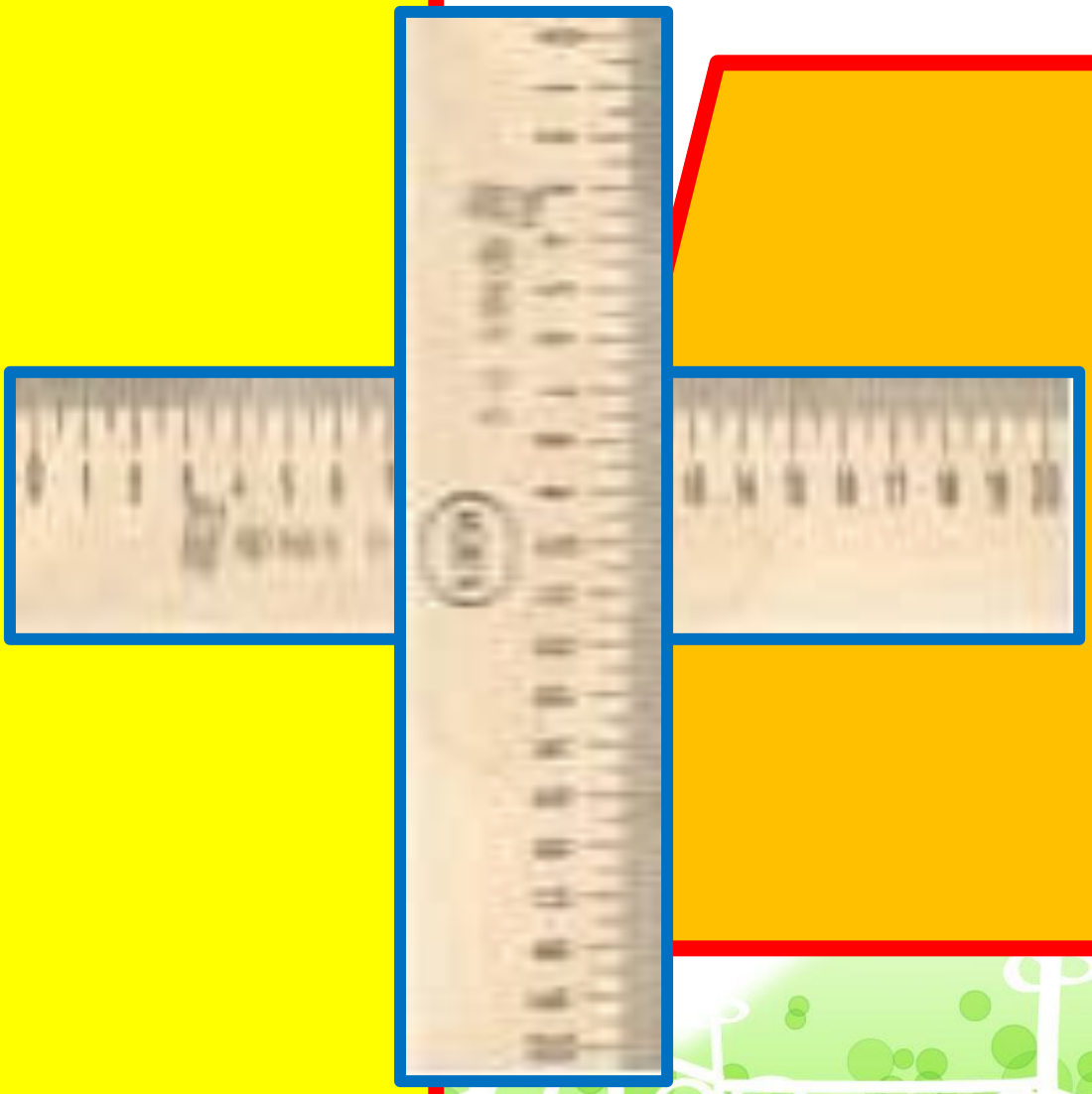

Вспомни КОМПОНЕНТЫ!!!

Уменьшаемое	78	79	80	81	82	83
Вычитаемое	50	50	50	50	50	50
Разность	28	29	30	31	32	33

Слагаемое	32	32	32	32	32	32
Слагаемое	2	3	4	5	6	7
Сумма	34	35	36	37	38	39

www.tvoyrebenok.ru

24 минуты

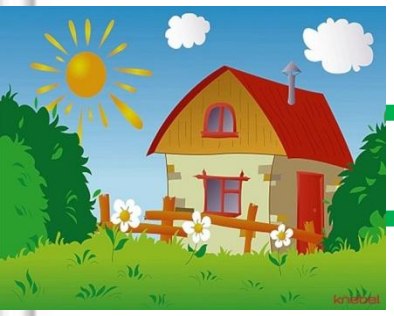

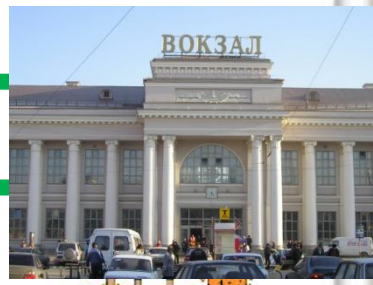

1час 12минут

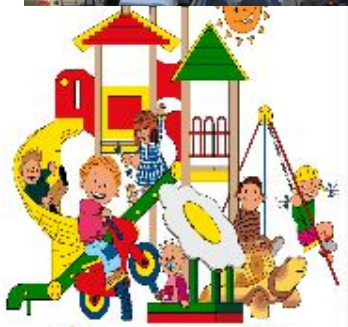