Третий
лишний

Две картинки в каждом слайде напоминают названия базовых форм оригами.
Напиши в тестовом задании, какая картинка третья лишняя.

<u>Подсказка</u>

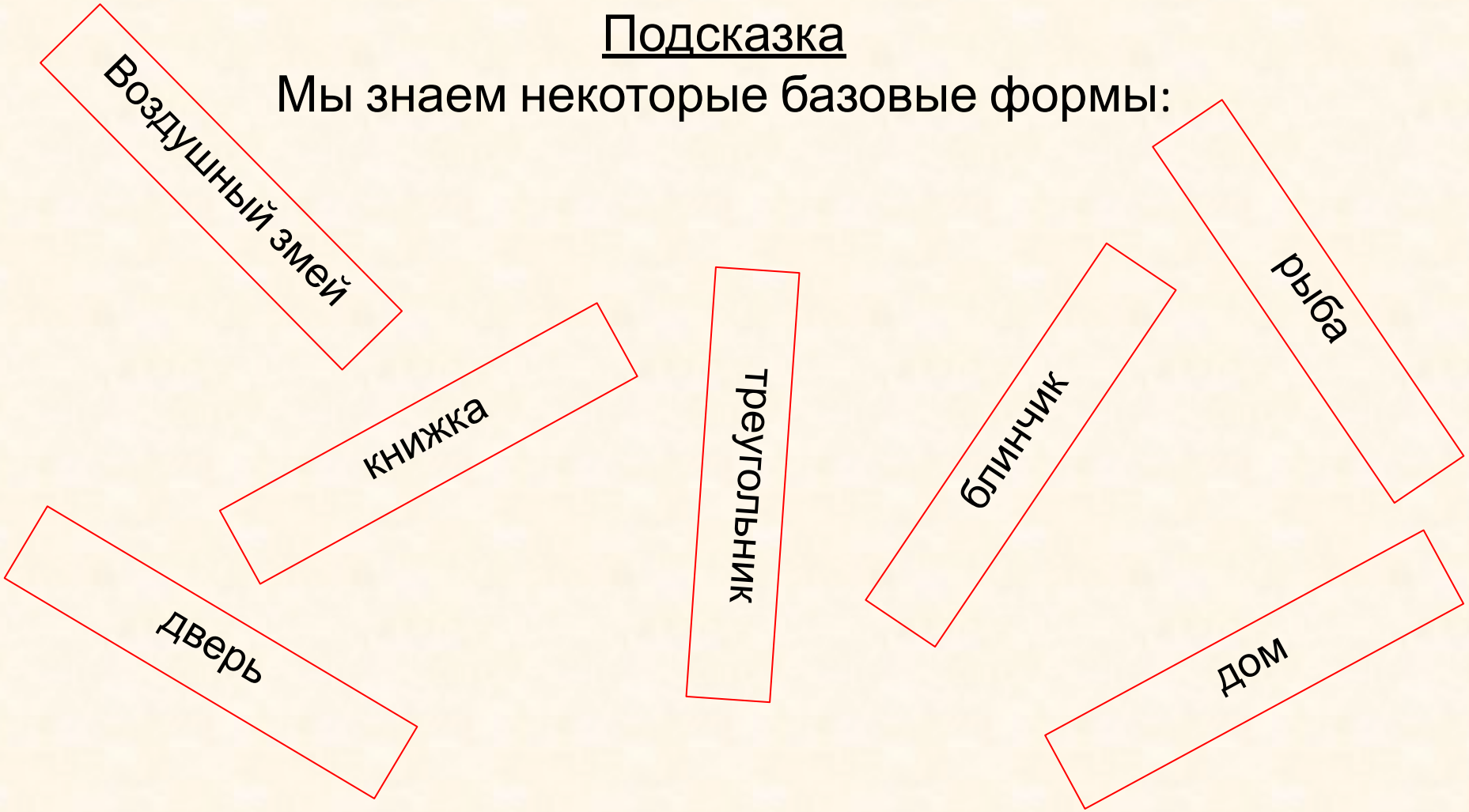

Мы знаем некоторые базовые формы:

Слайд 3

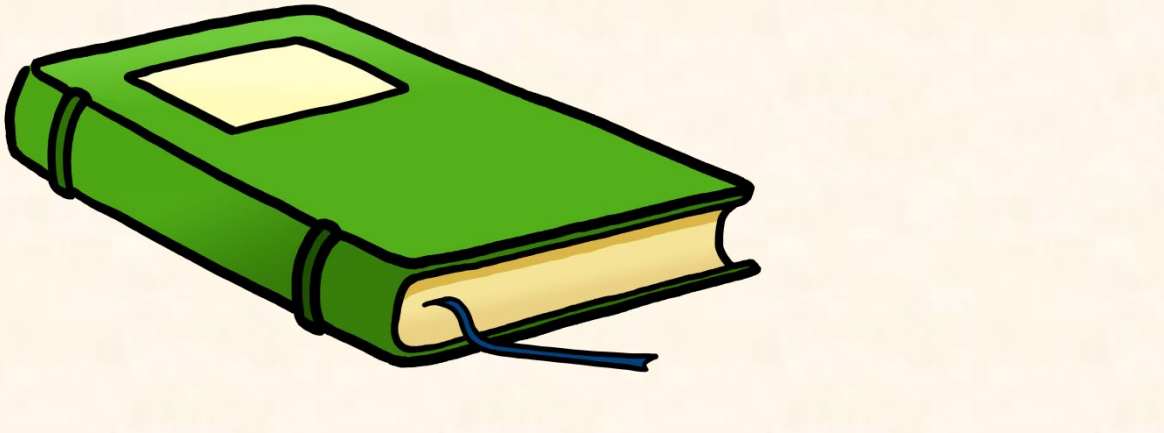

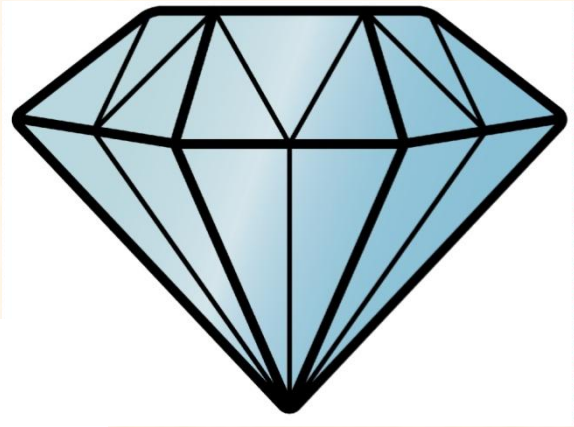

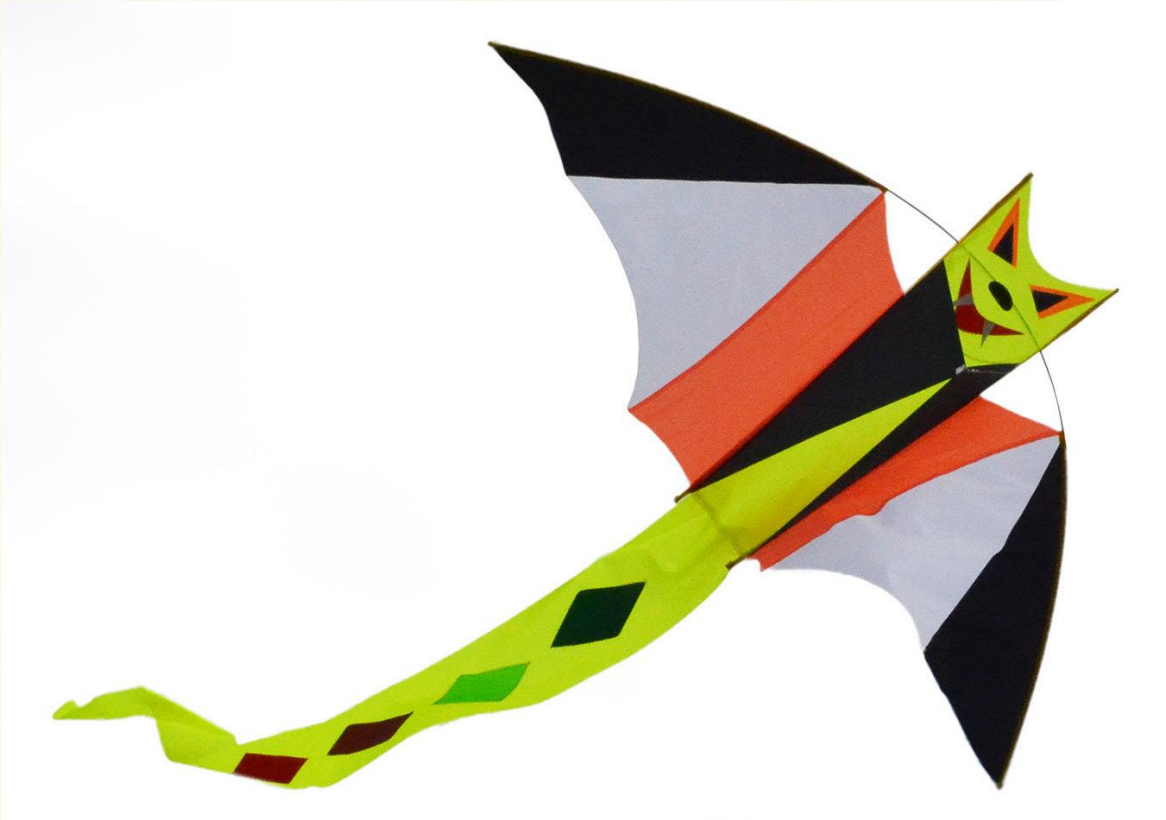

Слайд 4

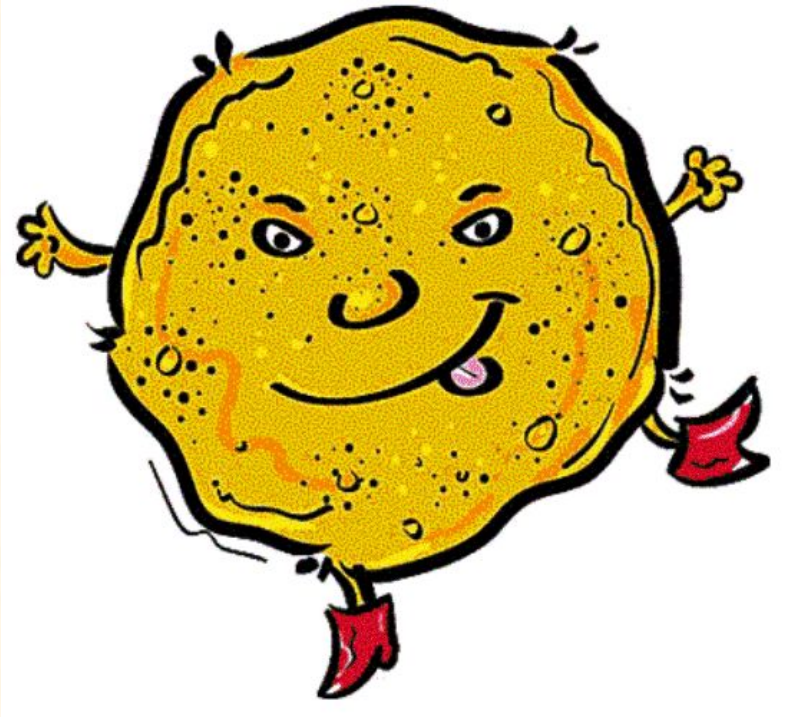

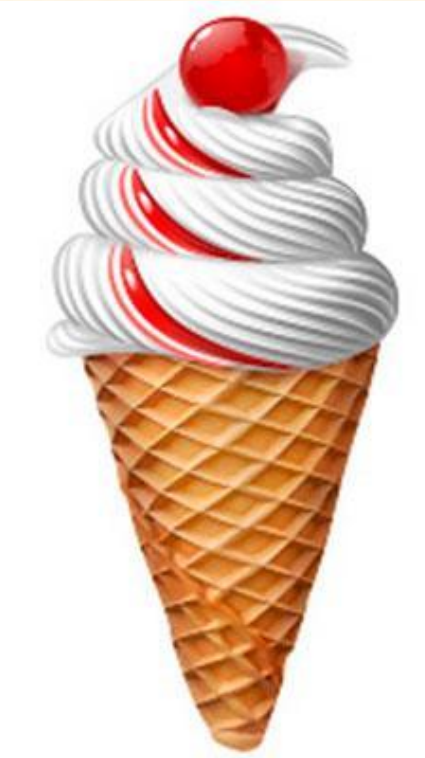

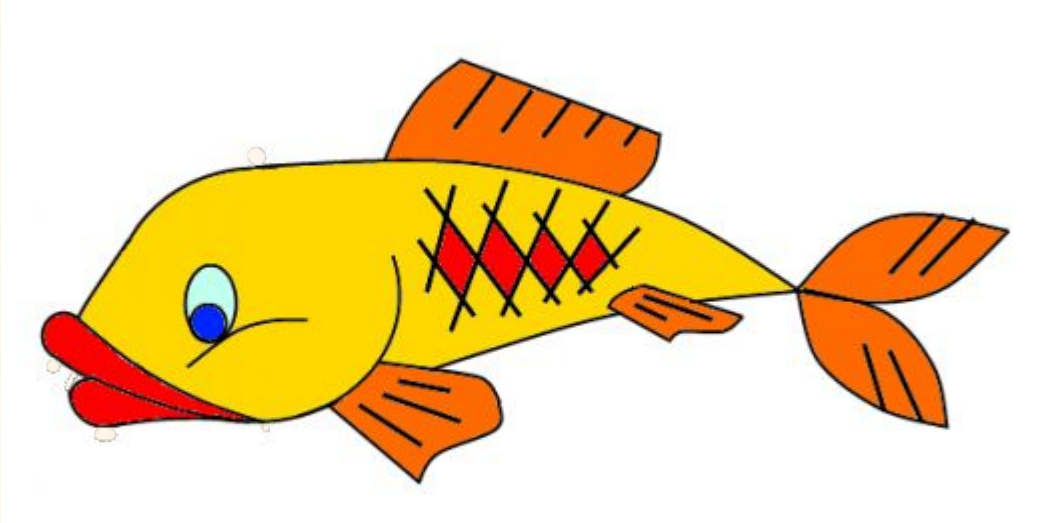

Слайд 5

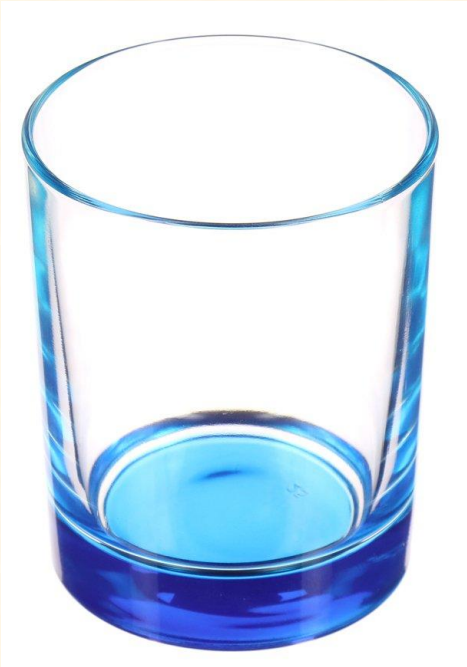

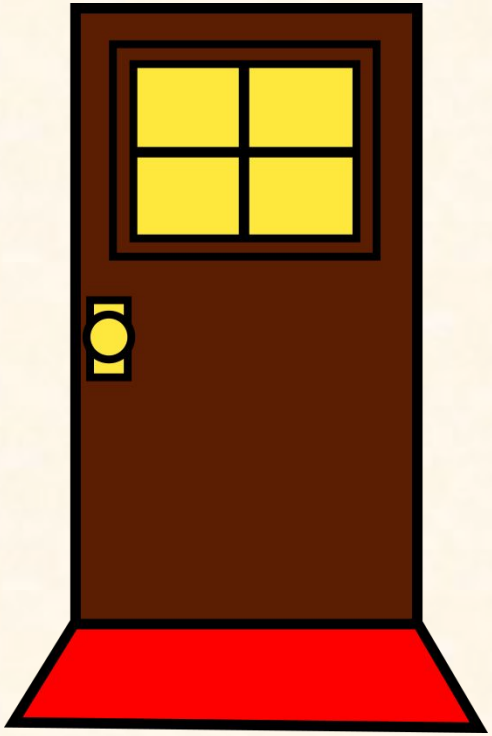

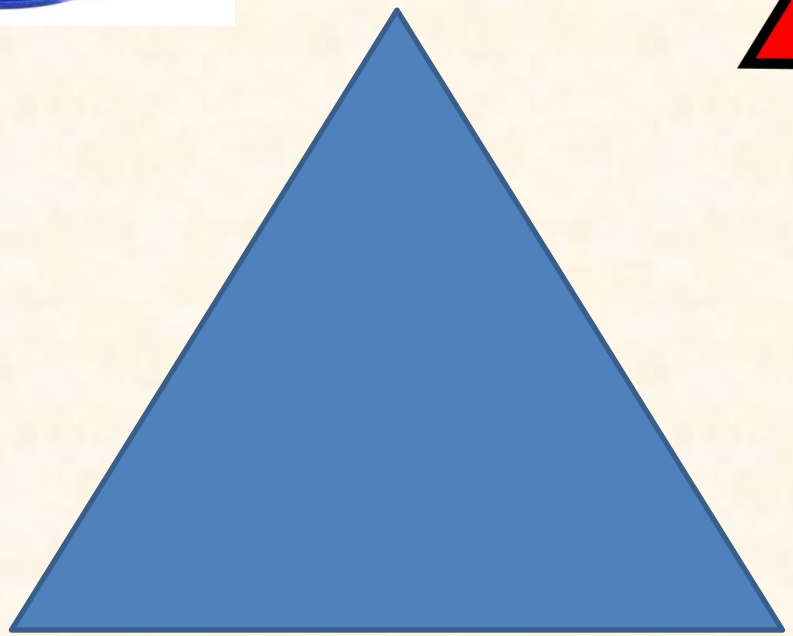

Слайд 6

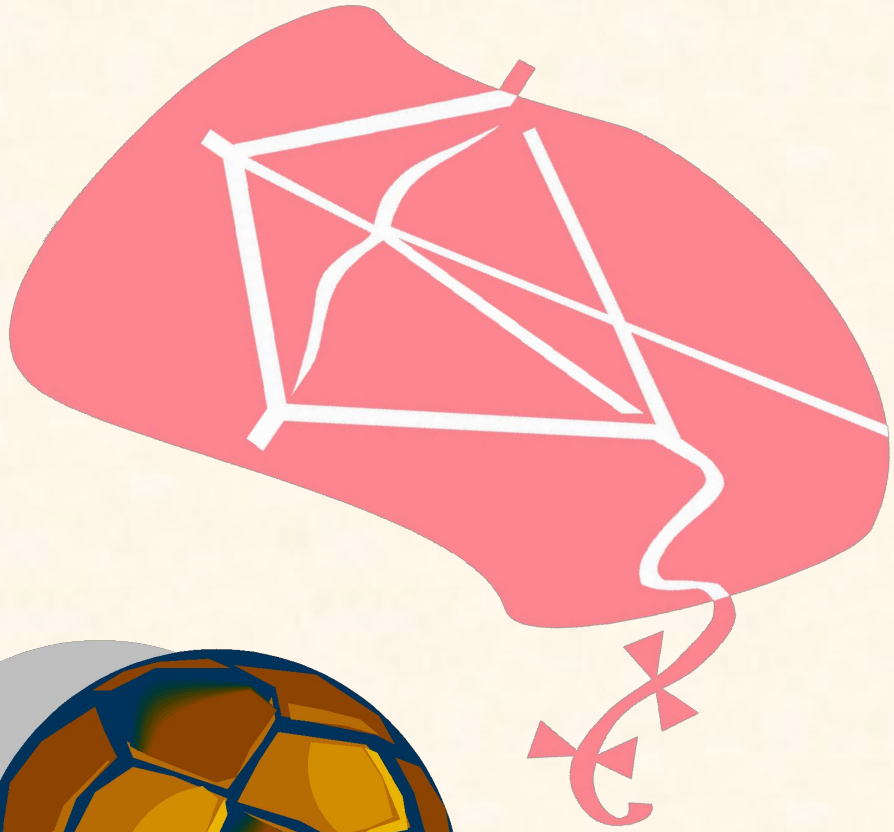

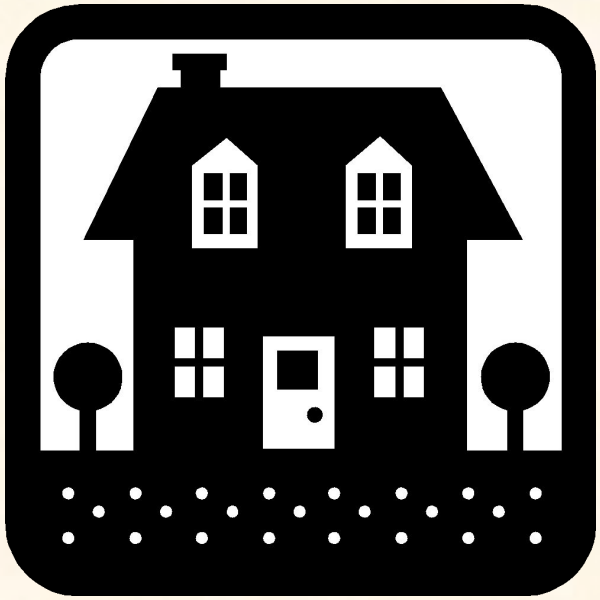

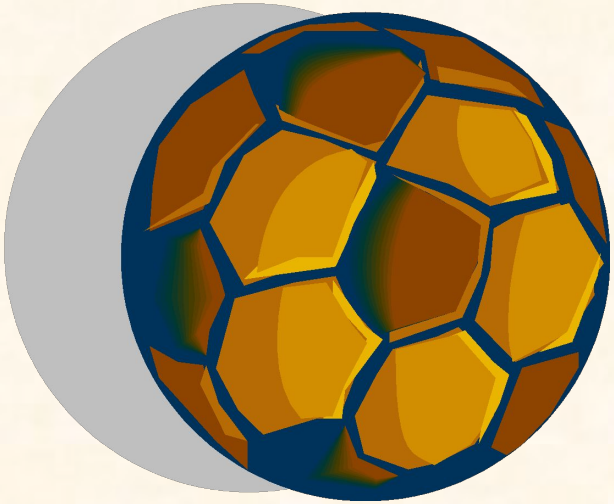