Пусть каждый день и каждый час
Вам новое добудет.
Пусть добрым будет ум у вас,
А сердце умным будет.

С.Я.Маршак

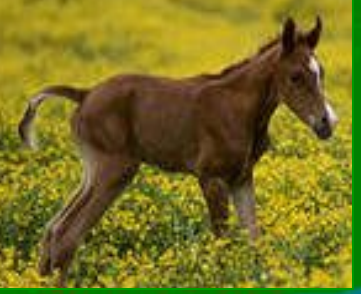

ПОМОГИ жеребенку перебраться на другой берег

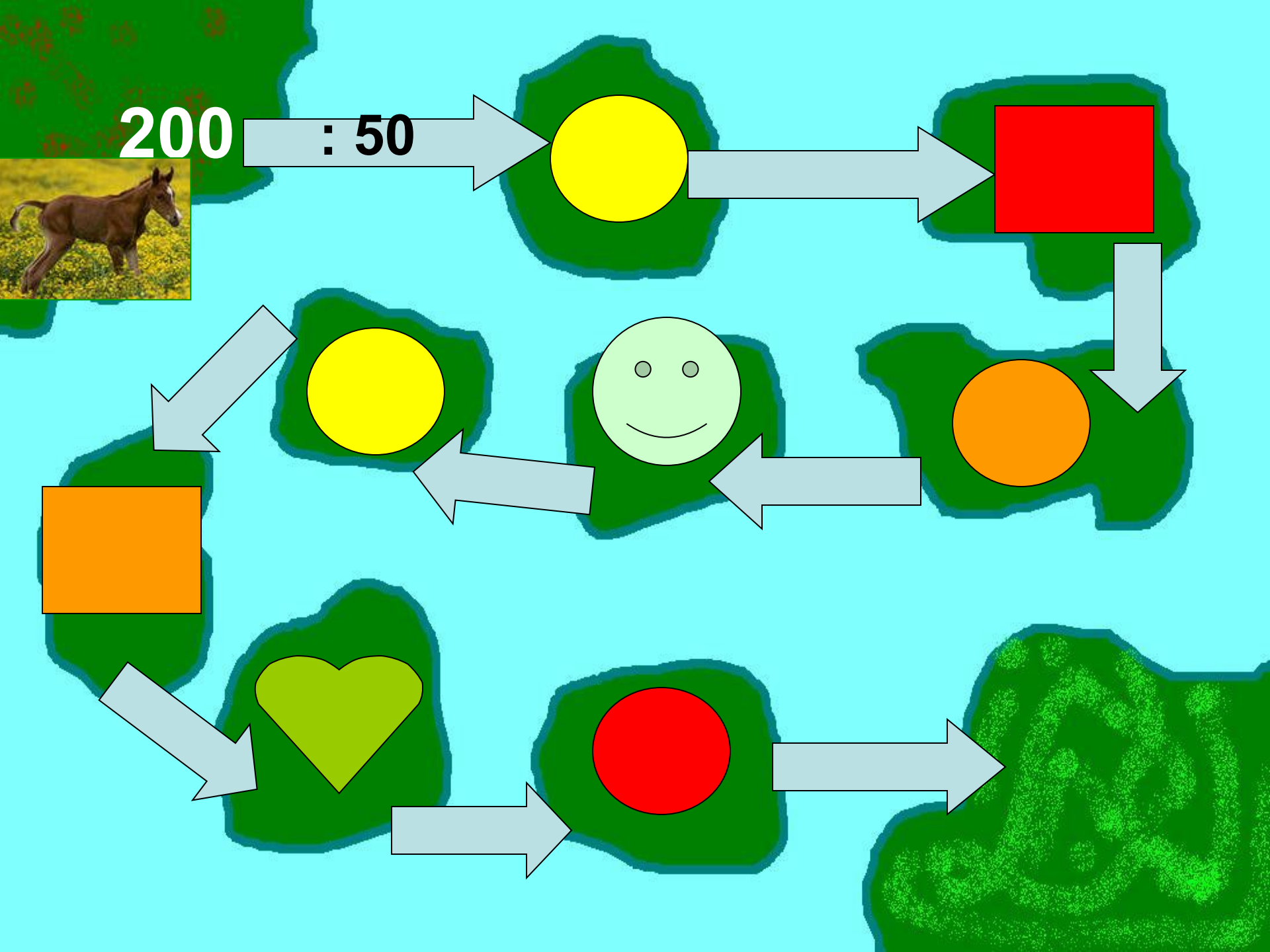
200
: 50

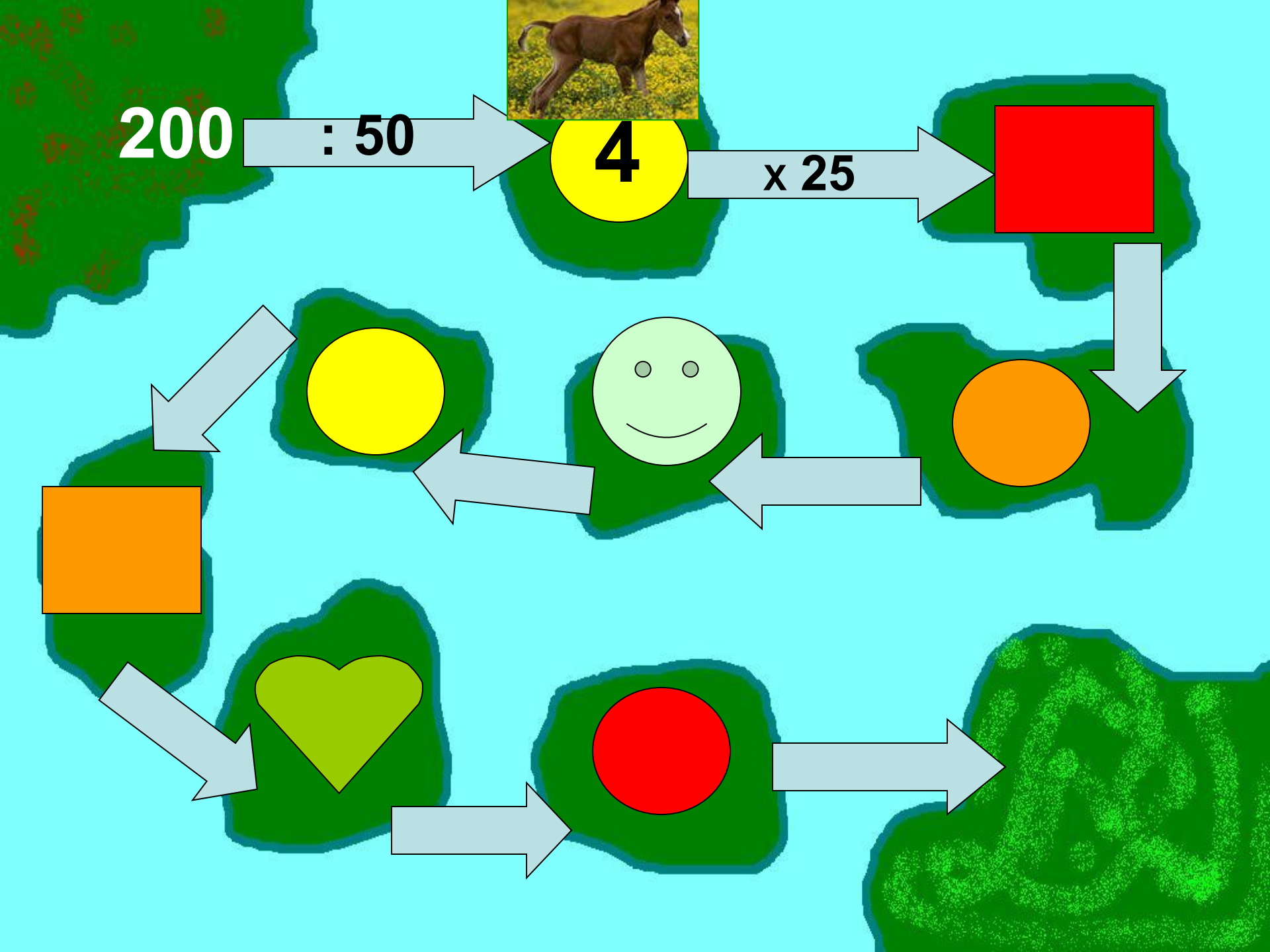
200
: 50
4
x 25

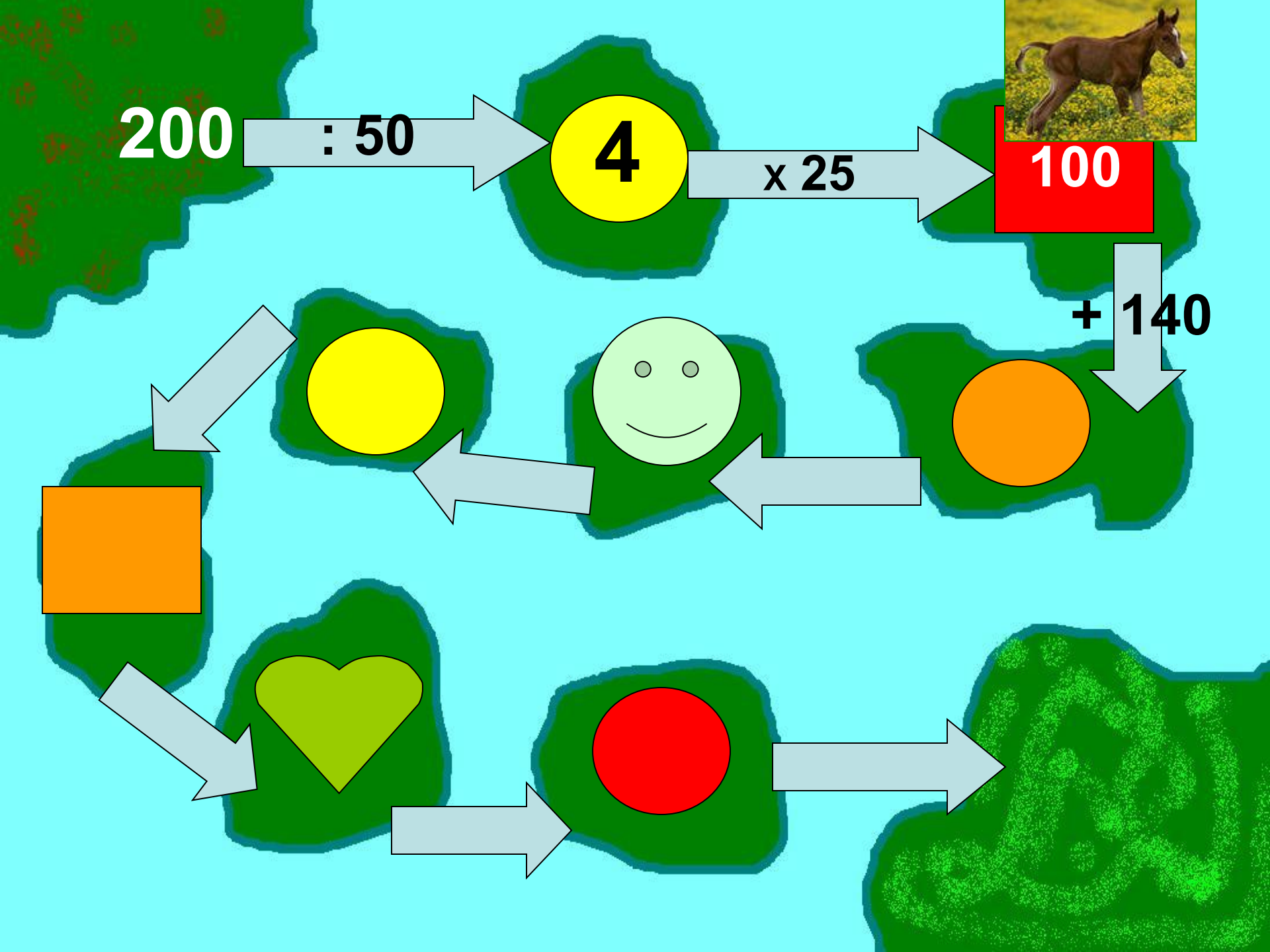
200
: 50
4
x 25
100
+ 140

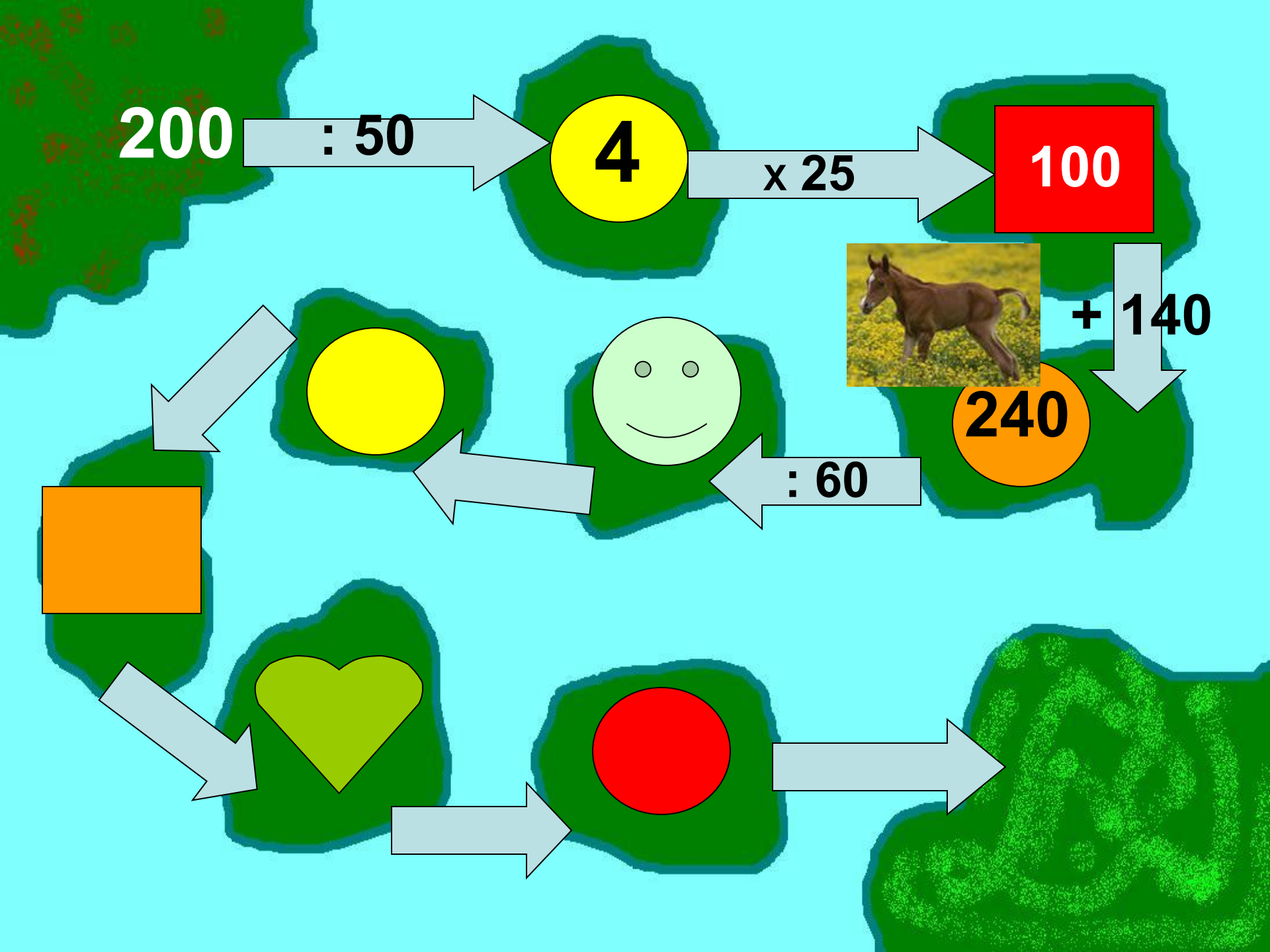
200
: 50
4
x 25
100
+ 140
240
: 60

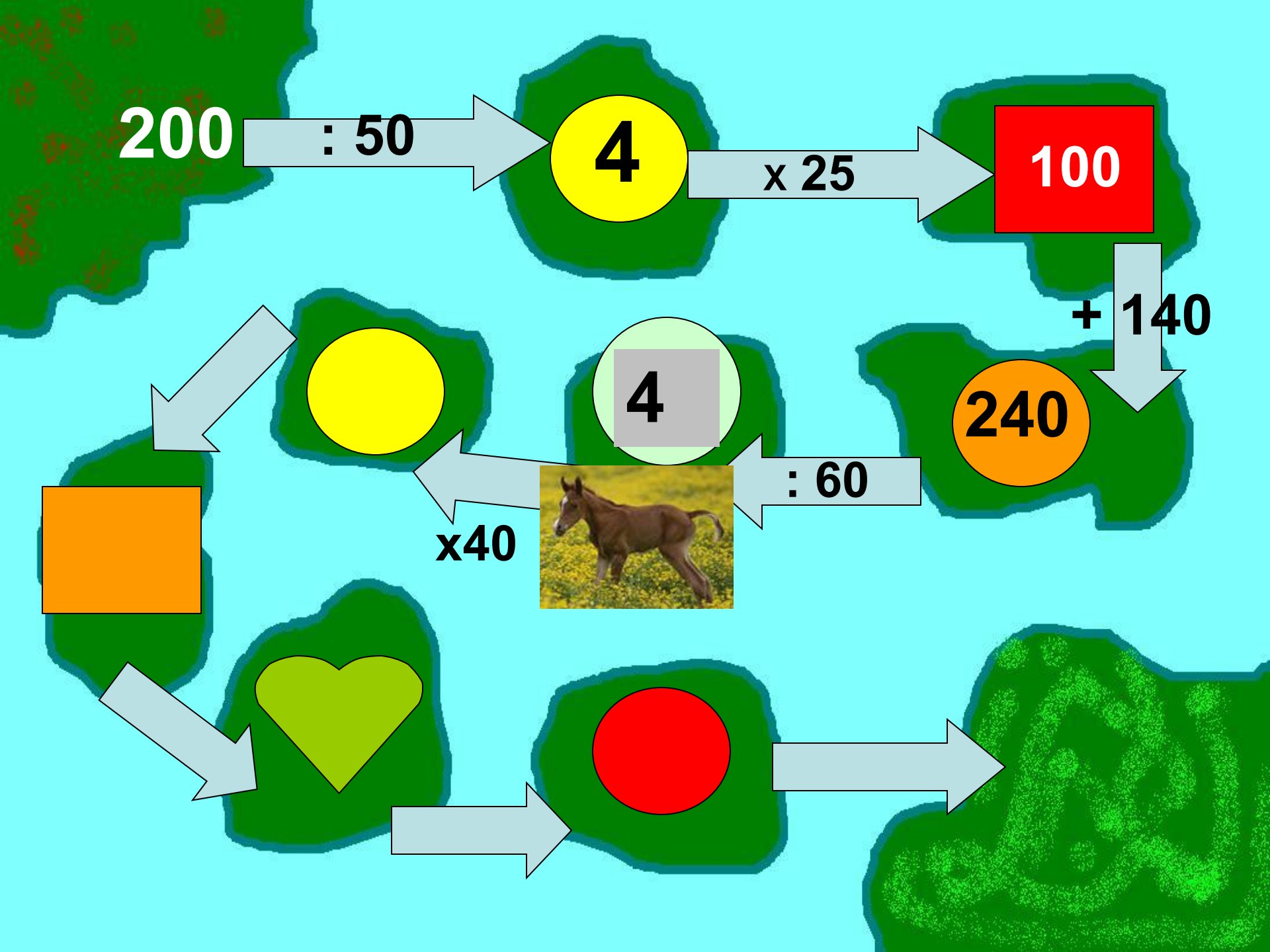
200
: 50
4
x 25
100
+ 140
240
: 60
4
x40

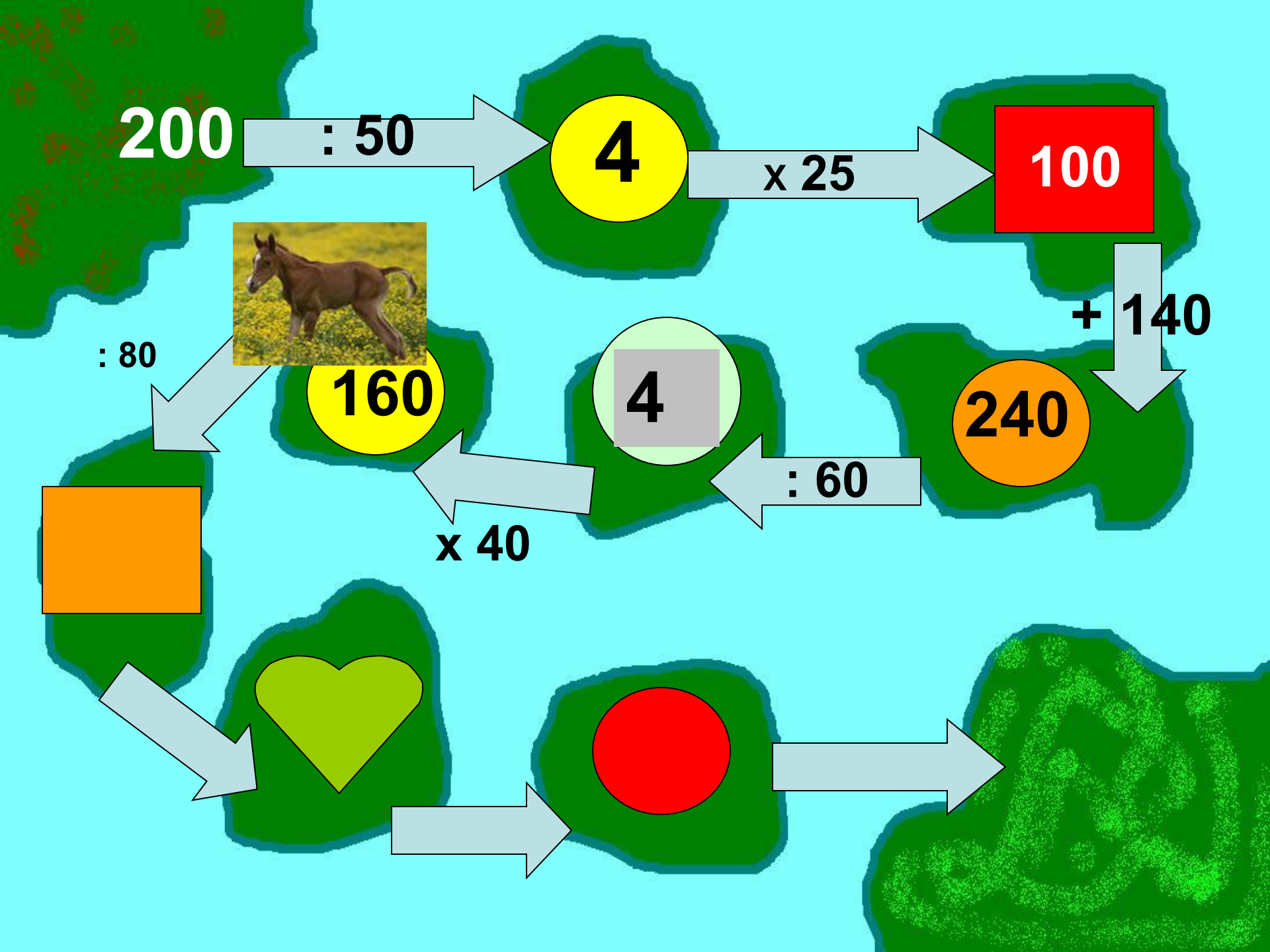
200
: 50
4
x 25
100
+ 140
240
: 60
4
x 40
160
: 80

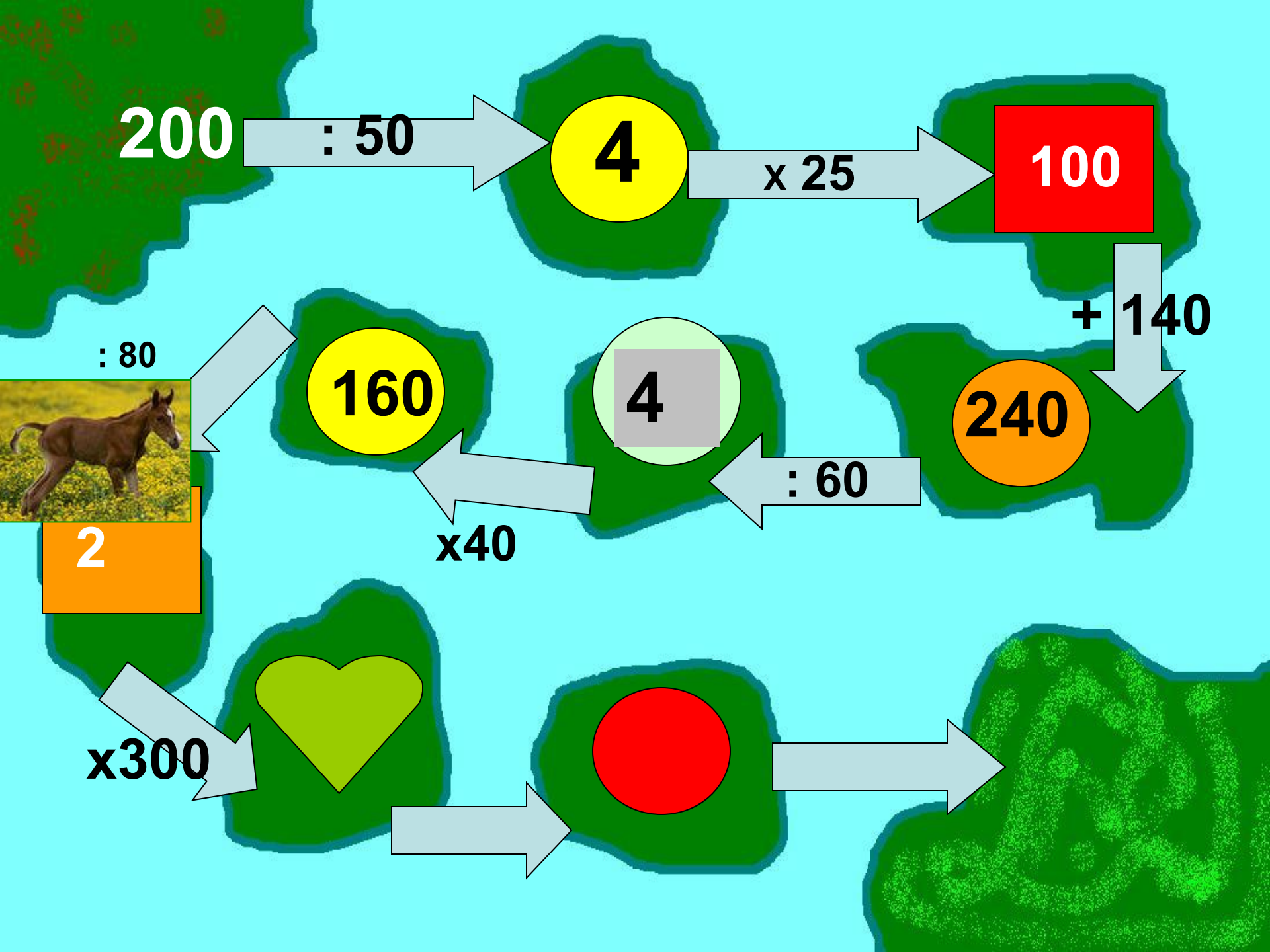
200
: 50
4
x 25
100
+ 140
240
: 60
4
x40
160
: 80
2
x300

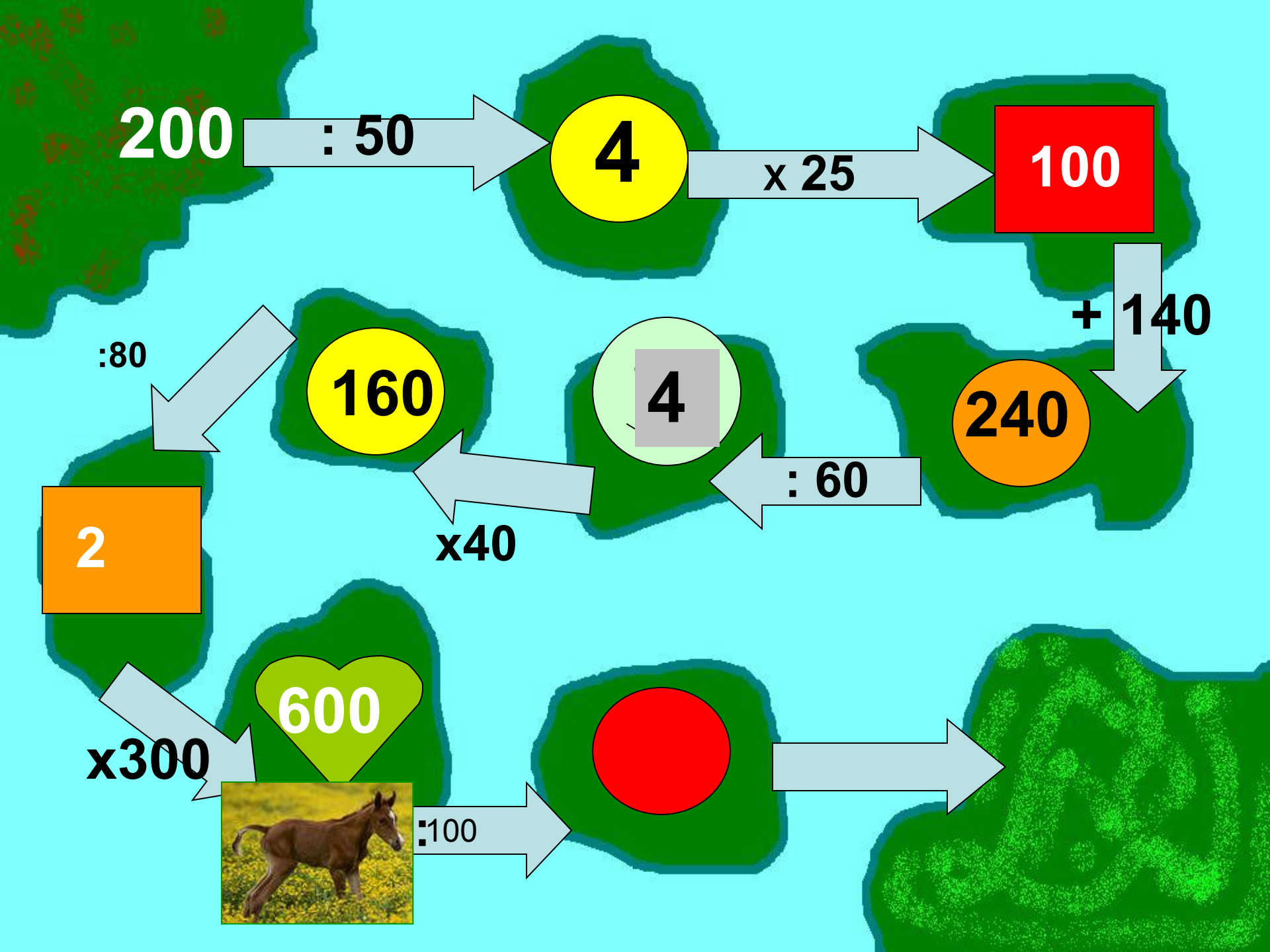
200
: 50
4
x 25
100
+ 140
240
: 60
4
x40
160
:80
2
x300
600
:100

200

: 50

4

x 25

100

+ 140

240

: 60

4

x40

160

: 80

2

x300

600

: 100

6

6^2

200

: 50

4

x 25

100

+ 140

240

: 60

4

x40

160

: 80

2

x300

600

: 100

6

6^2

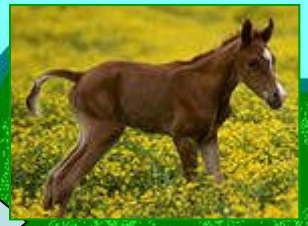

36

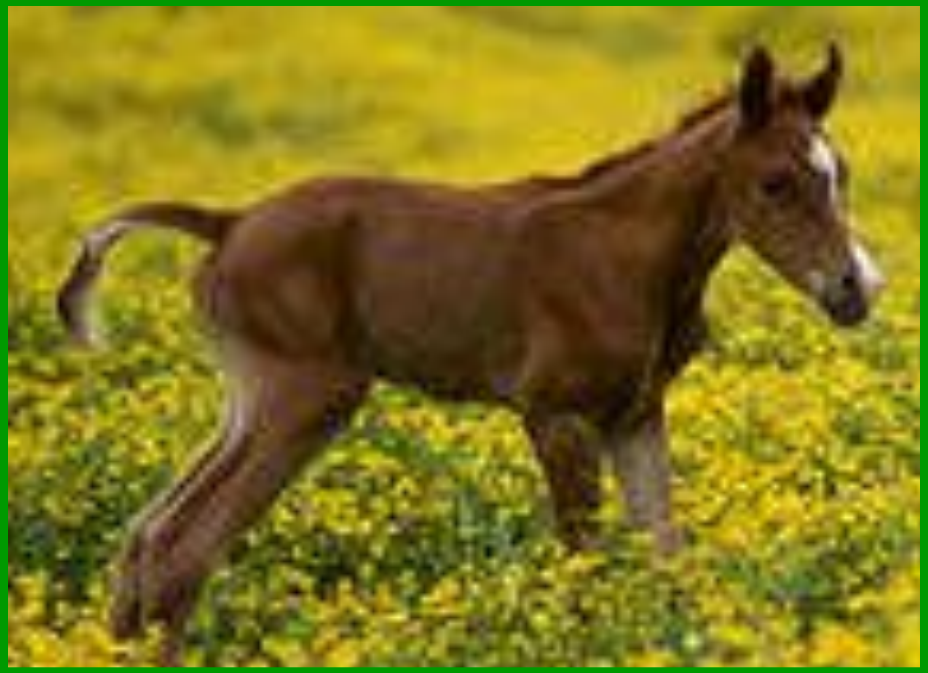

Спасибо, вы - молодцы!

1. Прочитайте дроби, назовите числитель и знаменатель дроби

$$\frac{5}{9},\ \frac{1}{4},\ \frac{3}{11},\ \frac{1}{2},\ \frac{7}{15},\ \frac{1}{3},\ \frac{5}{60}$$

Что показывает числитель? Что показывает знаменатель?

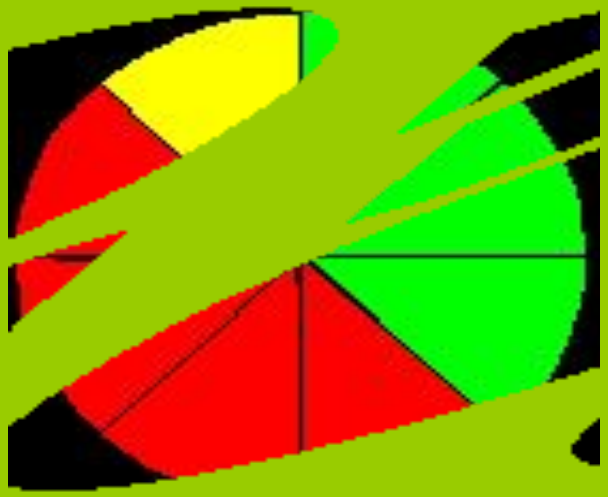

Какая часть круга закрашена желтым цветом?
Какая часть круга закрашена зеленым цветом?
Какая часть круга закрашена красным цветом?

Прочитайте числа в порядке возрастания:

1) 679, 504, 276, 985, 414.

2) $\frac{3}{4}$, $\frac{5}{7}$, $\frac{2}{7}$, $\frac{3}{8}$

Тема урока:

«Сравнение дробей»

$$\frac{3}{4}, \frac{5}{7}, \frac{2}{7}, \frac{3}{8}$$

$\frac{5}{7}, \frac{2}{7}$

$\frac{3}{4}, \frac{3}{8}$

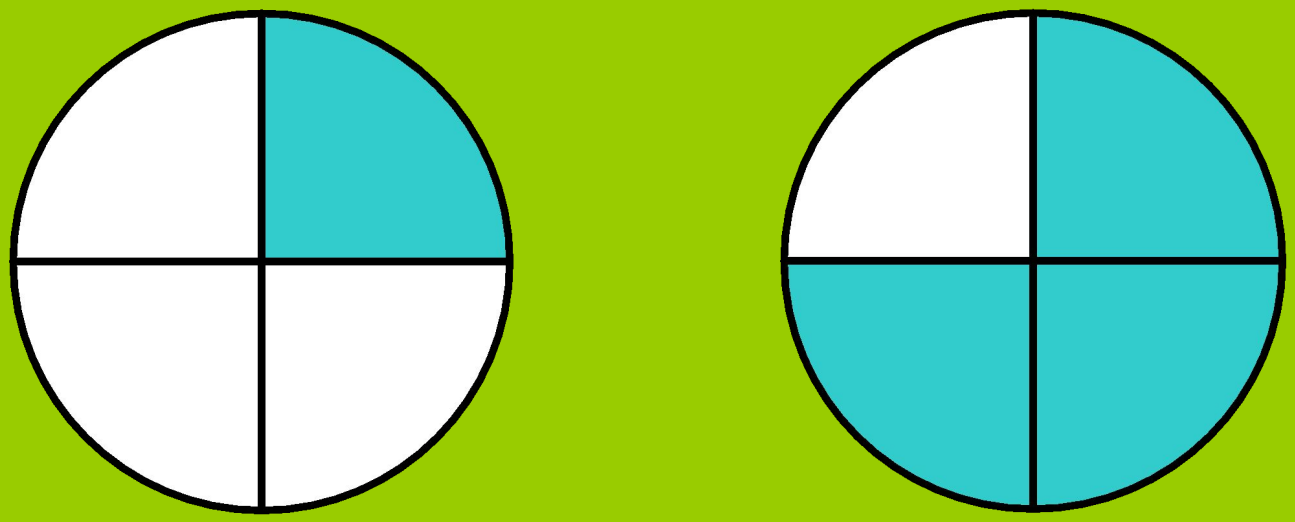

Сравнение дробей с одинаковыми знаменателями

При сравнении дробей с одинаковыми знаменателями больше та дробь, у которой числитель больше.

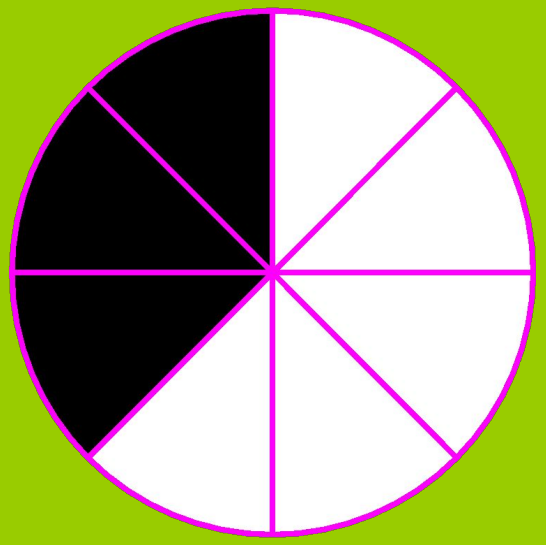

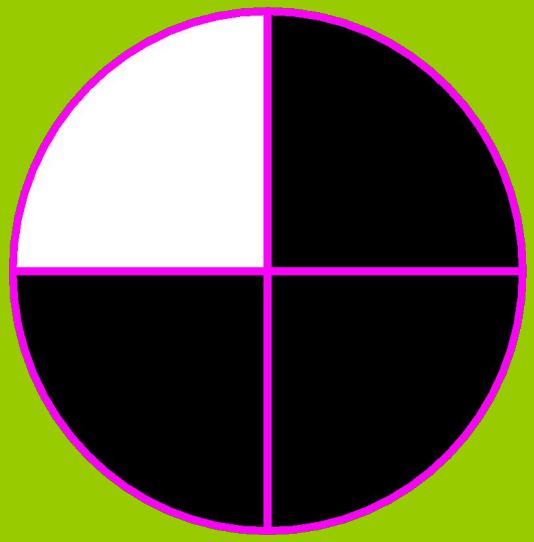

Сравнение дробей с одинаковыми числителями

При сравнении дробей с одинаковыми числителями больше та дробь, у которой знаменатель меньше.

Самостоятельная работа

$\frac{5}{12}$ $\frac{7}{12}$;

$\frac{6}{19}$ $\frac{6}{7}$;

$\frac{4}{5}$ $\frac{2}{5}$;

$\frac{9}{11}$ $\frac{9}{20}$.

Самостоятельная работа

$$\frac{5}{12} < \frac{7}{12}; \qquad \frac{6}{19} < \frac{6}{7};$$

$$\frac{4}{5} > \frac{2}{5}; \qquad \frac{9}{11} > \frac{9}{20}.$$

Домашнее задание

- Изучить п.24, выучить правила,
- Выполнить №966, 967.
- Ответить на вопрос: в каком мешке больше?

4/5

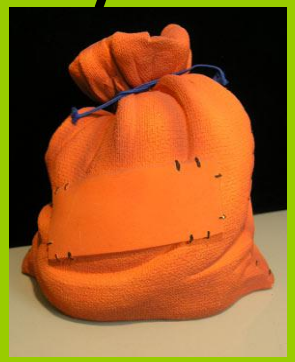

3/4

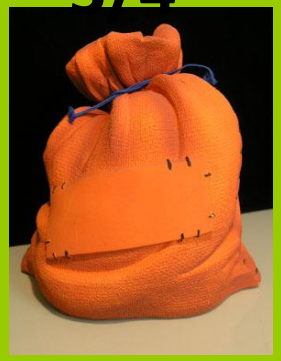

Пусть каждый день и каждый час
Вам новое добудет.
Пусть добрым будет ум у вас,
А сердце умным будет.

С.Я.Маршак