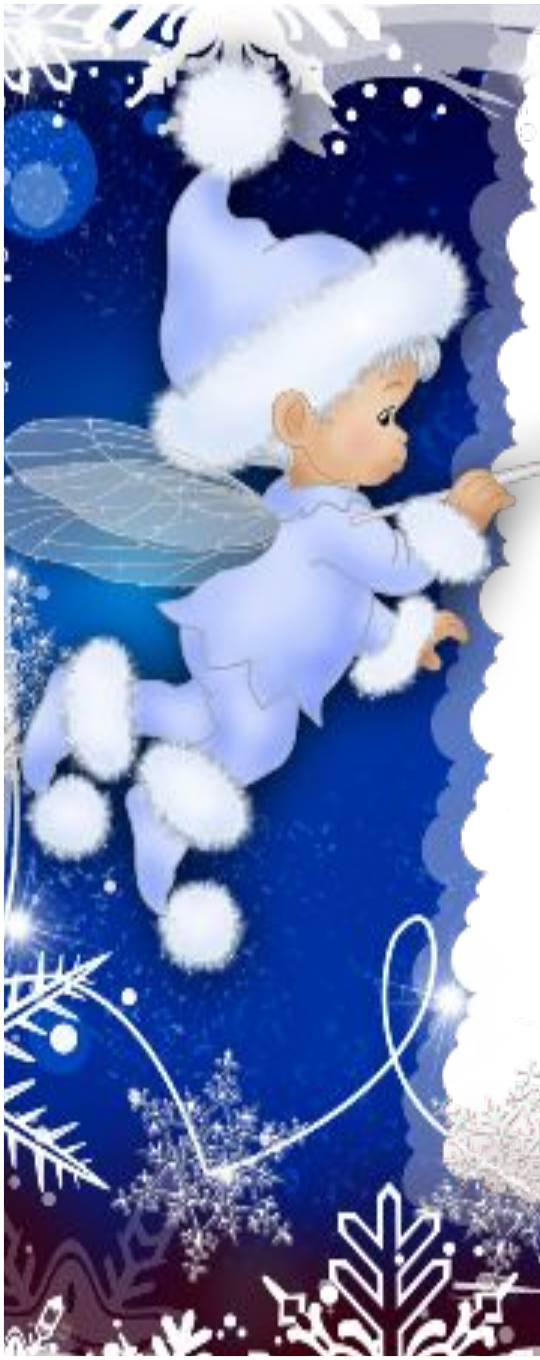

Серия «Гимнастика для ума»

Магические квадраты

Внеурочная деятельность

3-4 класс

Автор презентации: Фокина Лидия Петровна,
учитель начальных классов
МКОУ «СОШ ст. Евсино»
Искитимского района Новосибирской области
2015

© Фокина Лидия

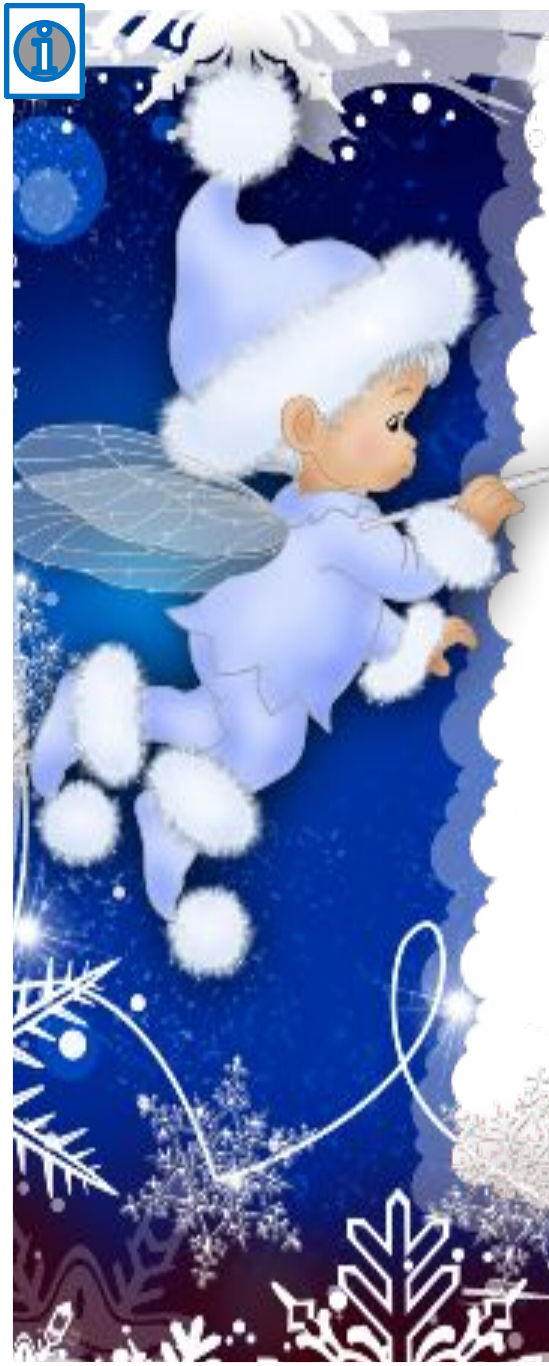

Ребята!

Впишите в клеточки квадратов такие числа, чтобы сумма их по вертикали, горизонтали и диагонали была одна и та же.

Выбирайте задания и решайте.

Желаю удачи!

© Фокина Лидия

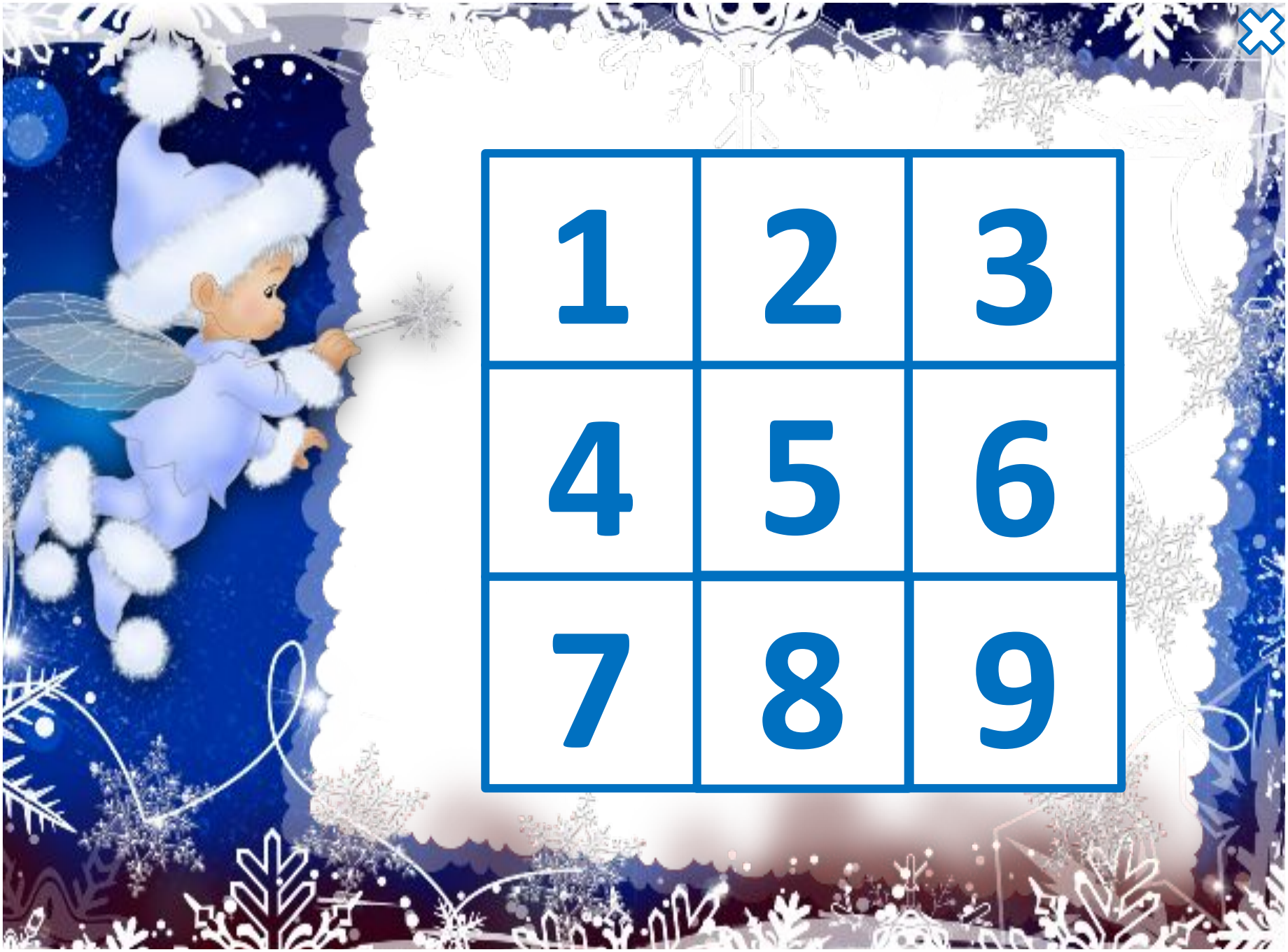

© Фокина Лидия

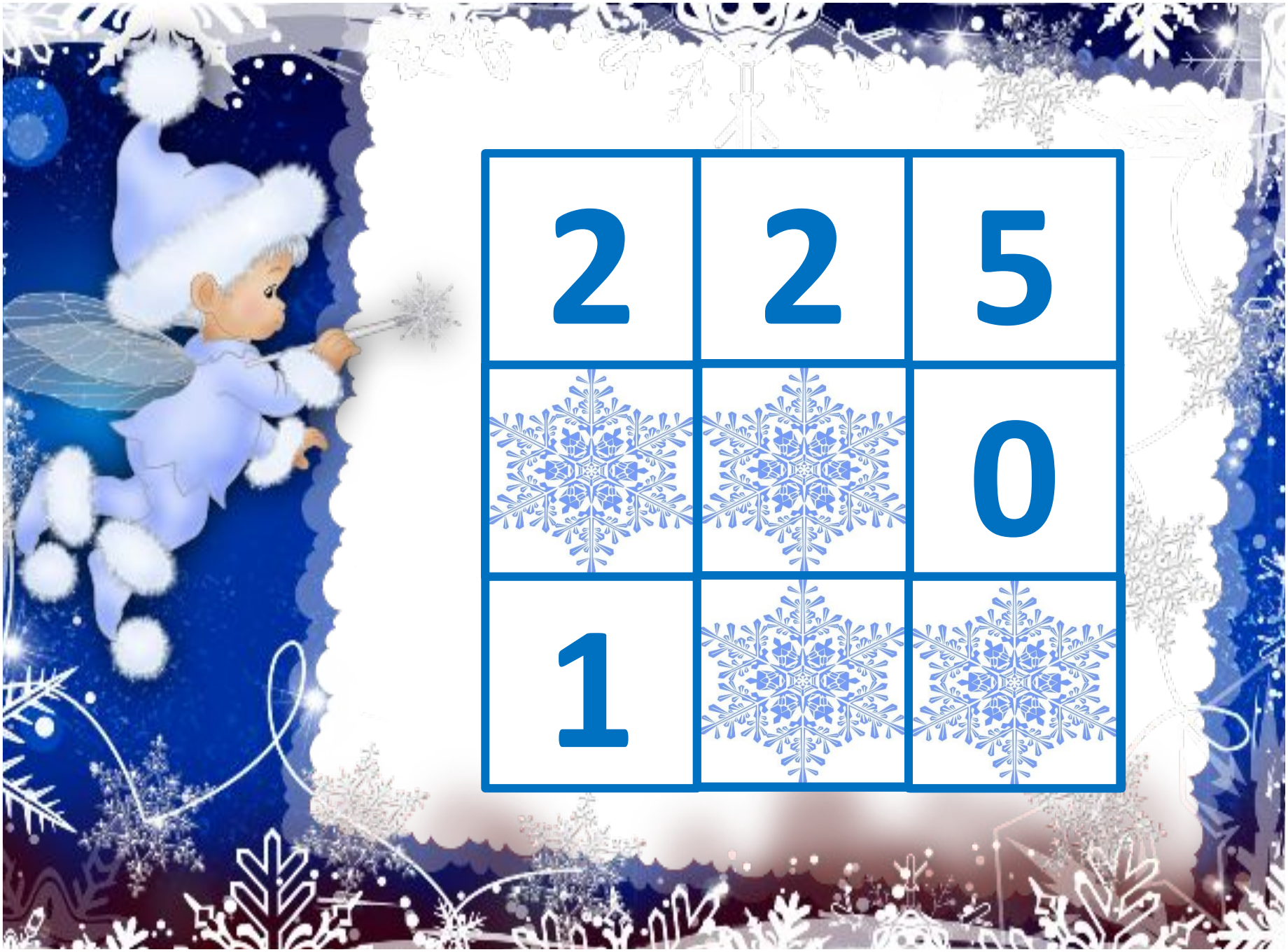

© Фокина Лидия

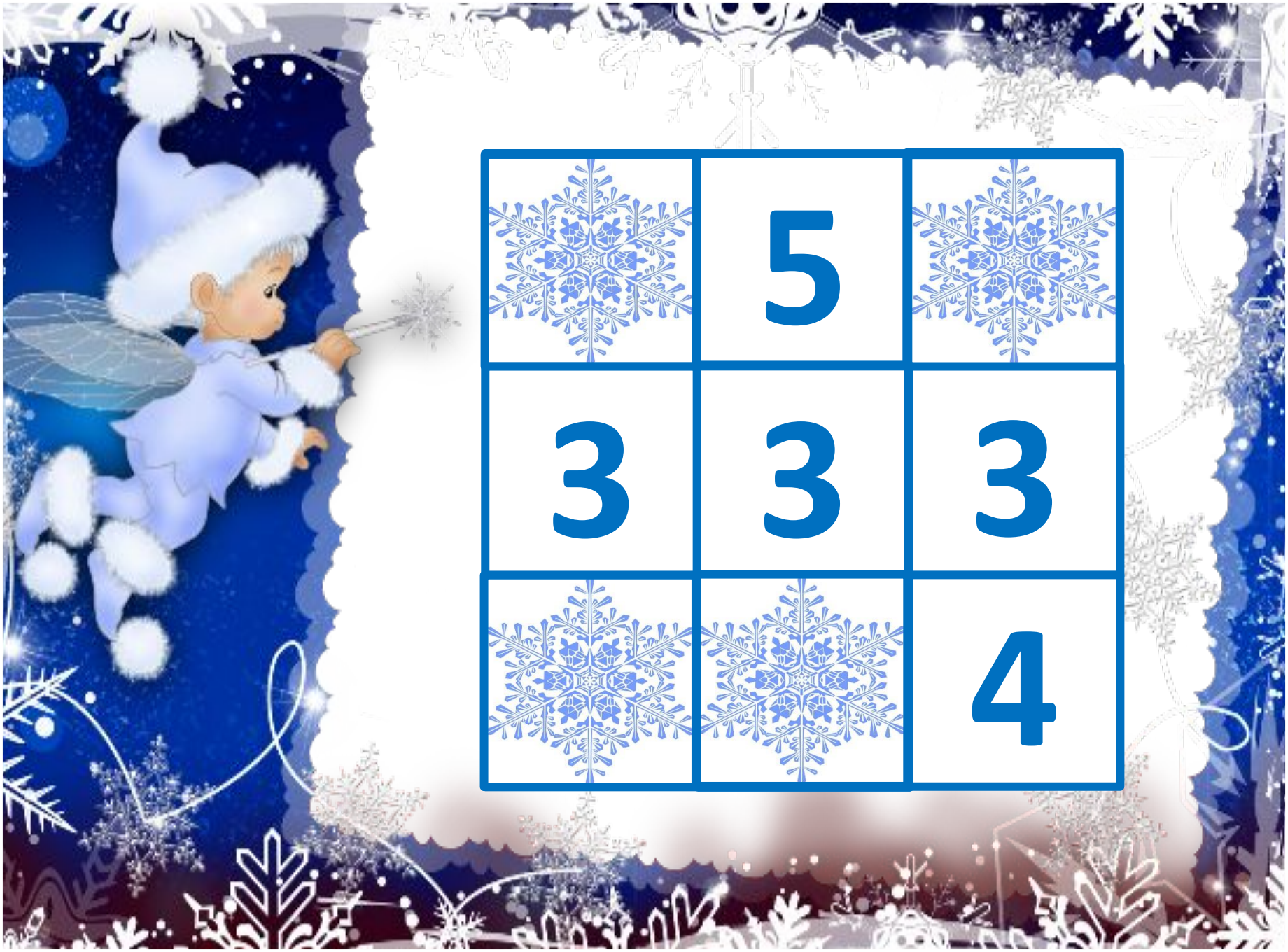

© Фокина Лидия

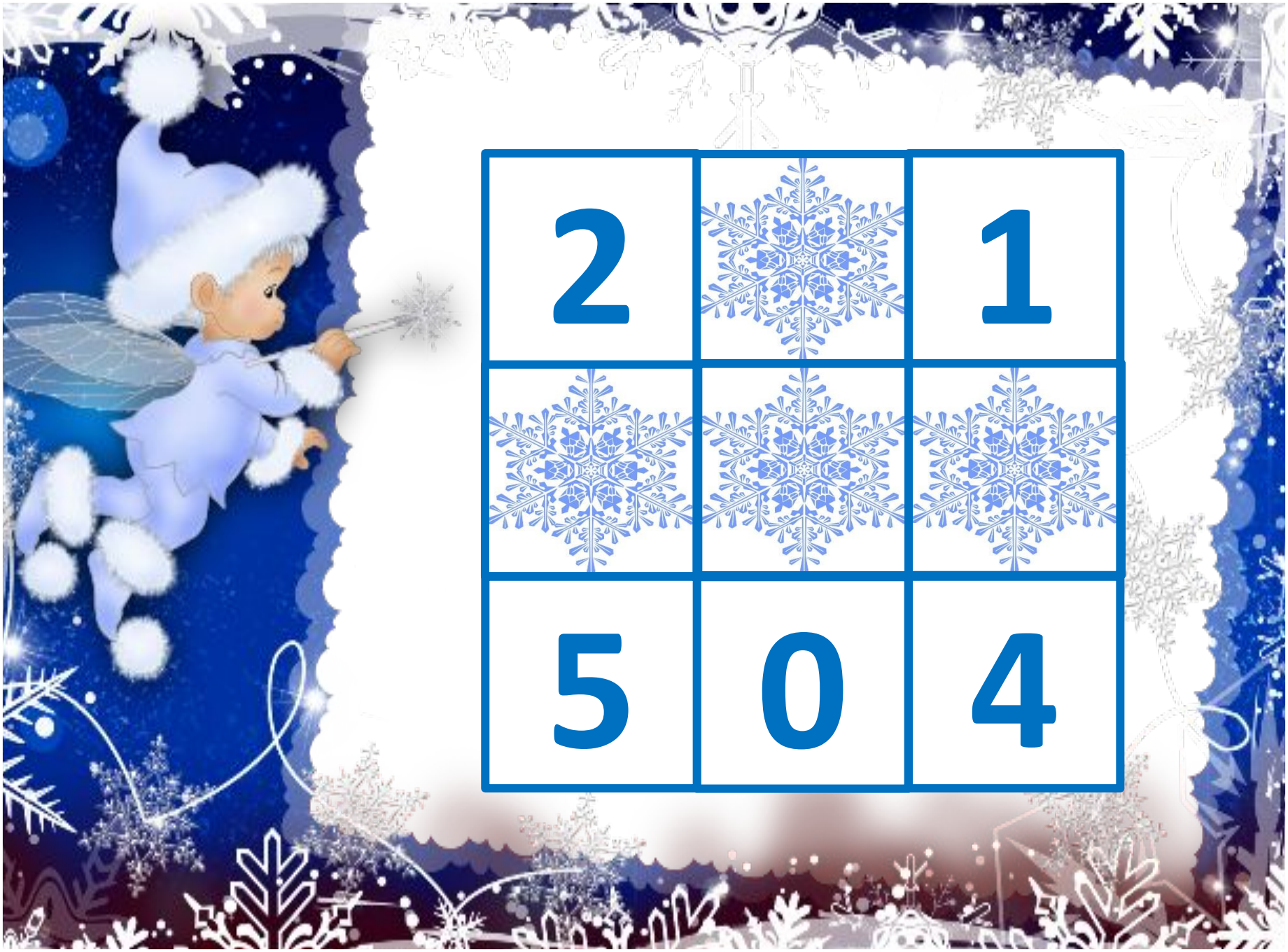

© Фокина Лидия

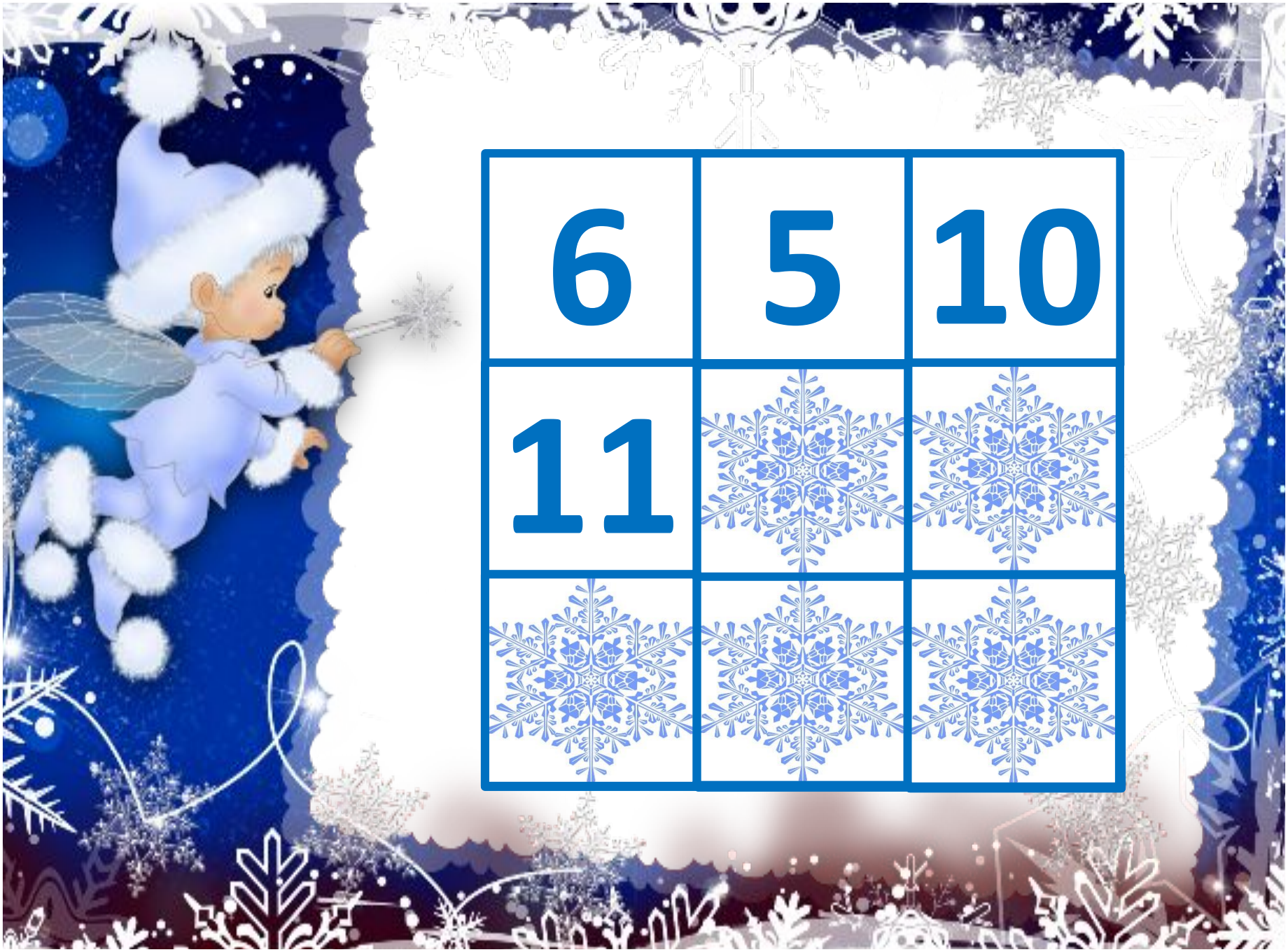

© Фокина Лидия

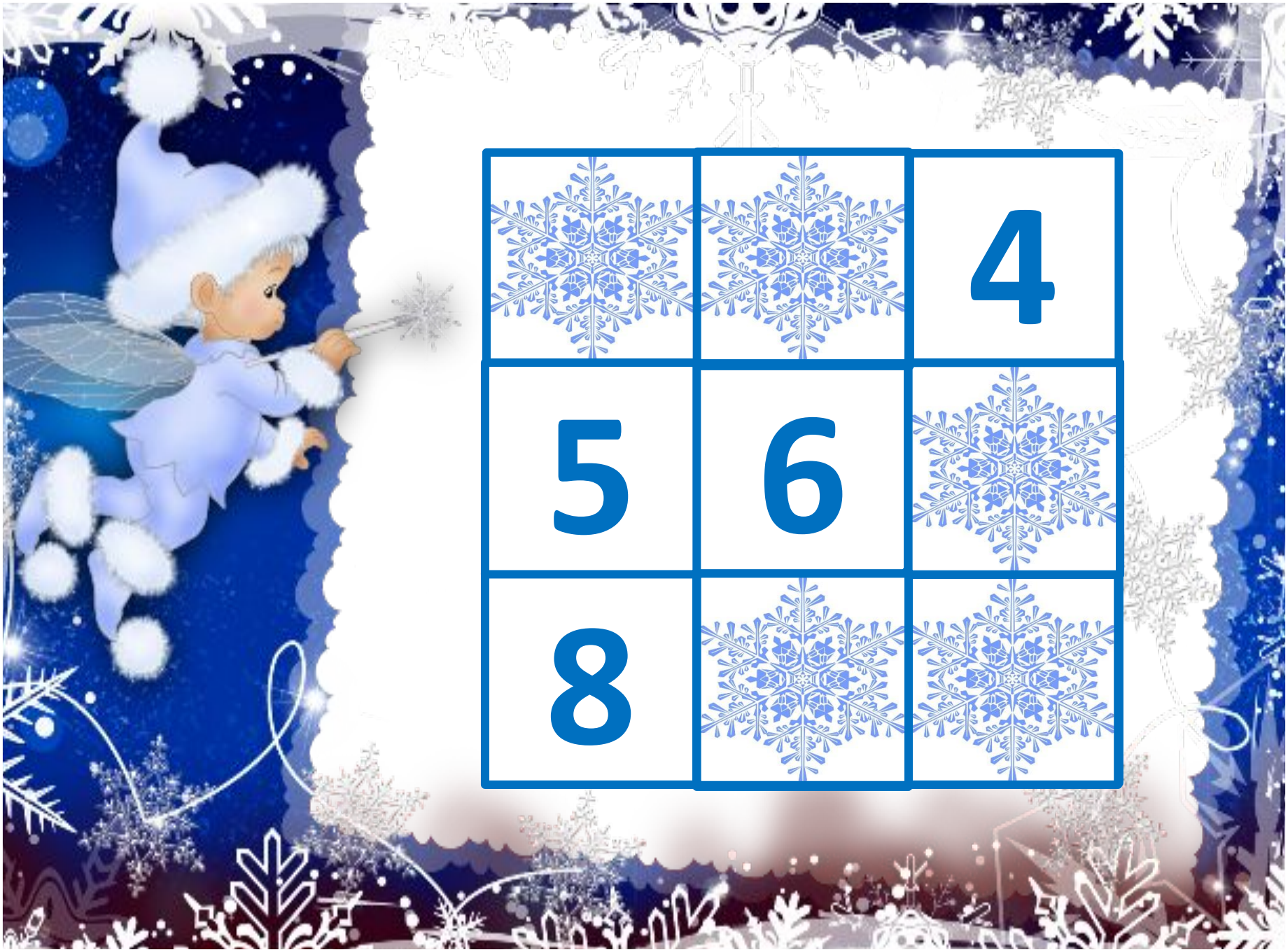

© Фокина Лидия

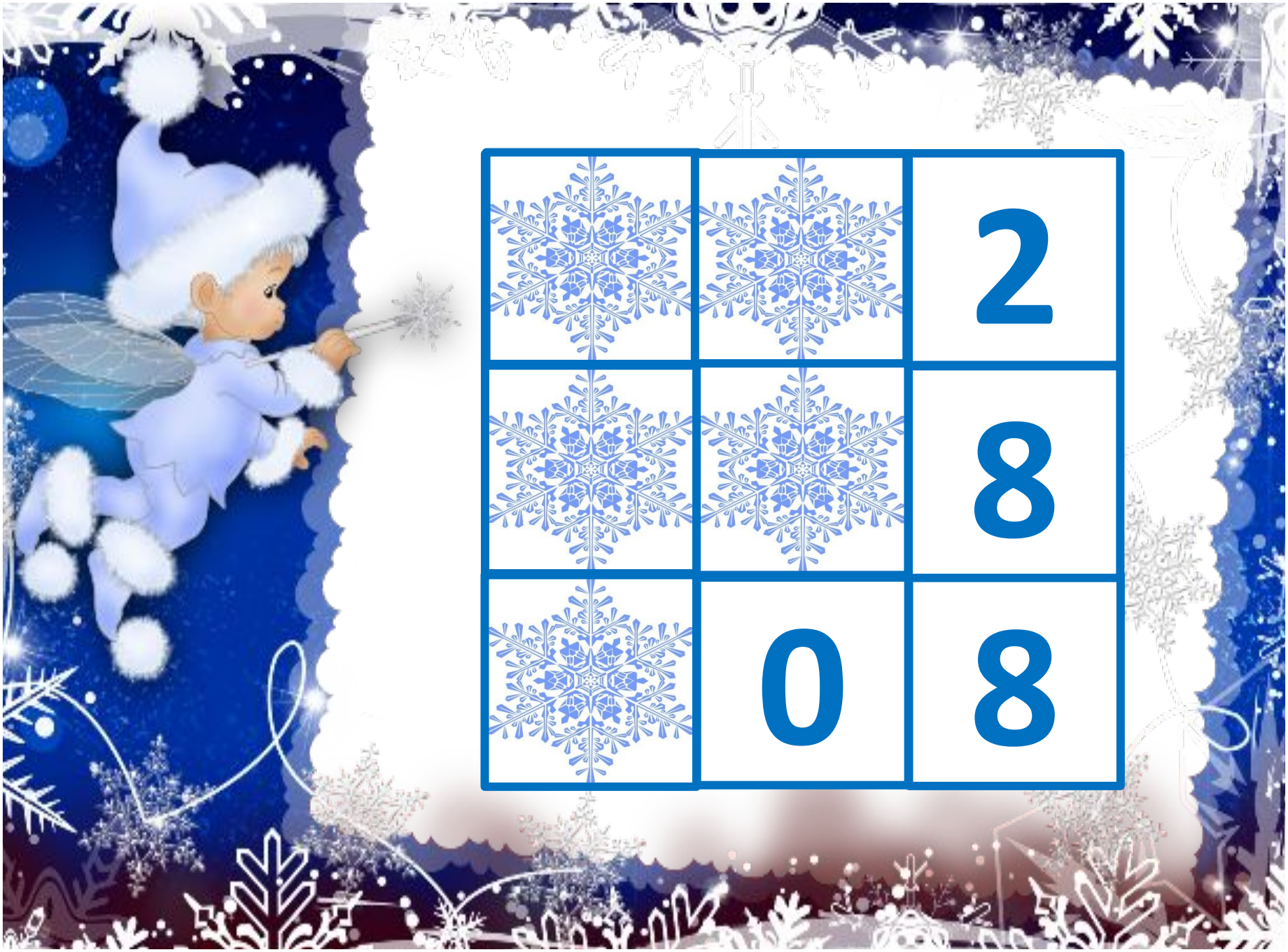

© Фокина Лидия

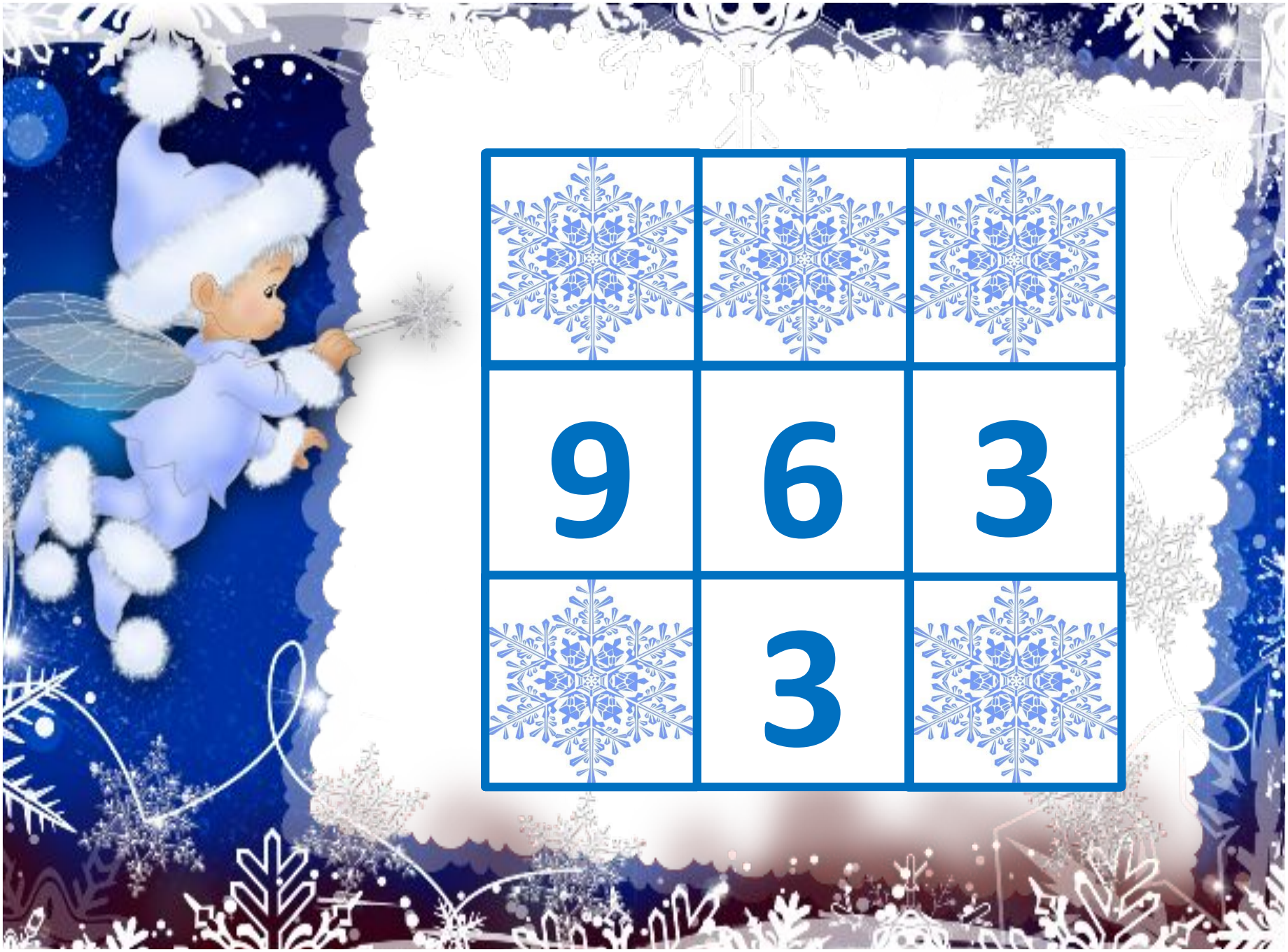

© Фокина Лидия

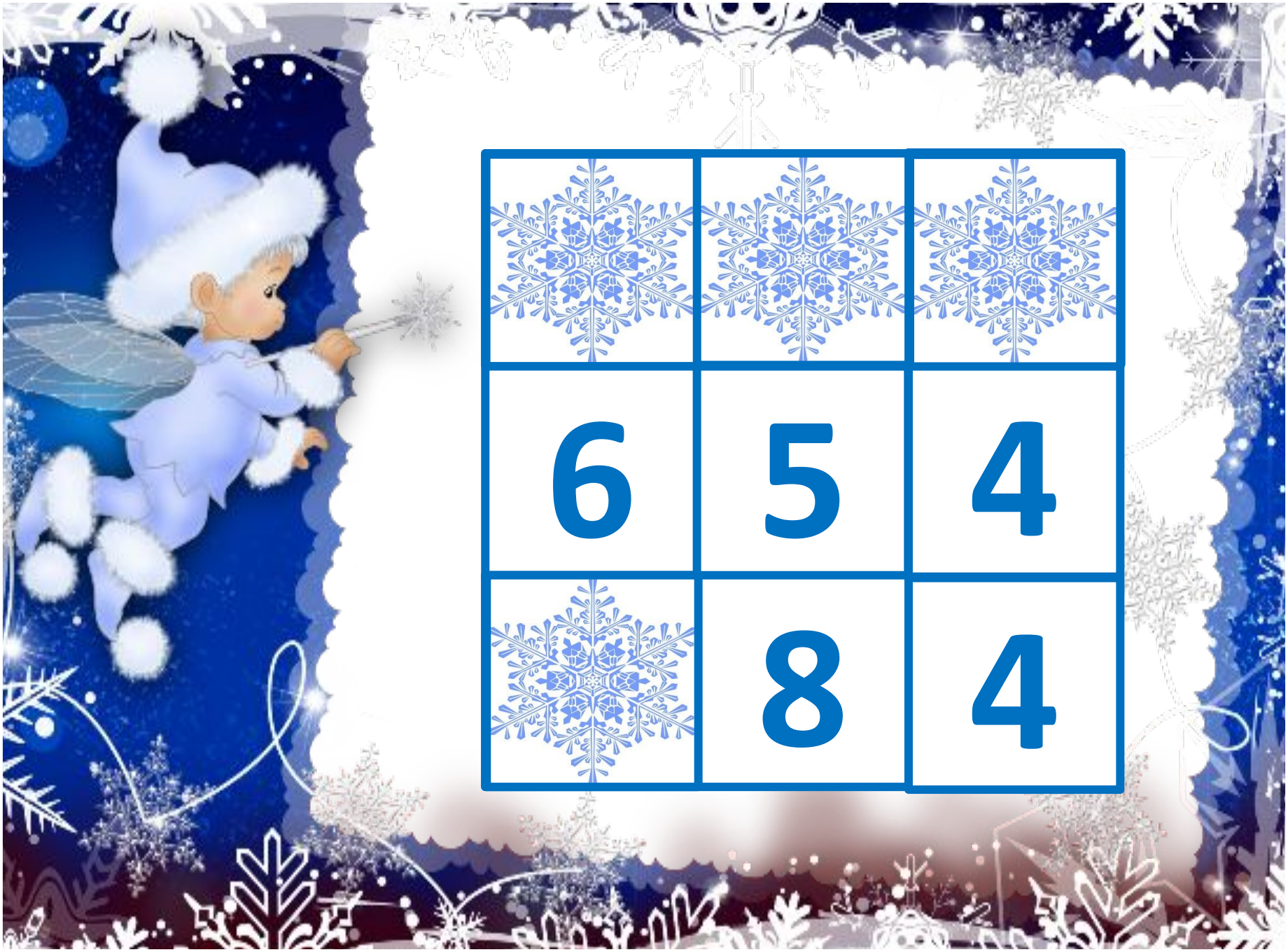

© Фокина Лидия

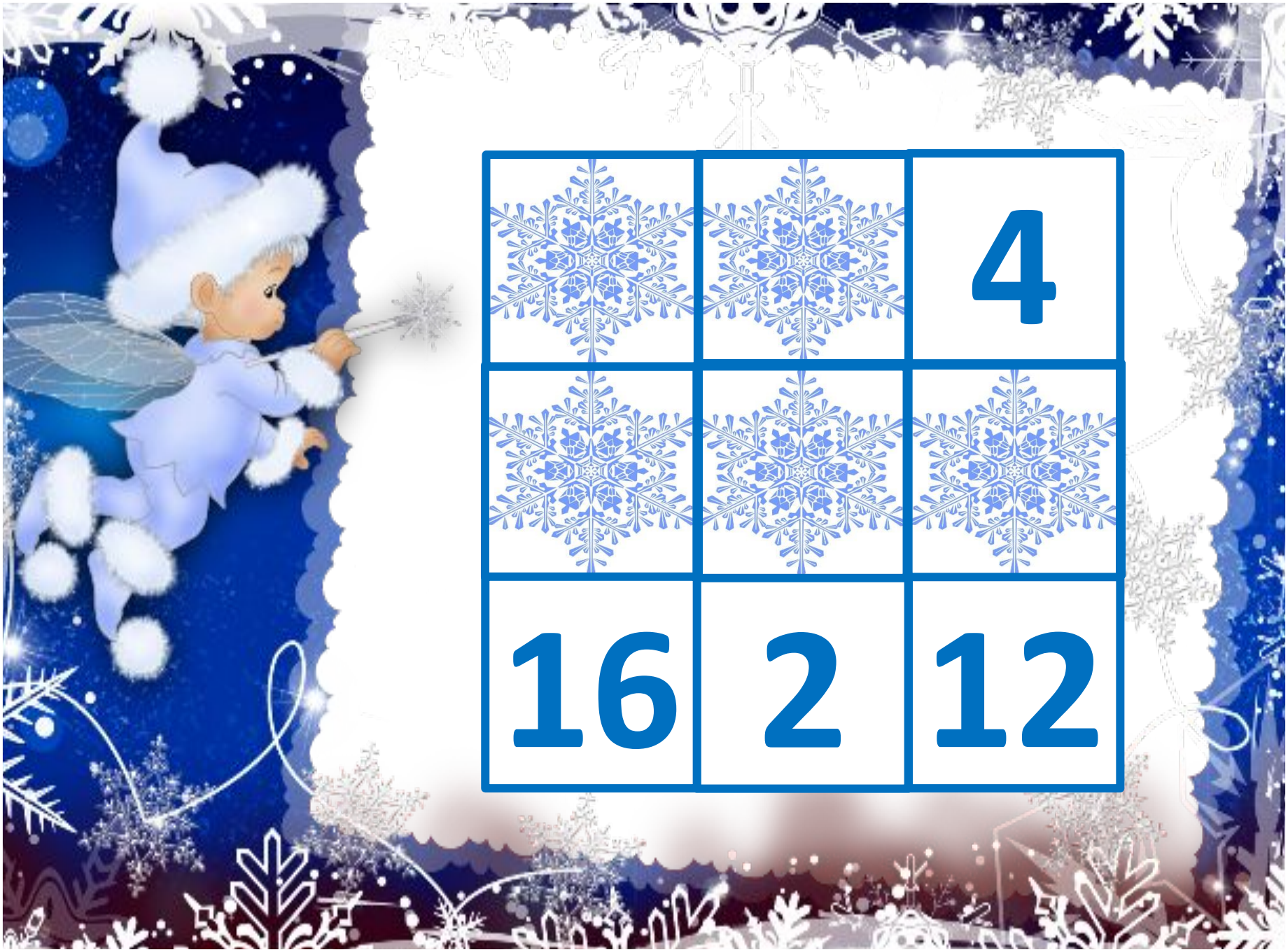

© Фокина Лидия

Информационные источники

- Языканова Е. В. Развивающие задания: тесты, игры, упражнения: 3 класс. М.: Издательство «Экзамен», 2014 (Серия «Учебно-методический комплект»)

- Фон
- Снежинка
- Ёлочка

© Фокина Лидия