ПОМОГИ МУРАВЬЮ!

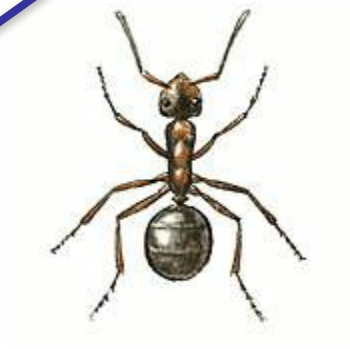

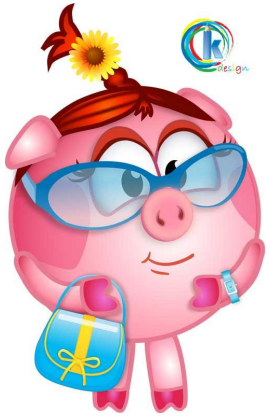

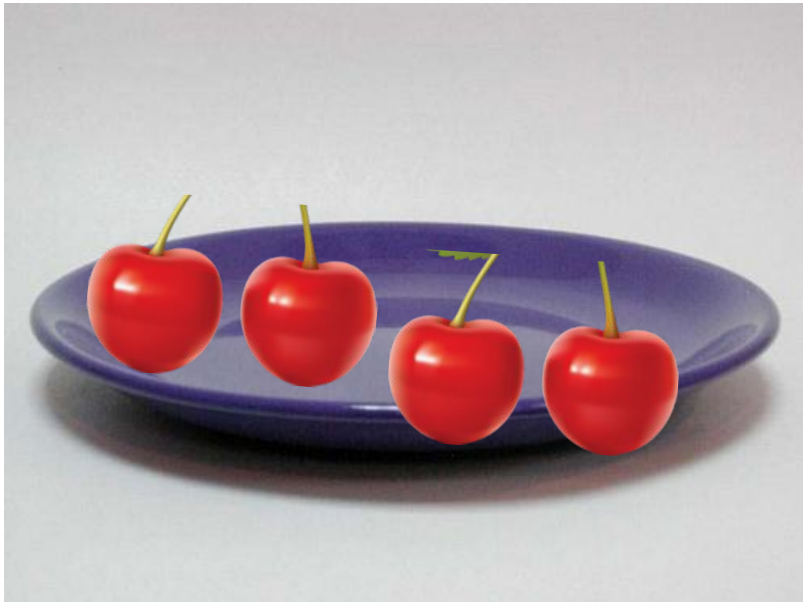

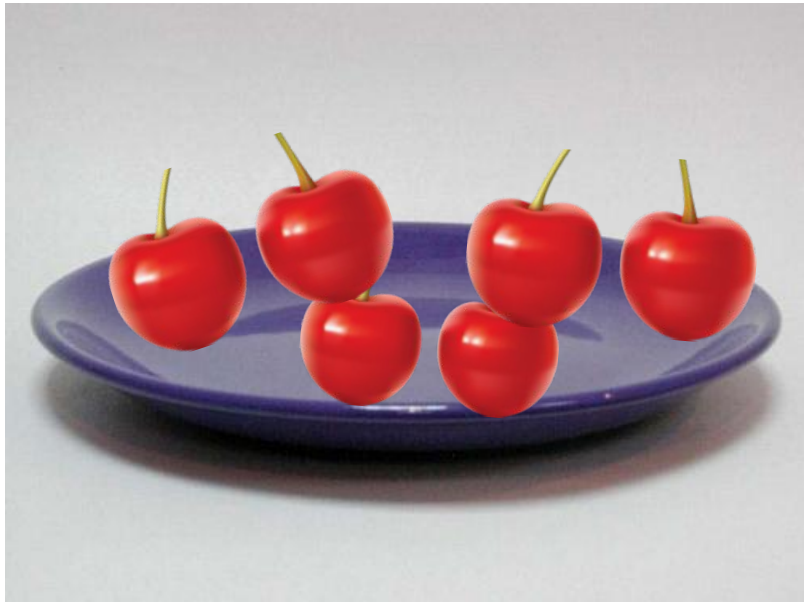

5+1

6+2

7+2

4+3

8

9

6

7

2+7

1+5

3+4

2+6

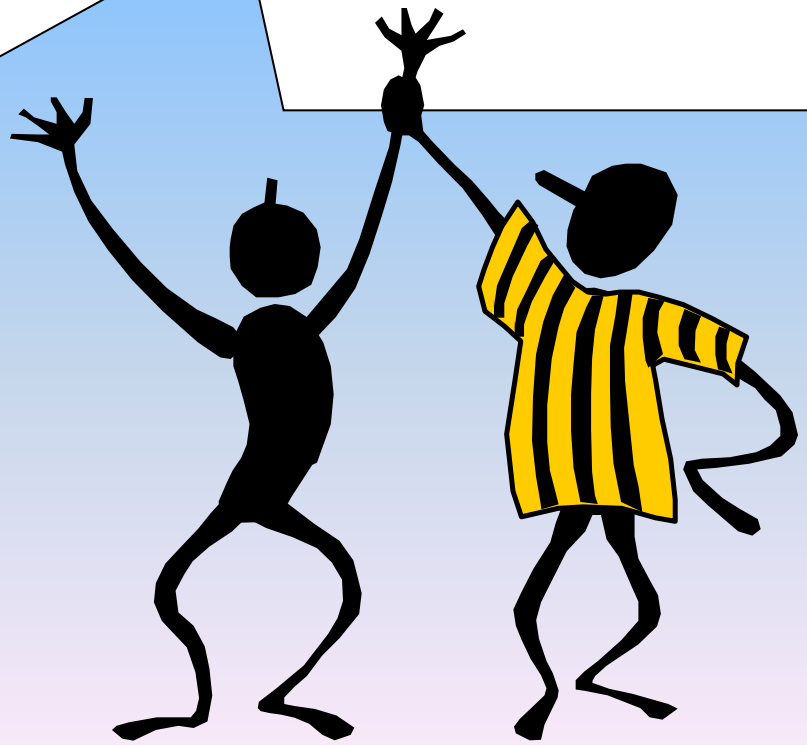

4 + 6 = 10

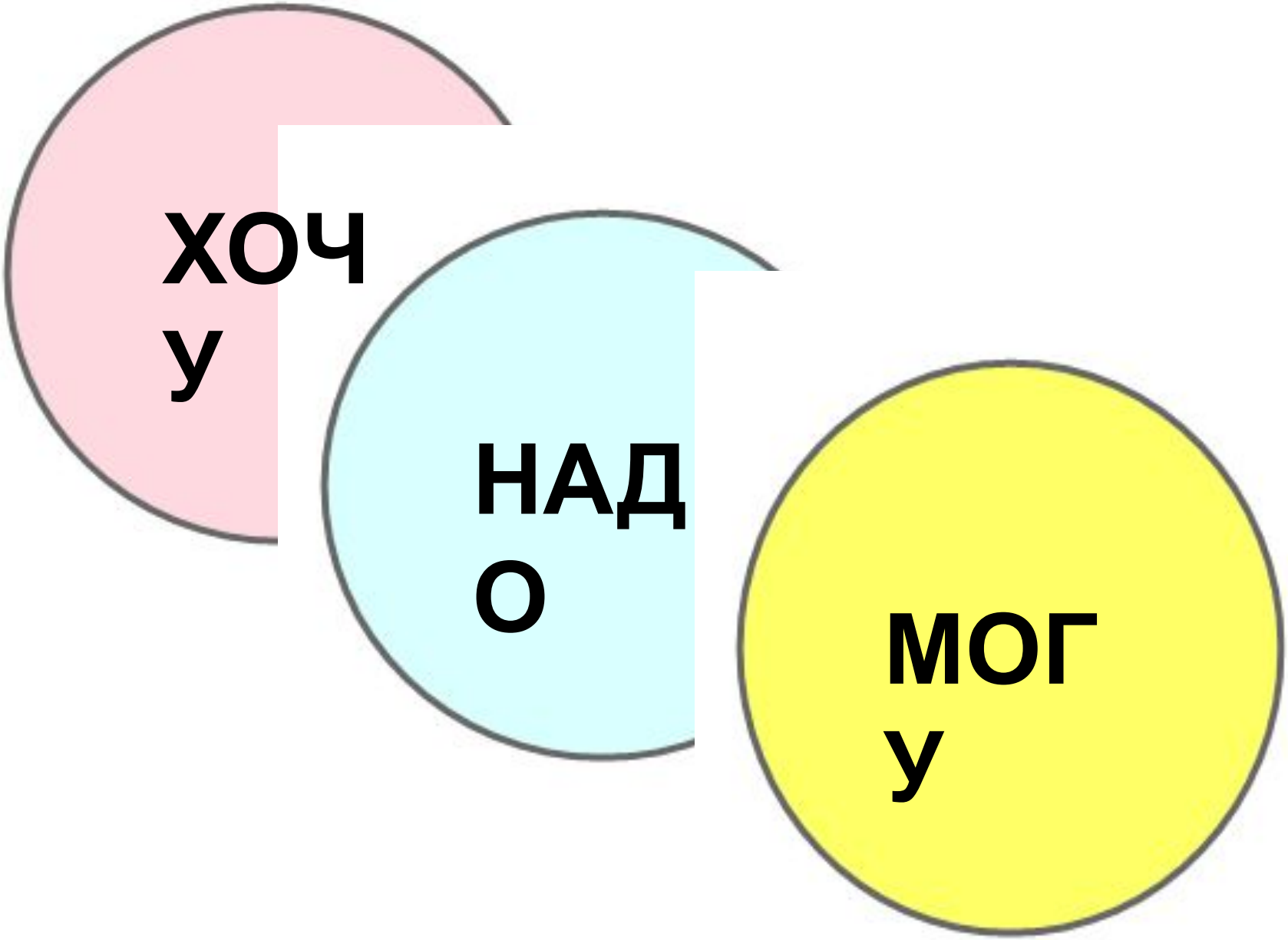

6 + 4 = 10

УРА! Мы сделали открытие : От перестановки слагаемых сумма не изменяется.

ХОЧУ
НАДО
МОГУ

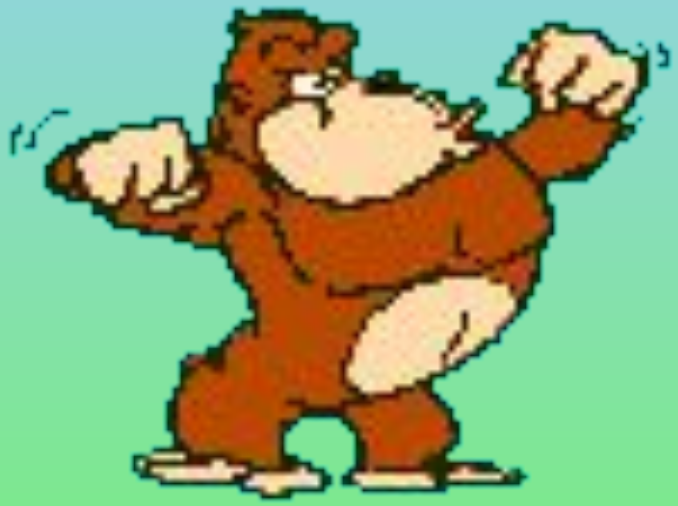

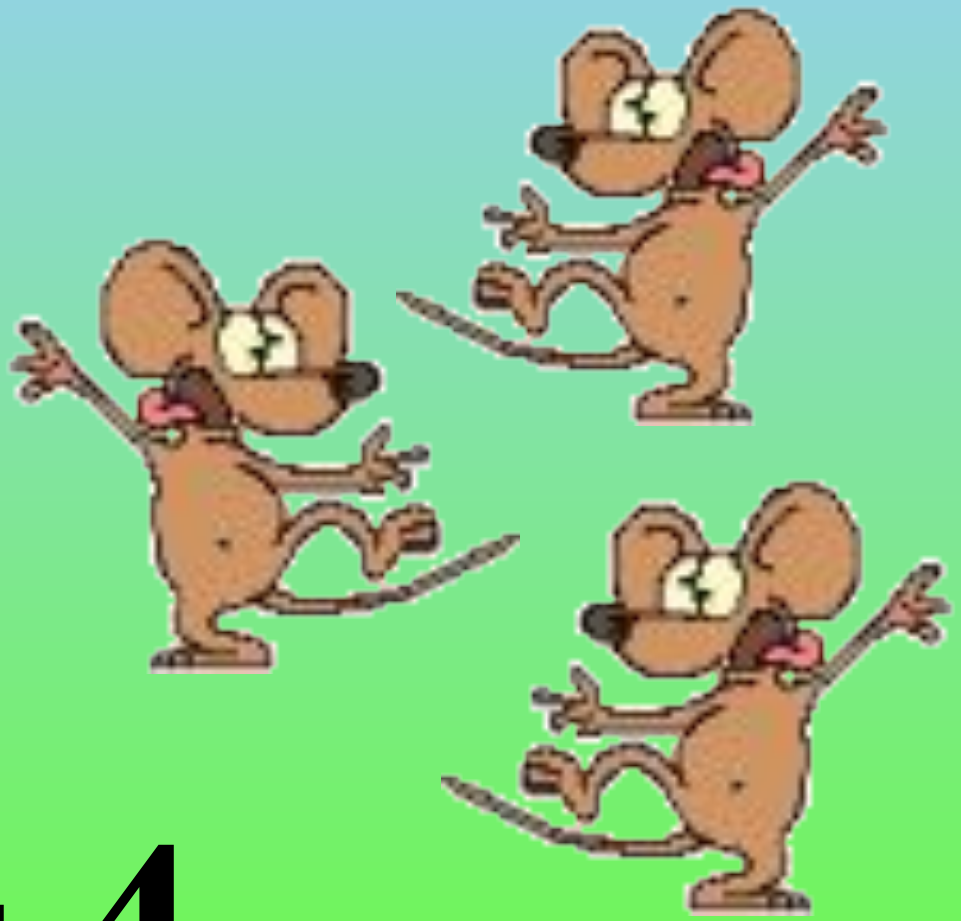

$$1 + 3 = 4$$

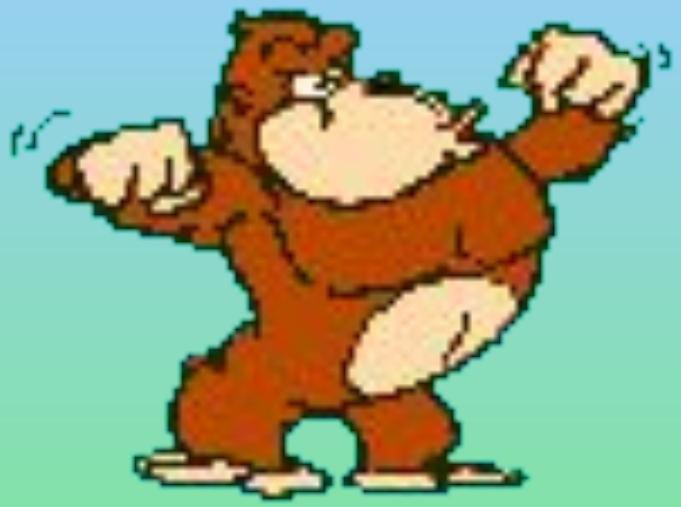

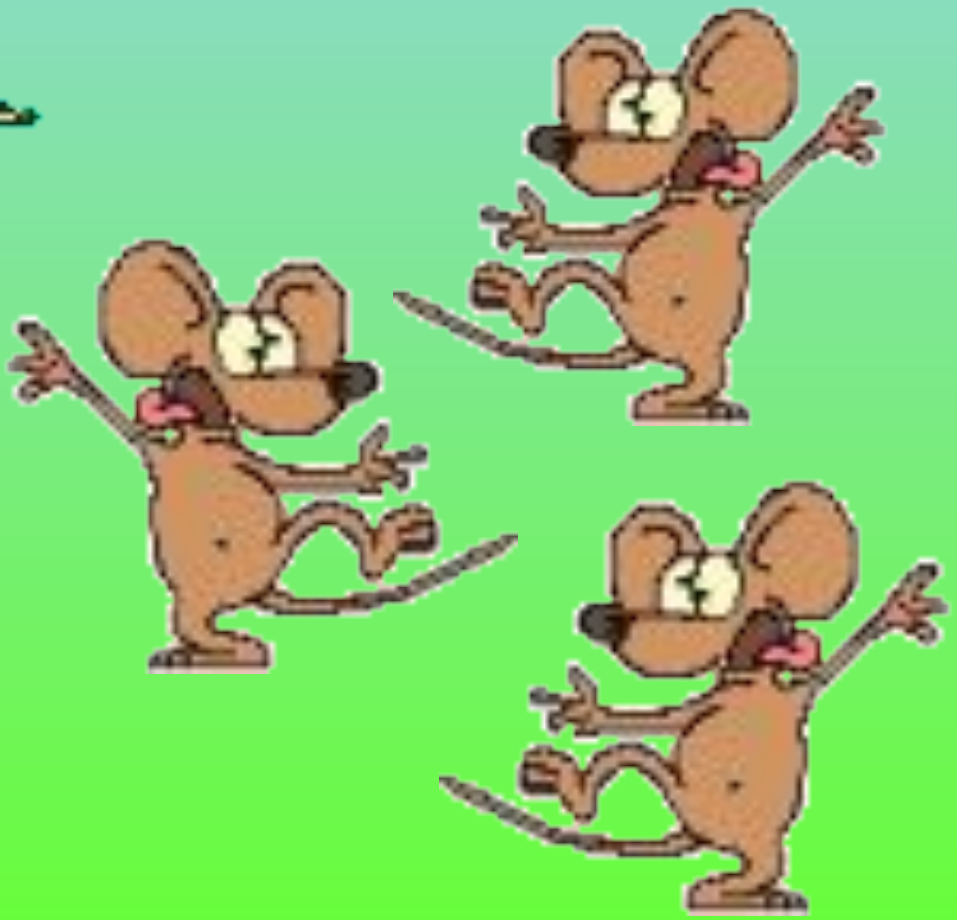

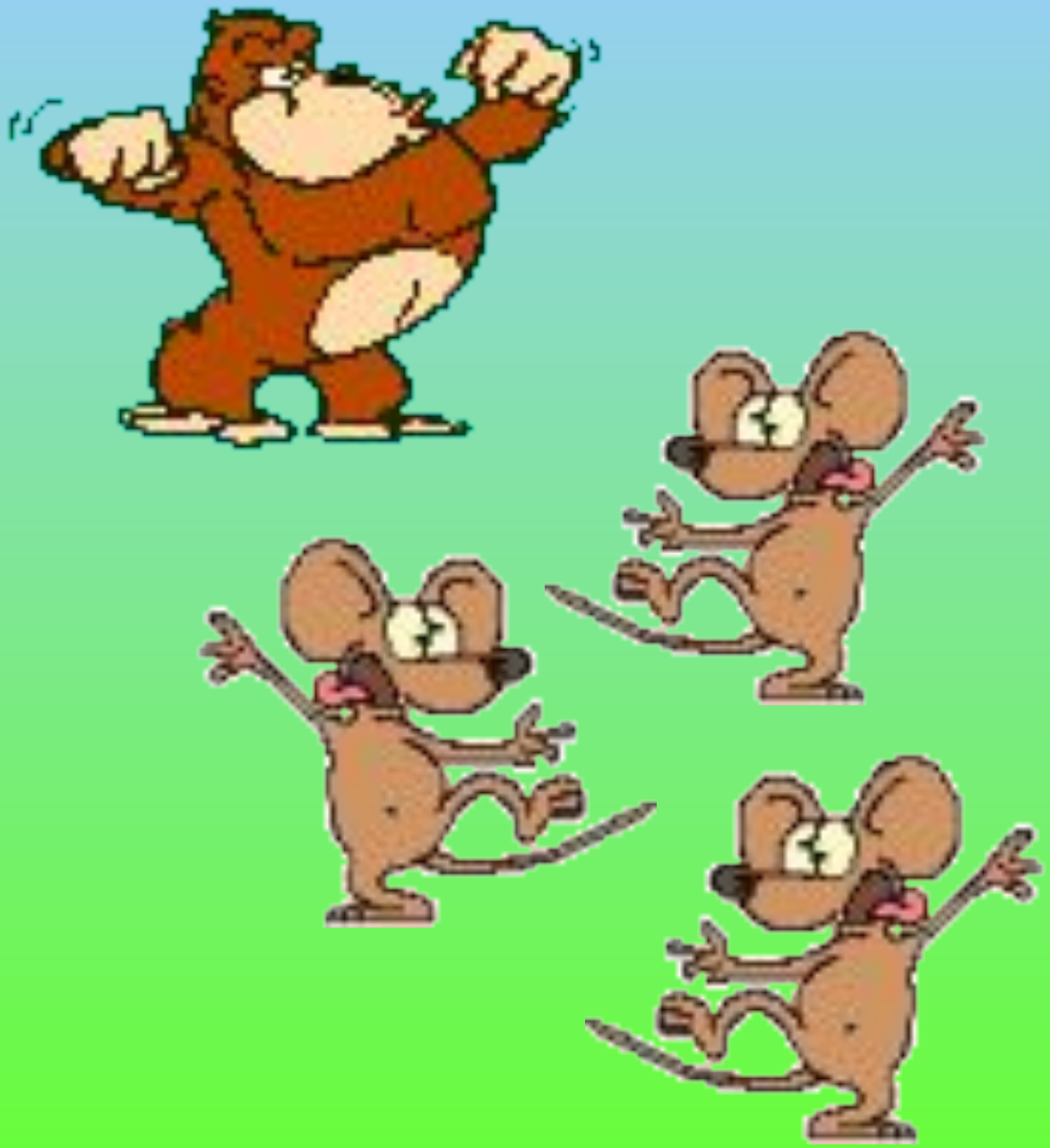

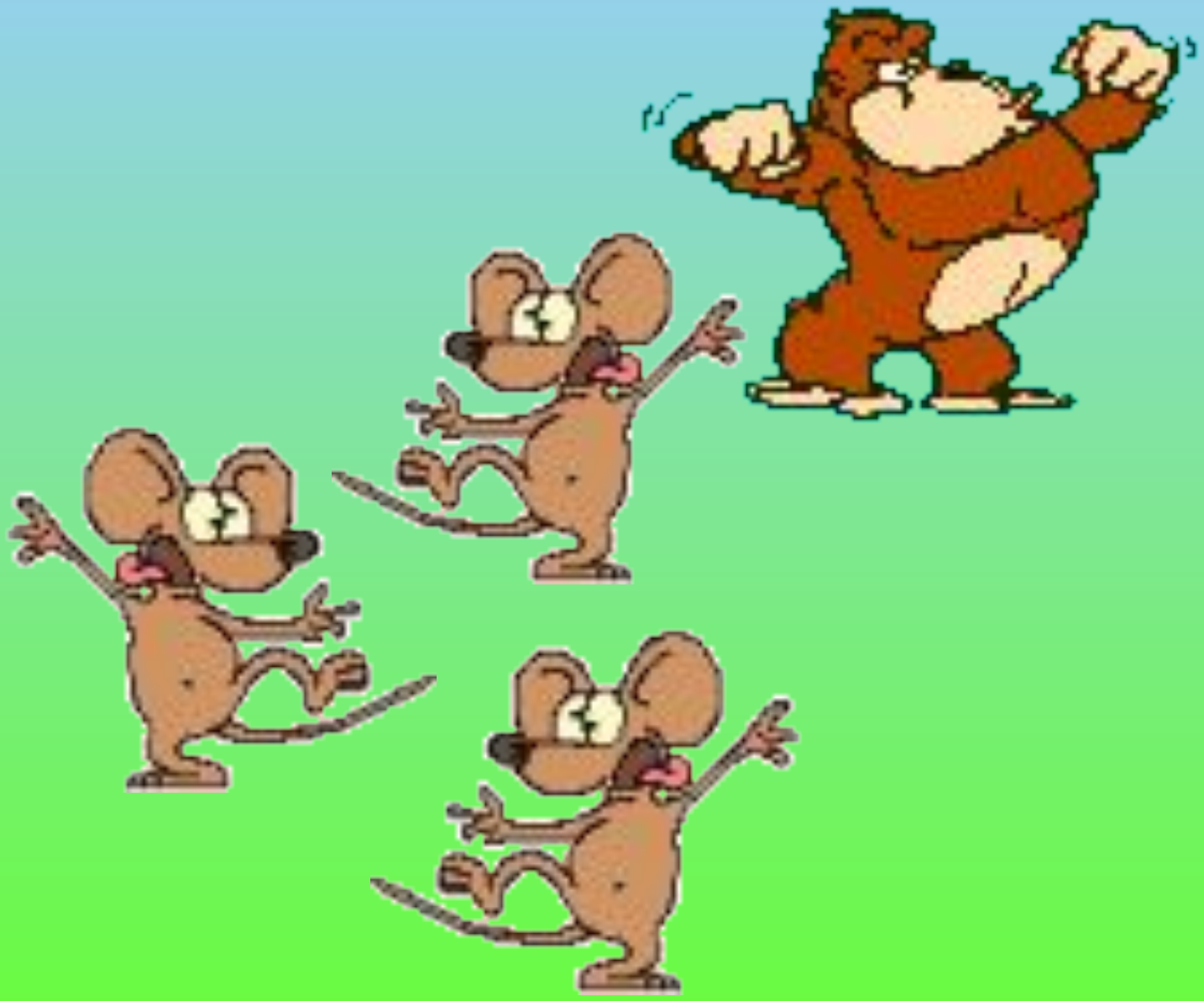

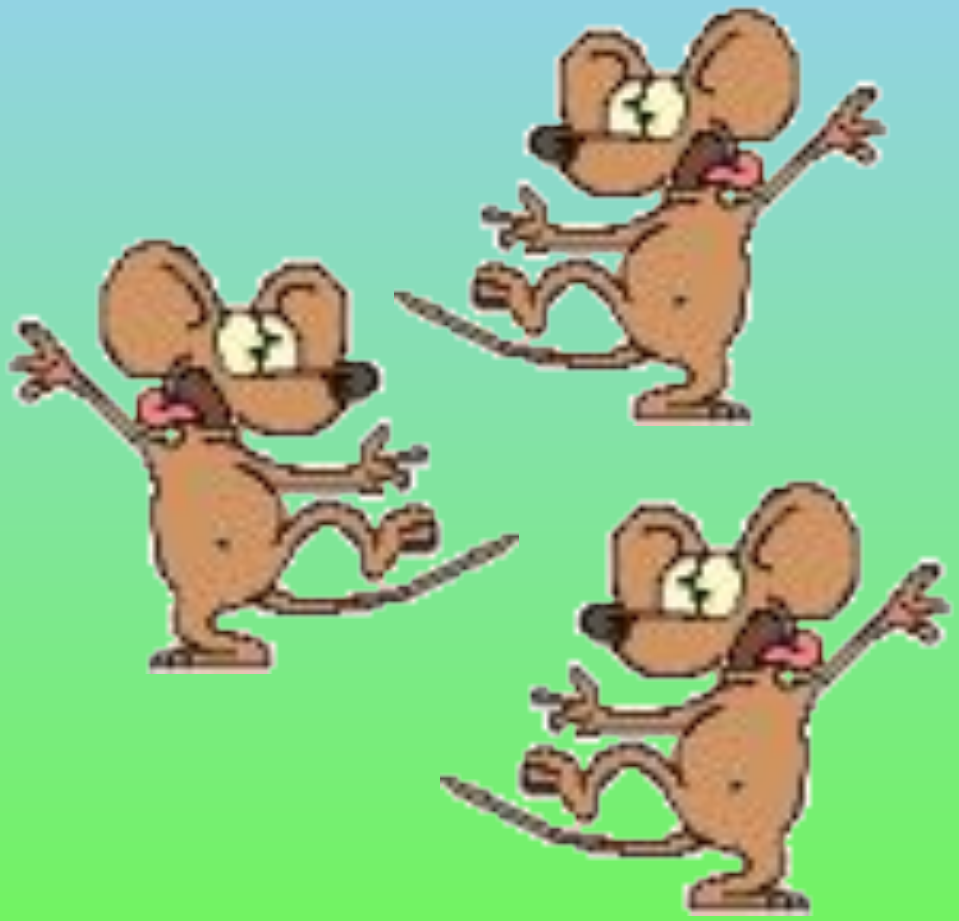

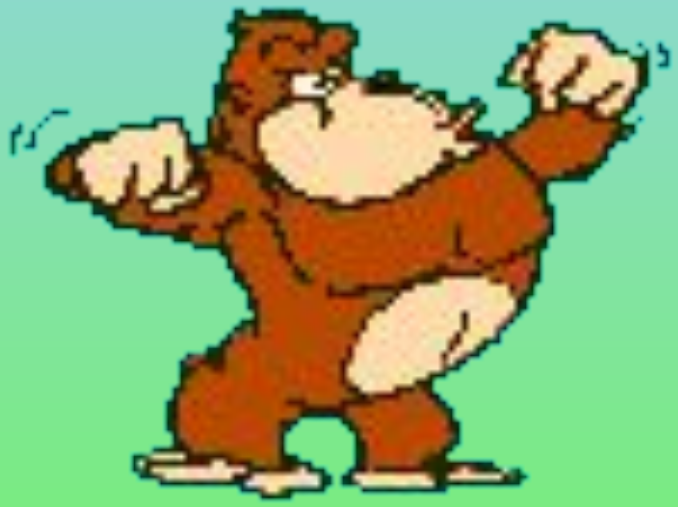

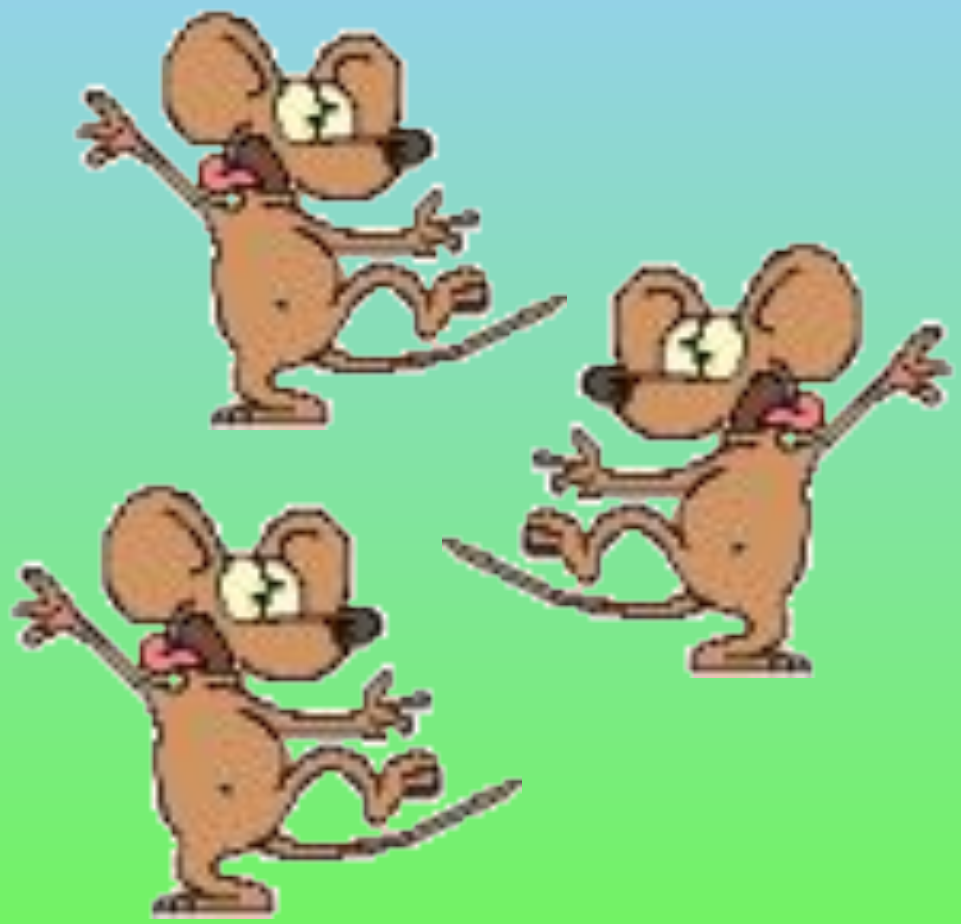

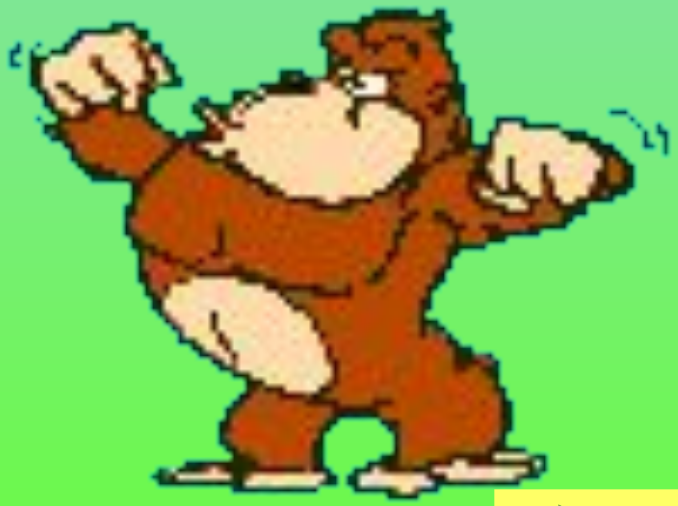

$$3 + 1 = 4$$

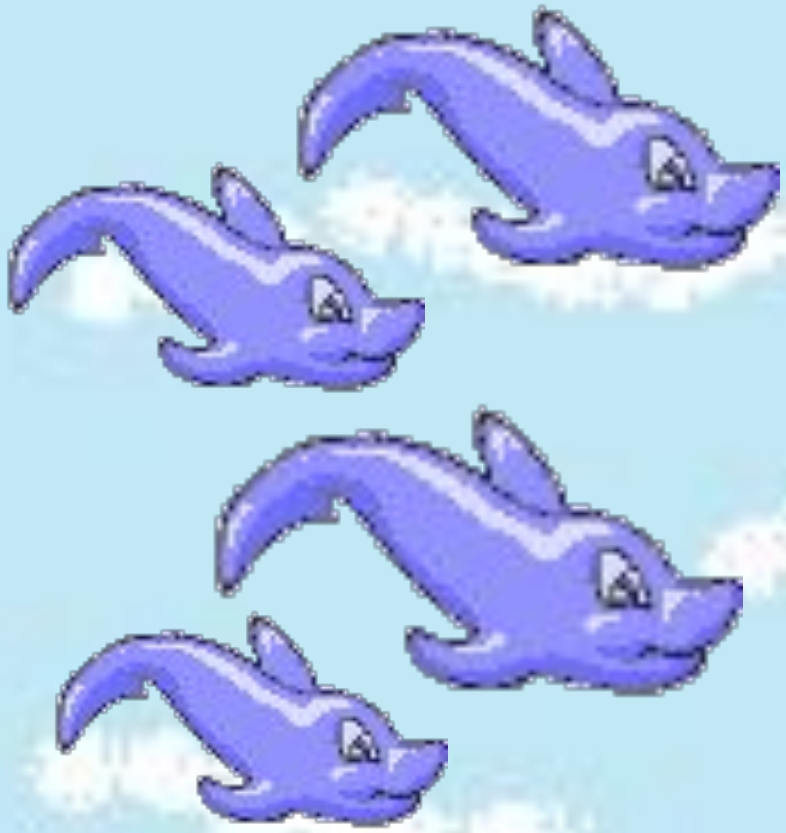

$$4 + 3 = 7$$

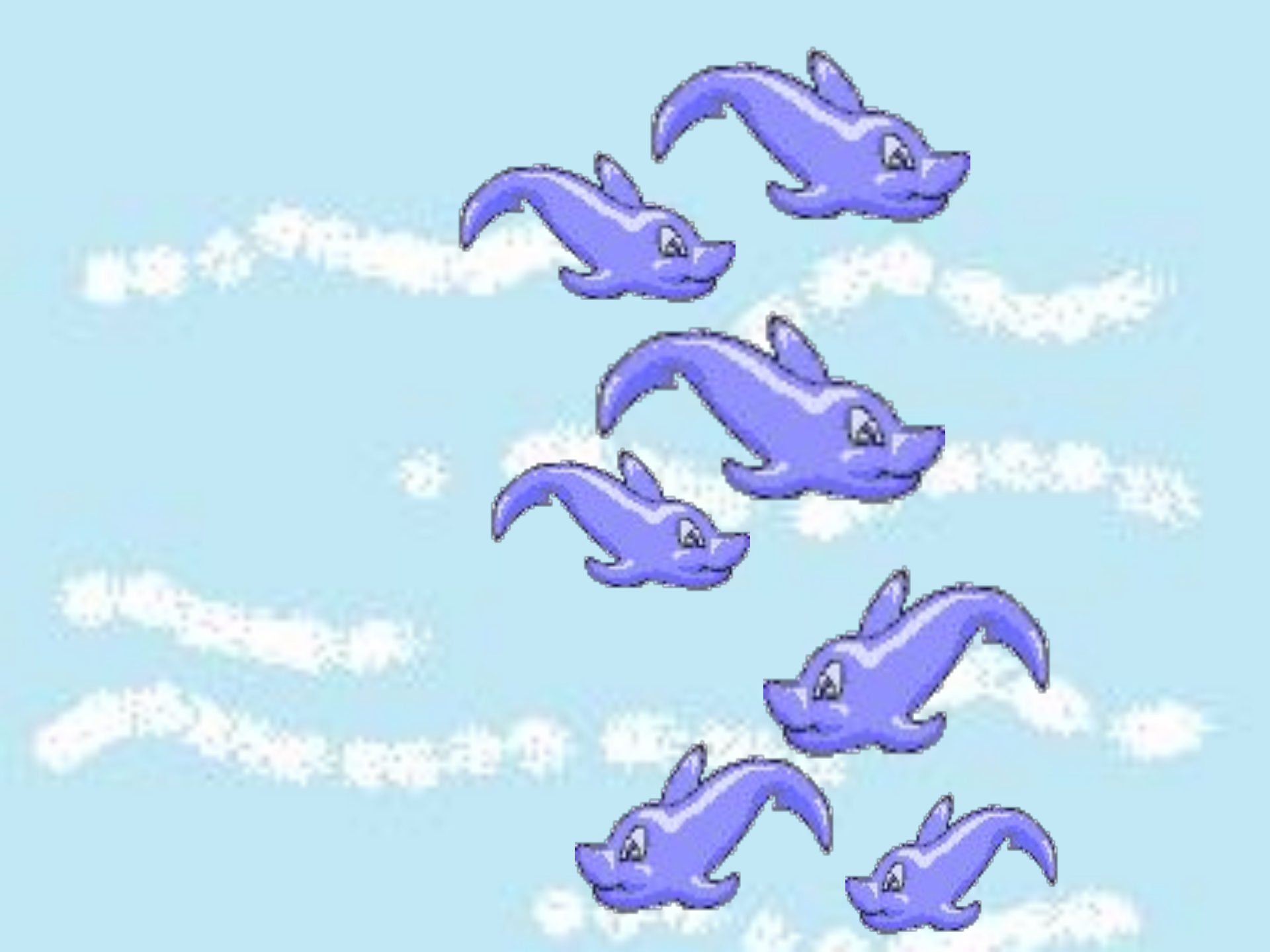

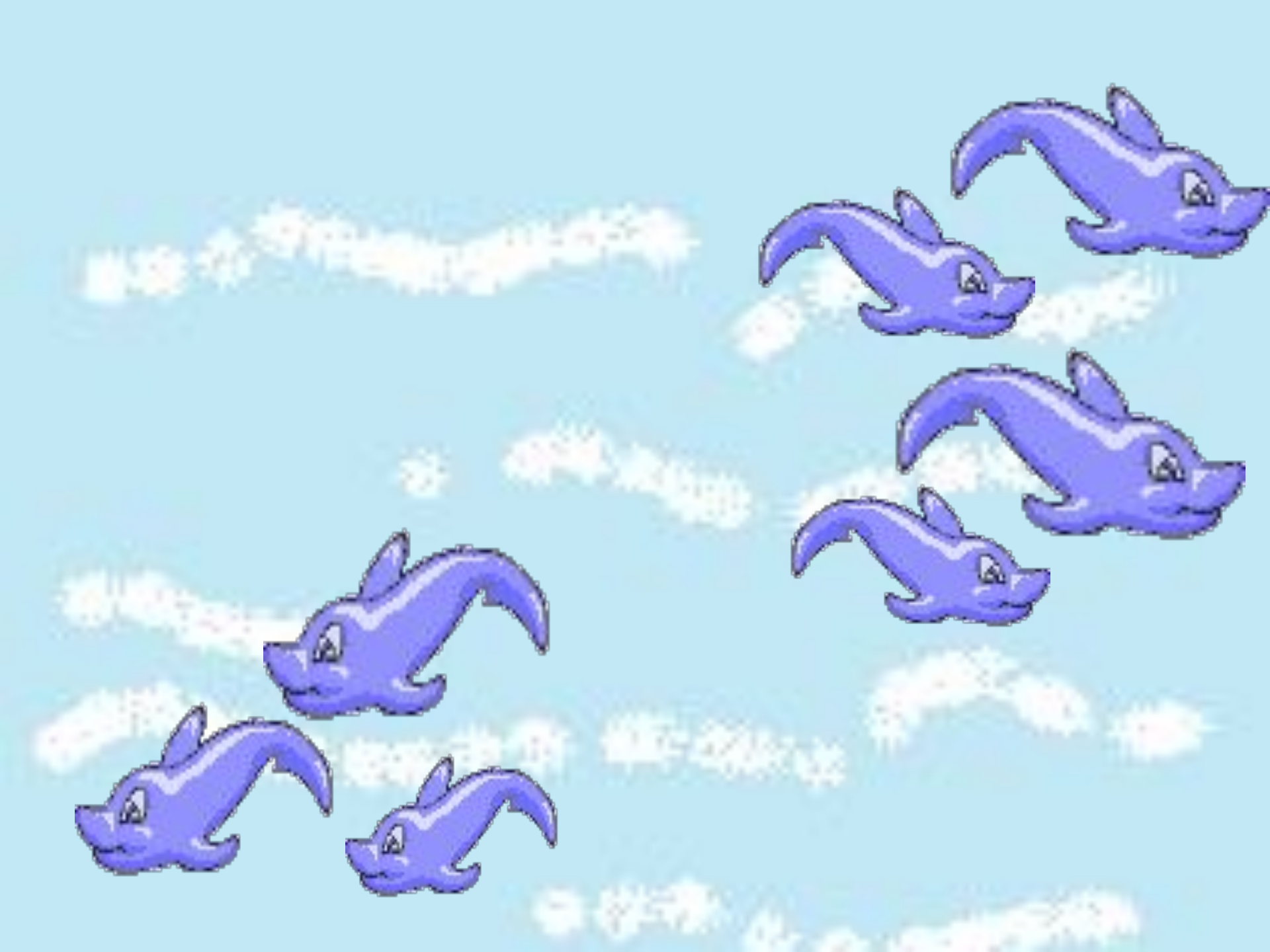

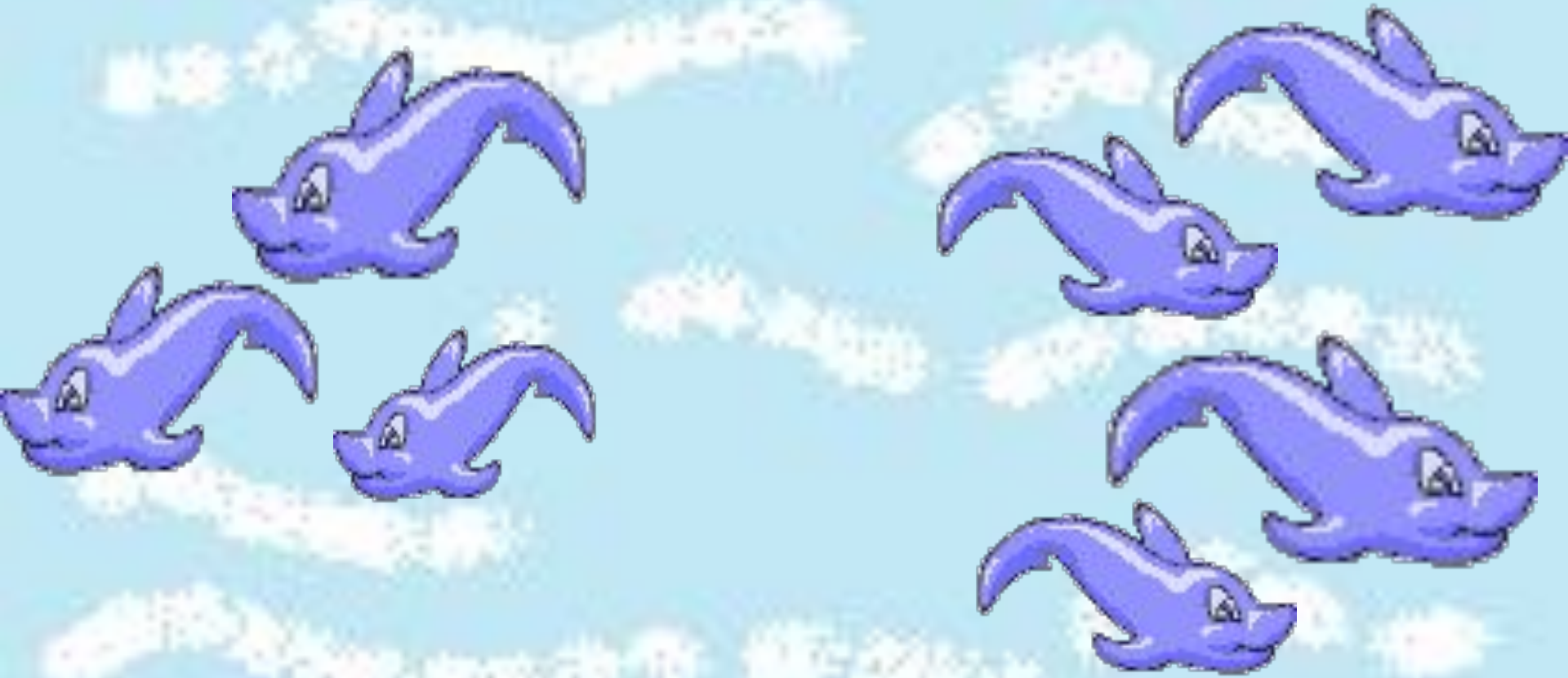

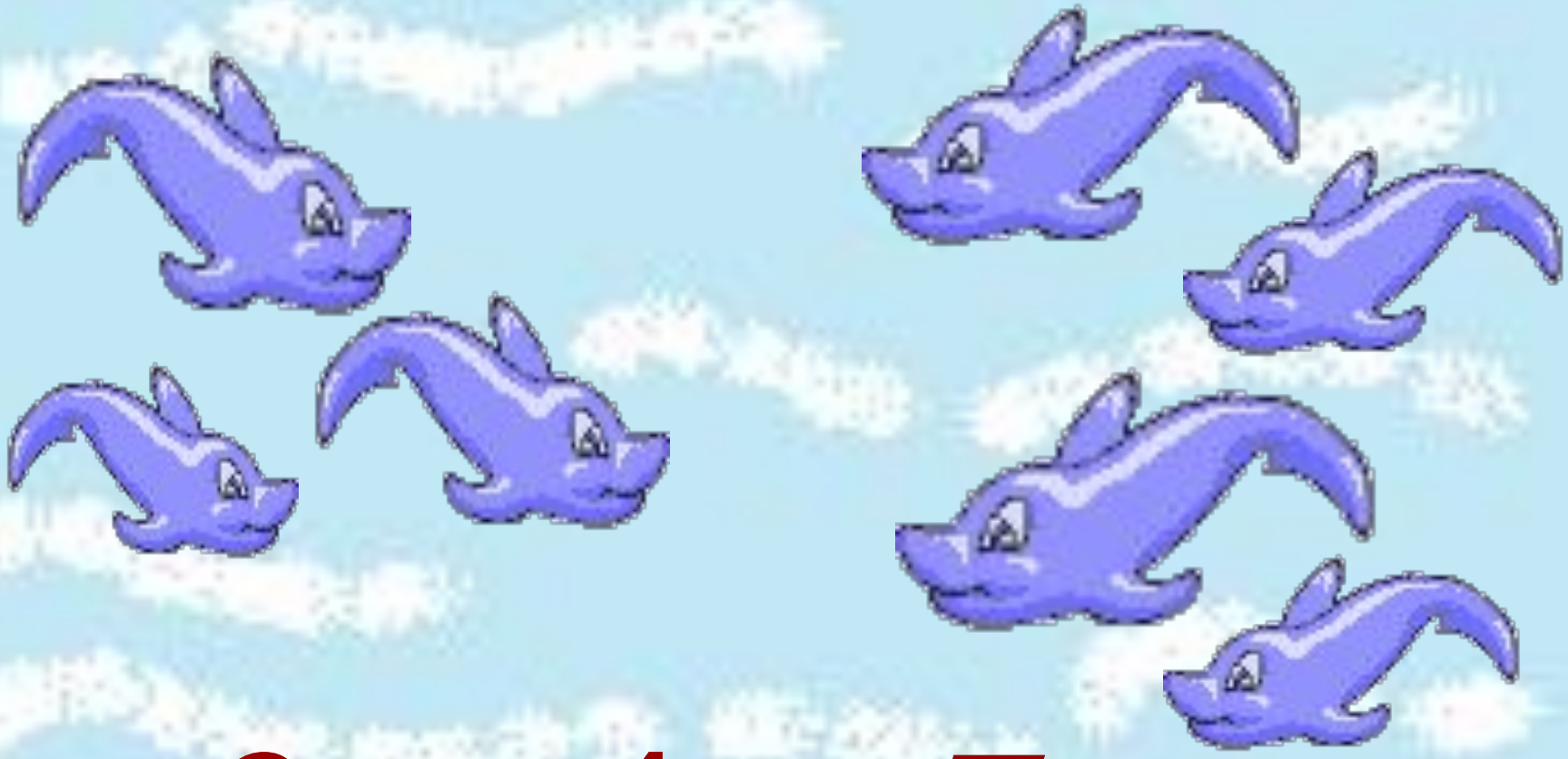

$$3 + 4 = 7$$

От перестановки слагаемых сумма не изменяется.

Объясни по рисункам и записям, как можно разными способами прибавить число 5.

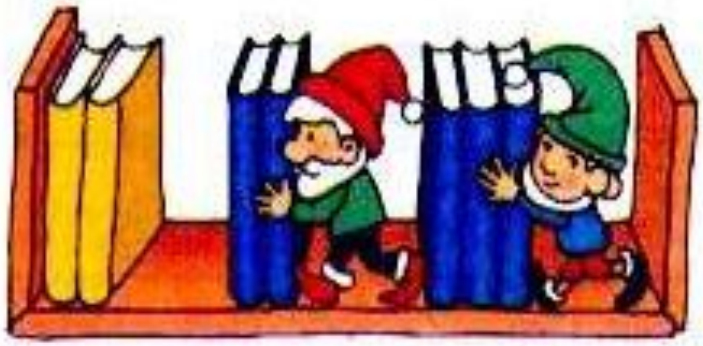

$$\frac{2 + 5}{2 + 2 + 3 = 7}$$

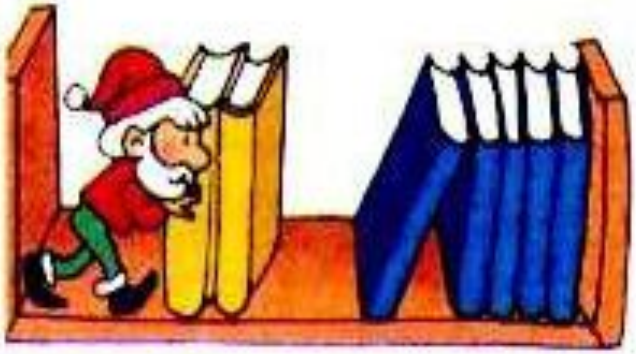

$$\frac{2 + 5}{5 + 2 = 7}$$

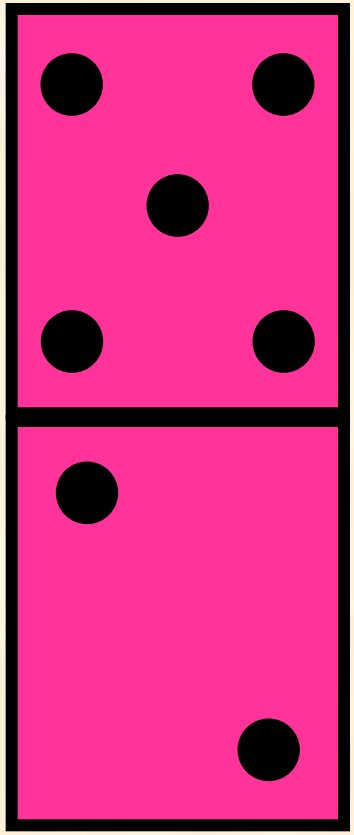

5	+	2	=	7

2	+	5	=	7

7	−	2	=	5

7	−	5	=	2

2.

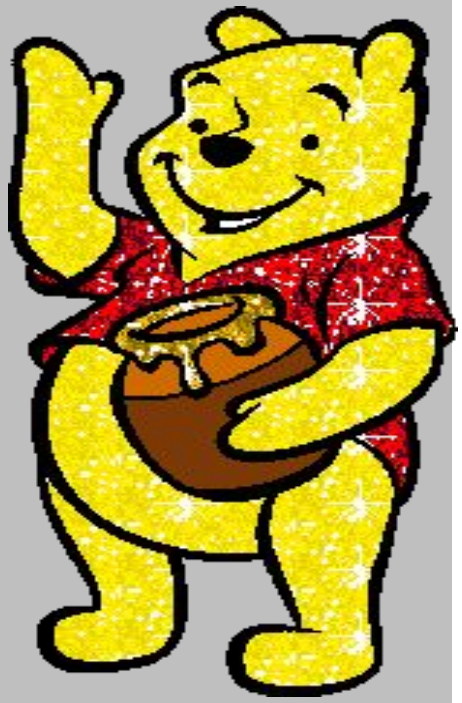

$\frac{2+7}{7+2}$ $\frac{1+9}{\dots}$ $\frac{3+6}{\dots}$ $\frac{2+8}{\dots}$

Как решить?

3 + 6 =

2 + 7 =

1 + 5 =

4 + 6 =

Проверьте себя!

3 + 6 = 9	6 + 3 =9
2 + 7 = 9	7 + 2 = 9
1 + 5 =6	5 + 1 =6
4 + 6 =10	6 + 4 =10

От перестановки слагаемых сумма не изменяется.

3. Галя вышила 5 цветочков, а Вера — на 2 цветочка меньше. Сколько цветочков вышила Вера? Сколько всего цветочков вышили девочки?

Работа в парах:

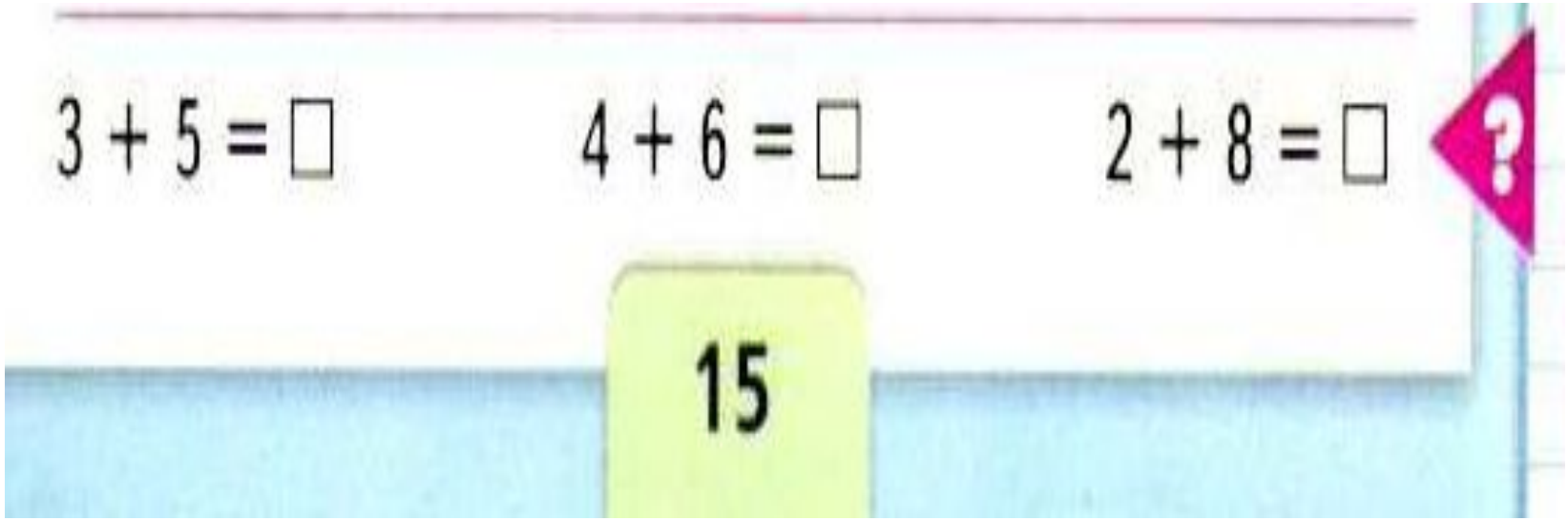

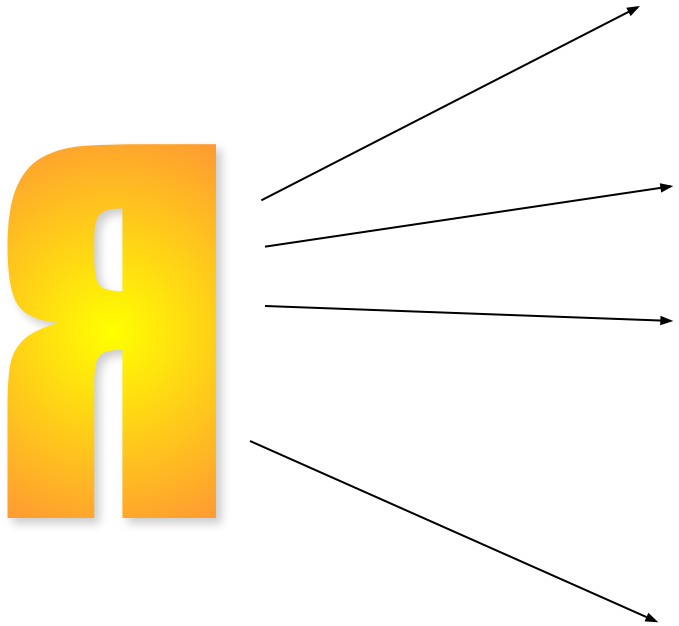

УЗНАЛ

ЗАПОМНИЛ

НАУЧИЛСЯ

ПОВТОРИЛ