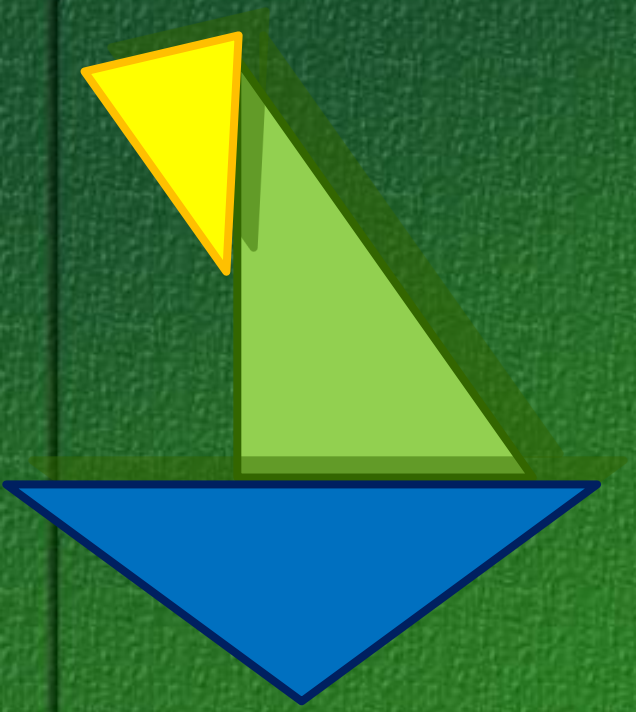

Классификация треугольников по сторонам

2 класс

Выполнила:
Учитель начальных классов
Ларкина С.А.

1. Устный счет

46+6

80-6

53-12

54+10

2.

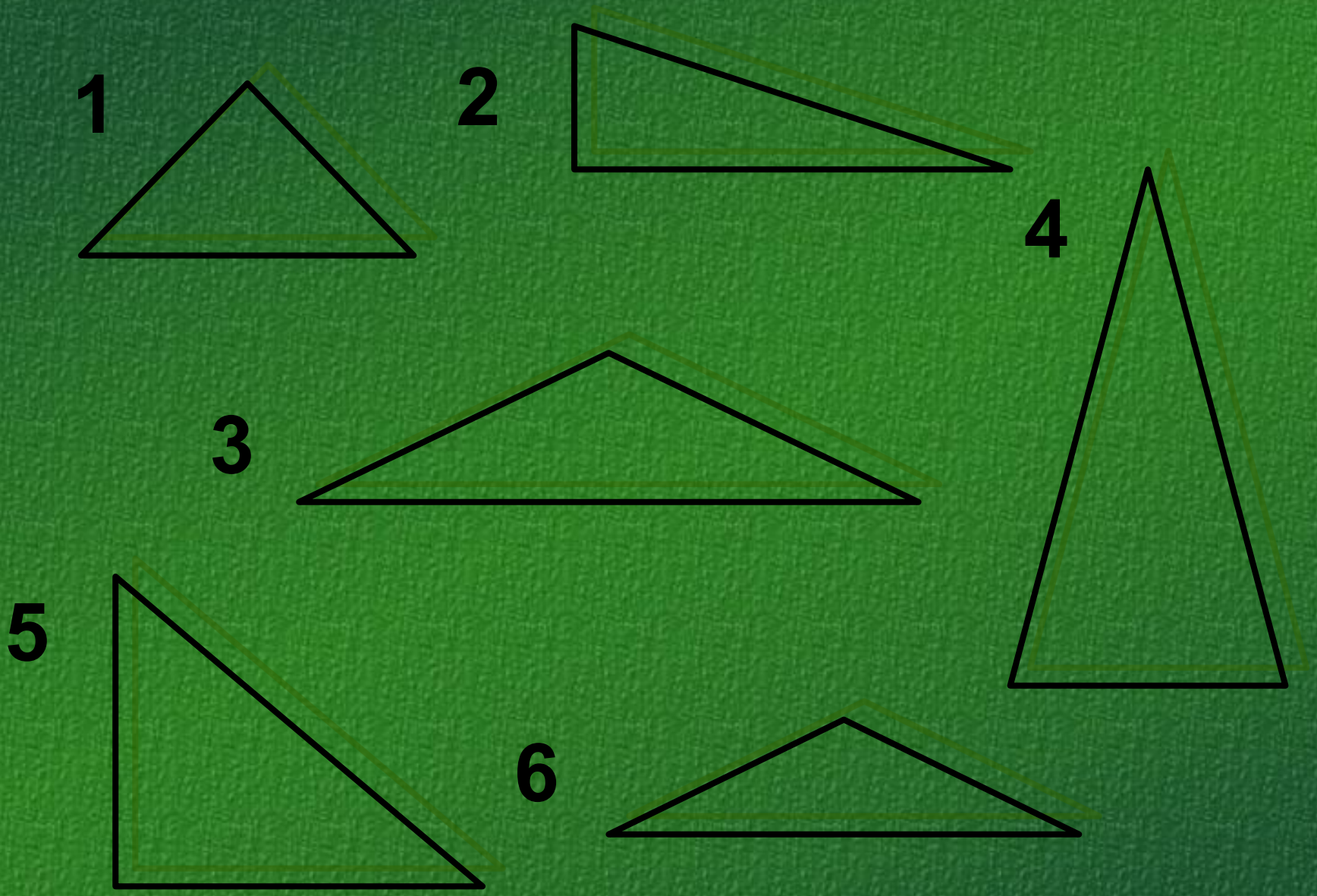

Работа в парах

Как называется отрезок в треугольнике?

Как называется точка соединения двух сторон?

Что образуют в треугольнике две стороны?

Как называется угол, образованный горизонтальным и вертикальным лучом?

Угол, меньше прямого угла, называется…

Угол, больше прямого угла, называется…

1
2
4
3
5
6

3. Актуализация знаний

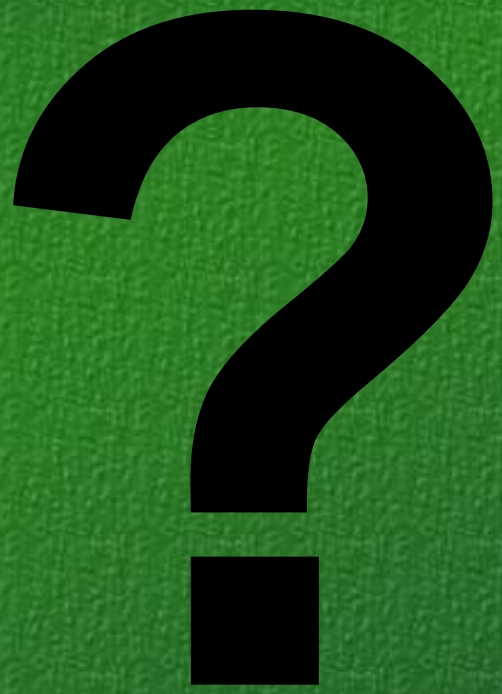

Все ли вам известно о треугольнике?

4. Постановка цели и задач урока

Цель: Сформировать представление учащихся о разных видах треугольников.

Задачи: научиться классифицировать треугольники по видам углов и сторон.

5. Формирование новых знаний. Практическая работа

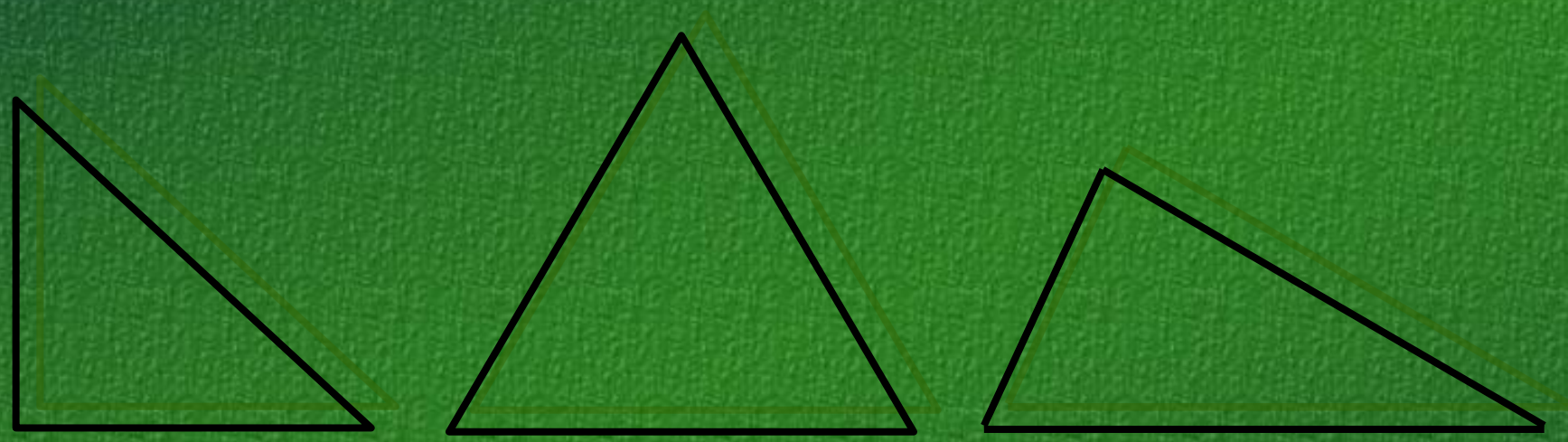

1 ряд **2 ряд** **3 ряд**

Виды треугольников

по сторонам	по углам
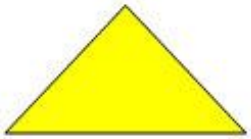 равносторонний	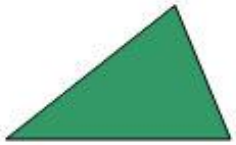 остроугольный
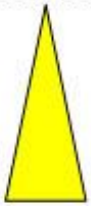 равнобедренный	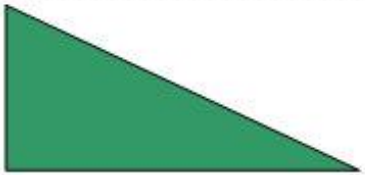 прямоугольный
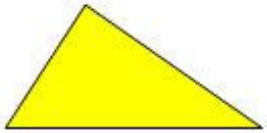 разносторонний	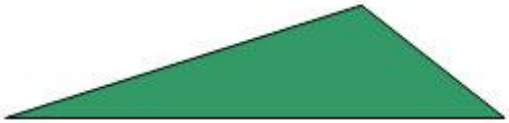 тупоугольный

6. Закрепление нового материала.

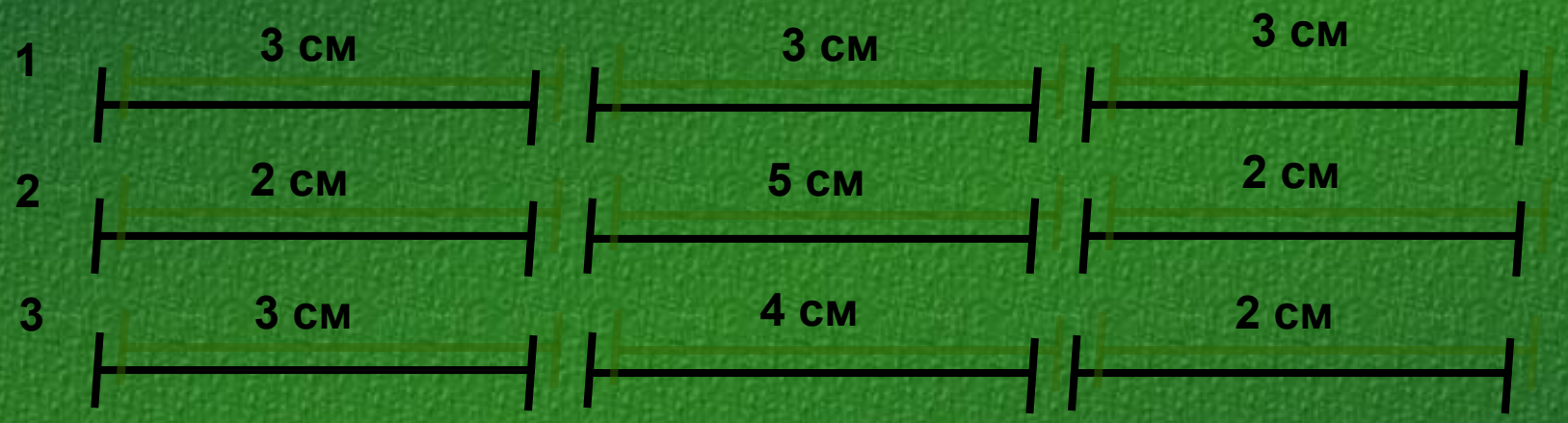

1 треугольник – равносторонний
2 треугольник – равнобедренный
3 треугольник - разносторонний

7. Работа по учебнику.

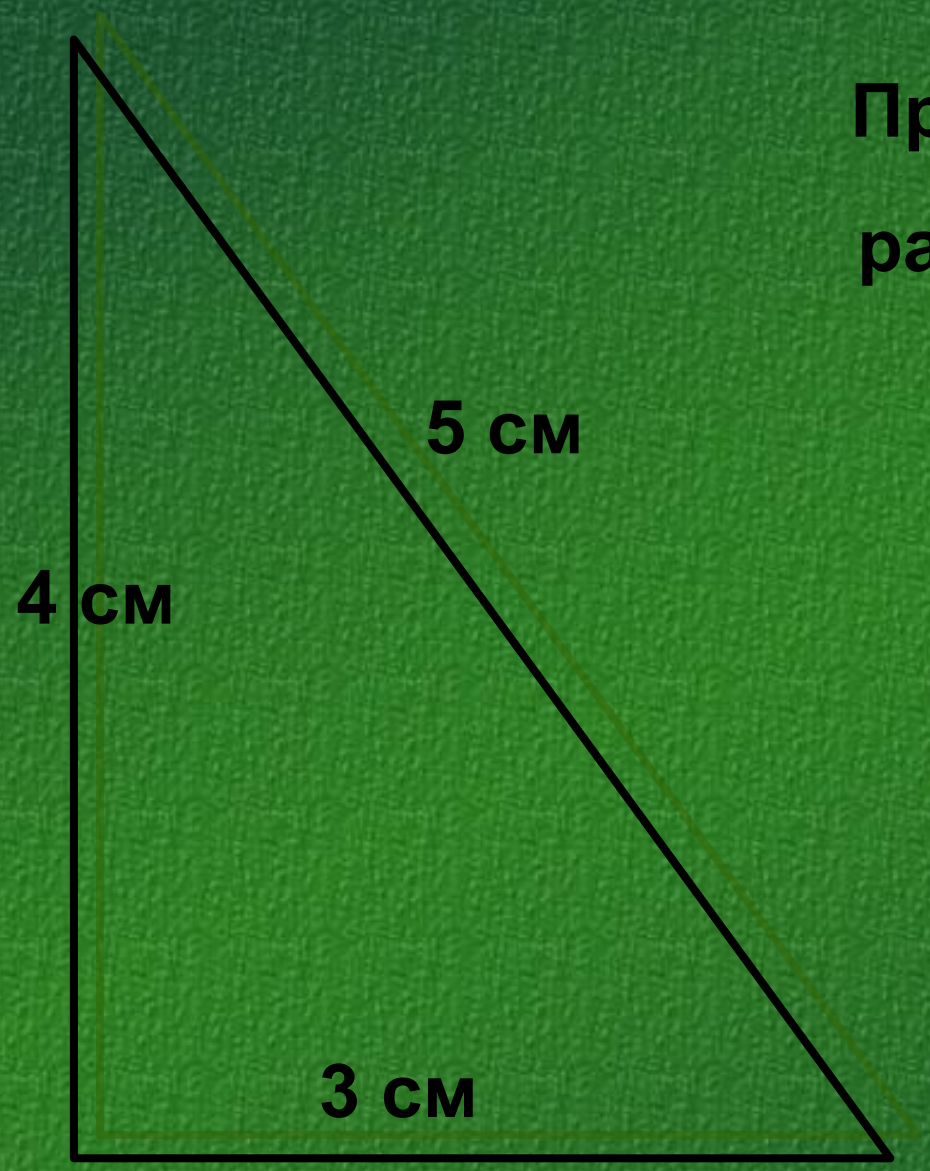

Первая сторона треугольника равна 3 см, а вторая и третья стороны – на 1 и 2 см больше, чем первая, соответственно. Найдите стороны треугольника. Постройте треугольник. Найдите периметр треугольника.

Прямоугольный, разносторонний треугольник

8.

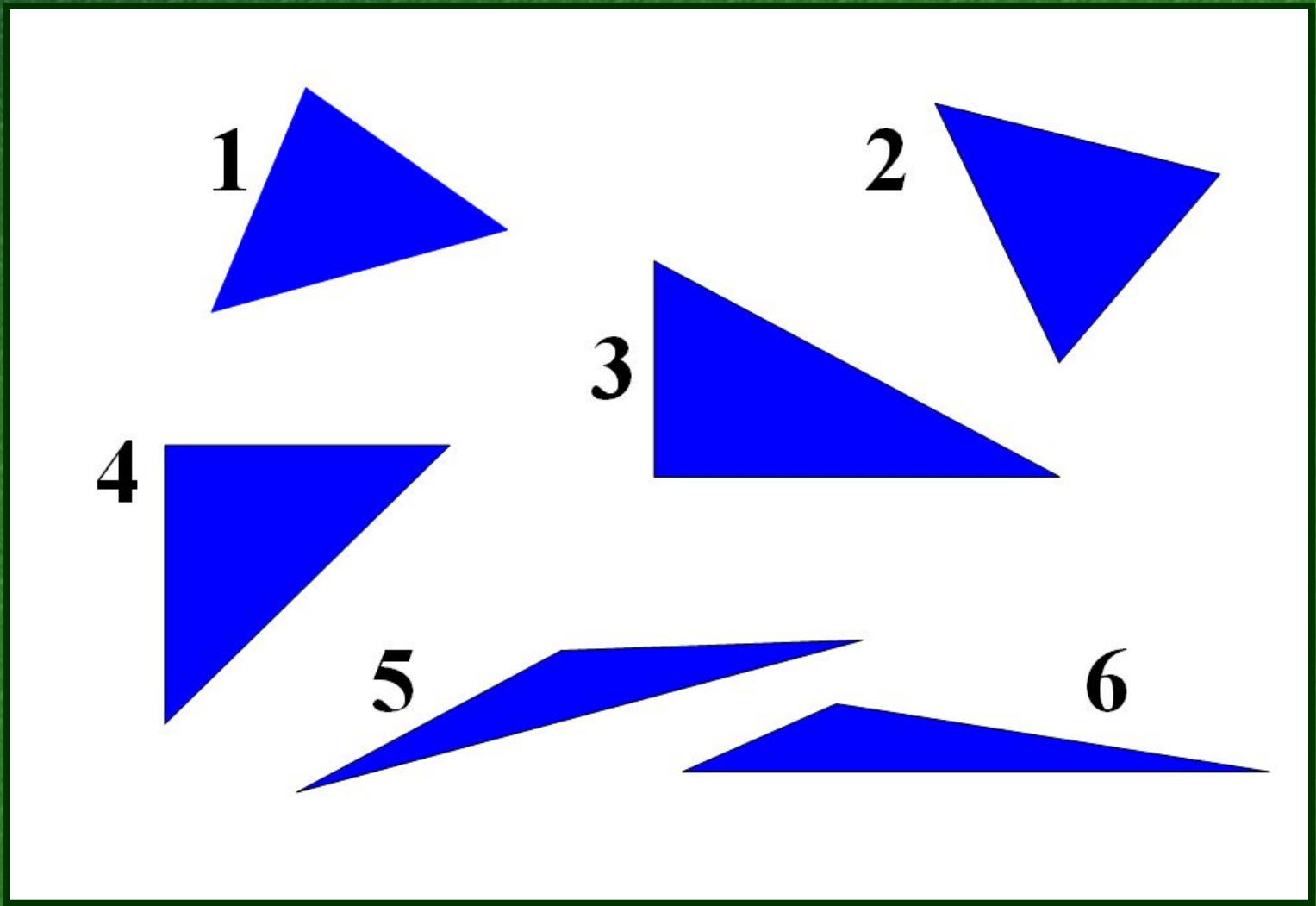

Работа в группах. Классифицировать треугольники по сторонам и углам

9. Рефлексия деятельности.

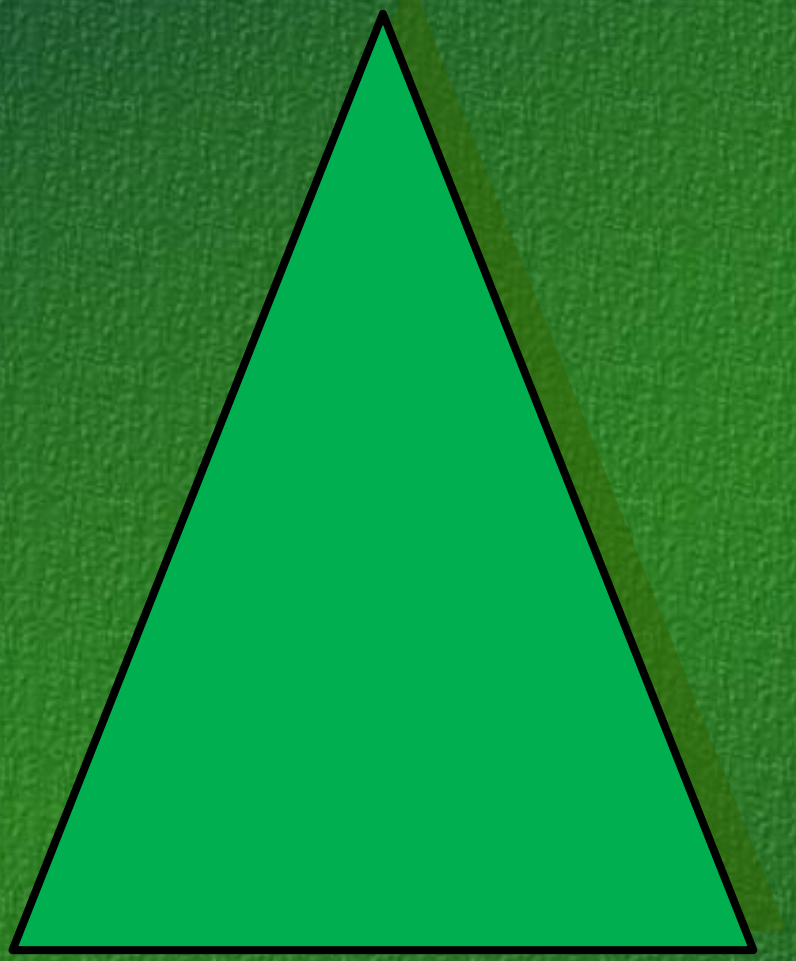

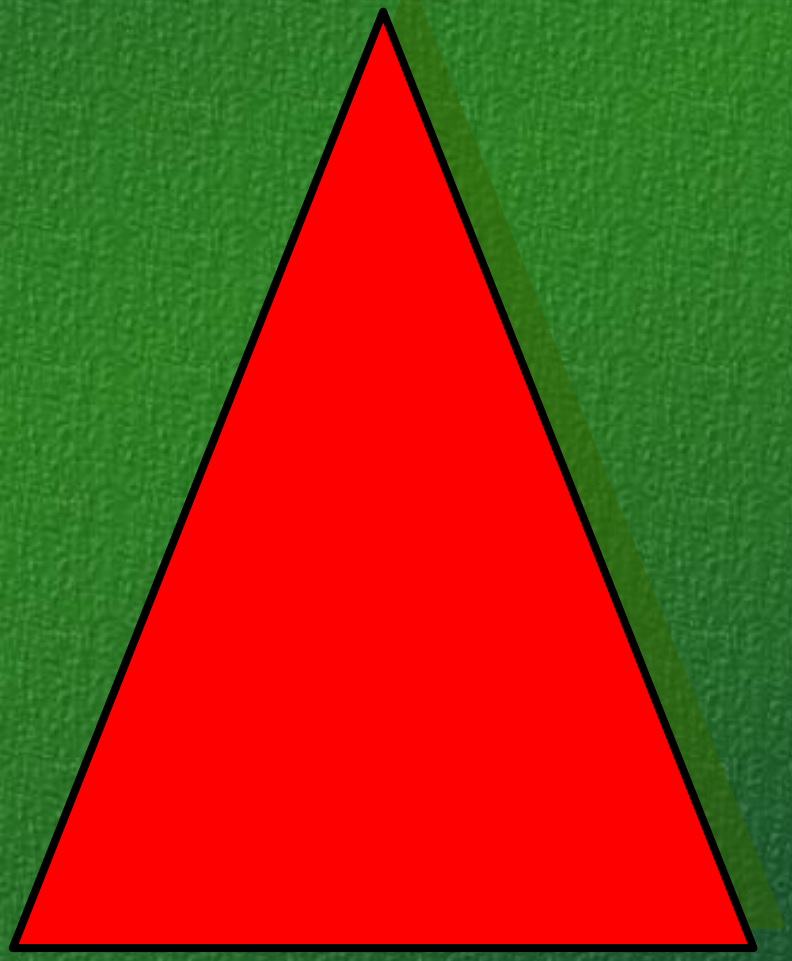

10. Домашнее задание. 1 уровень

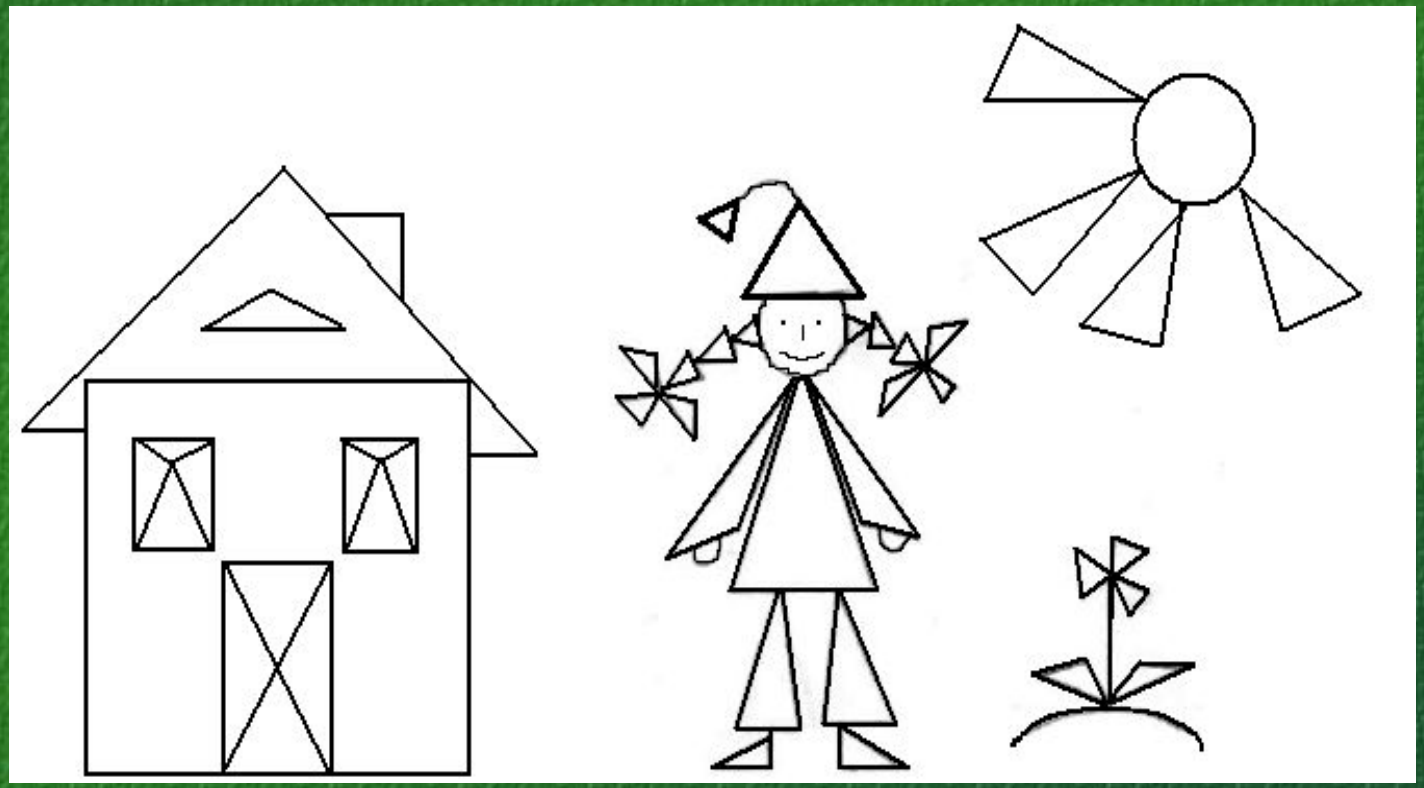

Раскрась остроугольные треугольники желтым цветом, прямоугольные треугольники – красным, а тупоугольные треугольники – зелёным цветом.

2 уровень

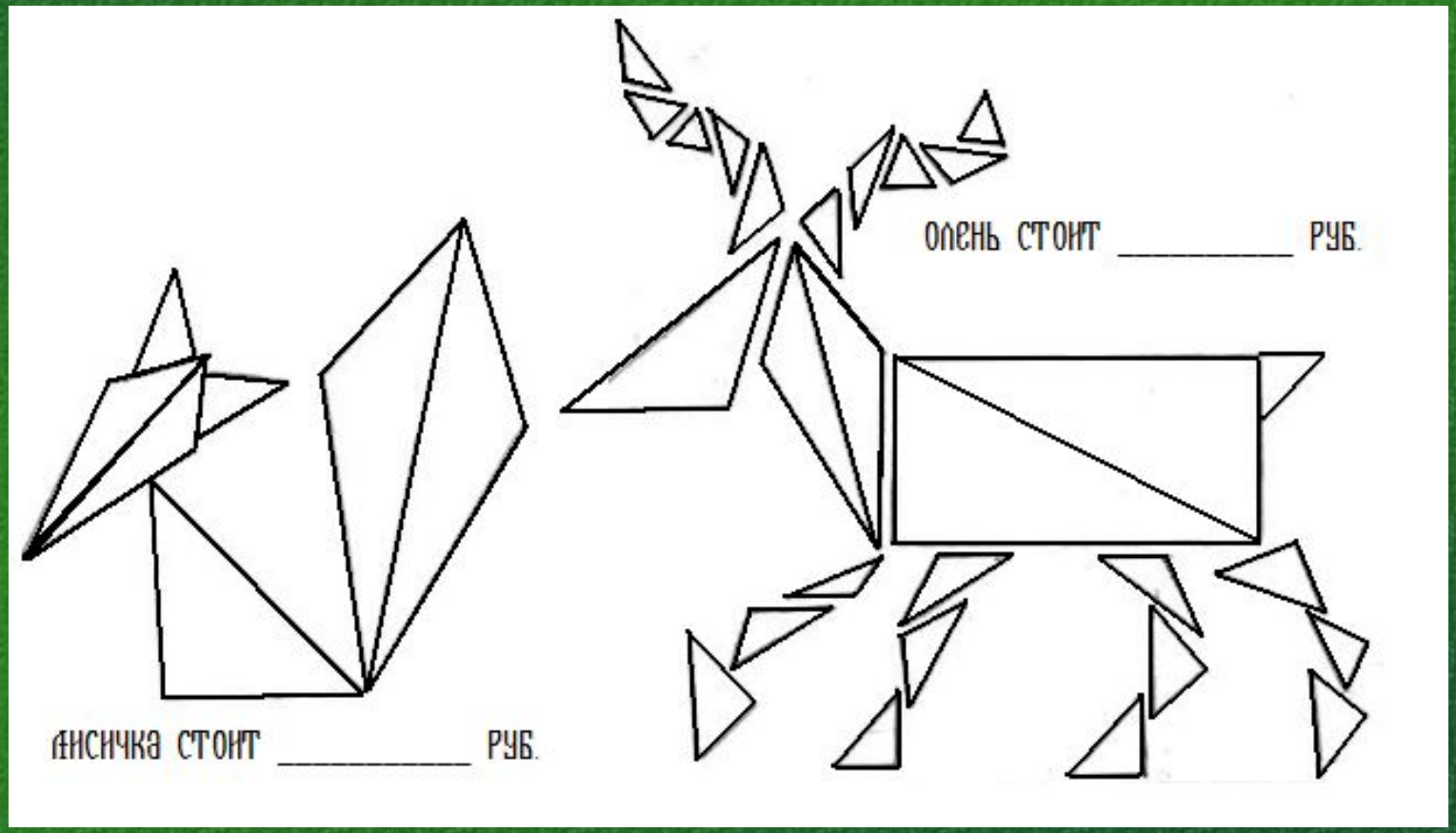

Посчитай, сколько стоят игрушки, если цена равностороннего треугольника - 2 рубля, равнобедренного треугольника - 3 рубля, а разностороннего - 4 рубля.