Урок математики в 1 классе
УМК «Перспектива», Л.Г. Петерсон
Ч.1, урок 31.

Математика

Больше, меньше

Учитель начальных классов МОБУ СОШ
№ 10 Г. Благовещенска
Юпатова Ольга Анатольевна

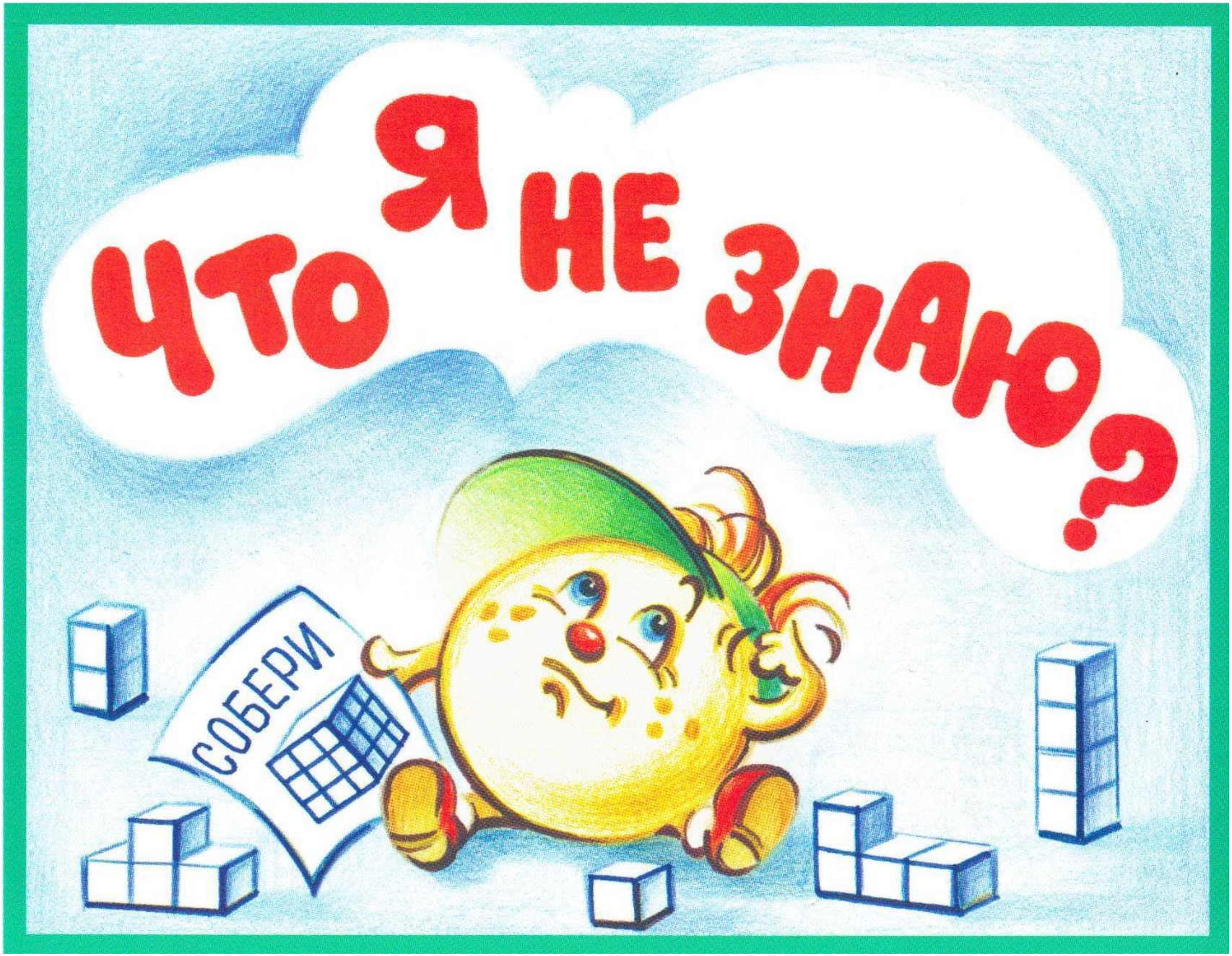
Что я не знаю?
СОБЕРИ

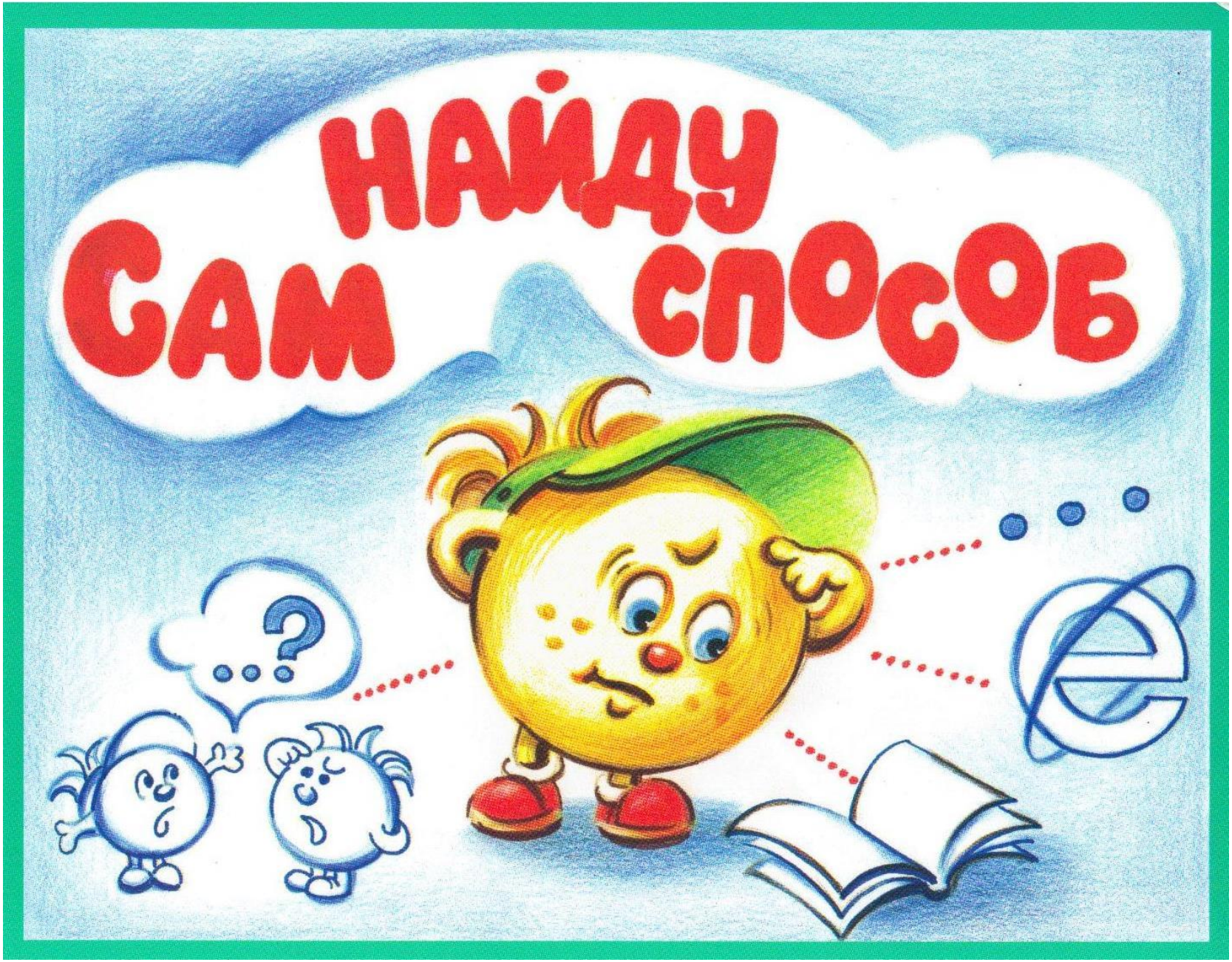
НАЙДУ
САМ СПОСОБ

1

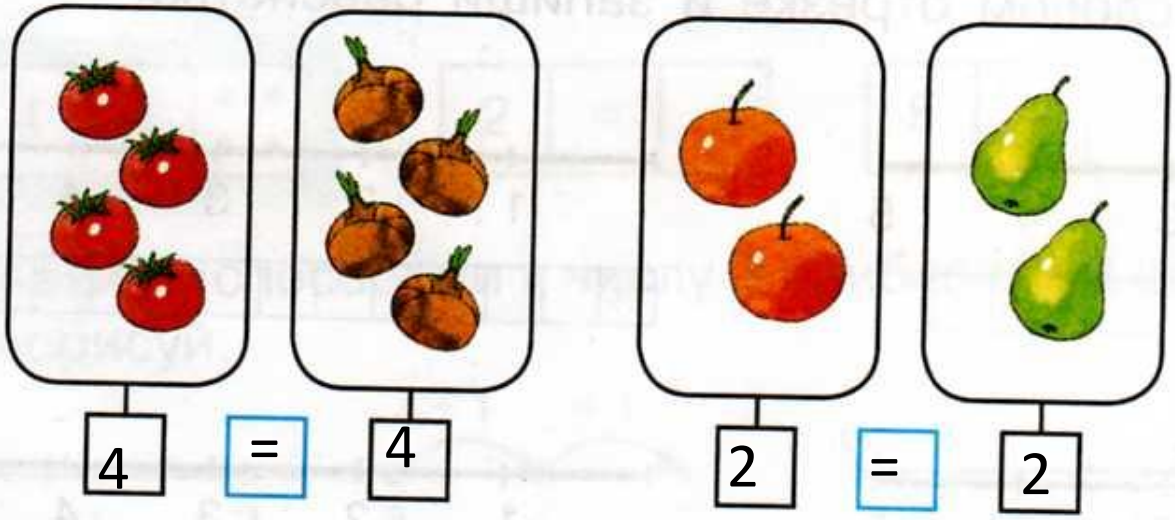

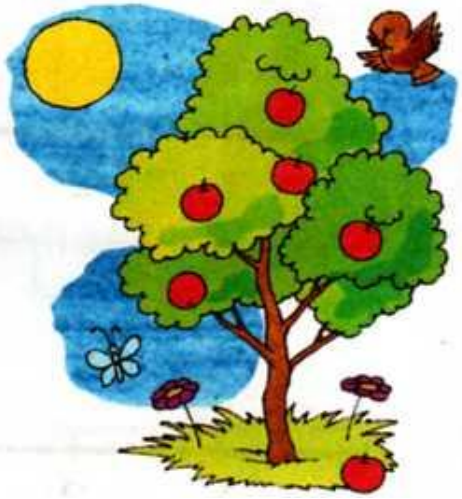

Запиши числа и сравни, используя знаки = и ≠.

2

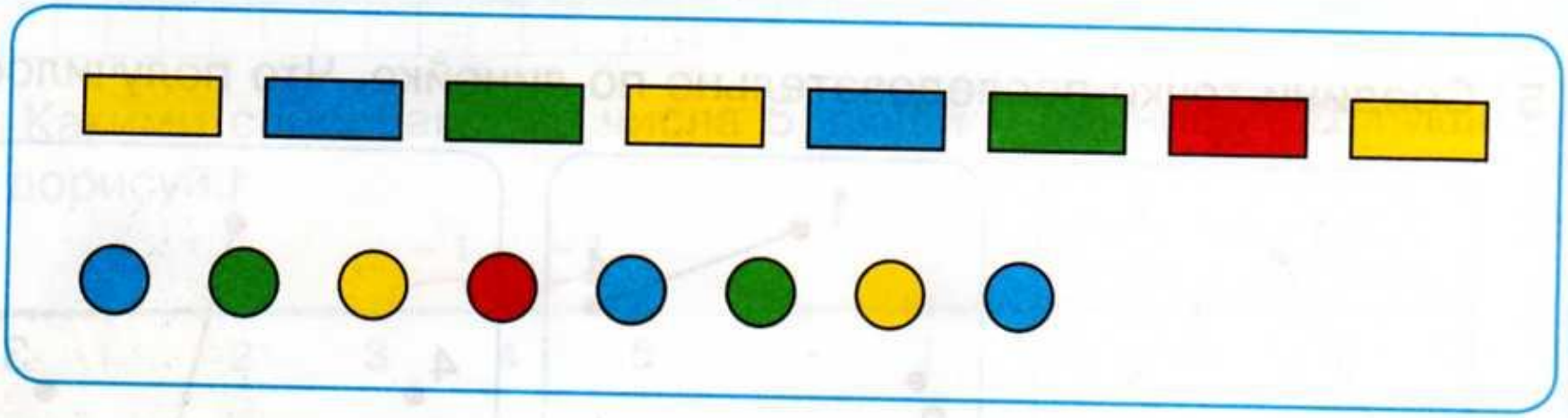

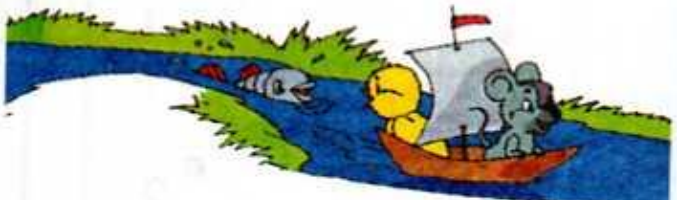

Каких фигур больше, а каких – меньше? Обоснуй свой ответ и предложи способ записи полученного вывода.

П ☐ К

К ☐ П

$>$ **БОЛЬШЕ**

$<$ **МЕНЬШЕ**

3

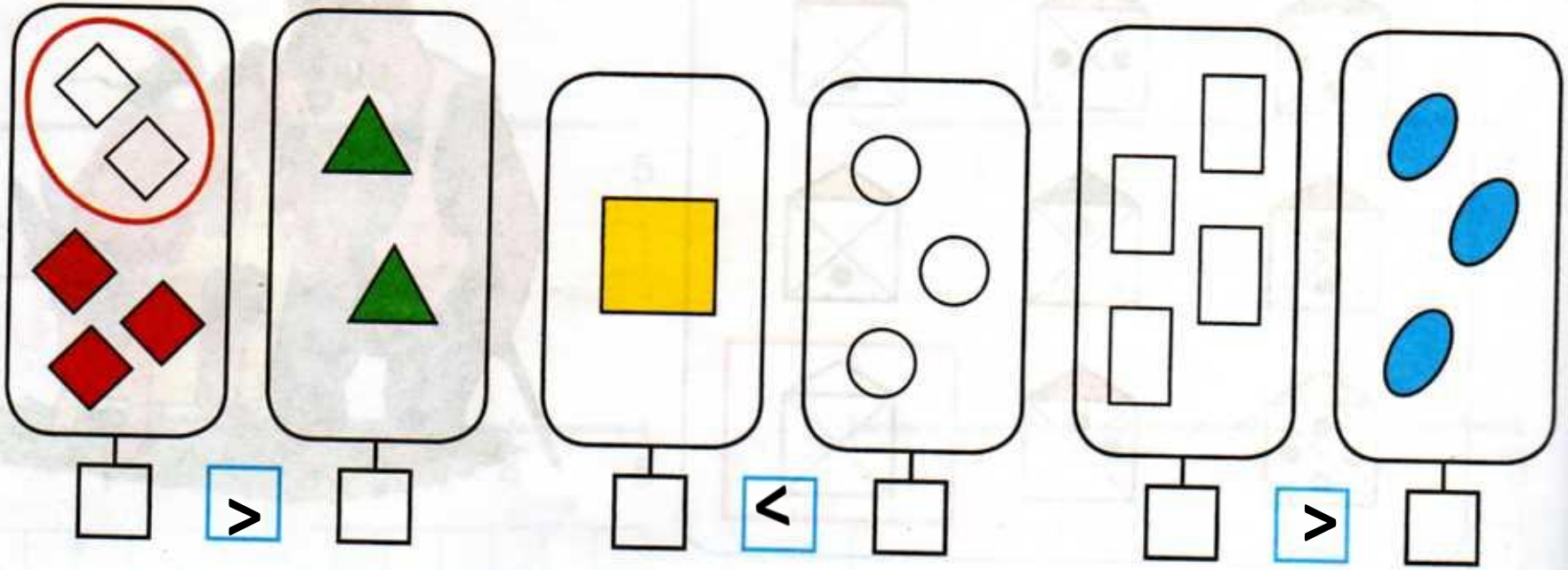

Больше или меньше? На сколько больше? На сколько меньше? Почему?

4

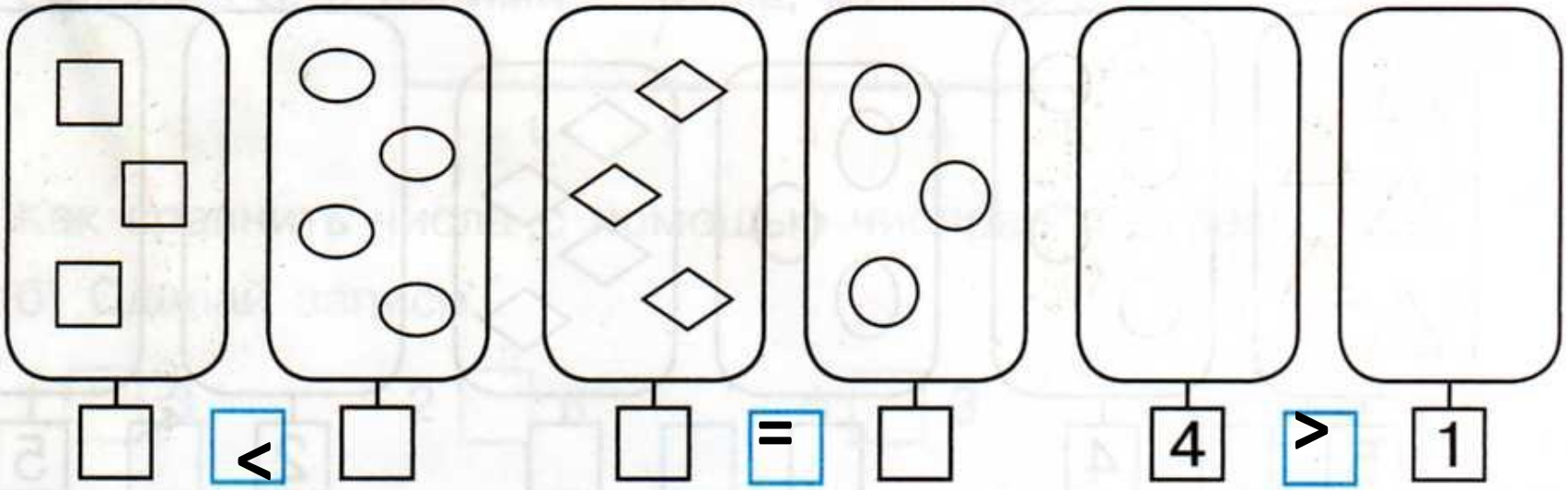

Сделай рисунки и сравни числа с помощью знаков >, <, =.

5

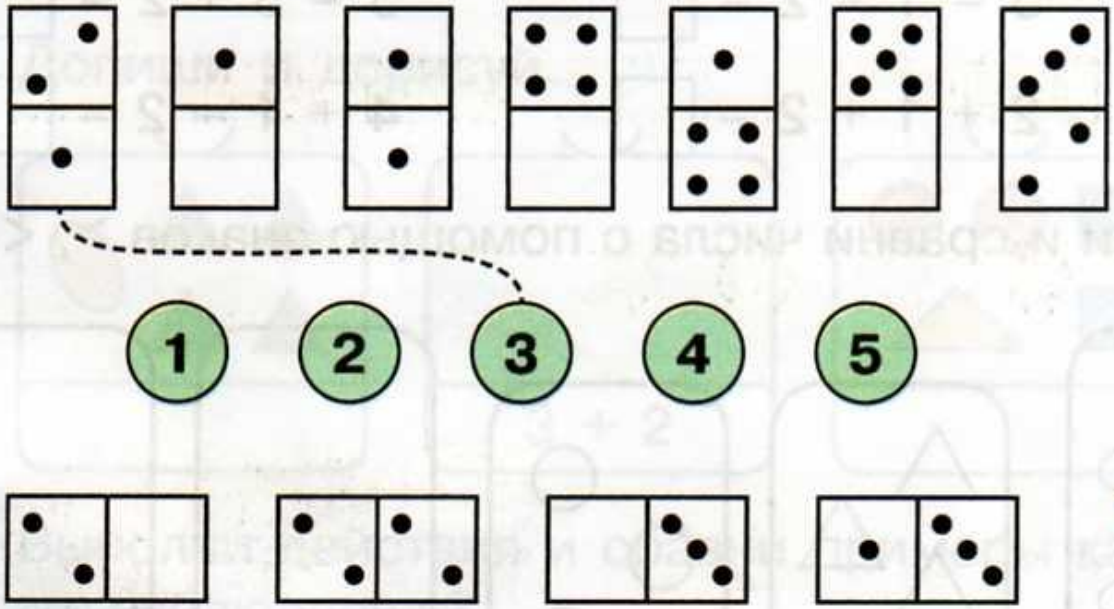

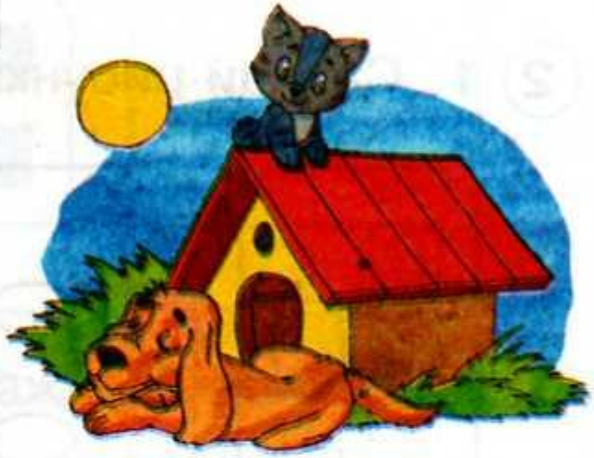

Проведи линии. На какие части можно разбить числа 2, 3, 4, 5?