Мастер - класс

« Стандарт булмаган мәсьәләләр чишү»

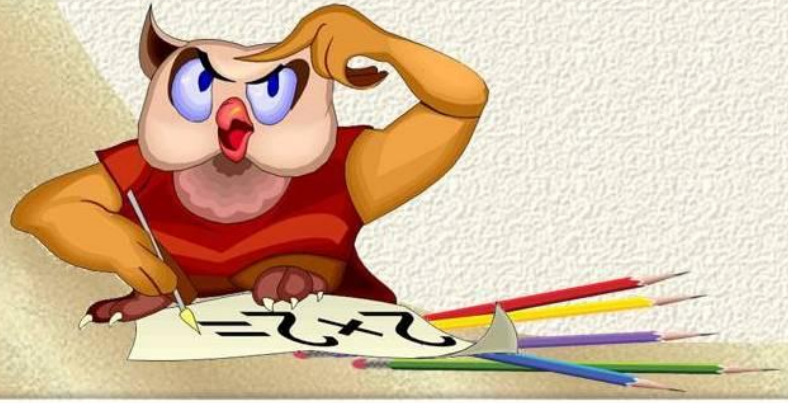

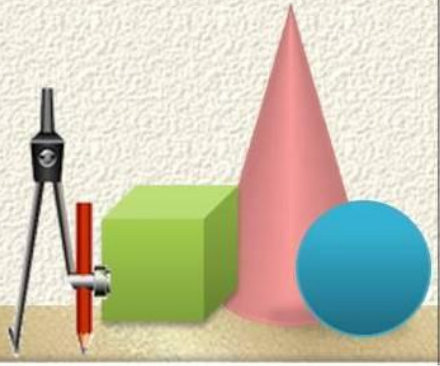

Винтик-

Шпунтик- **63 кг**

Незнайка-? кг **58 кг**

89 кг

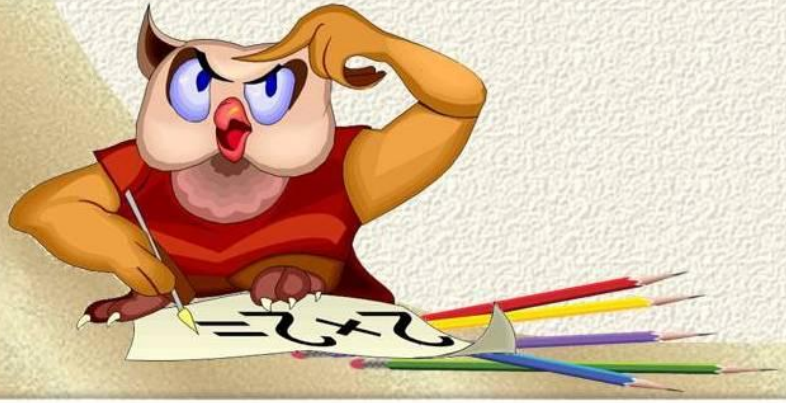

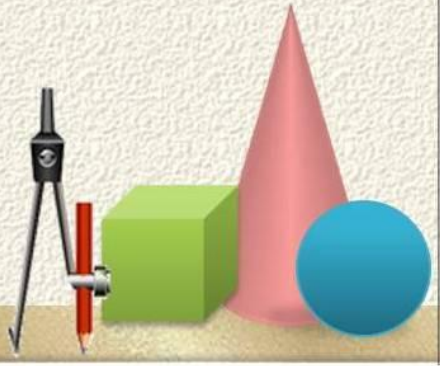

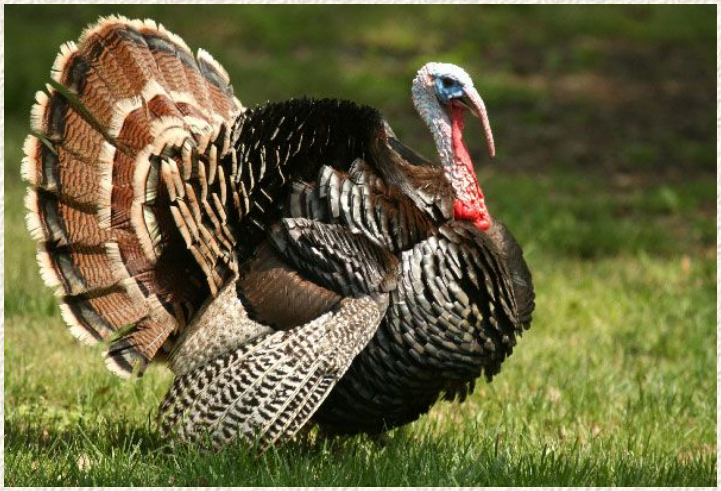

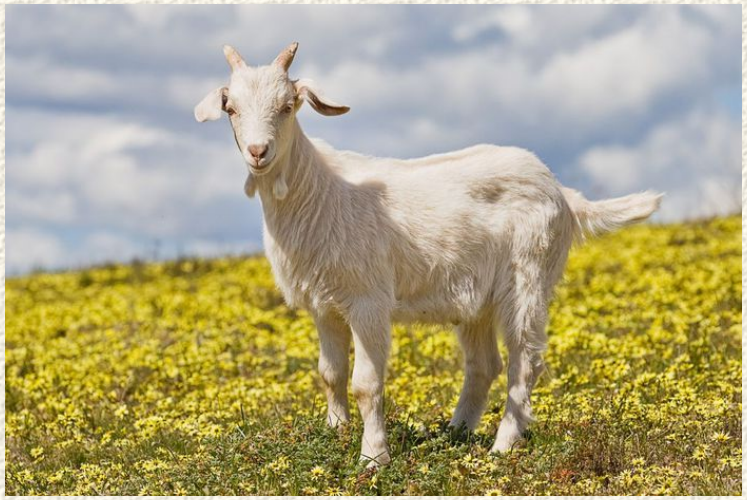

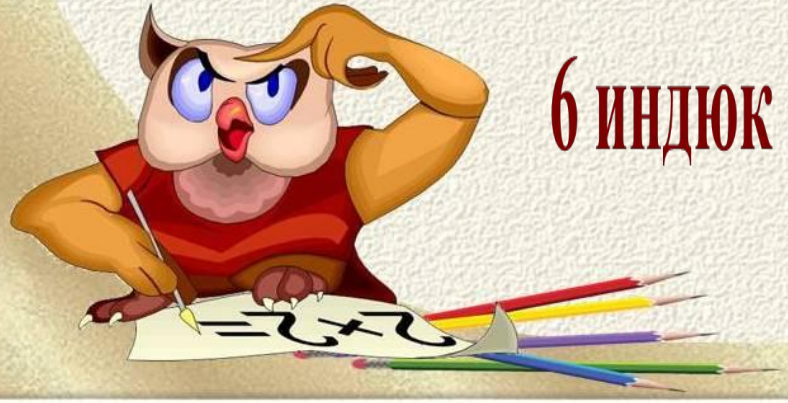

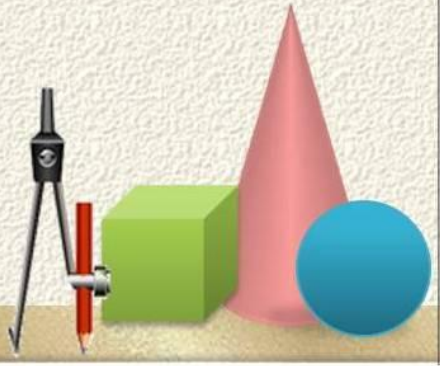

14 баш ,44 аяк

14·2= 28 аяк

44-28=16 аяк артык

16:2= 8

14-8= 6

2x+4(14-x)=44

56-2x=44

2x=16

x=8 (кәҗә)

14-8=6 (индюк)

8 кәҗә

6 индюк

5 линий и шашки

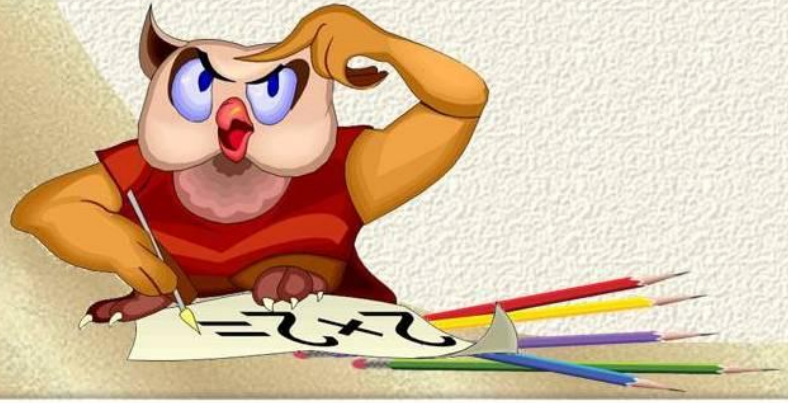

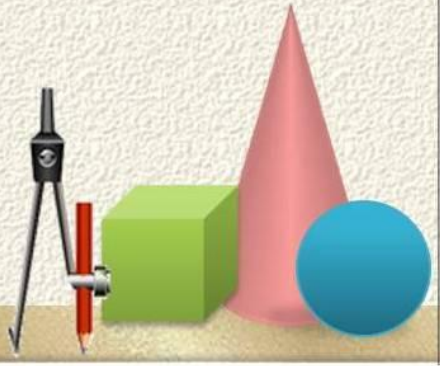

Начертите на листе бумаги 5 прямых линий и разложите на них 10 шашек так, чтобы на каждой линии лежало по 4 шашки.

5 линий и шашки

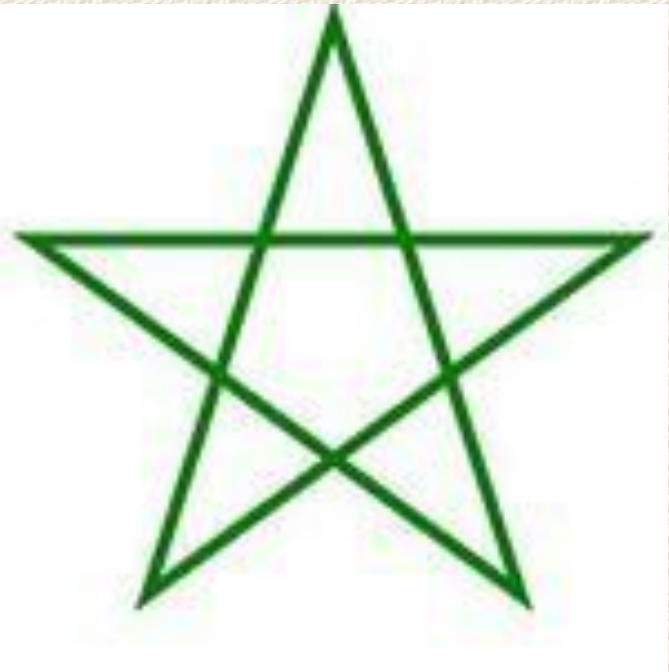

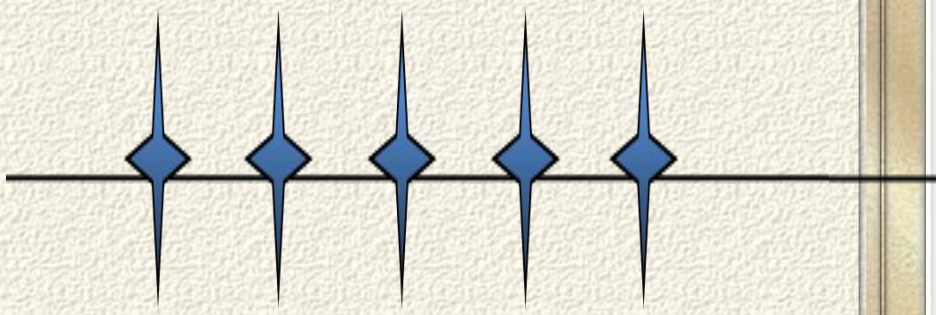

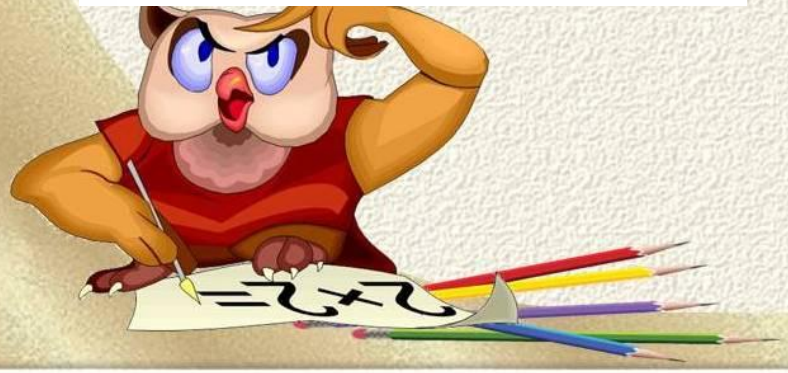

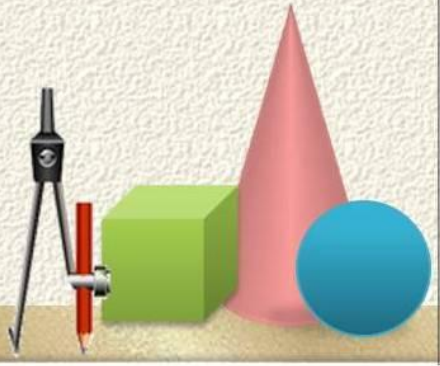

Алмаларны күчеру

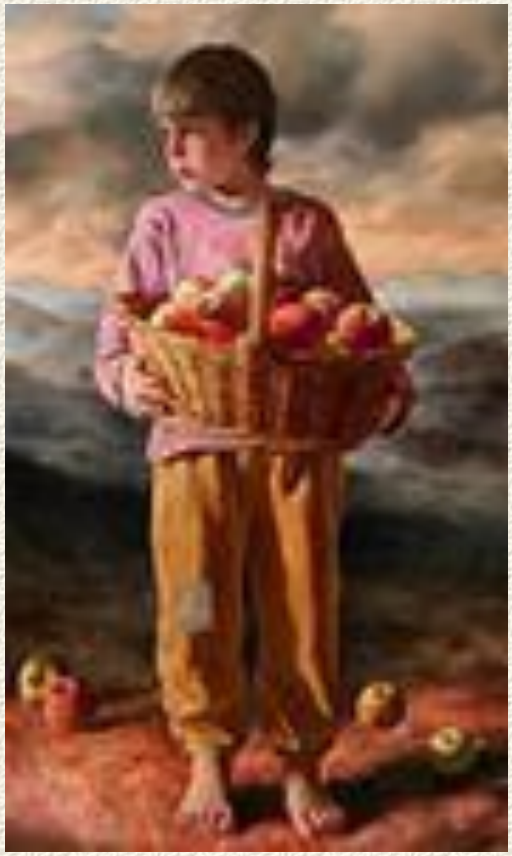

11 дән 16 кадәр

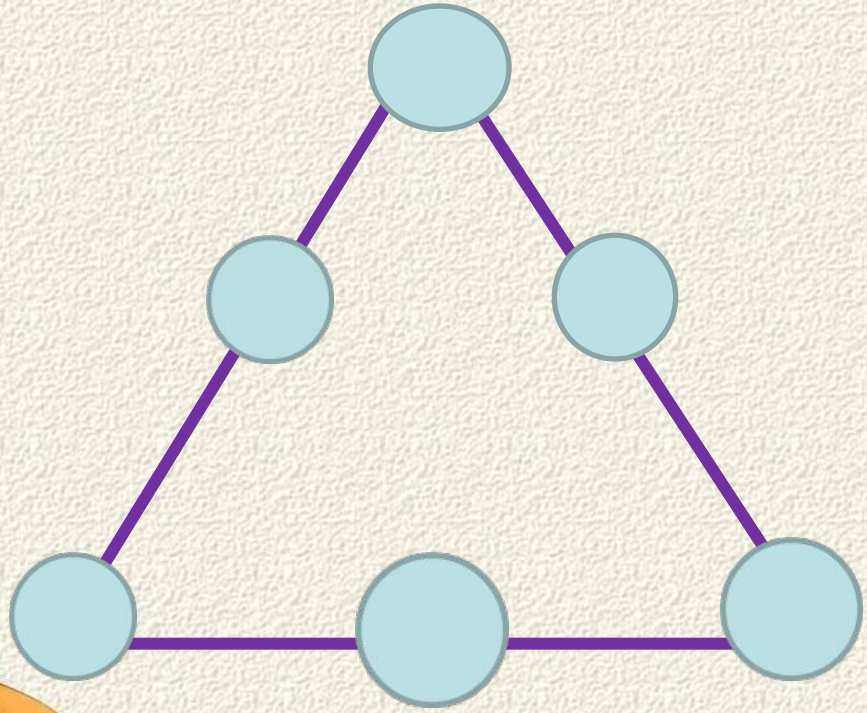

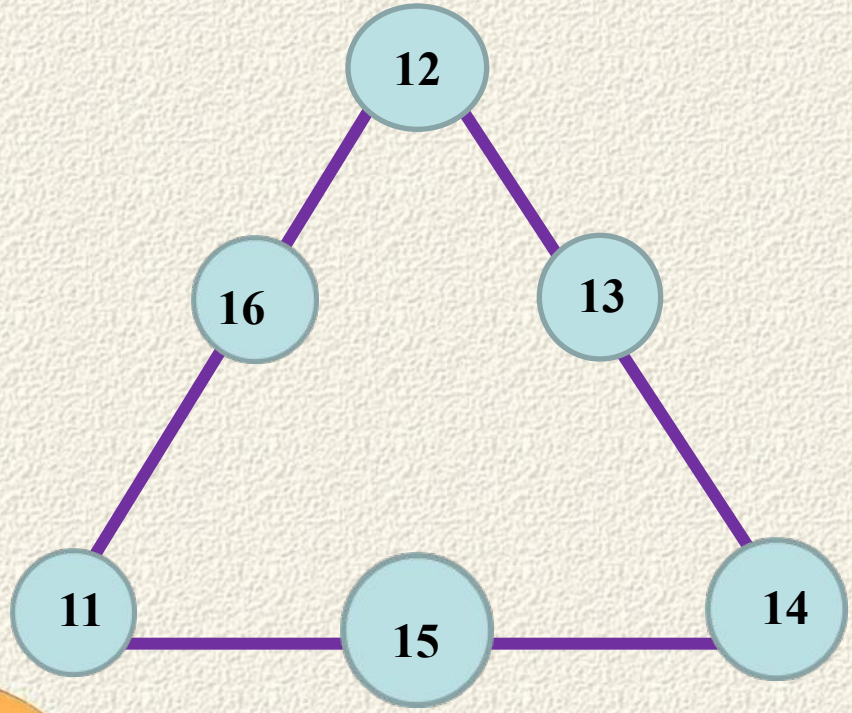
12
16
13
11
15
14

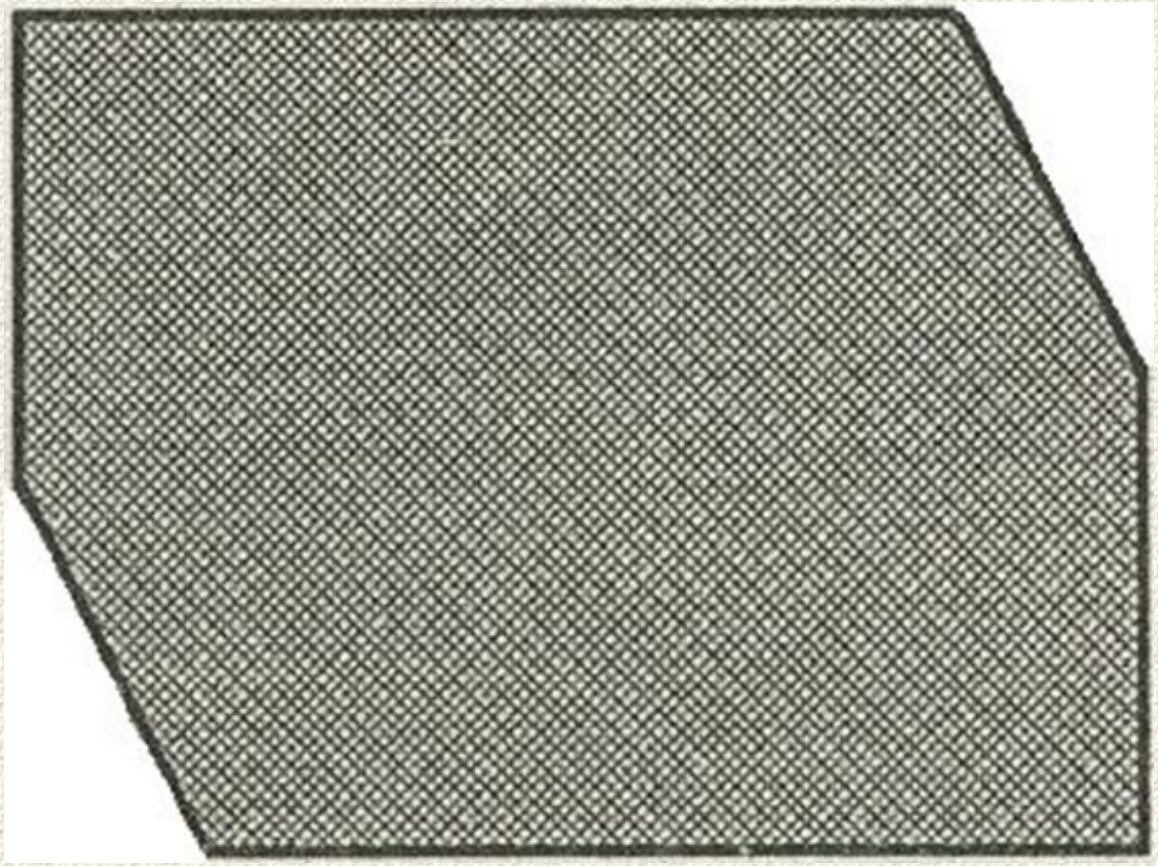

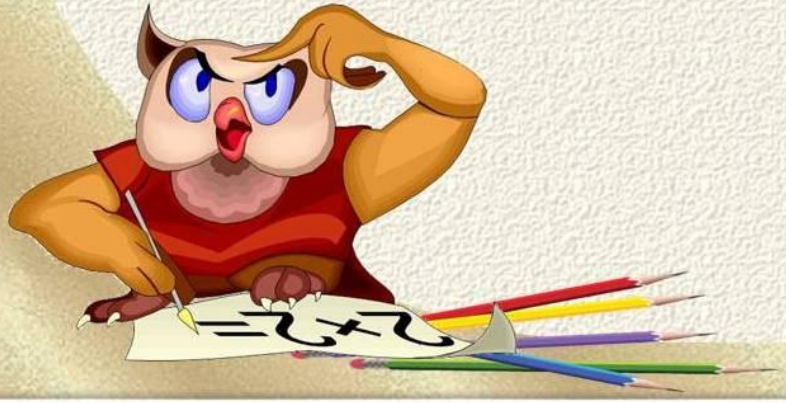
2+2=

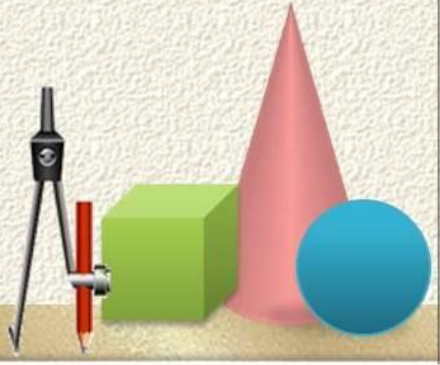

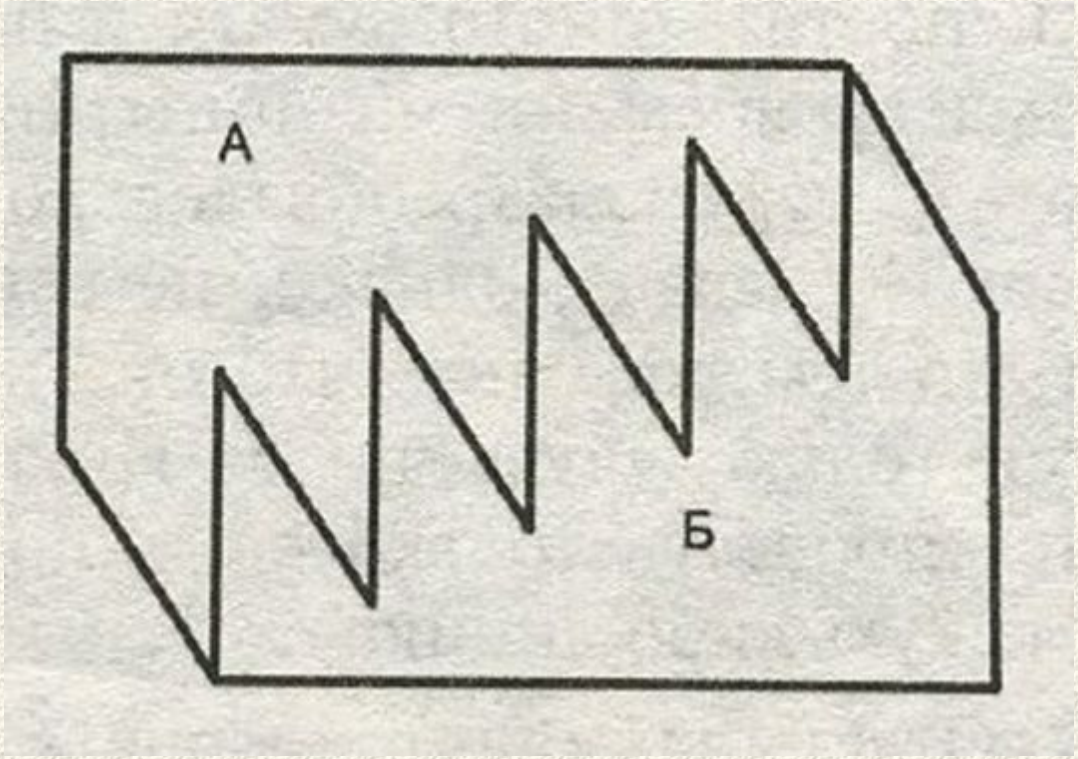
А
Б

Стандарт булмаган мәсьәләләрне чишү юллары

Арифметик

Алгебраик

График

Практик

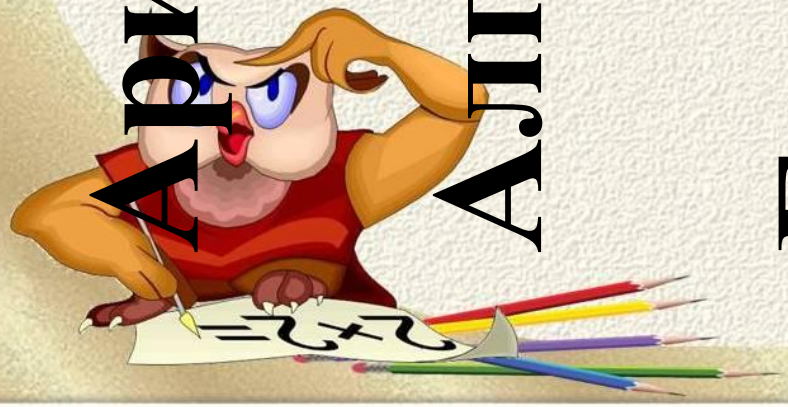

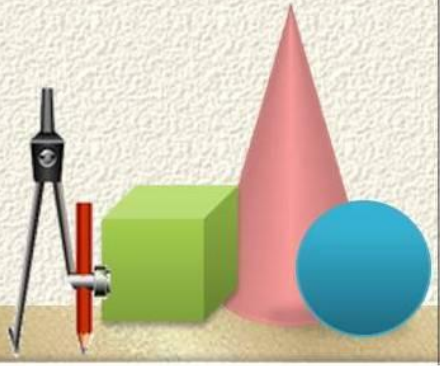