Математика *1* класс
тема: «Сравнение чисел. Решение задач на сравнение»

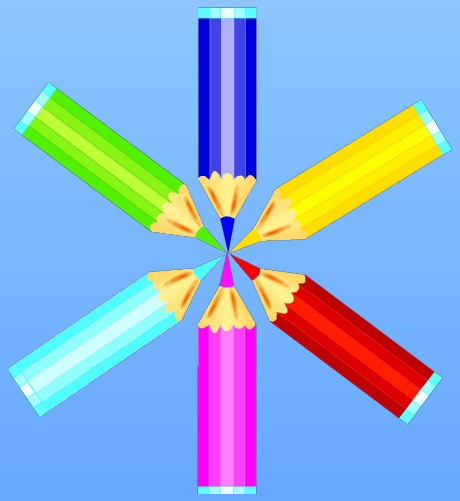

МОУ «СОШ № 11»

Колесниченко Ирина Николаевна

г. Усть-Илимск

Вставим числа

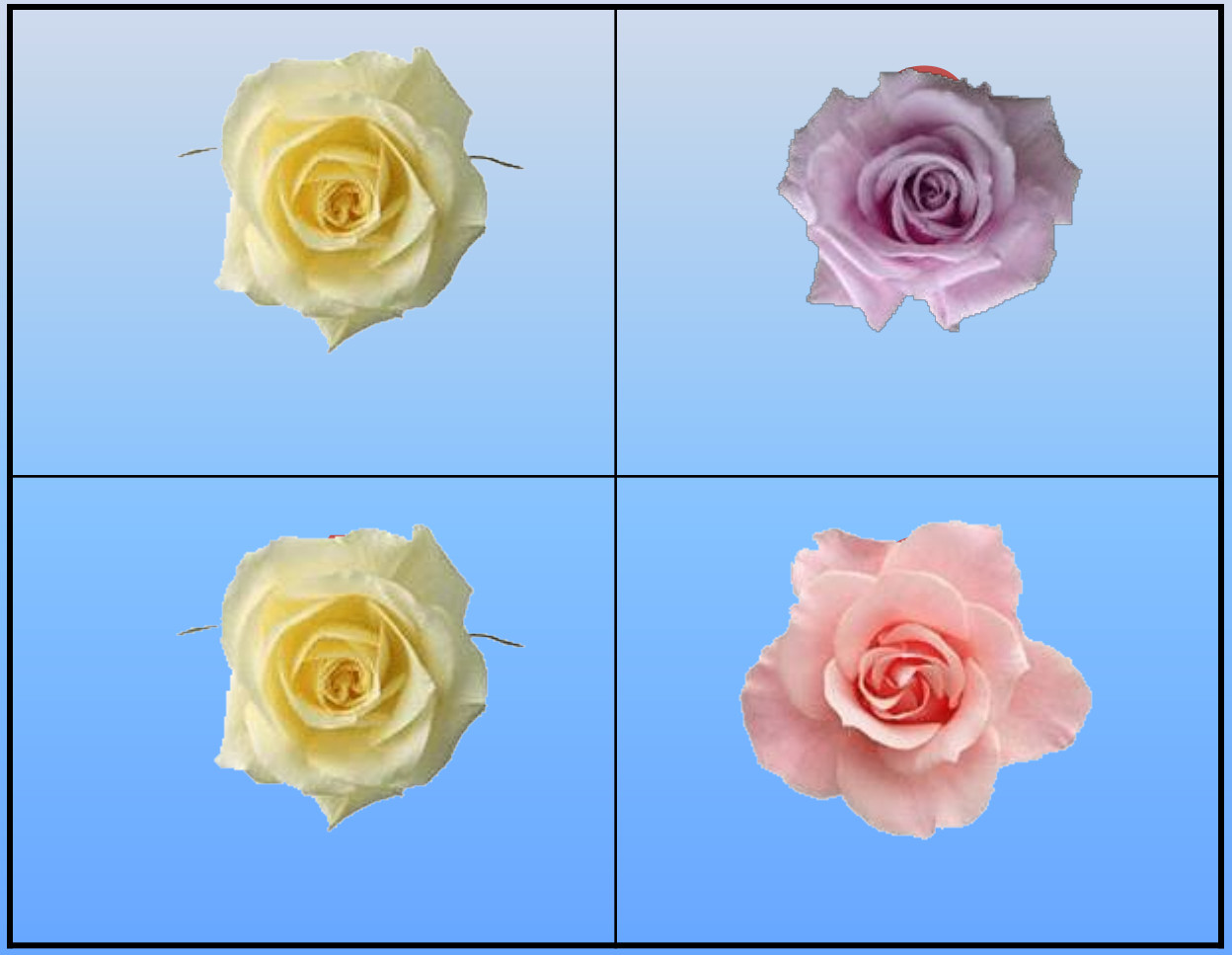

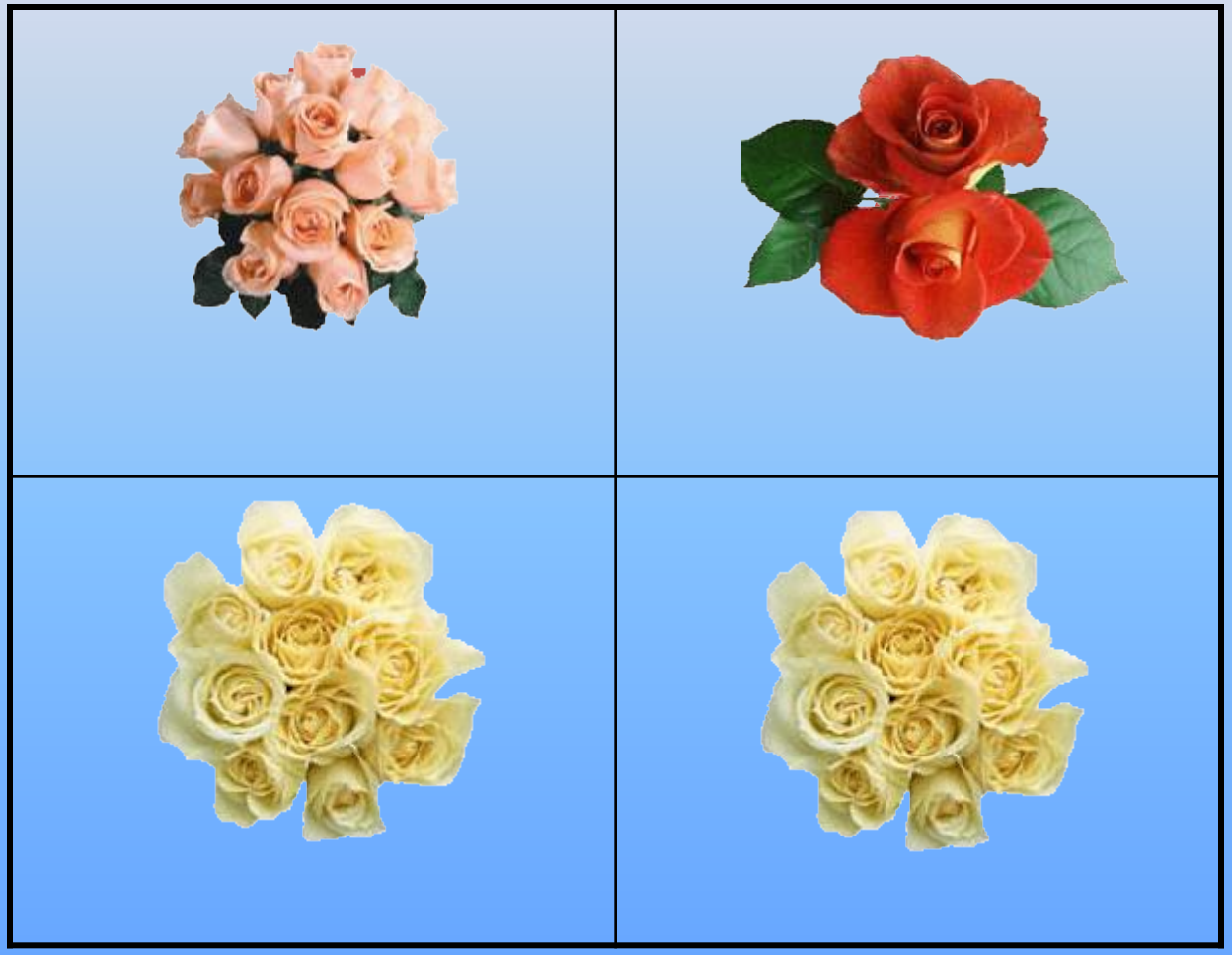

2 4 12

1 3 11

8 5

7

6

9 6

7

8

Сколько надо добавить мячей, чтобы их стало 10?

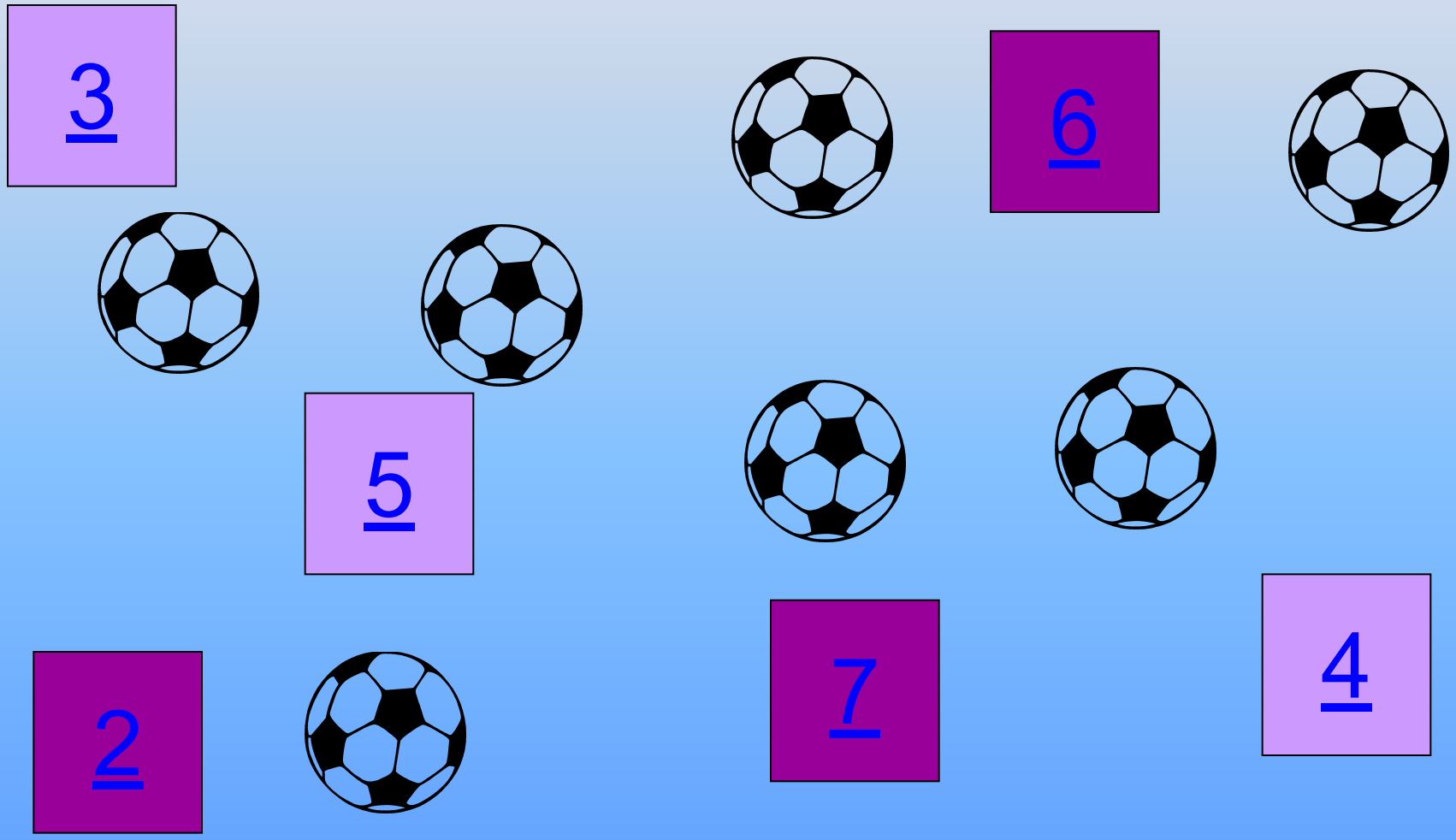

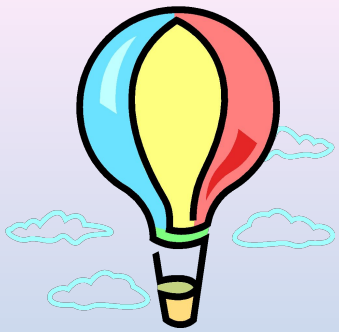

2+4

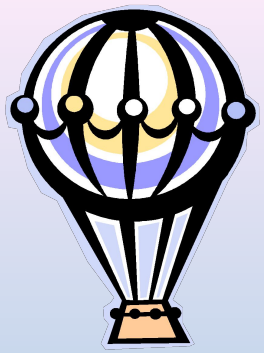

6+4

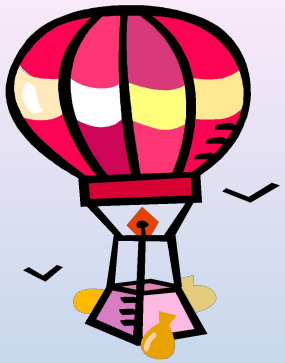

5+4

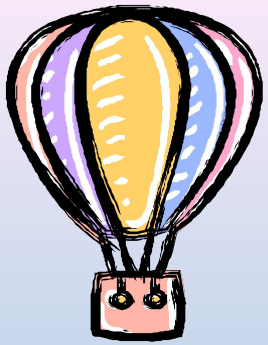

9-4

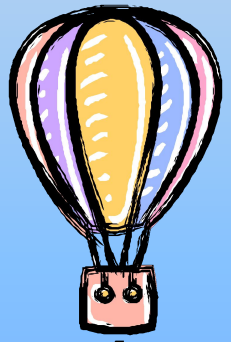

0+4

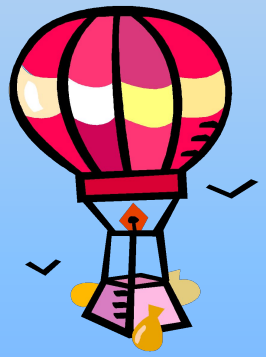

3+4

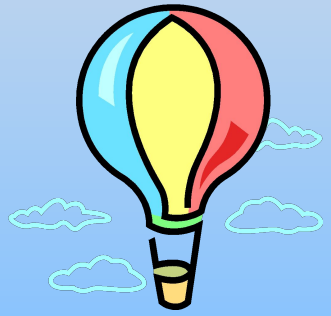

4+4

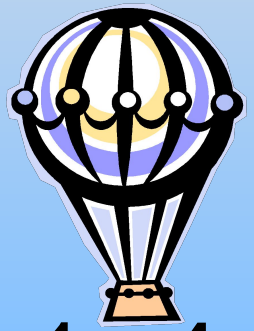

1+4

6 9 8 5 4 10 7

Сколько жуков надо нарисовать чтобы и бабочек и жуков стало поровну?

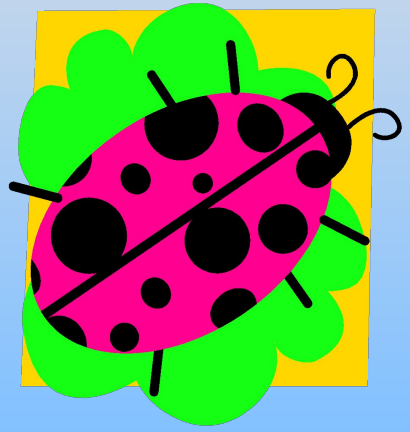

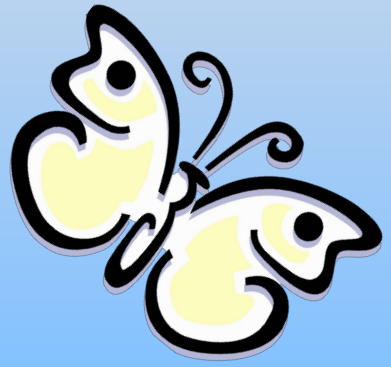

4

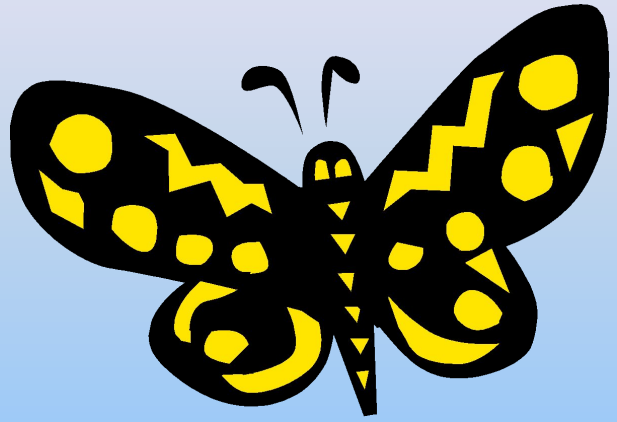

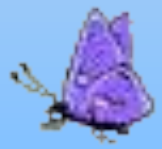

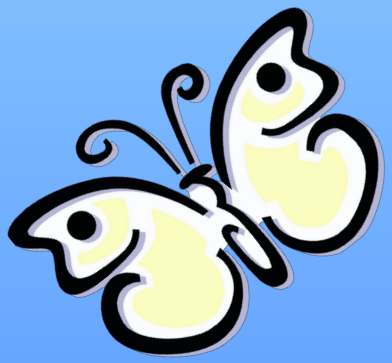

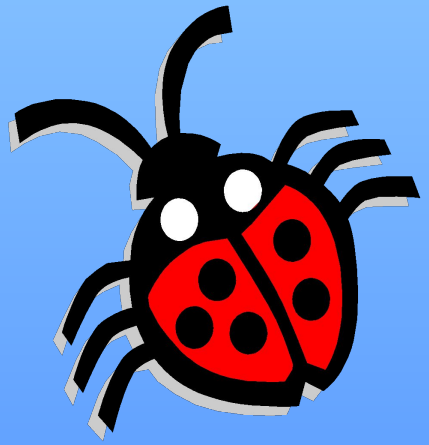

2

1

6

Две птицы сидели на ветке. Еще две прилетело, а две улетело. Сколько птиц стало?

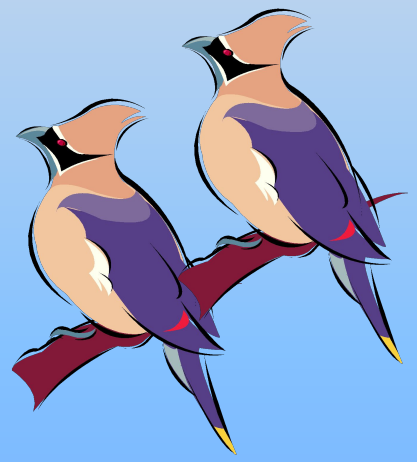

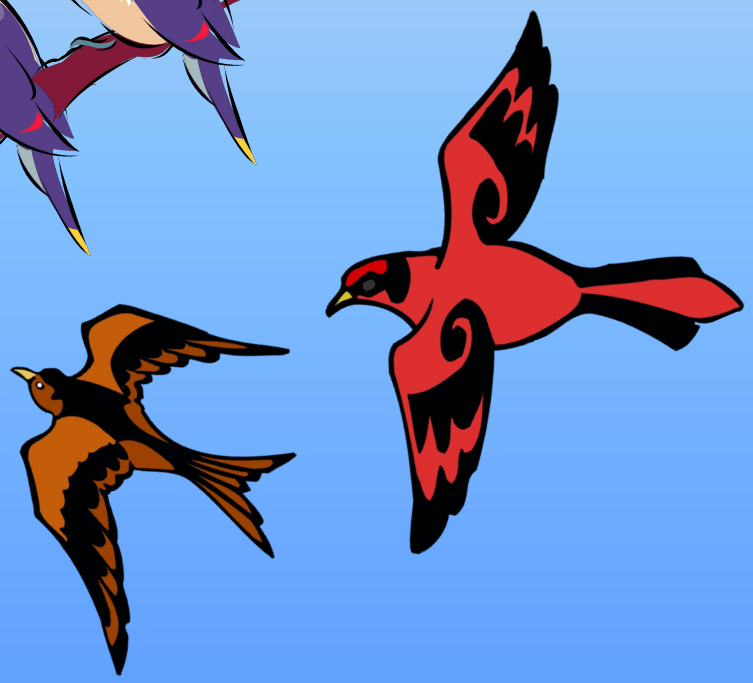

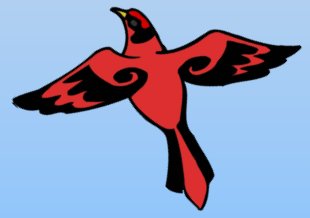

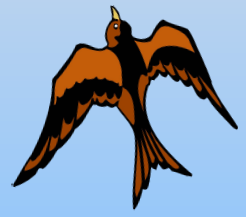

0

4

2

6

У клоуна в руках столько предметов, сколько лапок у кота и курочки вместе. Сколько предметов в руках у клоуна?

8

4

2

0

6

10

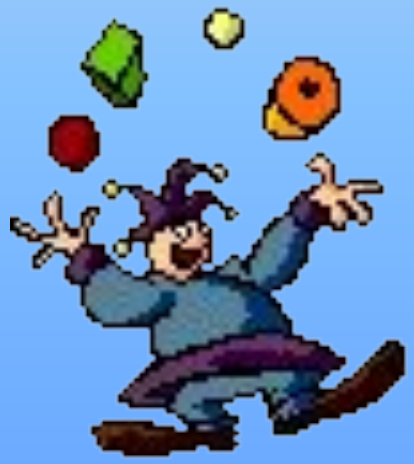

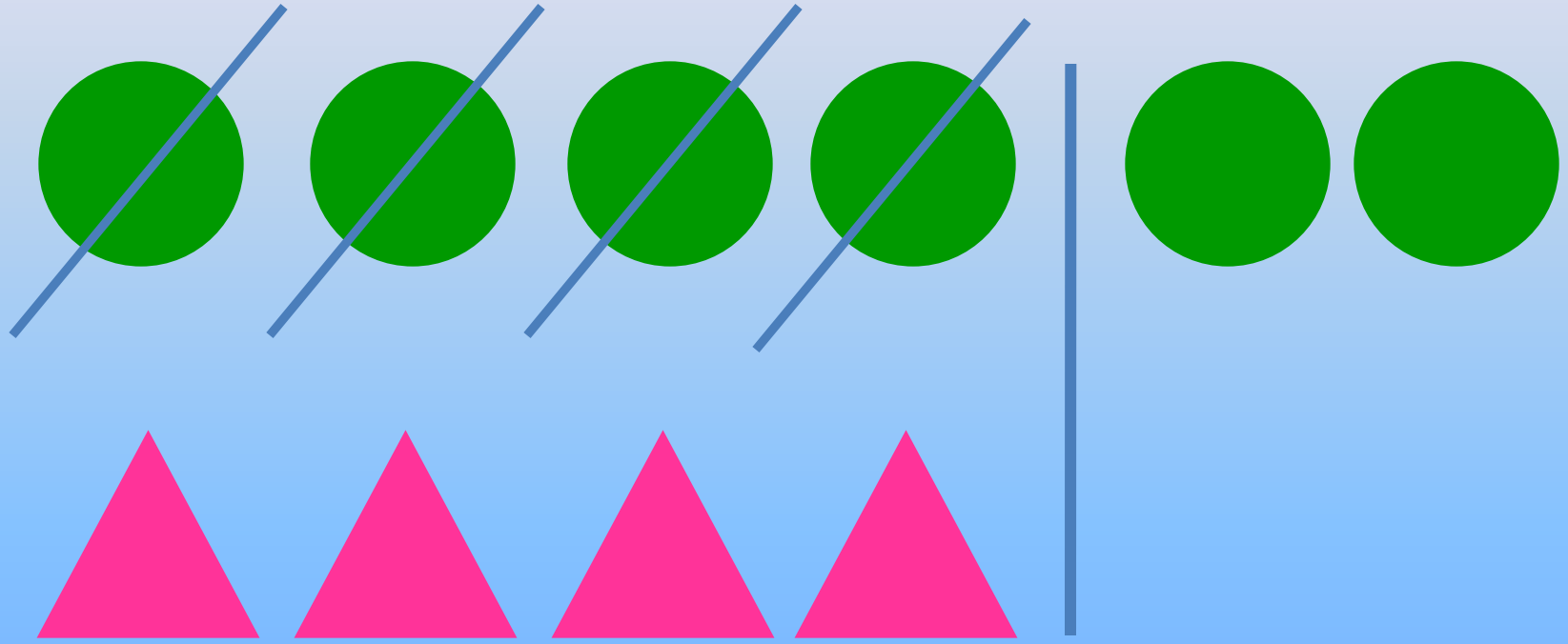

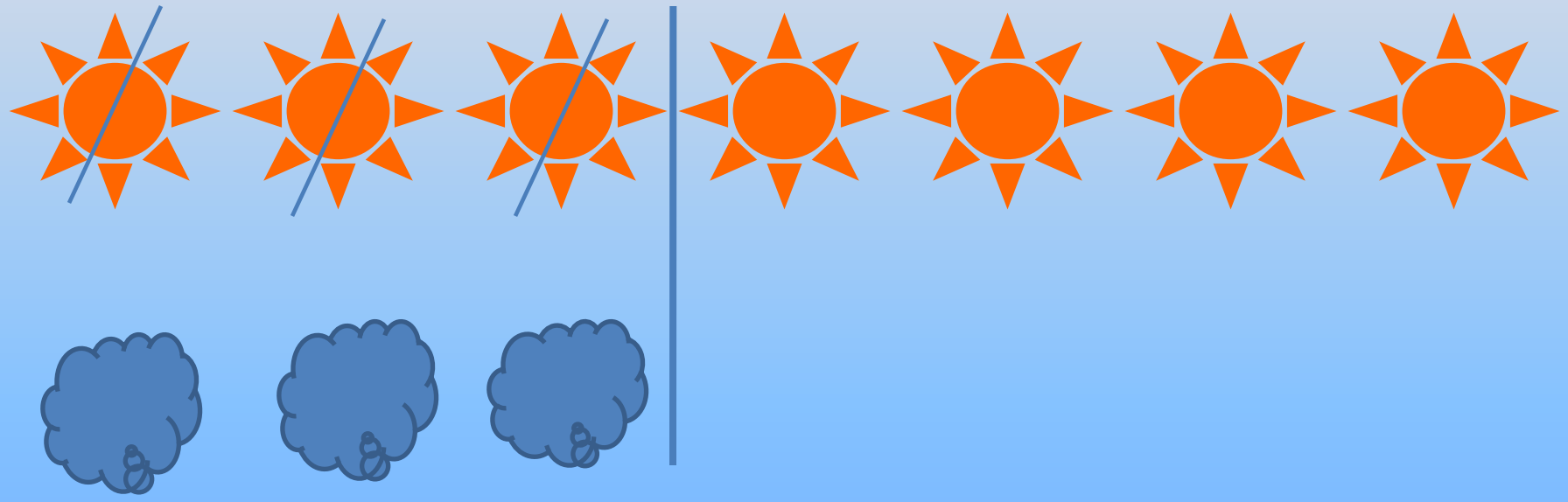

молодец!

ПОПРОБУЙ ЕЩЕ РАЗ

10–3	8–2	9–2–3	7+2+1
10–4	8–1	9–3–4	7+2–1