Тема урока:

Четырёхугольники

Урок геометрии в 8 классе

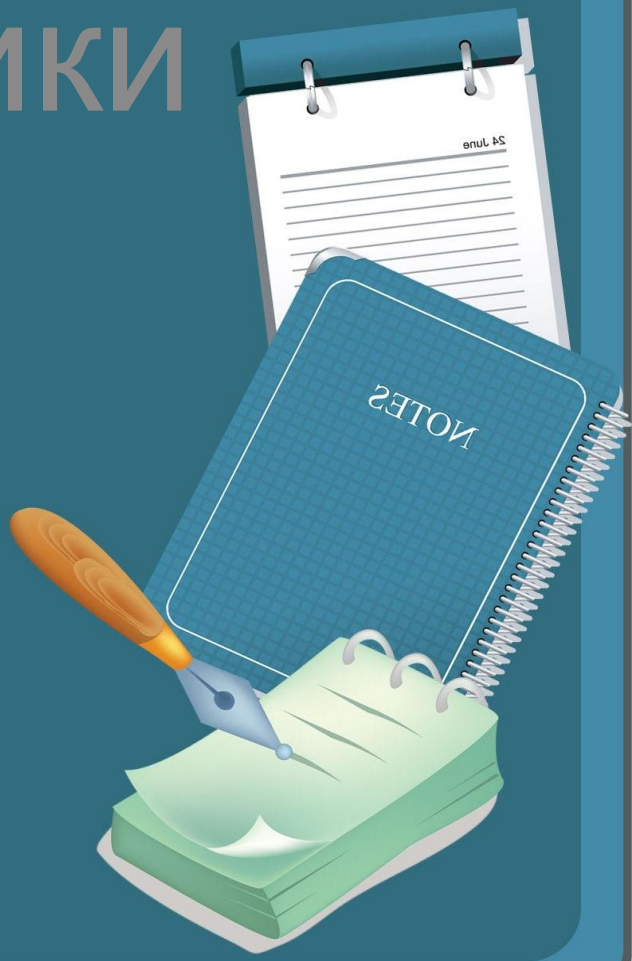

Четырёхугольники

Выпуклые

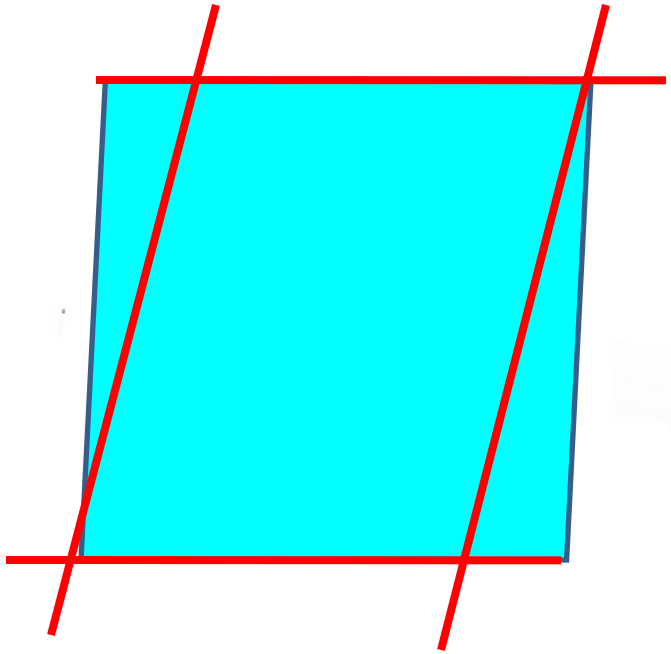

Невыпуклые

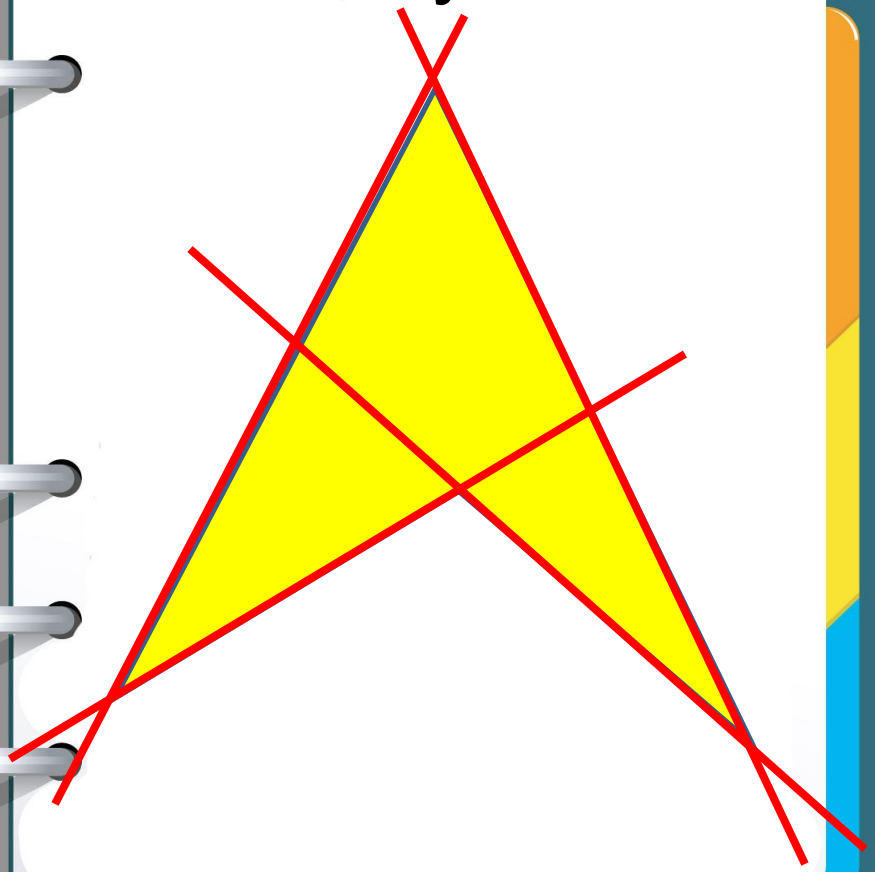

Выпуклые четырёхугольники

- Параллелограмм
- Прямоугольник
- Ромб
- Квадрат
- Трапеция
- Другие

Параллелограмм

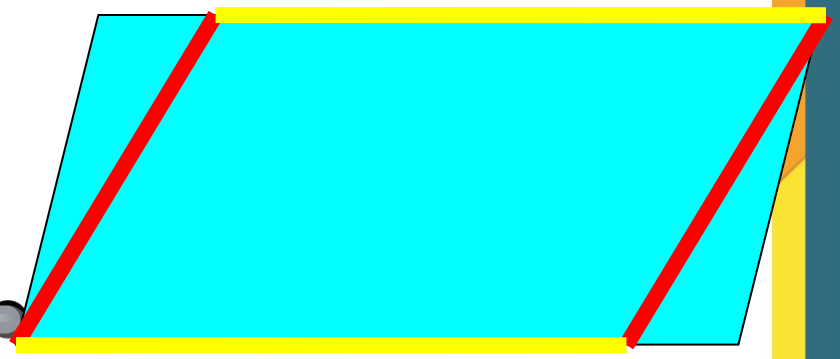

- это четырёхугольник, у которого противоположные стороны параллельны.

Прямоугольник

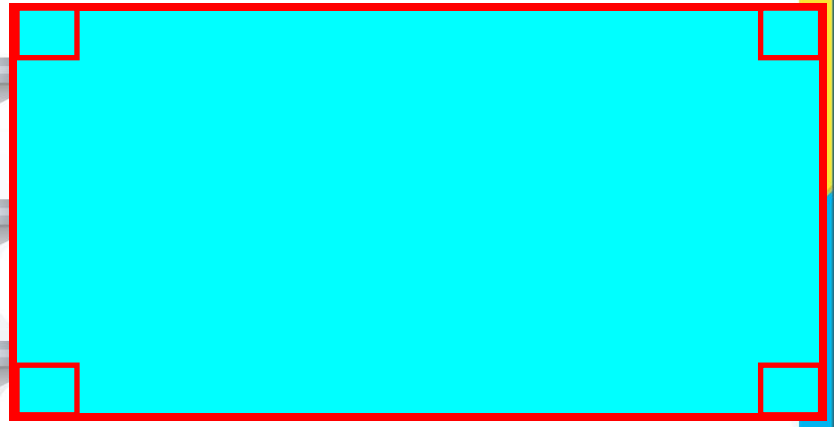

- это параллелограмм, у которого все углы прямые.

Ромб

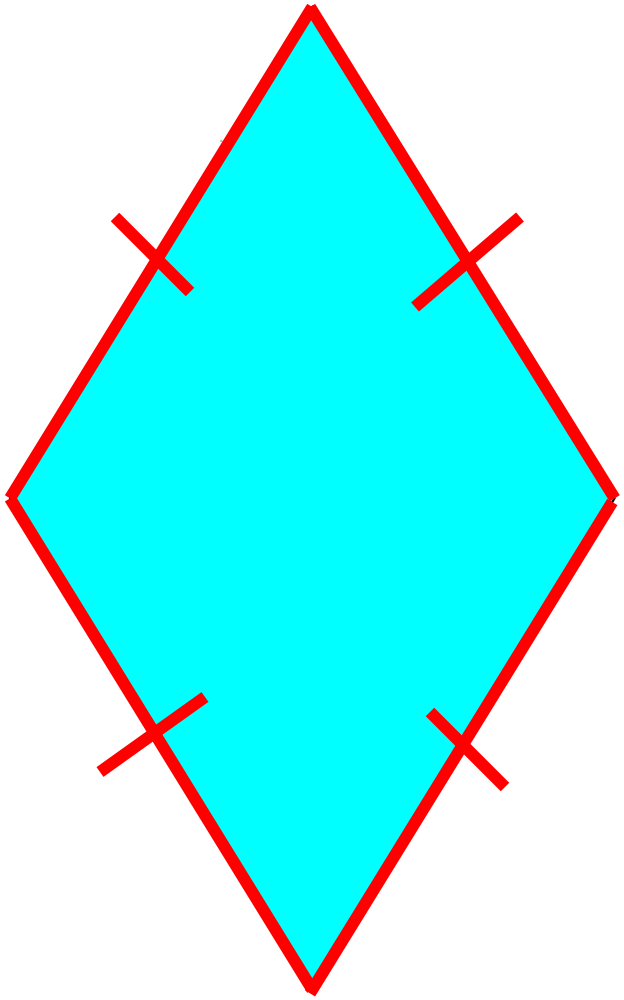

- это параллелограмм,

у которого все стороны

равны.

Квадрат

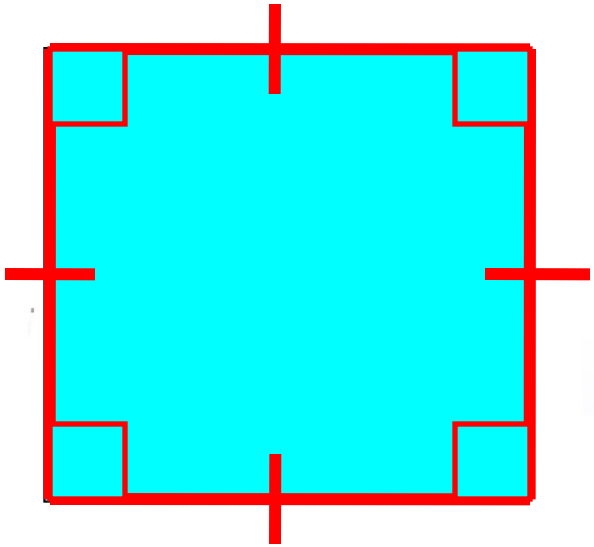

- это прямоугольник, у которого все стороны равны;
- это ромб, у которого все углы прямые.

Трапеция

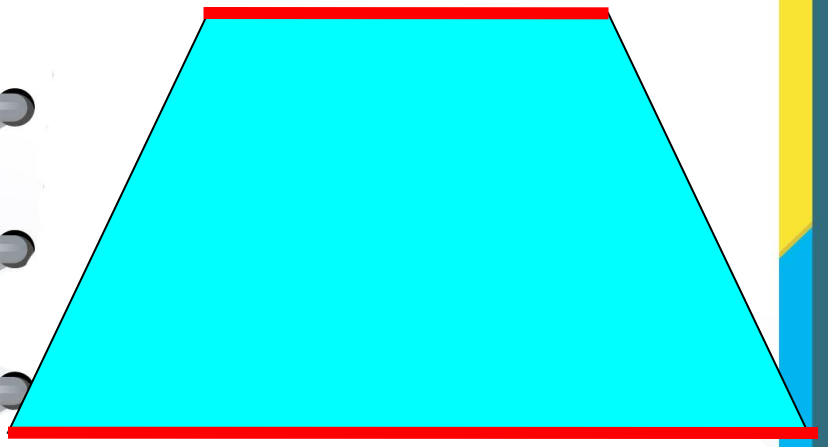

- это четырёхугольник, у которого только две противолежащие стороны параллельны.

Виды трапеций

- *Равнобедренная*

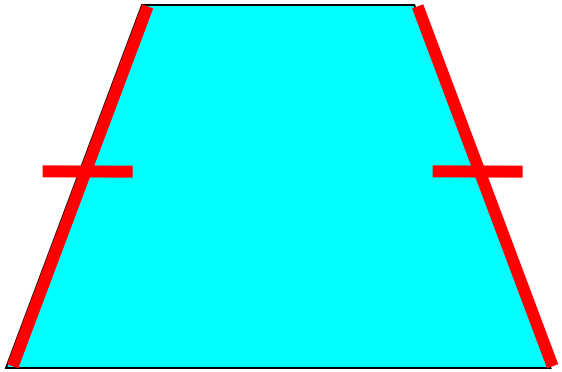

- *Прямоугольная*

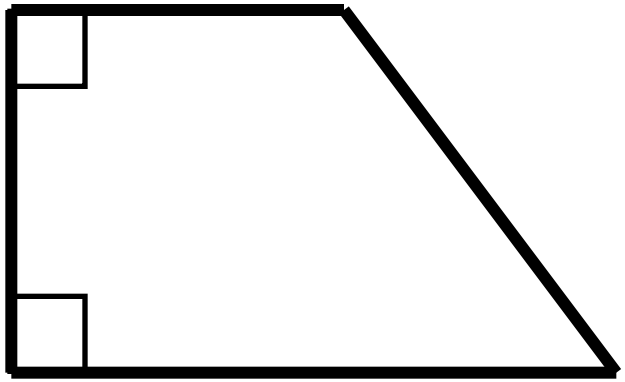

- Другие

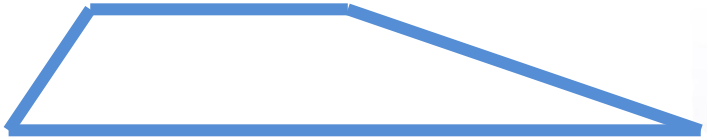

Другие четырёхугольники

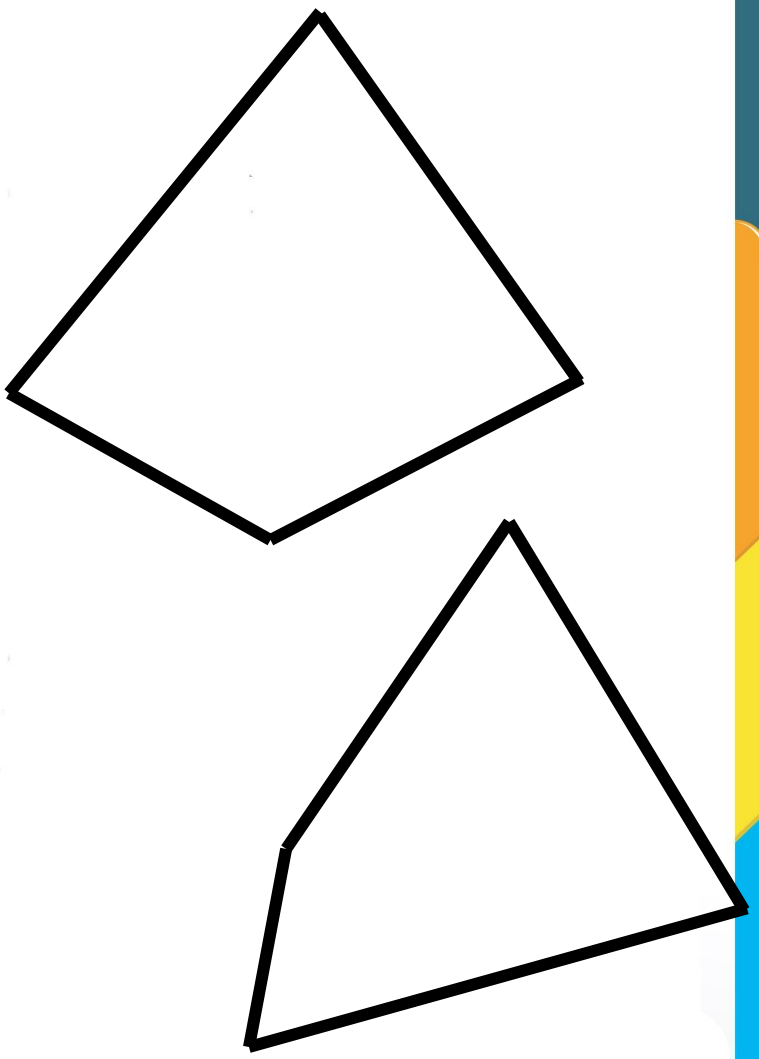

– это те четырёхугольники, которые не относятся ни к одному из перечисленных видов.

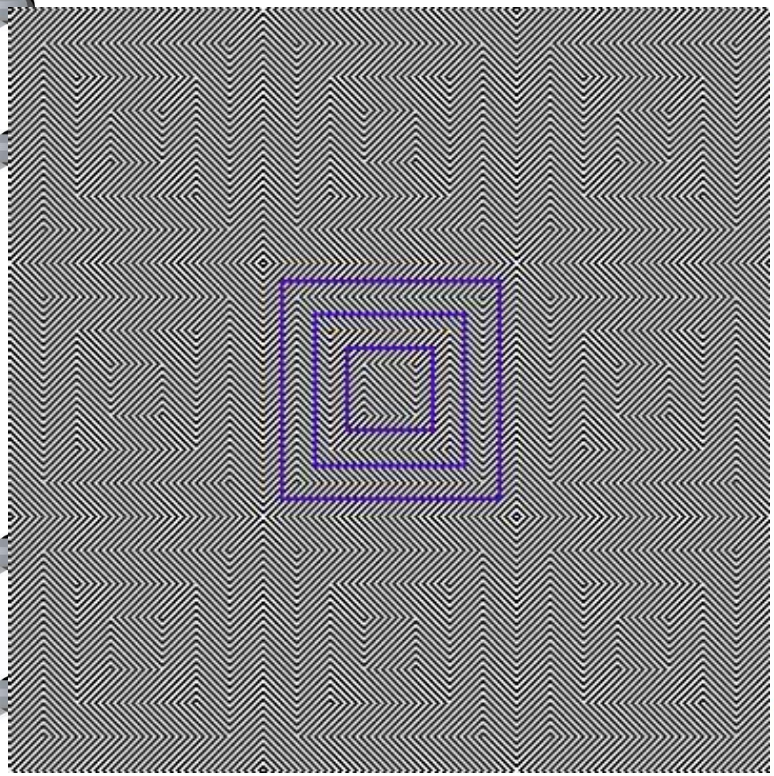

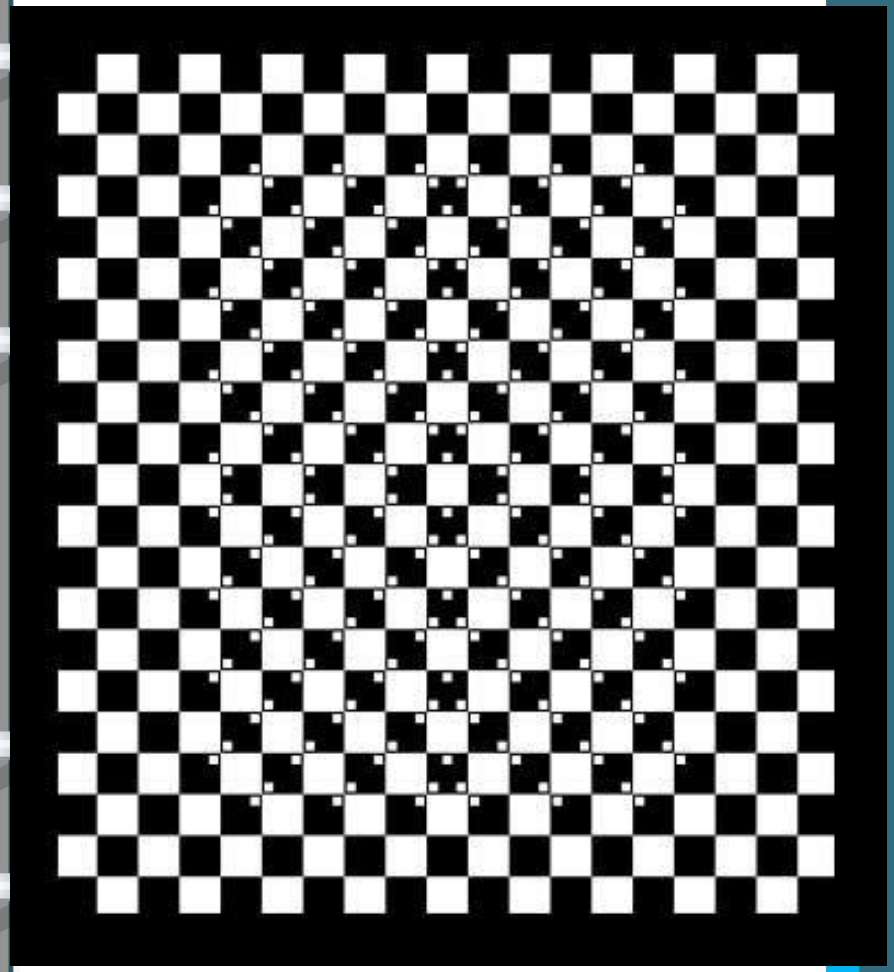

Какие фигуры изображены фиолетовым цветом?

Параллельны ли соответствующие стороны этих фигур?

Будут ли равными все изображённые на рисунке квадратики?