Внеклассное мероприятие «Своя игра» для 8 классов

Подготовила: учитель математики МОУ «КСШ»
Купцова Е.В.

«Своя игра»

“Владение математикой - умение решать задачи,

причем не только стандартные, но и требующие…

оригинальности, изобретательности.”

Д.Пойа

Основы математики	Семь раз отмерь – один раз отрежь	Числа вокруг нас	Линии и фигуры	Обмани себя	Смекай, решай, отгадывай
10	10	10	10	10	10
20	20	20	20	20	20
30	30	30	30	30	30
40	40	40	40	40	40
50	50	50	50	50	50

Поздравляем победителей!!!

Как называются координаты точки?

Как определить, делится ли число на 2?

$$2{,}32{,}3x+32{,}3x+3{,}92{,}3x+3{,}9=0$$

$$(a-b)^2=a^2-2ab+b^2$$

Что это?

$S=a^2$

$P=4a$

Что это?

Сказка Пушкина, в названии есть число 7.

Русская пословица. В ней говорится о том, что целая группа людей махнули рукой на опоздавшего.

Сравните

49^3 и 7^6

Назвать семь любых морей

Сколько материков на Земле?

Сколько звёзд в Большой медведице?

Сколько атомов элементов в молекуле воды?

Сколько цветов в радуге? Назвать.

Сколько морей омывают Россию?

Сколько всего натуральных чисел?

Сколько тупых углов в прямоугольнике?

Сколько сторон имеет развёрнутый угол?

Какая фигура получится из 2-х равносторонних треугольников?

Сколько осей симметрии у квадрата?

Чем отличается окружность от круга?

На столе лежат две монеты, в сумме они дают 3 рубля. Одна из них - не 1 рубль. Какие это монеты?

С какой скоростью должна бежать собака, чтобы не слышать звона сковородки, привязанной к её хвосту?

Один оборот вокруг Земли спутник делает за 1 ч 40 минут, а другой - за 100 минут. Как это может быть?

В 12-этажном доме есть лифт. На первом этаже живет всего 2 человека, от этажа к этажу количество жильцов увеличивается вдвое. Какая кнопка в лифте этого дома нажимается чаще других?

Мальчик упал с 4 ступенек и сломал ногу. Сколько ног сломает мальчик, если упадет с 40 ступенек?

Какие сто букв останавливают движение транспорта?

Как снаряд для прыжка в высоту превратить в число?

35**6

добавить две цифры, чтобы число делилось на 9.

В ящике 10 шаров – белые и чёрные. Какое количество чёрных шаров в ящике, если вытащив любые 2 шара, среди них обязательно увидим хотя бы 1 чёрный?

Какая нота шестая по счёту в гамме?