Тема урока:

Площадь трапеции.

8 класс

Разработчик: учитель Черняева Л.В
МКОУ «Гульцовская основная общеобразовательная школа»

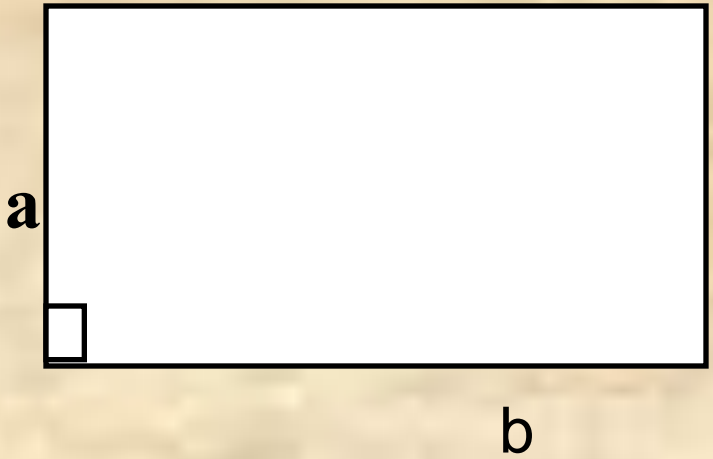

$S = a*b$

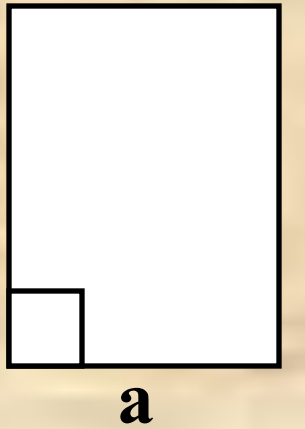

$S = a^2$

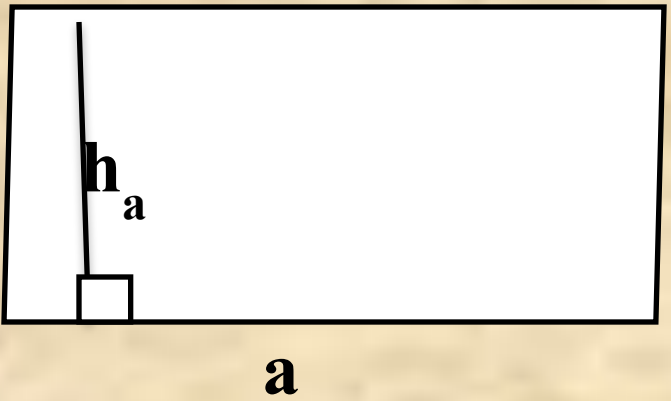

$S = a*h_a$

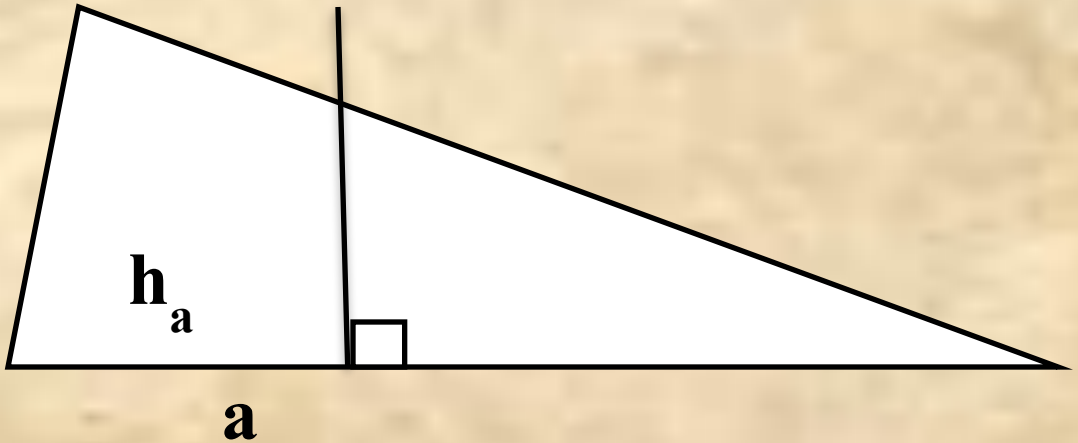

$S = ½*a*h_a$

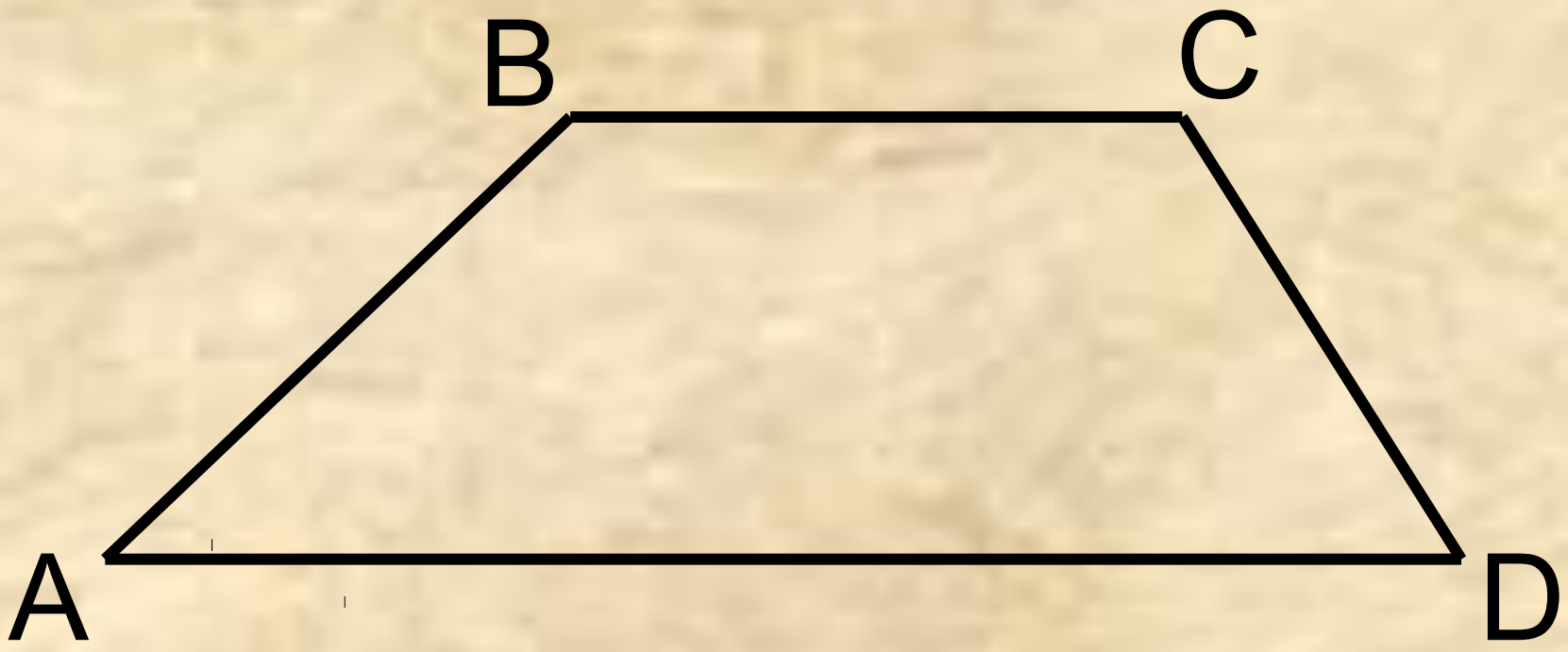
B
C
A
D

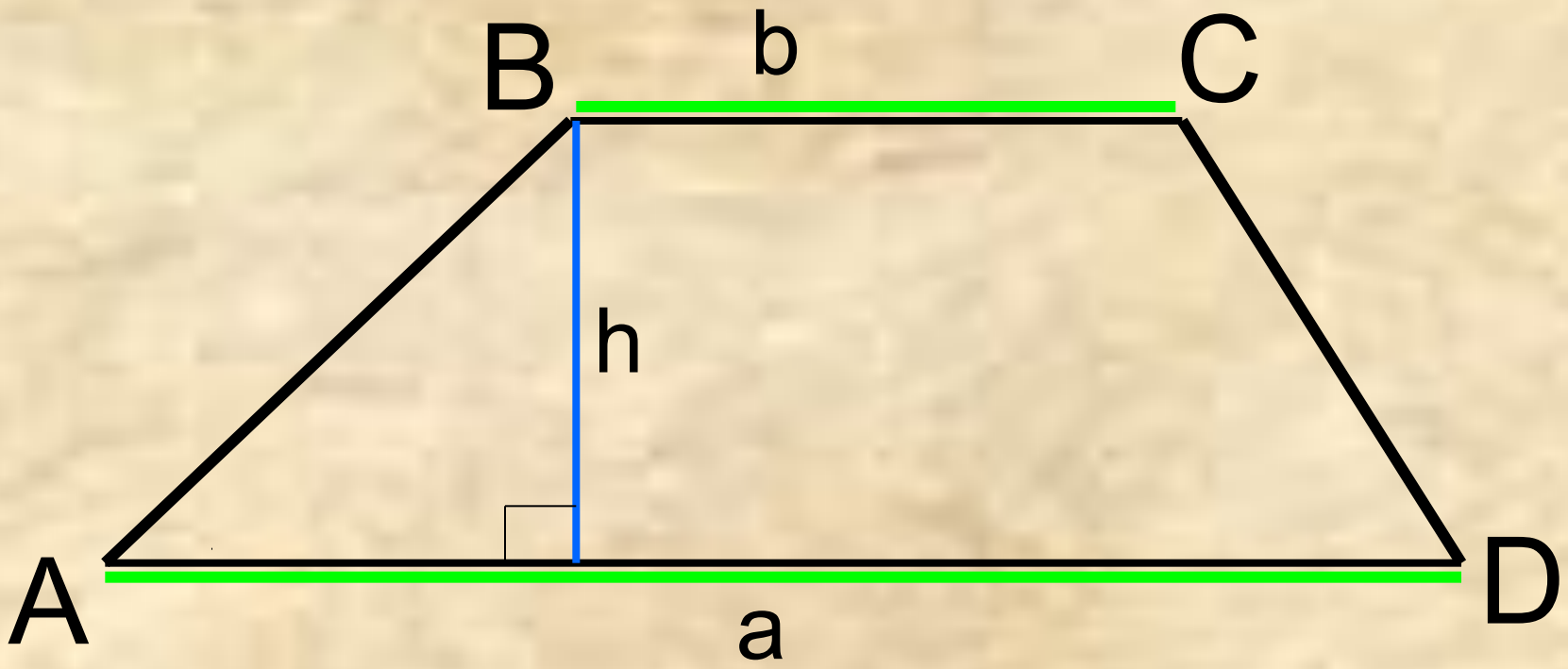

Определение

Высота трапеции – это перпендикуляр, проведенный из любой точки одного основания на прямую, содержащую другое основание.

Длина высоты – расстояние между основаниями.

Решим задачу.

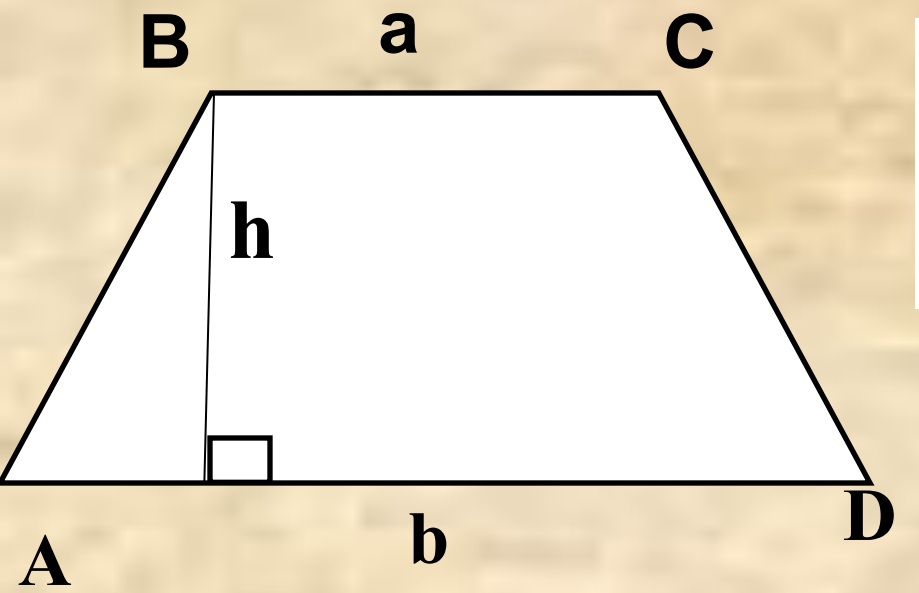

Дано: ABCD – трапеция

S, a, b, h

Найти: $S_{тр.}$

Решение:

Работаем по плану:

- Разбиваем диагональю BD на ΔABD и ΔBDC
- Найдем $S_{\Delta ABD} = ½*a*h$; $S_{BCD}=1/2*b*h$;
- Найдем $S_{тр}$ как сумму площадей

$S_{тр}=1/2*a*h+1/2*b*h=1/2*h*(a+b)$

$S_{тр}=1/2*(a+b)*h$

Теорема:

Площадь трапеции равна произведению полусуммы оснований на высоту.

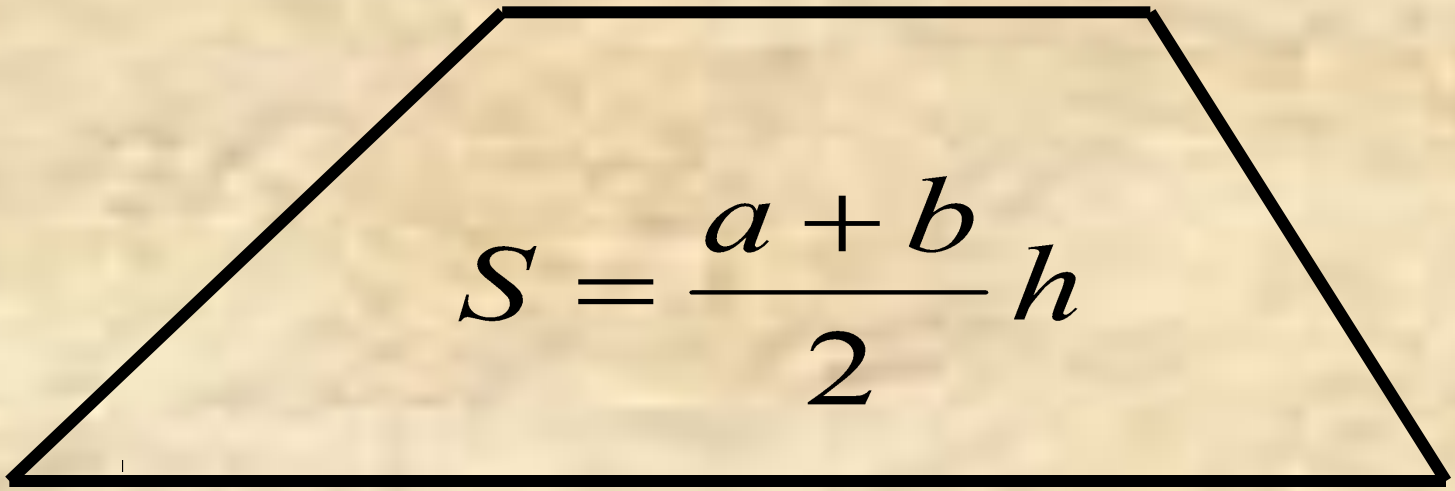

$$S = \frac{a+b}{2} h$$

$$S = (a+b) * \frac{h}{2}$$

$$S = \frac{(a+b) * h}{2}$$

$$S = \frac{1}{2}(a+b) * h$$

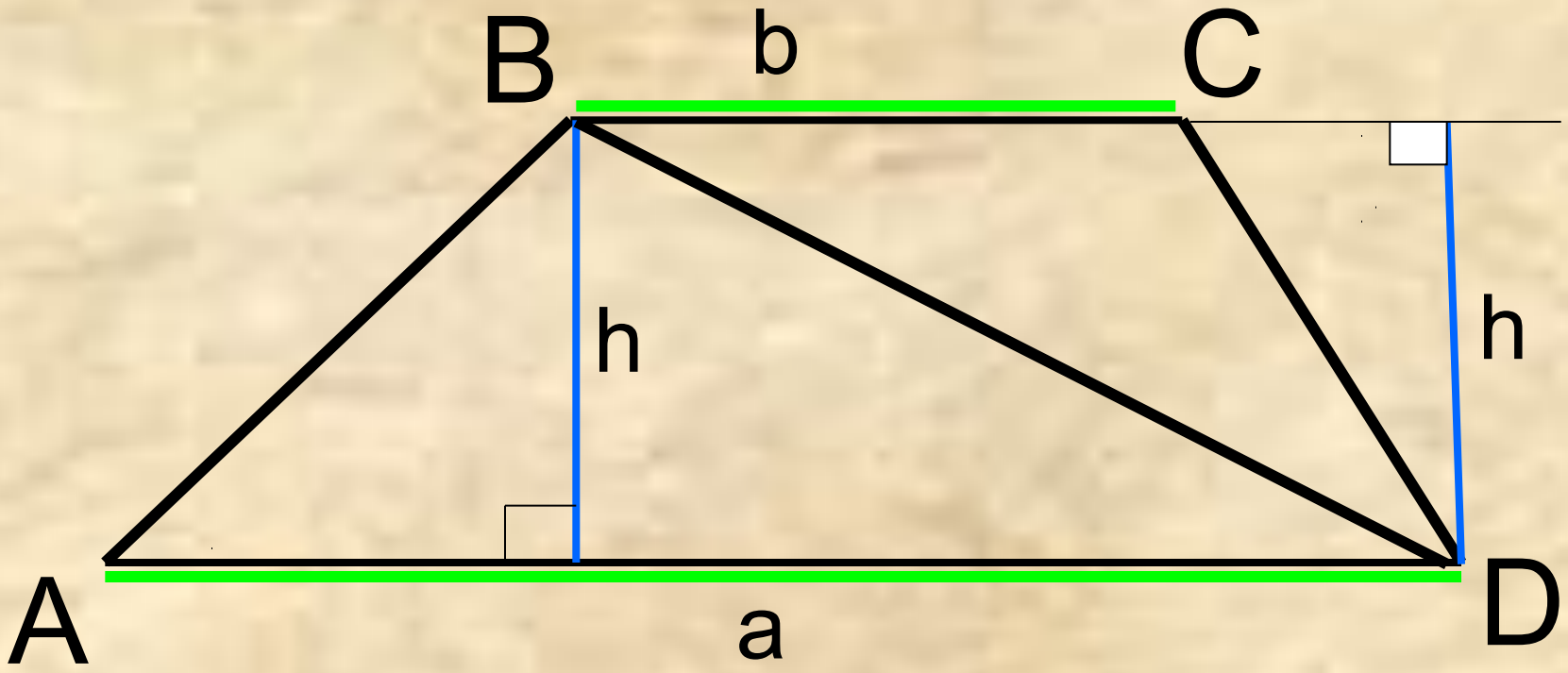

$$S = \frac{ah}{2} \quad + \quad S = \frac{bh}{2}$$

План решения задачи.

1.*Разбить на два треугольника/*

2.S_1=? S_2=?

3.$S_{тр} = S_1 + S_2$

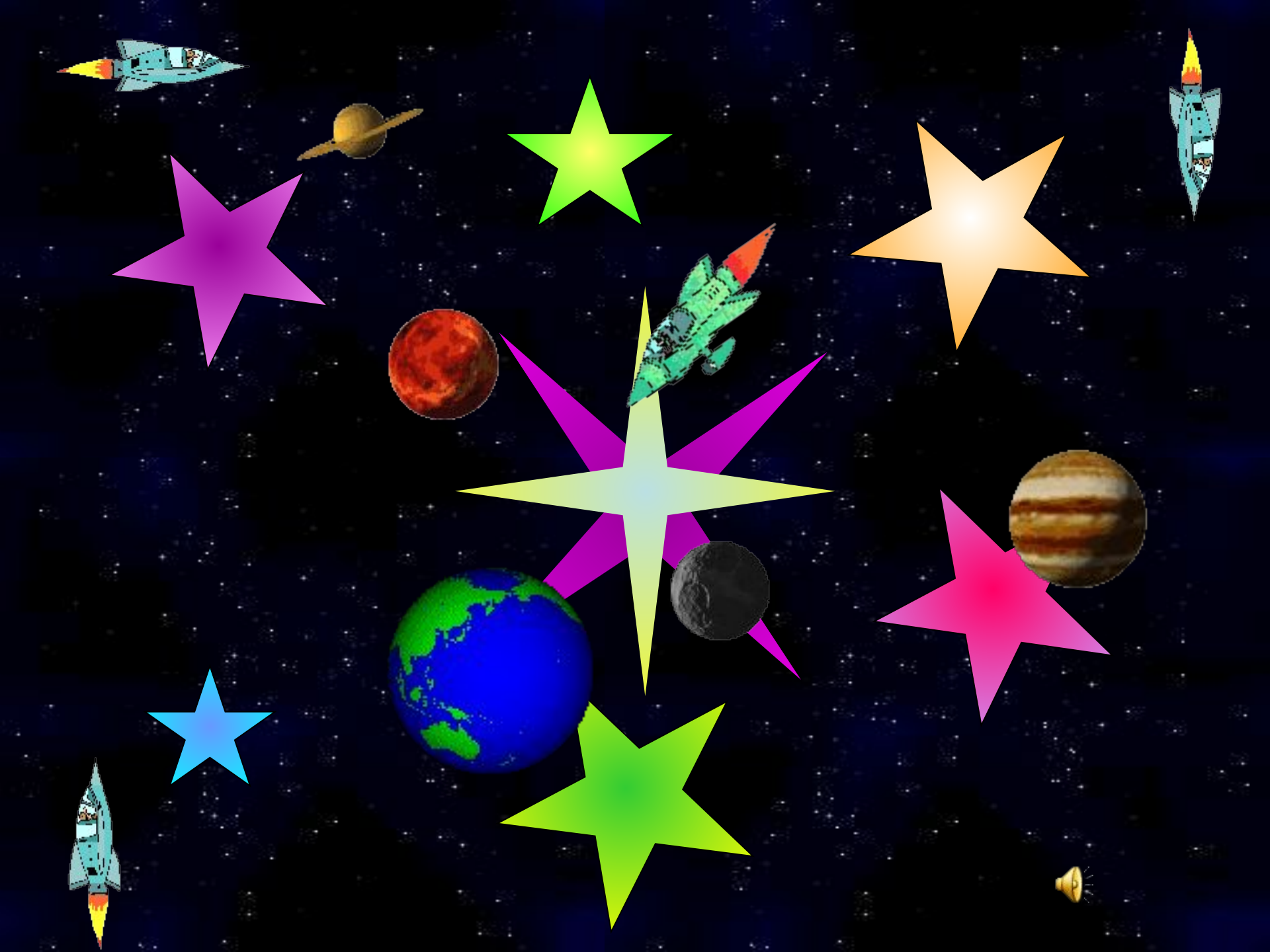

$S=1/2*(a+b)*h$

$h=?$ $h=2S/(a+b)$

$a=?$ $a=2S/h-b$

$b=?$ $b=2S/h-a$

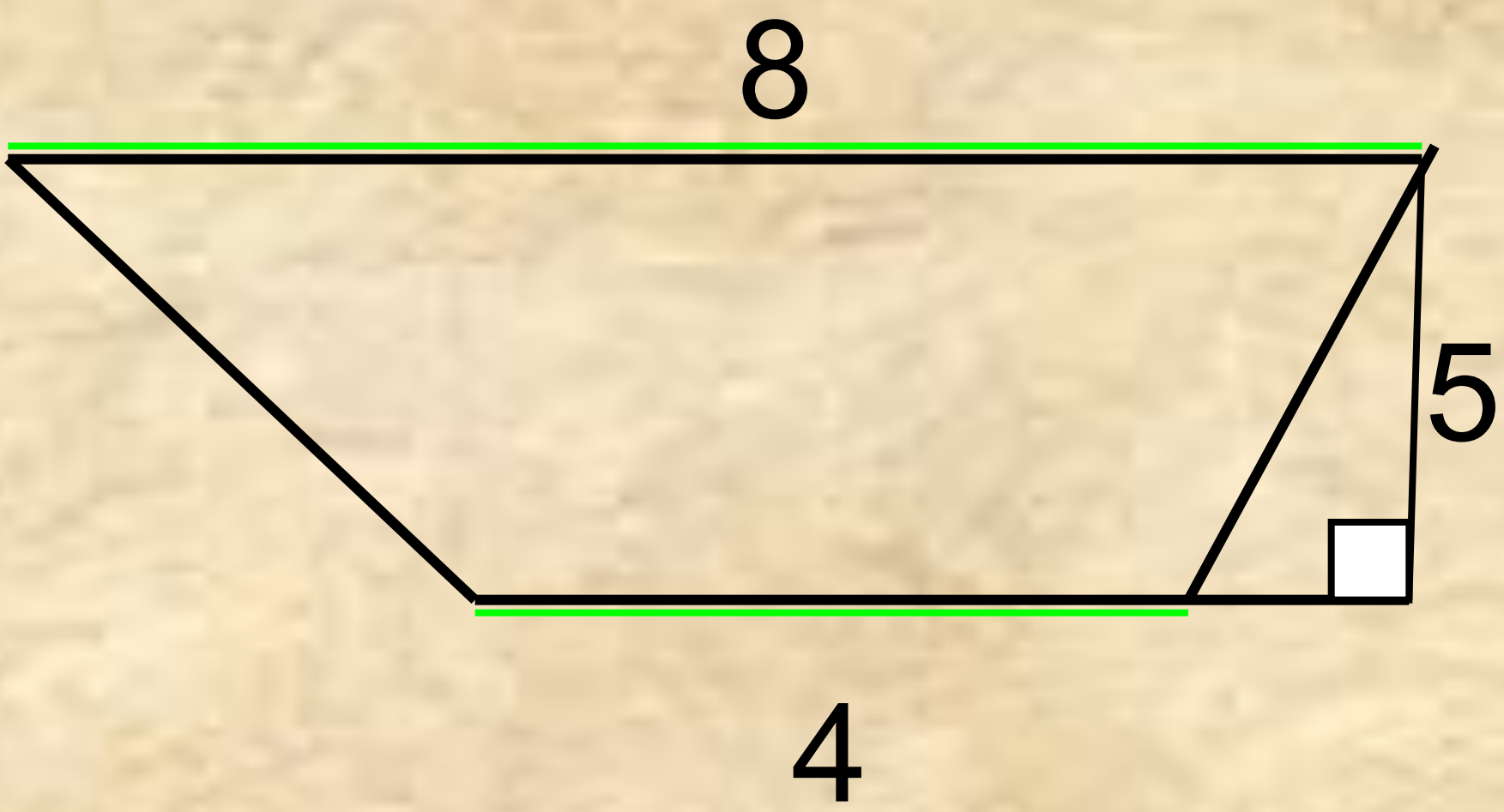
8
5
4

$$S = \frac{1}{2}(a+b)*h$$

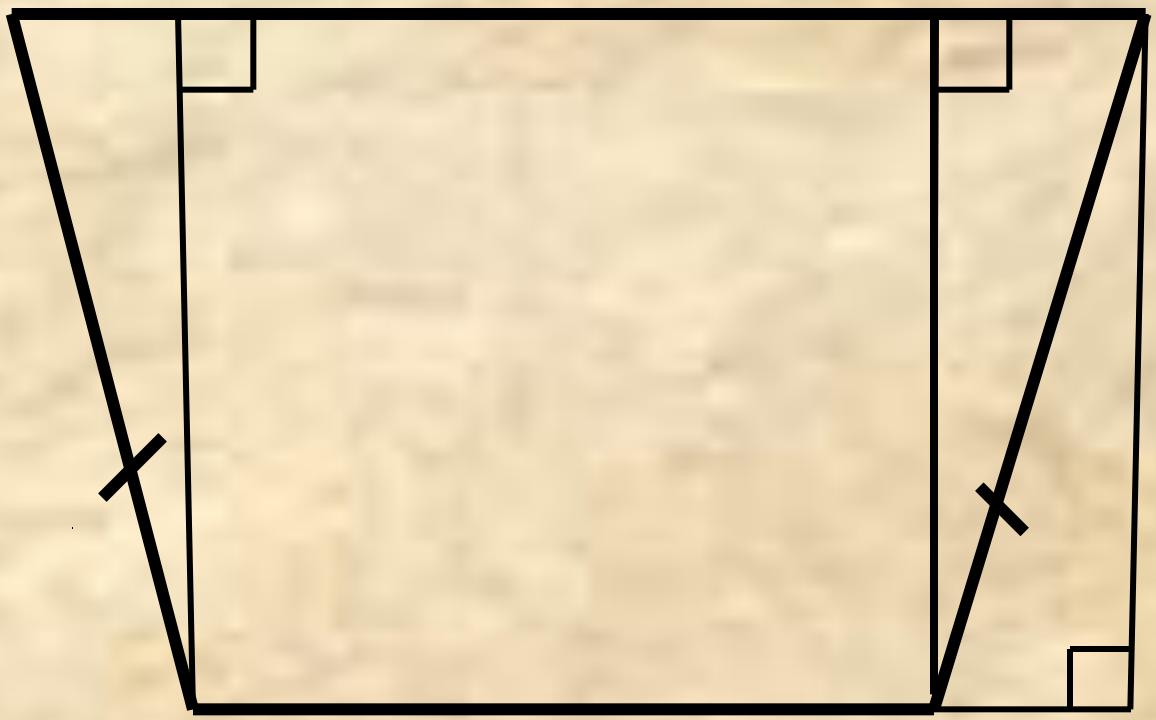

a=8

b=6

h=5

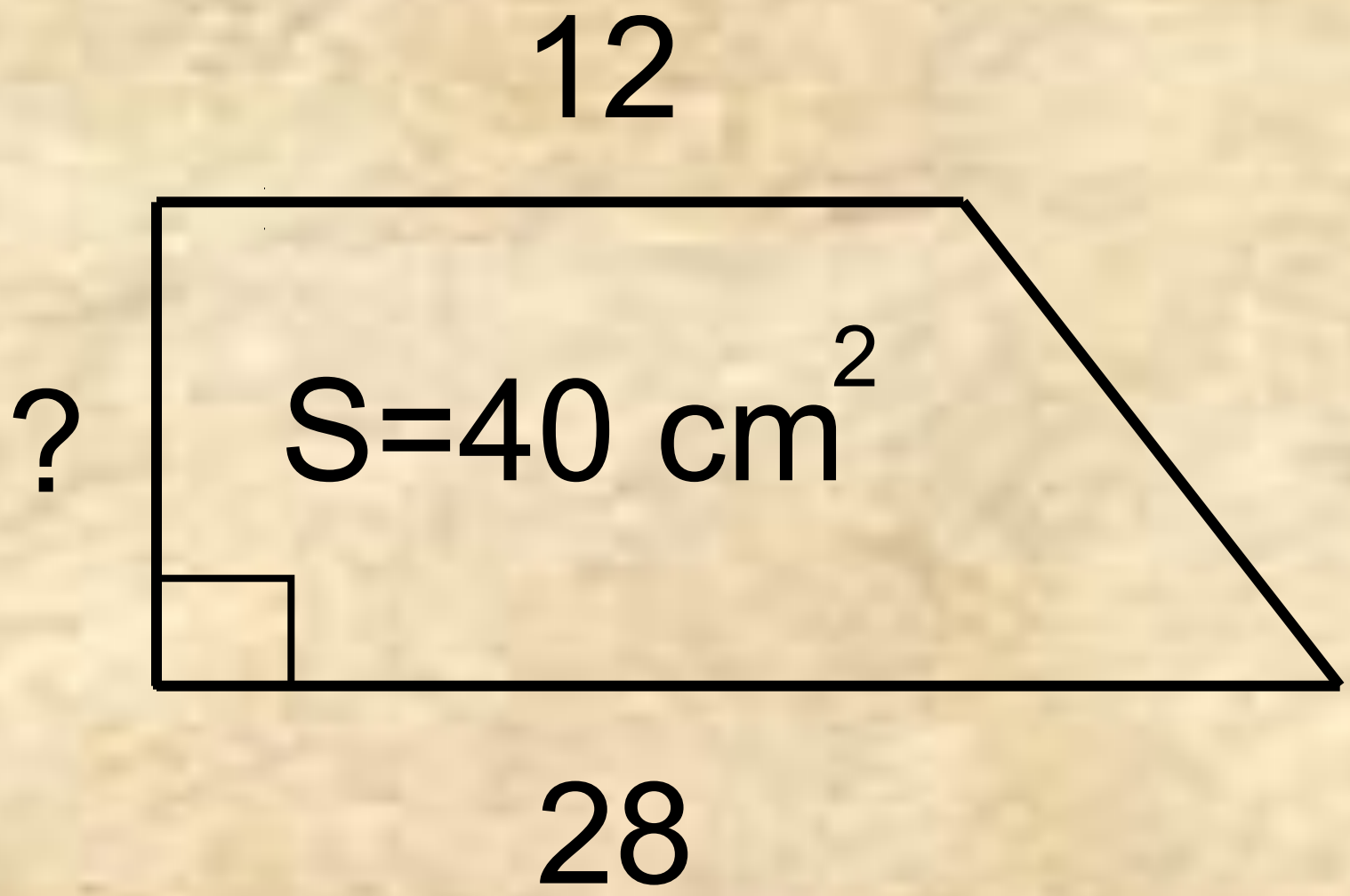
12
?
S=40 cm2
28

Рефлексия:

Обведите те высказывания, которые для вас являются истинными:

- Данная тема мне понятна.
- Я знаю, что такое высота трапеции и могу ее построить.
- Я знаю, как найти площадь трапеции.
- Я доволен своей работой на уроке.