Урок математики во 2в классе.
Тема. Состав числа 14.

Учитель Мельникова Л.С.

6+4

11-5

8+5

7+4

12-6

5+6

11-8

9+4

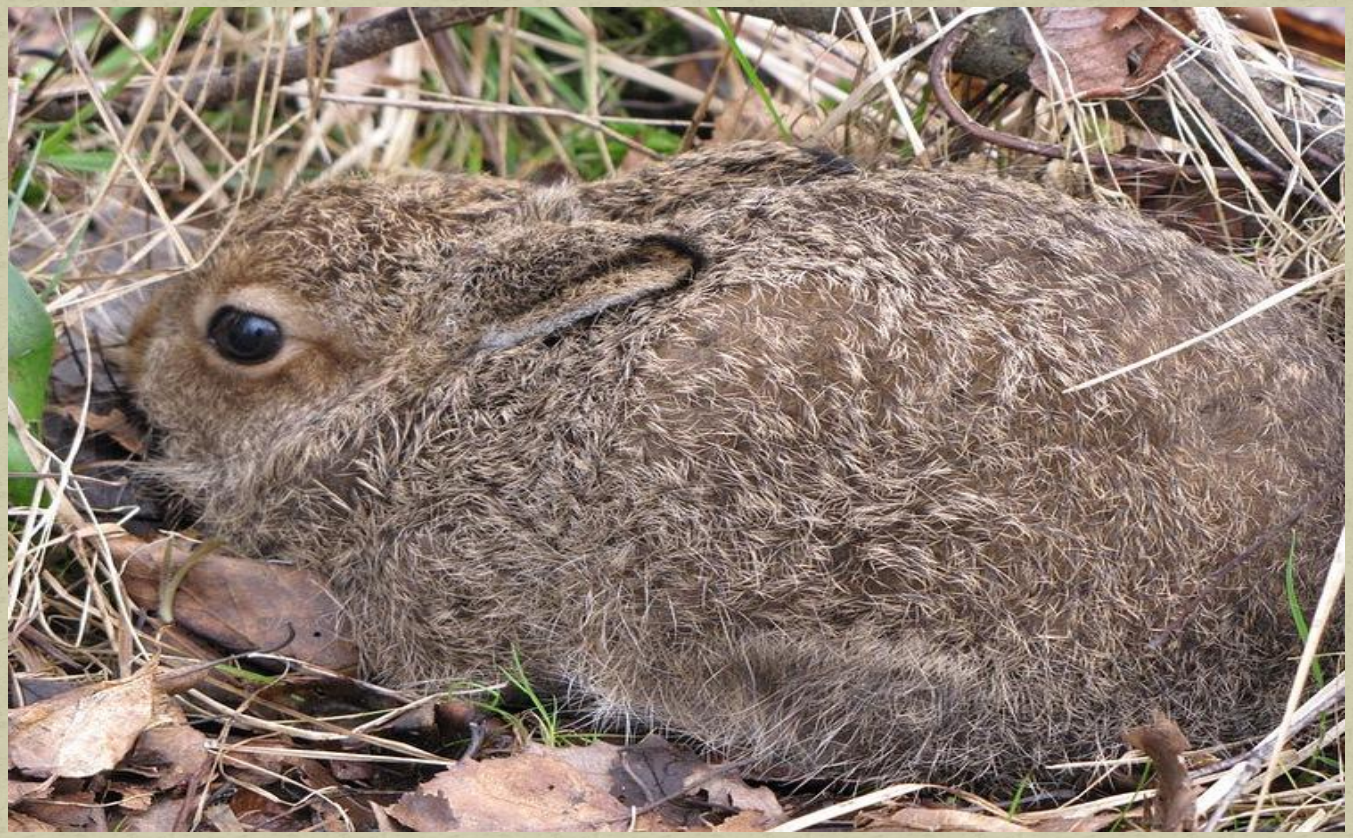

Увеличить
Увеличить
Увеличить

Помоги белочке!

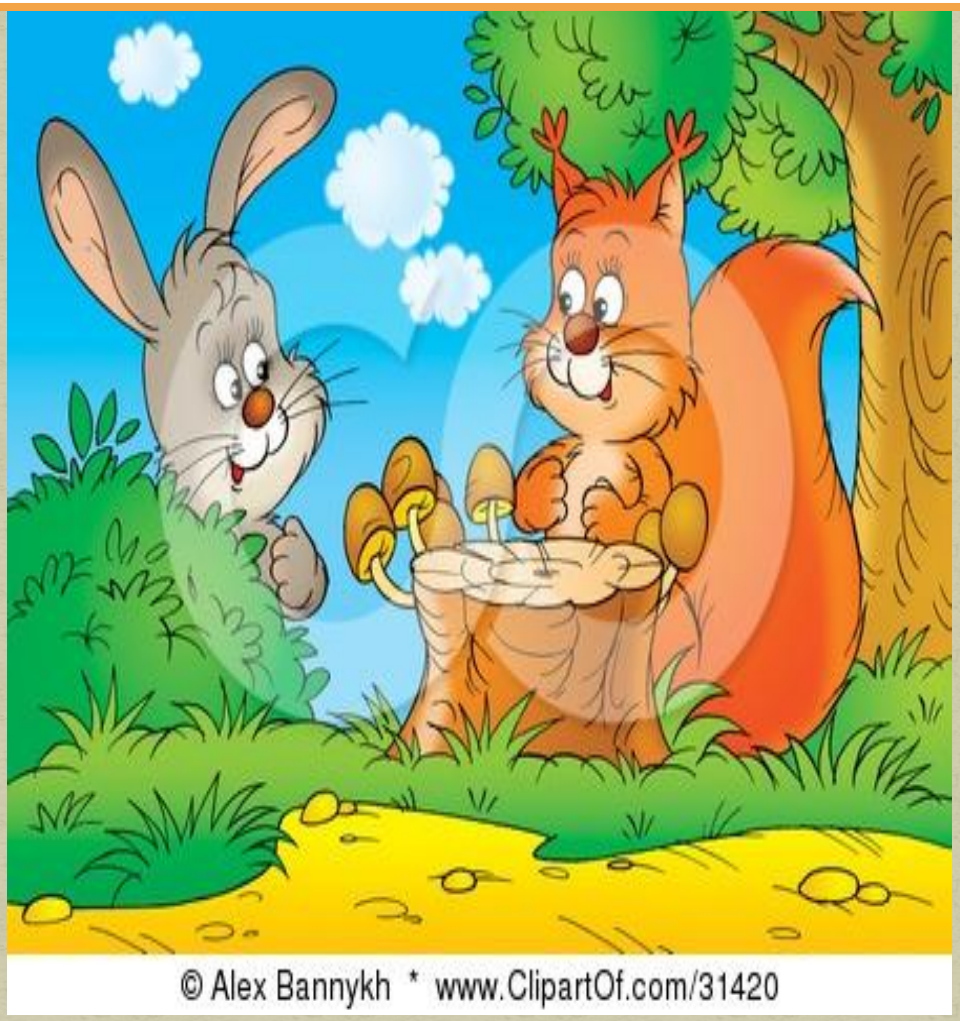

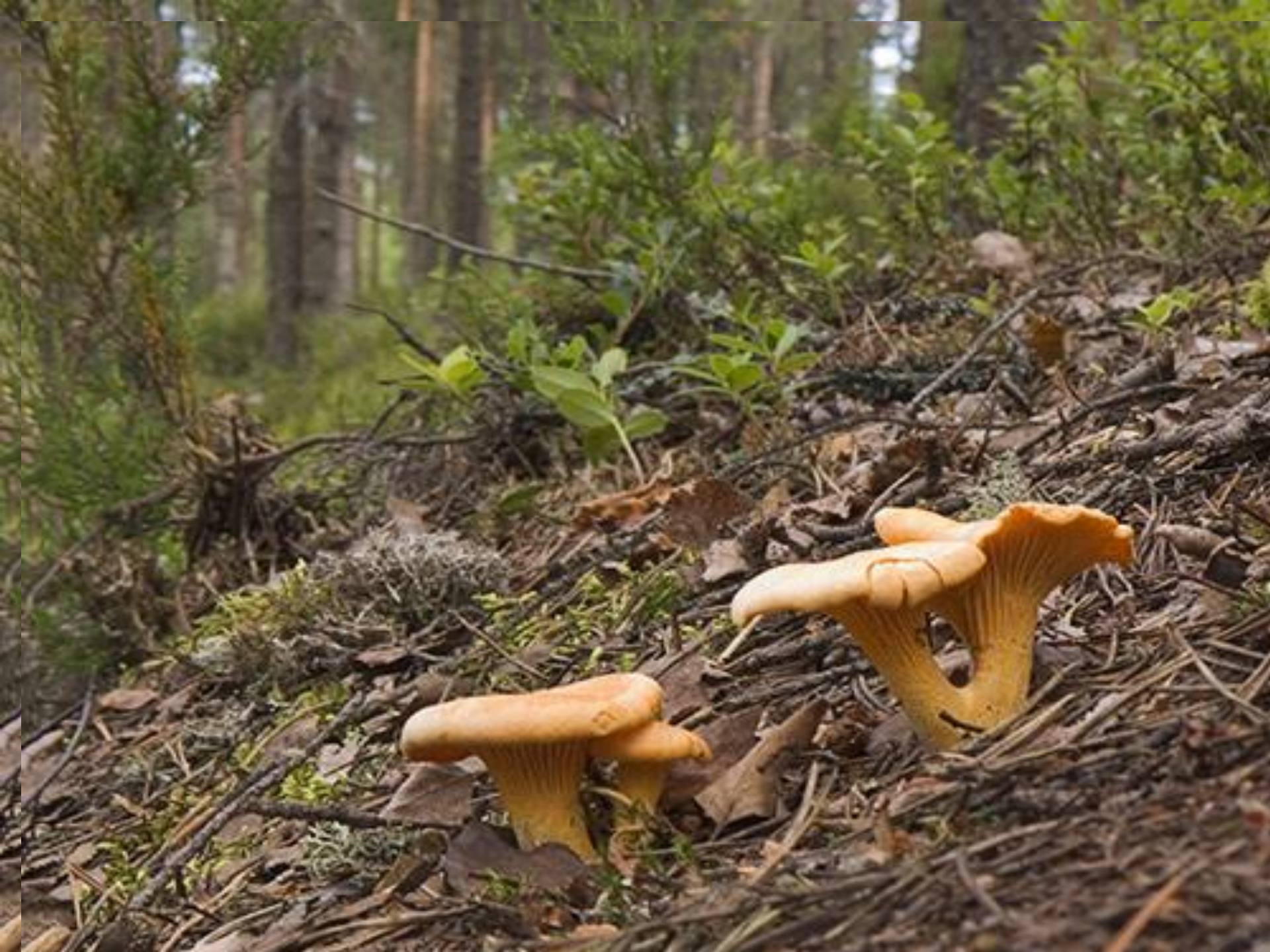

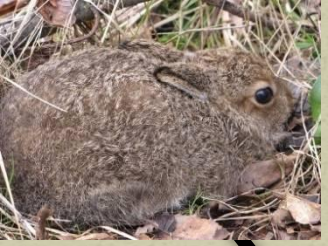

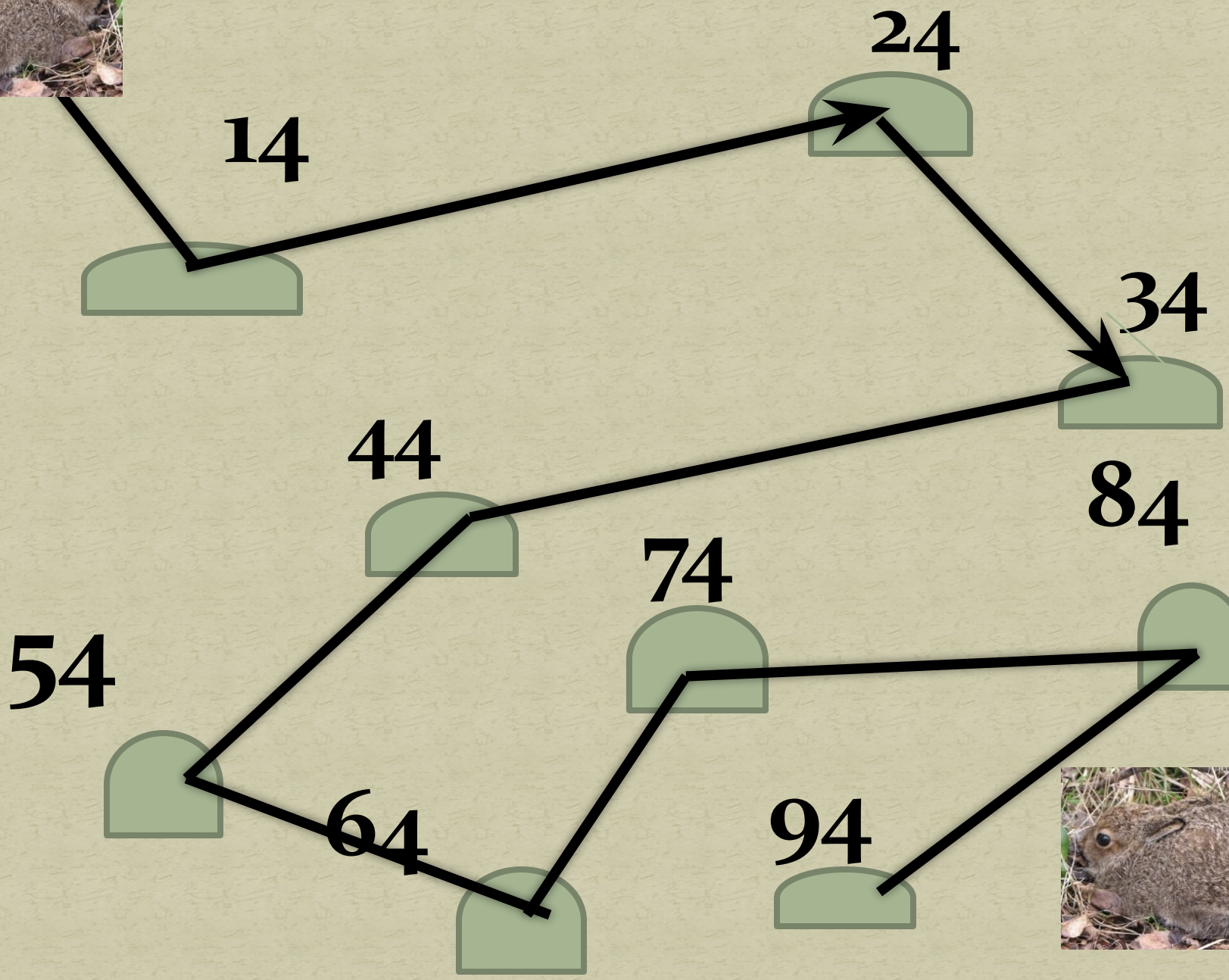
14
24
34
44
84
74
54
64
94

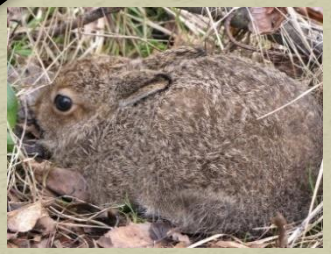

Два зайчика нашли 14 грибов. Сколько нашёл каждый?

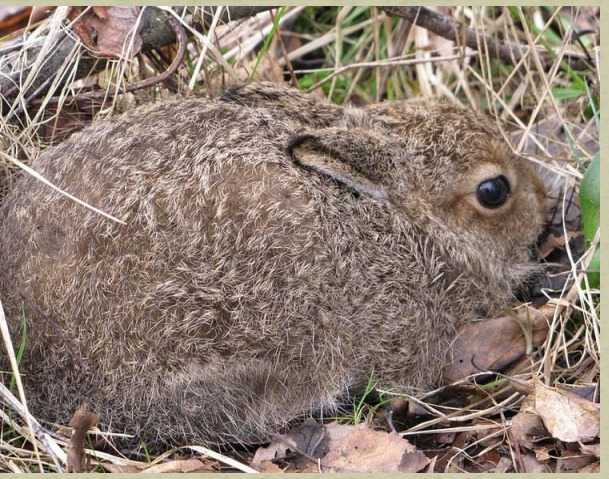

14

Ушастик

10 + 4 О

9 + 5 П

8 + 6 Я

7 + 7 Т

6 + 8 К

5 + 9 И

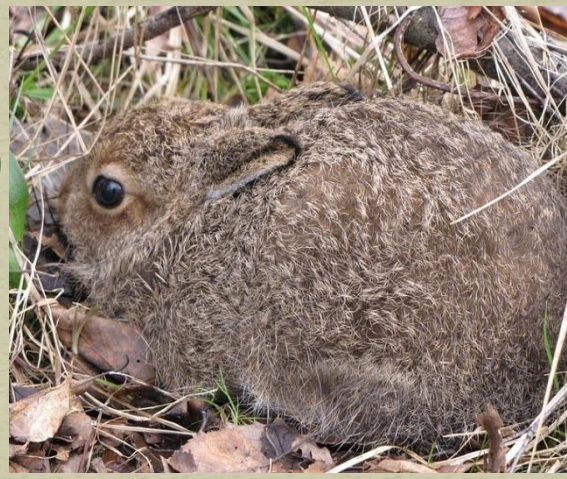

Шустрик

У кого больше опят ?

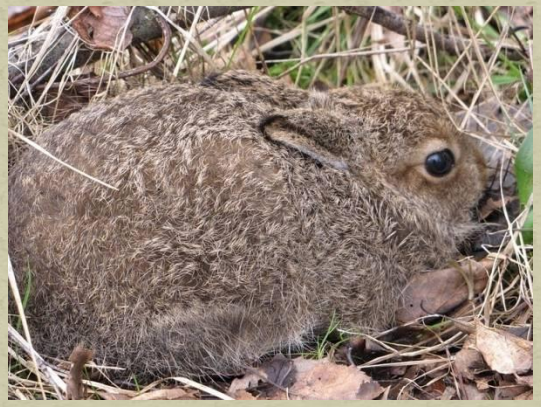

7+7

8+6

9+5

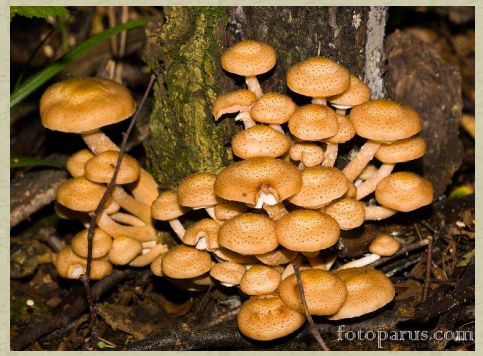

Ушастик

Шустрик

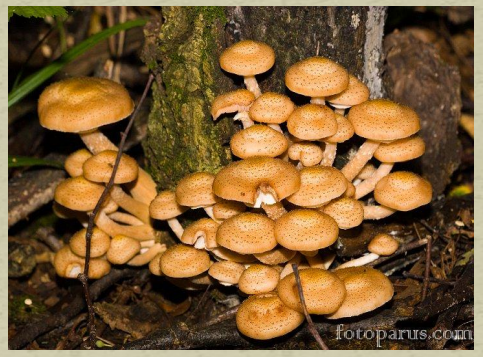

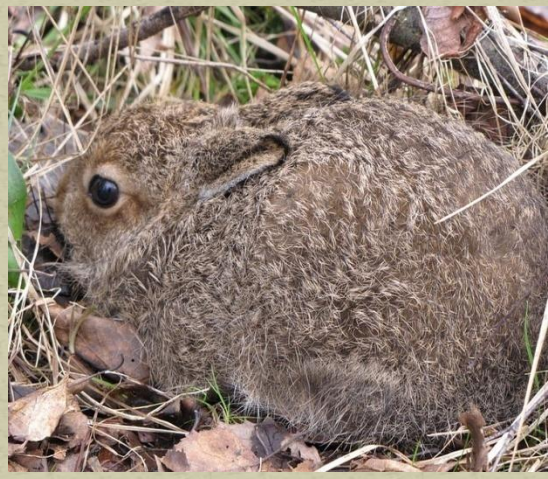

7+3+4

8+2+4

9+1+5

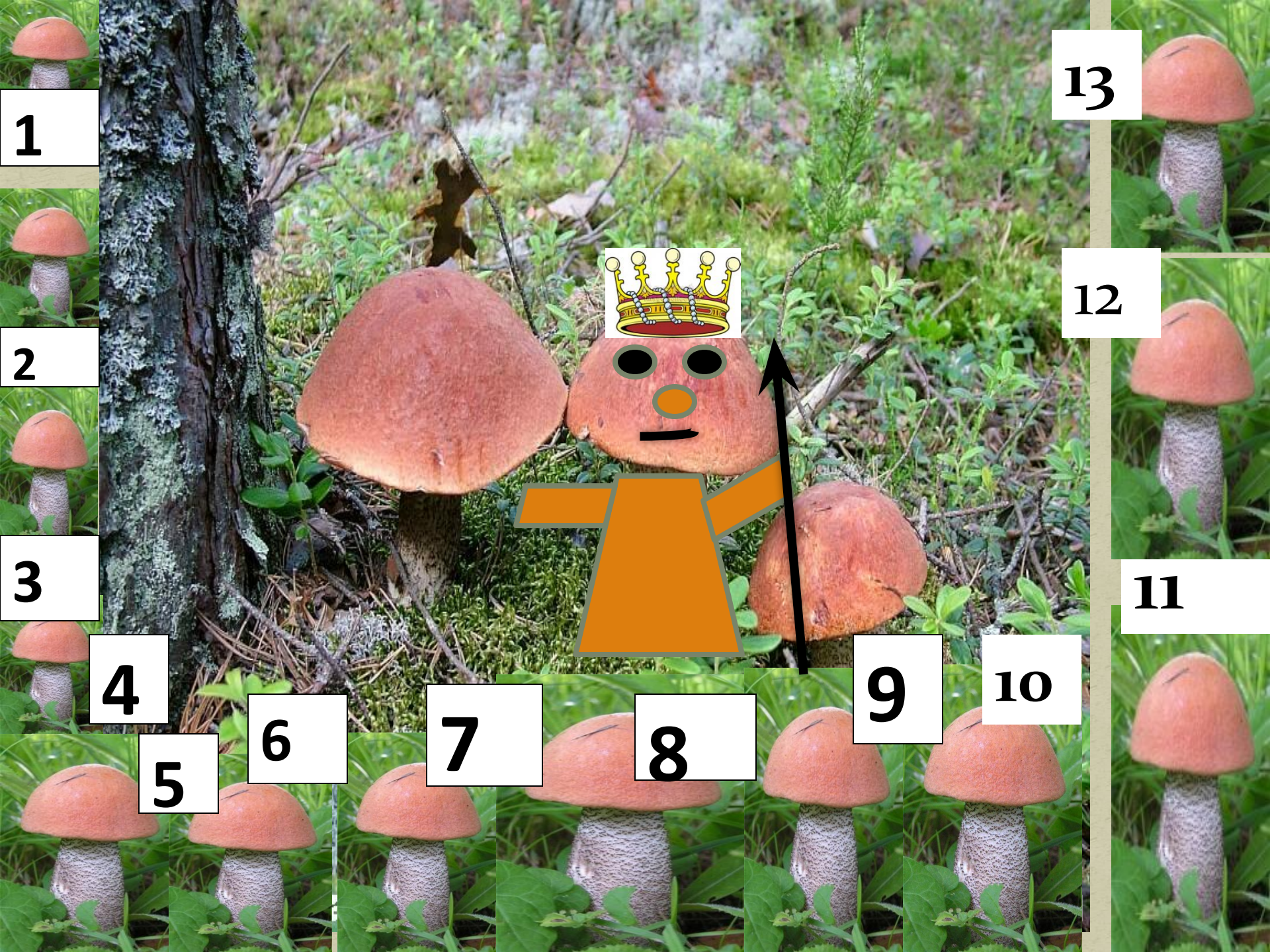
1
2
3
4
5
6
7
8
9
10
11
12
13

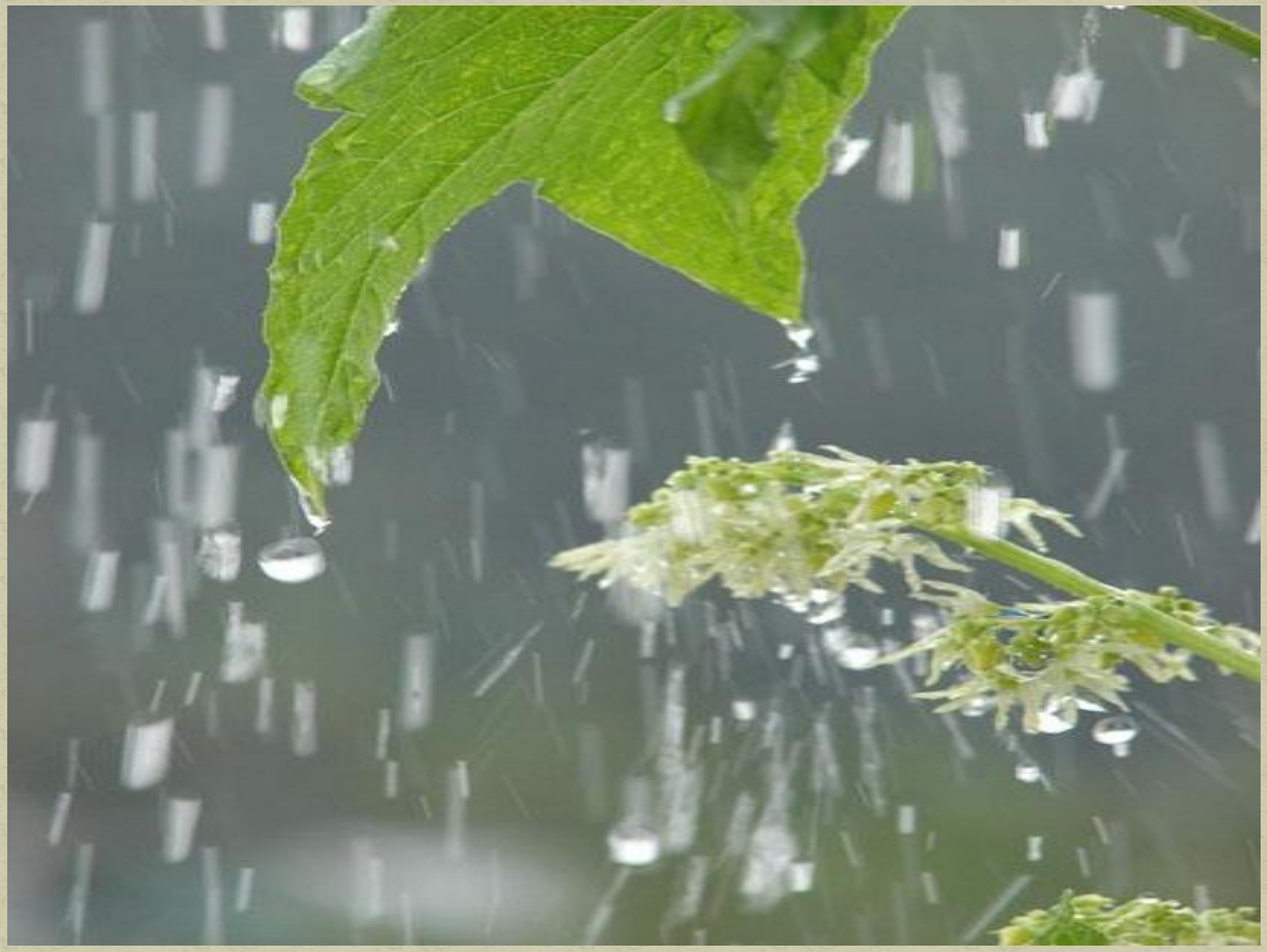

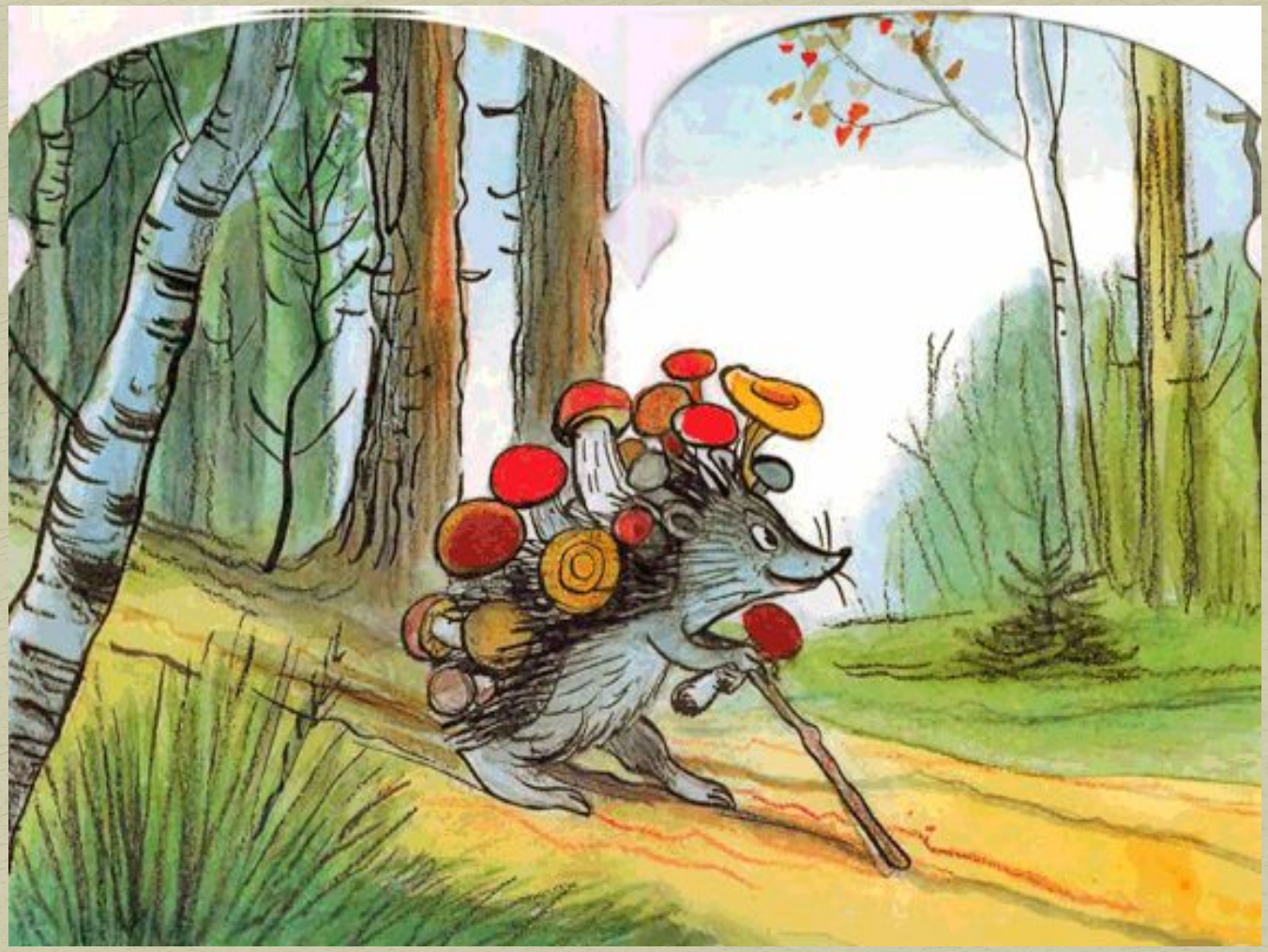

Сколько морковок у зайчат?

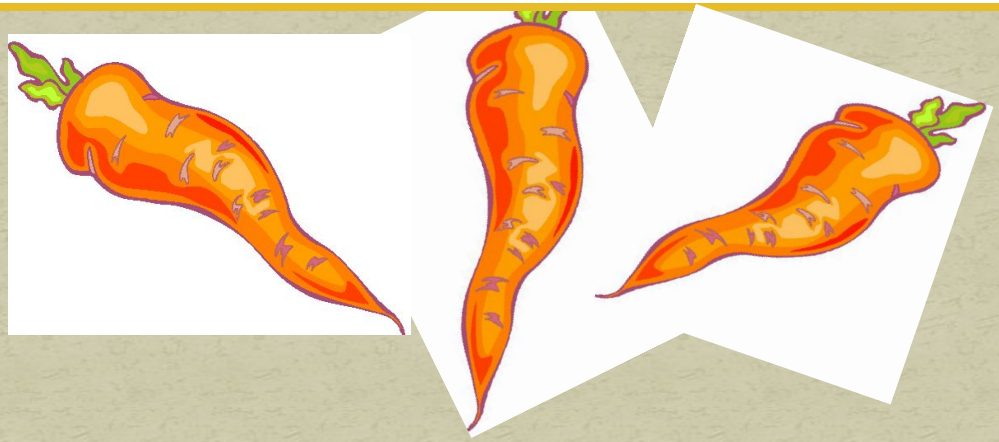

4+3 = 7

5+2 = 7

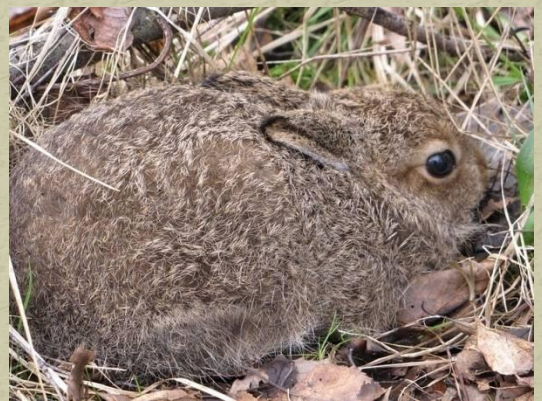

7 + 7 = 14

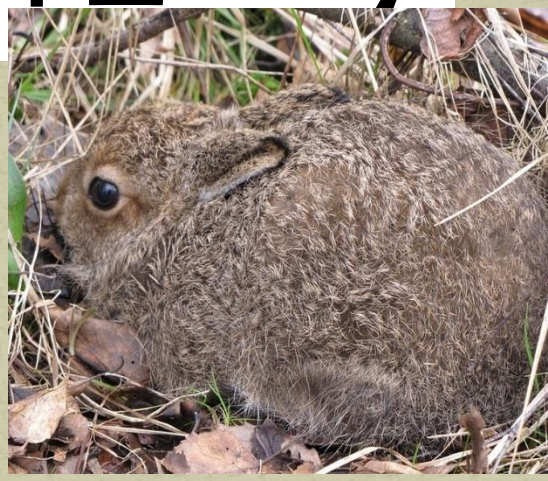

	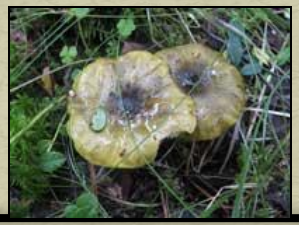	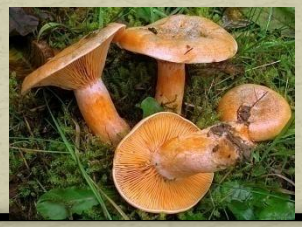	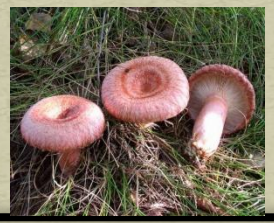
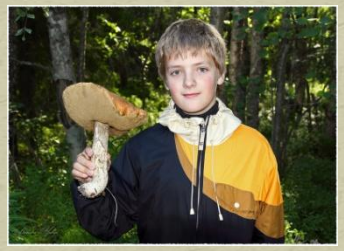 **С**	+		
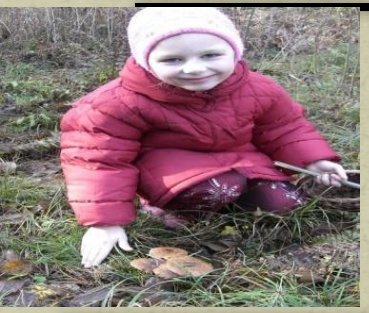 **Н**			+
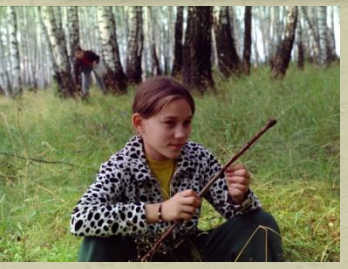 **М**		+	