Тема урока:

"Градус, транспортир, измерение углов".

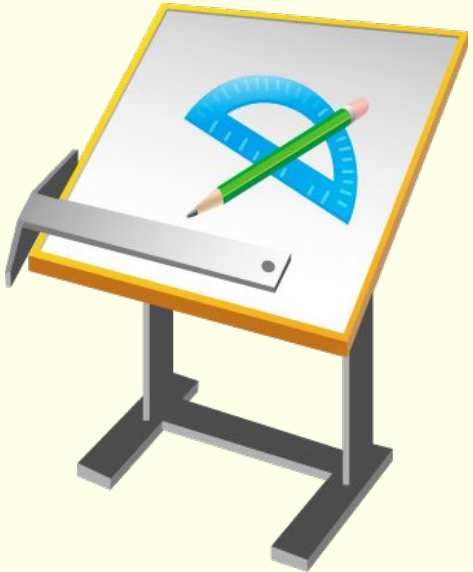

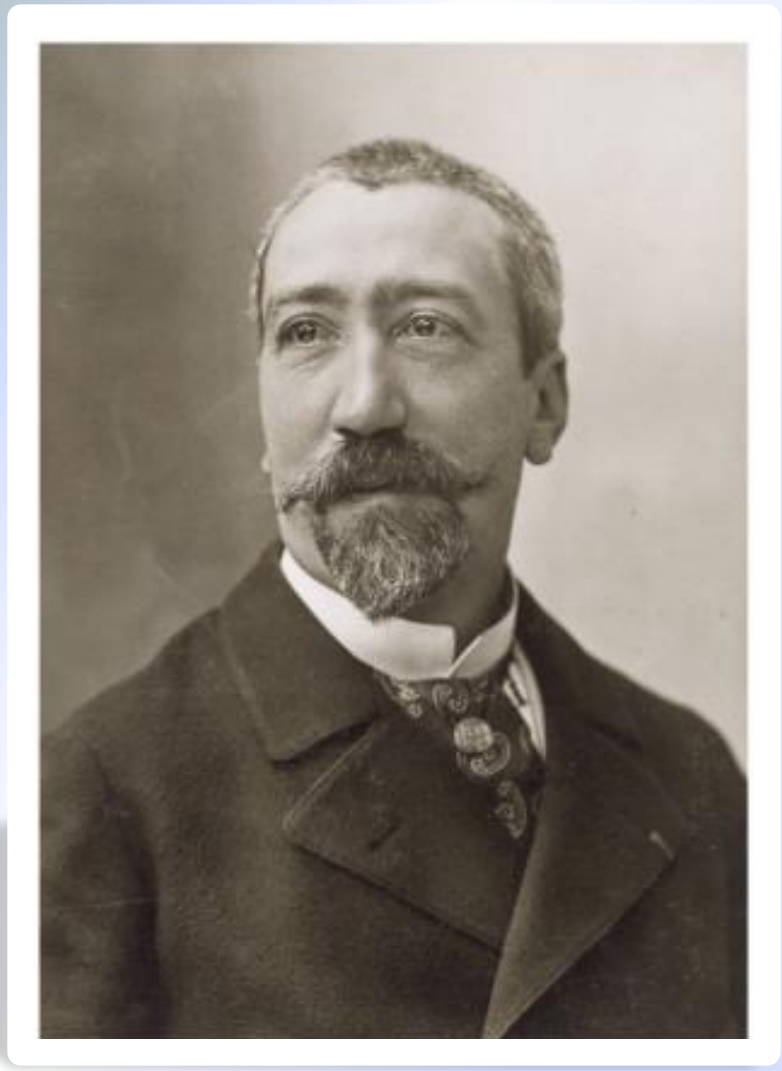

Французский писатель XIX столетия Анатоль Франц однажды заметил, что:

«Учиться можно только весело. Чтобы переваривать эти знания, нужно поглощать эти знания с аппетитом».

Математическая карусель.

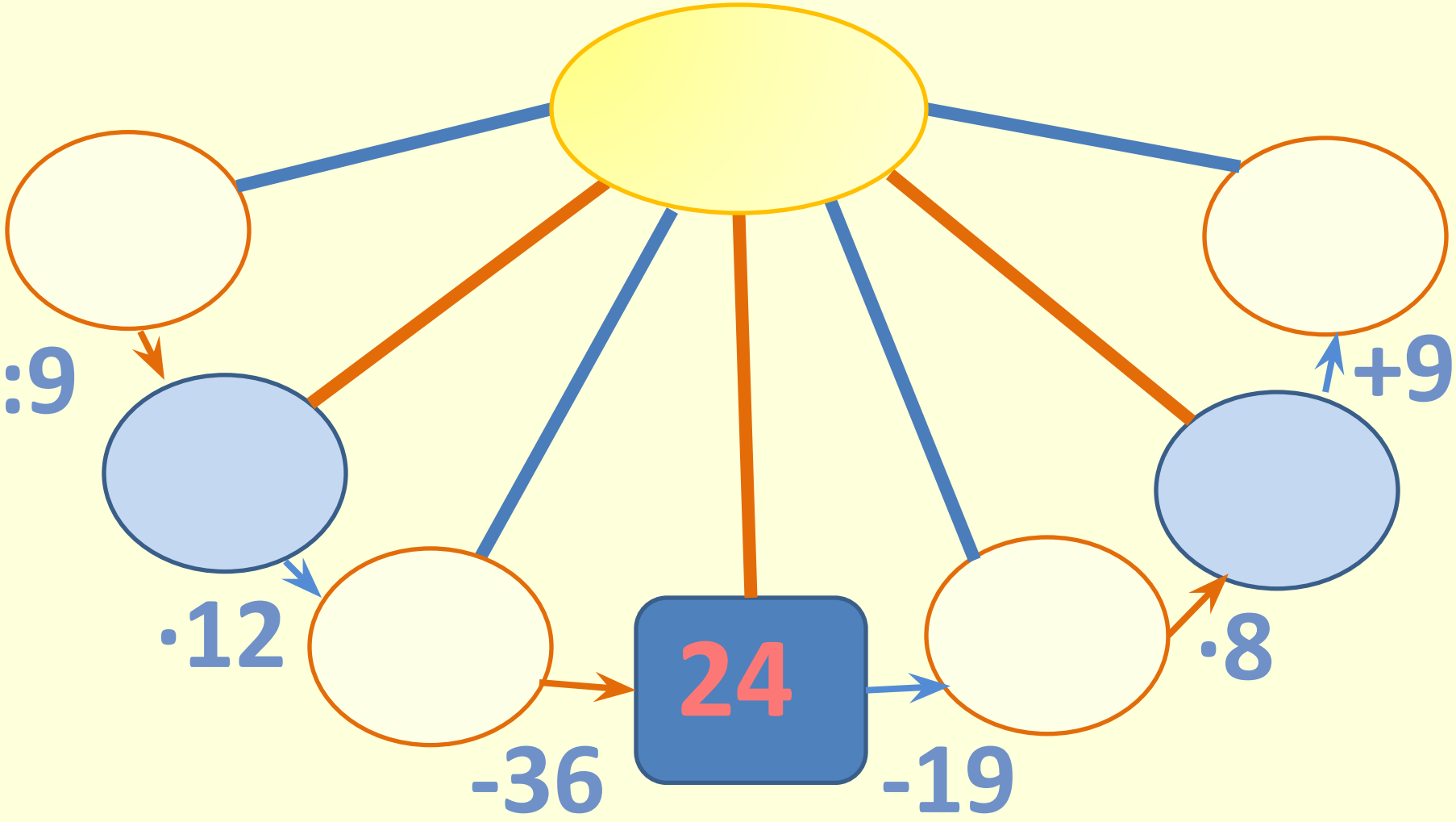

Назовите углы, изображенные на рисунке.

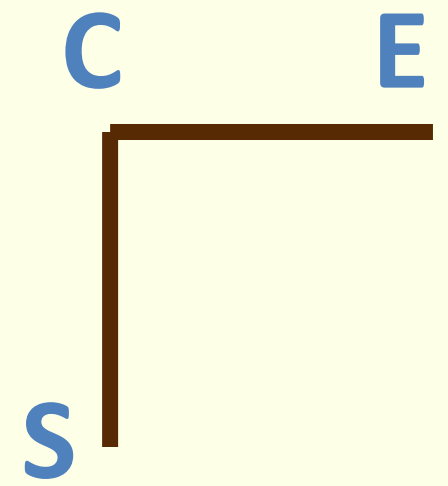

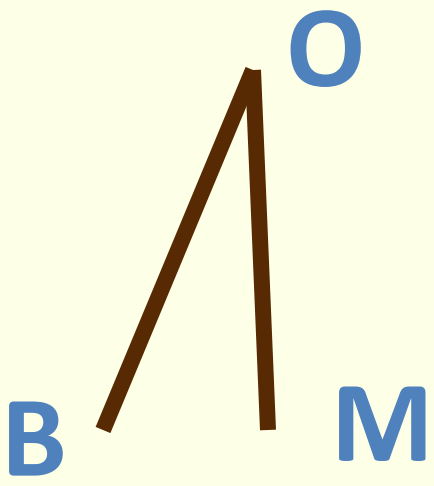

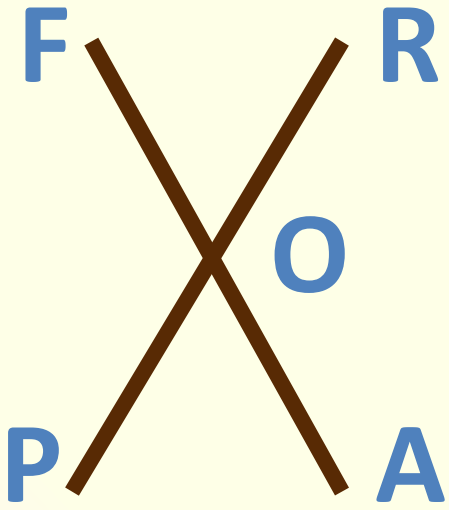

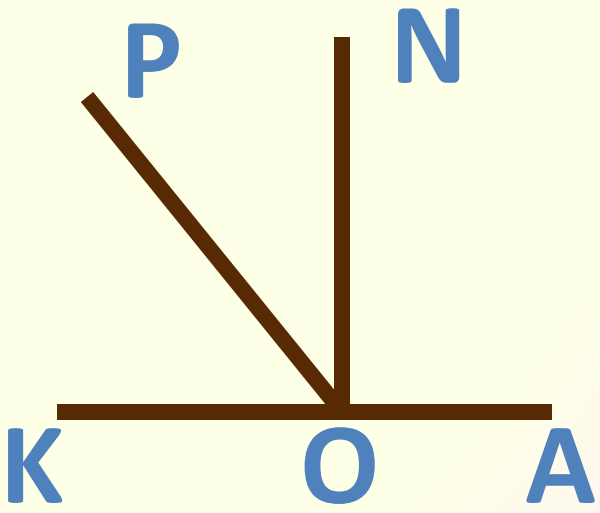

КАКИЕ УГЛЫ ОБРАЗУЮТ НА ЦИФЕРБЛАТЕ ЧАСОВ МИНУТНАЯ И ЧАСОВАЯ СТРЕЛКИ В:

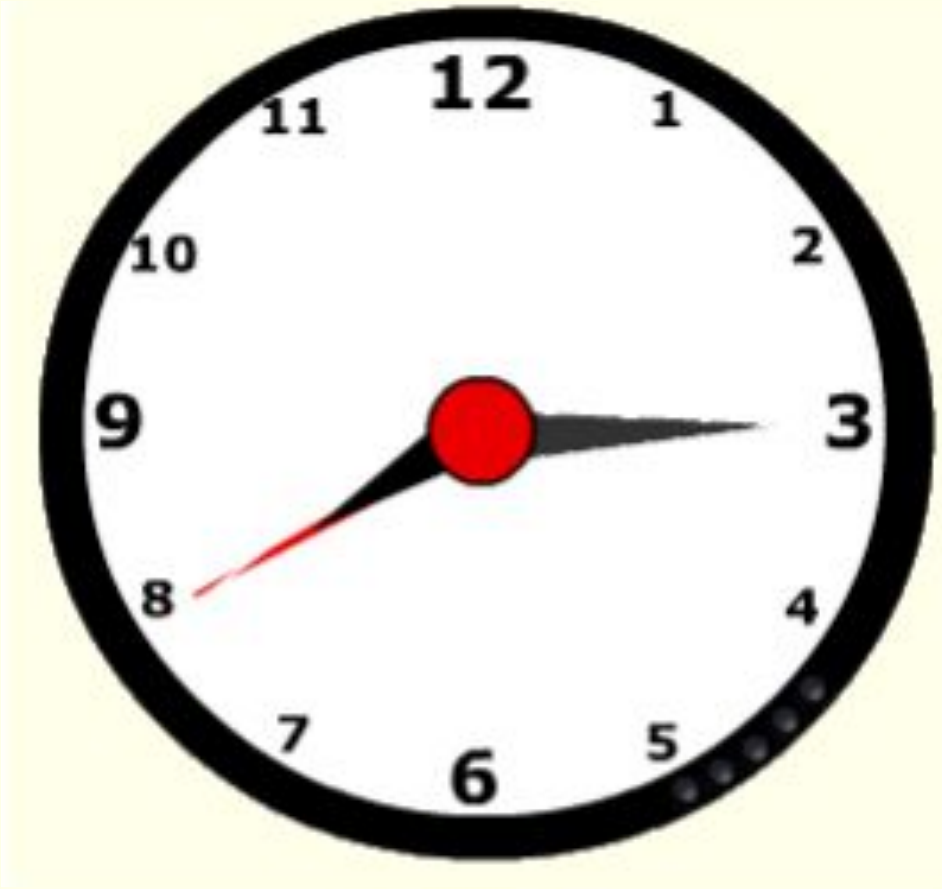

Шкала транспортира

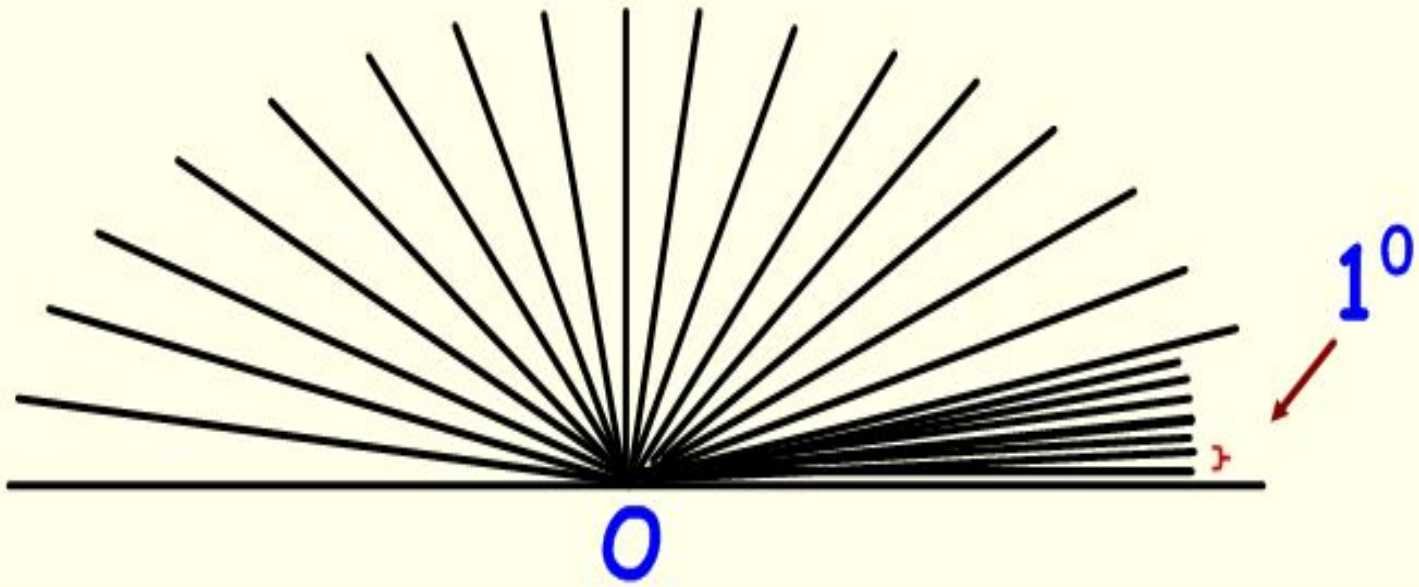

ВИДЫ УГЛОВ

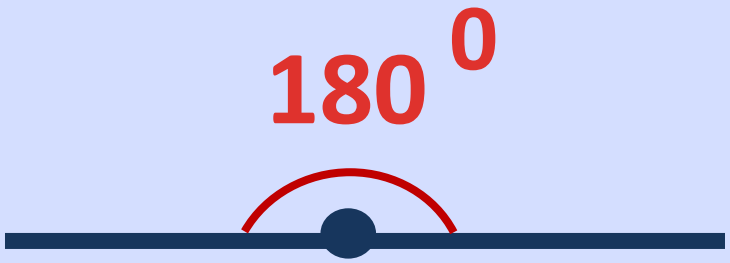

развернутый

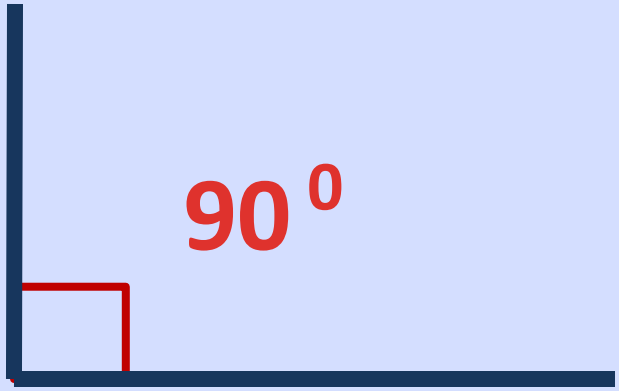

прямой

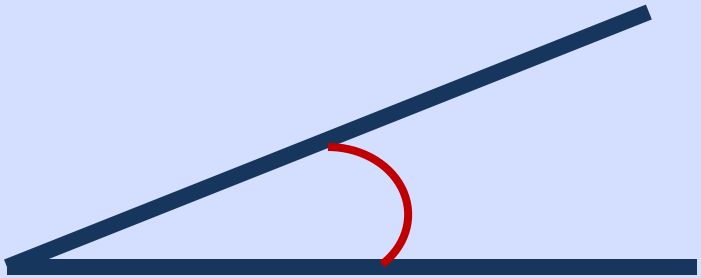

острый

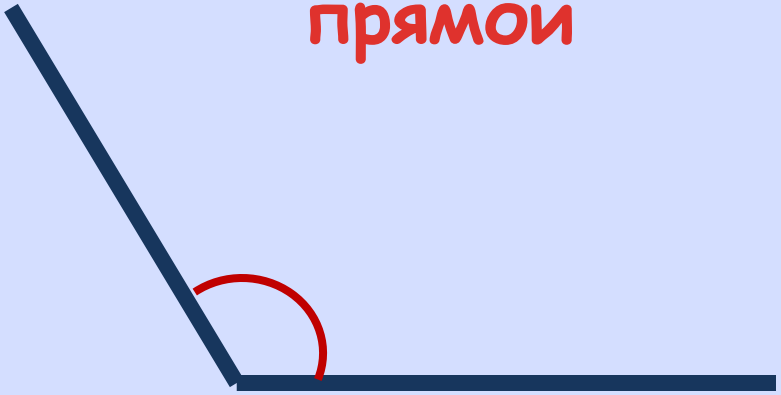

тупой

ТРАНСПОРТИР

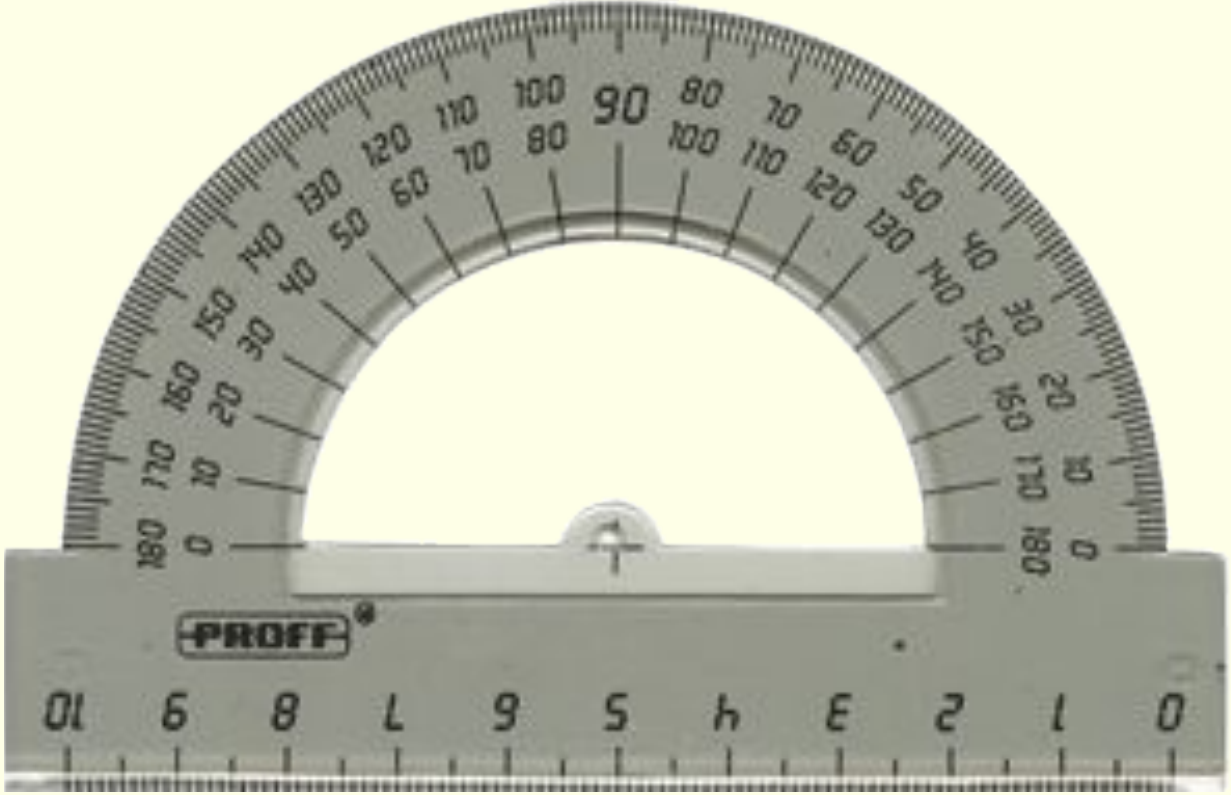

История возникновения транспортира.

Разновидности транспортира

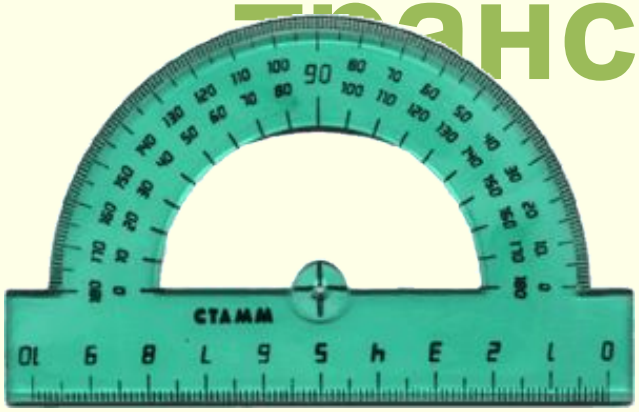

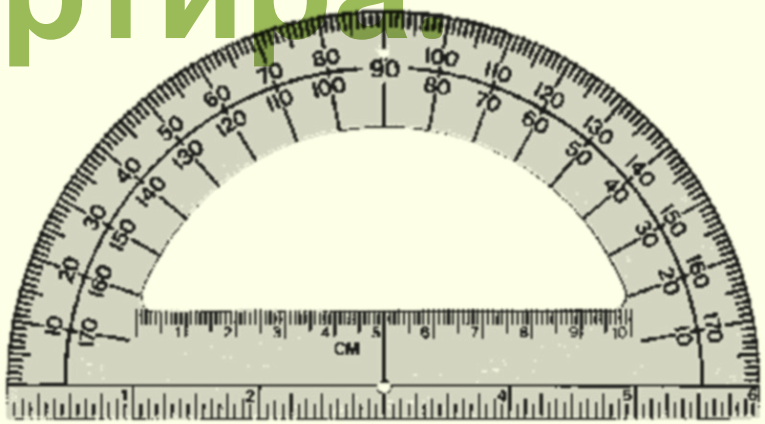

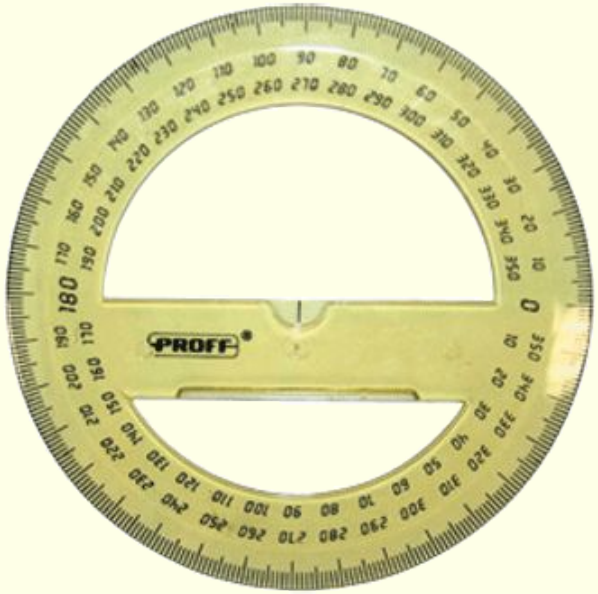

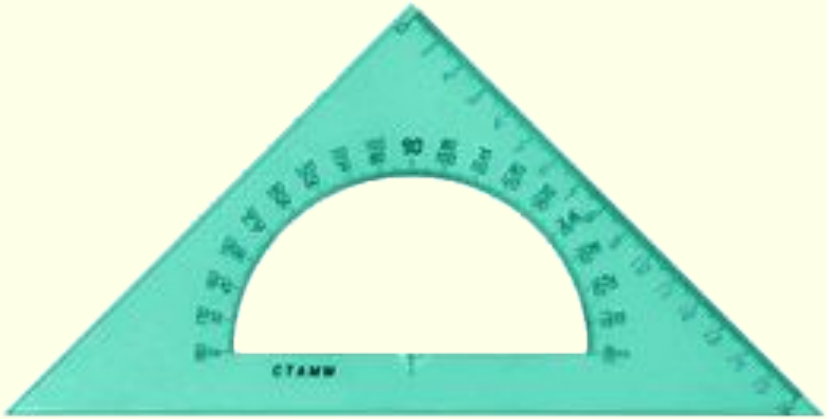

Измерение углов транспортиром.

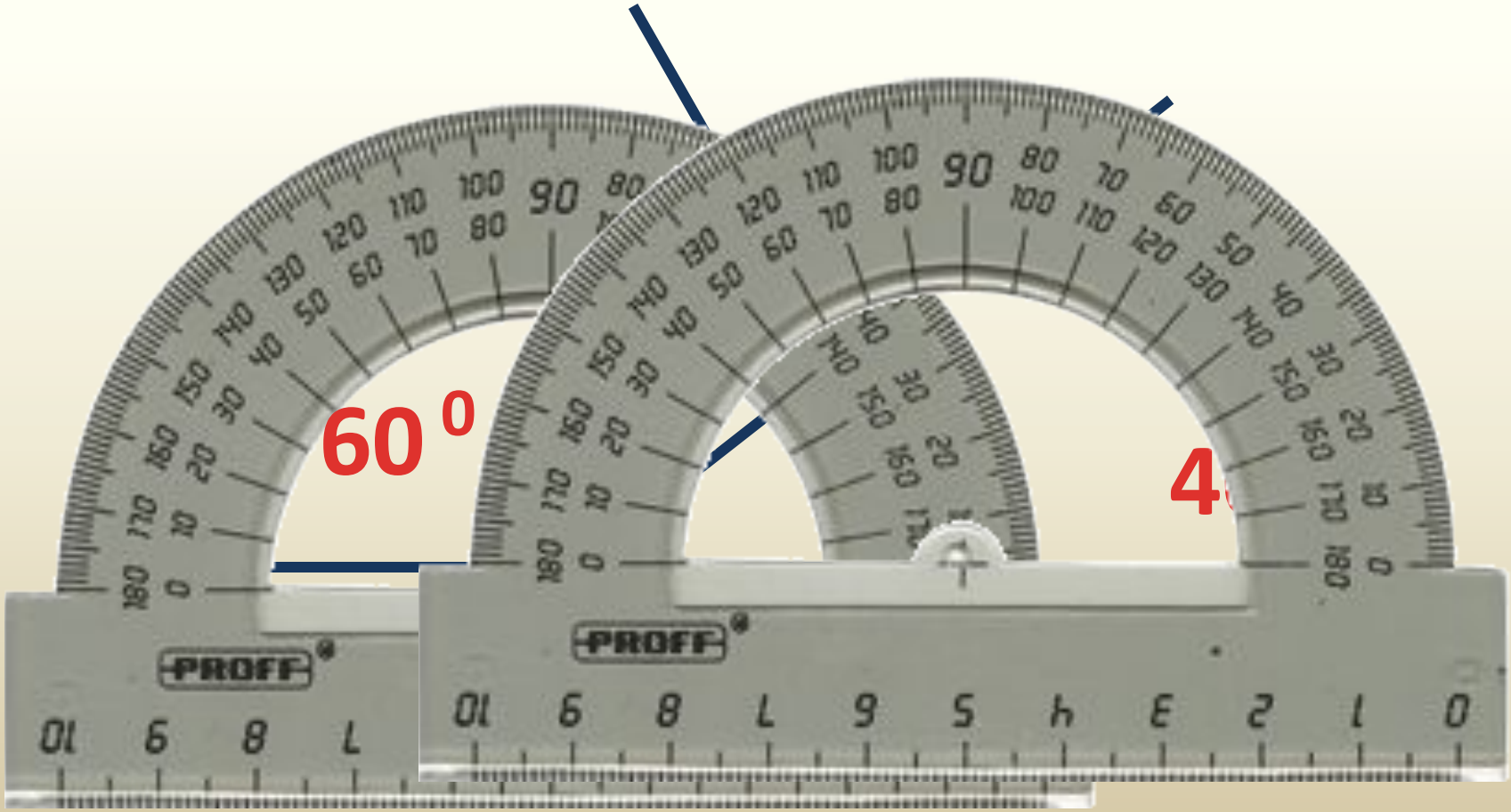

Алгоритм:

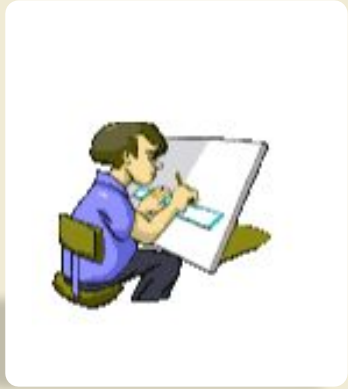

1. Совместить вершину угла с центром на транспортире.

2. Один из лучей совместить с нулевой отметкой на транспортире.

3. Посмотреть, через какую отметку проходит другой луч, и назвать градусную меру угла.

Формирование умений и навыков.

РТ, часть 2,

№ 49, 50, 51, 52.

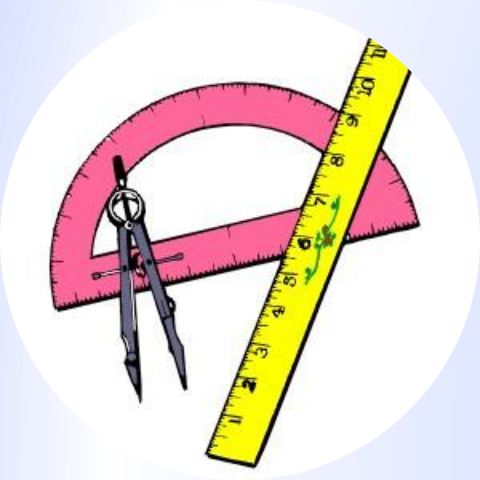

Учебник,

№ 478, 481 (а), 482 (а).

Физкультминутка «Истинно — ложно»

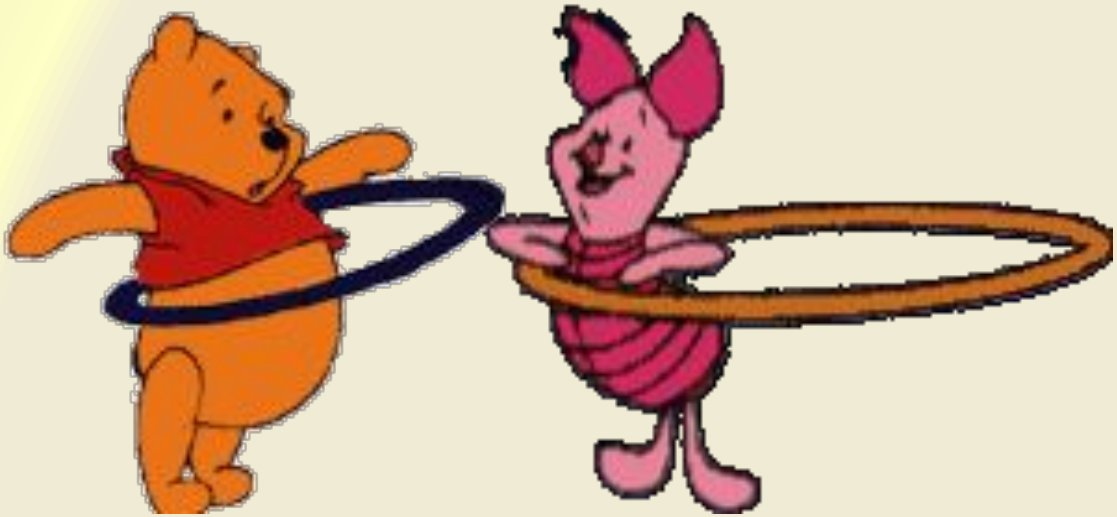

Самостоятельная работа по карточкам.

1 группа.

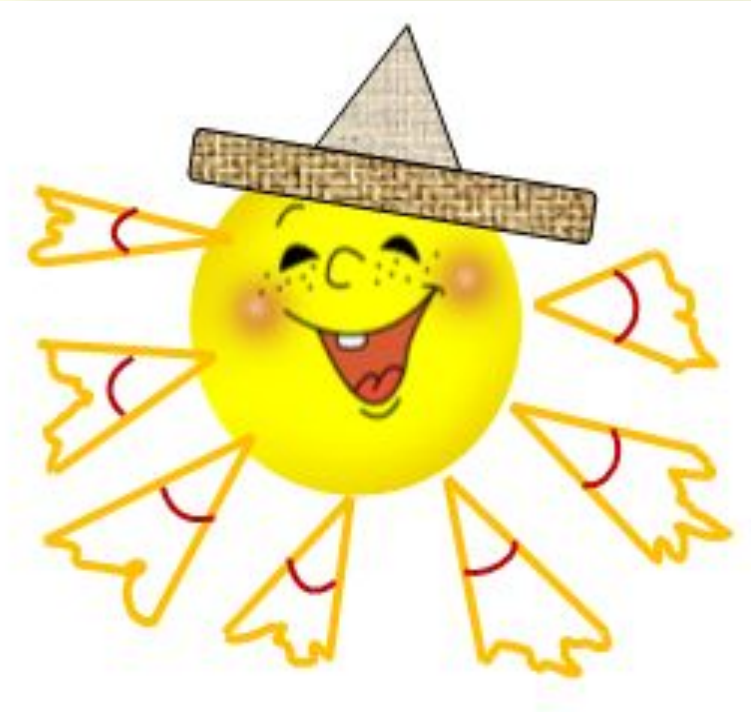

Задание: ИЗМЕРЬТЕ ВЕЛИЧИНУ УГЛОВ СОЛНЫШКА.

2 группа.

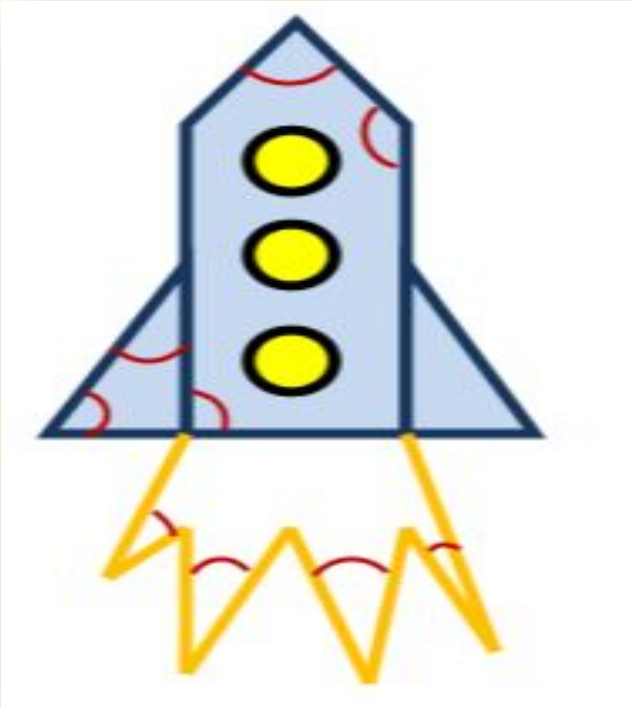

Задание: ИЗМЕРЬТЕ ВЕЛИЧИНУ УГЛОВ НА РАКЕТЫ.

Итоги урока.

НАЙДИТЕ НЕВЕРНЫЕ ВЫСКАЗЫВАНИЯ

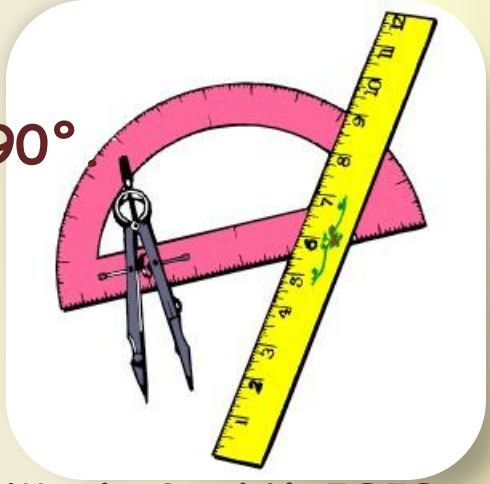

1) Углы измеряют с помощью линейки.
2) Углы измеряют с помощью транспортира.
3) Единицы измерения углов - килограммы.
4) Единицы измерения углов - градусы.
5) 1° равен 1/180 части развернутого угла.
6) Развернутый угол имеет градусную меру 180°.
7) Острый угол меньше развернутого.
8) Прямой угол имеет градусную меру 90°
9) Тупой угол больше развернутого.
10) Острый угол меньше прямого.
11) Прямой угол больше тупого.
12) Тупой угол больше прямого, но меньше развернутого.

Домашнее задание.

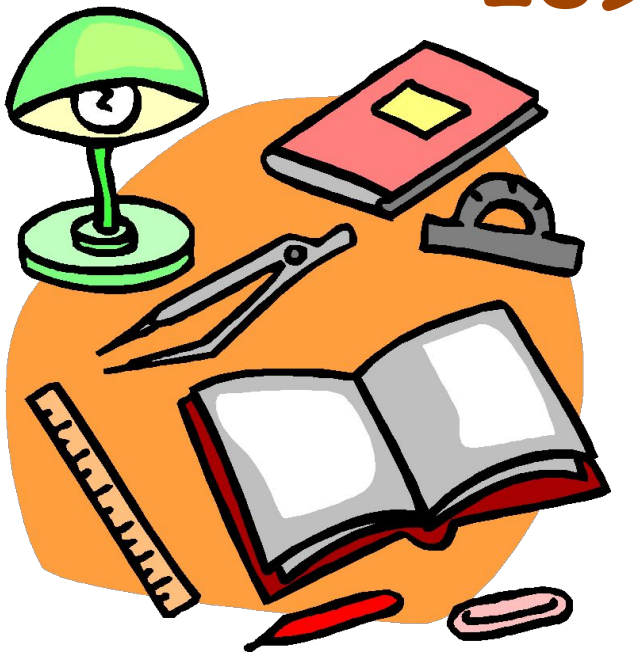

УЧЕБНИК

№ 479, 481 (б), 482 (б), 289 (в).