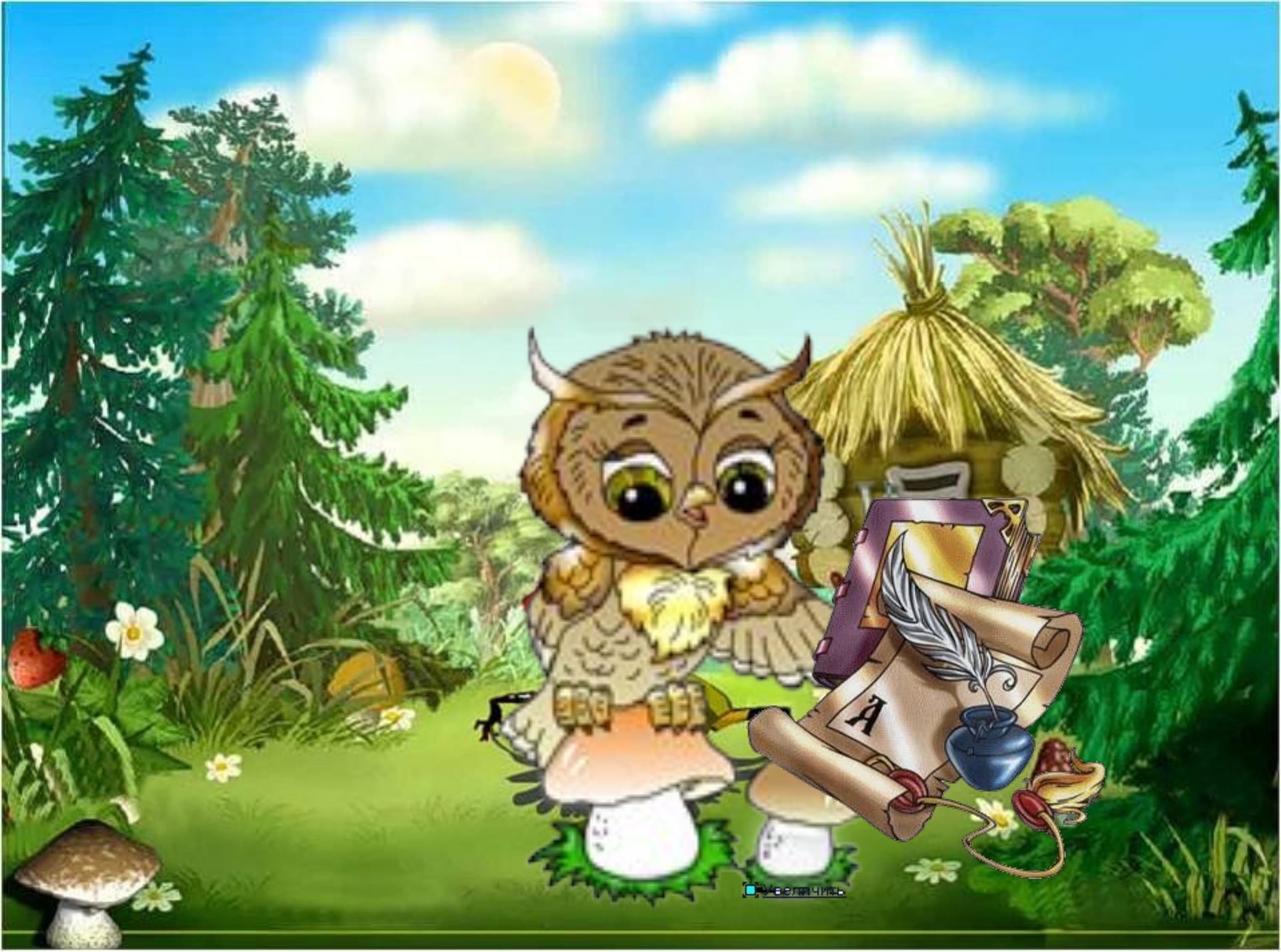
А

Сложение и вычитание в пределах 20.

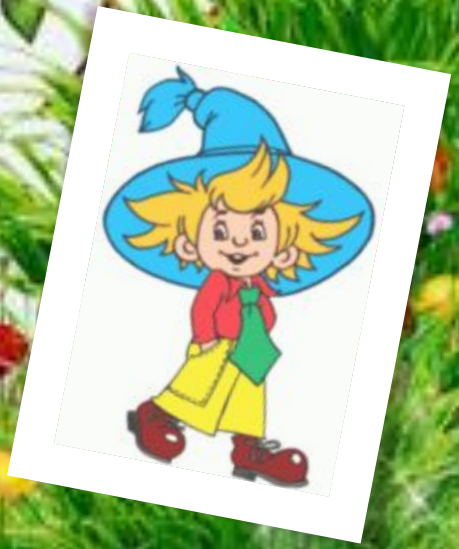

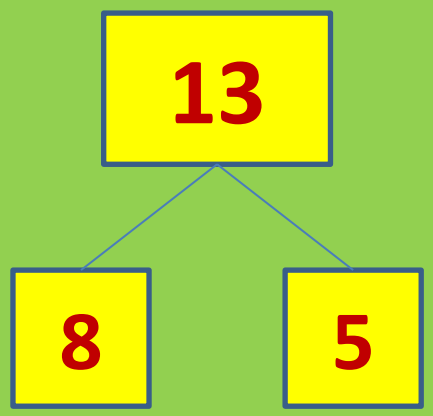

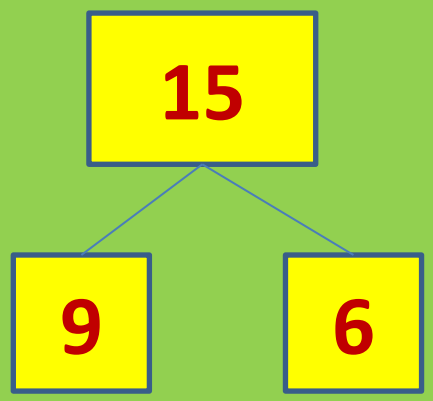

8 + 5 = 13

5 + 8 = 13

13 - 8 = 5

13 - 5 = 8

9 + 6 = 15

6 + 9 = 15

15 - 9 = 6

15 - 6 = 9

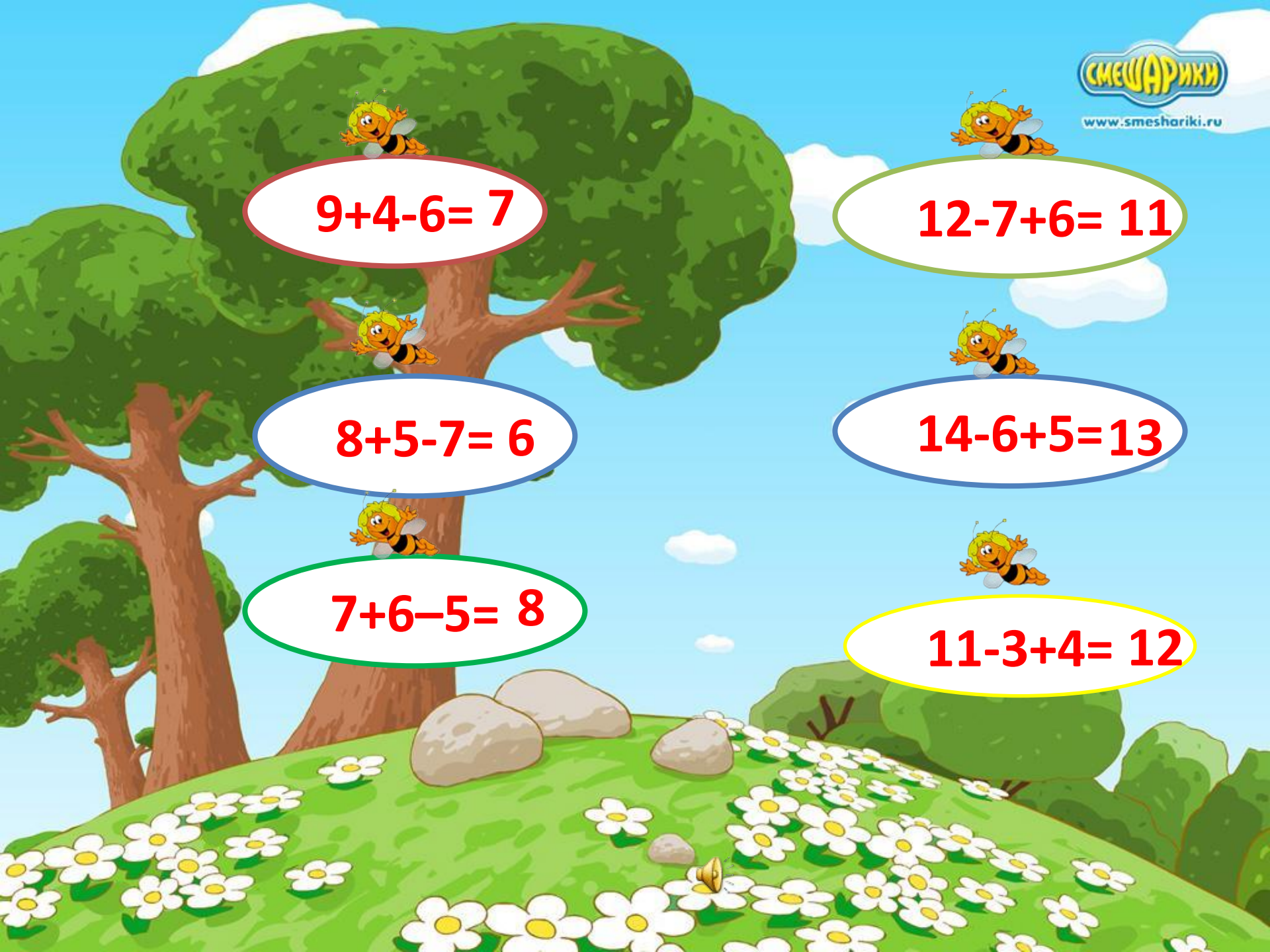
9+4-6= 7
12-7+6= 11
8+5-7= 6
14-6+5=13
7+6–5= 8
11-3+4= 12
www.smeshariki.ru

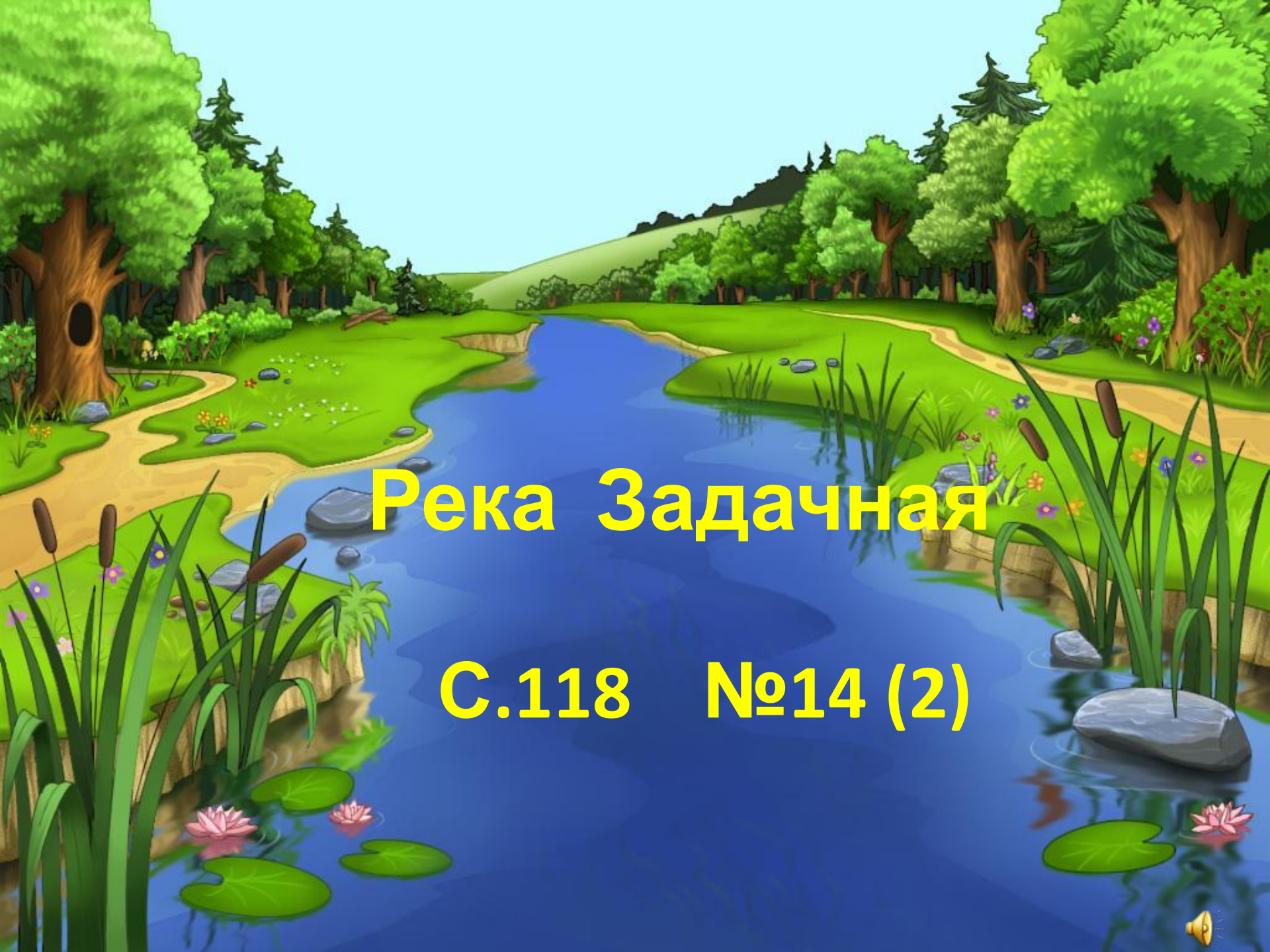

Река Задачная

С.118 №14 (2)

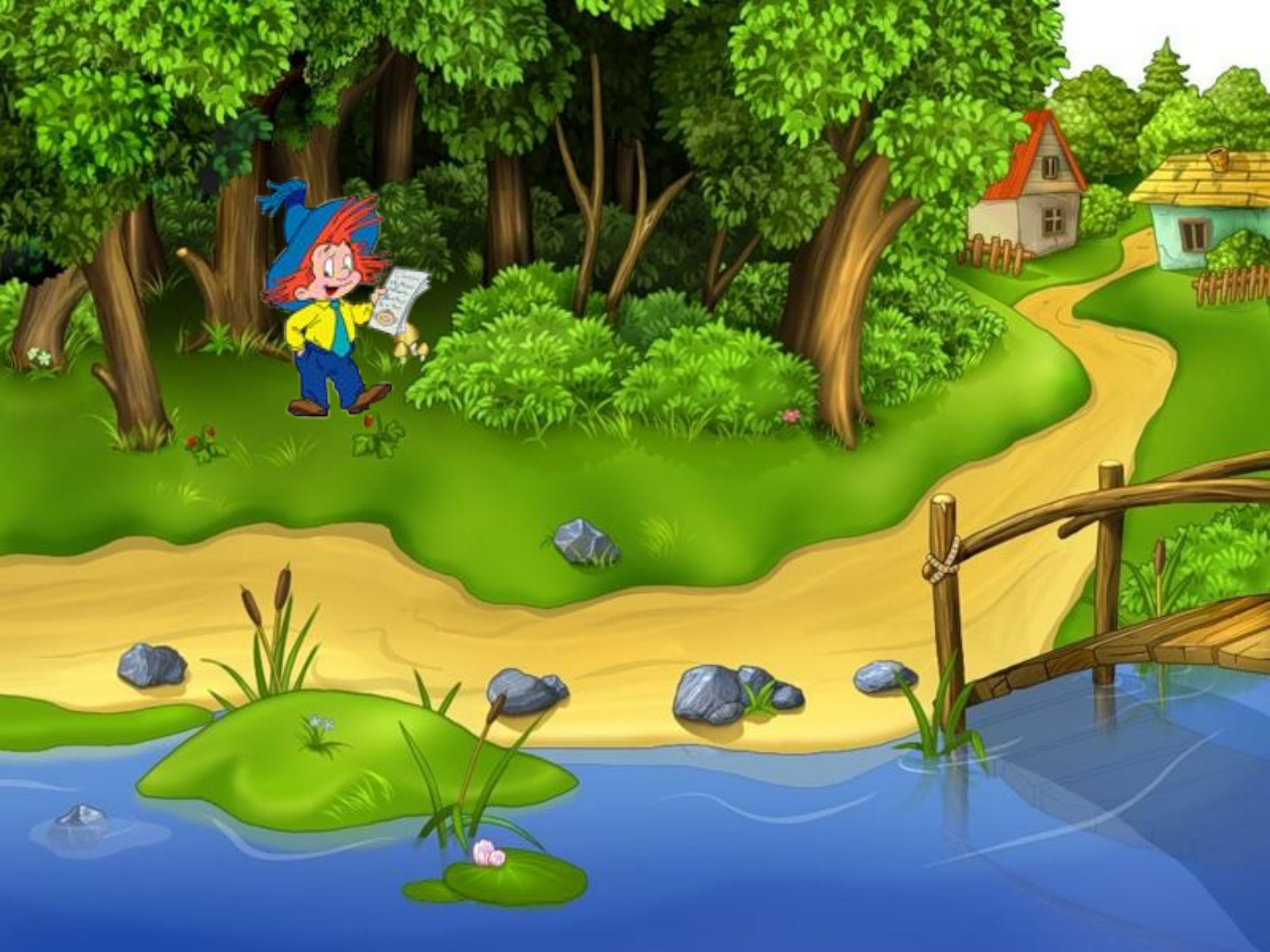

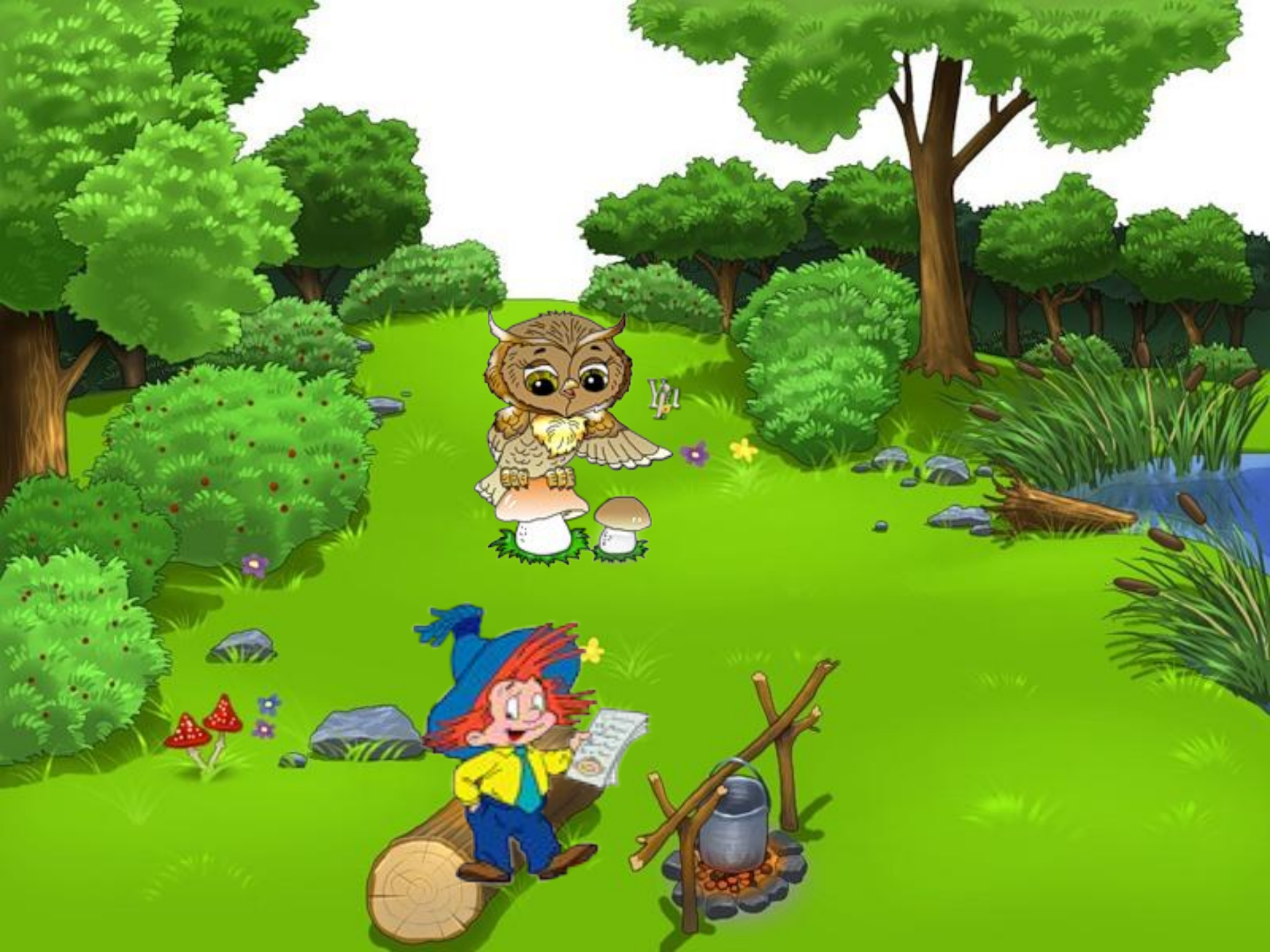

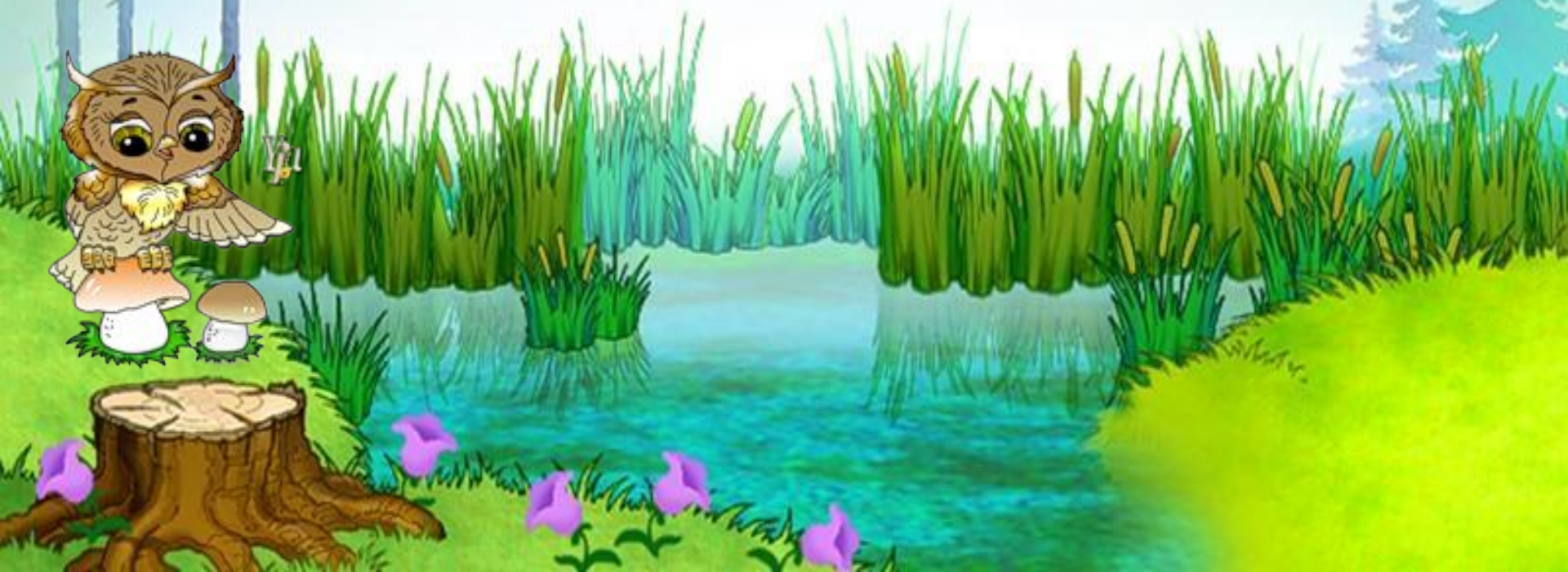

I –отрезок 11 см

II – отрезок на 3 см меньше

Найти длину второго отрезка и построить эти отрезки.

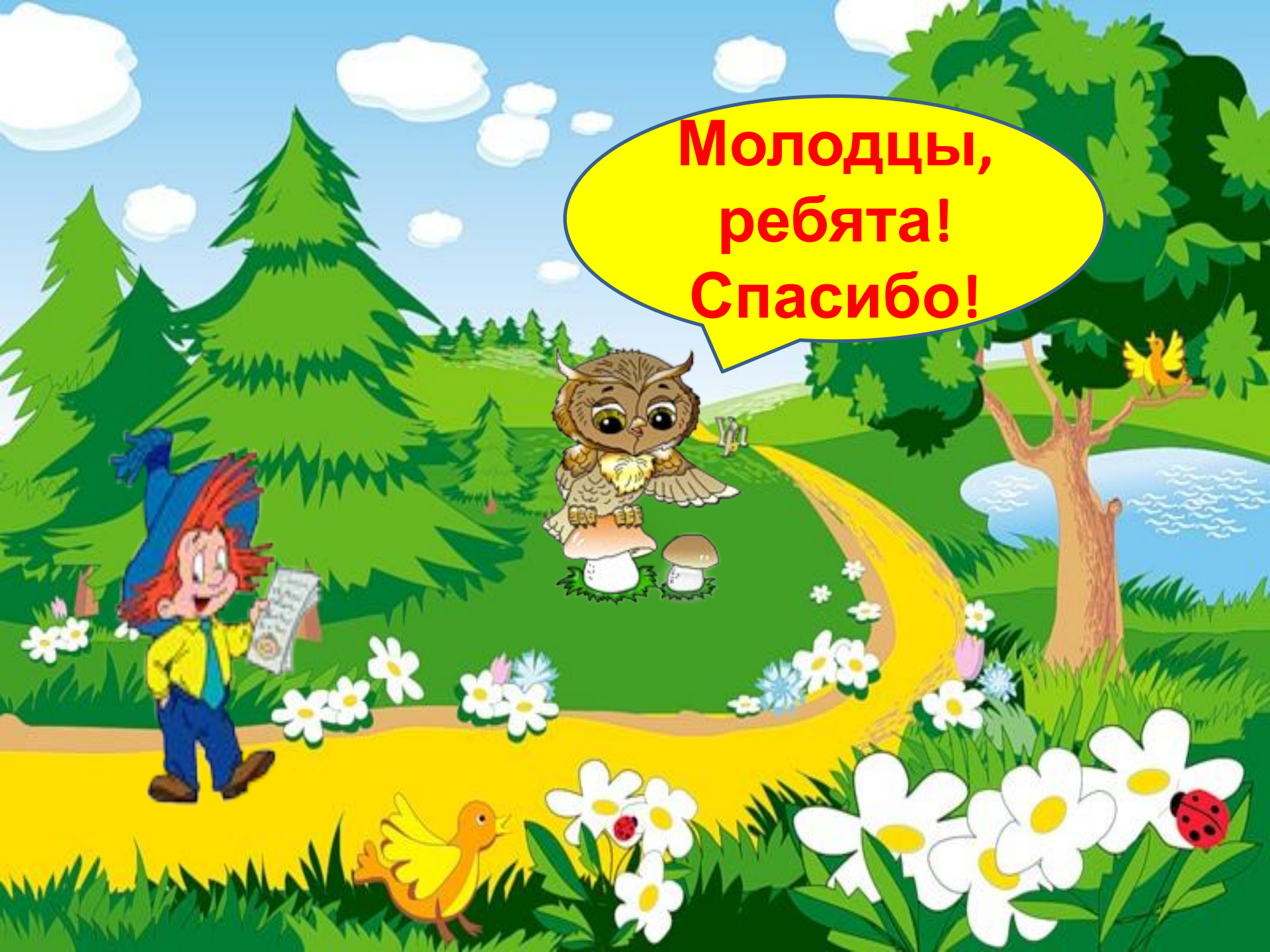
Молодцы, ребята! Спасибо!