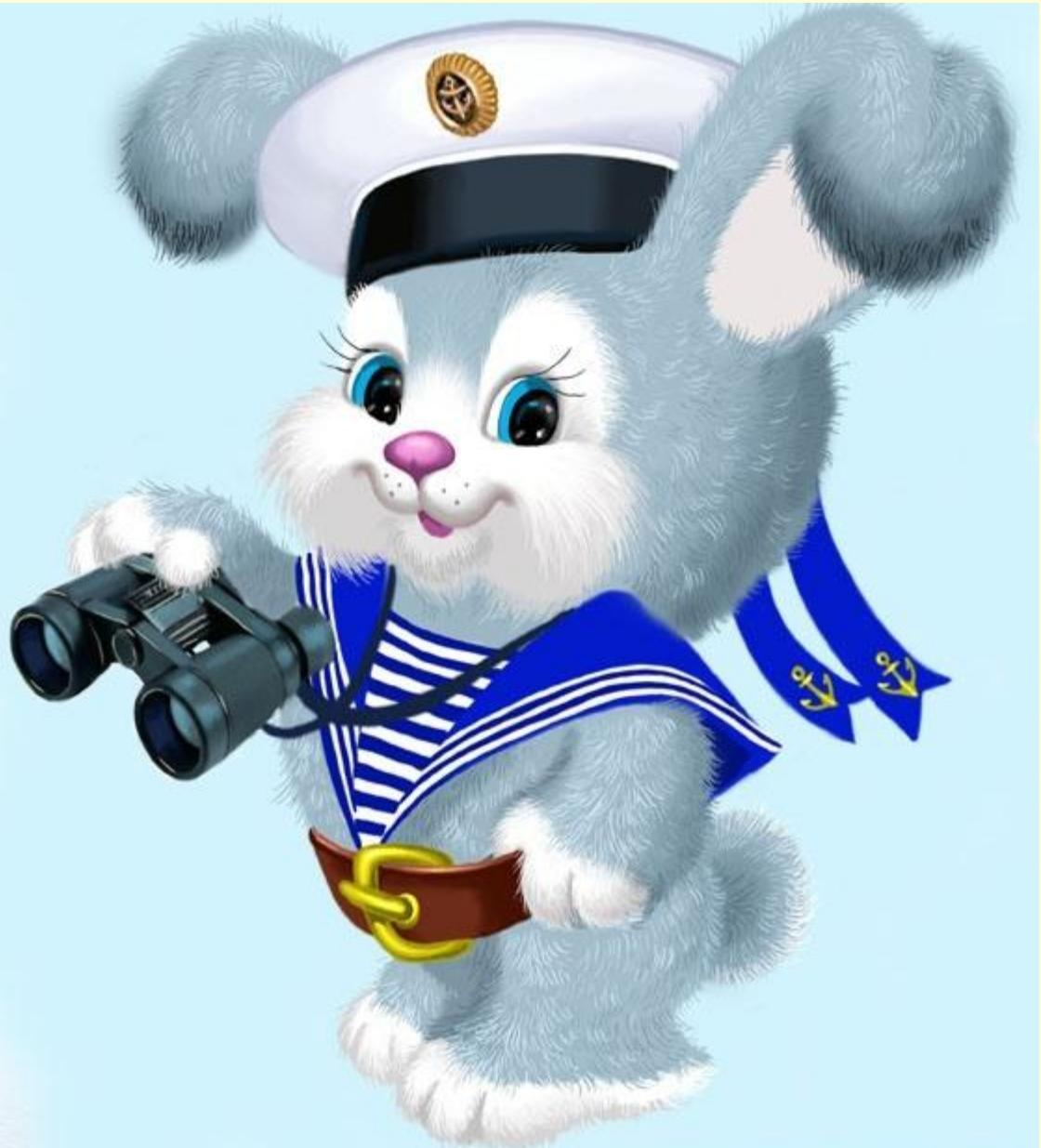

50+30=80

40+8= 48

42+7= 49

63+10= 73

100-10=90

94-80=14

70-30= 40

67-40=27

Смелость

Ум

Выносливость

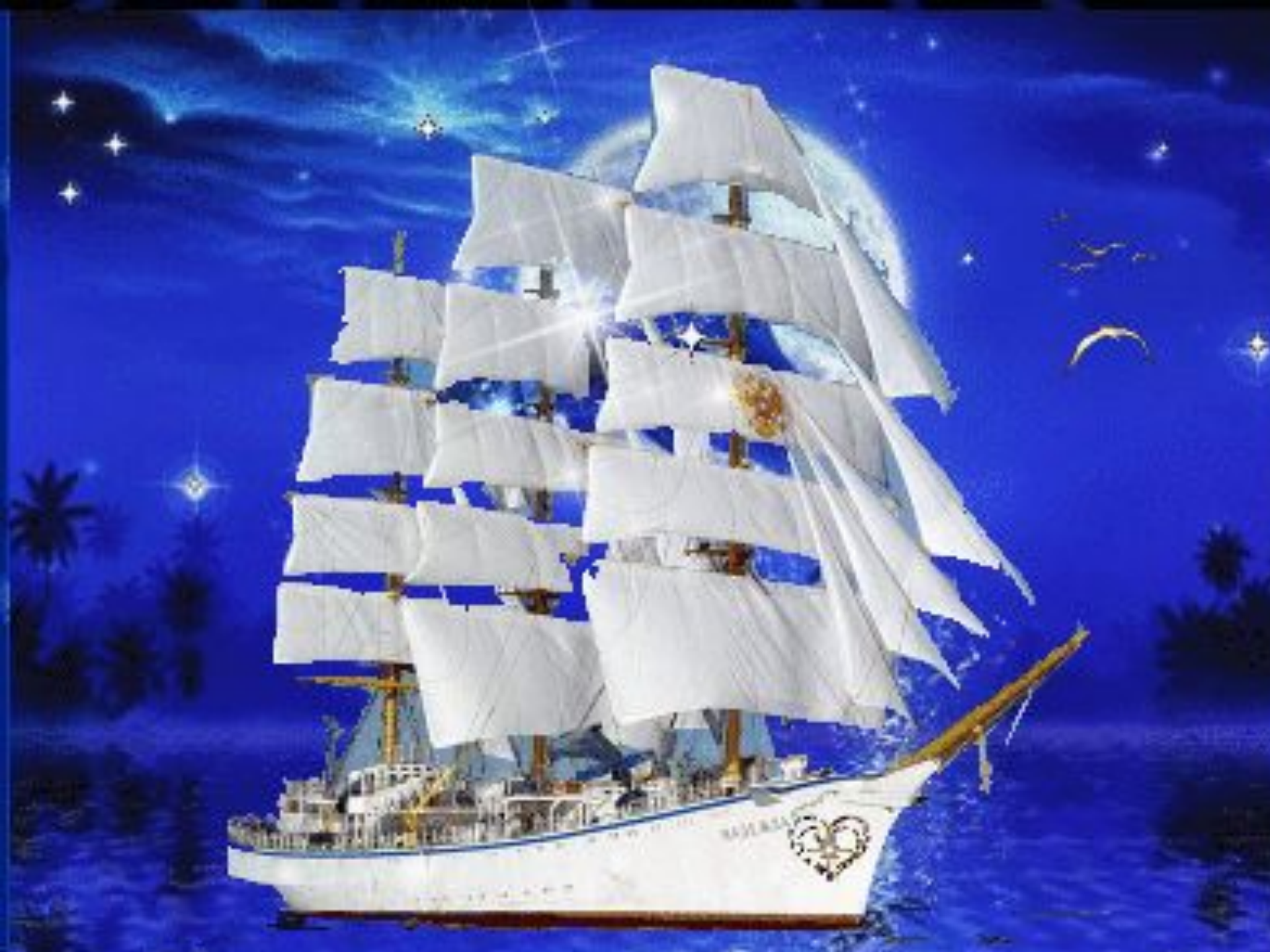

олуг	угол
сунок	конус
гурк	круг
твардак	квадрат

Магические треугольники

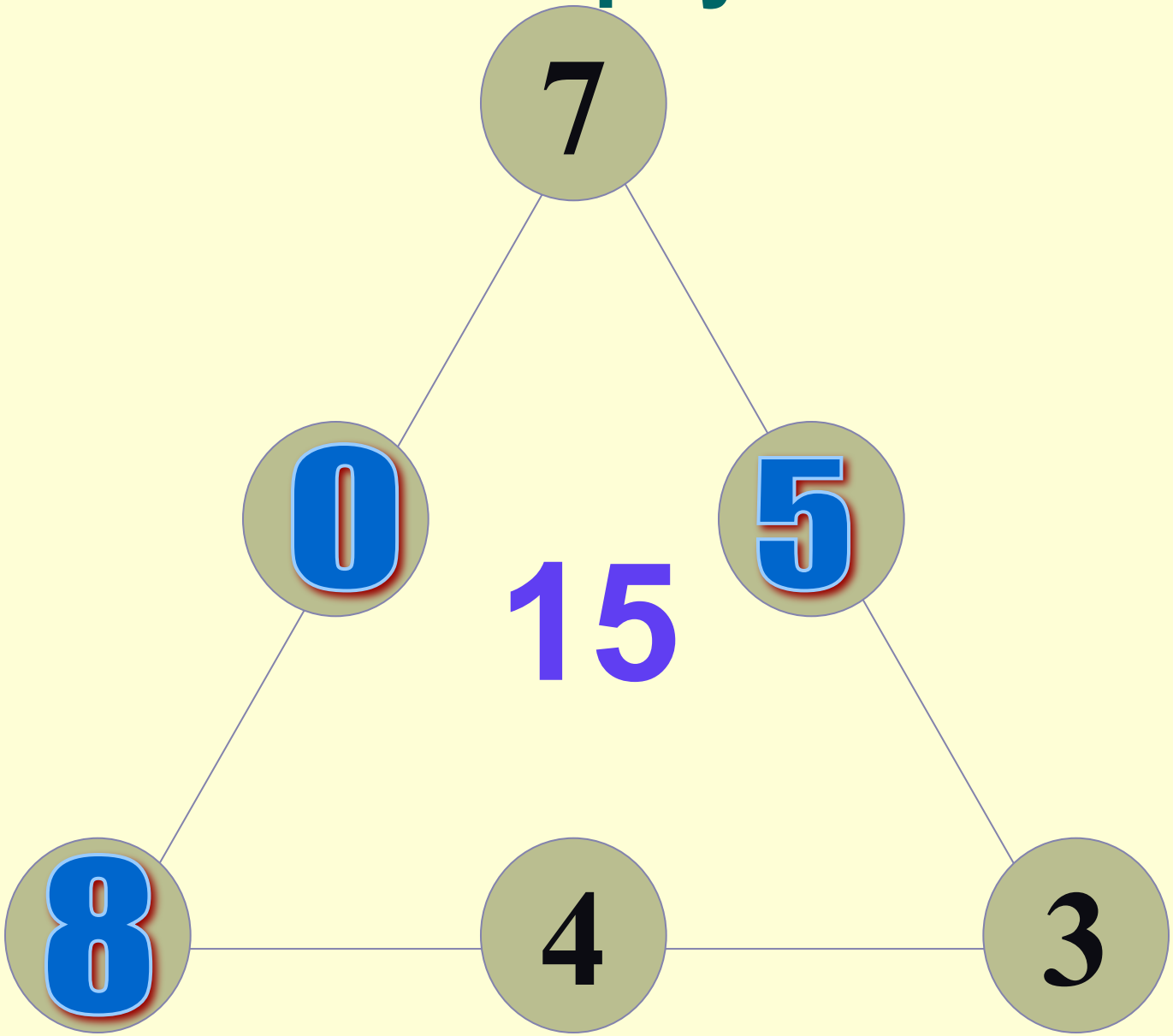

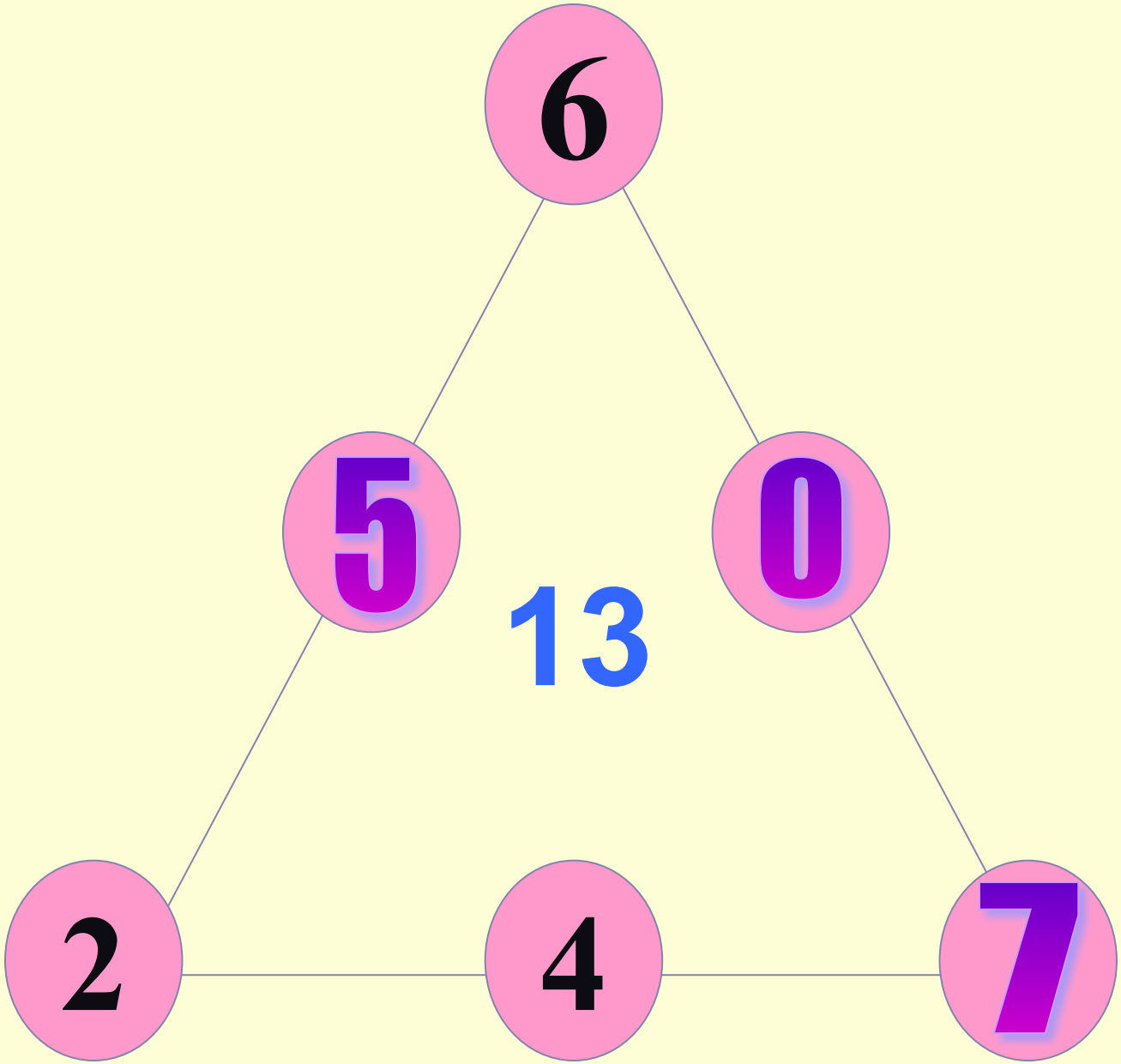
6
5
0
13
2
4
7

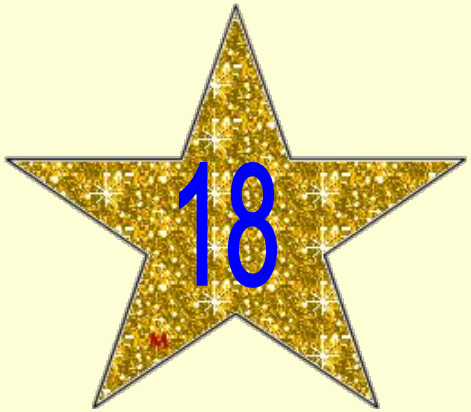
18

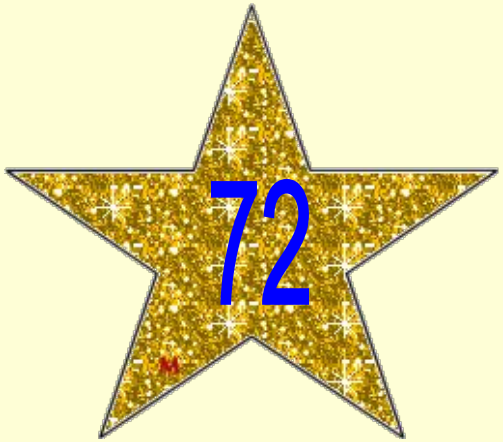
72

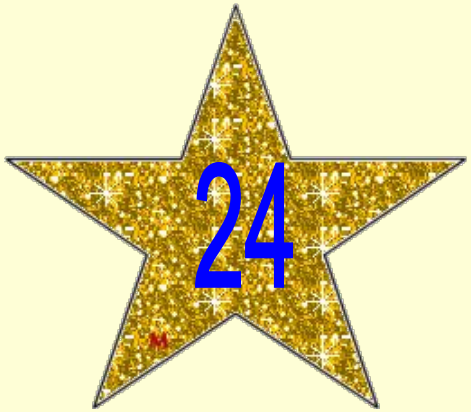
24

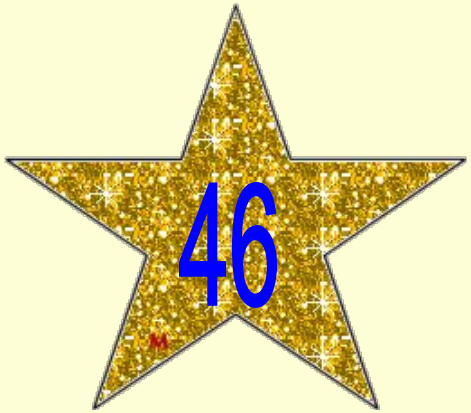
46

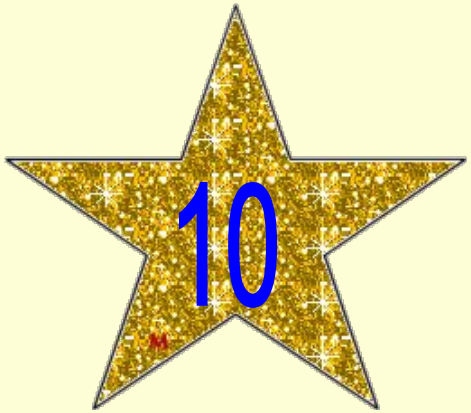
10

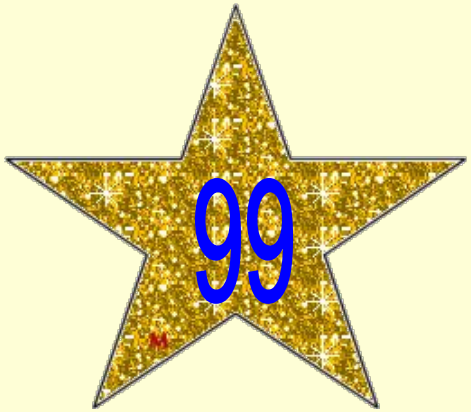
99

Физминутка

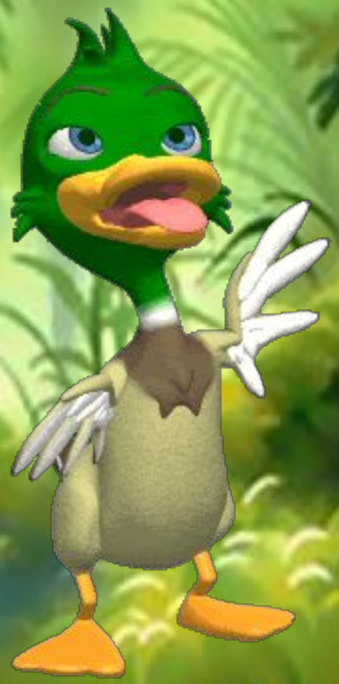

Узнаём новое

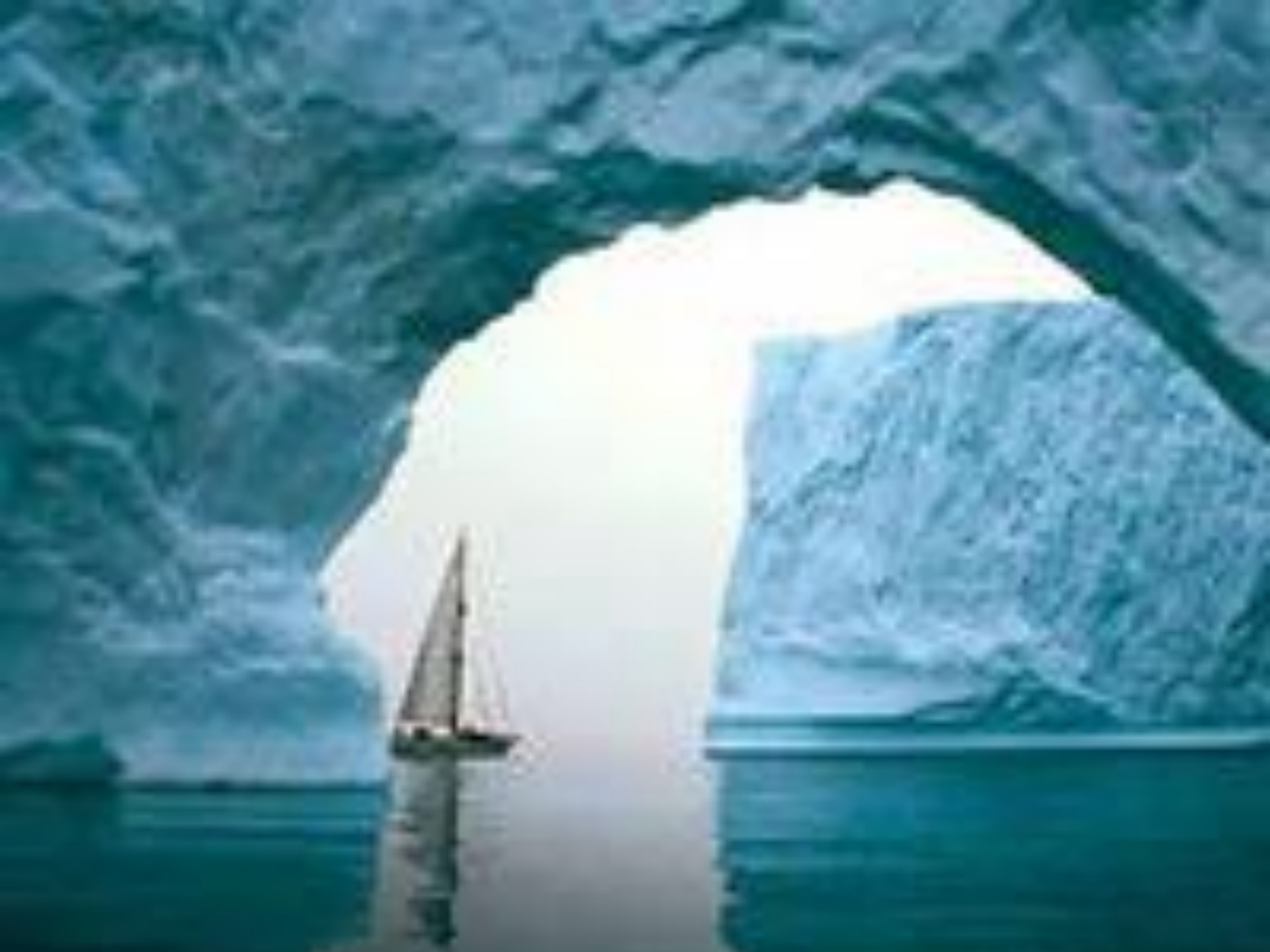

Сумма длин всех сторон многоугольника – это периметр. Периметр обозначается латинской буквой Р.

Р = 5см + 3см + 5см + 3см = 16 см

Р = 2см + 2см + 2см + 2см = 8 см

Р = 4см + 4см + 4см = 1 2 см

Применяем новые знания

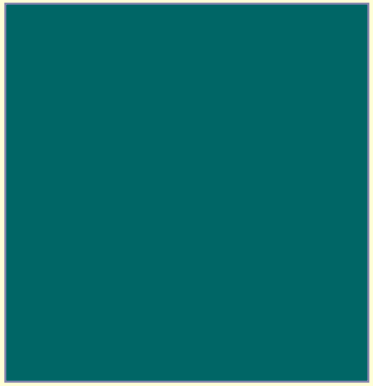

Начертите квадрат со стороной 4 см. Найдите сумму длин всех его сторон.

4 см

4 + 4 + 4 + 4 = 16 (см)

Ответ: сумма длин сторон квадрата равна 16 см.

Применяем новые знания

- **Начертите прямоугольник, ширина которого равна 2 см, а длина 4 см. Найдите периметр (Р) этого прямоугольника.**

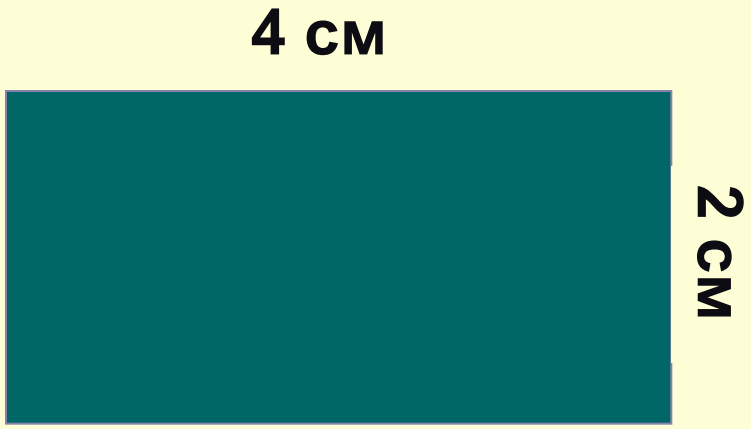

Р = 4 + 2 + 4 + 2 = 12 (см)

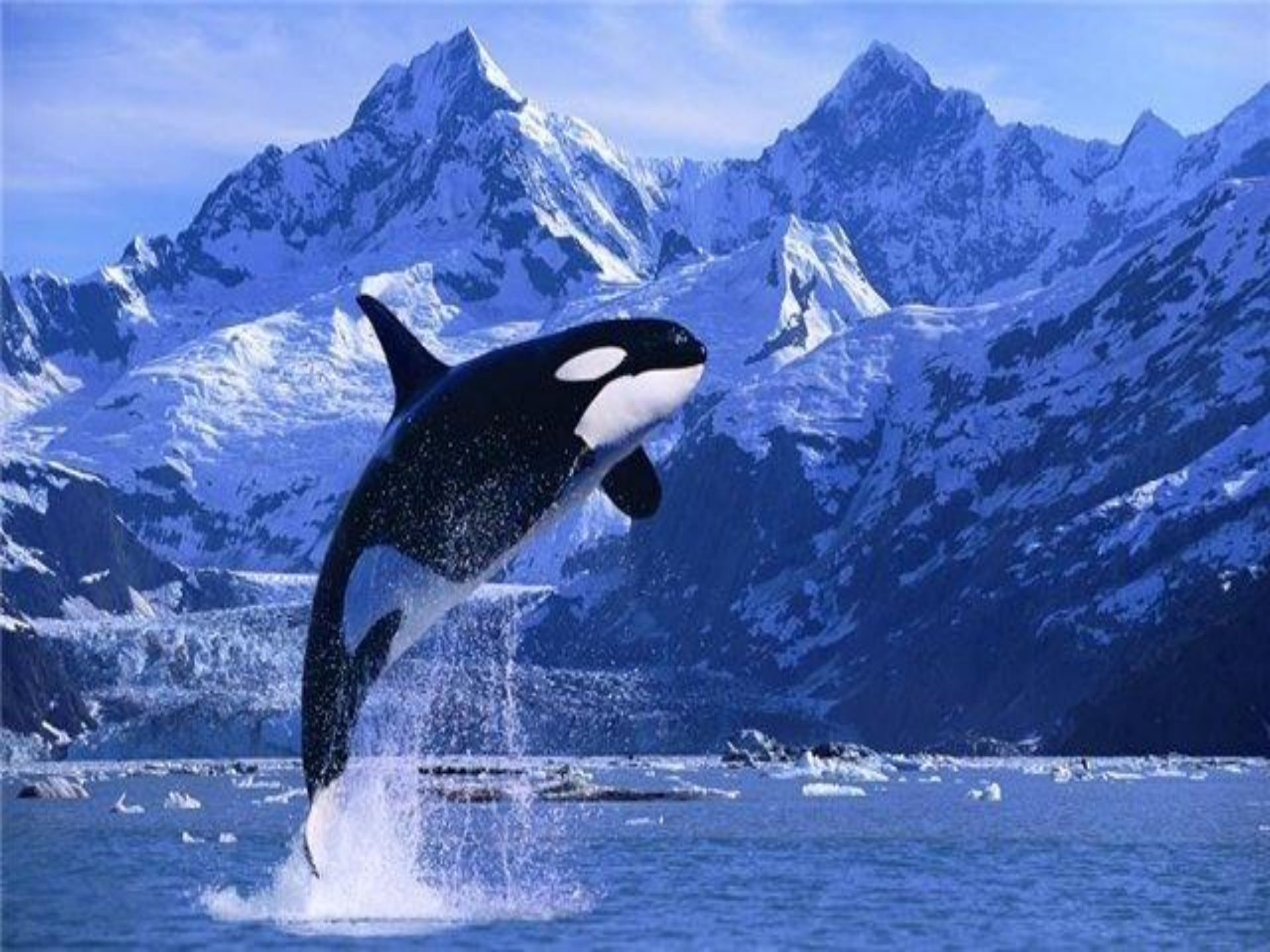

	Кленовые листья	Дубовые листья
Петя	20	10
Вова	2	5

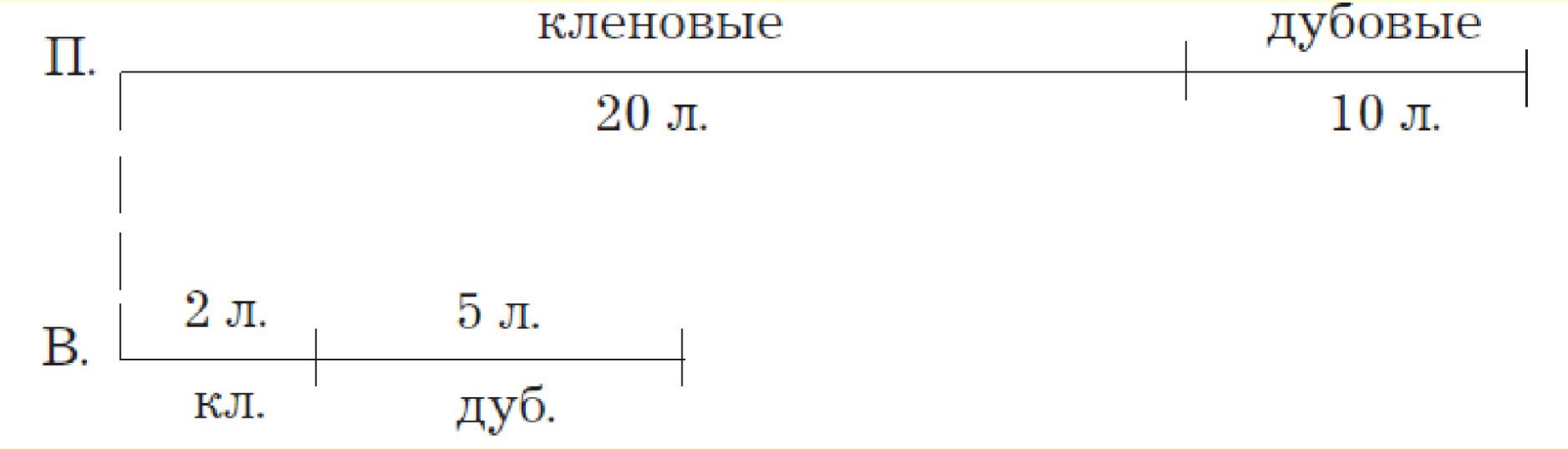

1) (20+10)-(2+5)=23 (л.)- на столько больше листьев собрал Петя

Ответ: на 23 листа меньше

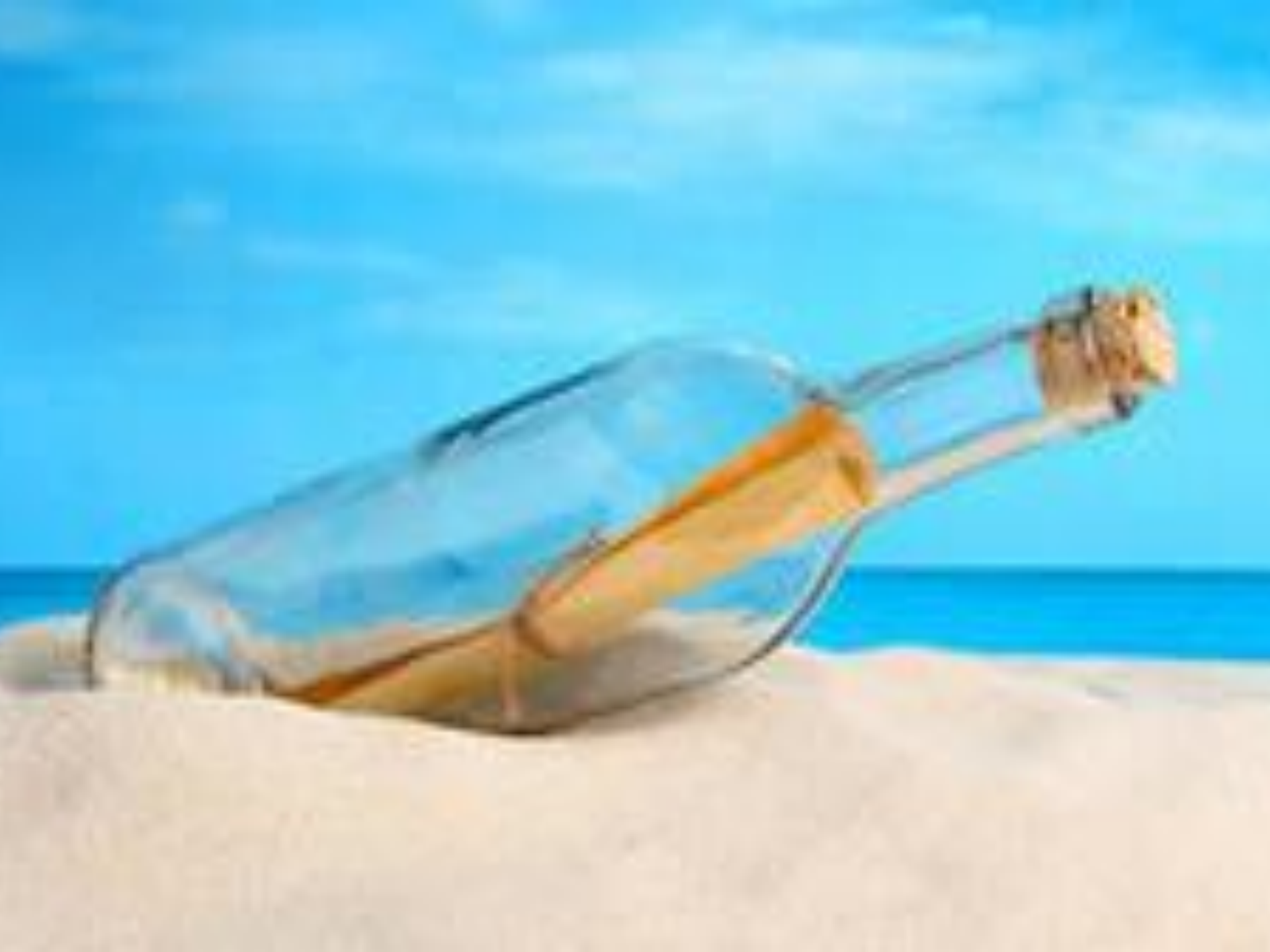

– Что вам нужно было сделать?

– Удалось ли правильно решить задачи?

– Вы сделали всё правильно или были ошибки, недочёты?

– Вы решили всё сами или с чьей-то помощью?

– Сейчас мы вместе с *… (имена учеников)* учились оценивать свою работу.

ЗНАЮ

Я → ЗАПОМНИЛ

СМОГ

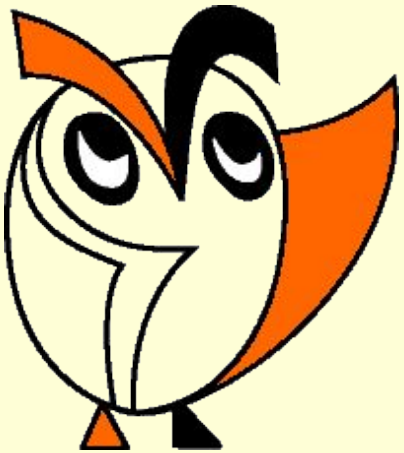

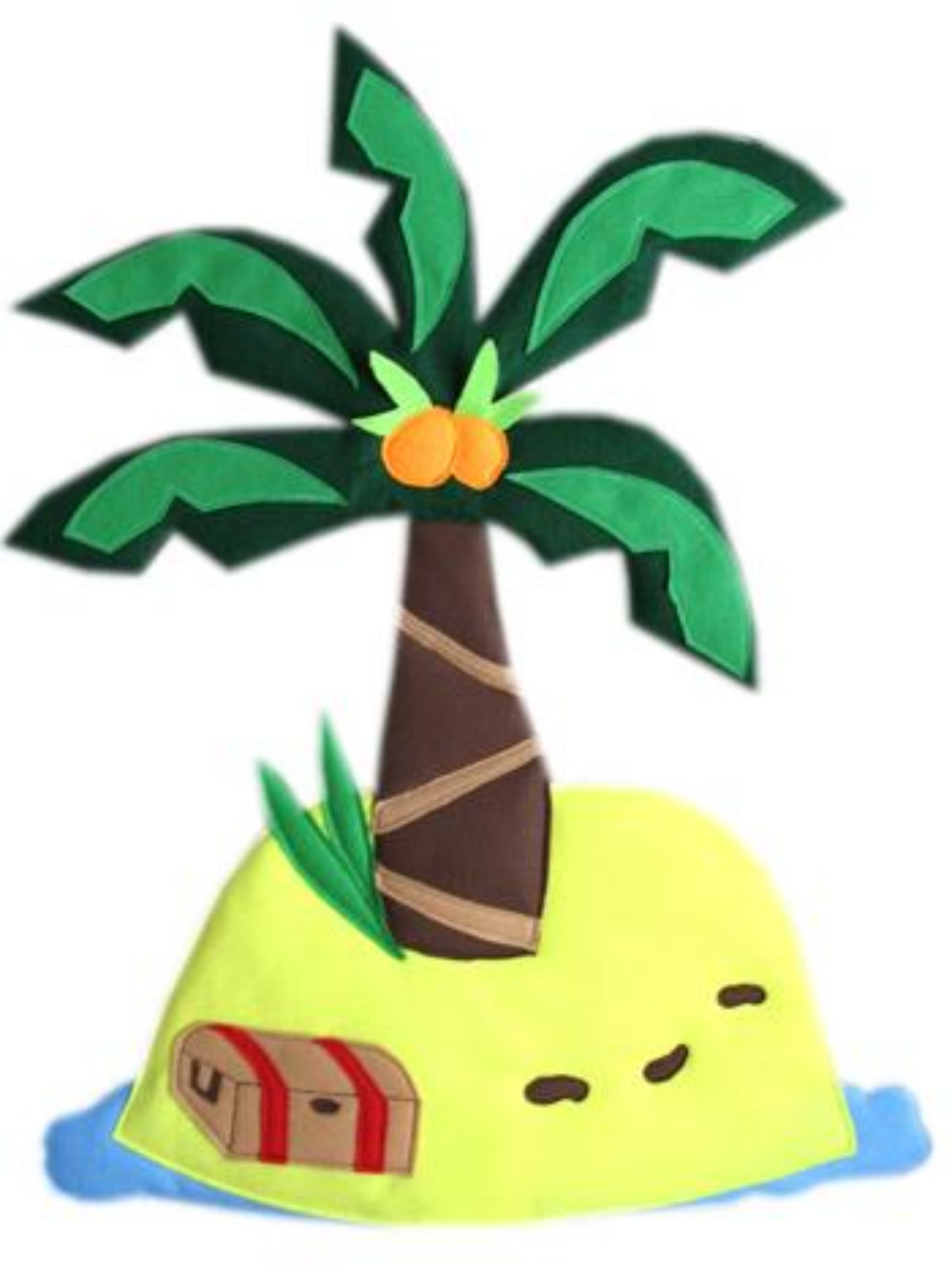

Домашнее задание

1. задание № 3, стр.6

2. задание № 6, стр.7
   Начертите по клеточкам «лишнюю» фигуру и найдите её периметр.

Спасибо за урок!

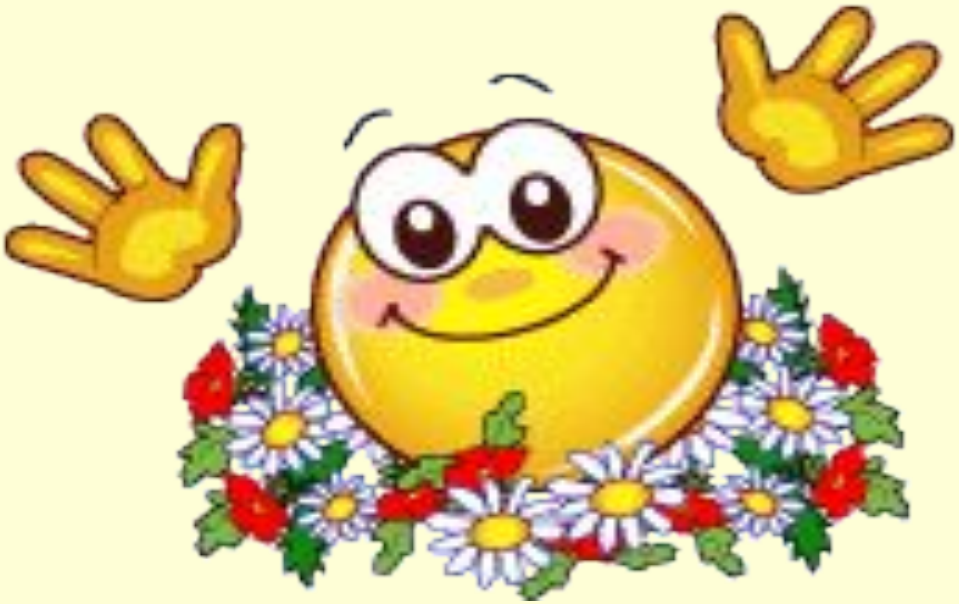