Лосева Ирина Евгеньевна
Учитель математики
МАОУ СОШ №12

Вопросы на повторение

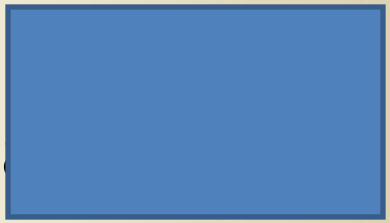

- Прямоугольник - это …
- a - это …
- b - это …
- S= …
- Выражение P = 2* (a + b) называется …
- Прямоугольник, у которого длина и ширина равны, называется …

b

Какая фигура лишняя?

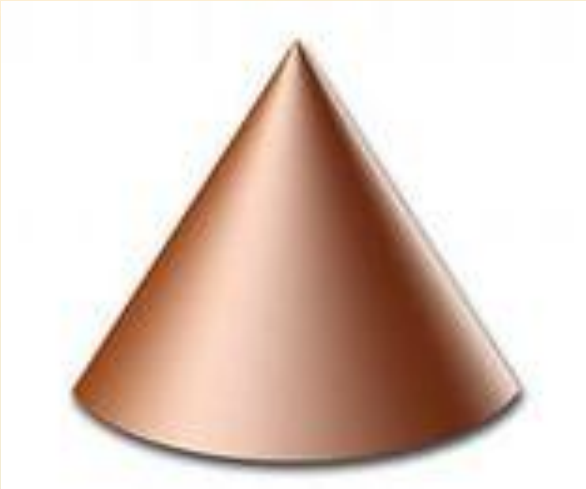

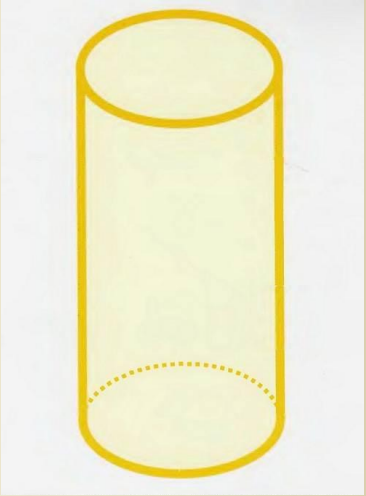

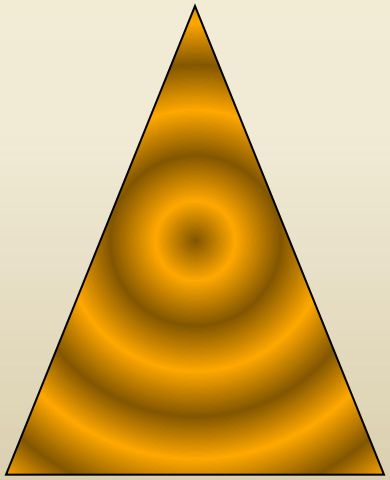

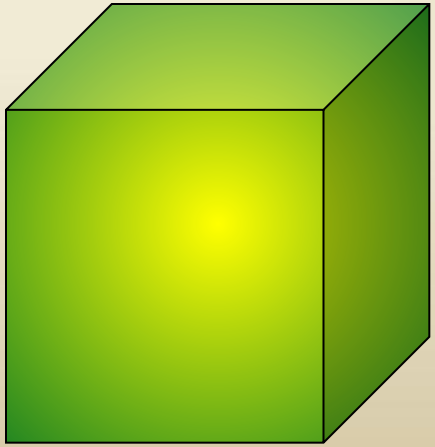

Объемные фигуры

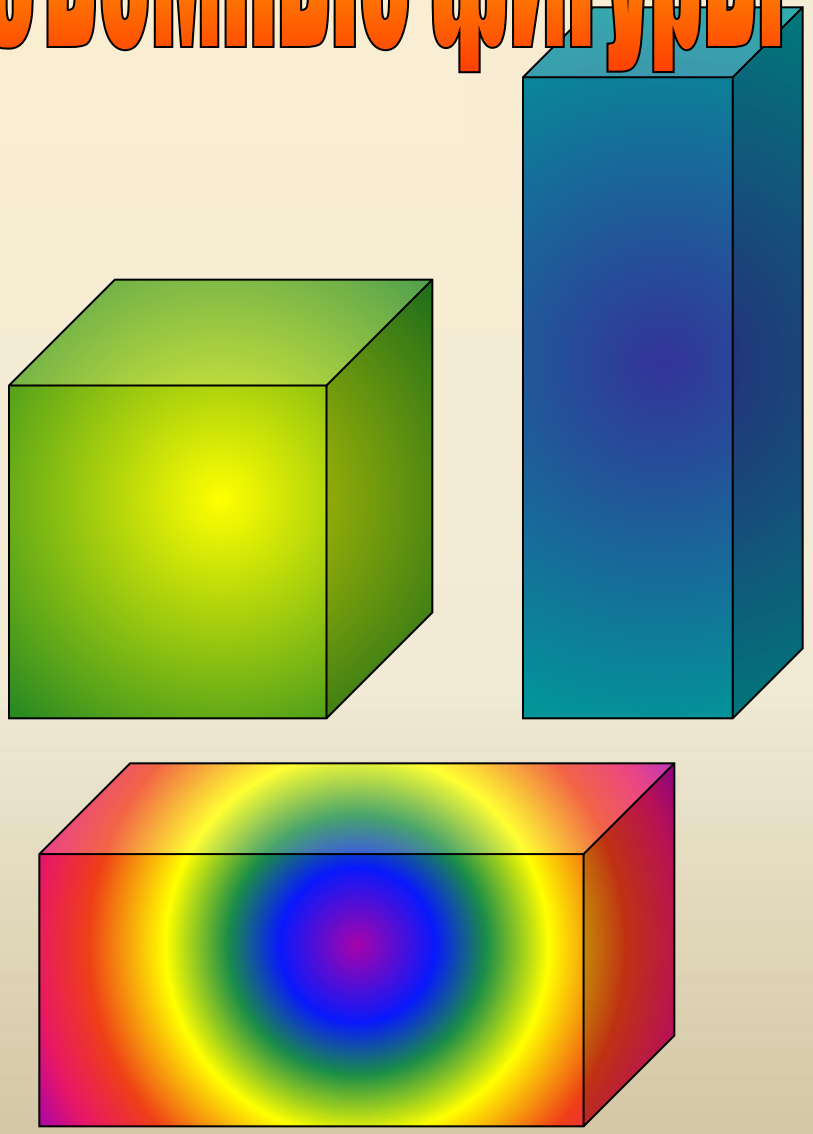

Плоские фигуры

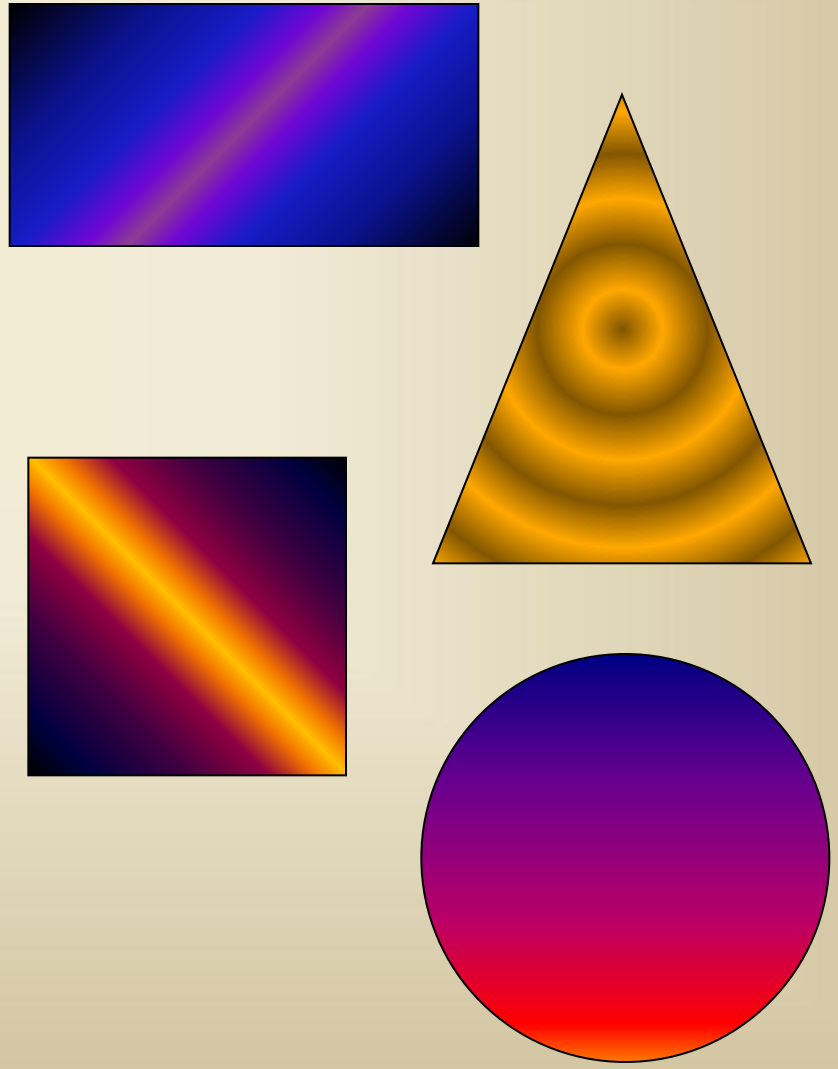

Прямоугольный параллелепипед

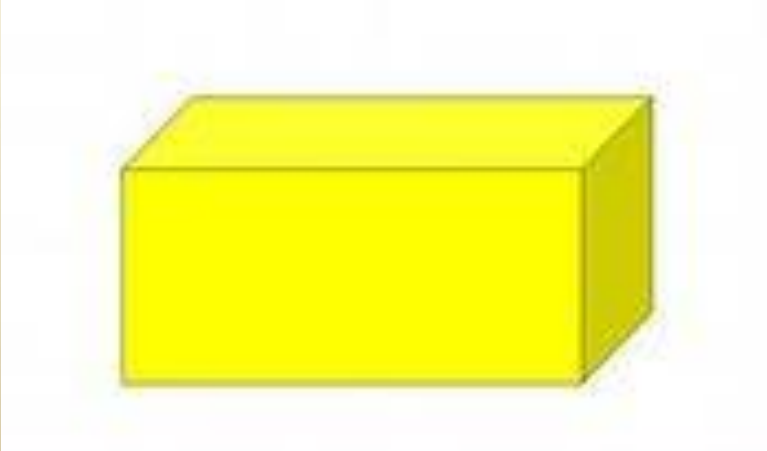

Задача:

Паук сидит в верхнем угла комнаты, двигаться он может только по углам. Ему нужно попасть в противоположный угол комнаты, коротким путем. Как это сделать?

Проверь себя.

№	a	b	c	L
1.	1	2	3	
2.	2	3	4	
3.	3	4	5	

Проверь себя.

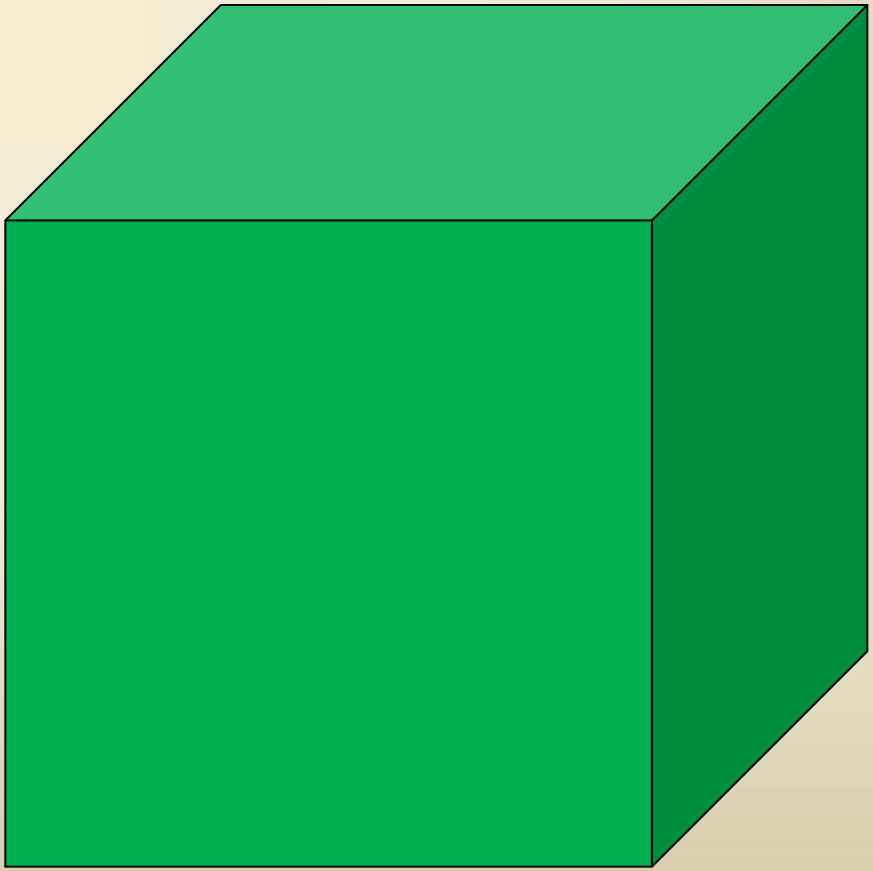

№	a	b	c	L
1.	1	2	3	24
2.	2	3	4	36
3.	3	4	5	48

Куб

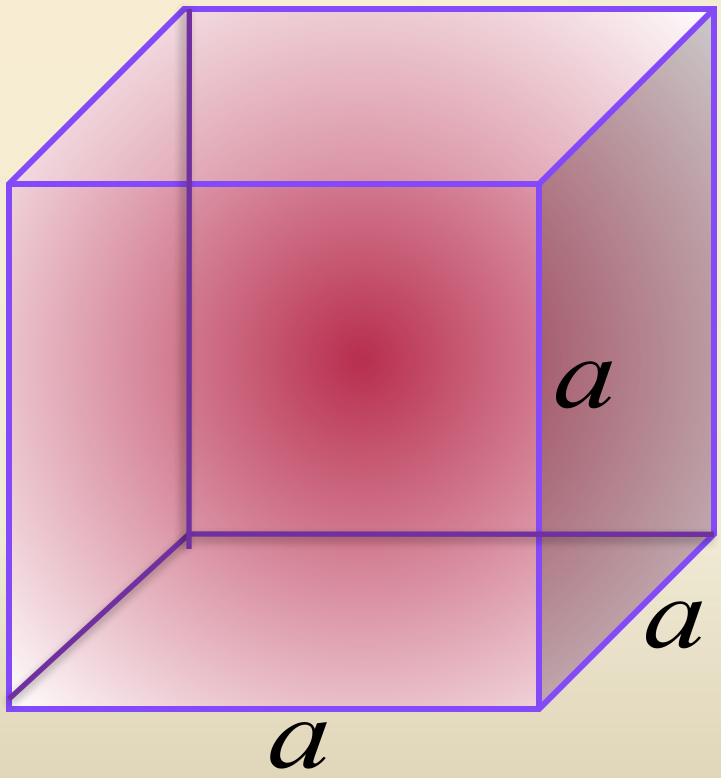

Куб – это прямоугольный параллелепипед, у которого все ребра равны.

Вершин - 8

Ребер - 12

Граней - 6

Спасибо за урок