Умножение в Простоквашино

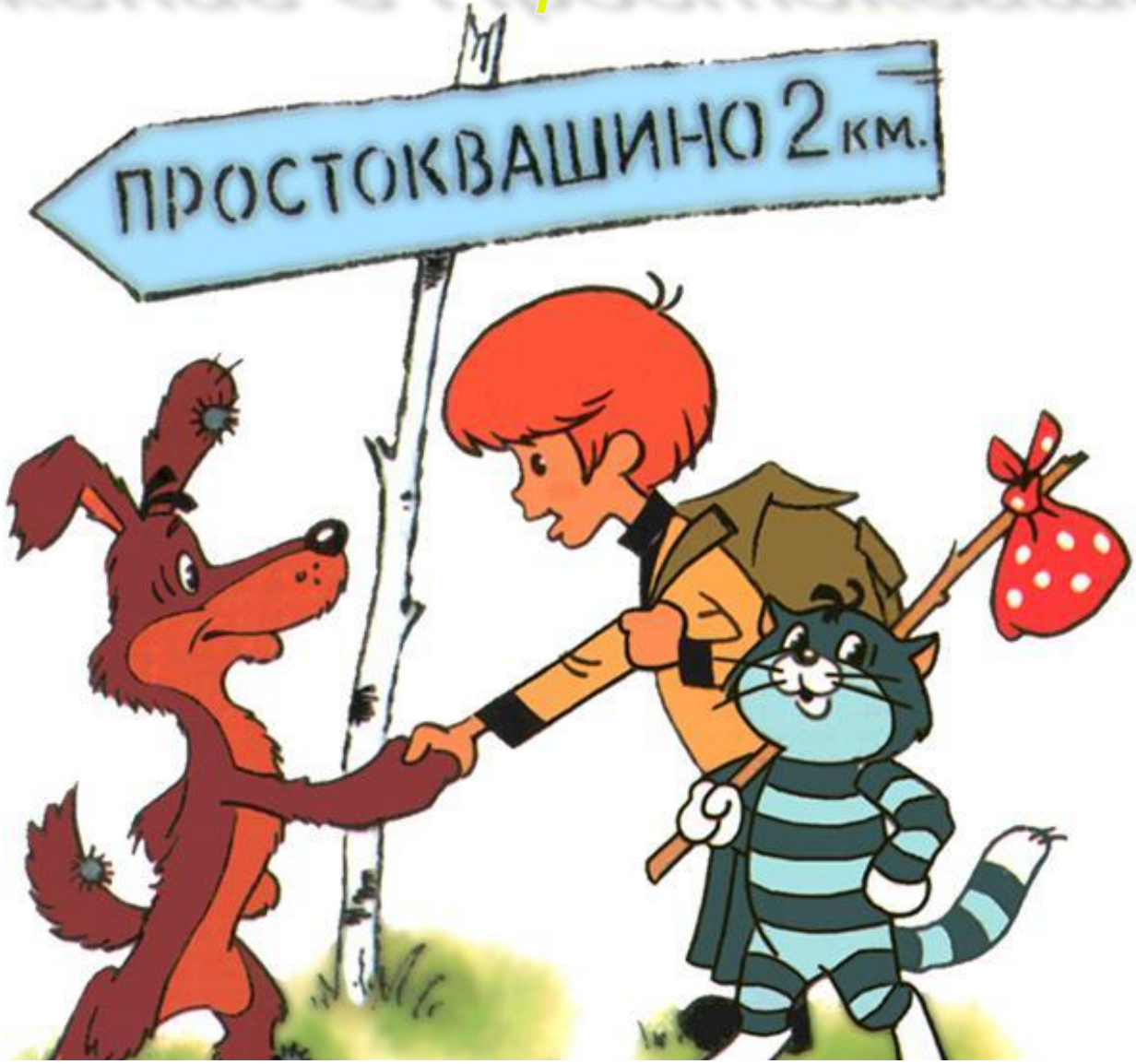

Презентация учителя ГОУ СОШ № 169 г. Санкт-Петербурга

Ефимовой Анны Валерьевны

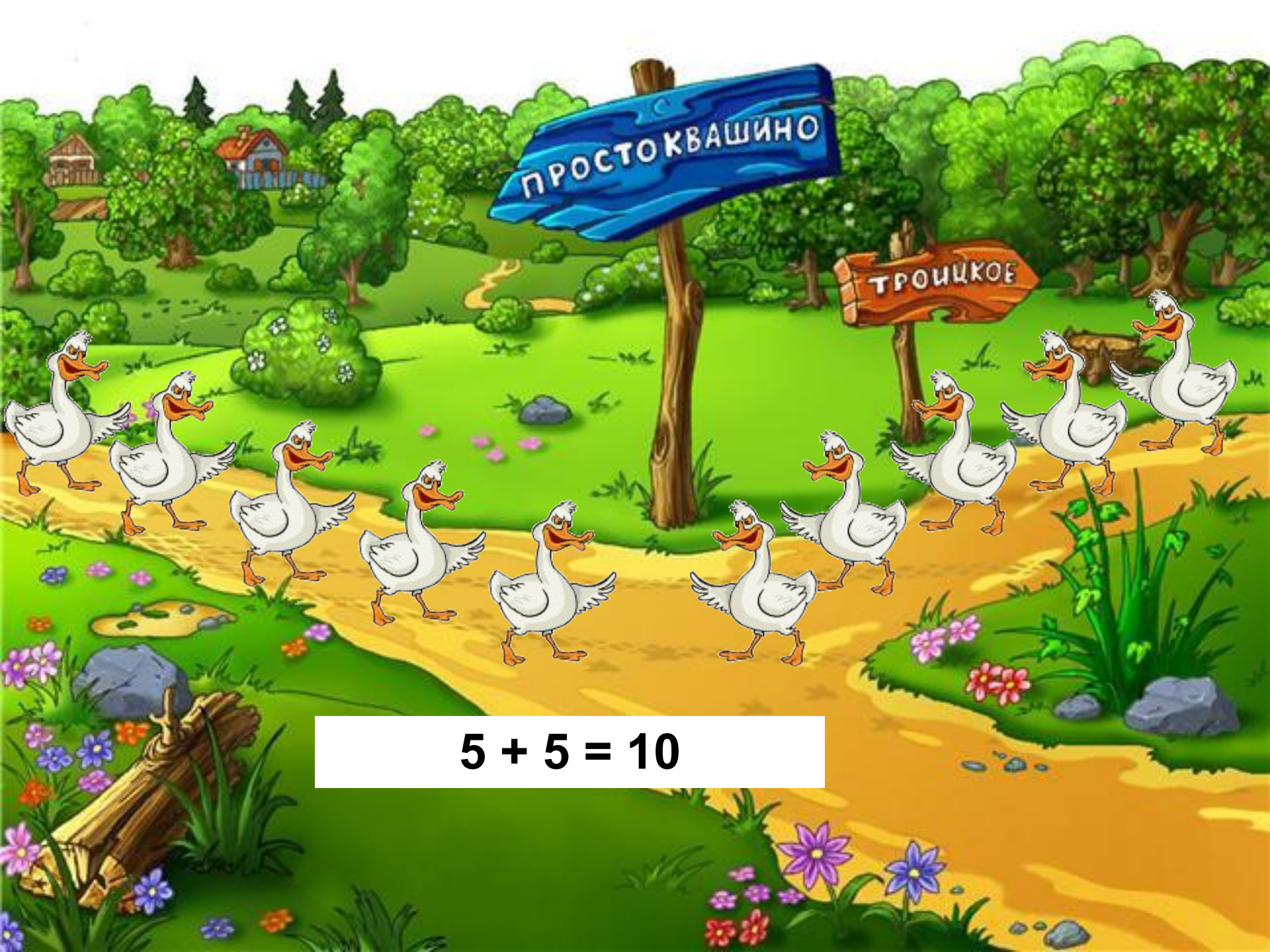

5 + 5 = 10

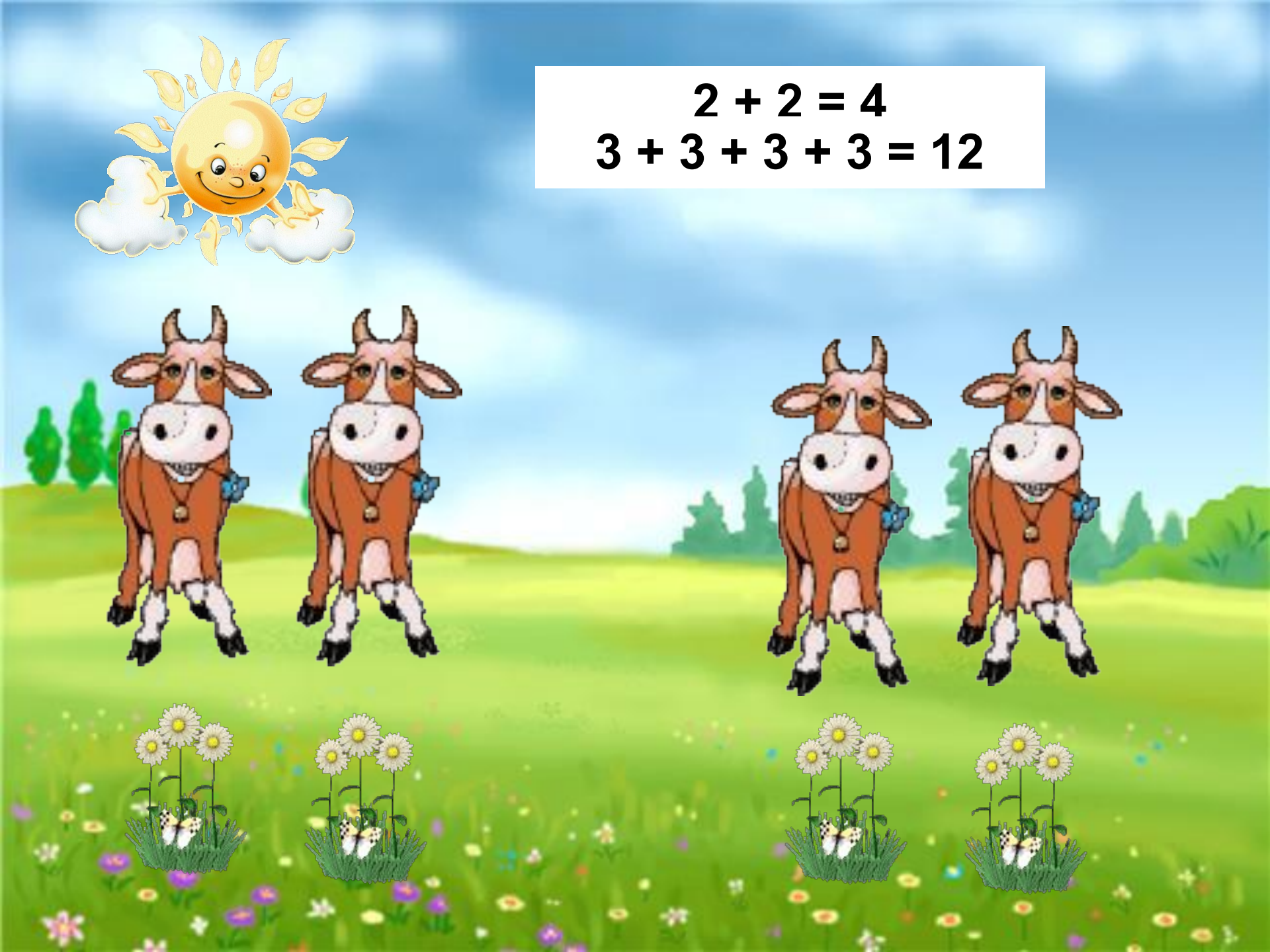
2 + 2 = 4

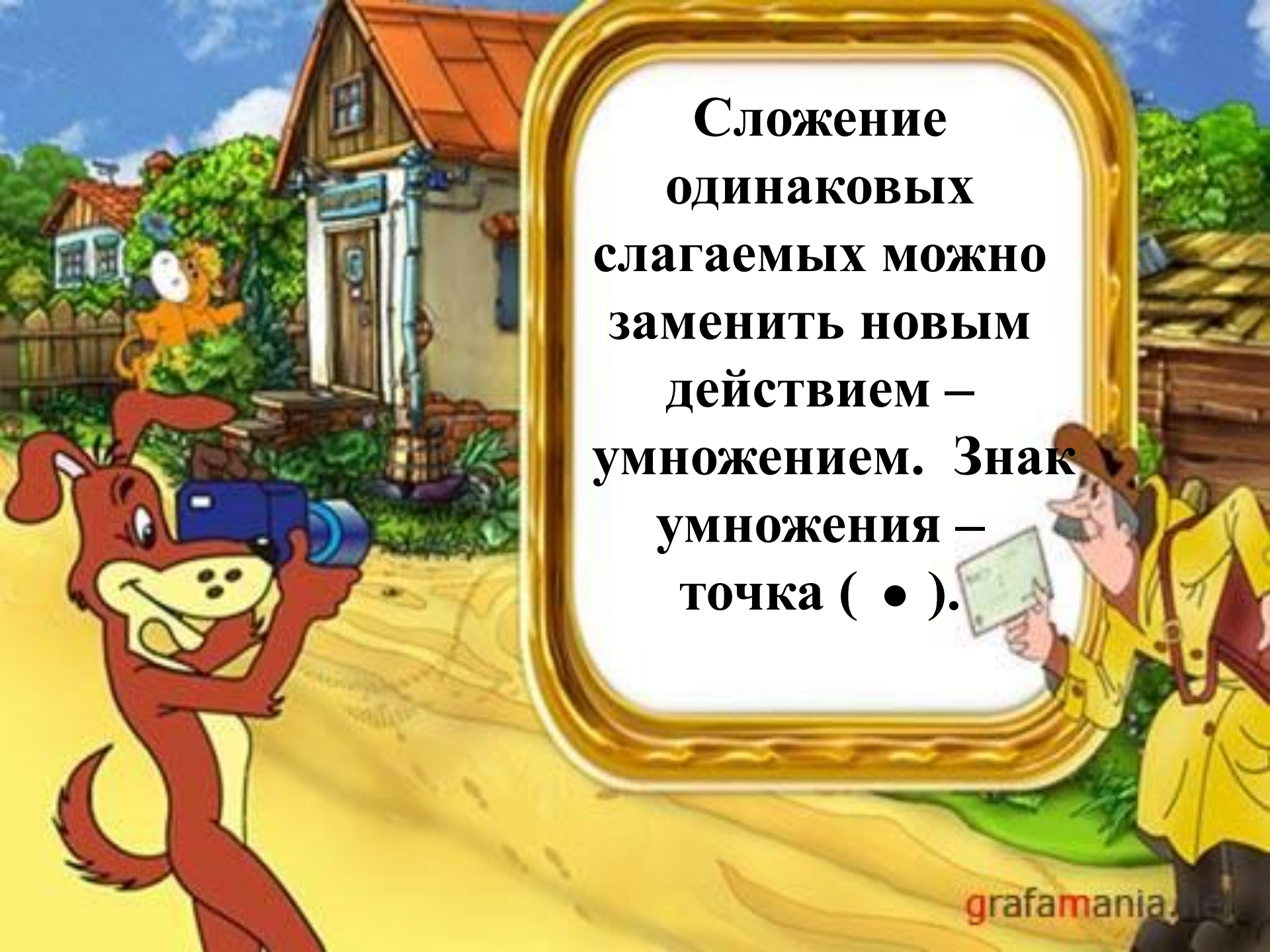

3 + 3 + 3 + 3 = 12

Сложение одинаковых слагаемых можно заменить новым действием – умножением. Знак умножения – точка (•).
grafamania

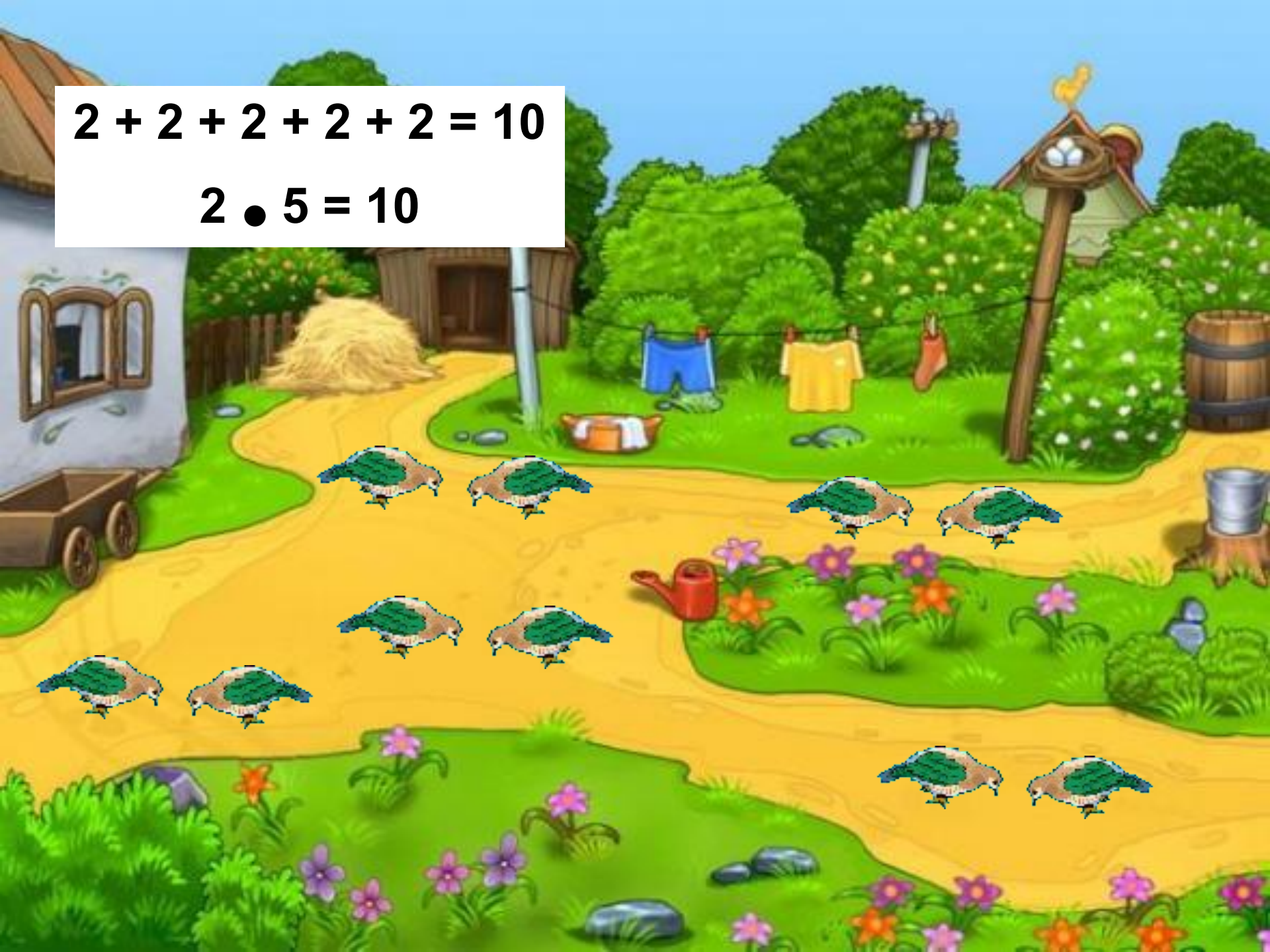

$$2 + 2 + 2 + 2 + 2 = 10$$

$$2 \bullet 5 = 10$$

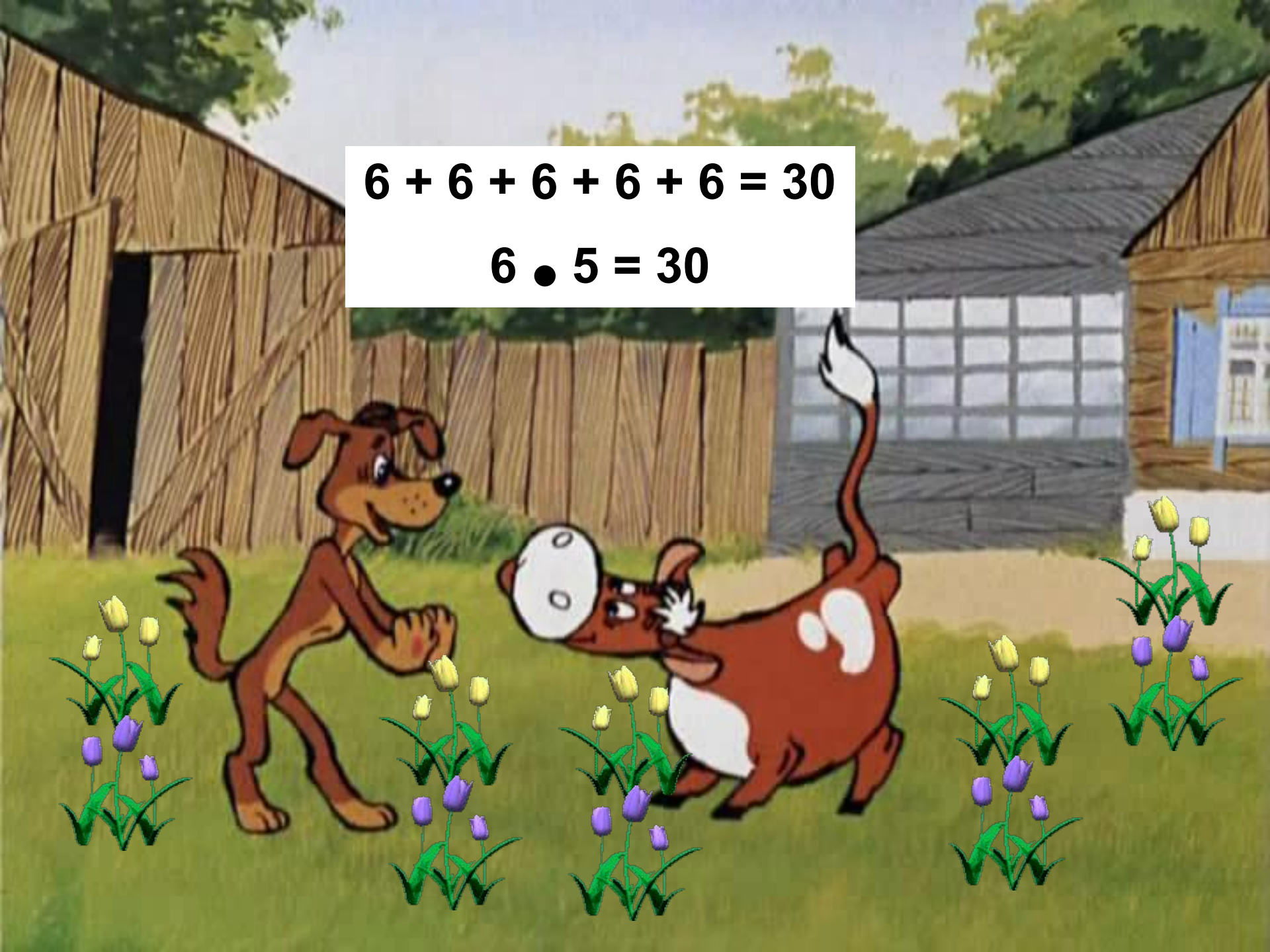

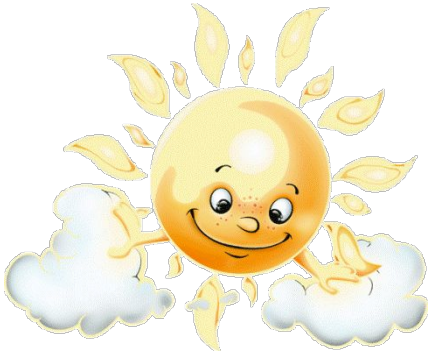

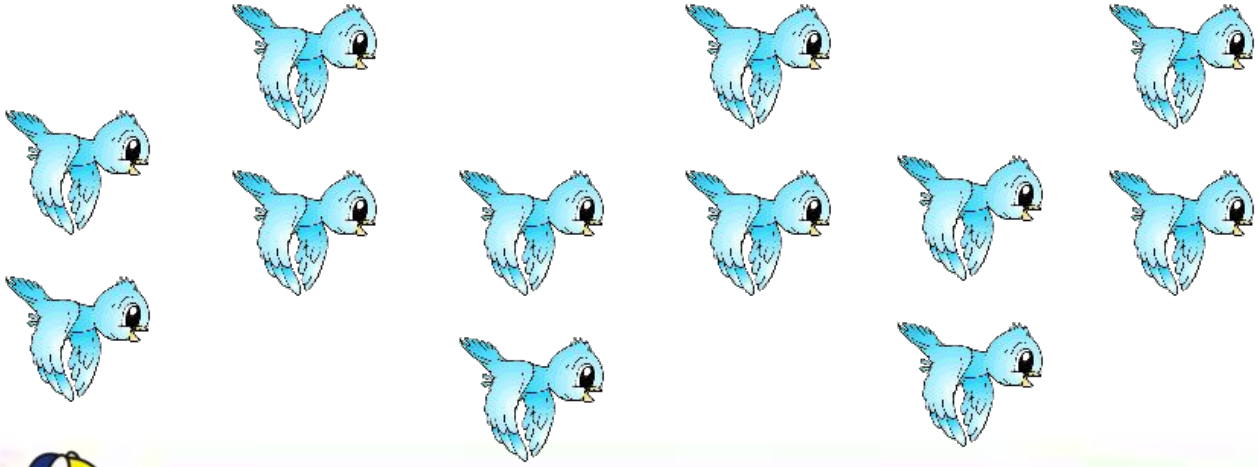

$$6 + 6 + 6 + 6 + 6 = 30$$

$$6 \bullet 5 = 30$$

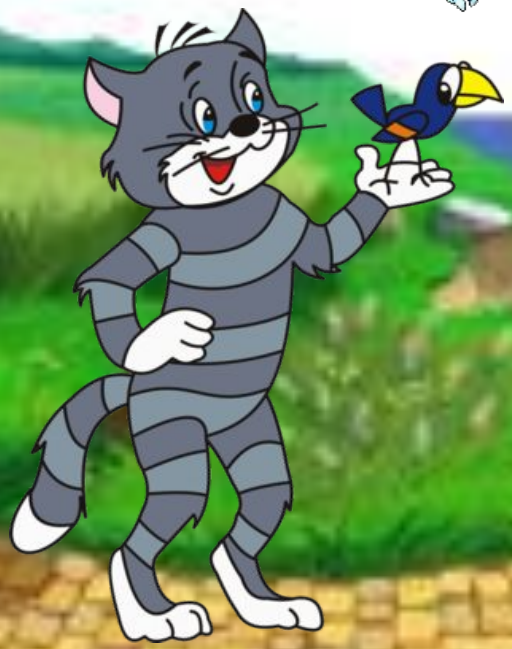

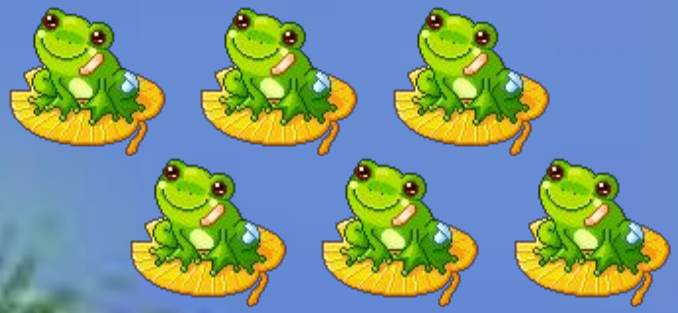

$$3 + 3 = 6$$

$$3 \bullet 2 = 6$$

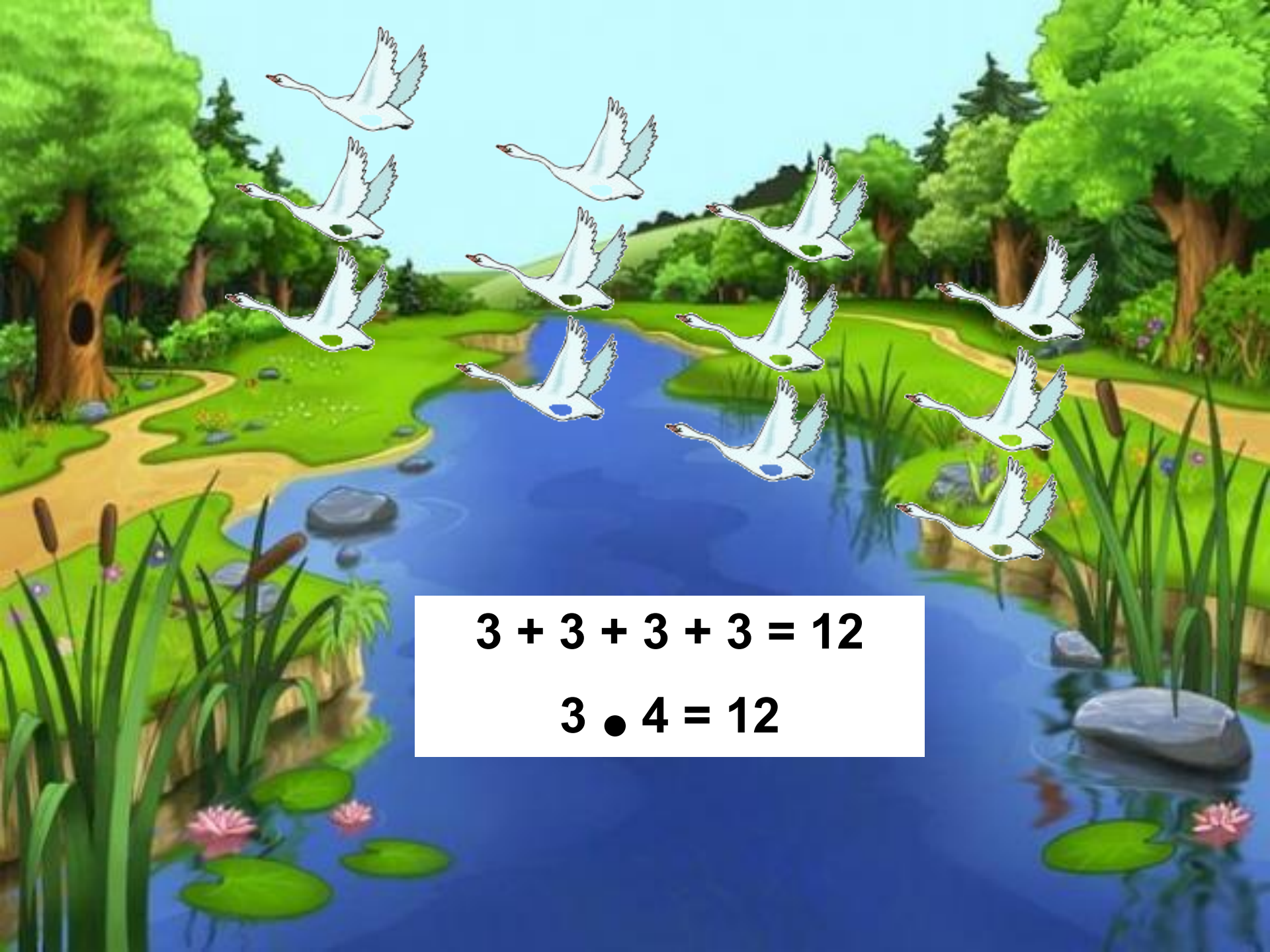

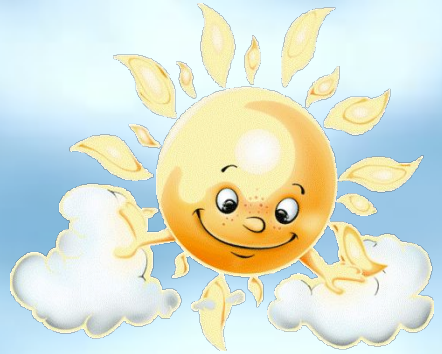

$$3 + 3 + 3 + 3 = 12$$

$$3 \bullet 4 = 12$$

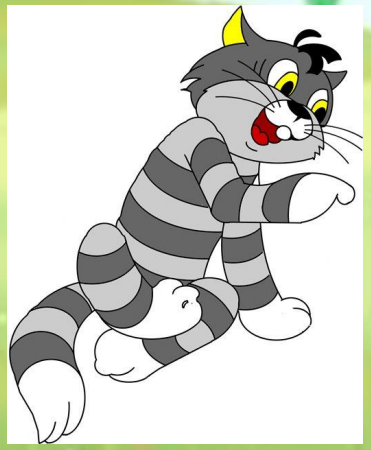

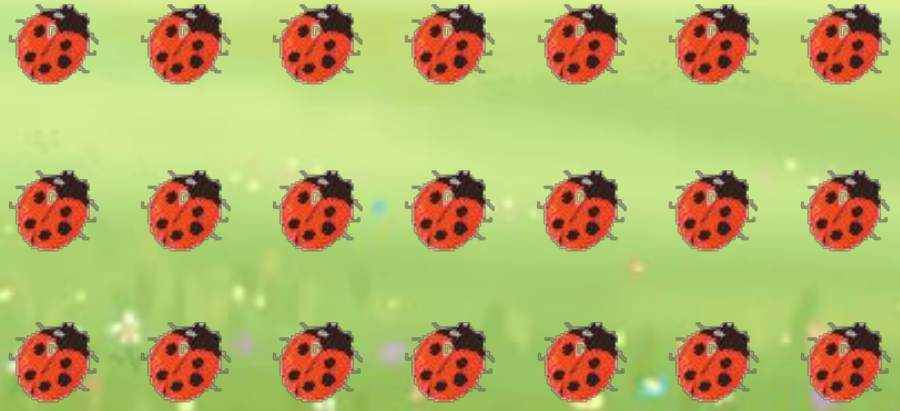

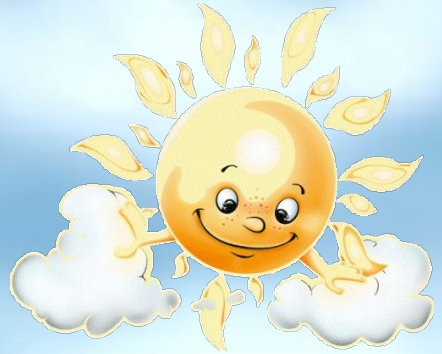

$$7 + 7 + 7 = 21$$

$$7 \bullet 3 = 21$$

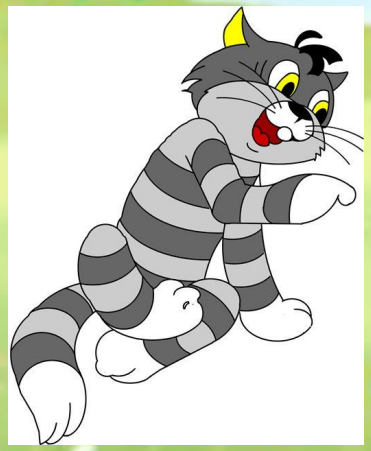

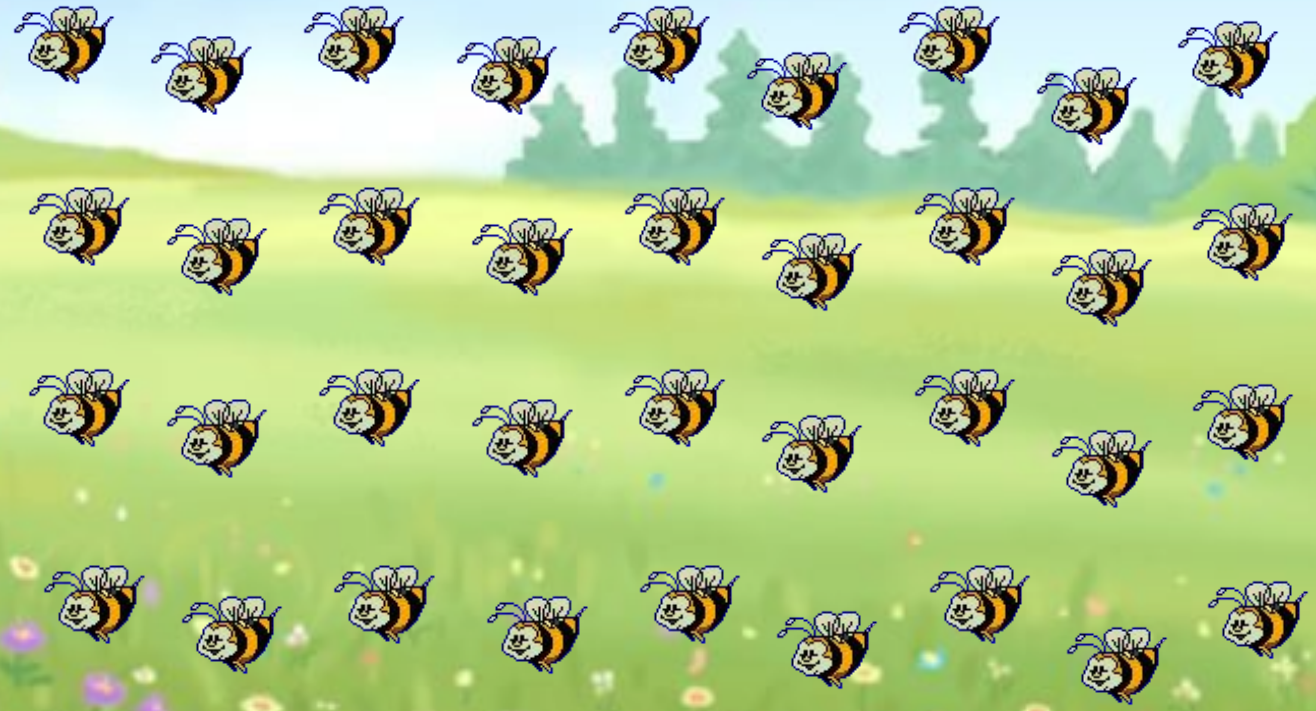

$$9 + 9 + 9 + 9 = 36$$

$$9 \bullet 4 = 36$$

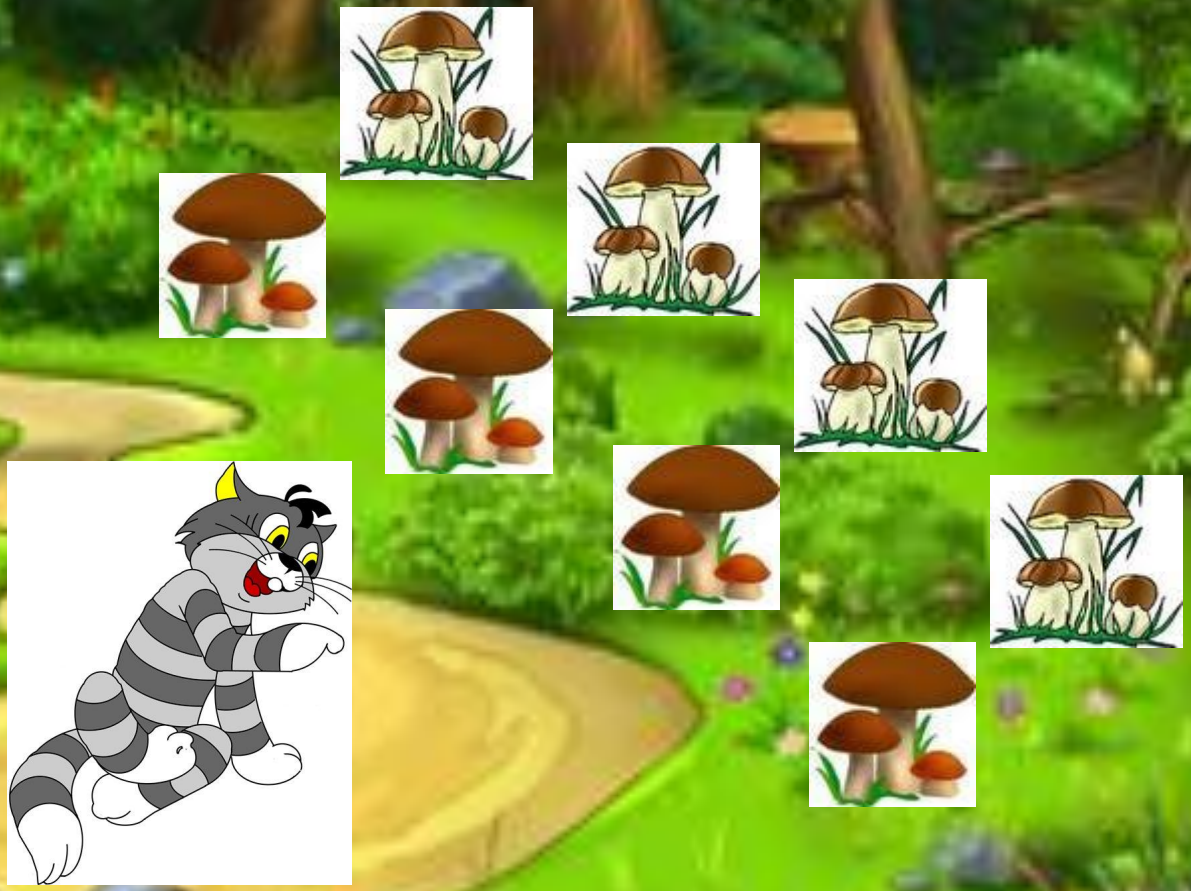

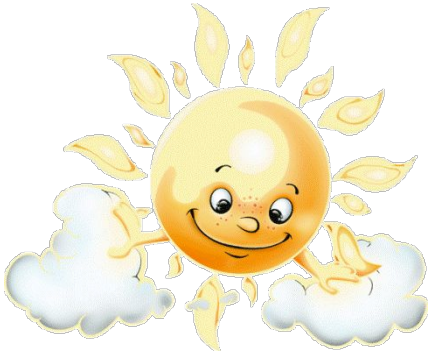

$$12 + 12 = 24$$
$$12 \bullet 2 = 24$$

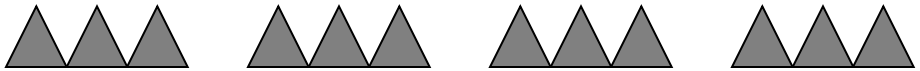

Сде

3 ш

3 с

Ско

и её.

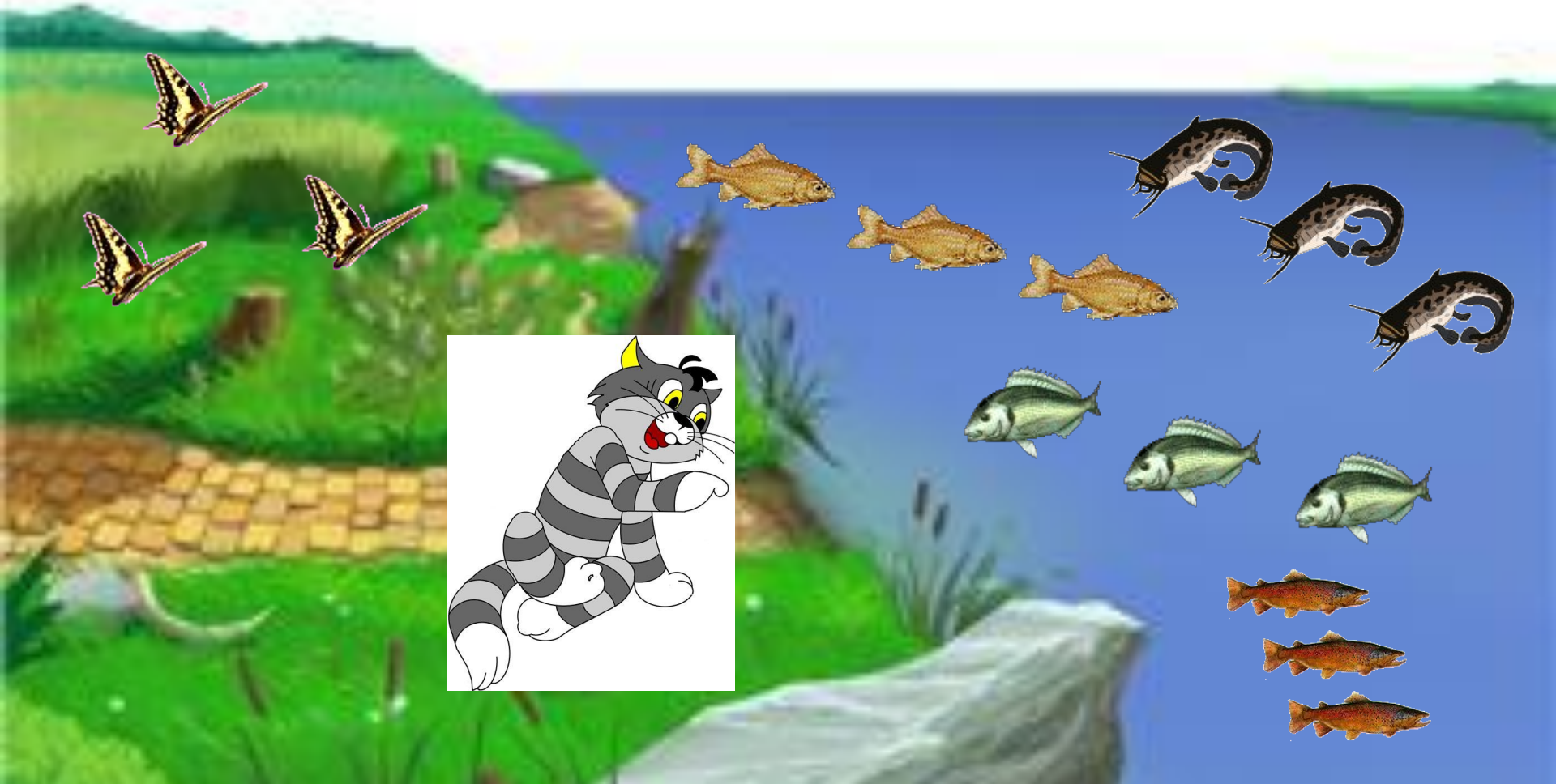

3 + 3 + 3 + 3 = 12

3 • 4 = 12

Сдел 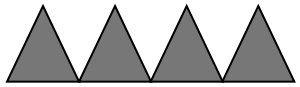 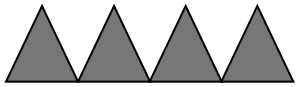 ши её.

По т

А за

Кто,

Сколько там бежало лап?

$4 + 4 = 8$

$4 \bullet 2 = 8$

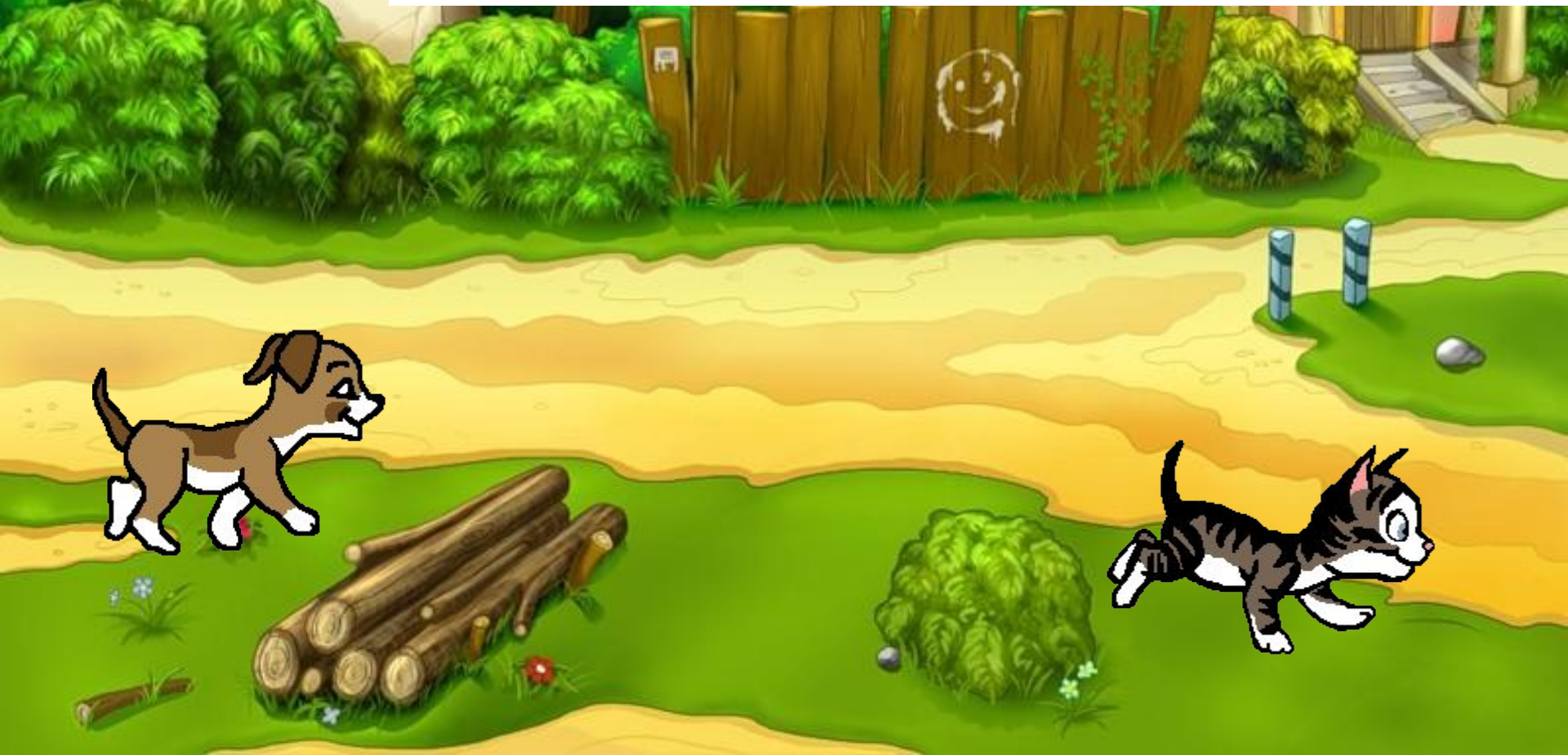

Дружно муравьи живут

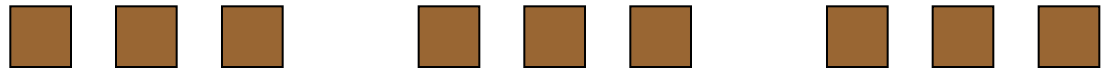

$$3 + 3 + 3 = 9$$

$$3 \bullet 3 = 9$$

Три поезда в ряд,

Сколько их под ёлкой?

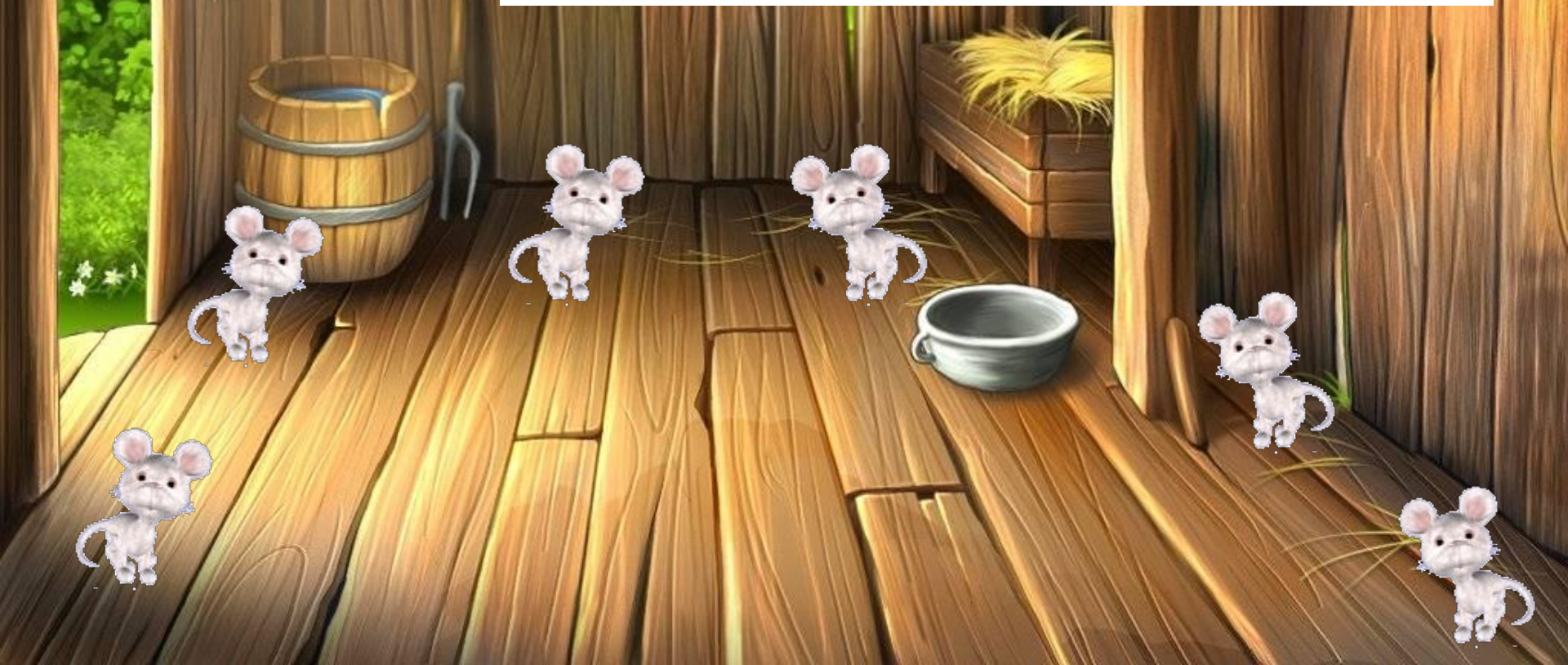

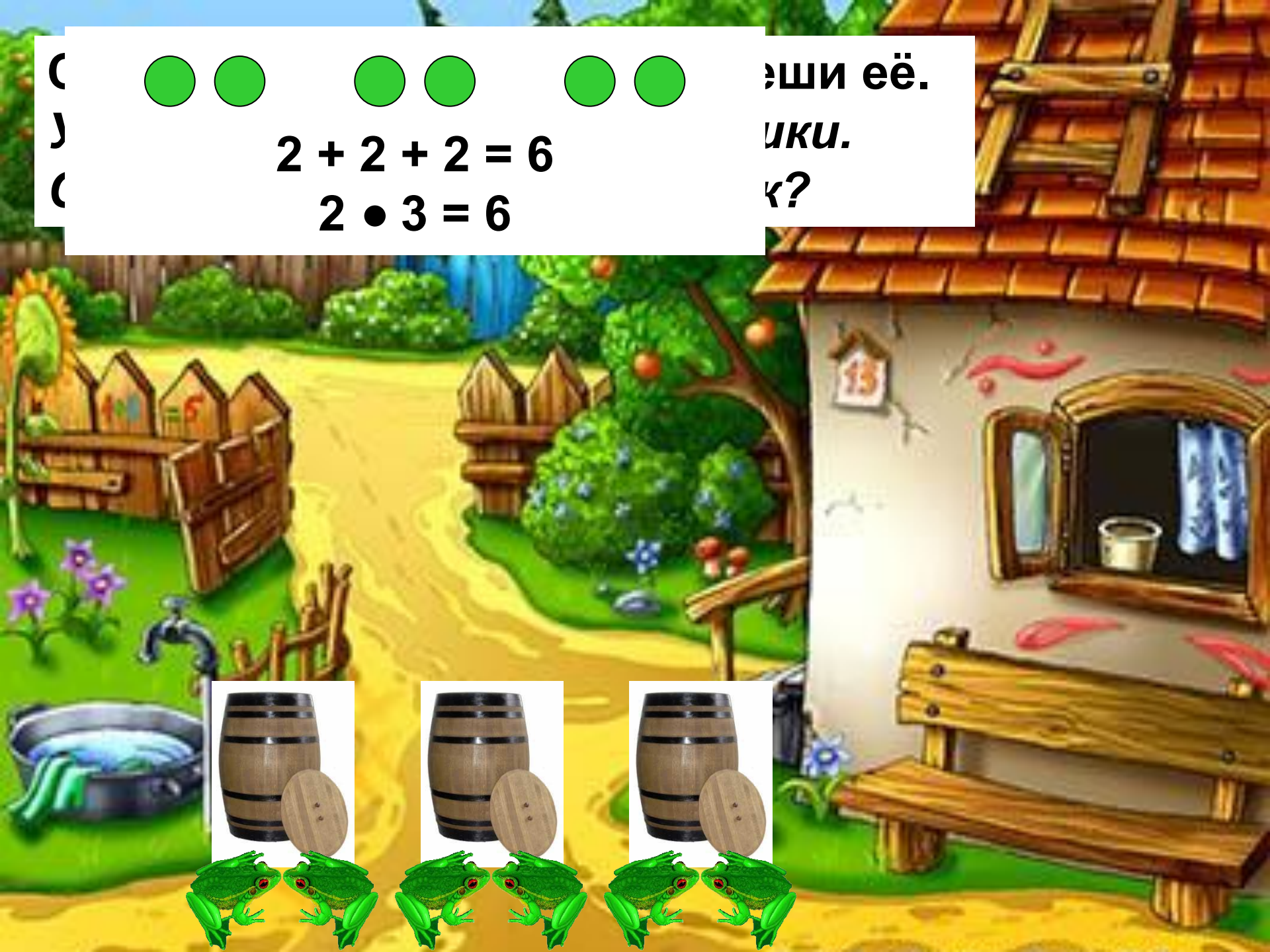

Сделай к задаче рисунок и реши её. Сколько ушей у 6 мышей?

●● ●● ●● ●● ●● ●●

2 + 2 + 2 + 2 + 2 + 2 = 12

2 ● 6 = 12

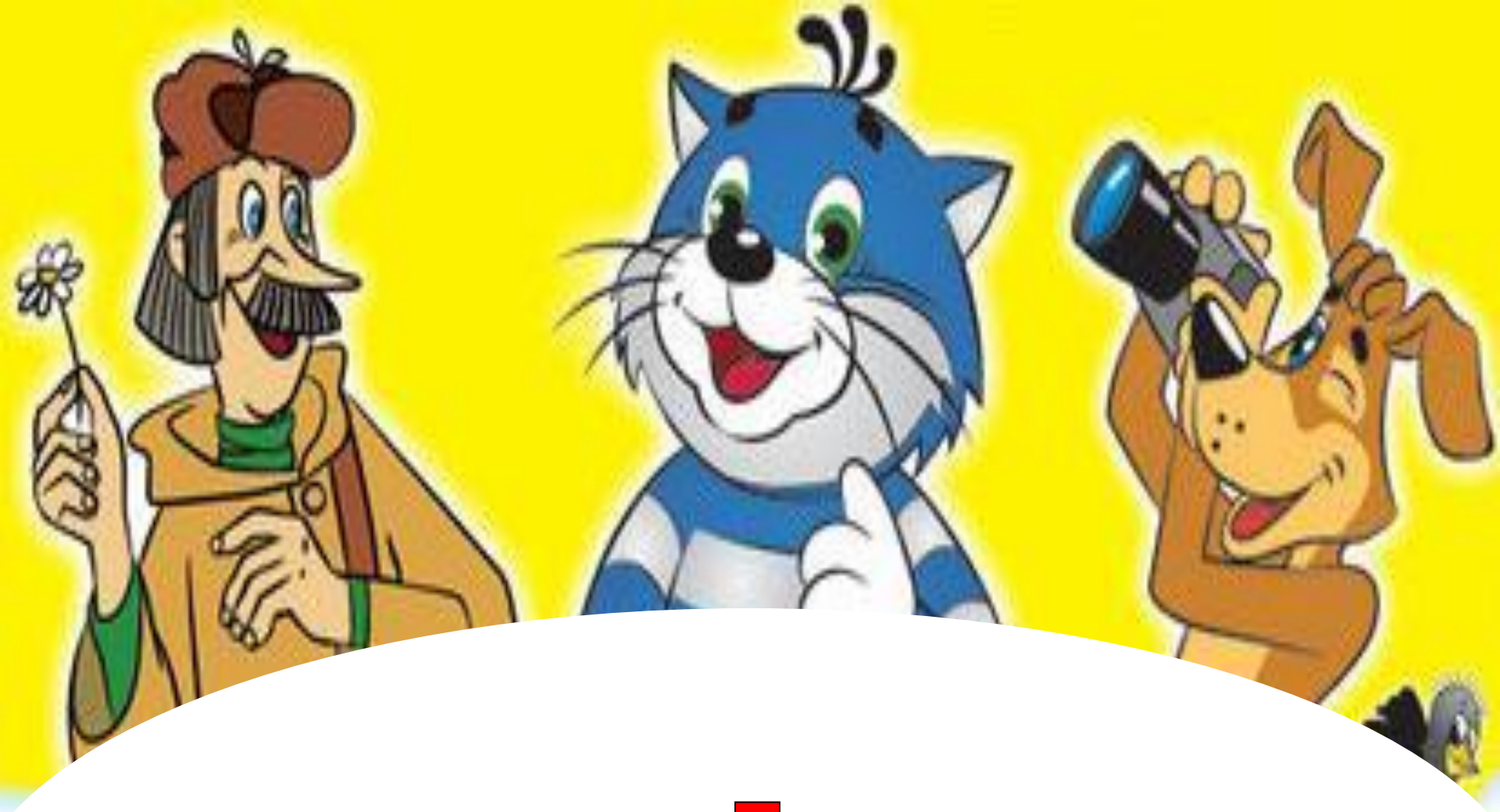

еши её.
ики.
к?
2 + 2 + 2 = 6
2 ● 3 = 6

до встречи в Простоквашино