Повторение и закрепление изученного по теме: «Числа от 1 до 10»

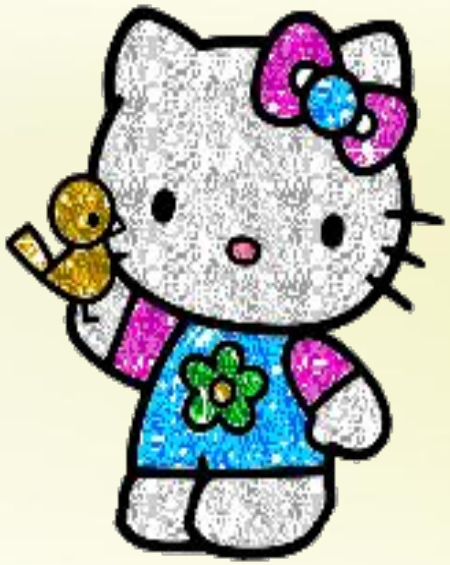

Математика 1 класс

Цели урока:

- **Закрепить чтение, запись и сравнение чисел от 1 до 10.**
- **Повторить разрядный состав чисел второго десятка.**
- **Закрепить умения решать уравнения и задачи.**

Минутка чистописания.

31 марта.
Классная работа.

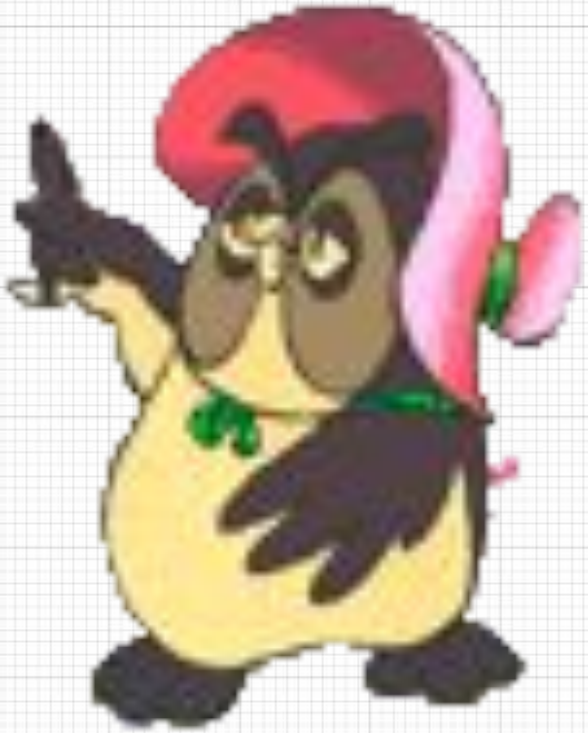

- **Продолжи ряды чисел.**

X IX VIII

1 1 2 123 134

Проверка

X IX VIII VII VI V IV III II I

112 123 134 145 156 167 178 189

Устный счёт

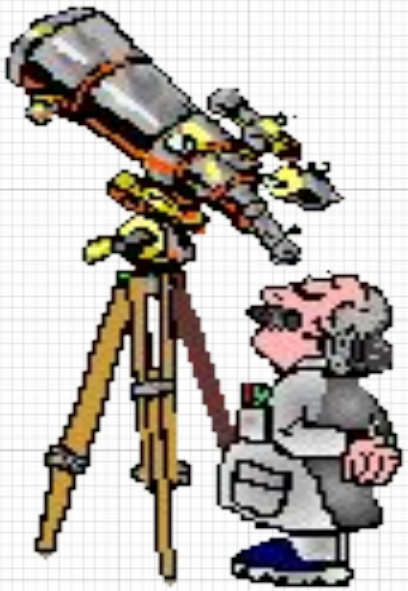

Раз, два, три, четыре, пять,
Все могу я сосчитать:
И деревья на горе,
И коляски во дворе,
И девчонок, и мальчишек,
И страницы толстых книжек.

Счёт до 20 вперёд и обратно

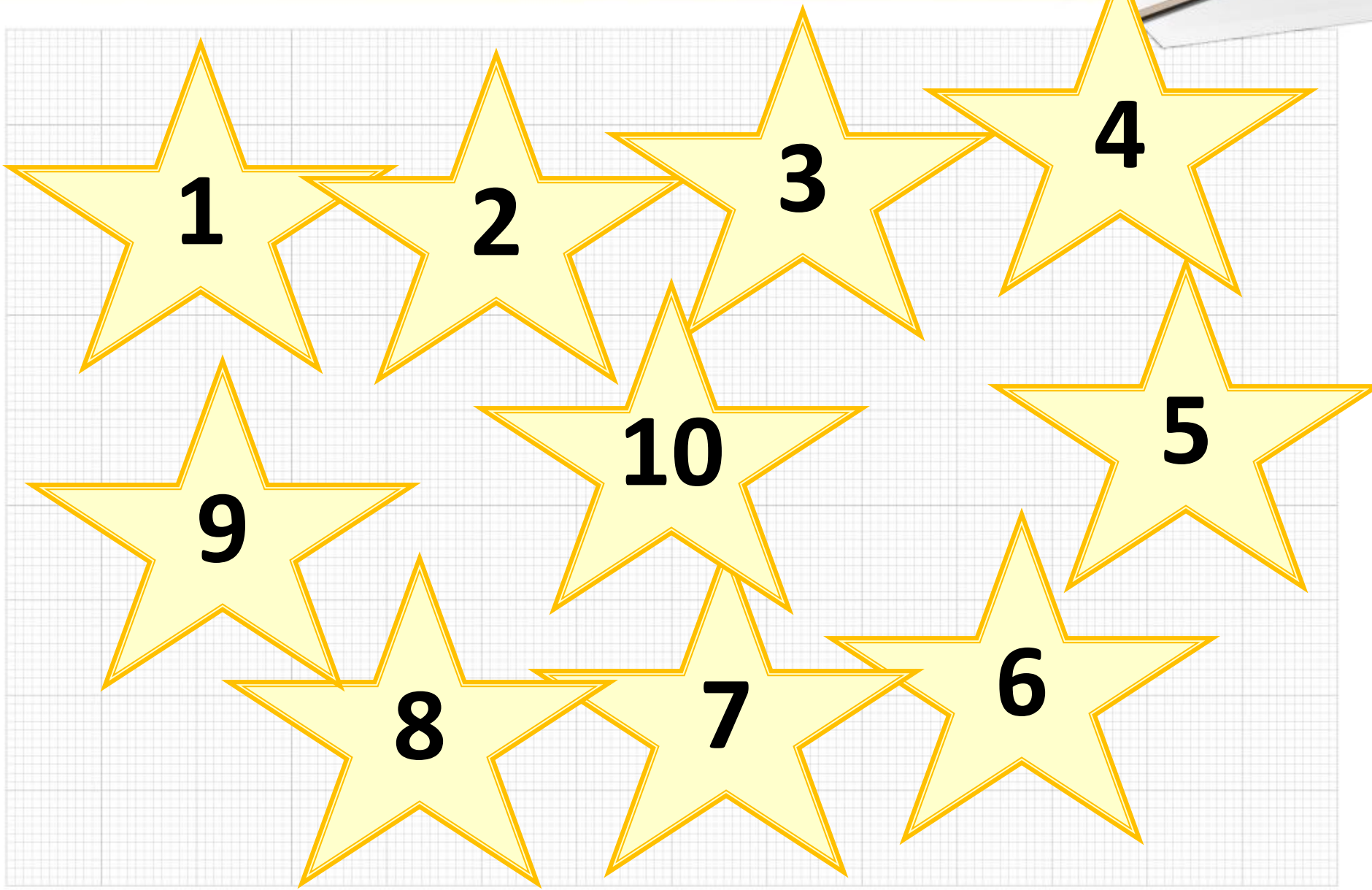

11

12

13

14

15

16

17

18

19

20

Назовите соседей числа

11

10,12

14

13,15

9

8,10

15

14,16

18

17,19

Кто быстрее сосчитает?

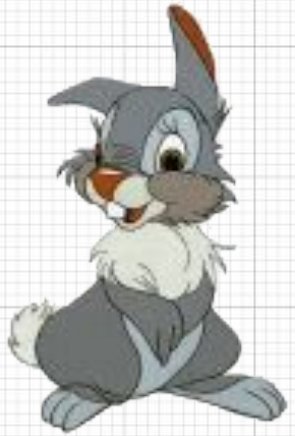

4+2= 6

5-2= 3

2+1= 3

6-1= 5

11-1= 10

10+1= 11

4+2= 6

9-1= 8

8-2= 6

5+2= 7

7-1= 6

7+1= 8

9+1= 10

9+2= 11

Закрепление изученного

Запиши разрядный состав чисел

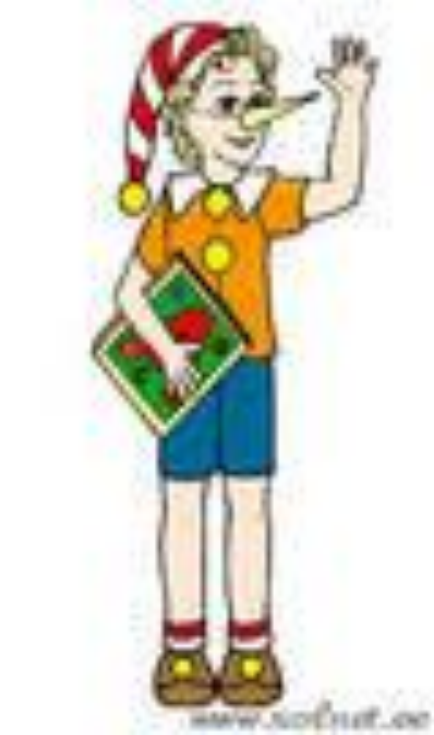

13 → 3, 10

19 → 9, 10

15 → 10, 5

17 → 10, 7

Вычислите. Найдите закономерность. Допиши одно равенство в каждой группе

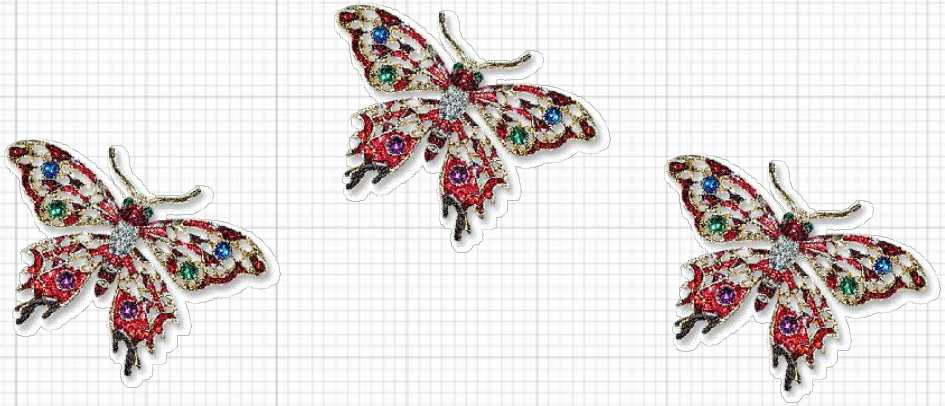

10-2+1=	9	6+1-2=	5
10-3+2=	9	6+2-3=	5
10-4+3=	9	6+3-4=	5
10-5+4=	9	6+4-5=	5

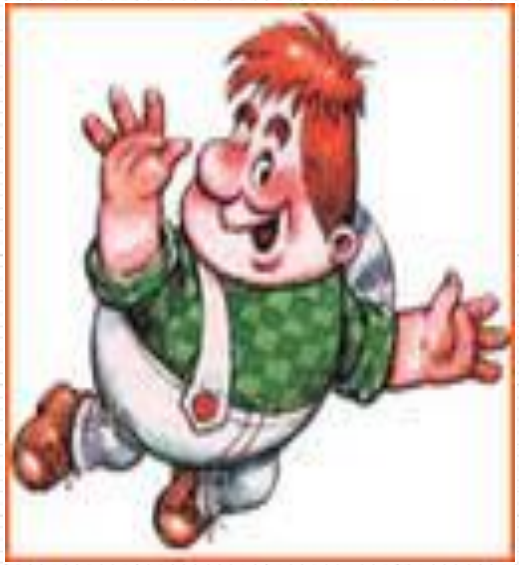

Решите уравнение

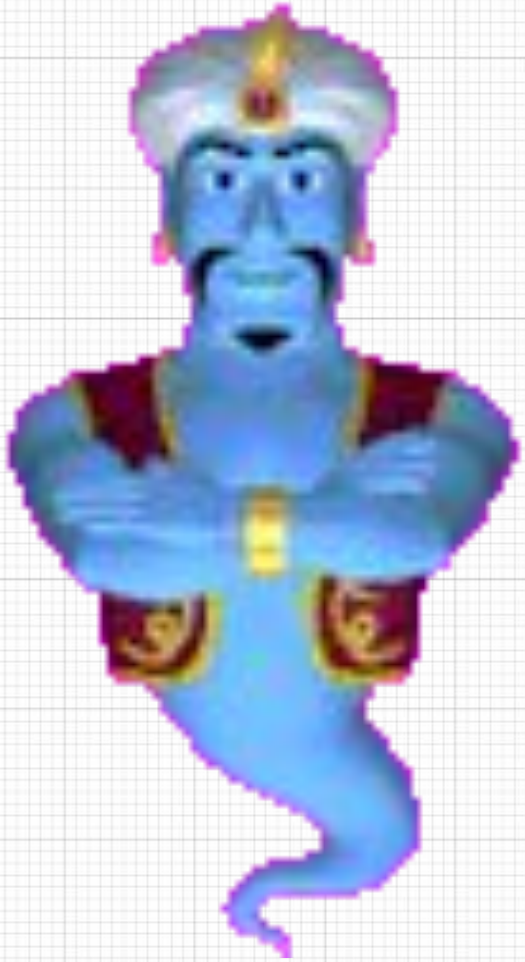

8 – X = 6

X = 8 – 6

X = 2

Проверка:

8 – 2 = 6

6 = 6

Ответ: 2

Задача №7

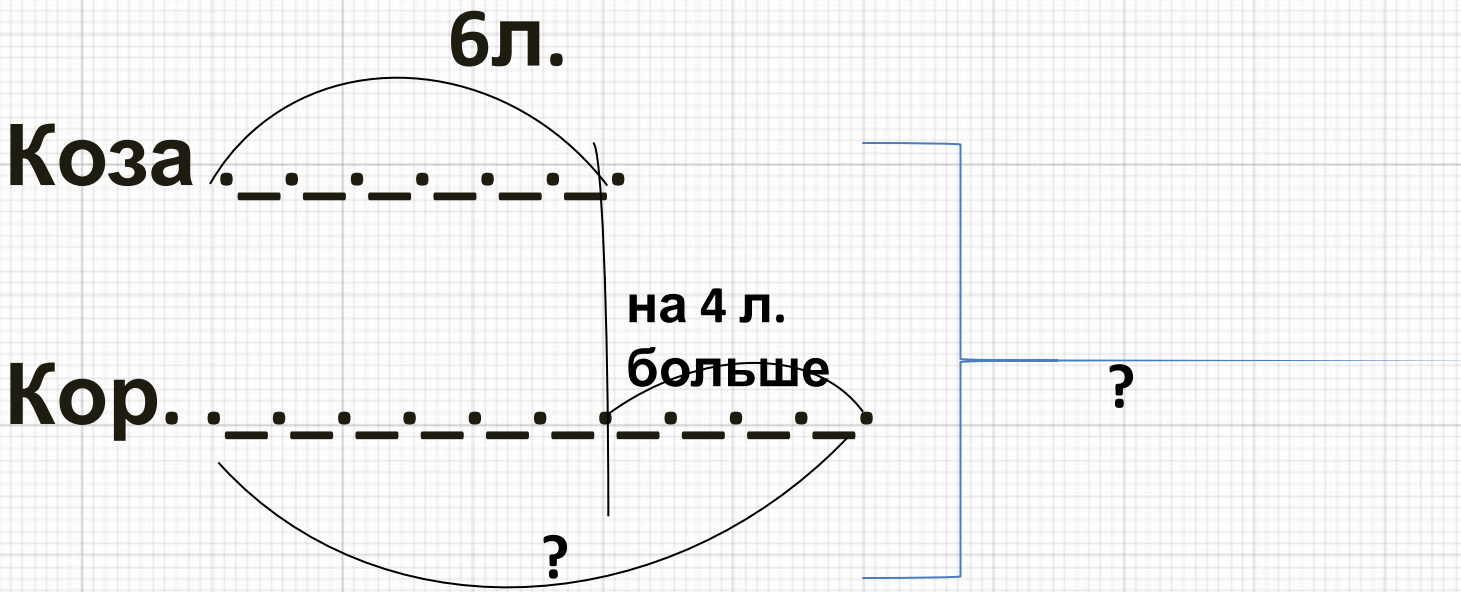

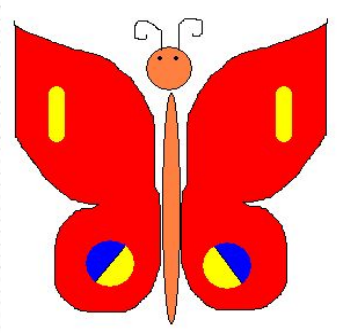

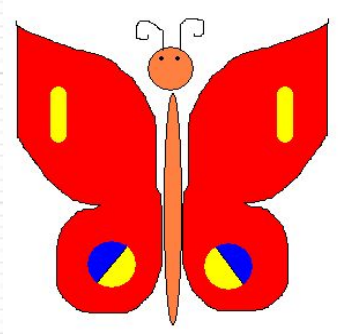

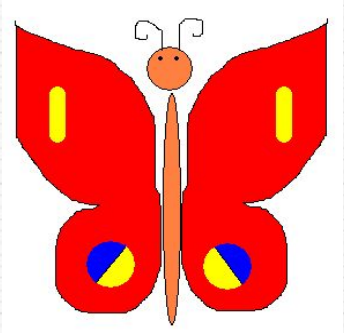

стр.17

Решение:

1) 6 + 4 = 10 (л.)- даёт корова.

2) 6+10= 16(л.)

Ответ: 16 литров молока дают коза и корова вместе.

Итог урока:

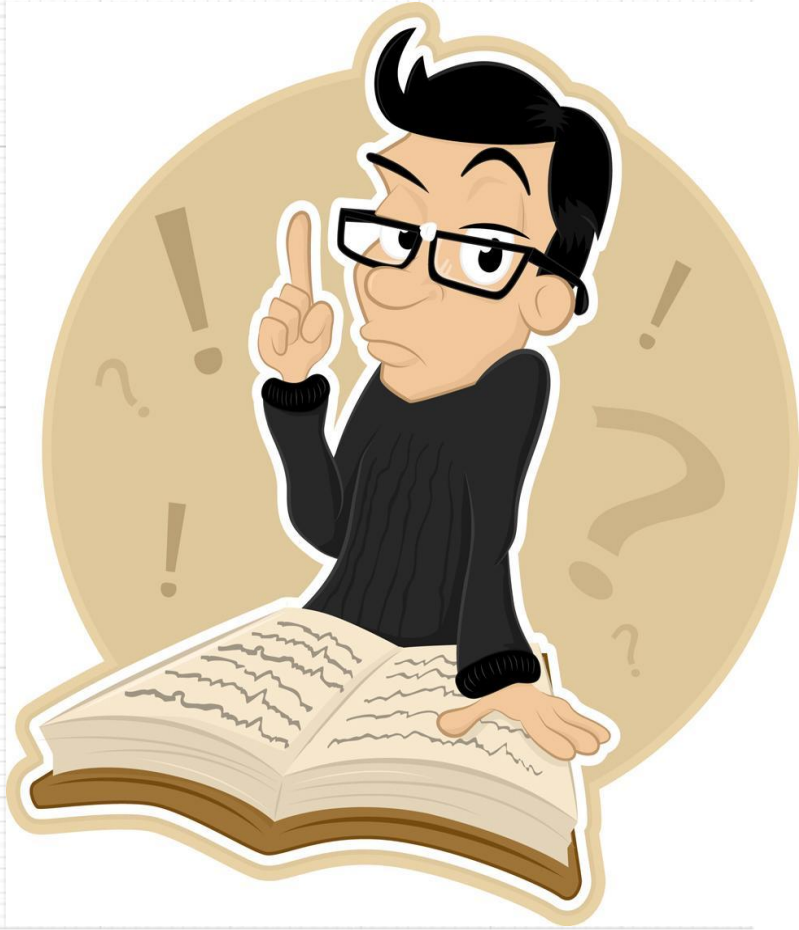

Сегодня на уроке :

я научился…..

мне было интересно…

мне было трудно ….

Домашнее задание:

- **<u>Урок 86</u>**
- **№4**
- **№8**

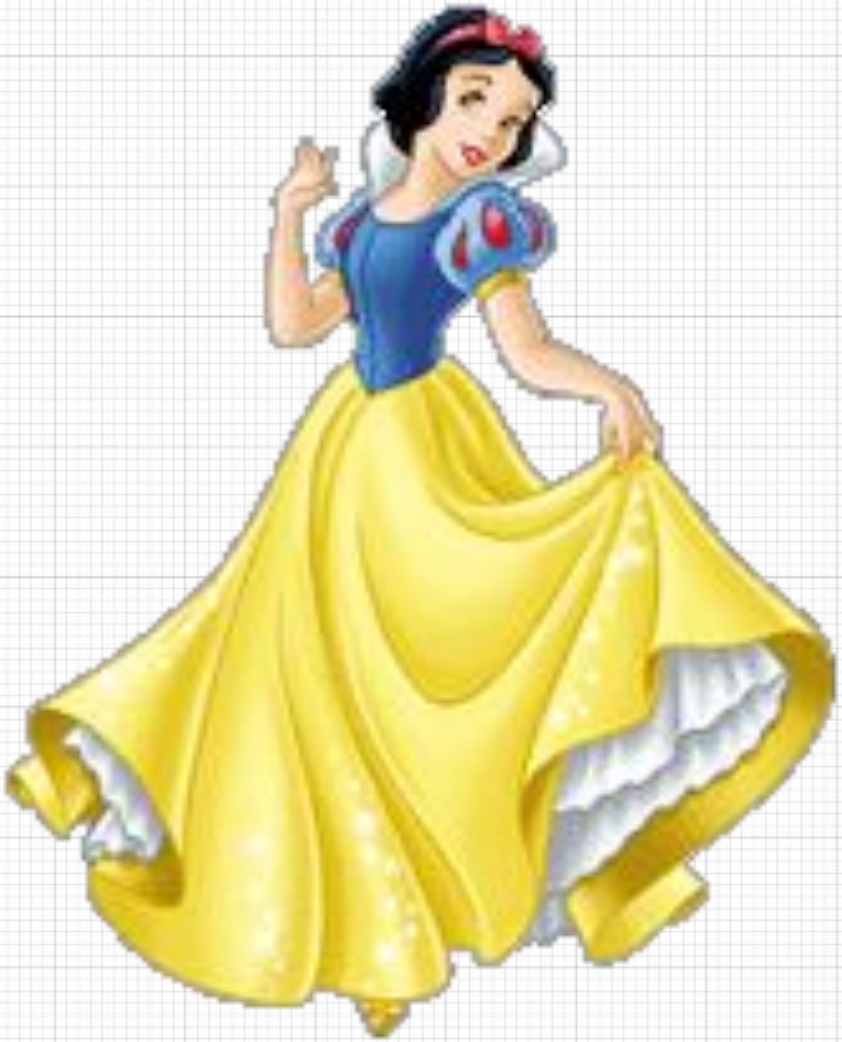