Департамент общего и профессионального образования
Брянской области
МБОУ Белоберезковская СОШ №1

Урок черчения в 9 классе
на тему:

«ПРОЕКЦИИ ВЕРШИН, РЕБЕР И ГРАНЕЙ ПРЕДМЕТА»

Учитель ИЗО и черчения
высшей квалификационной категории
Кивалина Е. В.

Проекции
вершин,
рёбер,
граней
предмета

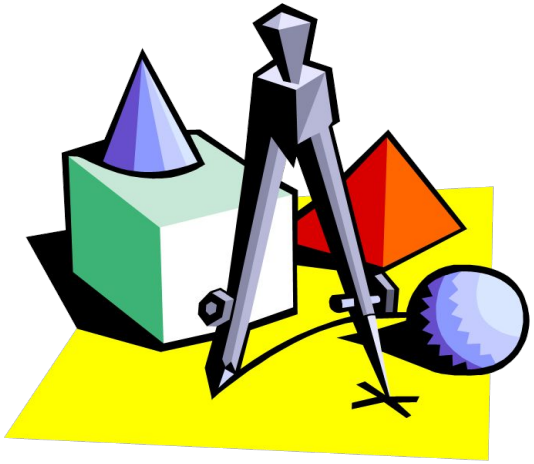

«Учитесь так, словно вы постоянно ощущаете нехватку своих знаний, и так, словно вы постоянно боитесь растерять свои знания»

Конфуций,
древнекитайский мыслитель

ПЛАН
изучения нового материала

1. *Познакомимся с понятиями вершин, ребер, граней предмета. Научимся находить и считать их количество;*
2. *Познакомимся со способом проецирования вершин, ребер и граней предмета на плоскости проекции;*
3. *Закрепим полученные знания на практике;*
4. *Запишем домашнее задание.*

ЭЛЕМЕНТЫ ПОВЕРХНОСТИ ПРЕДМЕТА

- ***ВЕРШИНА*** – это точка пересечения двух или более прямых линий, образующих угол.
- ***РЕБРО*** – отрезок соединяющий соседние вершины.
- ***ГРАНЬ*** – это многоугольник, из которого состоит поверхность предмета.

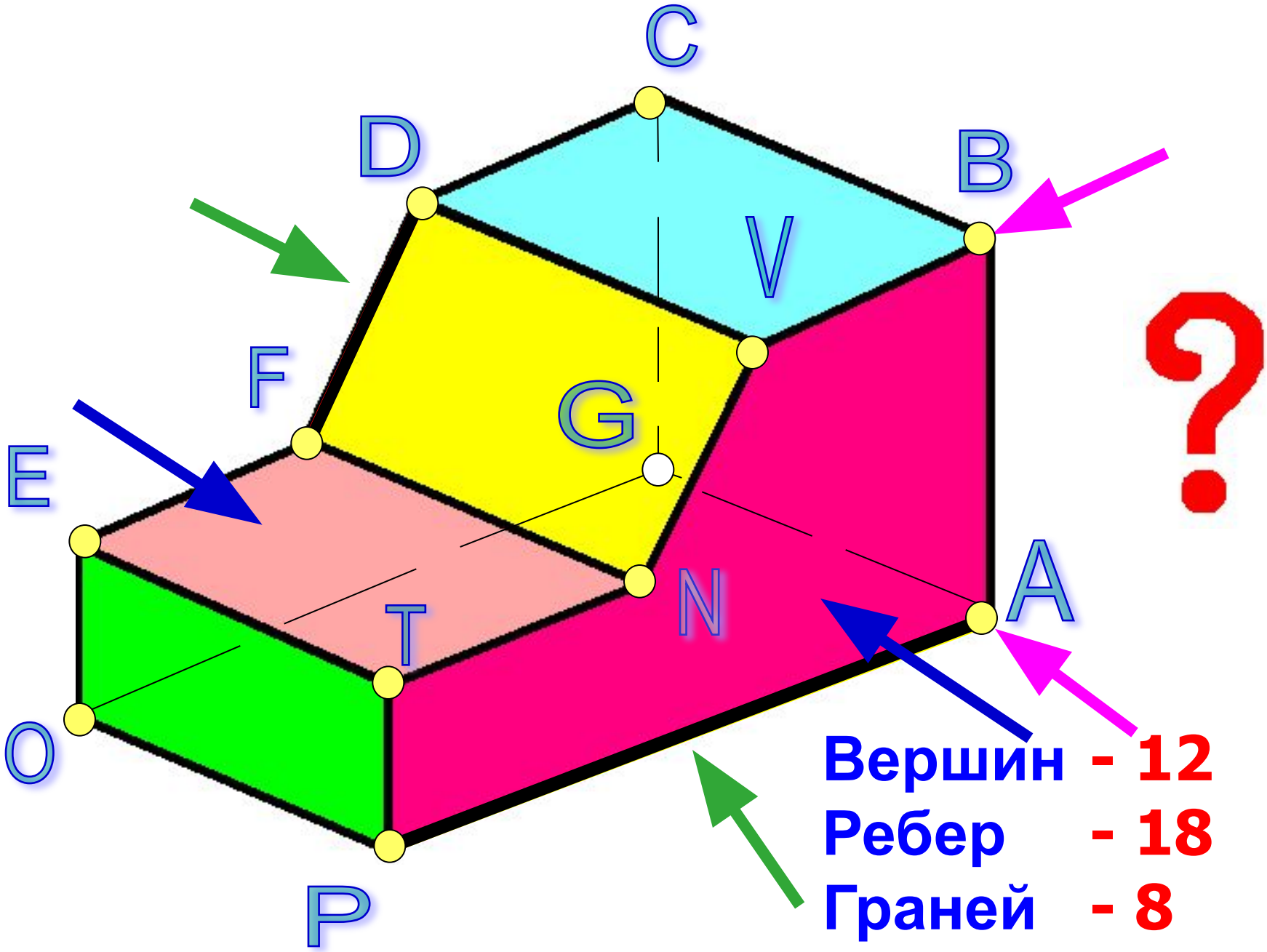

Вершин - 12
Ребер - 18
Граней - 8

Параллельное прямоугольное проецирование точки

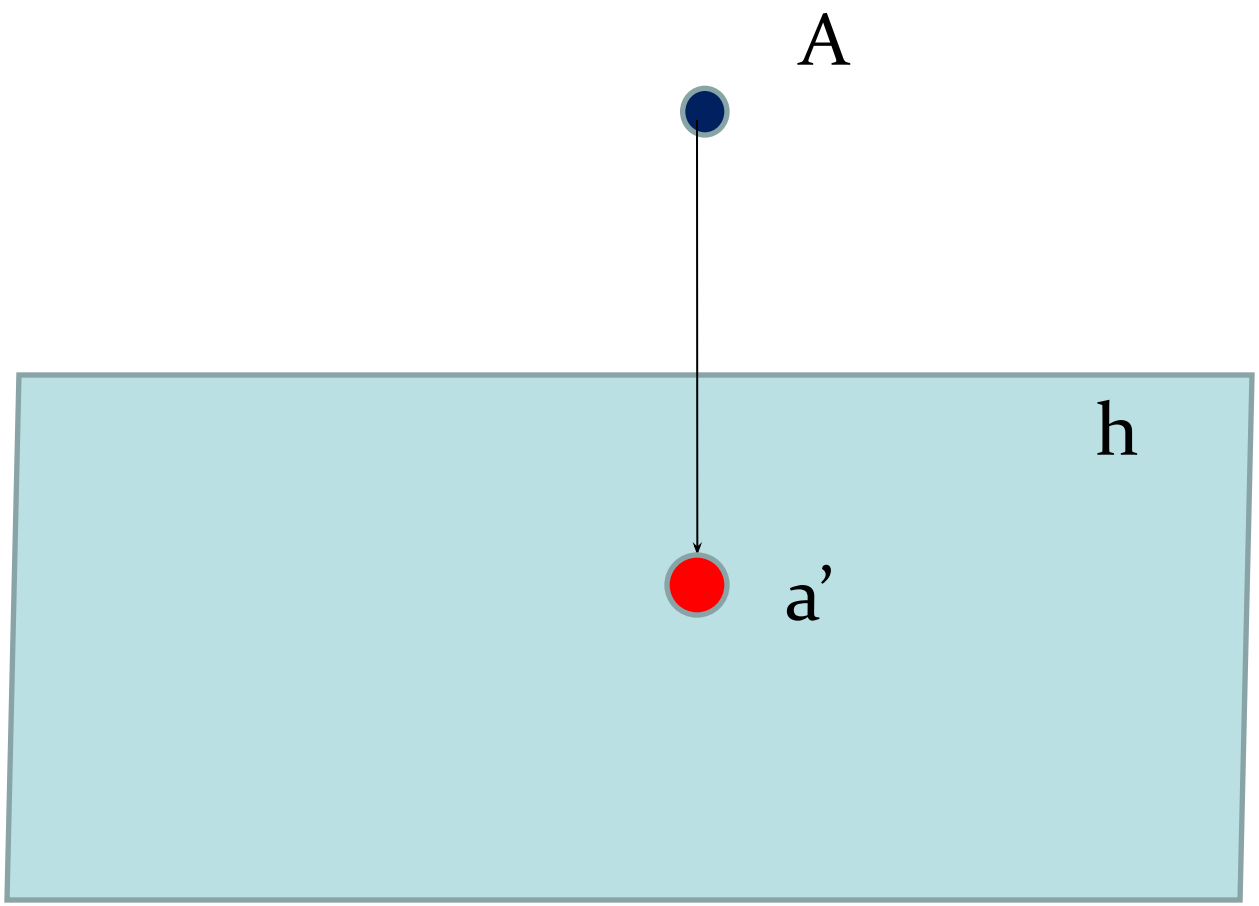

Построения проекций вершин ребер и граней предмета

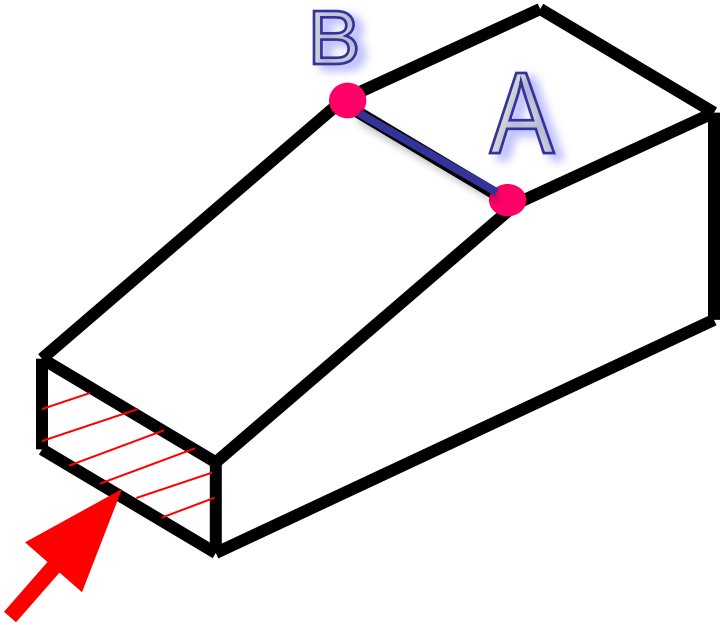

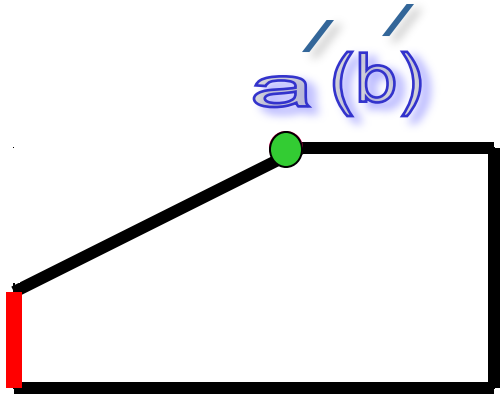

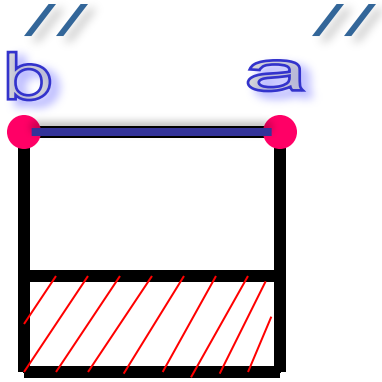

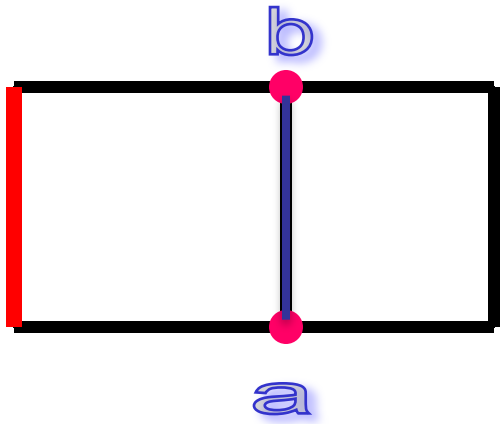

a – видимая вершина;

(b) – невидимая вершина

- **Проекция вершины на плоскость – есть всегда точка (независимо от расположения).**
- **Проекция ребра на плоскость – зависит от его расположения.**
- **Проекция грани на плоскость – зависит от ее расположения.**

Вариант 1

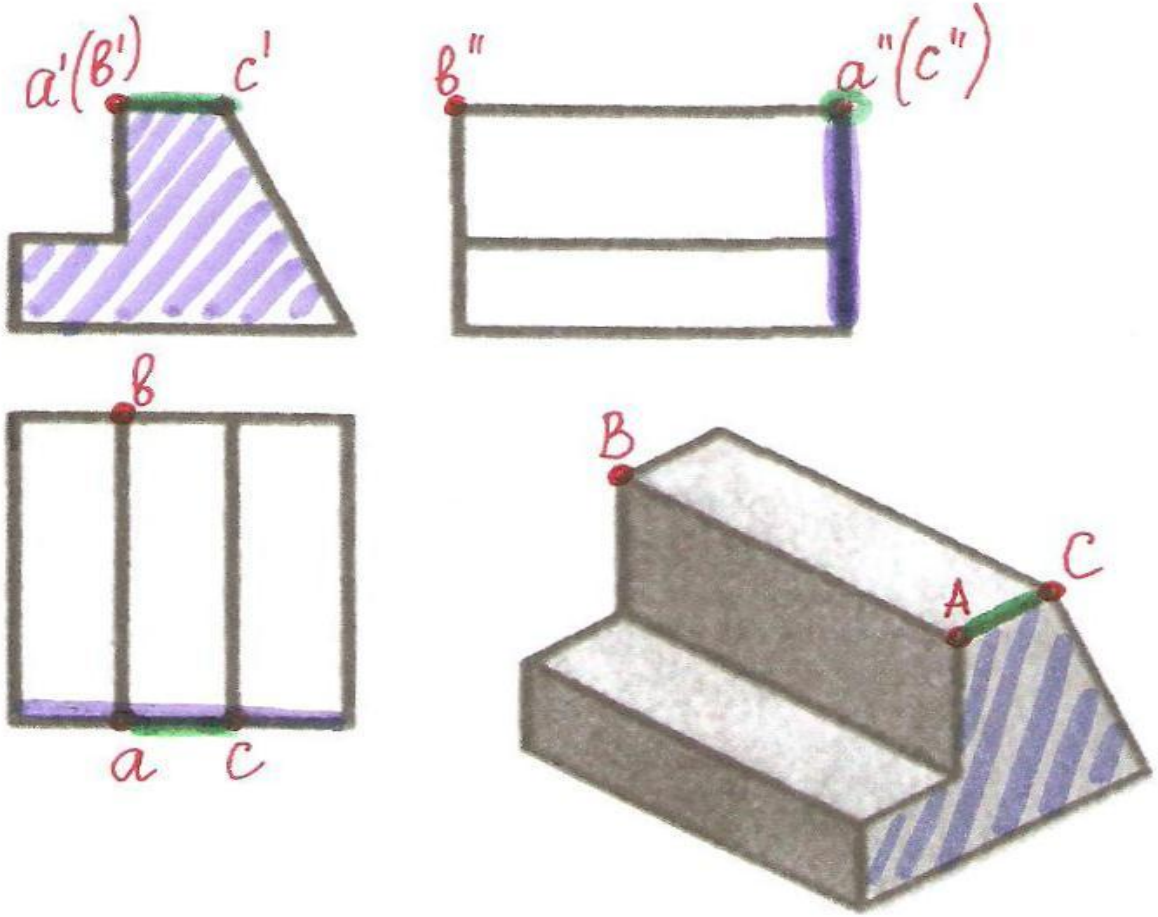

ВАРИАНТ 2

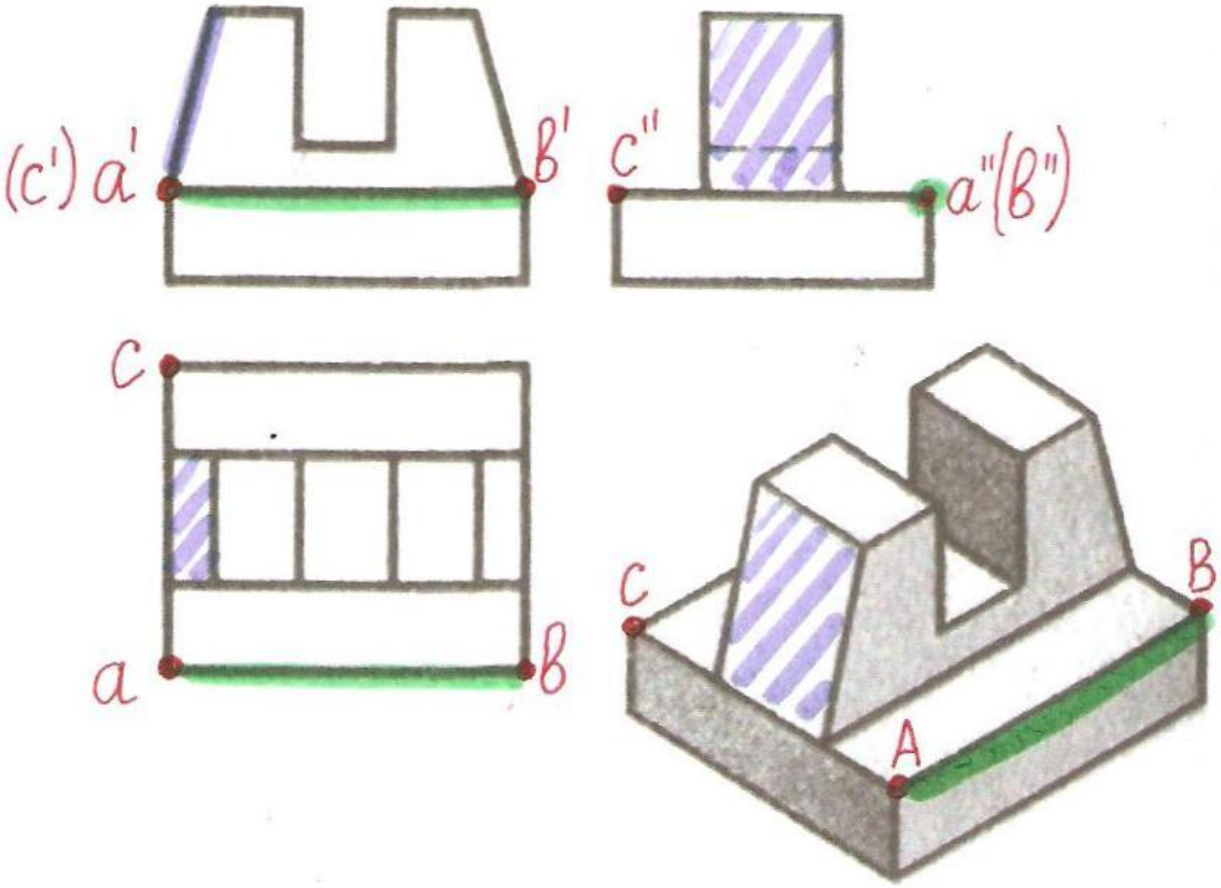

ЗАДАНИЕ

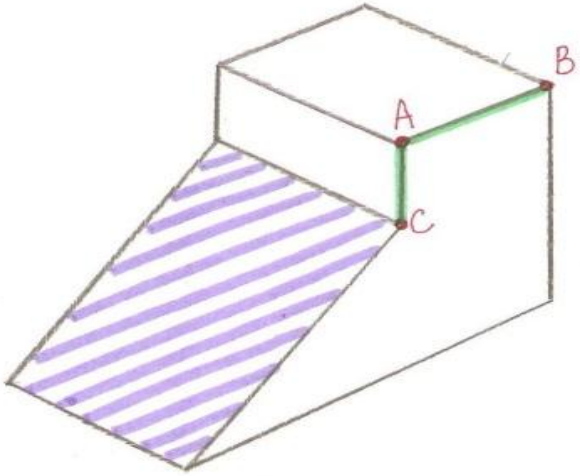

- Начертите три вида данной детали

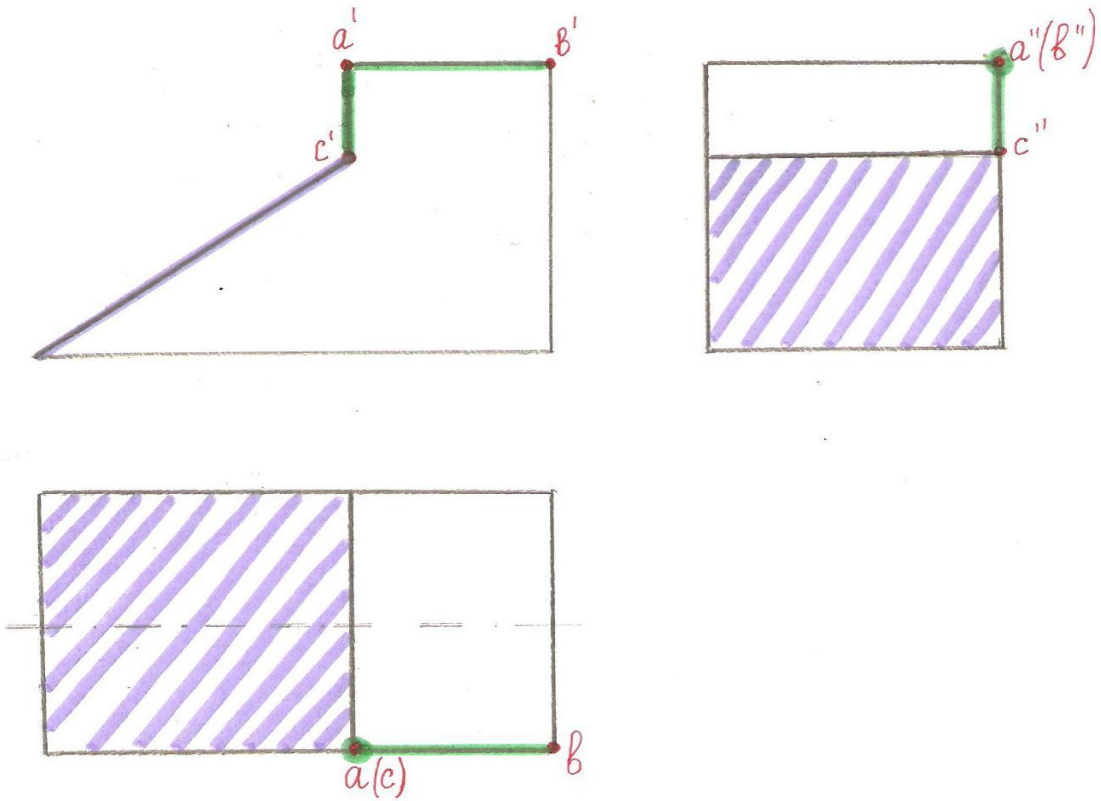

- Выполните:

  - проекции вершин А, В, С
  - проекцию ребра АВ, АС
  - проекцию выделенной грани

a'
b'
c'
a''(b'')
c''
a(c)
b

Домашнее задание

1. **п.12 (с. 69-71)- прочитать;**
2. **Знать элементы поверхности предмета, уметь их проецировать;**
3. **с. 72, упр. 21 (рис. 87-а)- в тетради;**
4. **** с.72, упр.21(рис. 87-б)***