МАТЕМАТИКА
2 класс

Закрепление изученного по теме «Сложение однозначных чисел с переходом через разряд»

Автор: Талова Ольга Анатольевна,
учитель начальных классов лицея № 419

Содержание

- Цели урока
- Устный счёт
- Ребус
- Работа с верными и неверными равенствами
- Неравенства
- Волшебный квадрат
- Косынка

Цели урока:

- Продолжить работу по усвоению табличных случаев сложения и вычитания в пределах 20;
- Совершенствовать умение складывать и вычитать «круглые» десятки;
- Дополнять двузначные числа до «круглых» десятков;
- Развивать умение находить в геометрической фигуре другие фигуры, составляющие её.

Устный счёт

Найди значения выражений, с помощью цифр узнай имя царевича.

5+7 12-4 8+8 9+4

8+9 8+6 6+5 13-5

14	8	16	12	11	8	13	17
Н	А	У	И	Ш	А	К	В

И В А Н У Ш К А

Разгадай ребус

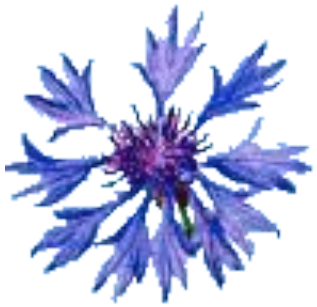

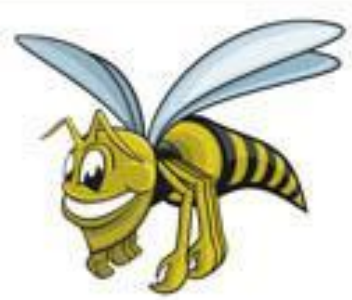

Разгадай ребус – узнаешь имя дочери короля.

,,

и

ø

Василиса

Работа с верными и неверными равенствами

9 + 6 = 15

8 + 7 = 16

6 + 5 = 11

13 – 5 = 7

14 – 8 = 6

18 – 9 = 9

8 + 8 = 17

17 – 9 = 9

9 + 5 = 14

18 – 9 = 10

ЛУК

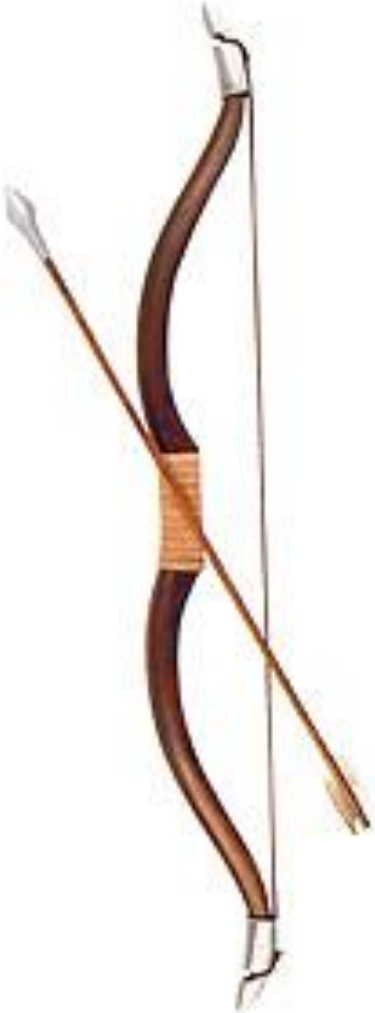

СТРЕЛЫ

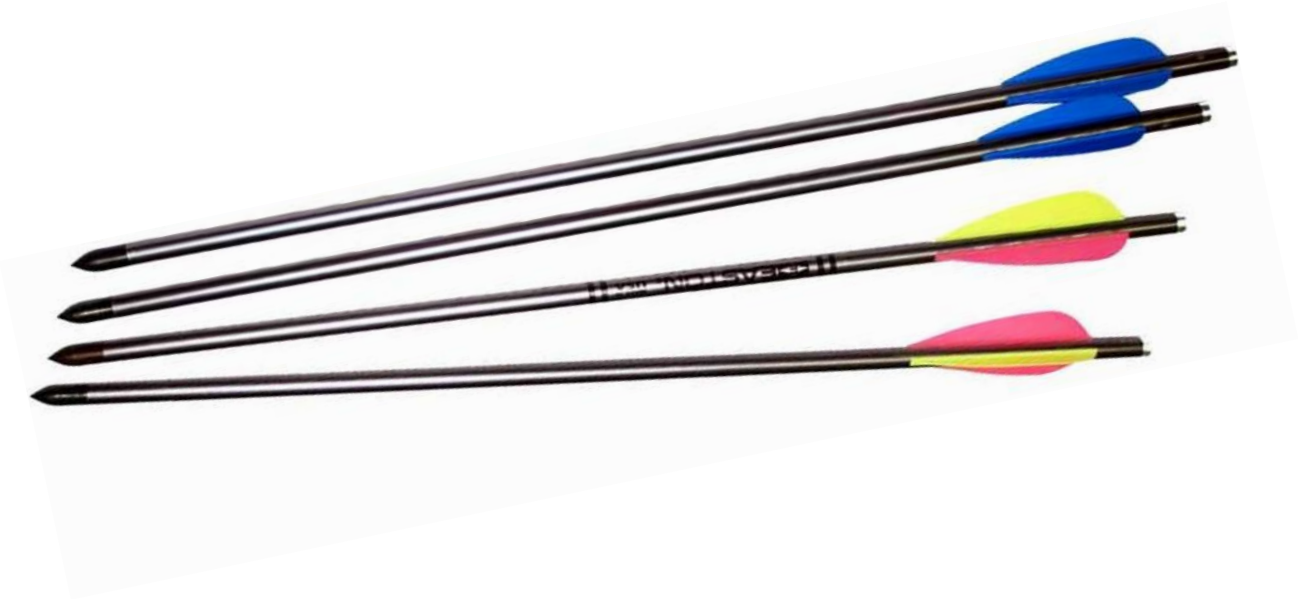

МЕЧ

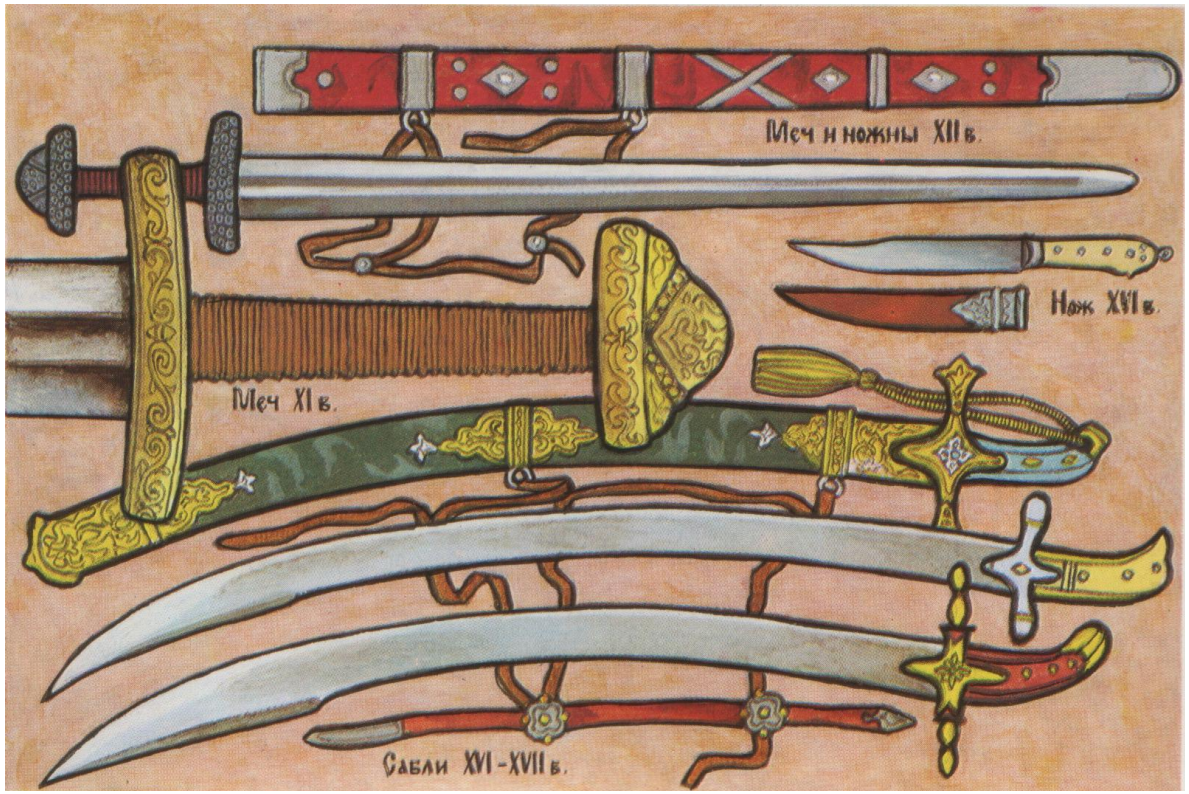

ХЛЕБ

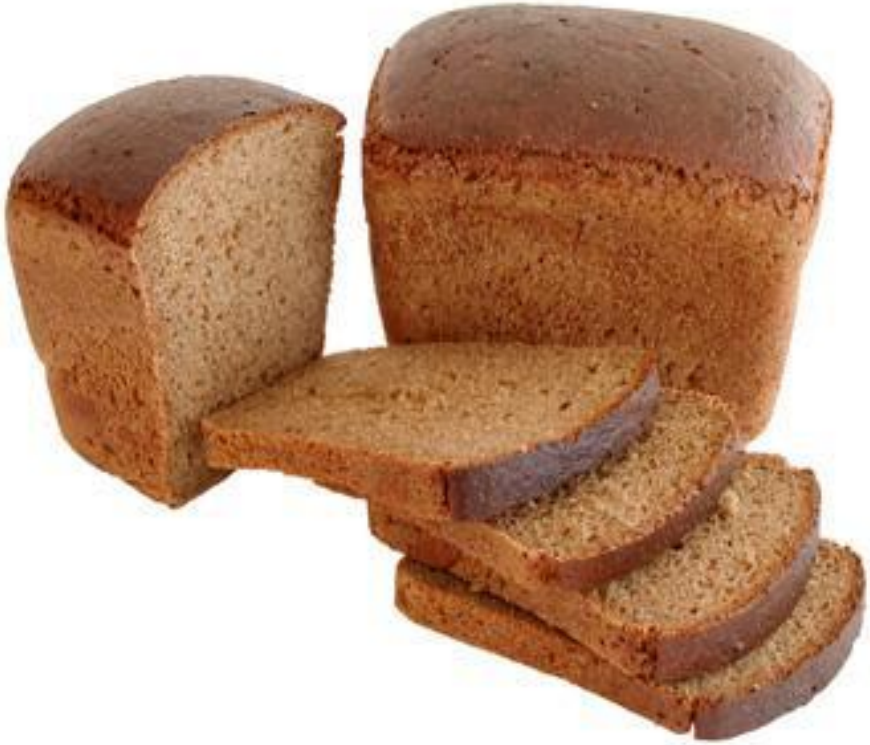

ВОДА

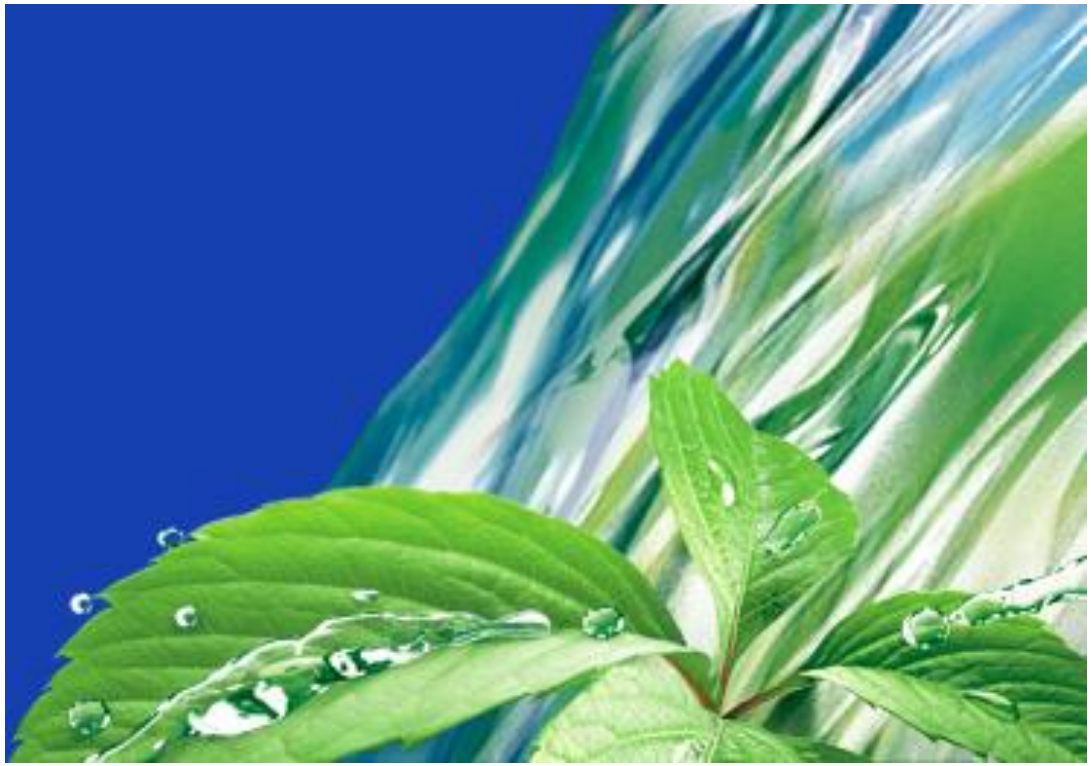

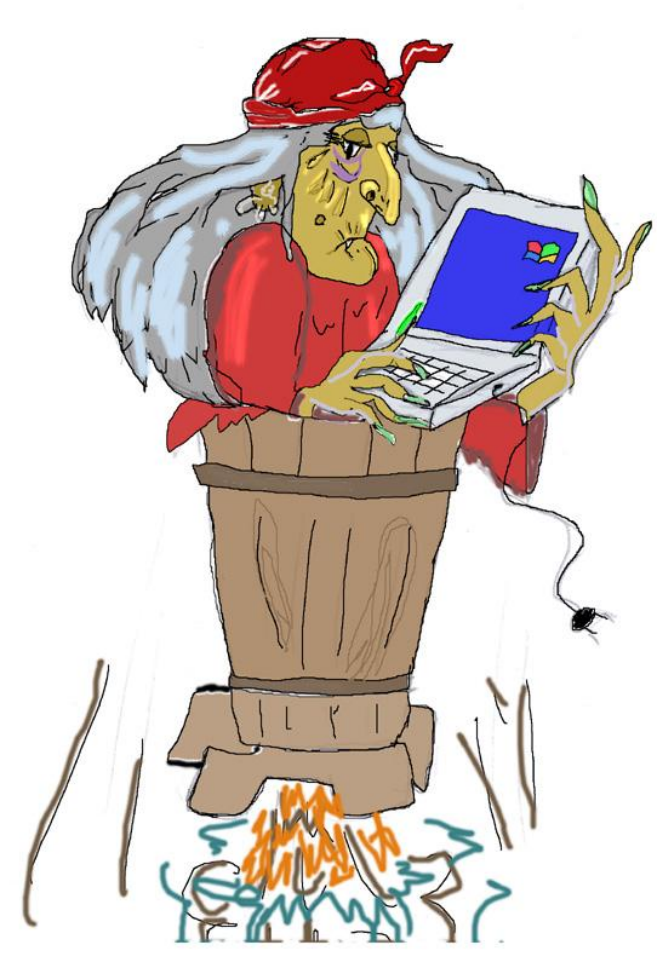

НЕВЕРНЫЙ ОТВЕТ!

Работа с неравенствами

Поможем Иванушке перейти через болото и решим неравенства:

6+ > …
6 5

11 < …
1 7

7 > …
1 8

7+ > …
6 5

18 > …
1 8

2+ > …
7

Волшебный квадрат

Догадайся, какие числа должны стоять в пустых клетках?

5	10	3
4	6	8
9	2	7

Косынка

Ответ: 6

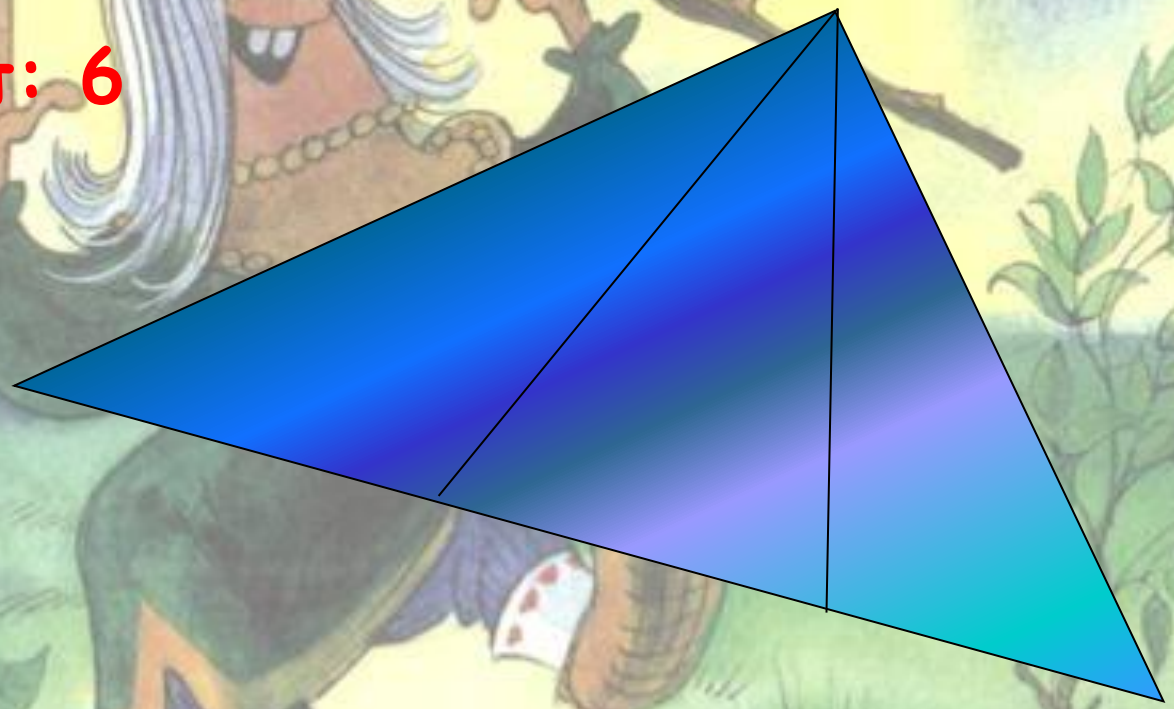

Посчитай количество треугольников.

Иванушка хорошо справился со всеми заданиями, взял Василису за руку и пошли они вместе в своё королевство.

Когда они вернулись, король устроил им большой праздник.