Дроби

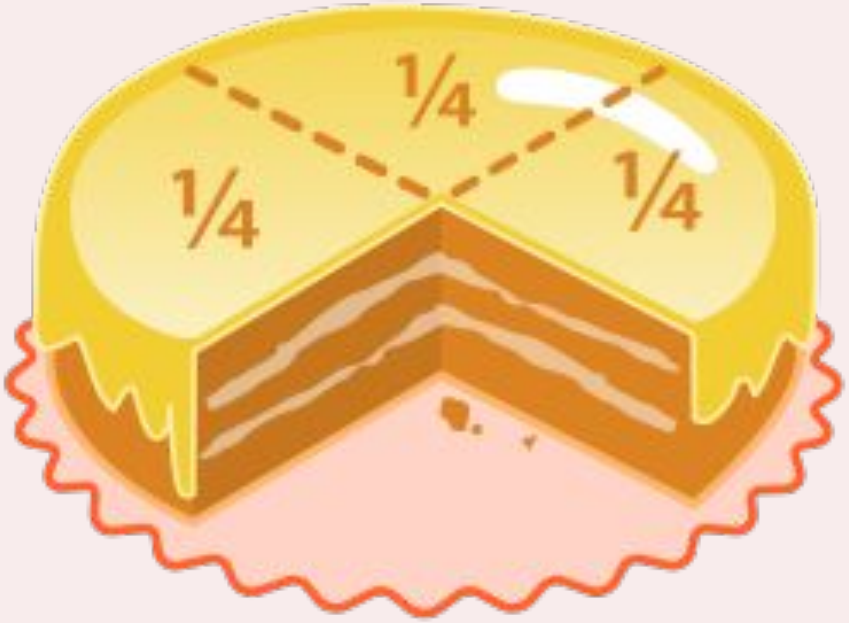

Уроки в школе

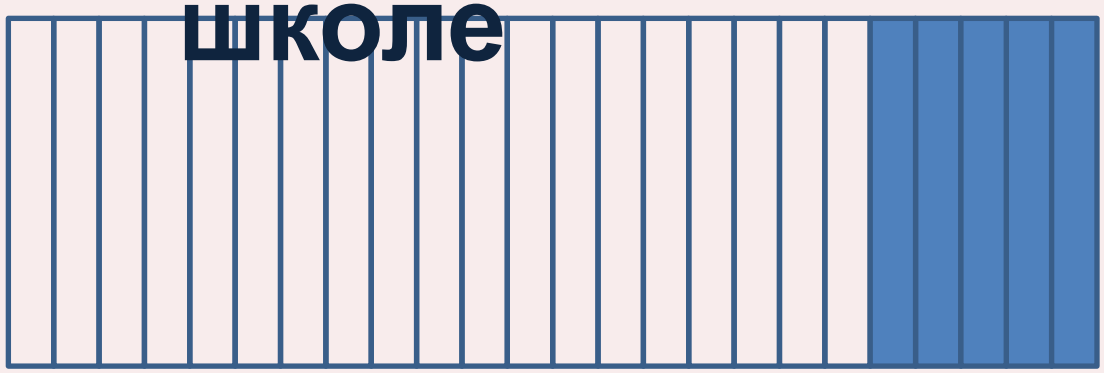

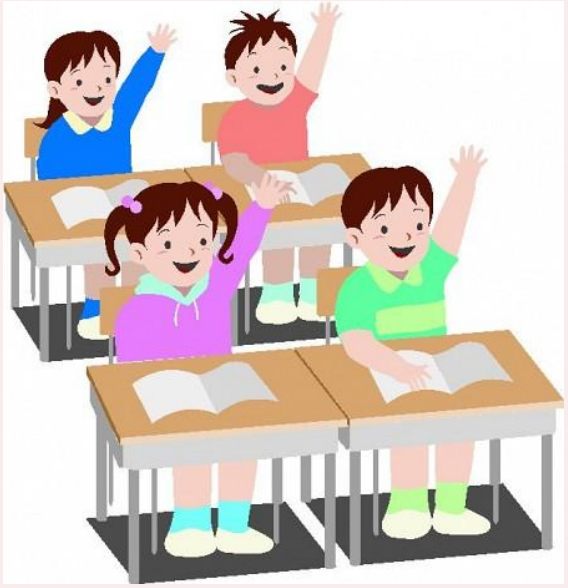

Посещение спортзала

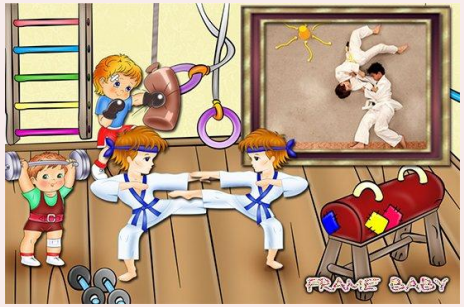

Подготовка к урокам

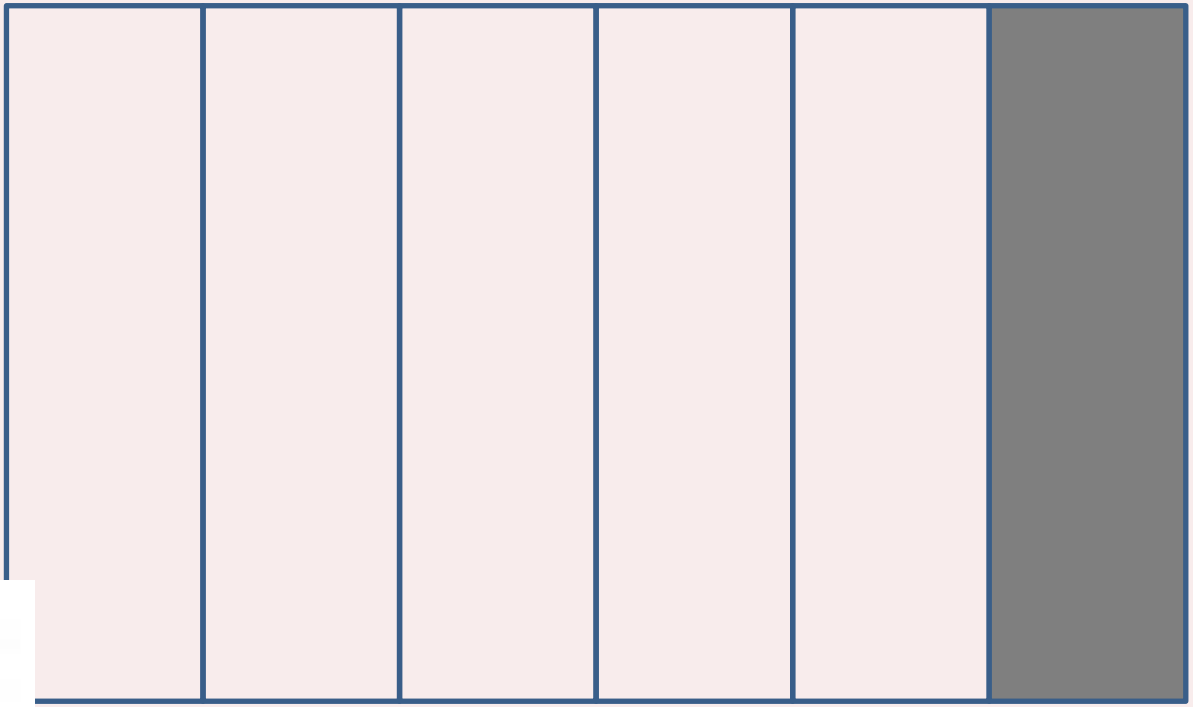

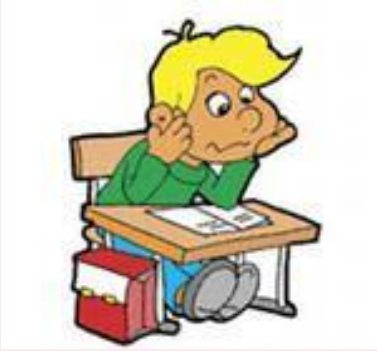

Ночной сон

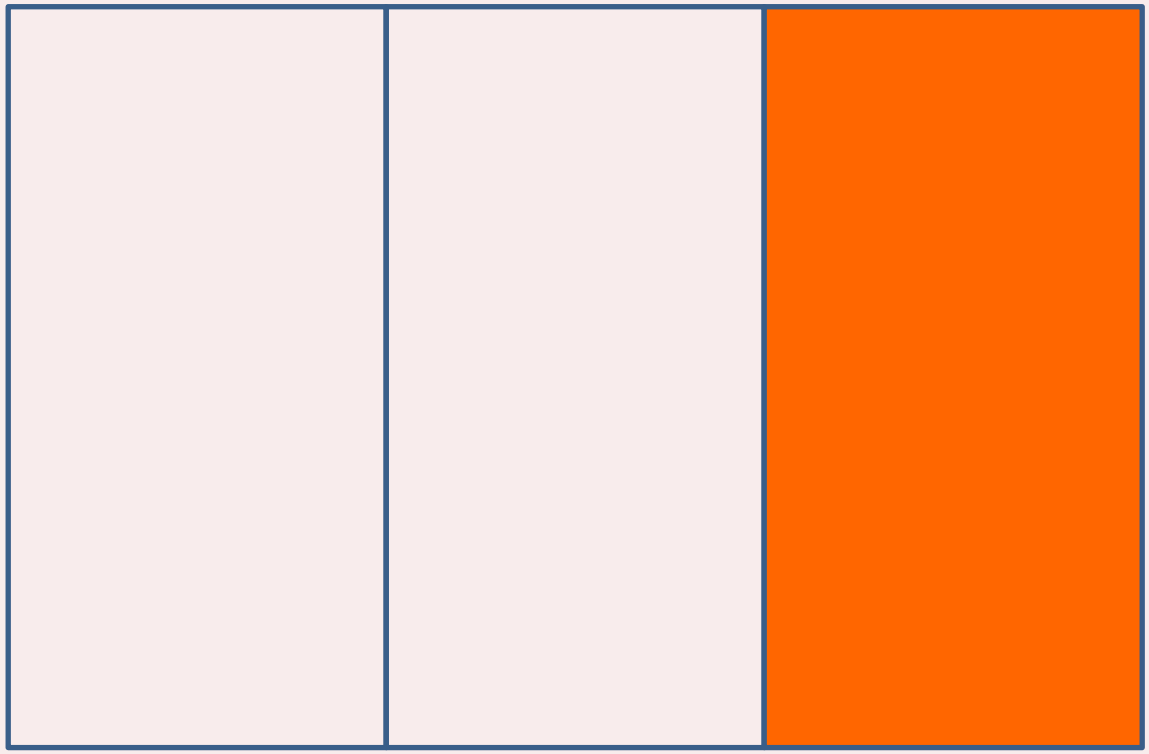

Сформулируйте тему урока

Нахождение части от числа

Определите цель на урок

Потренироваться в решении задач
на нахождении части от числа.

Задача № 3

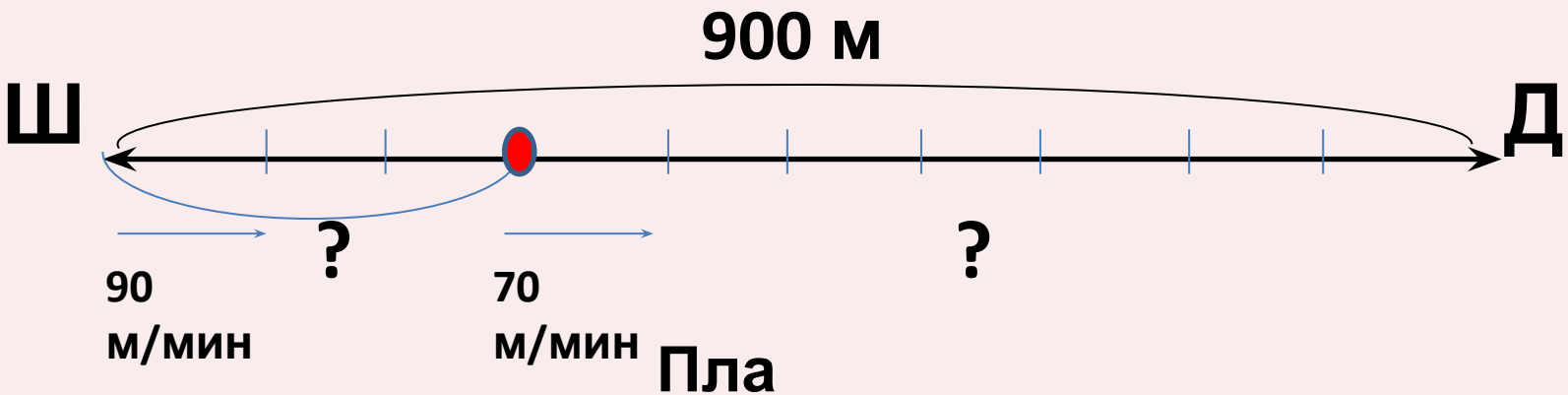

План

1. **Расстояние 1 участка**
2. **Время прохождения 1 участка**
3. **Расстояние 2 участка**
4. **Время прохождения 2 участка**
5. **Время от школы до дома**

Д.
?

45 мин

30 мин.

12 мин.

15 мин.

Ш
9.

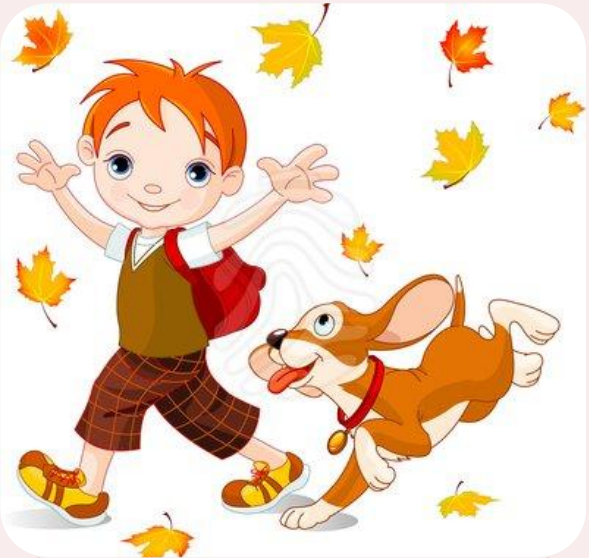

ч.

Самостоятельная работа

$\frac{3}{7}$ от 210; $\frac{4}{5}$ от 35; $\frac{2}{9}$ от 81

Вырази в минутах: $\frac{7}{10}$ часа; $\frac{5}{12}$ часа