Вероятность события

Часть 2

Благоприятные исходы

$$\frac{m}{n}$$

Всего исходов

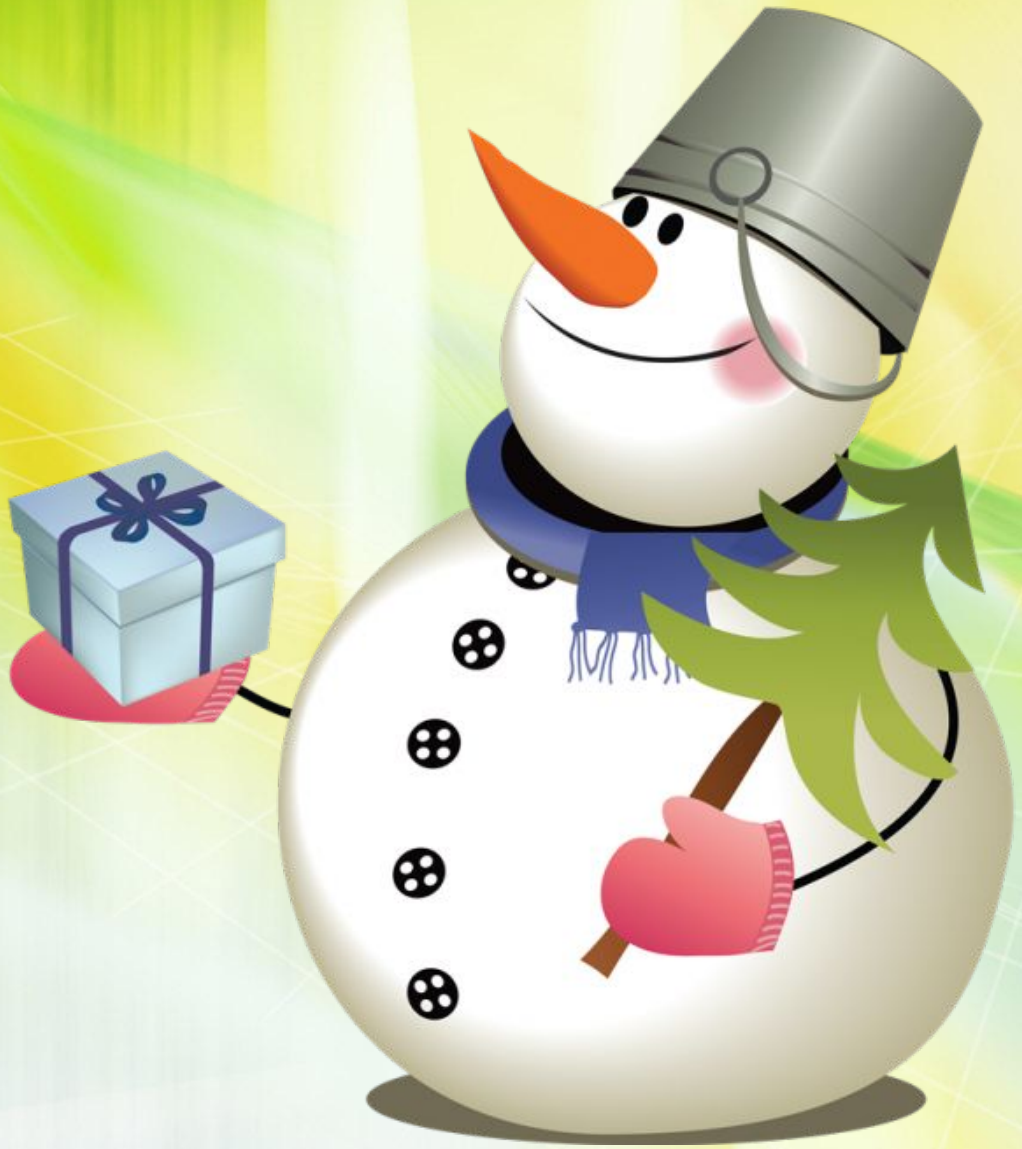

$0 \leq$

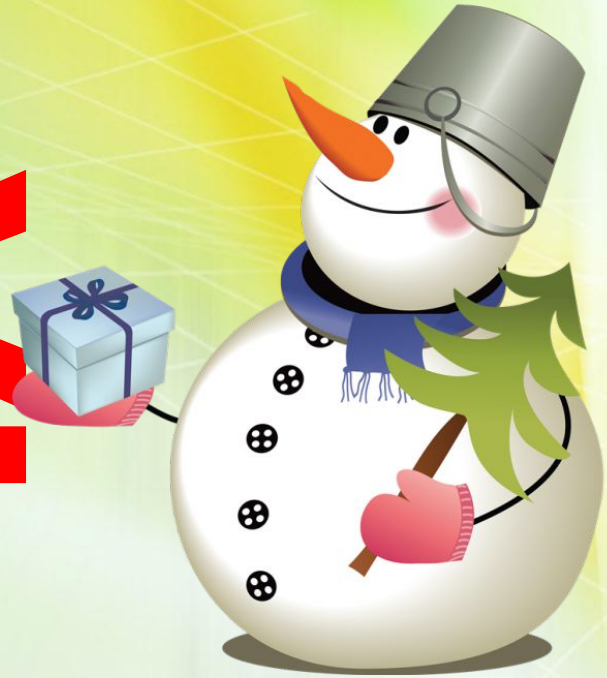

≤ 1

Брошена игральная кость.

Какова вероятность того, что выпадет нечётное число очков?

A выпадет нечётное число очков

$m = 3$

$n = 6$

$$P(A) = \frac{3}{6} = 0,5$$

Решение вероятностных задач с помощью комбинаторики

1-ЫЙ ВИД ЗАДАЧ

Правило произведения

Брошены две монеты.

Первая монета

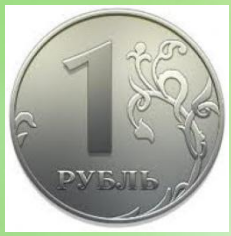

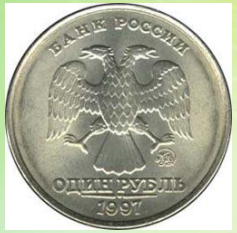

Вторая монета

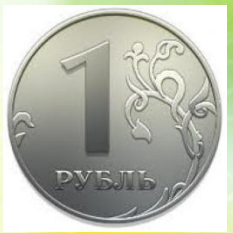

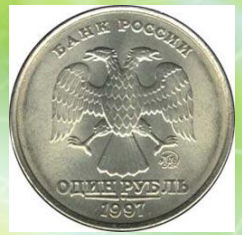

$$n = 2 \cdot 2 = 4$$

1-ая монета	2-ая монета	
	о	р
о	оо	ор
р	ро	рр

Правило произведения

Брошены две игральные кости.

Первая игр.

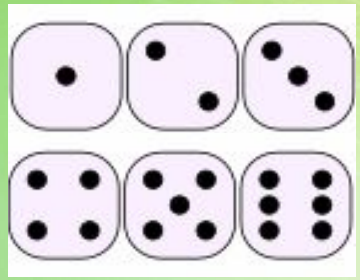

Вторая игр.

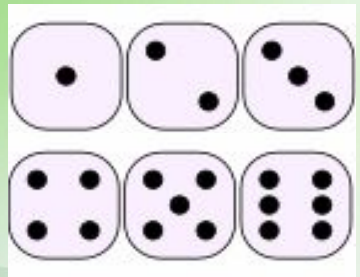

$$n = 6 \cdot 6 = 36$$

1-ая игр кость	2-ая игр кость					
	1	2	3	4	5	6
1	11	12	13	14	15	16
2	21	22	23	24	25	26
3	31	32	33	34	35	36
4	41	42	43	44	45	46
5	51	52	53	54	55	56
6	61	62	63	64	65	66

Решение вероятностных задач с помощью комбинаторики

2-ОЙ ВИД ЗАДАЧ

В ящике имеется 3 одинаковых по размеру кубика: зелёный, красный, синий. *Вытаскивая их наугад*, кладём три кубика на стол *последовательно один за другим*.

Какова вероятность того, что появится последовательность кубиков «ЗКС»?

А – появится последовательность кубиков «ЗКС»

Правило произведения

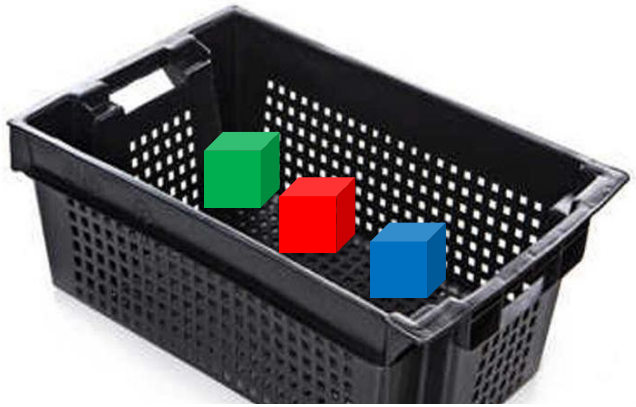

$n = 3$

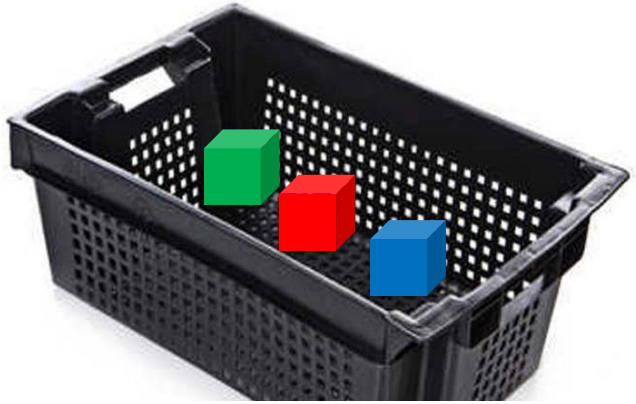

$n = 2$

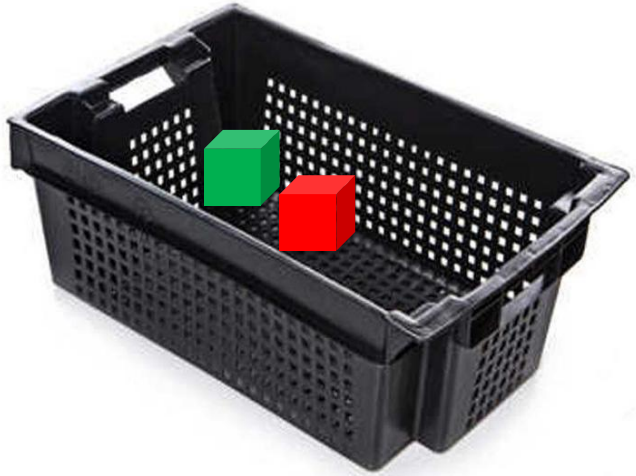

$n = 1$

$n = 3 \cdot 2 \cdot 1 = 6$