# Предмет стереометрии
# Аксиомы стереометрии

МБОУ СОШ № 63
Шипилова Е.С.

| Планиметрия | Стереометрия |
| --- | --- |
| Изучает свойства геометрических фигур на плоскости | Изучает свойства фигур в пространстве |
| В переводе с греческого слово «геометрия» означает «землемерие» «гео» – по-гречески земля, «метрео» – мерить | Слово «стереометрия» происходит от греческих слов «стереос» объемный, пространственный, «метрео» – мерить |

| Планиметрия | Стереометрия |
| --- | --- |
| Основные фигуры: точка, прямая<br><br>Другие фигуры: отрезок, луч, треугольник, квадрат, ромб, параллелограмм, трапеция, прямоугольник, выпуклые и невыпуклые n-угольники, круг, окружность, дуга и др. | Основные фигуры: точка, прямая, плоскость<br><br>Наряду с этими фигурами мы будем рассматривать геометрические тела и их поверхности.<br>Например, многогранники.<br>Куб, параллелепипед, призма, пирамида.<br>Тела вращения.<br>Шар, сфера, цилиндр, конус. |

**Для обозначение точек используем прописные латинские буквы**

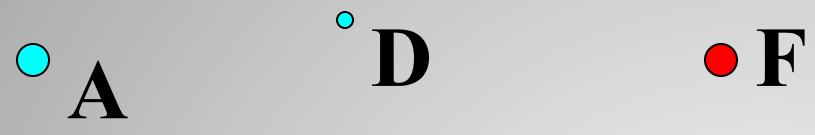


**Для обозначение прямых используем строчные латинские буквы**

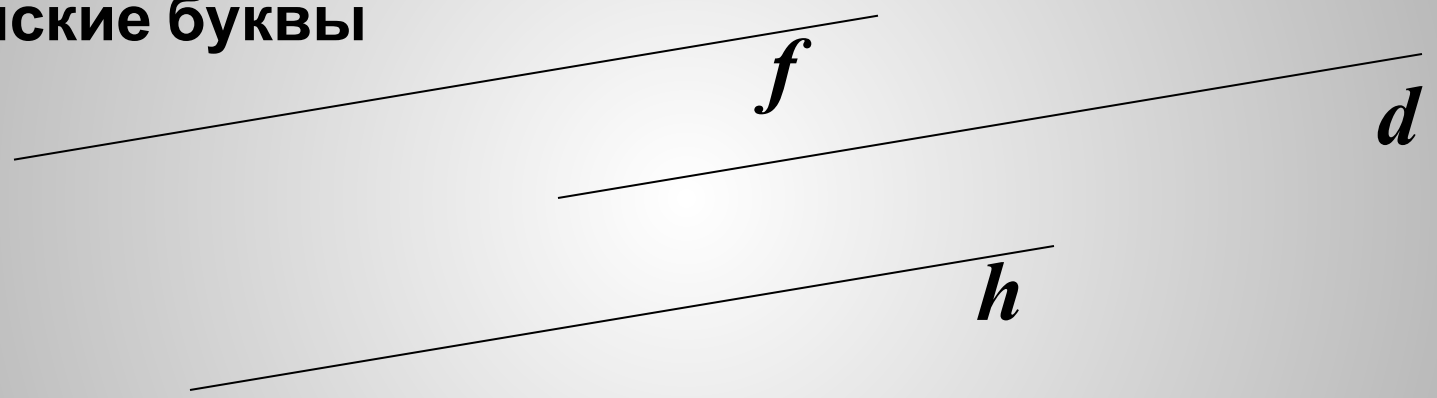


**Или обозначаем прямую двумя прописными латинскими буквами.**

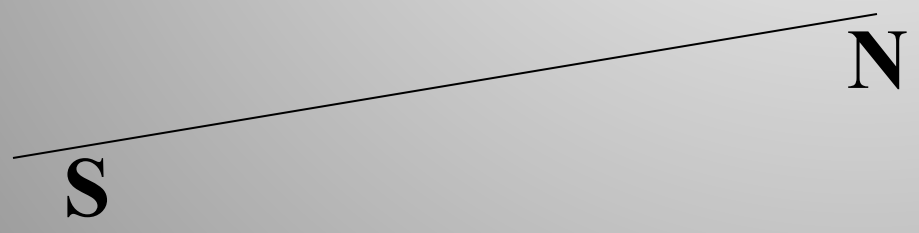

**Плоскости будем обозначать греческими буквами.**

$\alpha$ $\beta$ $\gamma$

$\alpha$

**На рисунках плоскости обозначаются в виде параллелограммов. Плоскость как геометрическую фигуру следует представлять себе простирающейся неограниченно во все стороны.**

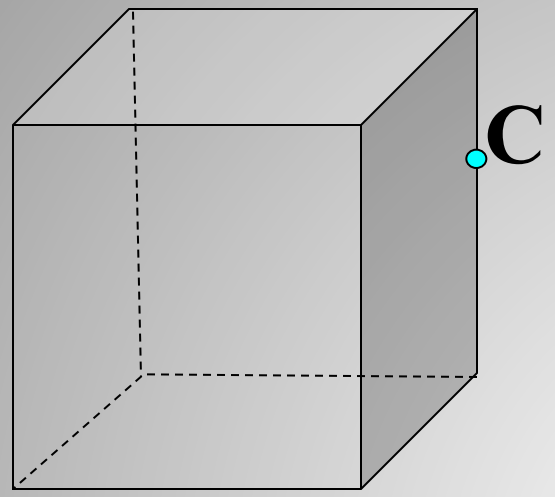
C

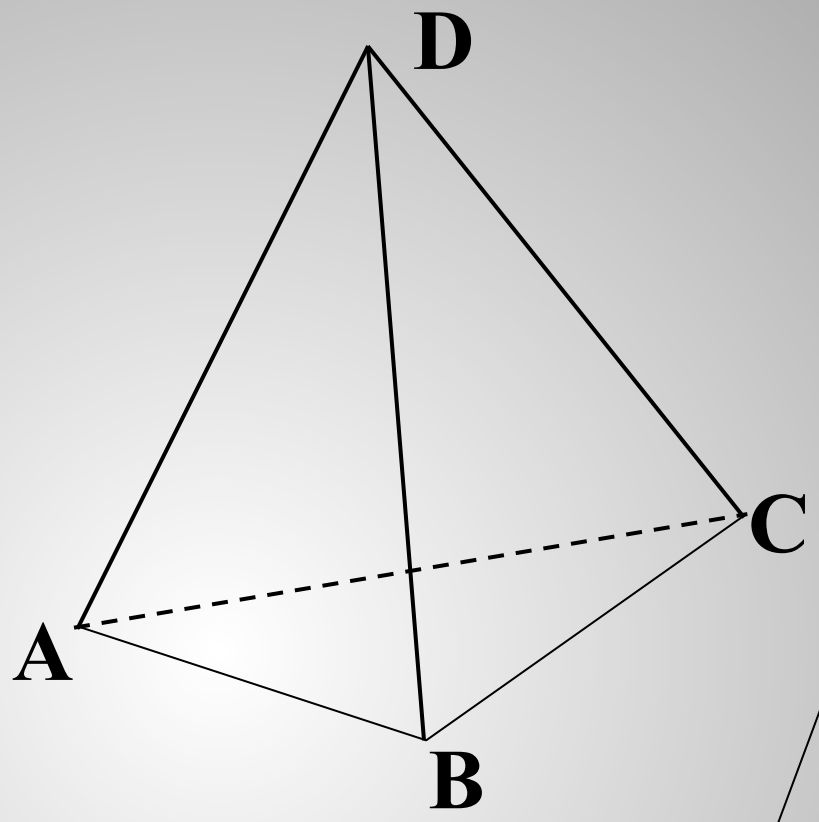
D
C
A
B

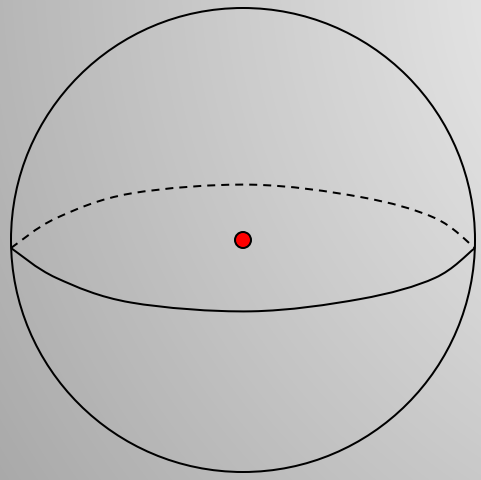

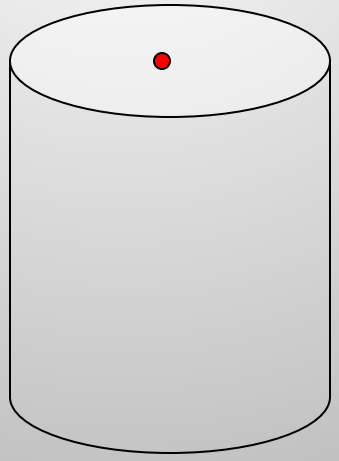

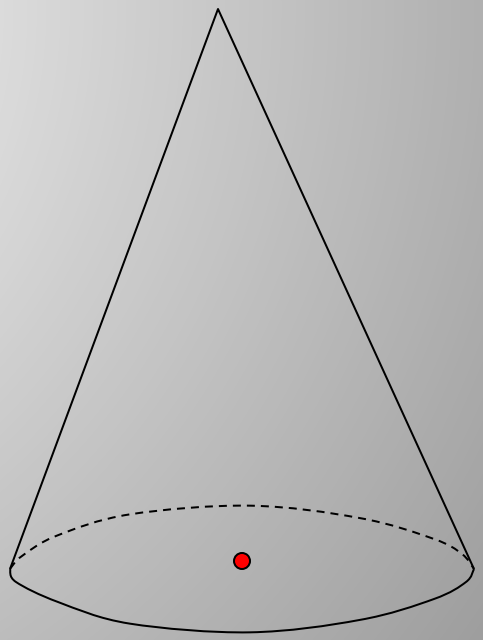

При изучении пространственных фигур, в частности геометрических тел пользуются их плоскими изображениями на чертеже. Изображением пространственной фигуры служит ее проекция на ту или иную плоскость. Одна и та же фигура допускает различные изображения.

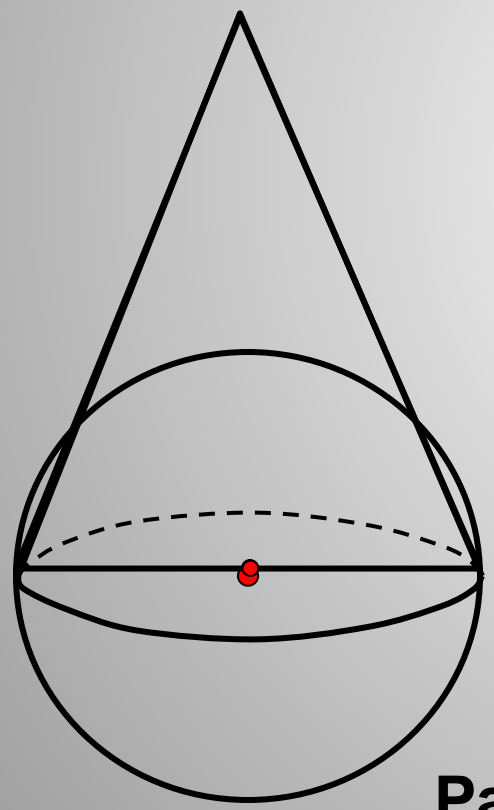

**Различные изображения конуса**

***Стереометрия широко используется в строительном деле, архитектуре, машиностроении, геодезии, во многих других областях науки и техники.***

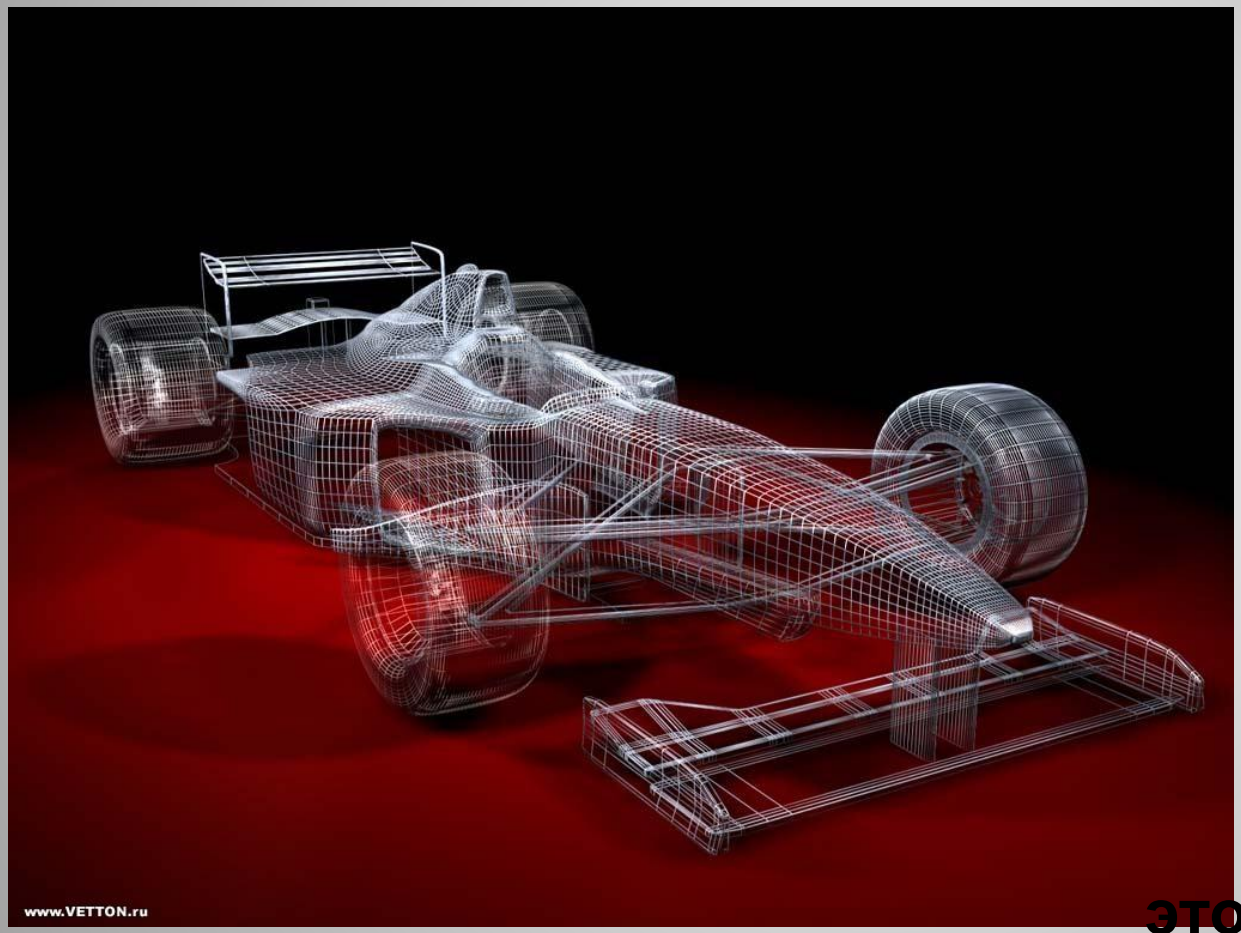


**При проектировании этой машины важно было получить такую форму, чтобы при движении сопротивление воздуха было минимально.**

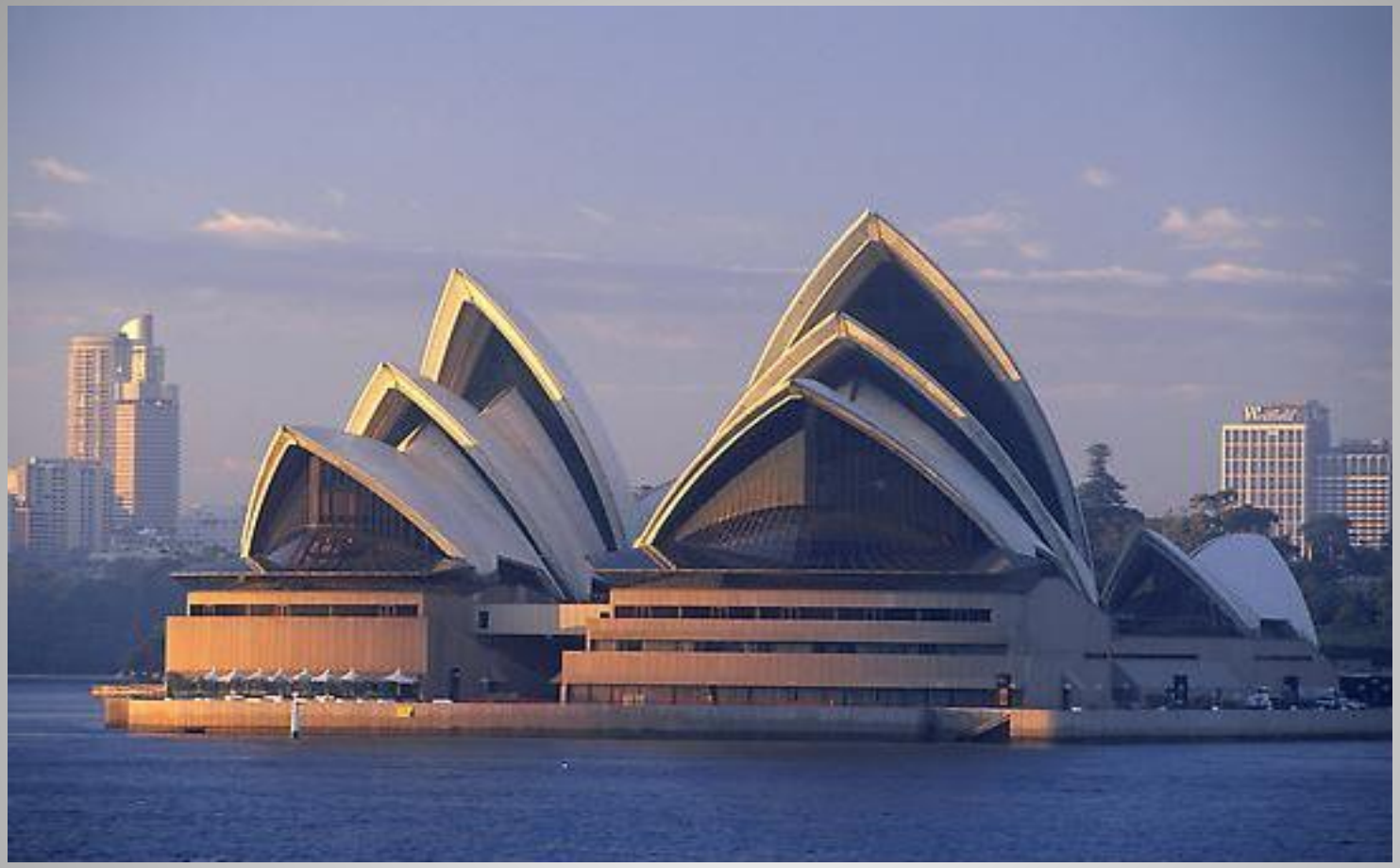

*Оперный театр в Сиднее*

**Датский архитектор  Йорн Утцон был вдохновлён видом парусов.**

*Эйфелева башня*
*Париж, Марсово поле*

**Инженер Гюстав Эйфель нашел необычную форму для своего проекта. Эйфелева башня весьма устройчива: сильный ветер отклоняет ее вершину всего лишь на 10-12 см. В жару от неравномерного нагревания солнечными лучами она может отклониться на 18 см.**

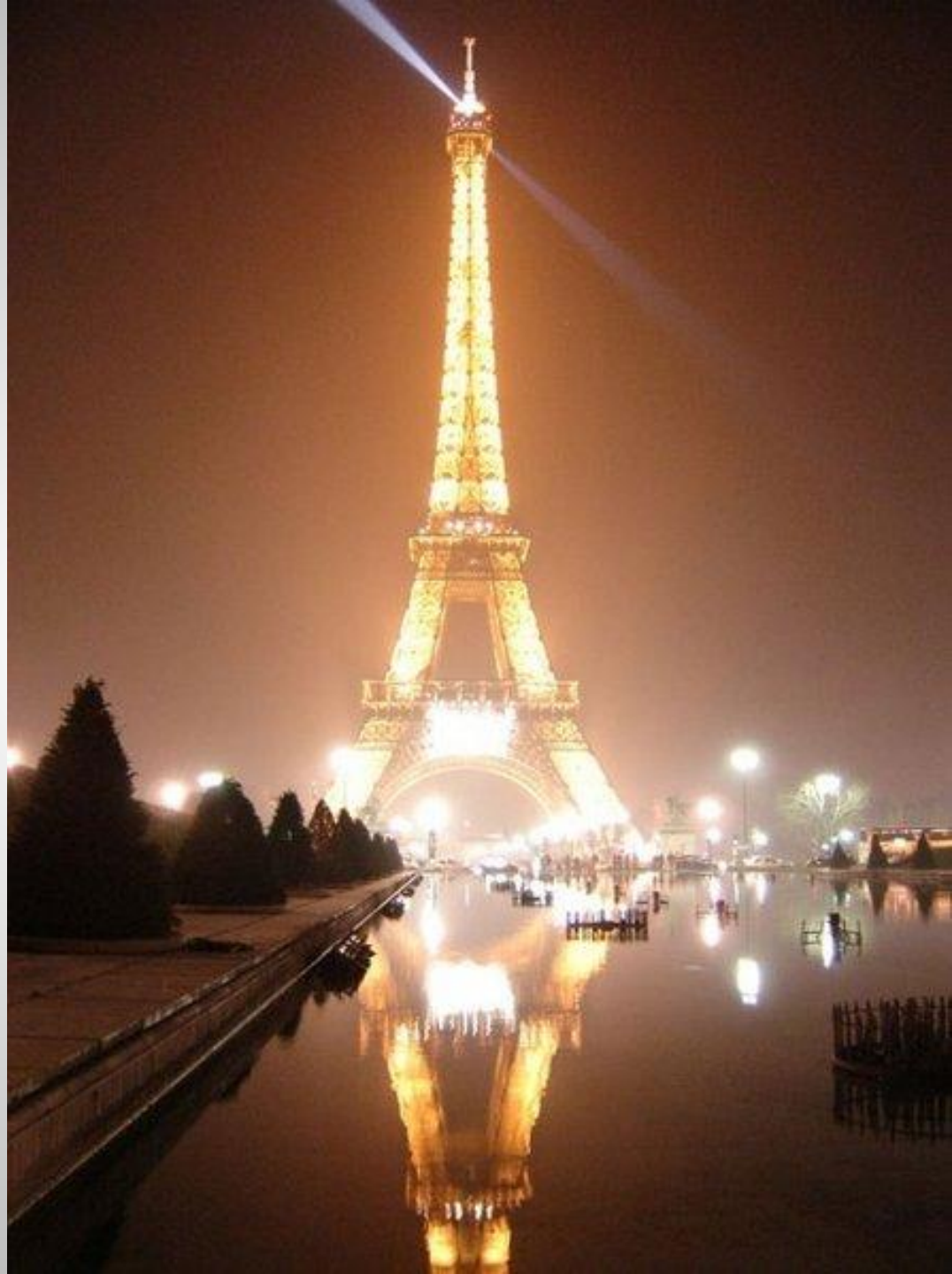

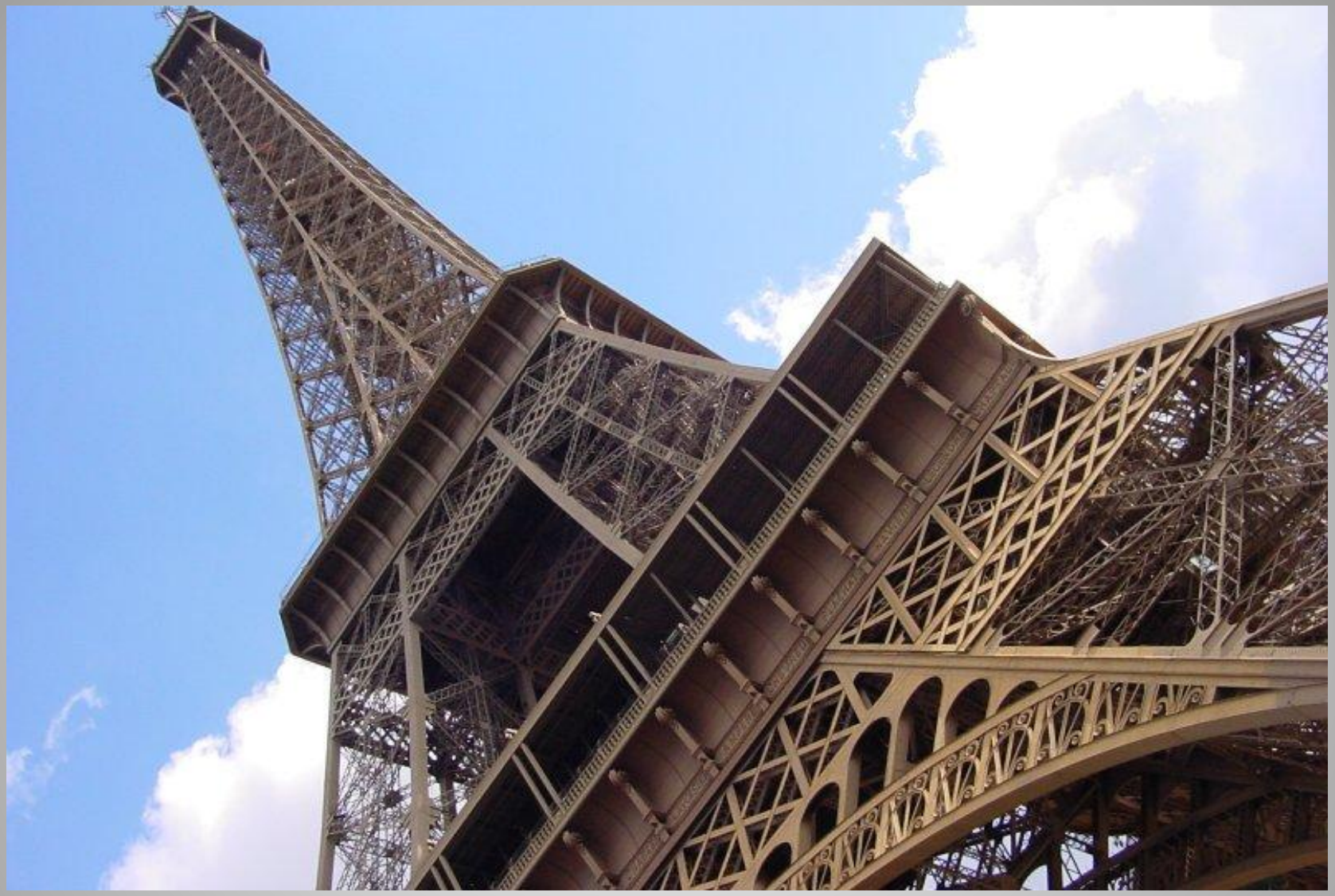

**18000 железных деталей скрепляются 2500000 заклёпками**

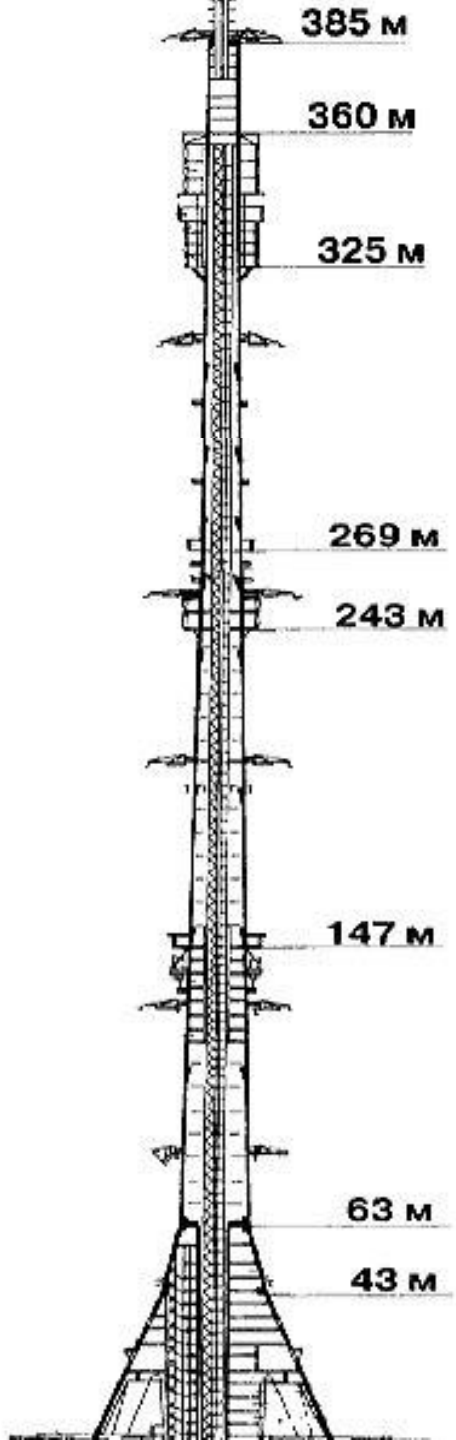


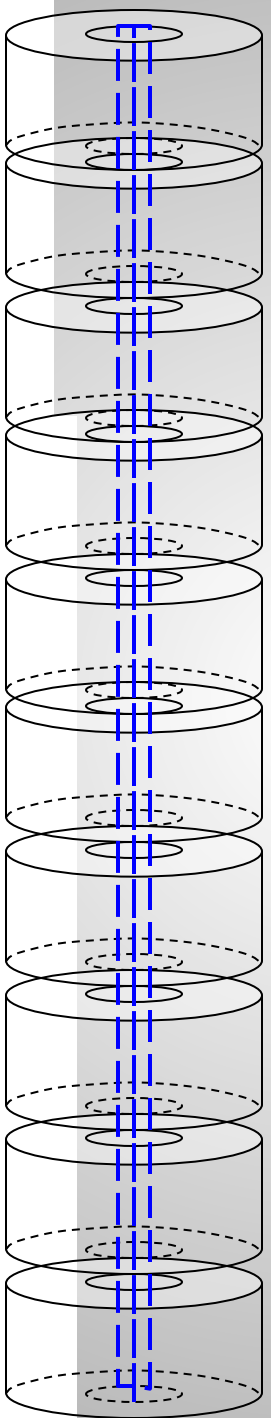

Оригинальная идея для строительства башни была найдена архитекторами Л. Баталовым и Д. Бурдиным при участии конструктора Н. Никитина. Внутри цилиндрических бетонных блоков натянуты металлические тросы. Такая конструкция необычайно устойчива.

Теоретическое отклонение вершины башни при максимальных расчетных скоростях ветра около 12 метров.

***Основные свойства точек, прямых и плоскостей выражены в аксиомах. Из множества аксиом мы сформулируем только три.***

**$A_1$. Через любые три точки, не лежащие на одной прямой, проходит плоскость, и притом только одна.**

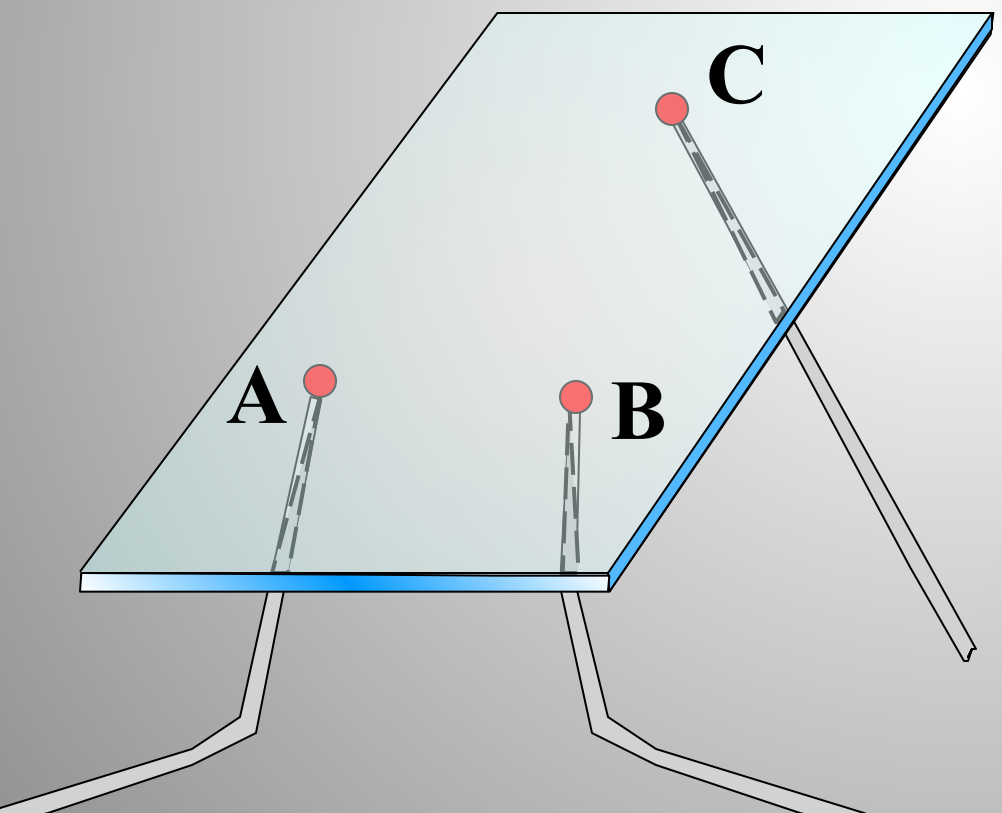


Иллюстрация к аксиоме $A_1$: стеклянная пластинка плотно ляжет на три точки A, B и C, не лежащие на одной прямой.

# Иллюстрации к аксиоме $A_1$ из жизни.

Для видеокамеры, фотосъемки и для других приборов часто используют штатив – треногу. Три ножки штатива устойчиво расположатся на любом полу в помещениях, на асфальте или прямо на газоне на улице, на песке на пляже или в траве в лесу. Три ножки штатива всегда найдут плоскость.

Табурет с тремя ножками всегда идеально встанет на пол и не будет качаться. У табурета с четырьмя ножками бывают проблемы с устойчивостью, если ножки стула не одинаковые по длине. Табурет качается, т. е. опирается на три ножки, а четвертая ножка (четвертая «точка») не лежит в плоскости пола, а висит в воздухе.

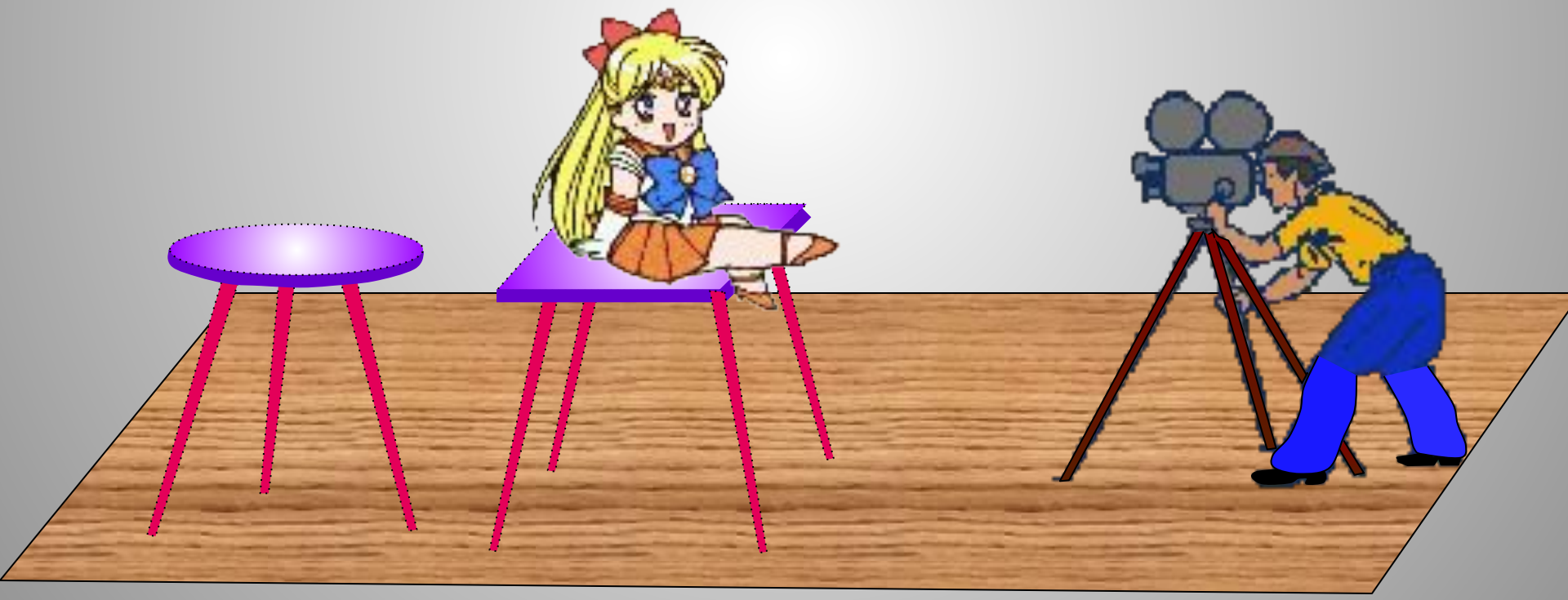

**Построение *прямых углов* на местности с помощью простейшего прибора, который называется *экер*.**

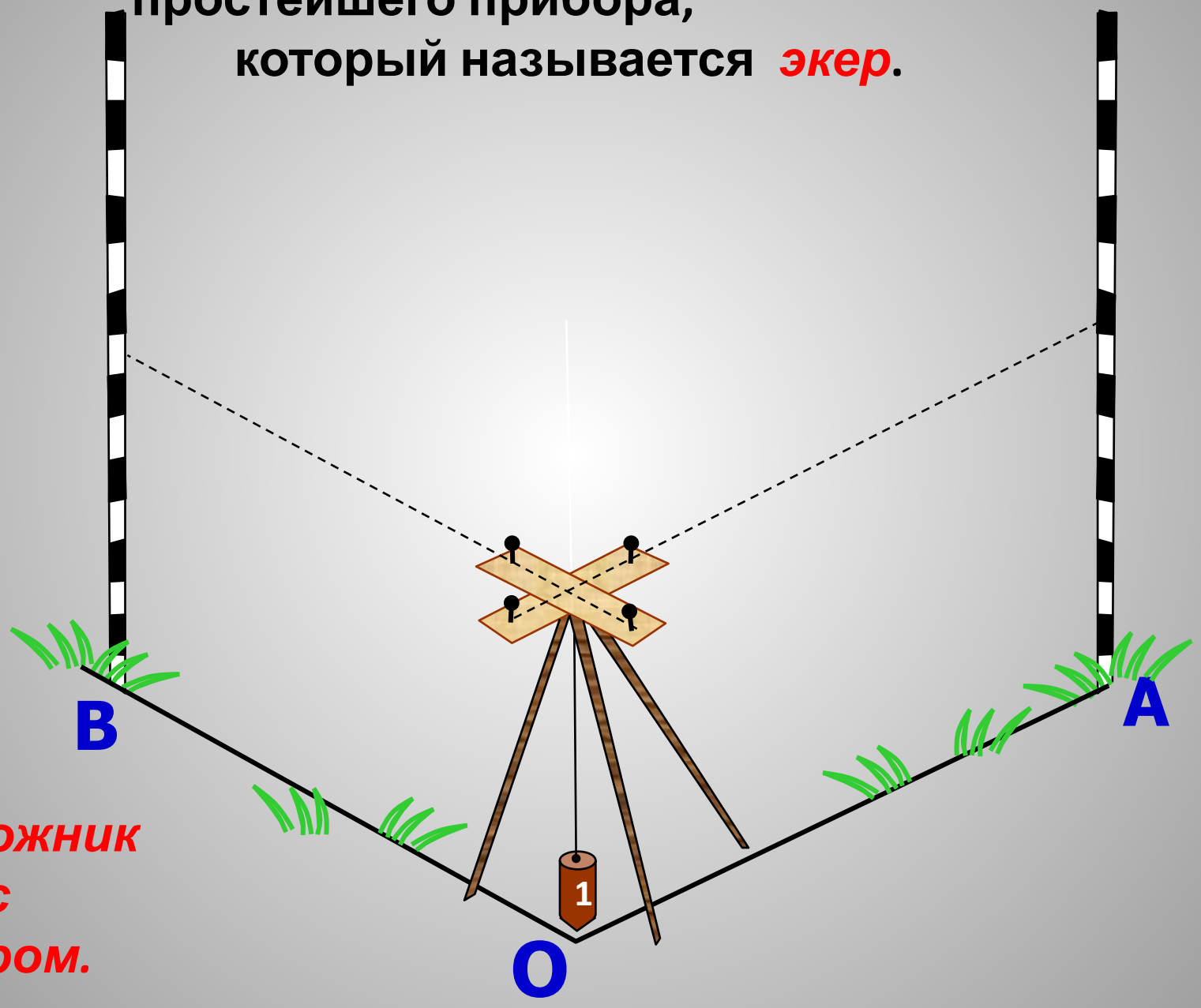


***Треножник с экером.***

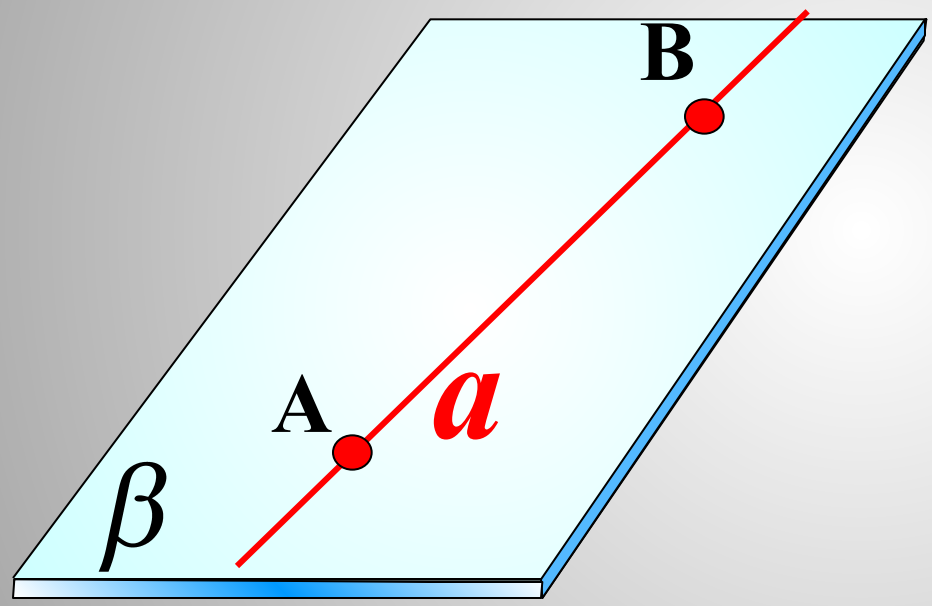

**$A_2$. Если две точки прямой лежат в плоскости, то все точки прямой лежат в этой плоскости.**

$$A \in \beta$$

$$B \in \beta$$

$$a \subset \beta$$

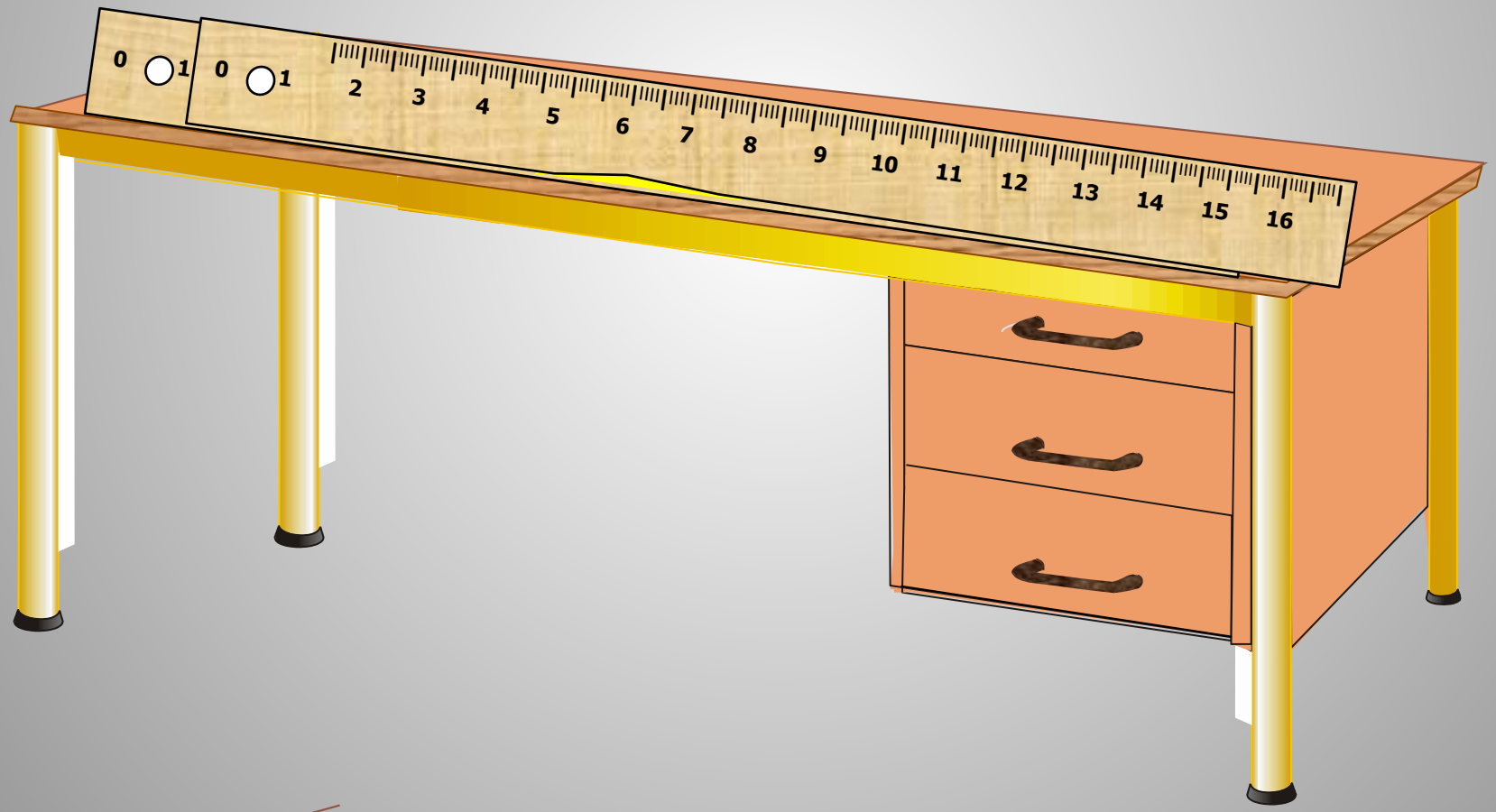

Свойство, выраженное в аксиоме $A_2$, используется для проверки «ровности» чертежной линейки. Линейку прикладывают краем к плоской поверхности стола. Если край линейки ровный, то он всеми своими точками прилегает к поверхности стола. Если край неровный, то в каких-то местах между ним и поверхностью стола образуется просвет.

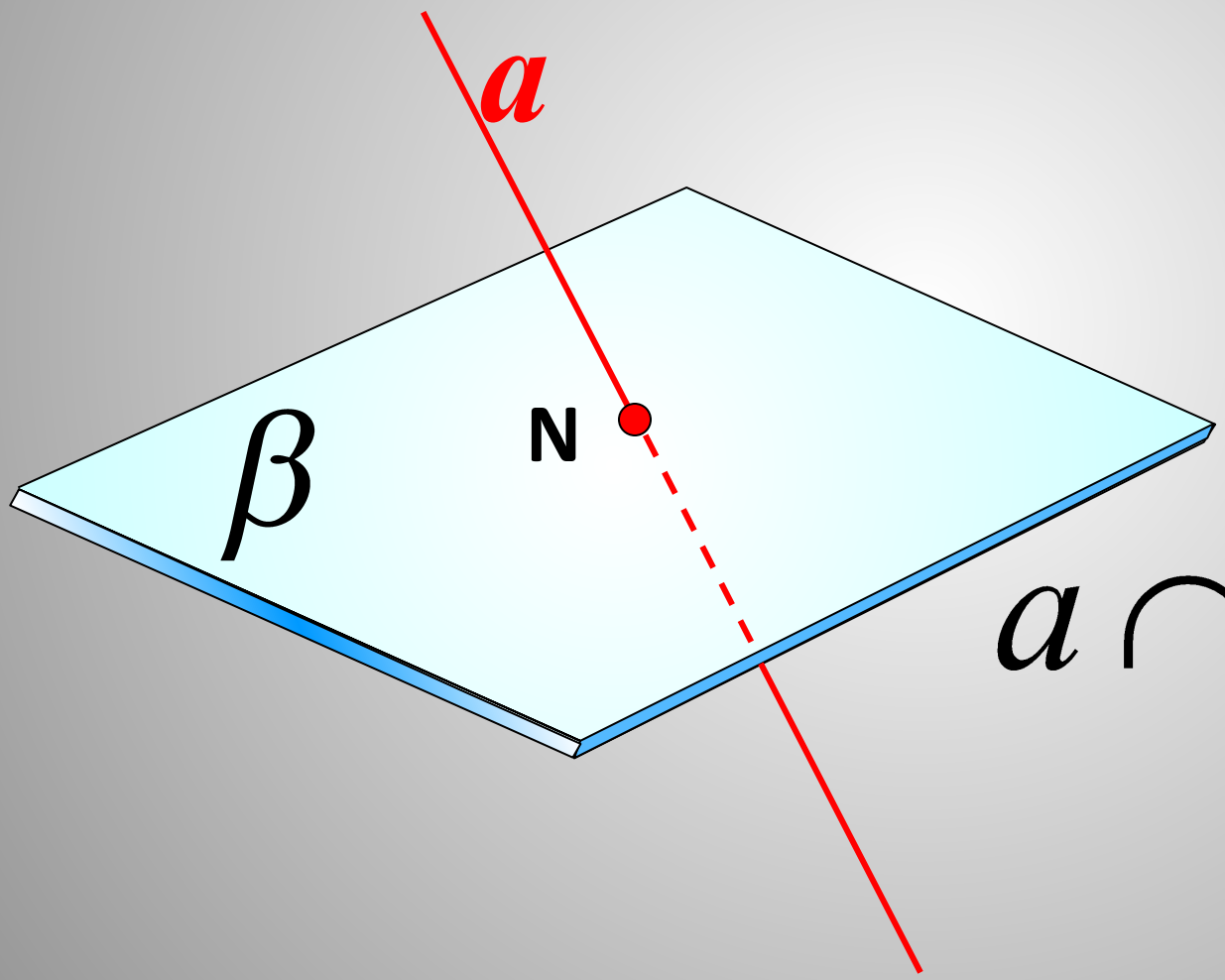

Из аксиомы $A_2$ следует, что если прямая не лежит в данной плоскости, то она имеет с ней не более одной общей точки. Если прямая и плоскость имеют только одну общую точку, то говорят, что они пересекаются.

$$a \cap \beta = N$$

**$A_3$. Если две плоскости имеют общую точку, то они имеют общую прямую, на которой лежат все общие точки этих плоскостей.**

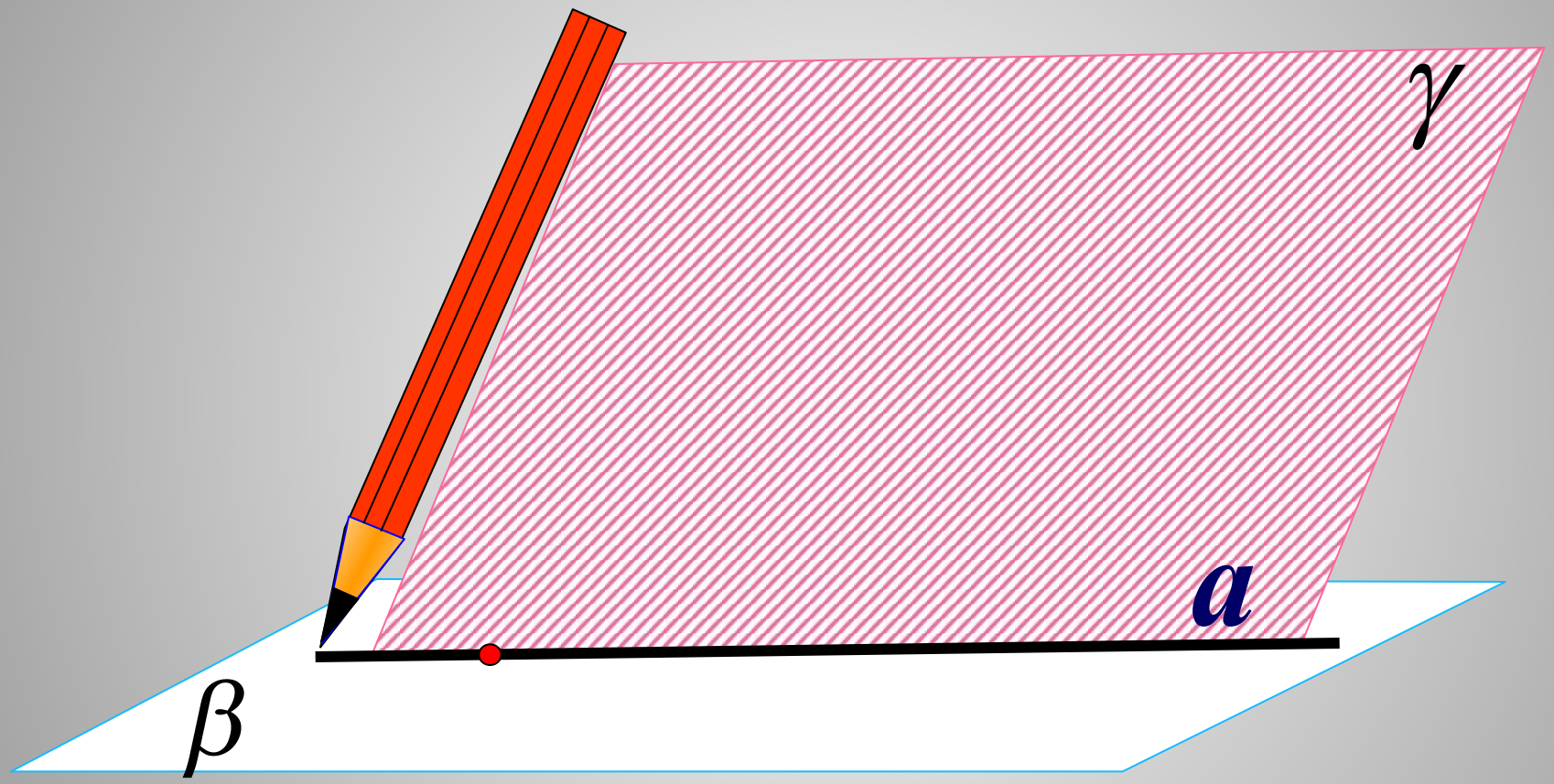

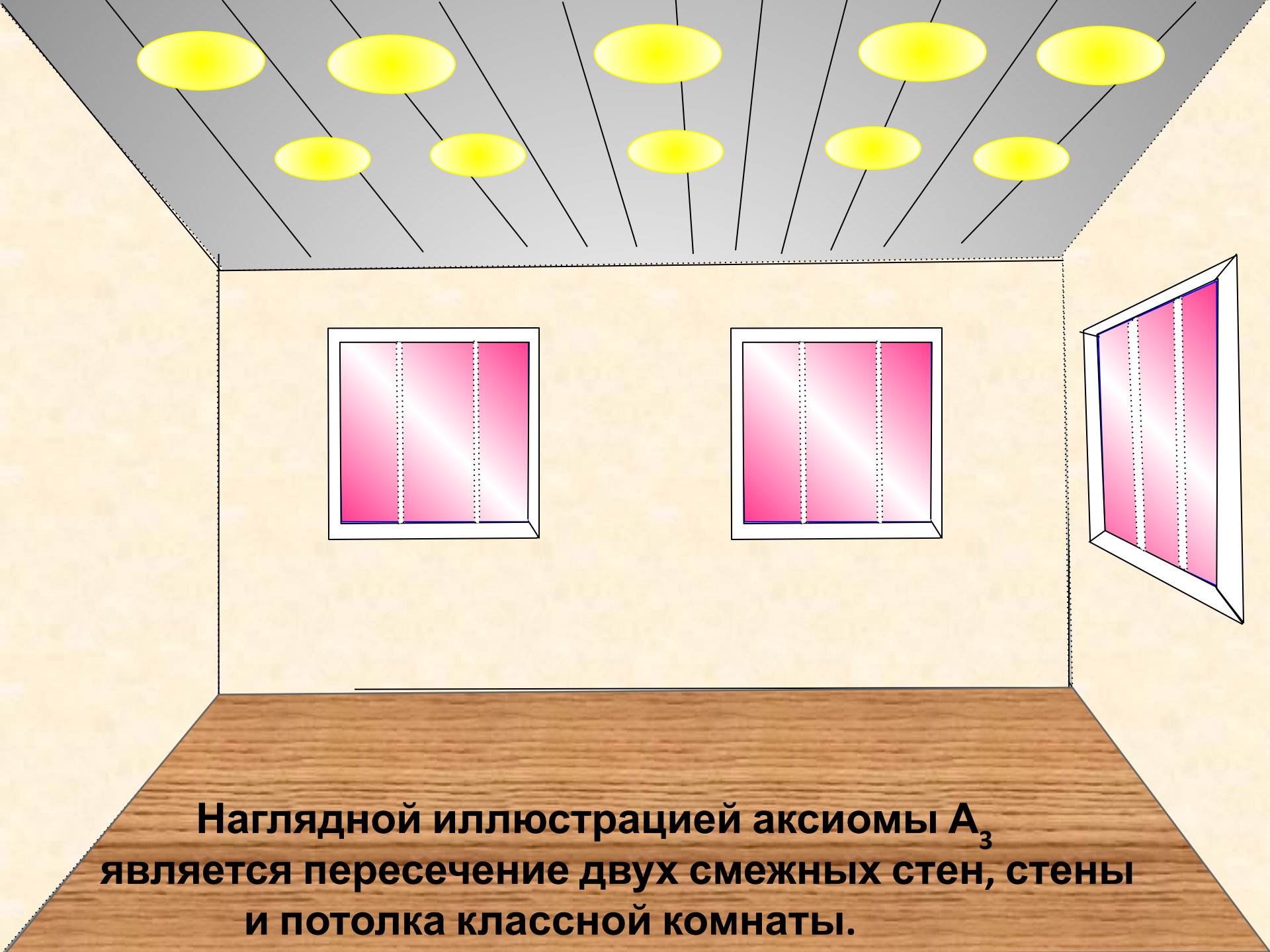

В этом случае говорят, что плоскости пересекаются по прямой.

$$\beta \cap \gamma = a$$

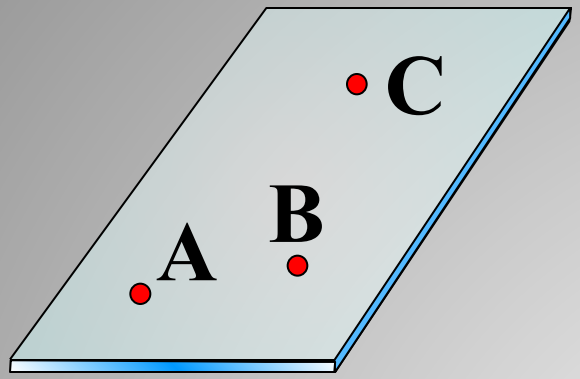

**Наглядной иллюстрацией аксиомы $A_3$ является пересечение двух смежных стен, стены и потолка классной комнаты.**

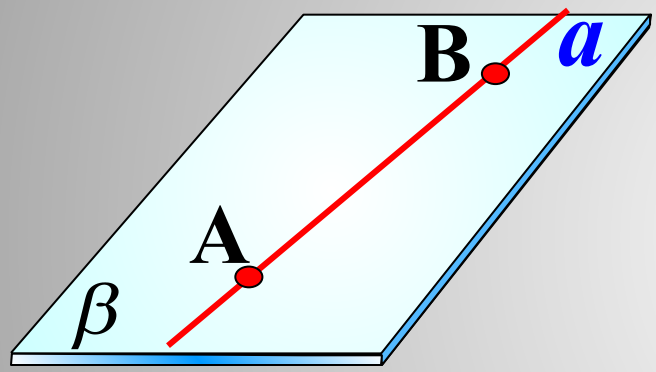

**$A_1$.**
**Через любые три точки, не лежащие на одной прямой, проходит плоскость, и притом только одна.**

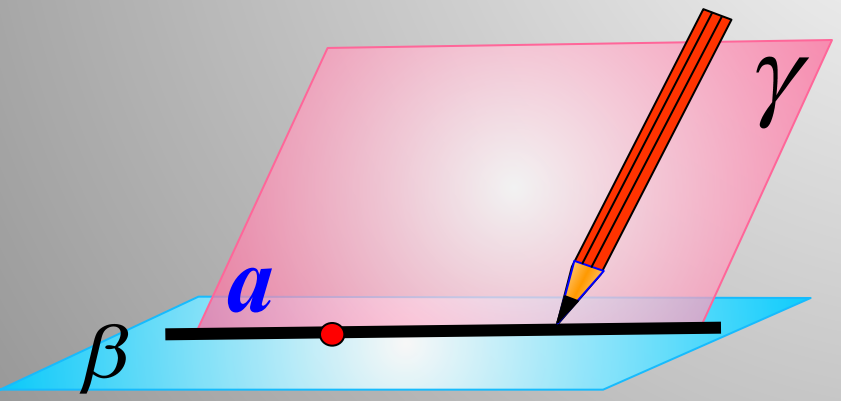

**$A_2$.**
**Если две точки прямой лежат в плоскости, то все точки прямой лежат в этой плоскости.**

**$A_3$.**
**Если две плоскости имеют общую точку, то они имеют общую прямую, на которой лежат все общие точки этих плоскостей.**

## *Некоторые следствия из аксиом.*

### *Теорема*

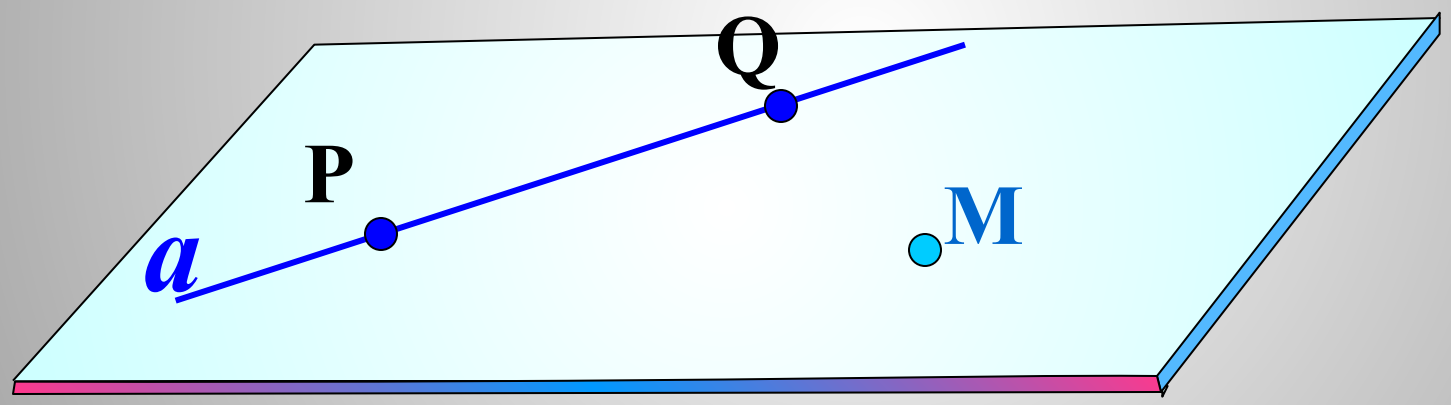

**Через прямую и не лежащую на ней точку проходит плоскость, и притом только одна.**

## *Некоторые следствия из аксиом.*

### *Теорема*

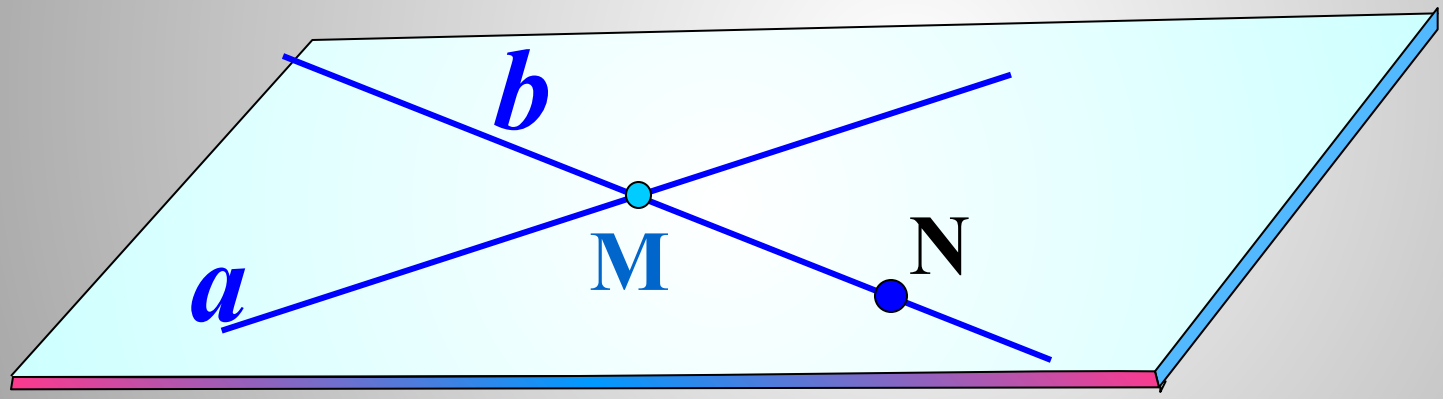

**Через две пересекающиеся прямые проходит плоскость, и притом только одна**

# Тренировочные упражнения

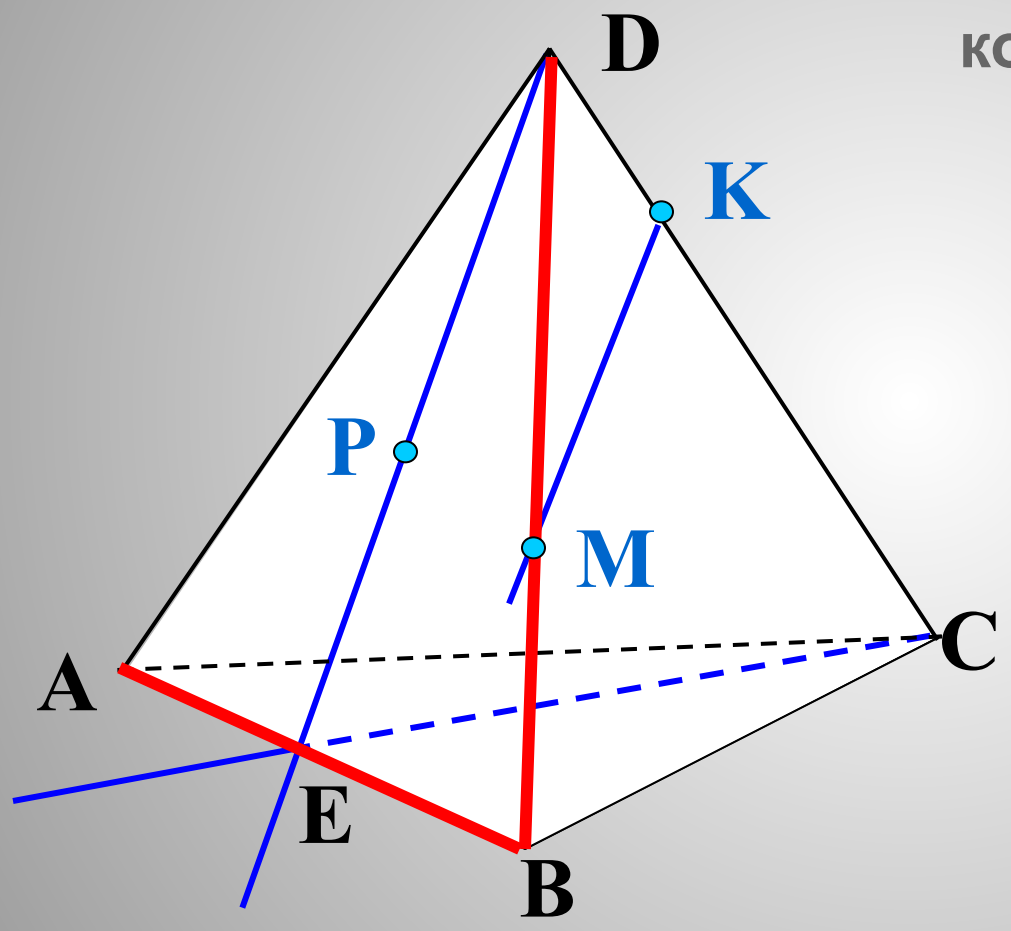


Назовите плоскости, в которых лежат прямые

PE

MK

DB

AB

EC

# Тренировочные упражнения

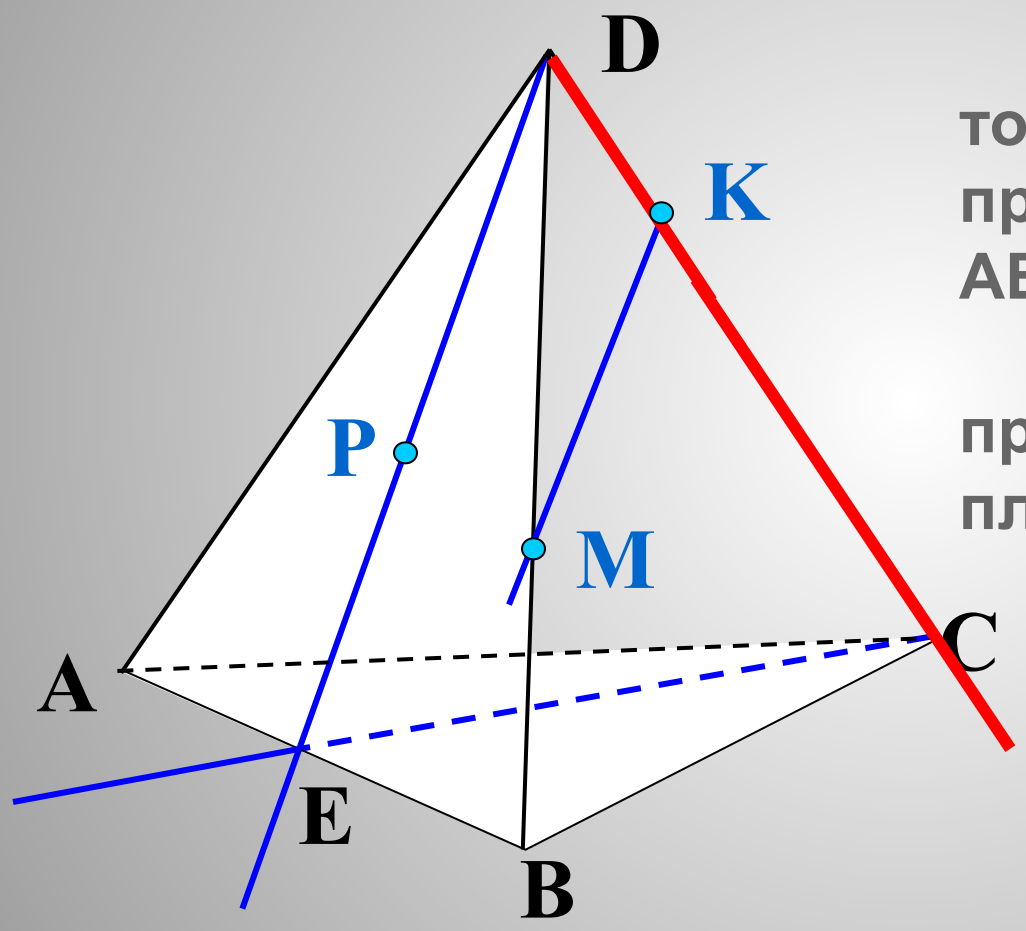


Назовите

точки пересечения прямой DK с плоскостью ABC,

прямой CE с плоскостью ADB.

# Тренировочные упражнения

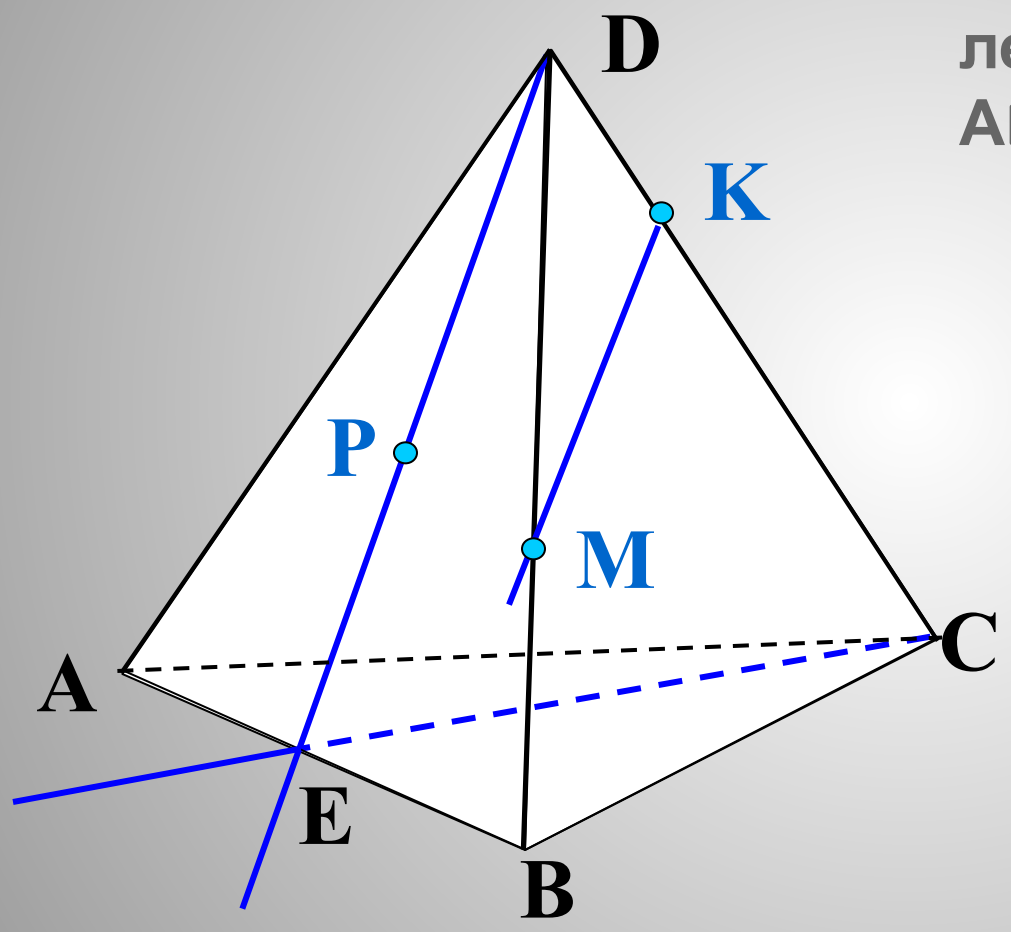


Назовите точки, лежащие в плоскостях ADB и DBC

# Тренировочные упражнения

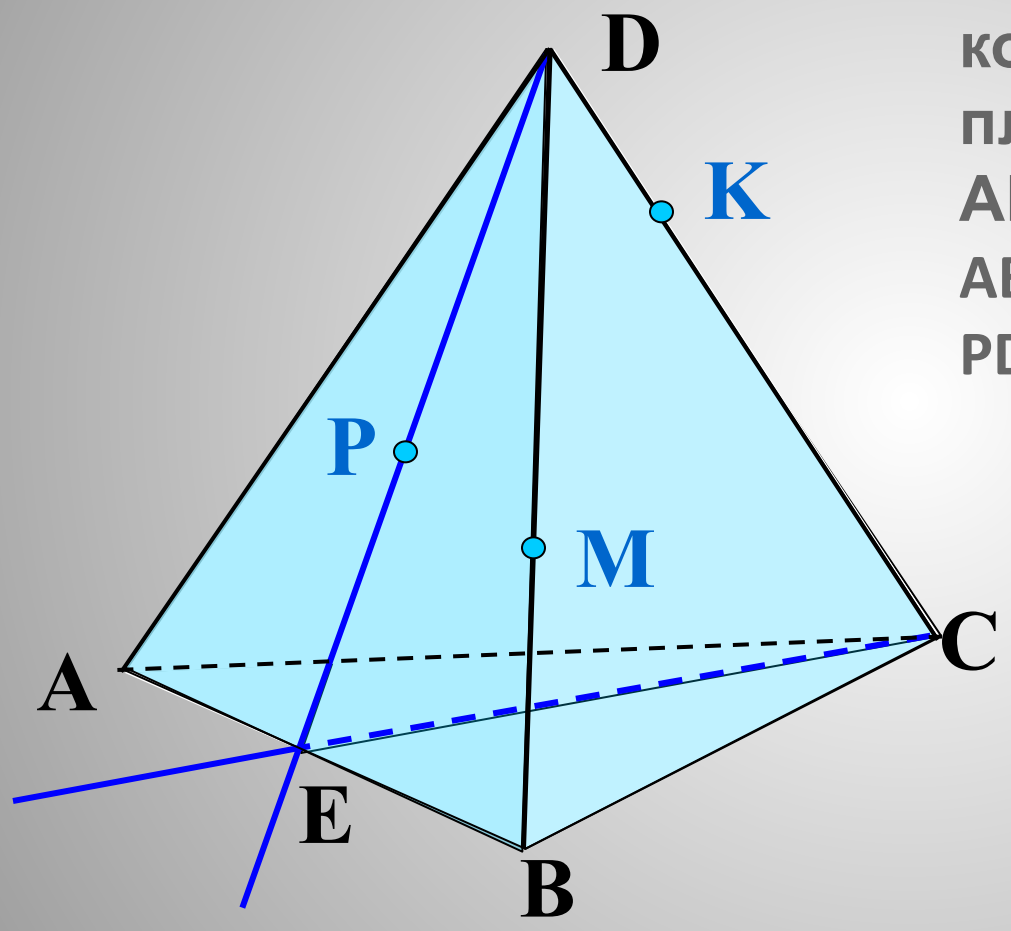


Назовите прямые по которым пересекаются плоскости

ABC и DCB

ABD и CDA

PDC и ABC

# Тренировочные упражнения

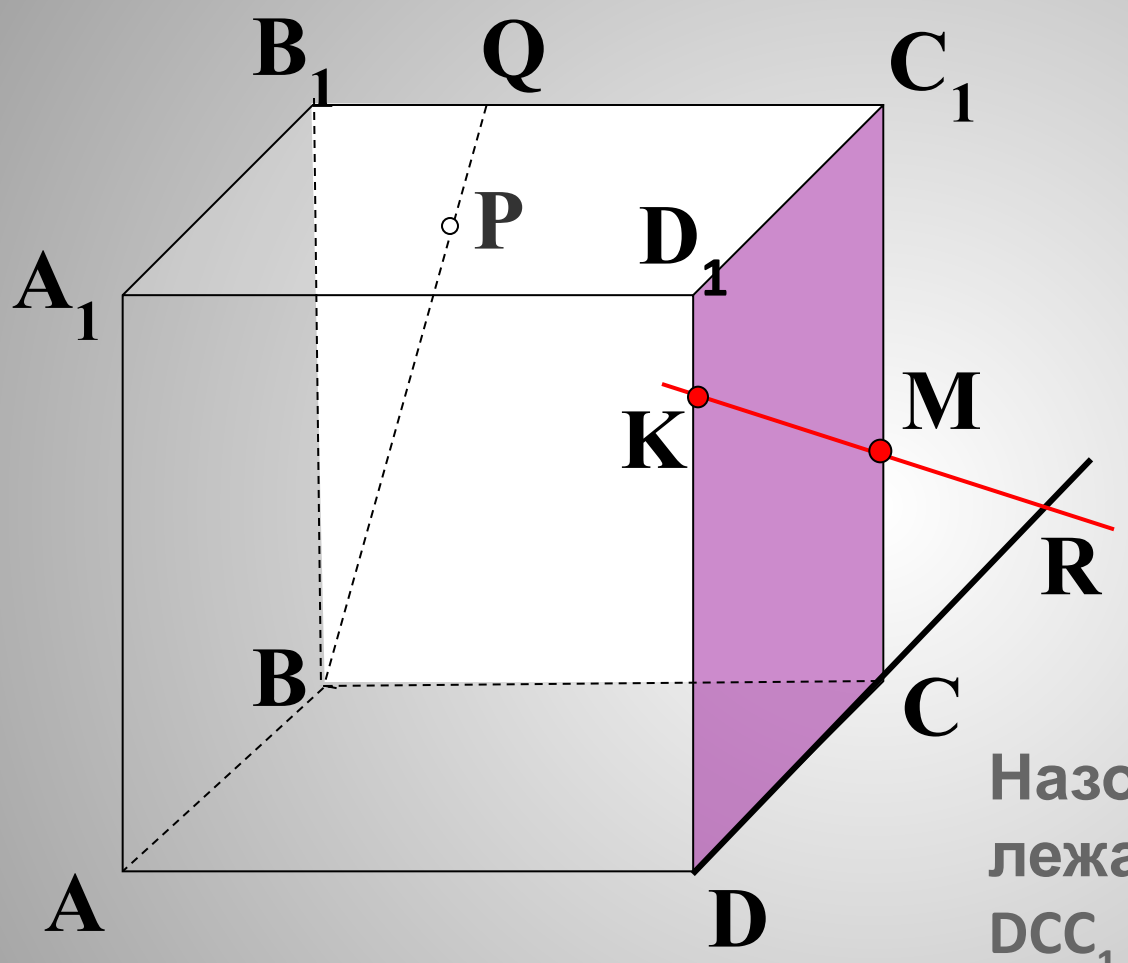


Назовите точки, лежащие в плоскостях $DCC_1$ и $BQC$

# Тренировочные упражнения

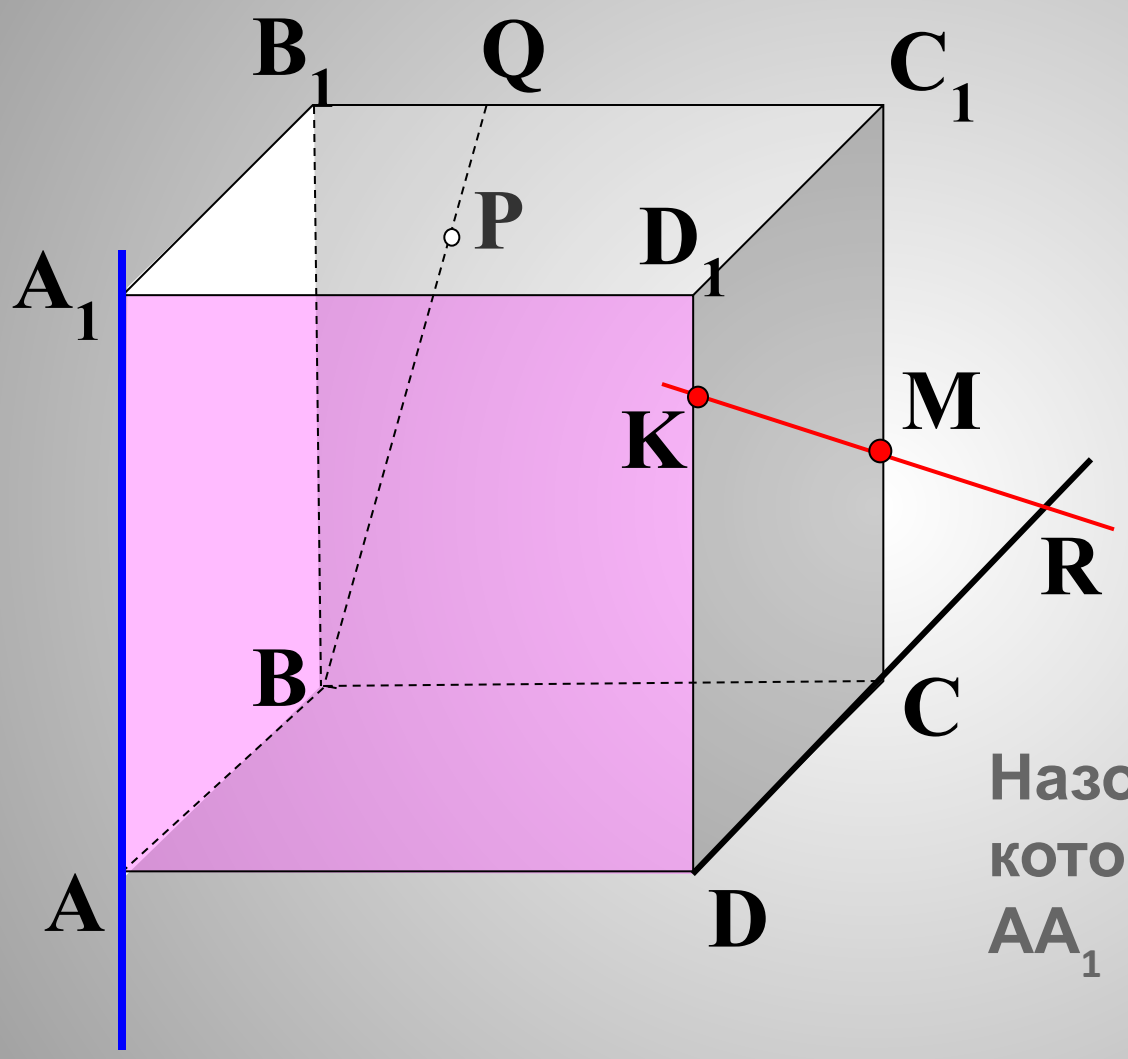


Назовите плоскости, в которых лежит прямая $AA_1$

# Тренировочные упражнения

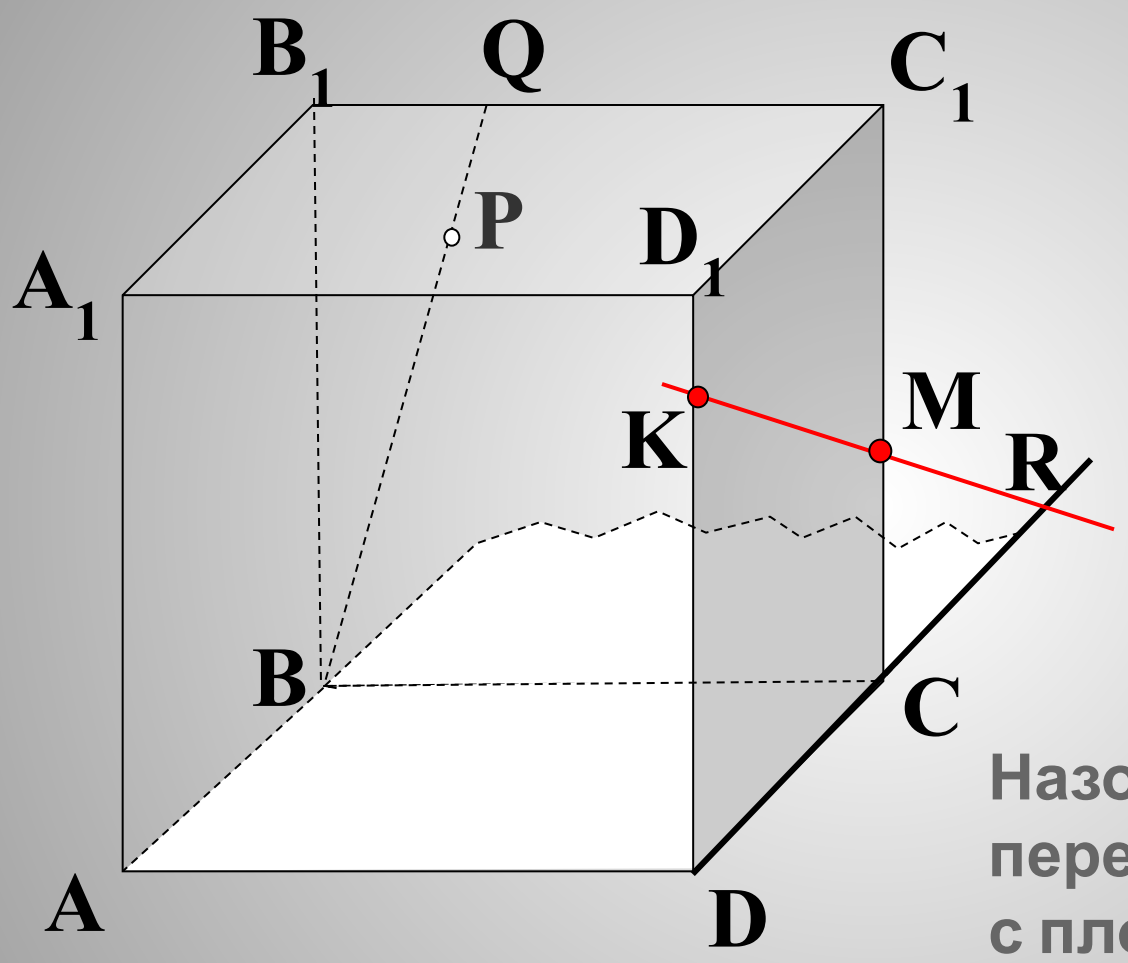


Назовите точки, пересечения прямой МК с плоскостью ABD

# Тренировочные упражнения

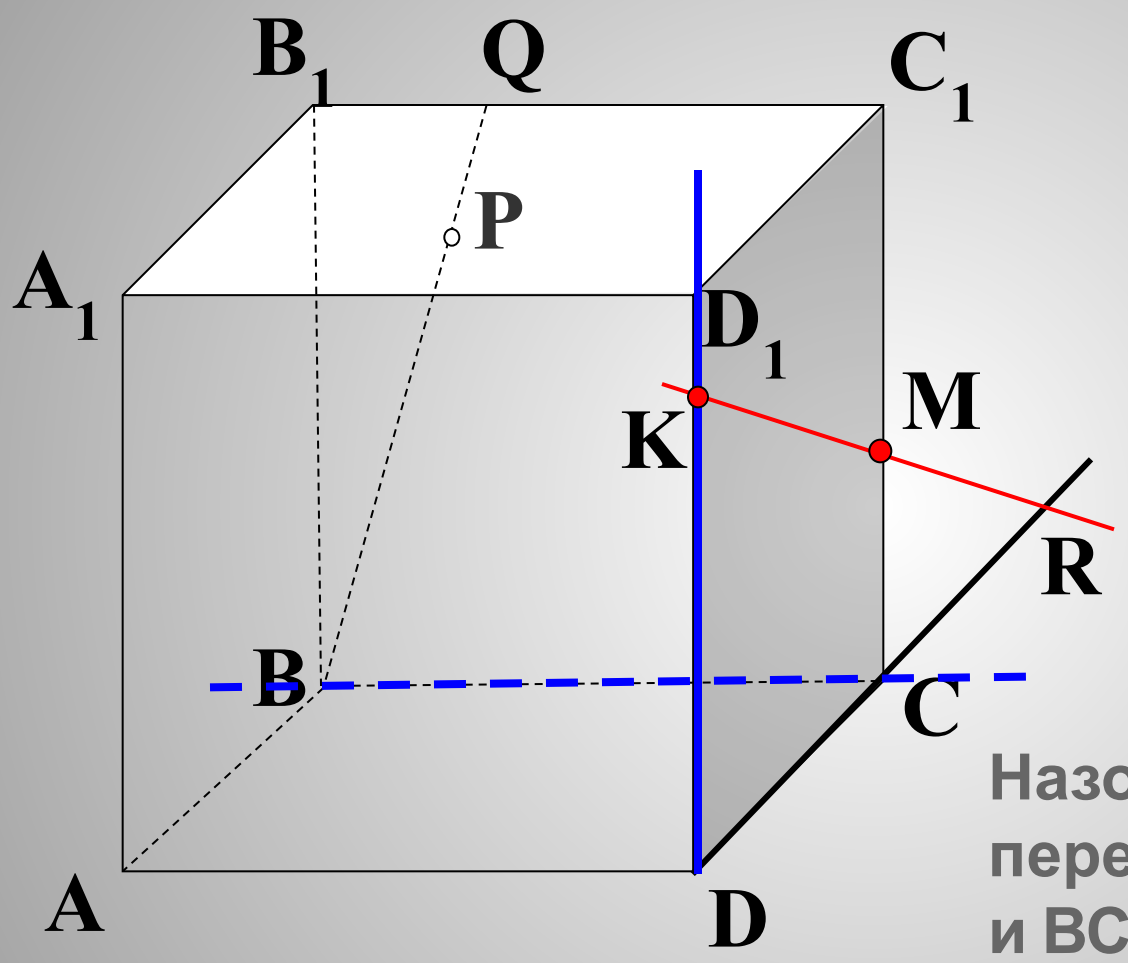


Назовите точки, пересечения прямых DK и BC с плоскостью $A_1B_1C_1$

# Тренировочные упражнения

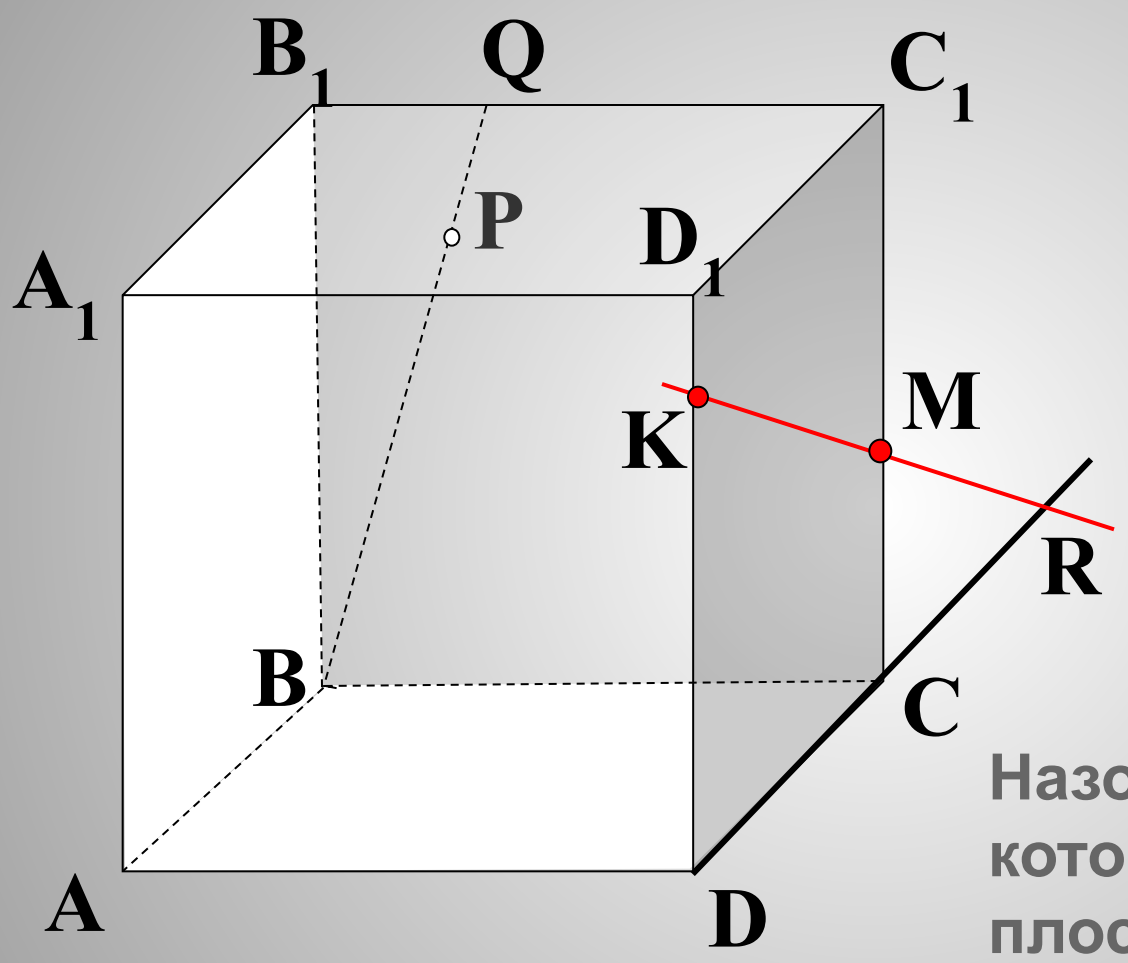


Назовите прямую, по которой пересекаются плоскости $AA_1B_1$ и ACD

# Тренировочные упражнения

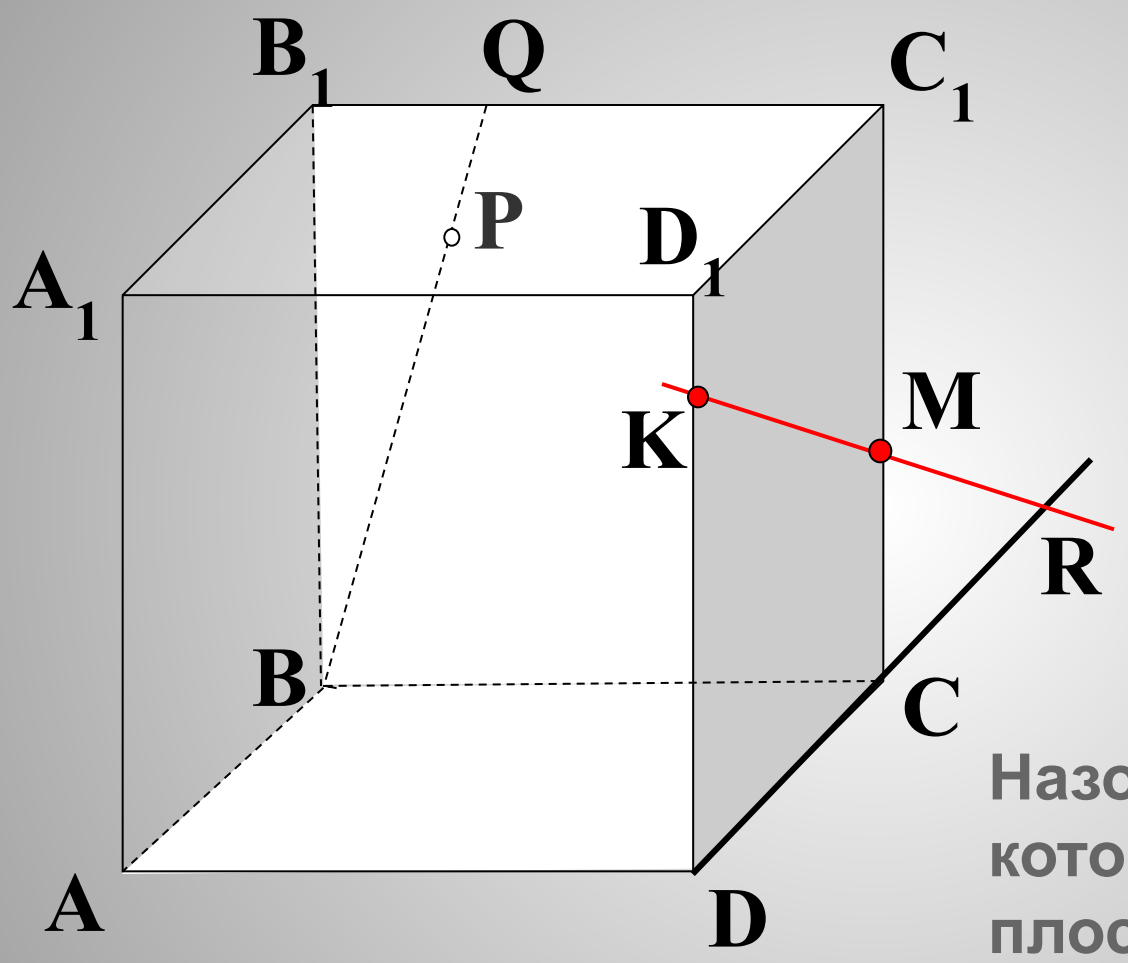


Назовите прямую, по которой пересекаются плоскости $PB_1C_1$ и ABC

# Тренировочные упражнения

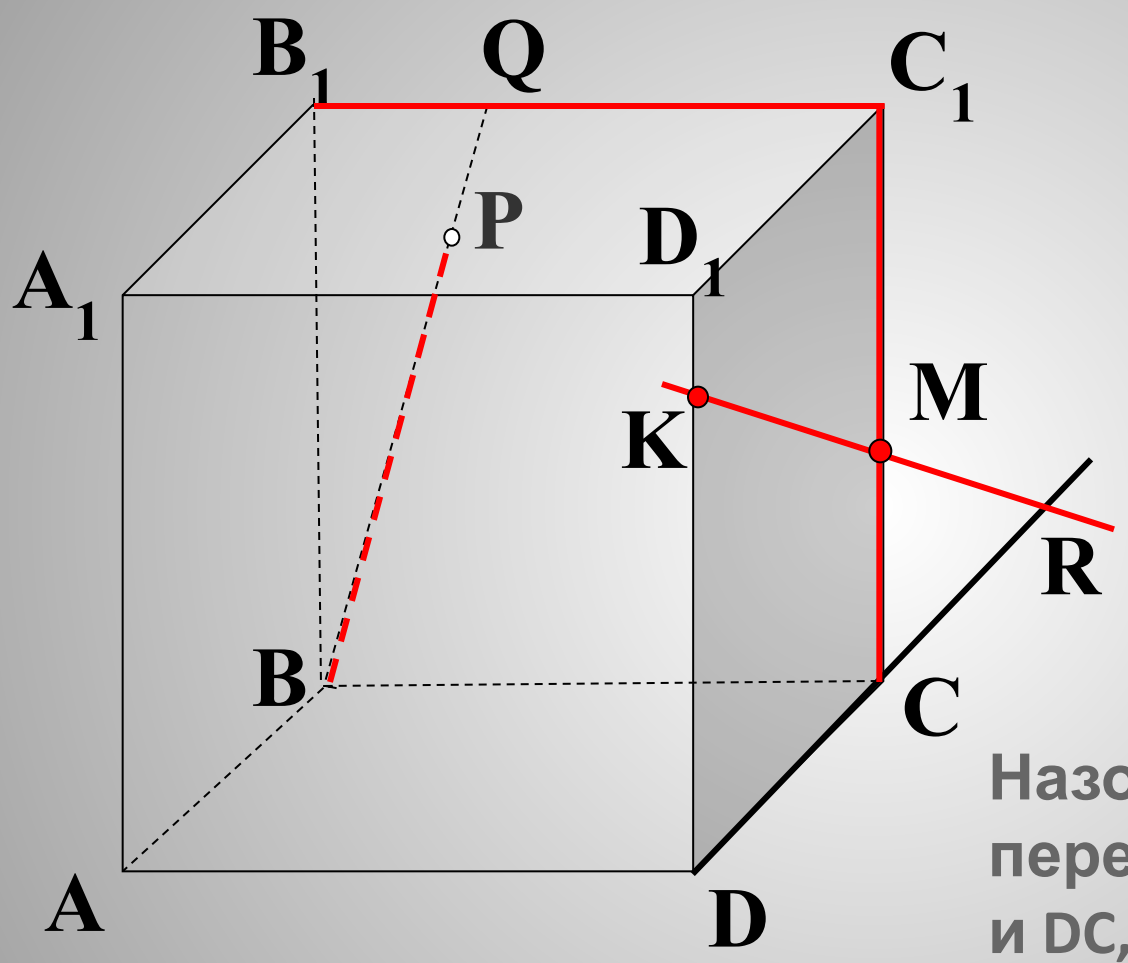


Назовите точки пересечения прямых МК и DC,

$B_1C_1$ и BP

$C_1M$ и DC