ЗАДАЧА

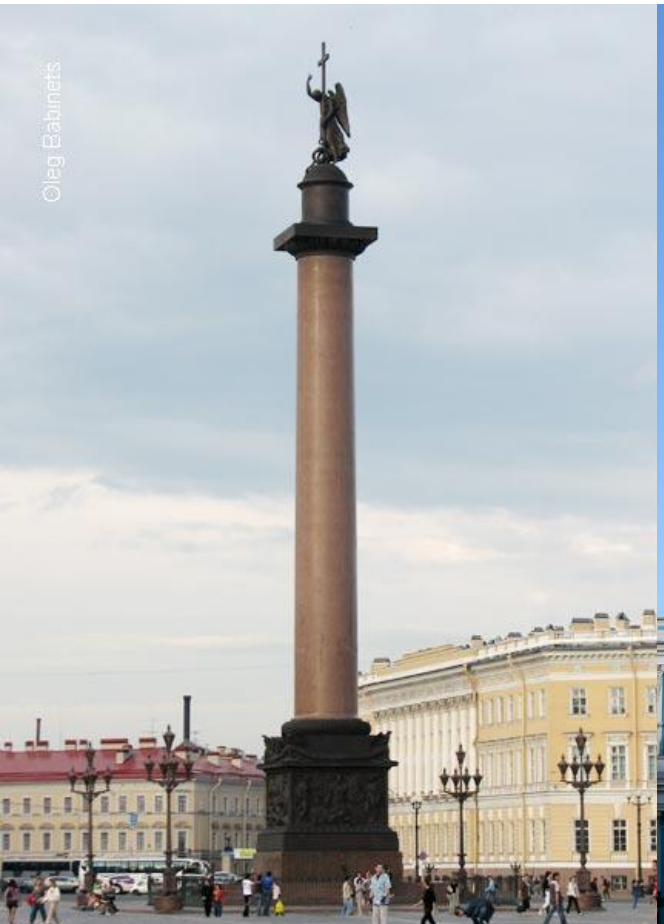

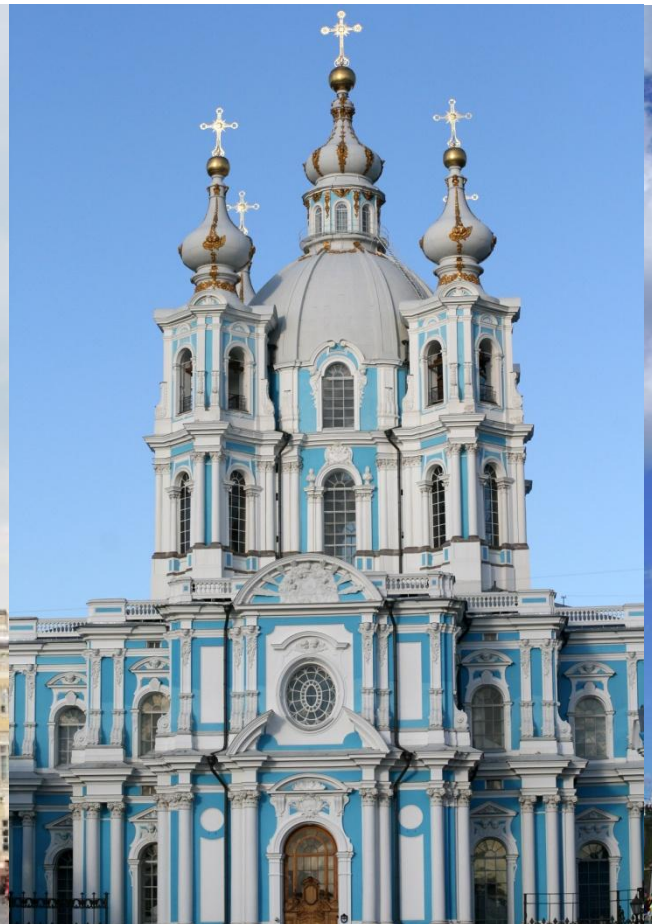

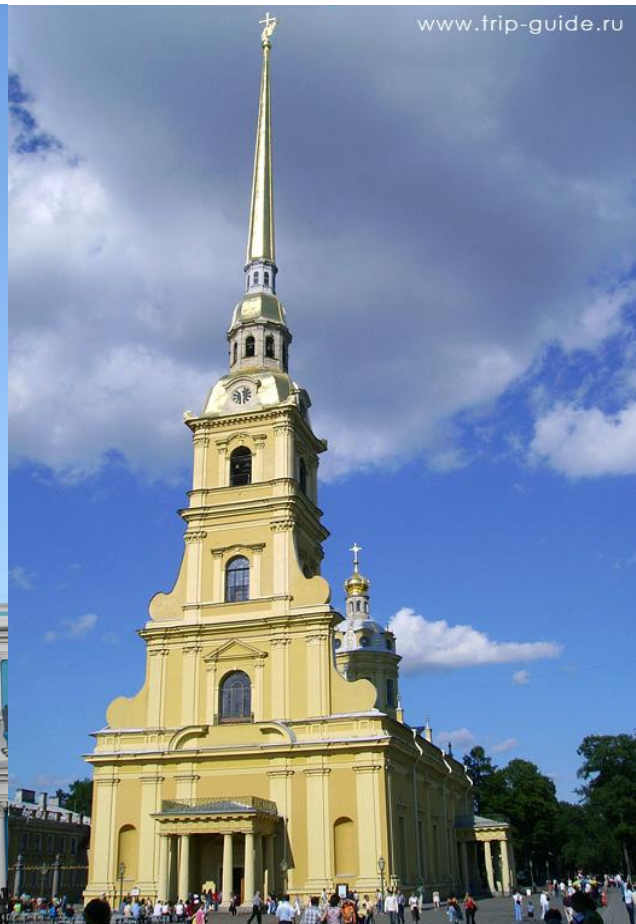

Александрийский столп в *2* раза ниже Смольного собора и на *75* метров ниже Петропавловского собора. Какова высота каждого архитектурного памятника, если вместе она составляет *236* метров ?

Задача

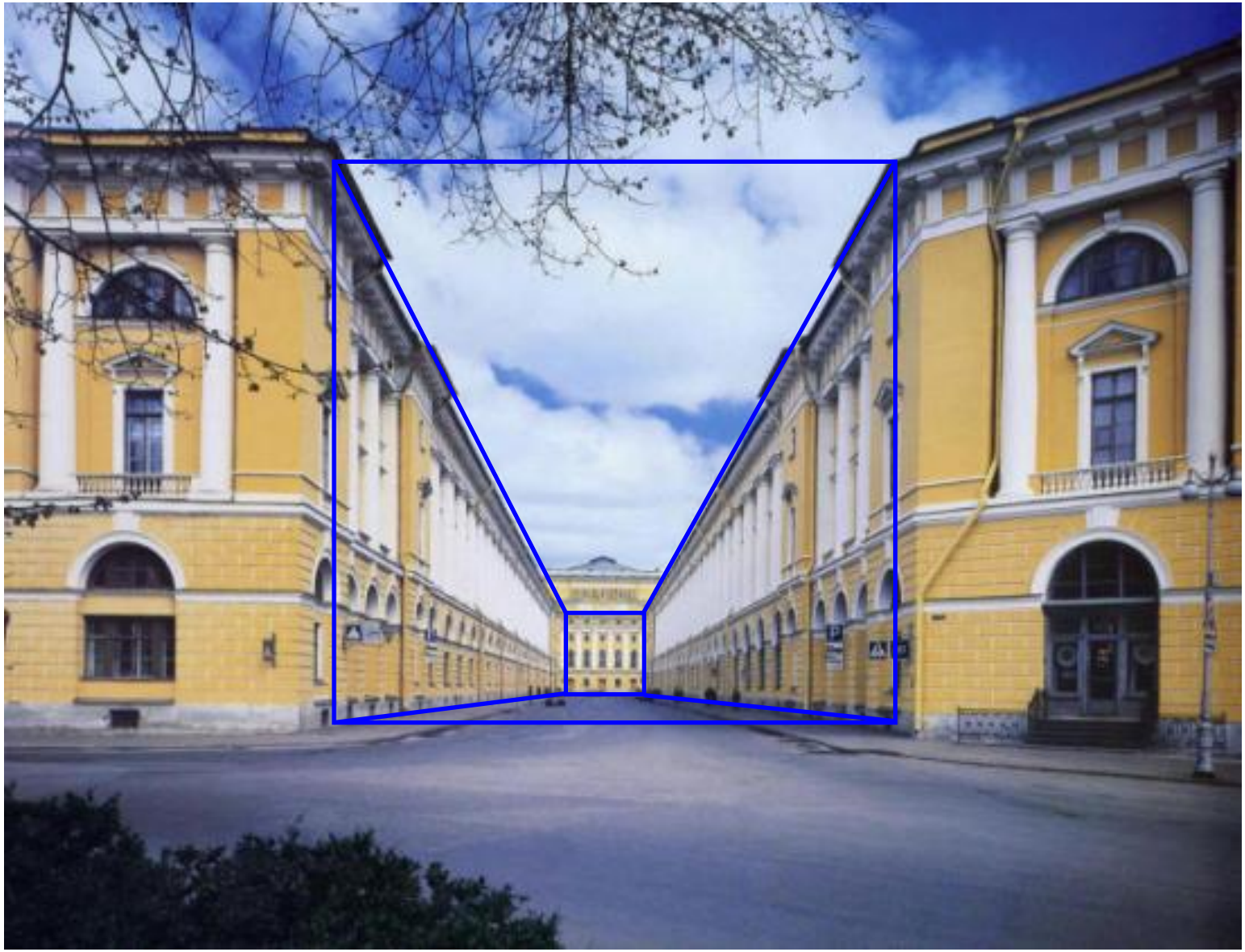

Найти длину, ширину и высоту улицы Зодчего Росси.

ЗАДАЧА

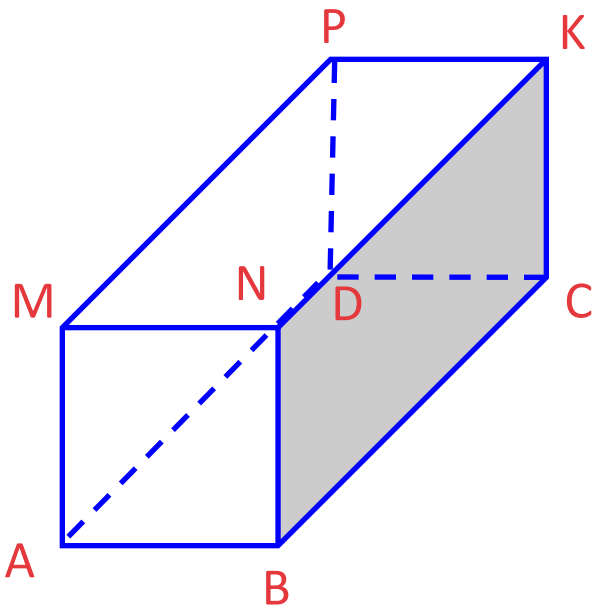

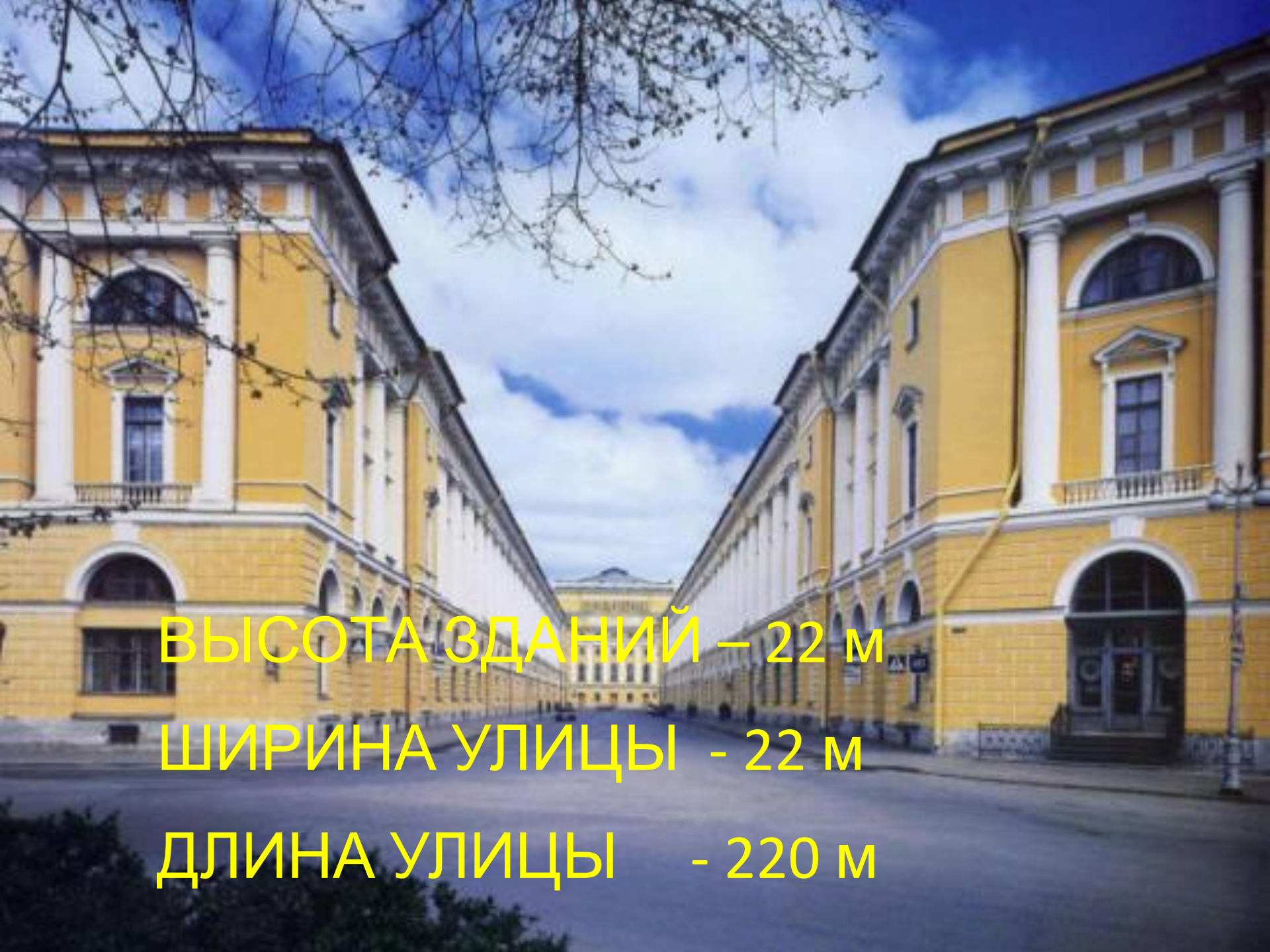

$S_{ABNM} = 484$ м²

BC>AB в 10 раз

AB=BN

Найти : AB; BN; BC.

ВЫСОТА ЗДАНИЙ – 22 м

ШИРИНА УЛИЦЫ - 22 м

ДЛИНА УЛИЦЫ - 220 м