Рельеф дна Мирового океана

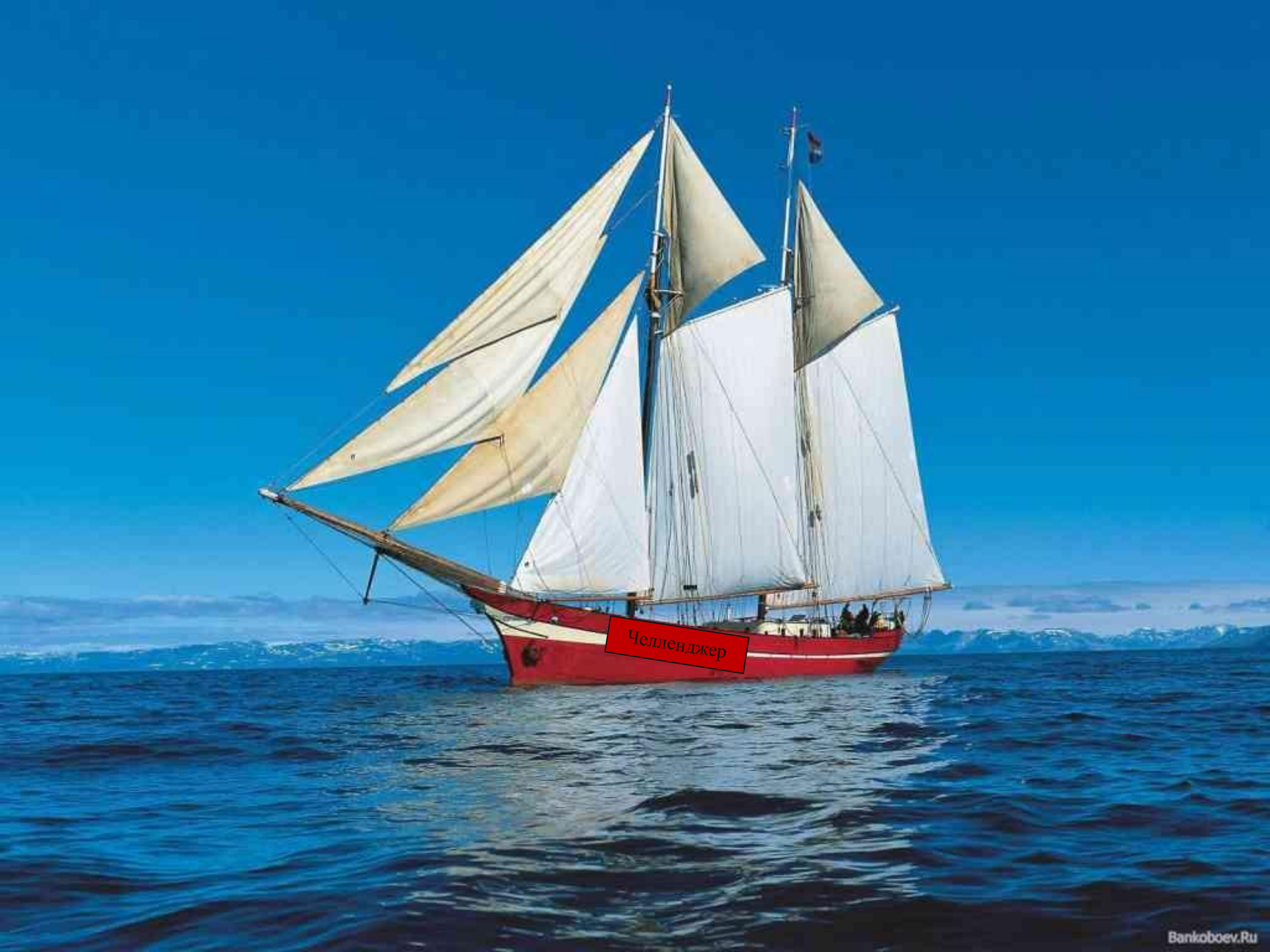
Челленджер
Bankoboev.Ru

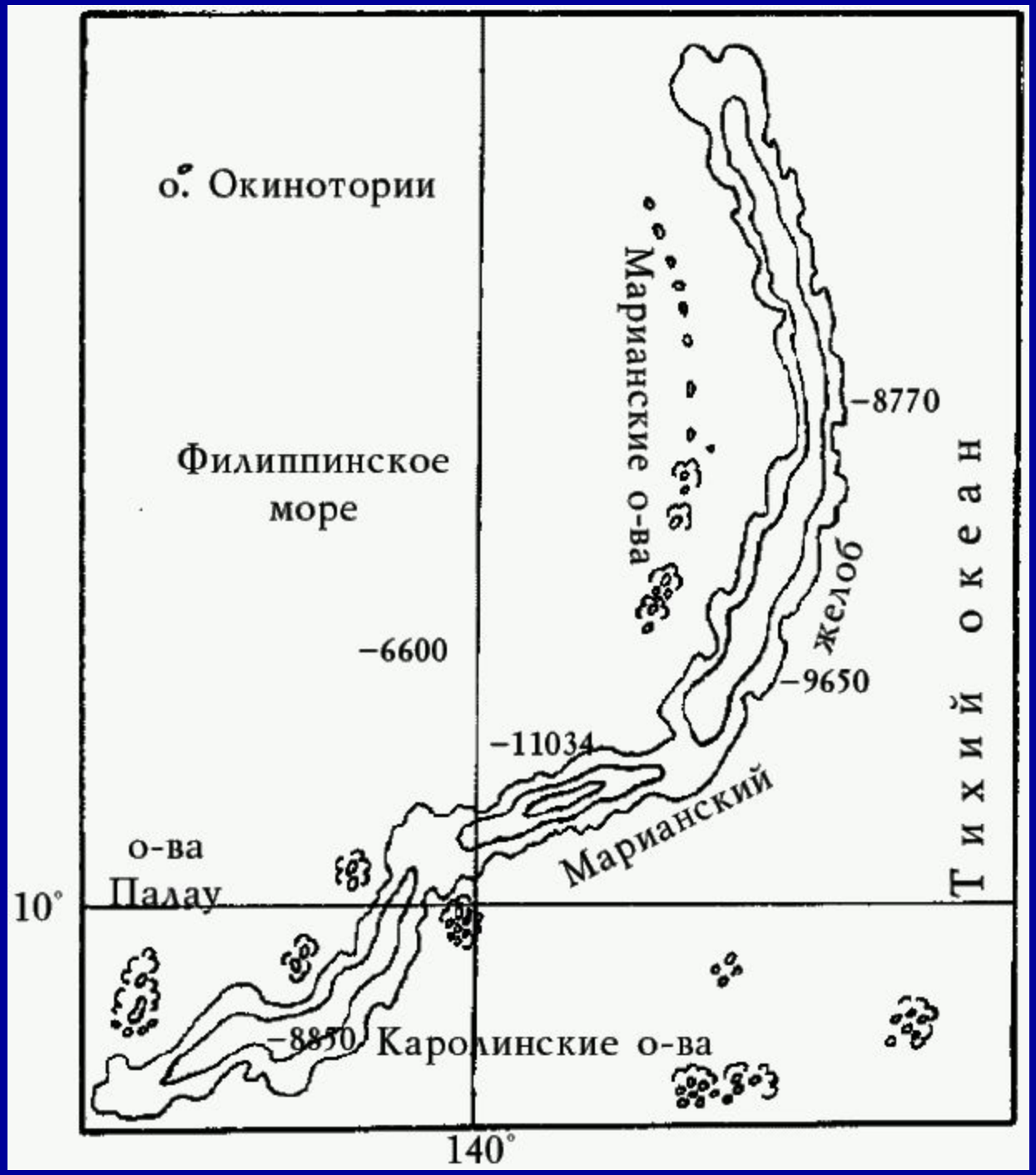
о. Окинотории
Филиппинское
море
Марианские о-ва
−8770
желоб
−9650
Тихий океан
−6600
−11034
Марианский
о-ва
Палау
10°
−8850
Каролинские о-ва
140°

ЭХОЛОТ

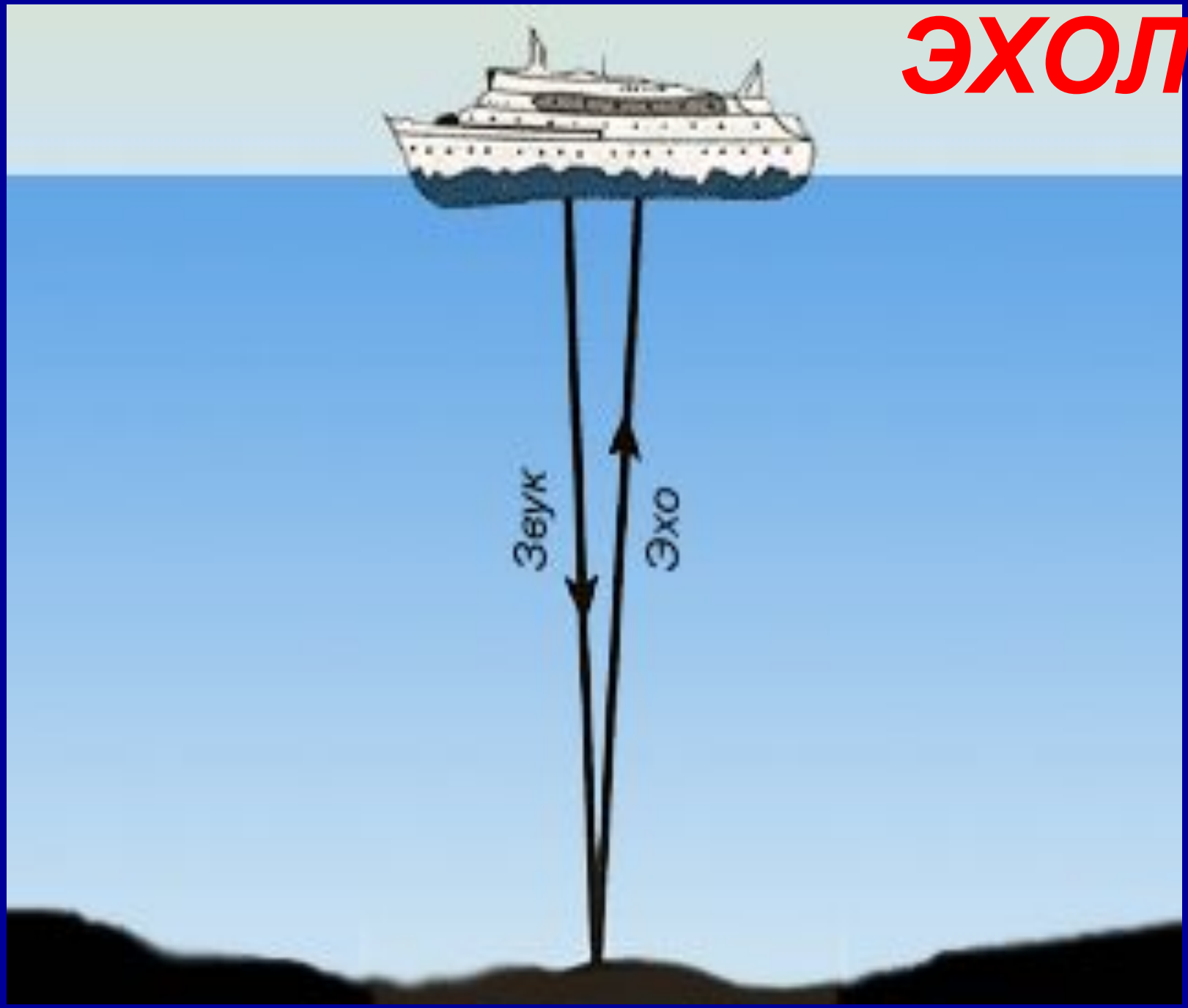

Запишите в тетрадь:

- *ЭХОЛОТ - Прибор для изучения рельефа дна Мирового океана*

- *скорость звука в воде 1500м/сек*

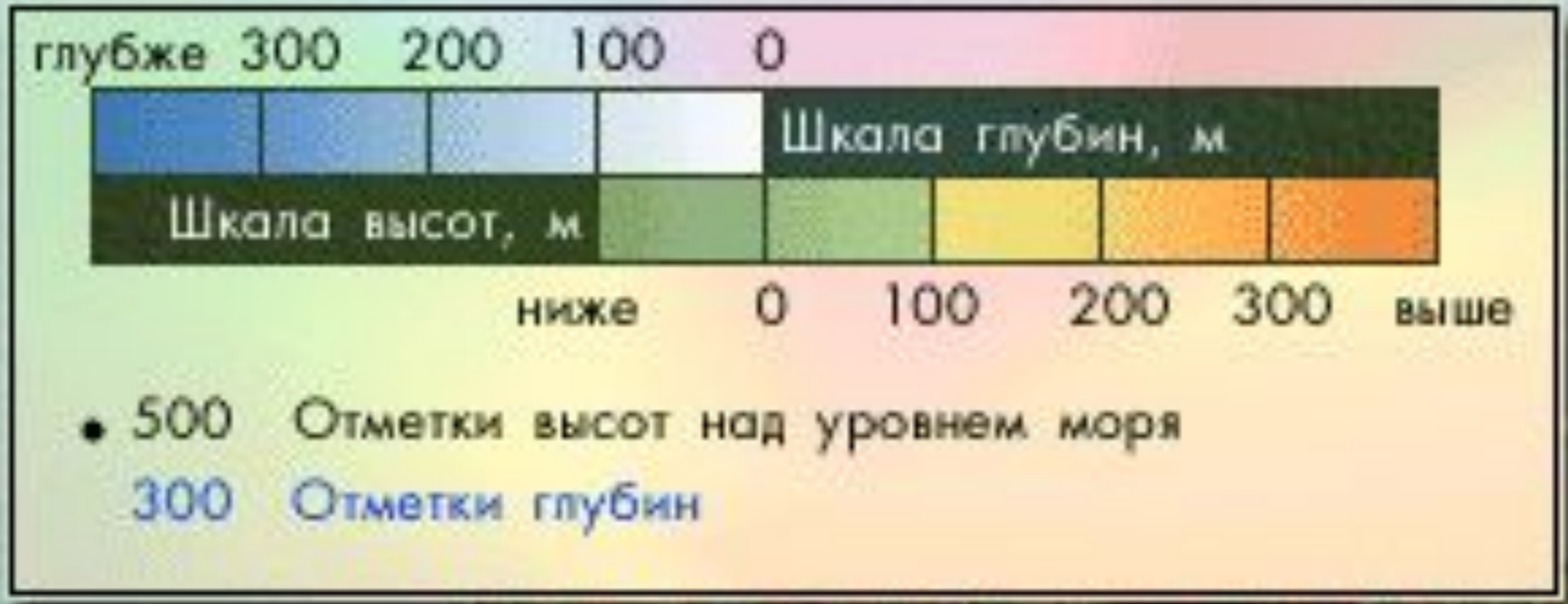
глубже 300 200 100 0
Шкала глубин, м
Шкала высот, м
ниже 0 100 200 300 выше
500 Отметки высот над уровнем моря
300 Отметки глубин

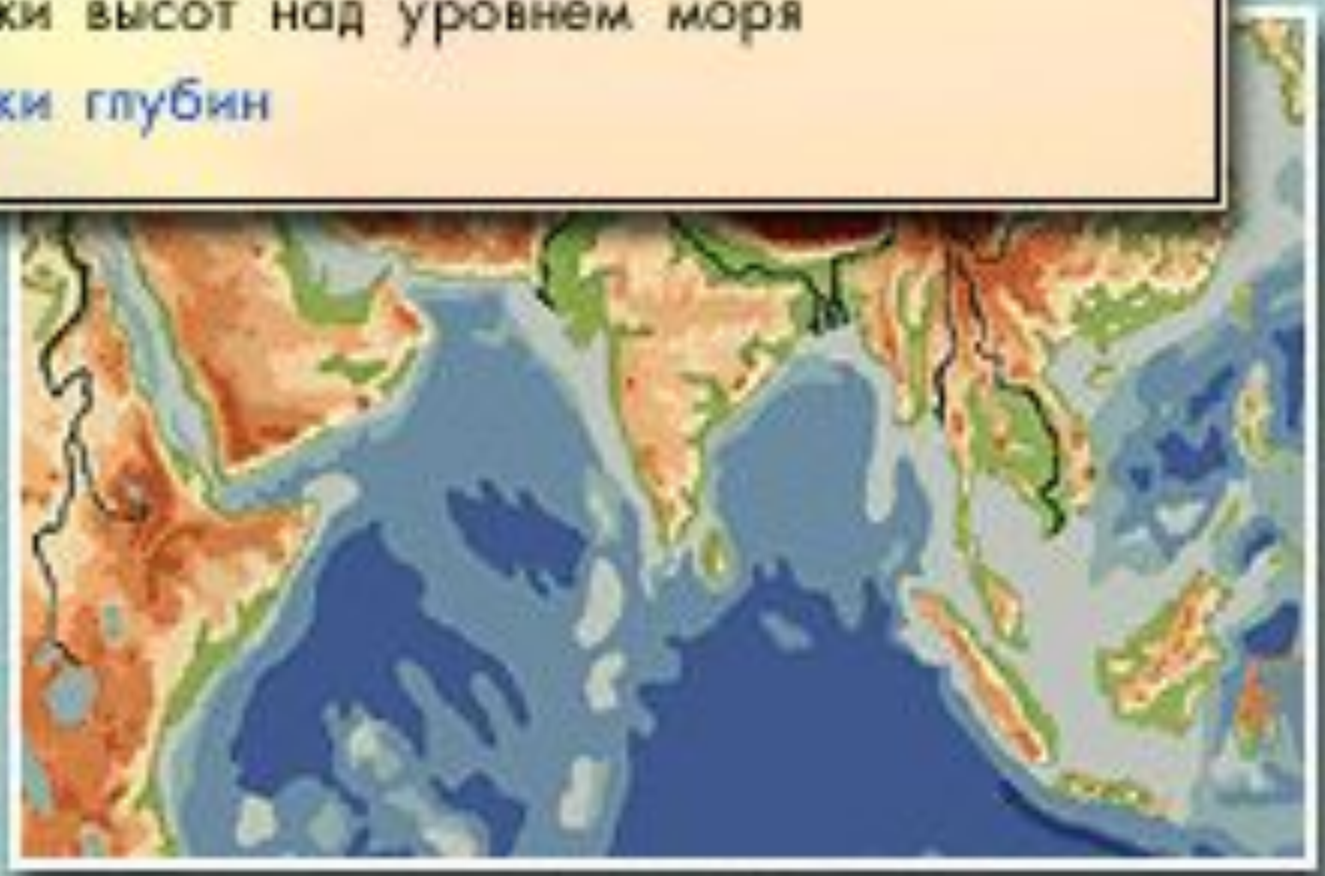

Части дна Мирового океана

Переходная зона

Ложе океана

Подводная окраина материков

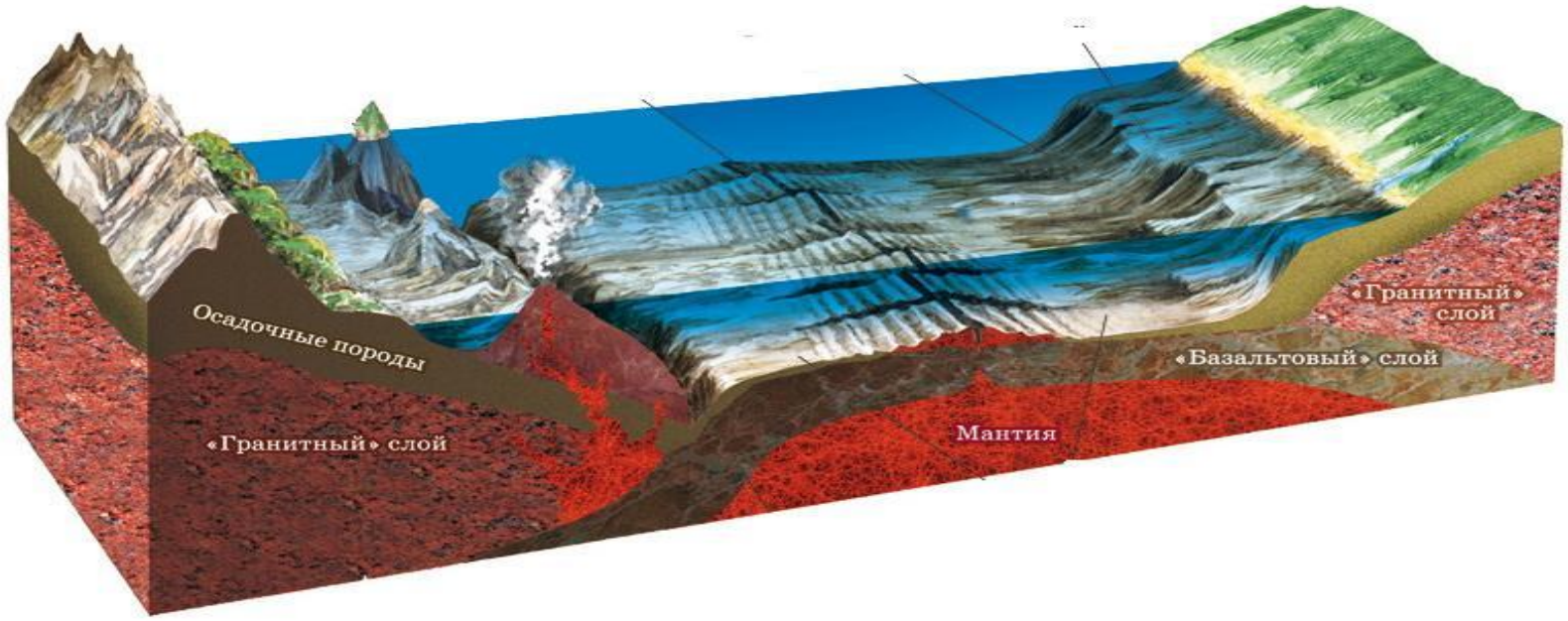

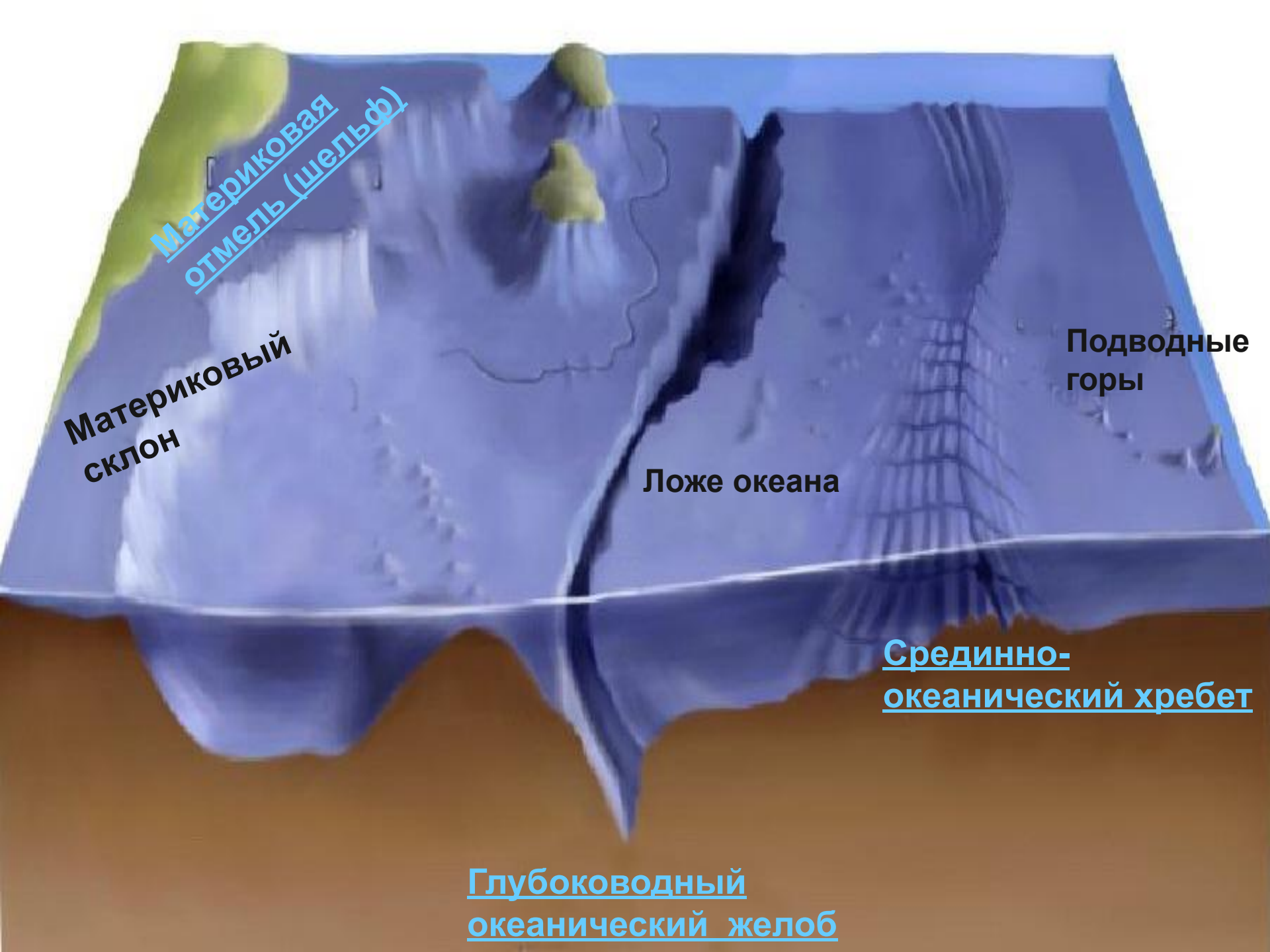
Материковая отмель (шельф)
Материковый склон
Ложе океана
Подводные горы
Срединно-океанический хребет
Глубоководный океанический желоб

-шельф,
-материковая отмель,
-глубоководный желоб,
-Марианский желоб,
-срединно-океанический хребет,
-эхолот,
-11022м,
-22011м

ответы

1. Материковая отмель (шельф)
2. Глубоководный желоб
3. Марианский желоб
4. Срединно-океанический хребет
5. Эхолот
6. 11022м

Домашнее задание: №22, вопросы в конце параграфа

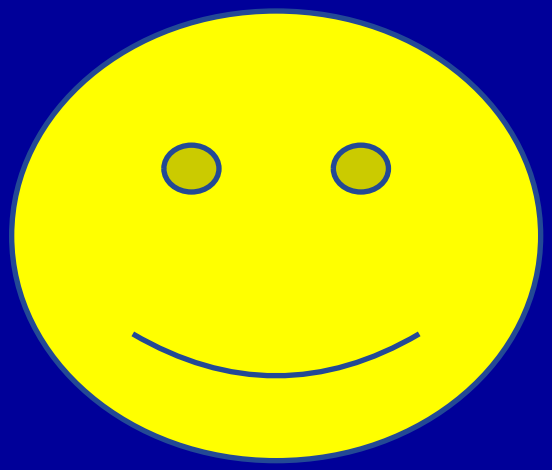

Большое спасибо за урок!