Числа 0 - 10

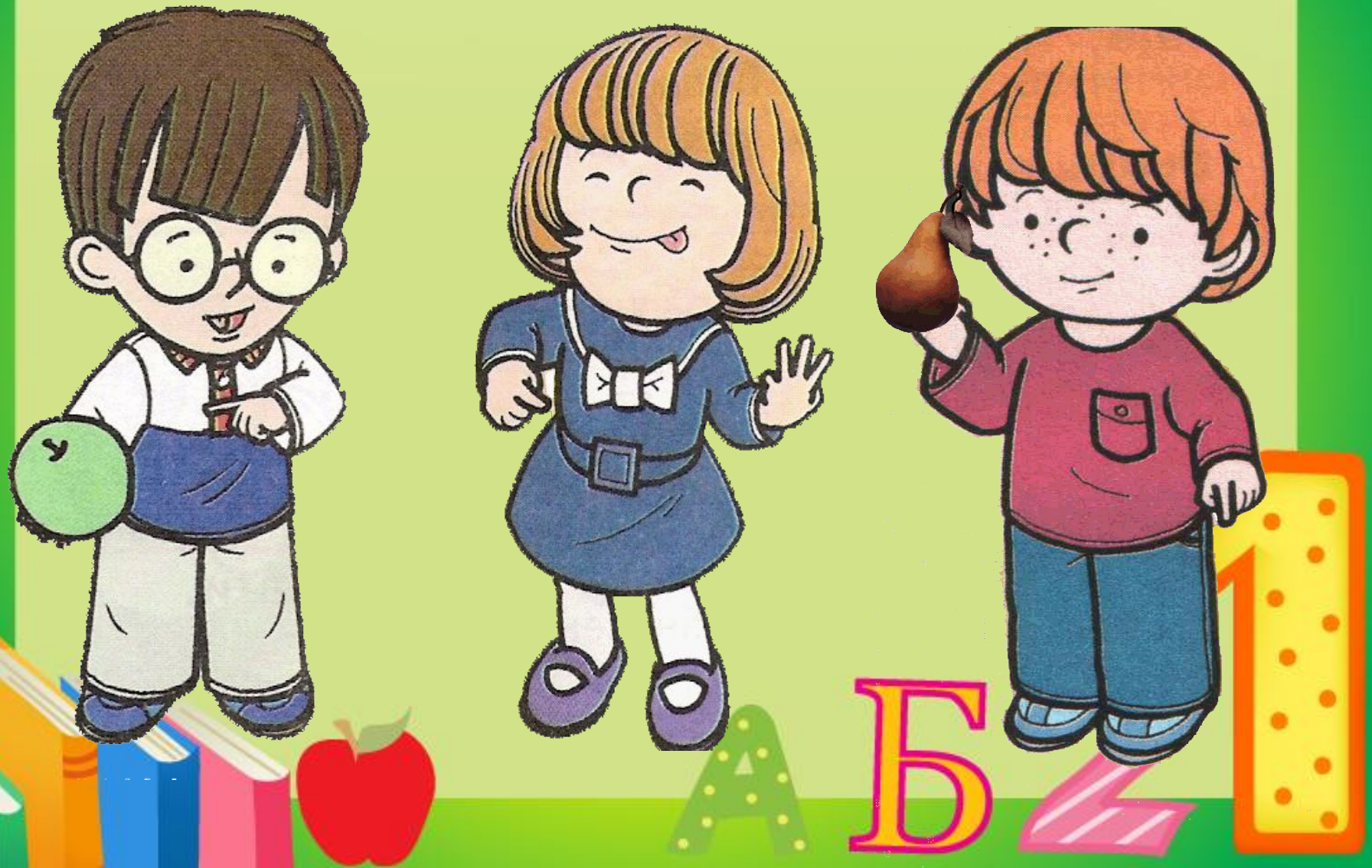

Устный счёт

Поставь на место числа

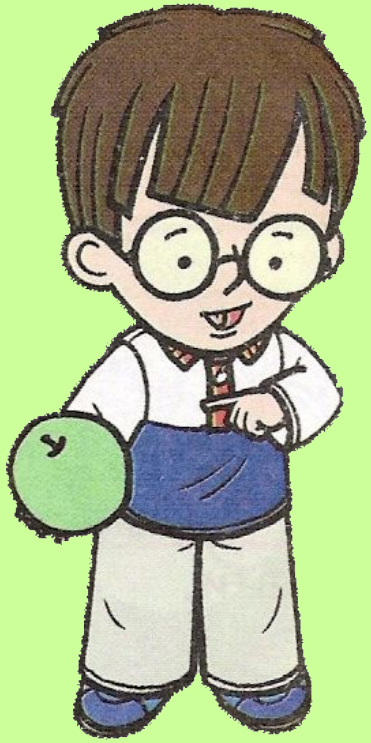

0,1,2,3, ..,5,.. , .., ..,9,10

Устный счёт

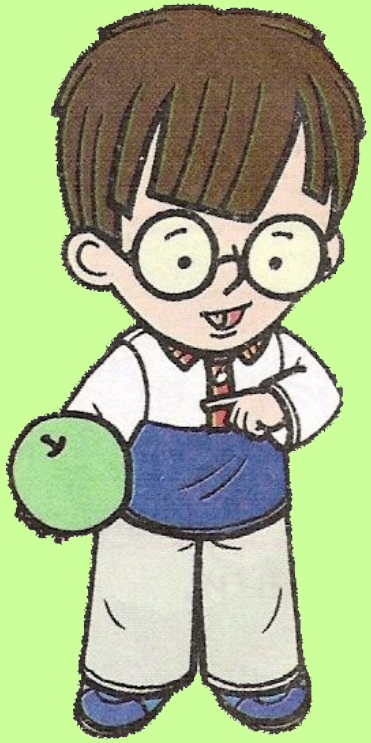

0, 1, 2, 3, 4, 5, 6, 7, 8, 9,10

ПРОВЕРИМ?

Математический диктант

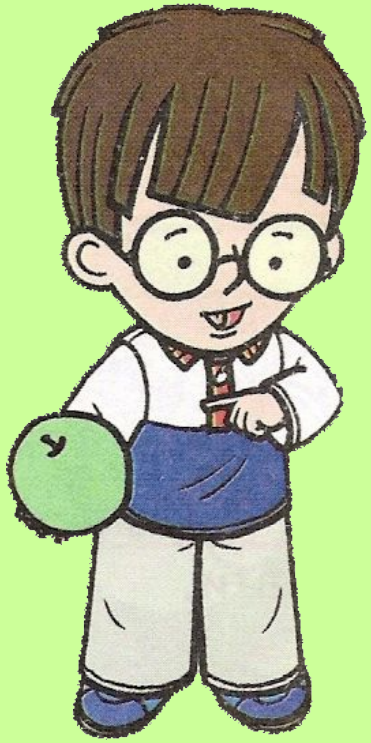

0, 1, 2, 3, 4, 5, 6, 7, 8, 9, 10

ПРОВЕРИМ?

Состав чисел

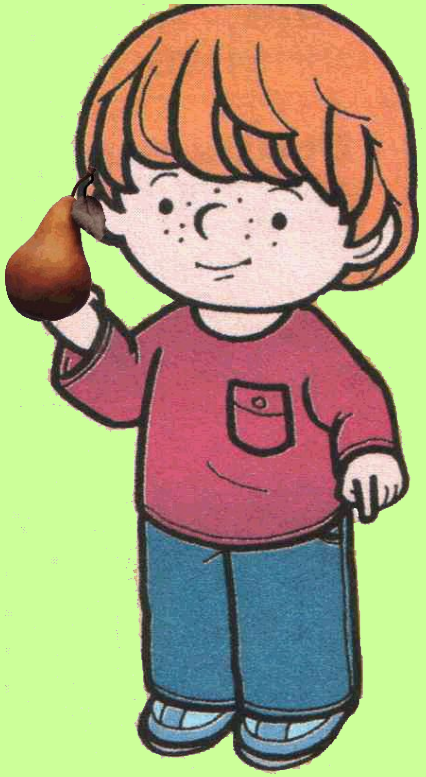

7

8

ПОДУМАЙ !

Состав чисел

7

6	1
5	2
4	3
3	4
2	5
1	6

ПРОВЕРИМ?

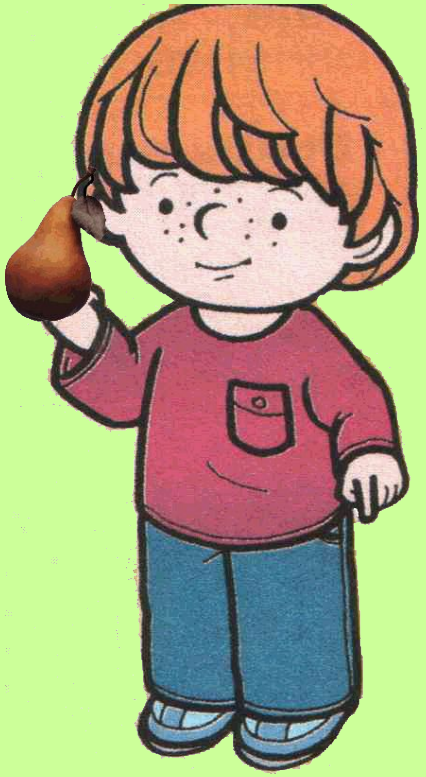

8

7	1
6	2
5	3
4	4
3	5
2	6
1	7

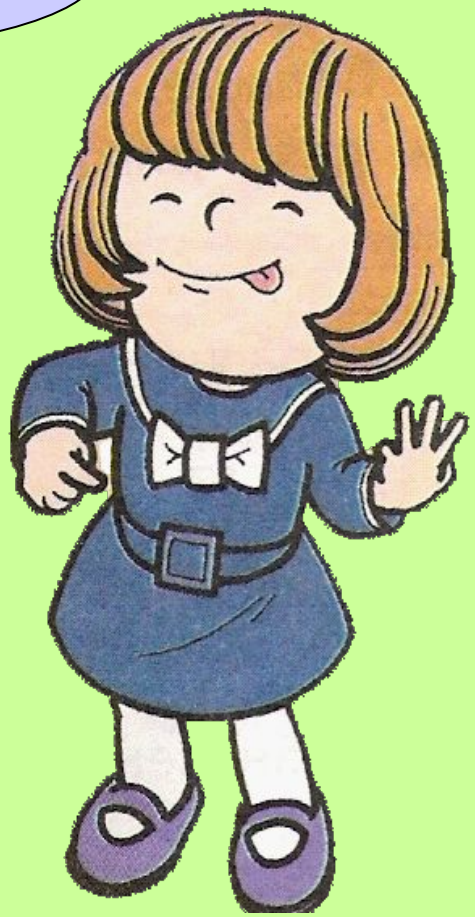

Составьте две суммы и две разности с числами 8, 2, 10

ПОДУМАЙ !

8 + 2 = □

□ +8=10

10 - 2= □

□ - □ = □

Составьте две суммы и две разности с числами 8, 2, 10

ПРОВЕРИМ?

8+2=10

2+8=10

10-2=8

10-8=2

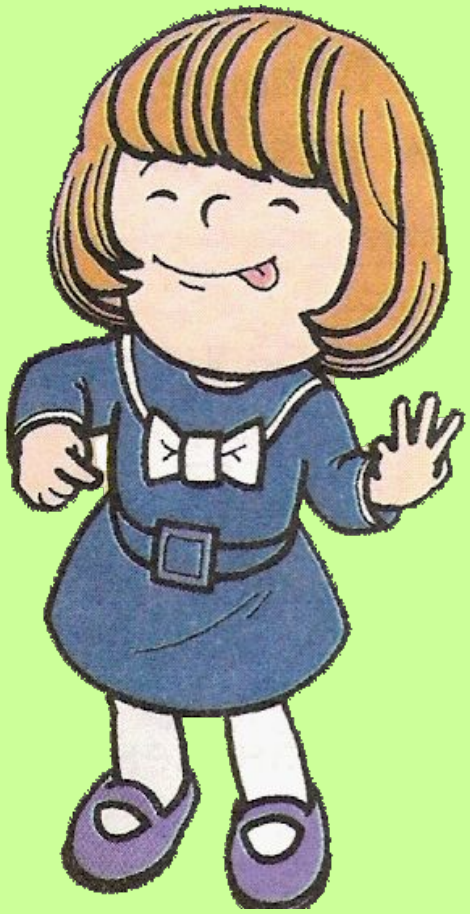

Придумай рассказ к условному рисунку и соедини со схемой, и с выражением.

К.

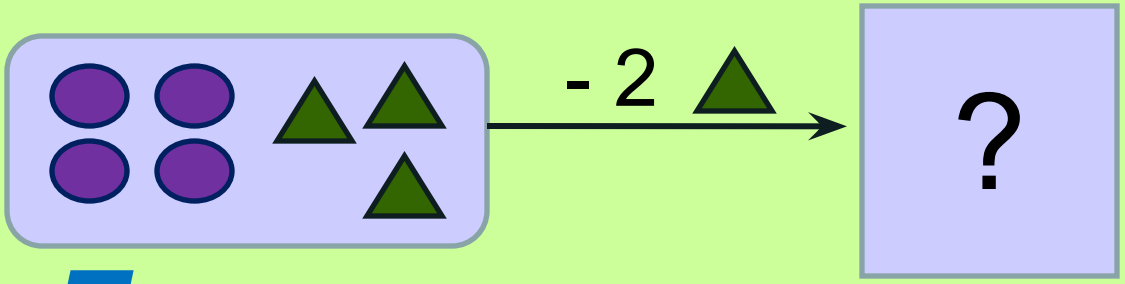

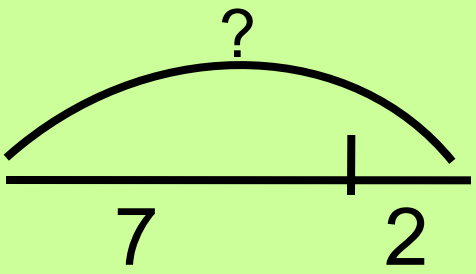

Л.

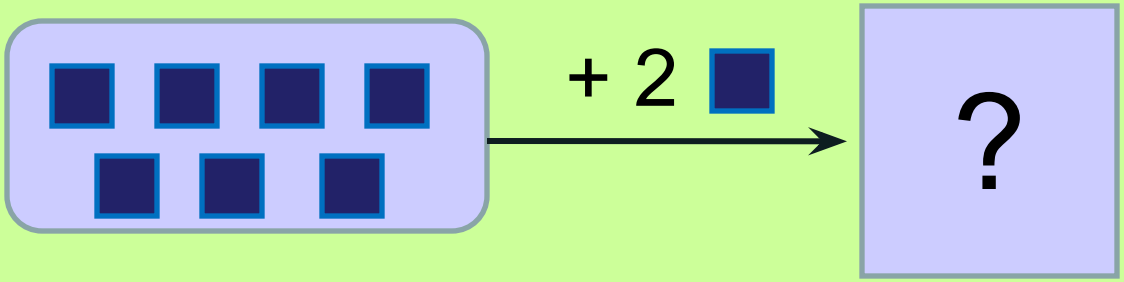

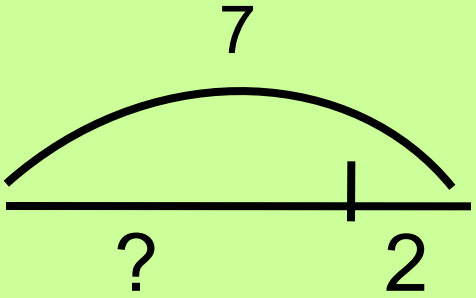

$7 - 2 = 5$

$7 + 2 = 9$

Придумай рассказ к условному рисунку и соедини со схемой, и с выражением.

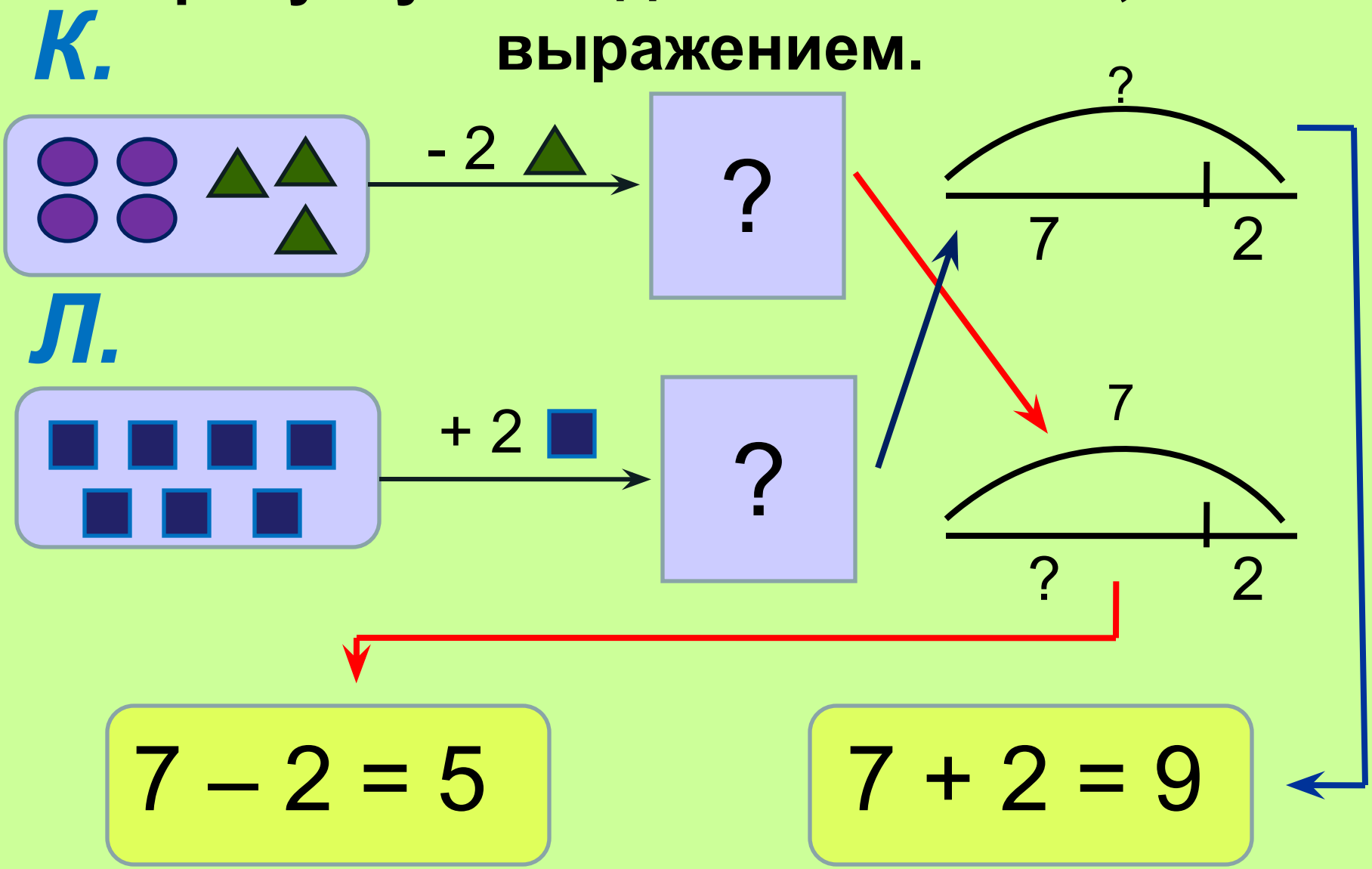

Найдите закономерность. Назовите числа в «окошках»

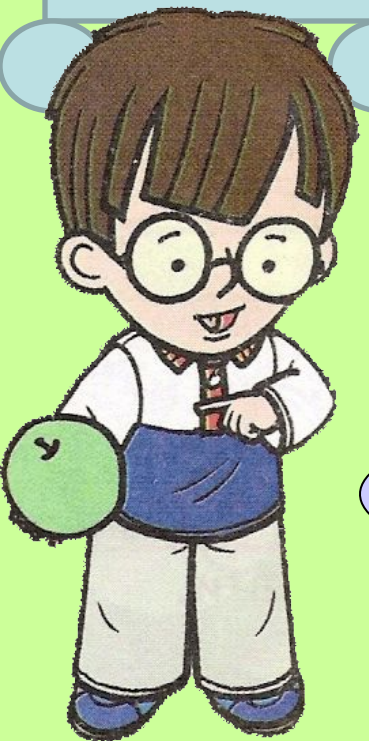

X	I		III		V
	IX	VIII	IX	VI	

ПОДУМАЙ !

VI	V		II		
	I	III			

Найдите закономерность. Назовите числа в «окошках»

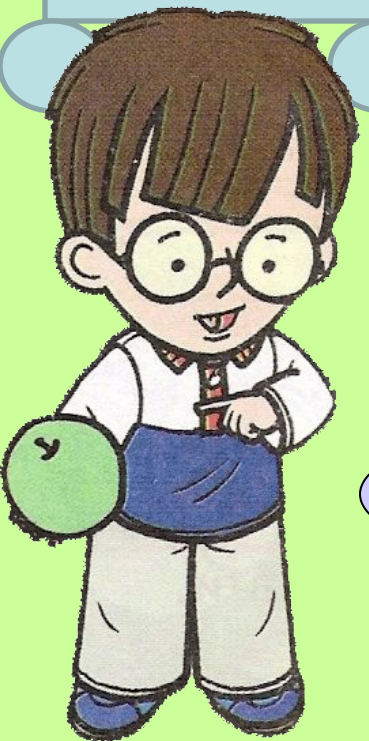

X				
I	II	III	IV	V
IX	VIII	VII	VI	V

МОЛОДЦЫ !

VI			
V	III	II	
I	III	IV	

Найдите последнее число в «цепочке»

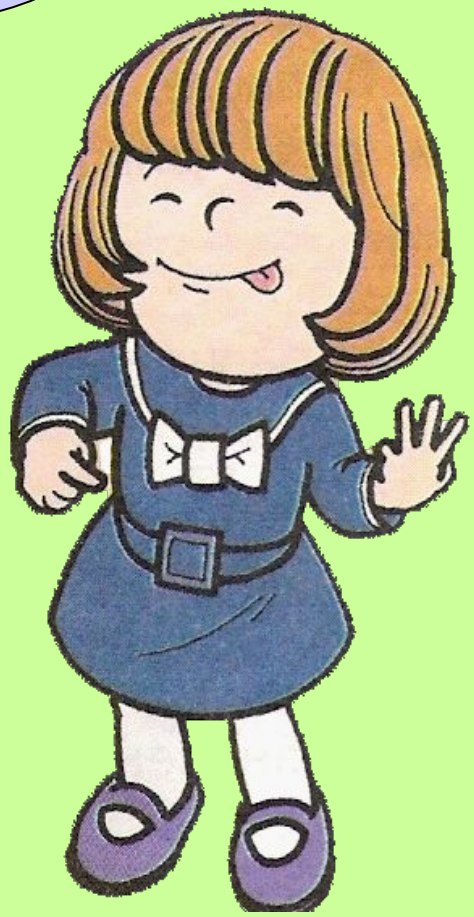

ПОДУМАЙ !

10 $\xrightarrow{-1}$ ● $\xrightarrow{-3}$

● $\xrightarrow{+2}$ ● $\xrightarrow{+2}$?

Найдите последнее число в «цепочке»

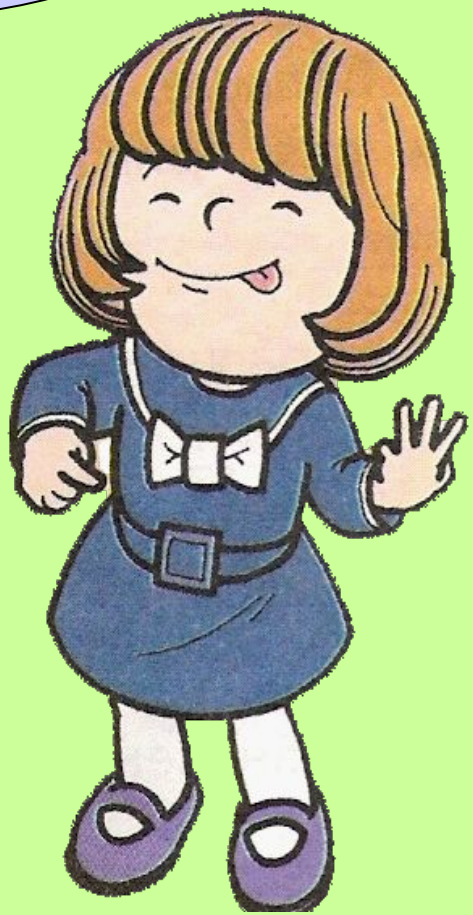

Правильно!

10 $\xrightarrow{-1}$ 9 $\xrightarrow{-3}$

6 $\xrightarrow{+2}$ 8 $\xrightarrow{+2}$ 10

Сосчитай, сколько здесь прямоугольников.

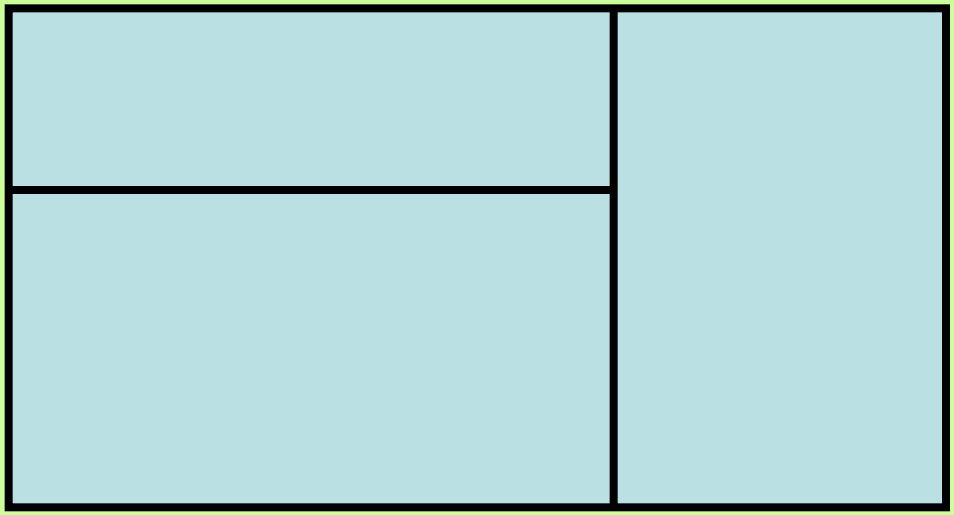

ПОСЧИТАЙТЕ!

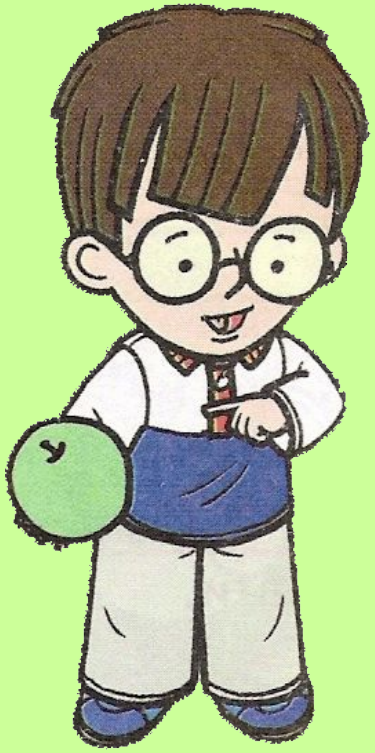

Сосчитай, сколько здесь прямоугольников.

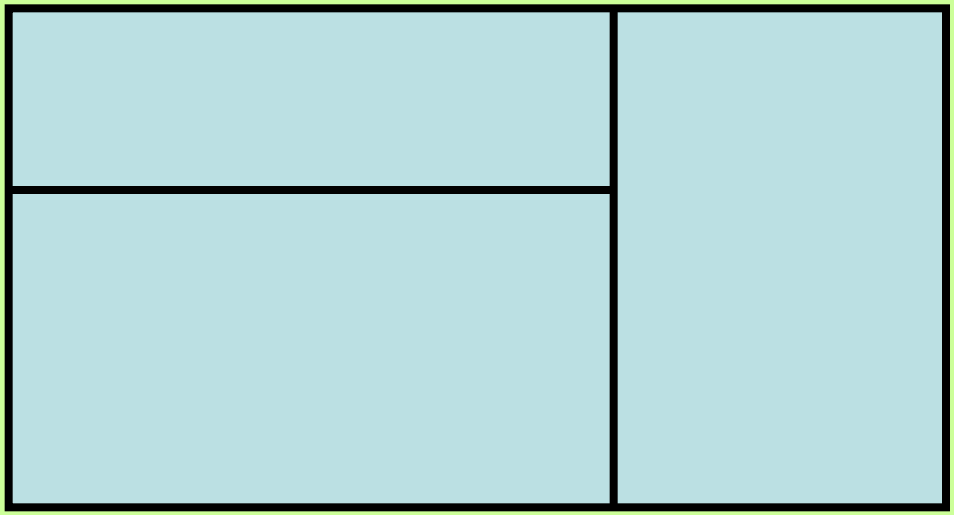

5

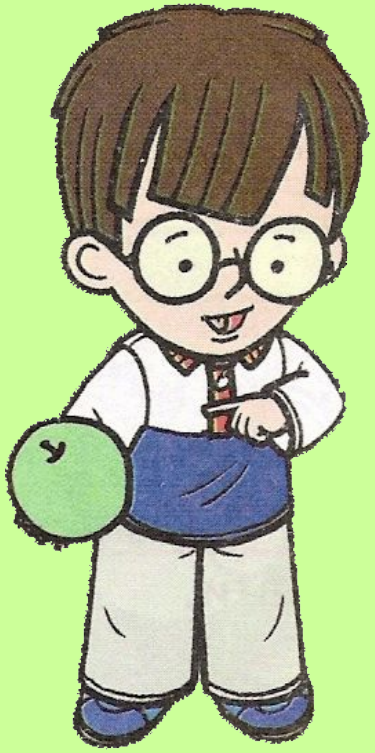

МОЛОДЦЫ !!!

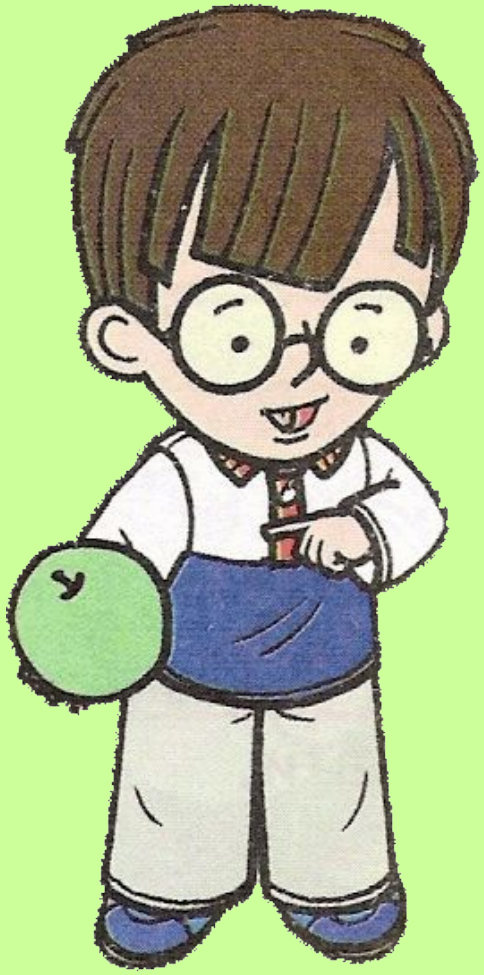

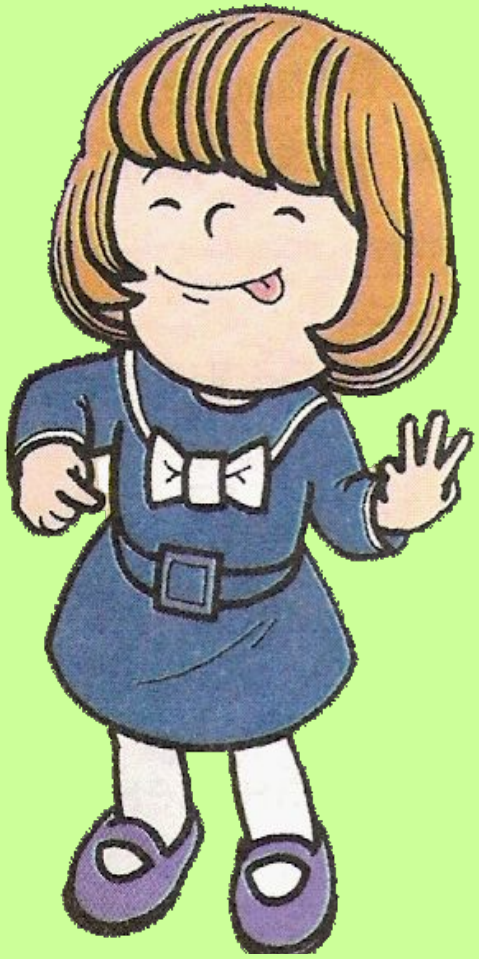

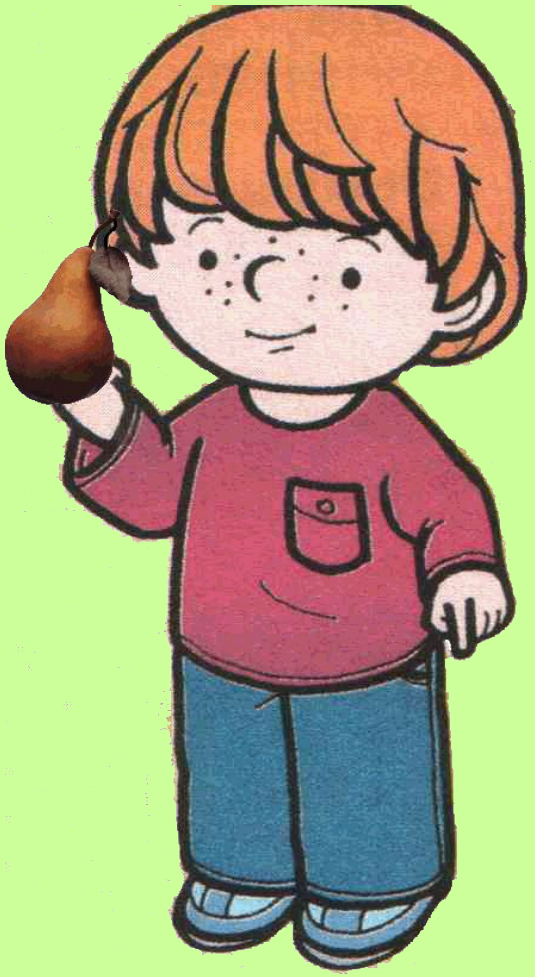