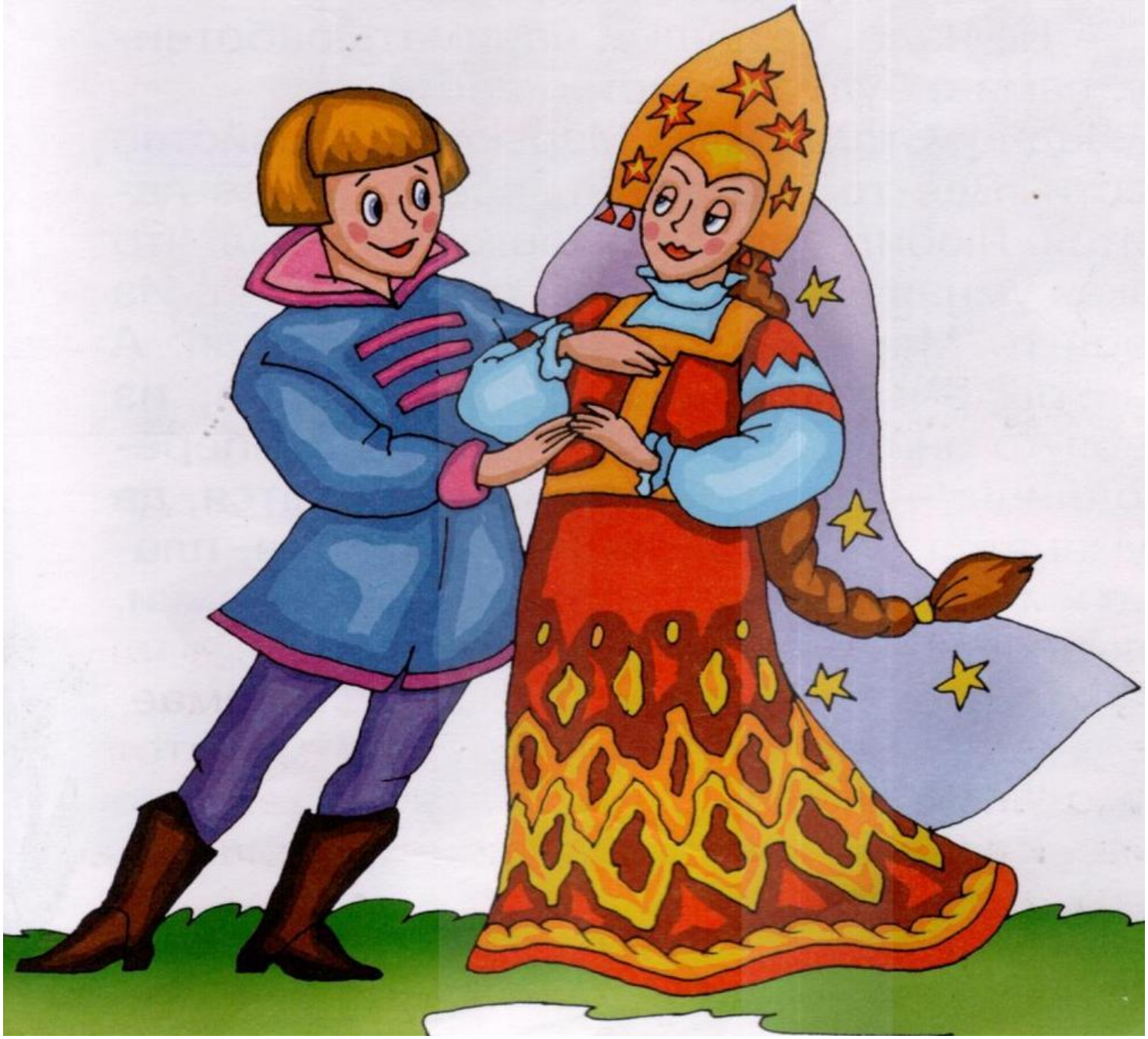

4 7 1

1 7 9

4 10 8

1 4 7щ 9 8

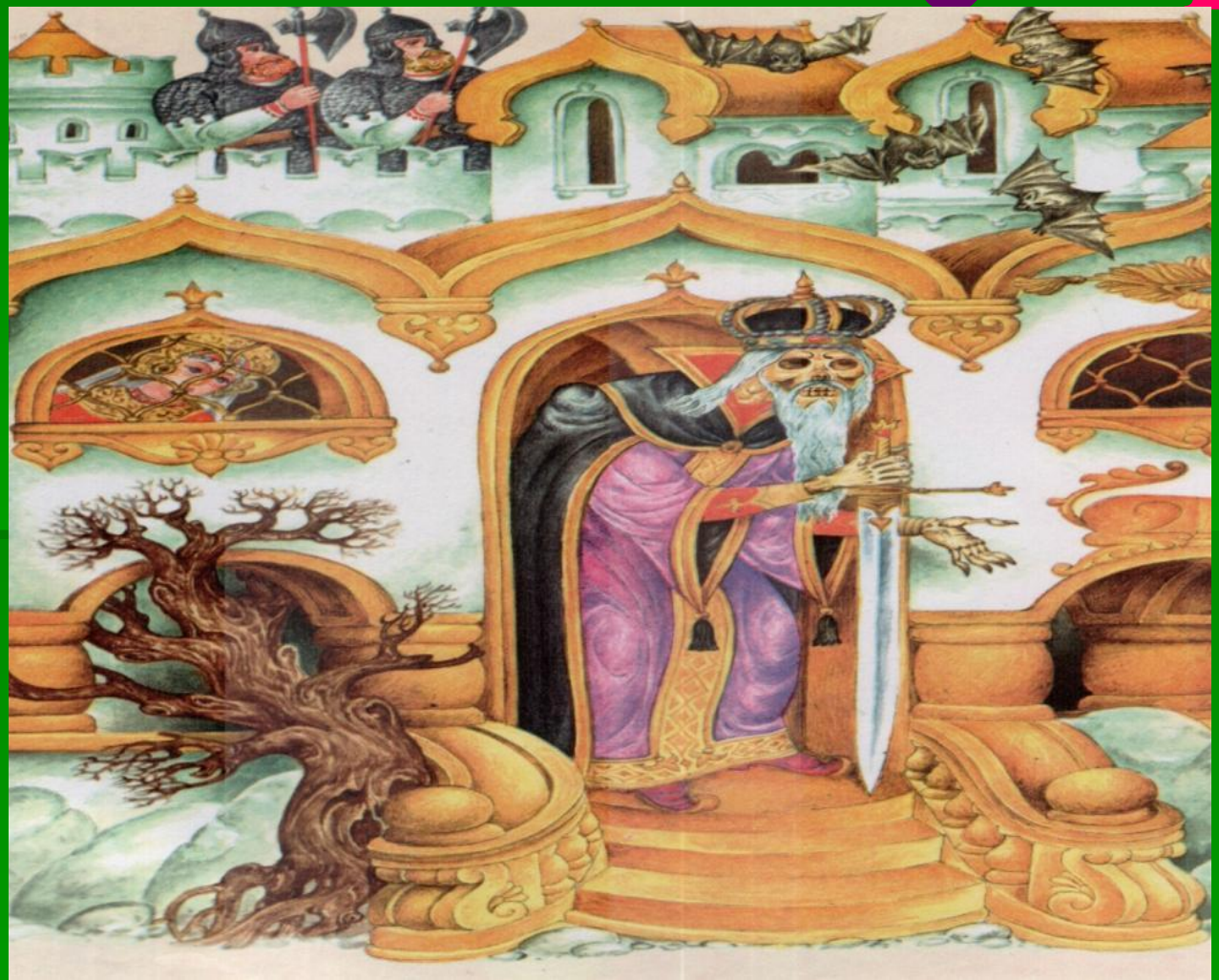

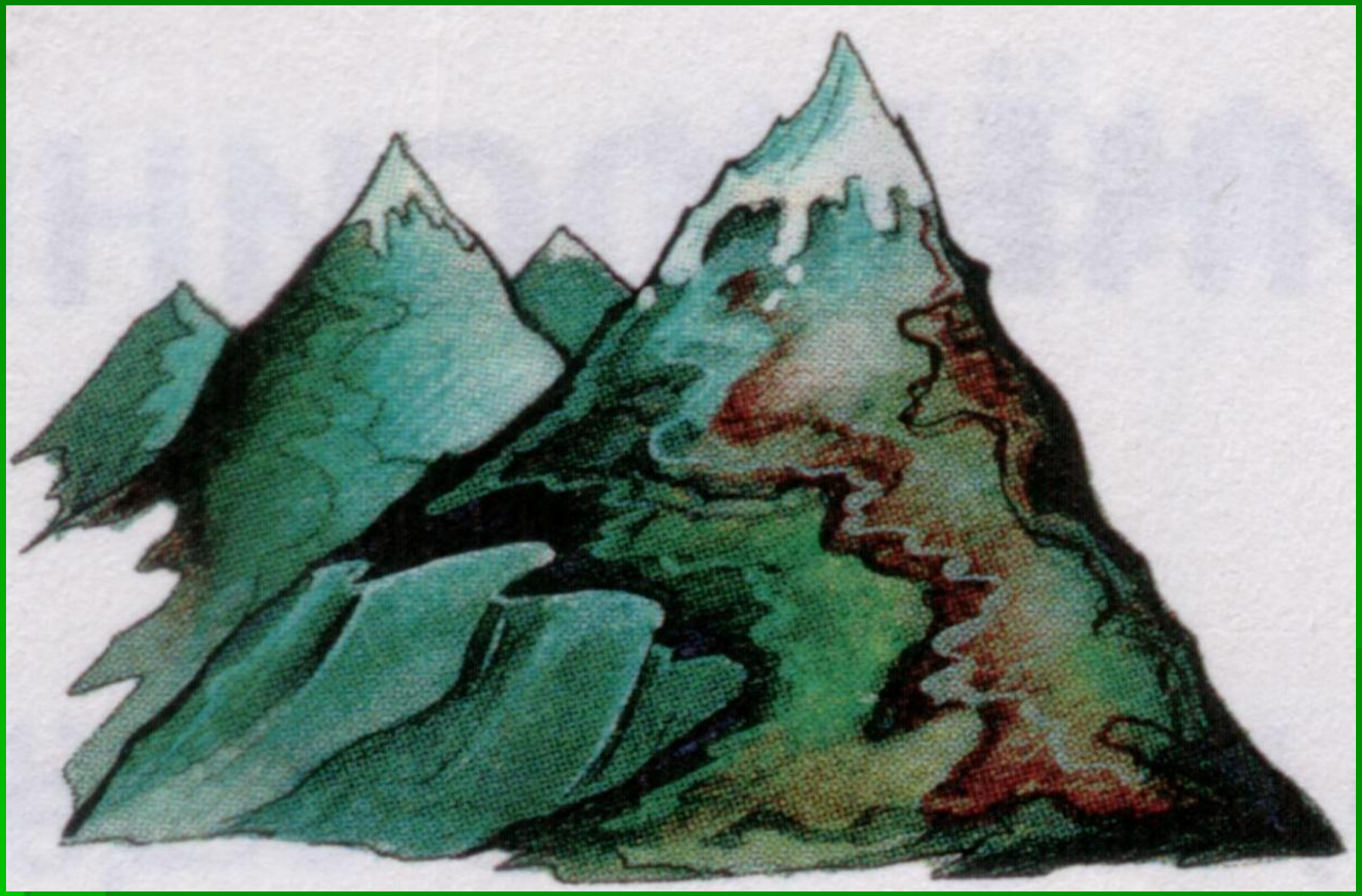

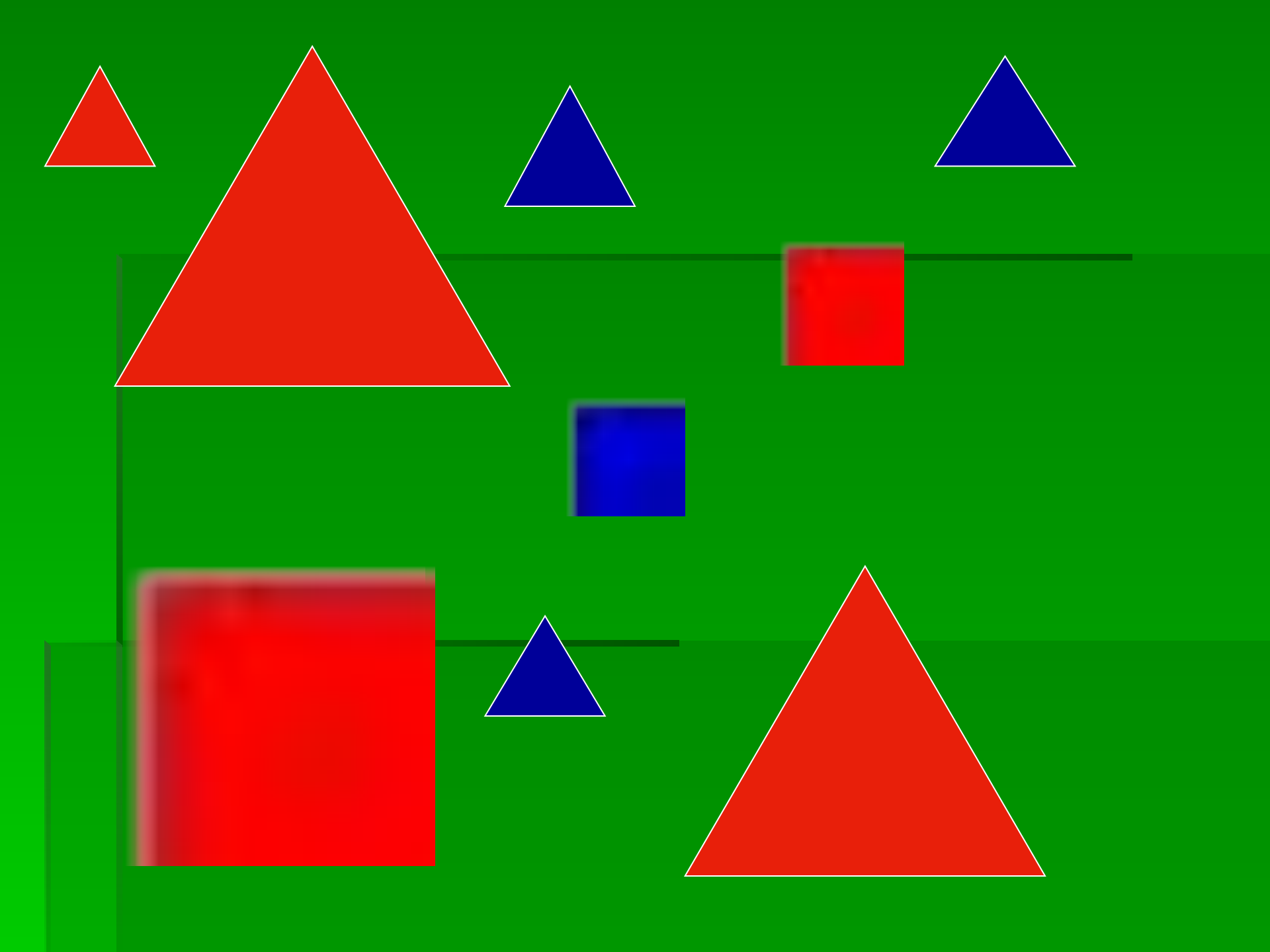

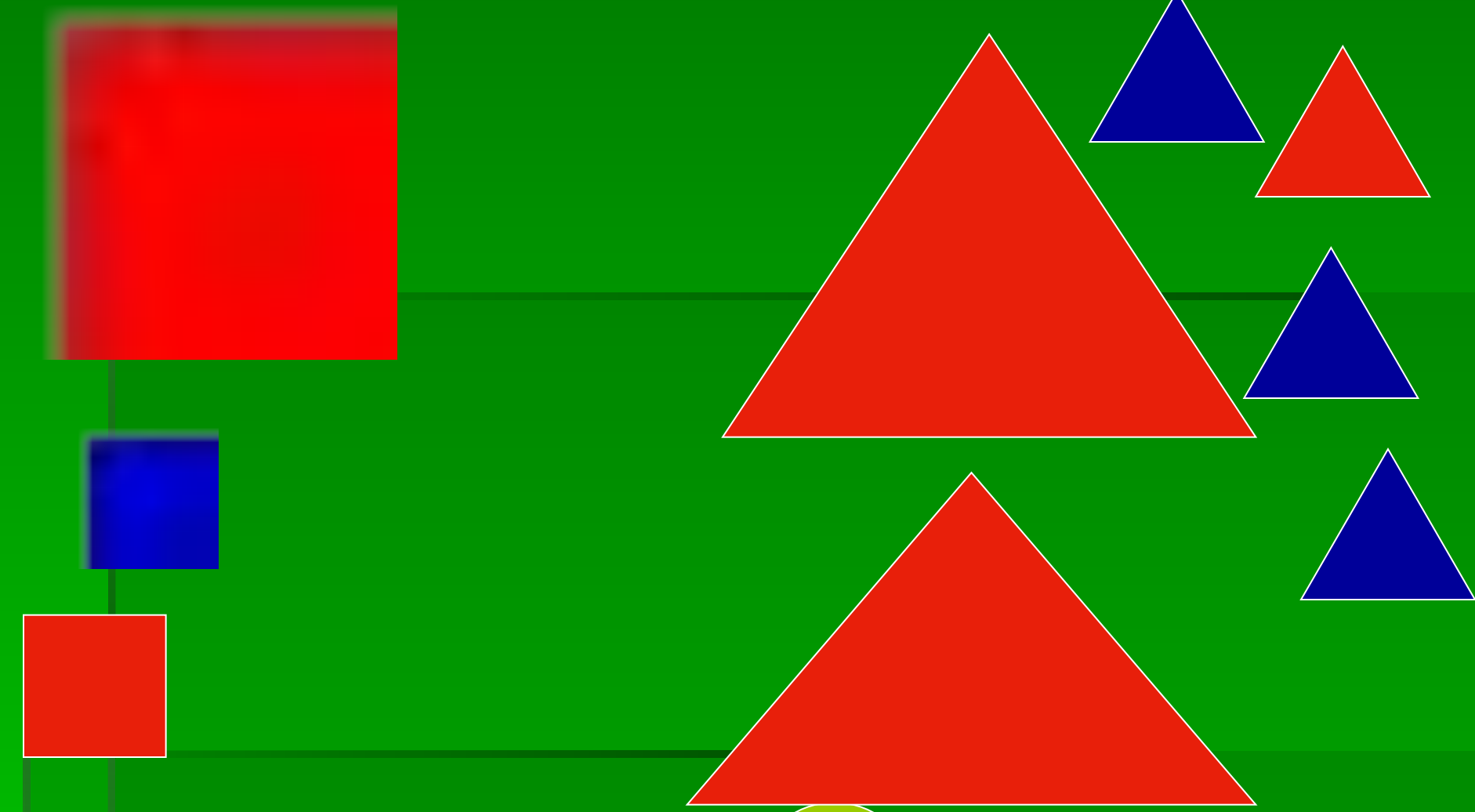

К о е й

6+3=9

3+6=9

9-3=6

9-6=3

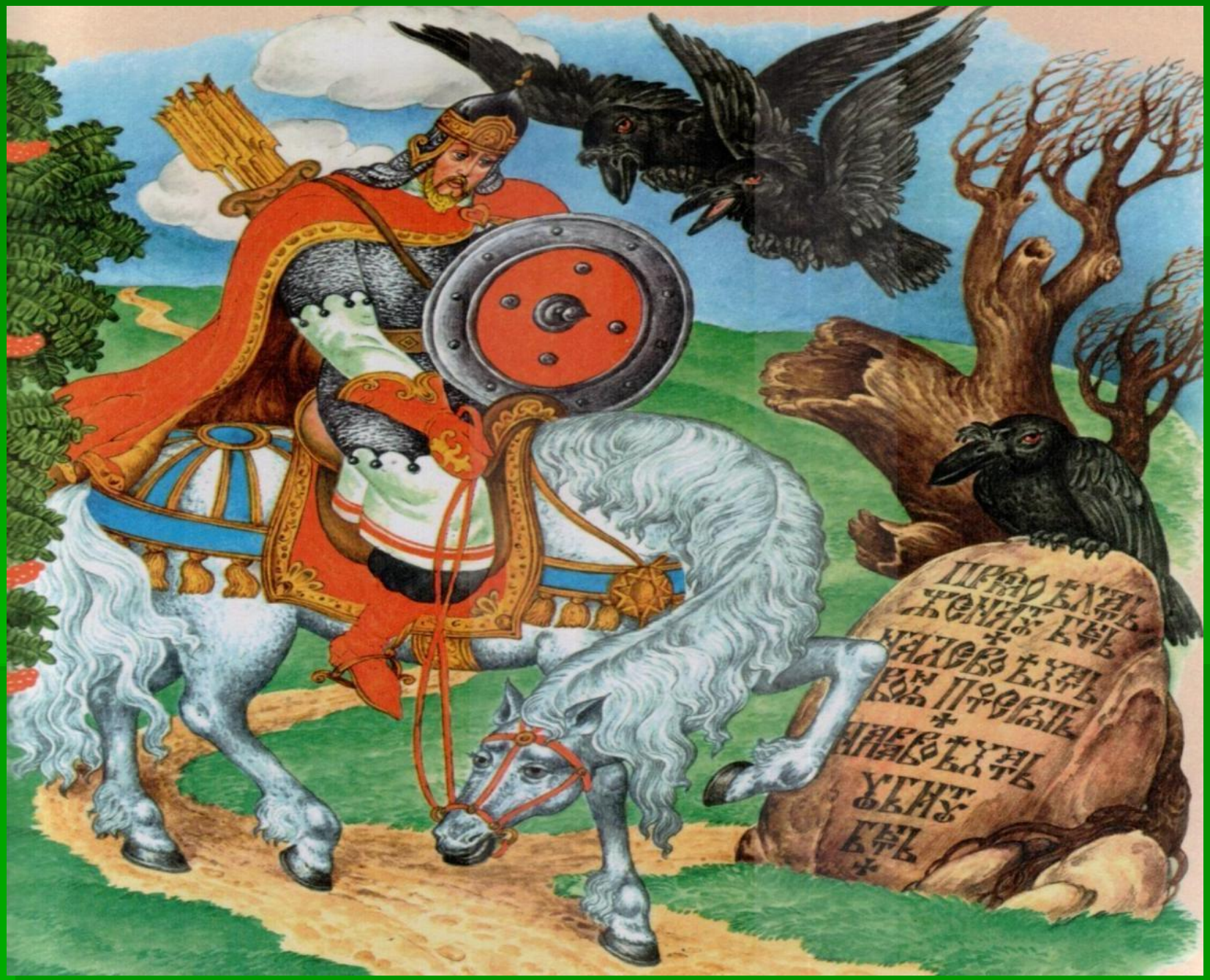

а + к = к + а

а – 8 = а – 8

с – к < с + к

а + в > а – в

9 –

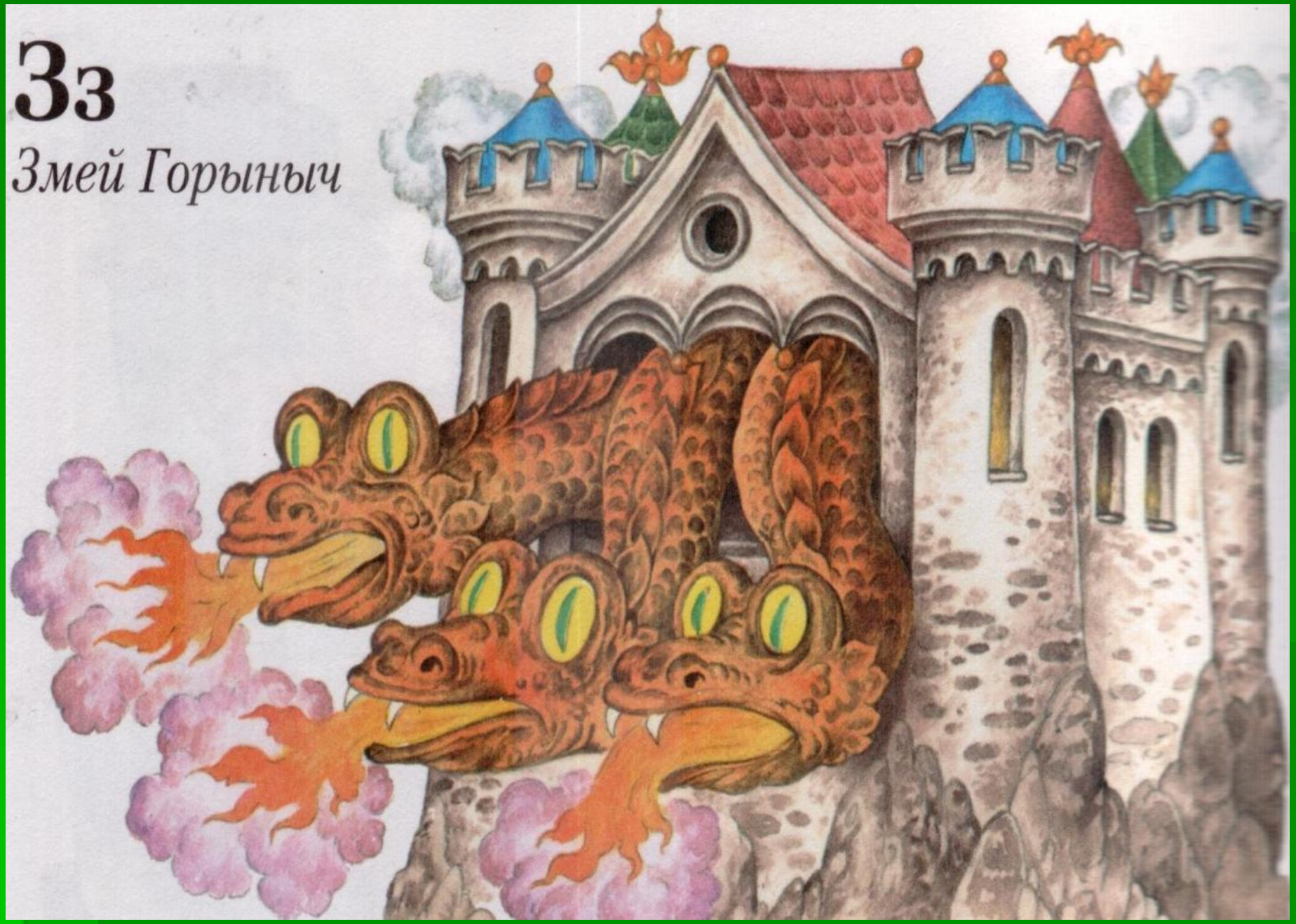

x = 4 y + 5 = 7

Зз

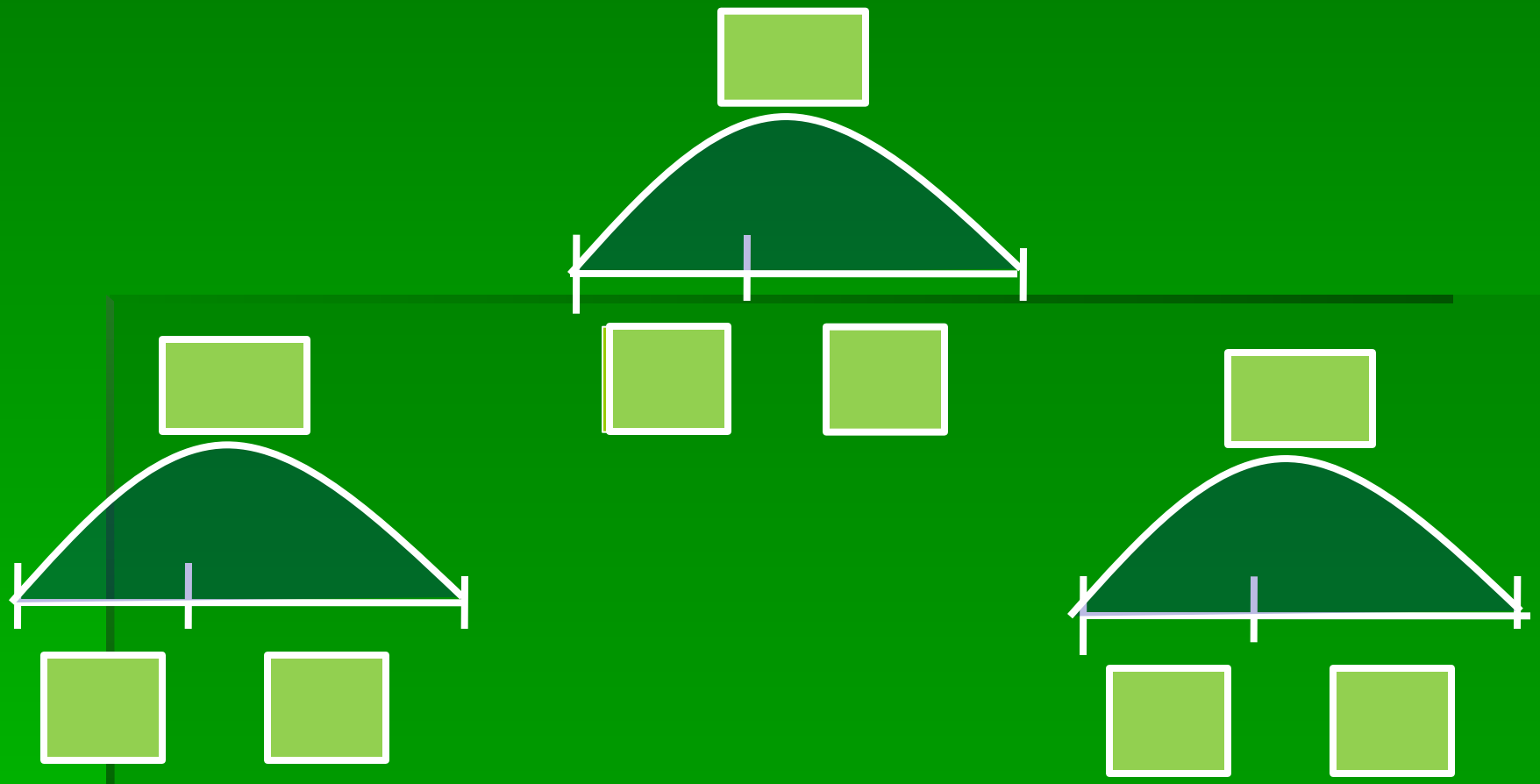

Змей Горыныч

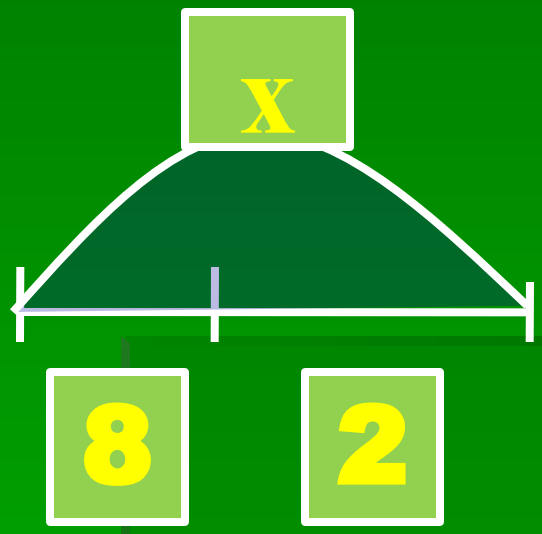

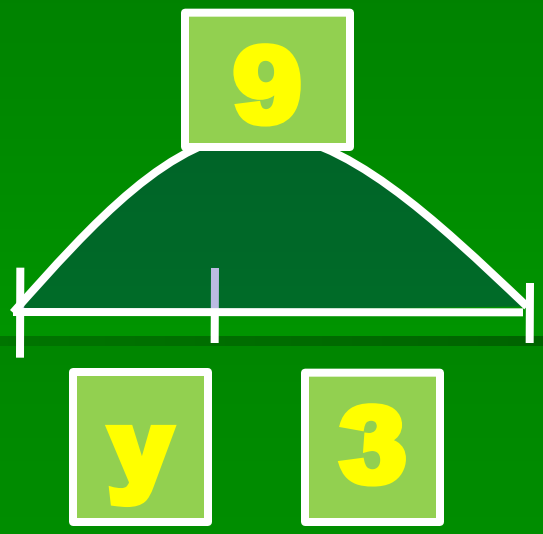

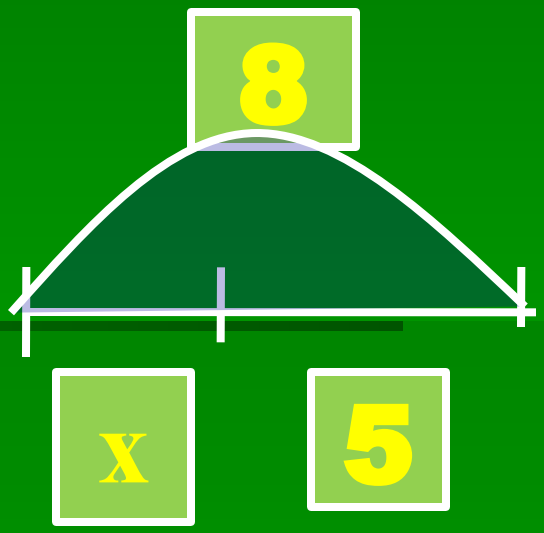

$x-8=2$

$3+y=9$

$8-x=5$

Алгоритм проверки решения уравнения

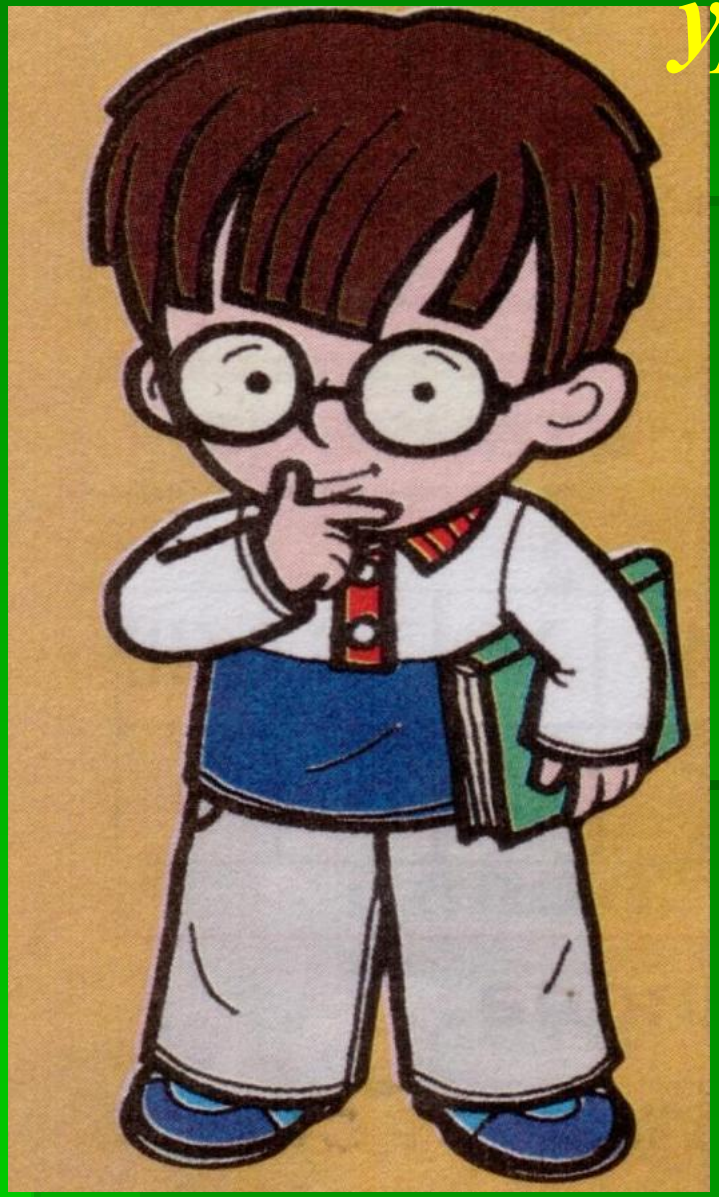

$x-8=2$

$x=8+2$

$\underline{x=10}$

$10-8=2$

$2=2$

$3+y=9$

$y=9-3$

$\underline{y=6}$

$3+6=9$

$9=9$

$8-x=5$

$x=8-5$

$\underline{x=3}$

$8-3=5$

$5=5$

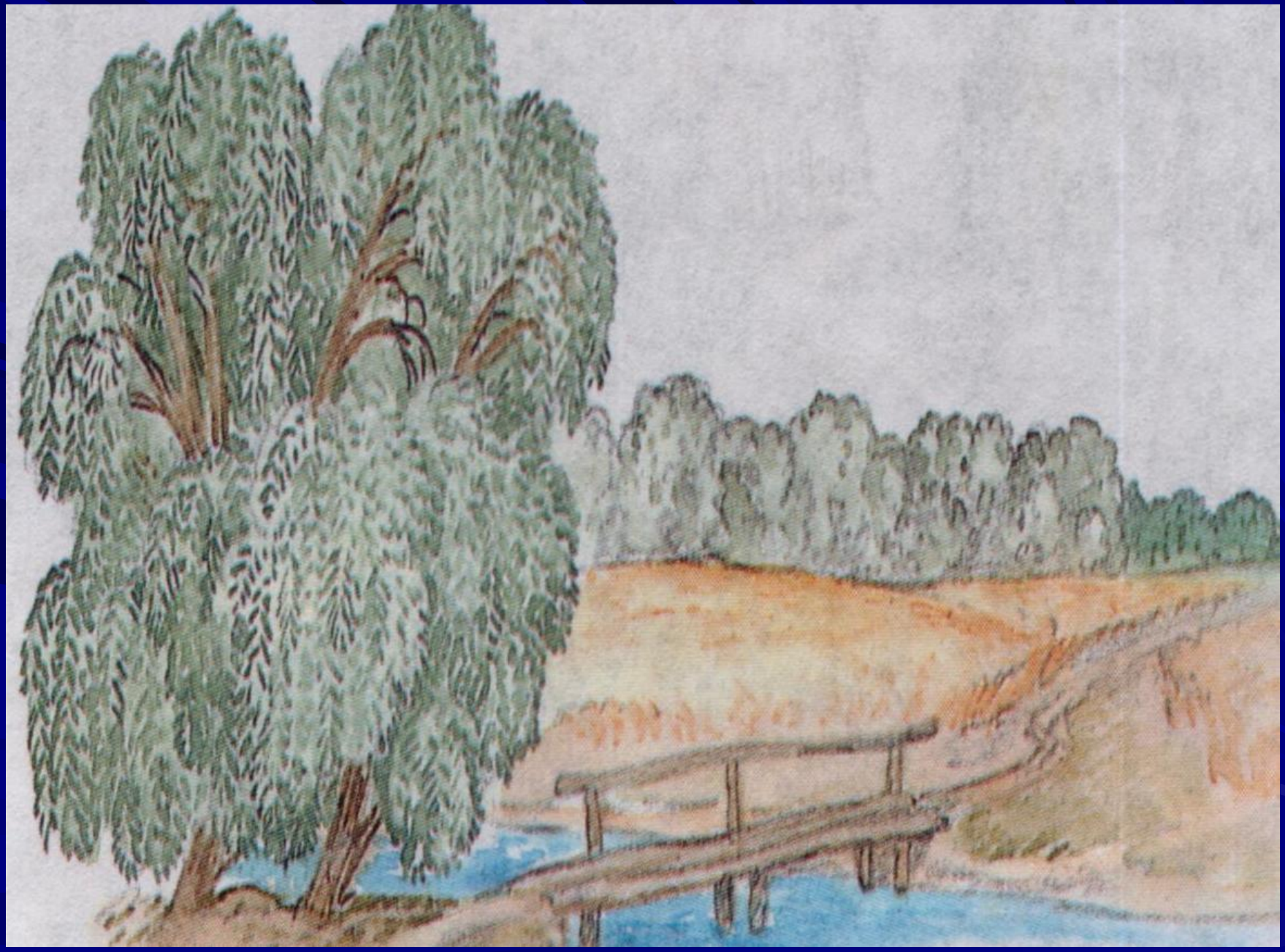

ЗНАЮ

ЗАПОМНИЛ

Я

СМОГ

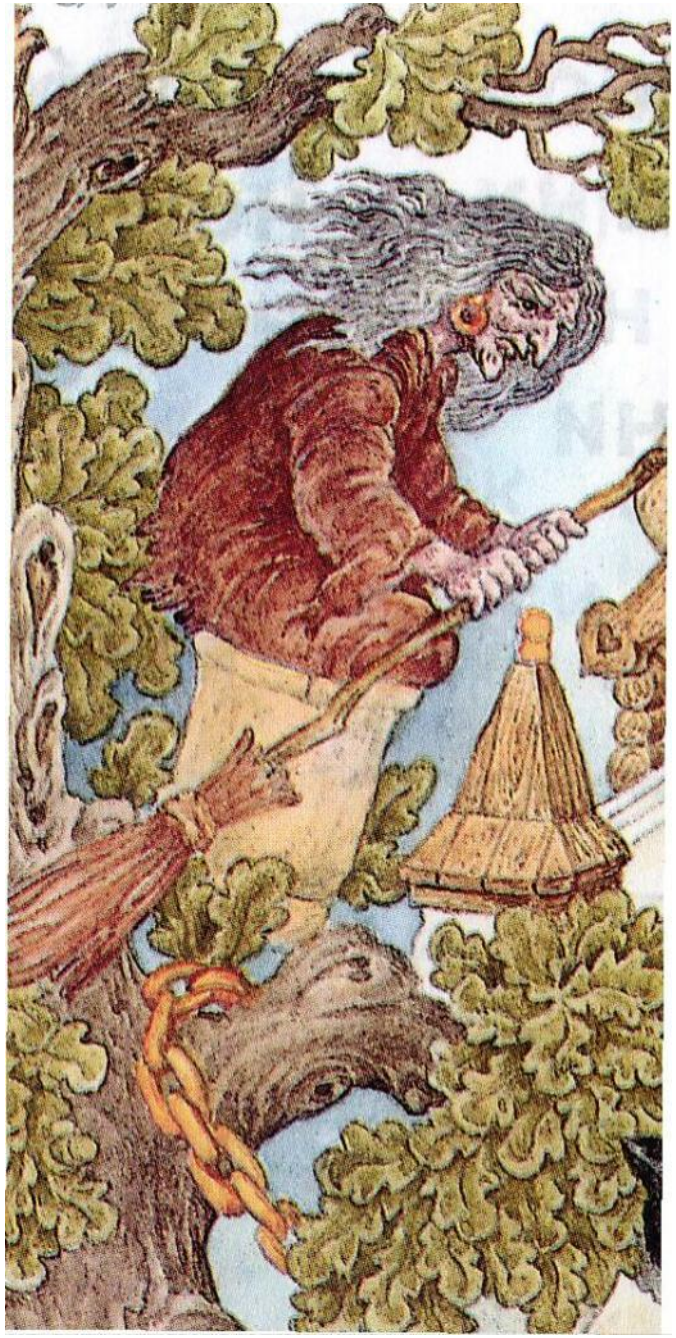

- Купили 8 тарелок. За обедом 2 тарелки съели. Сколько тарелок осталось?
- На дереве сидели 7 ворон. 4 вороны улетели.
- Леший нашёл рыжики и подберёзовики. Сколько всего грибов он нашёл?

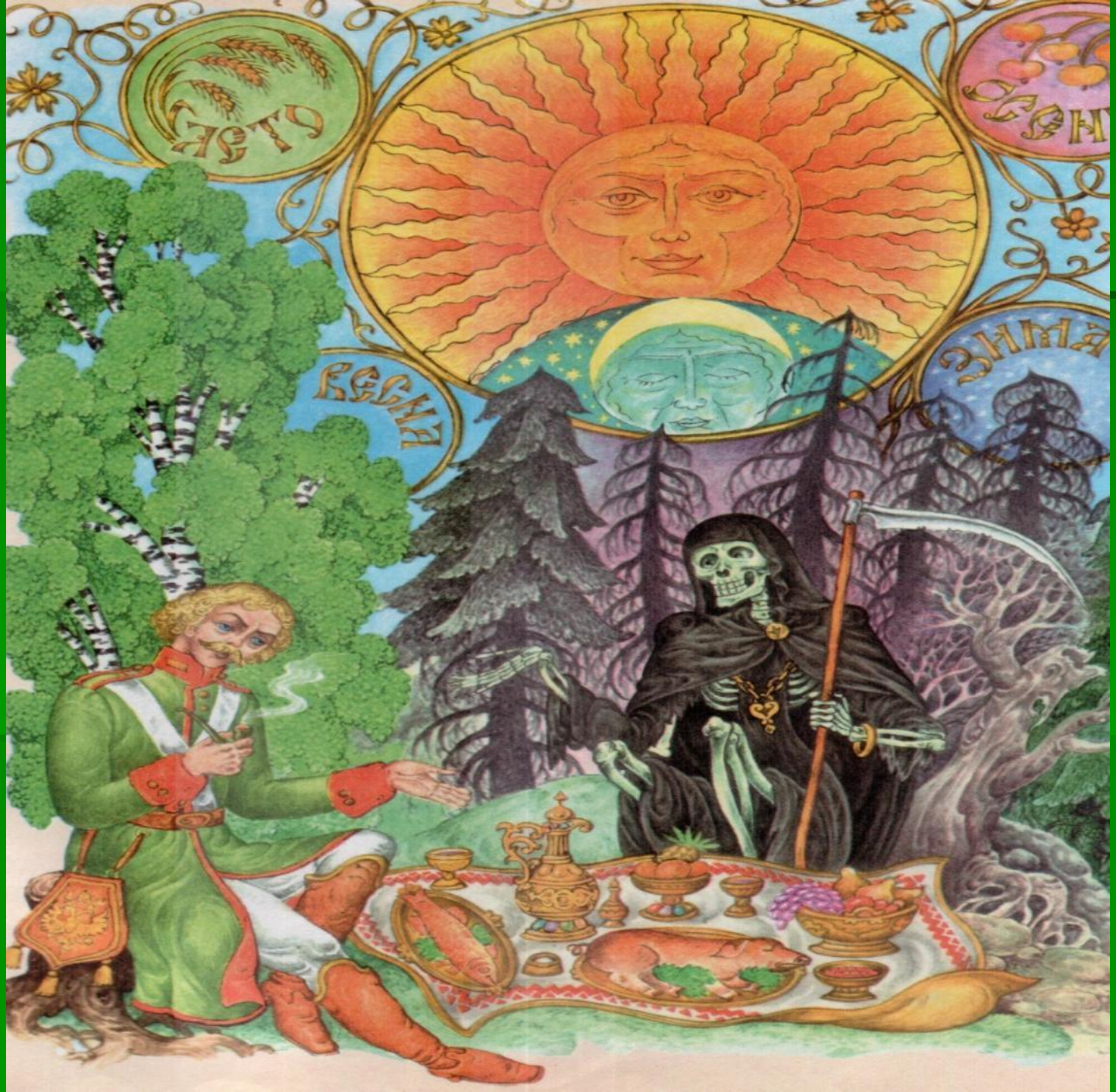
ЛЕТО
ВЕСНА
ЗИМА

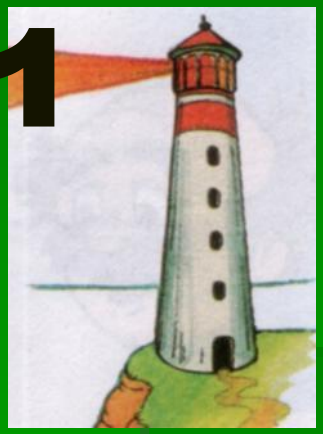
1

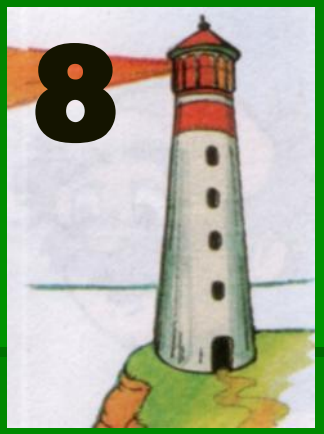
8

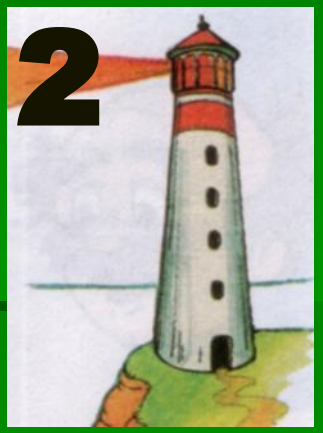
2

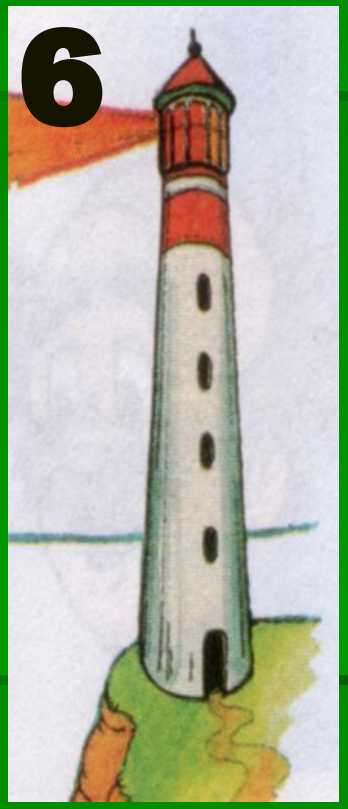
6

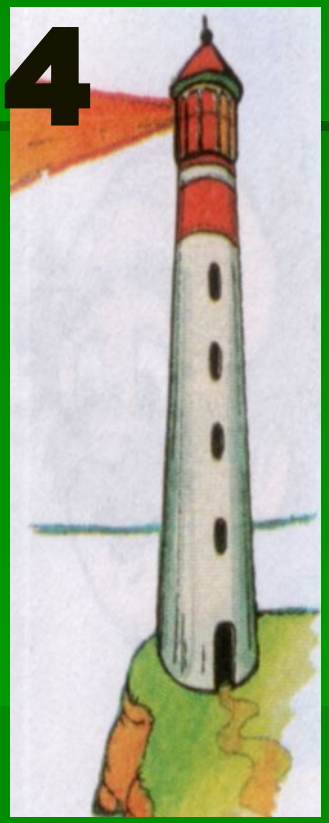
4

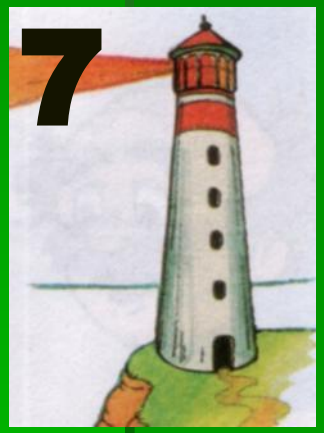
7

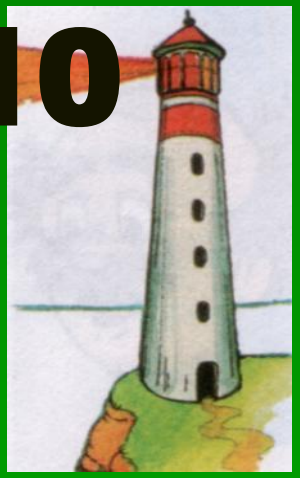
10

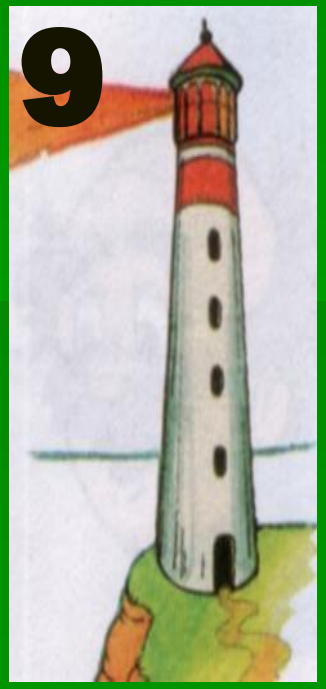
9

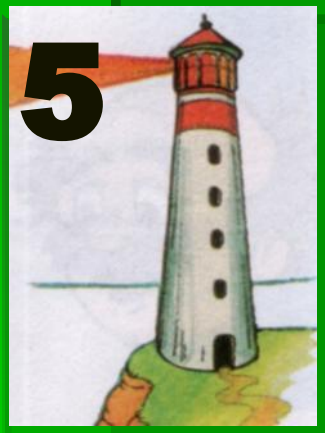
5

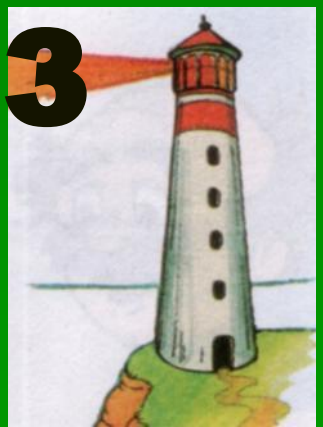
3

8	3	1	5	2
4	6	7	5	9
2	1	9	0	3
7	10	3	2	4

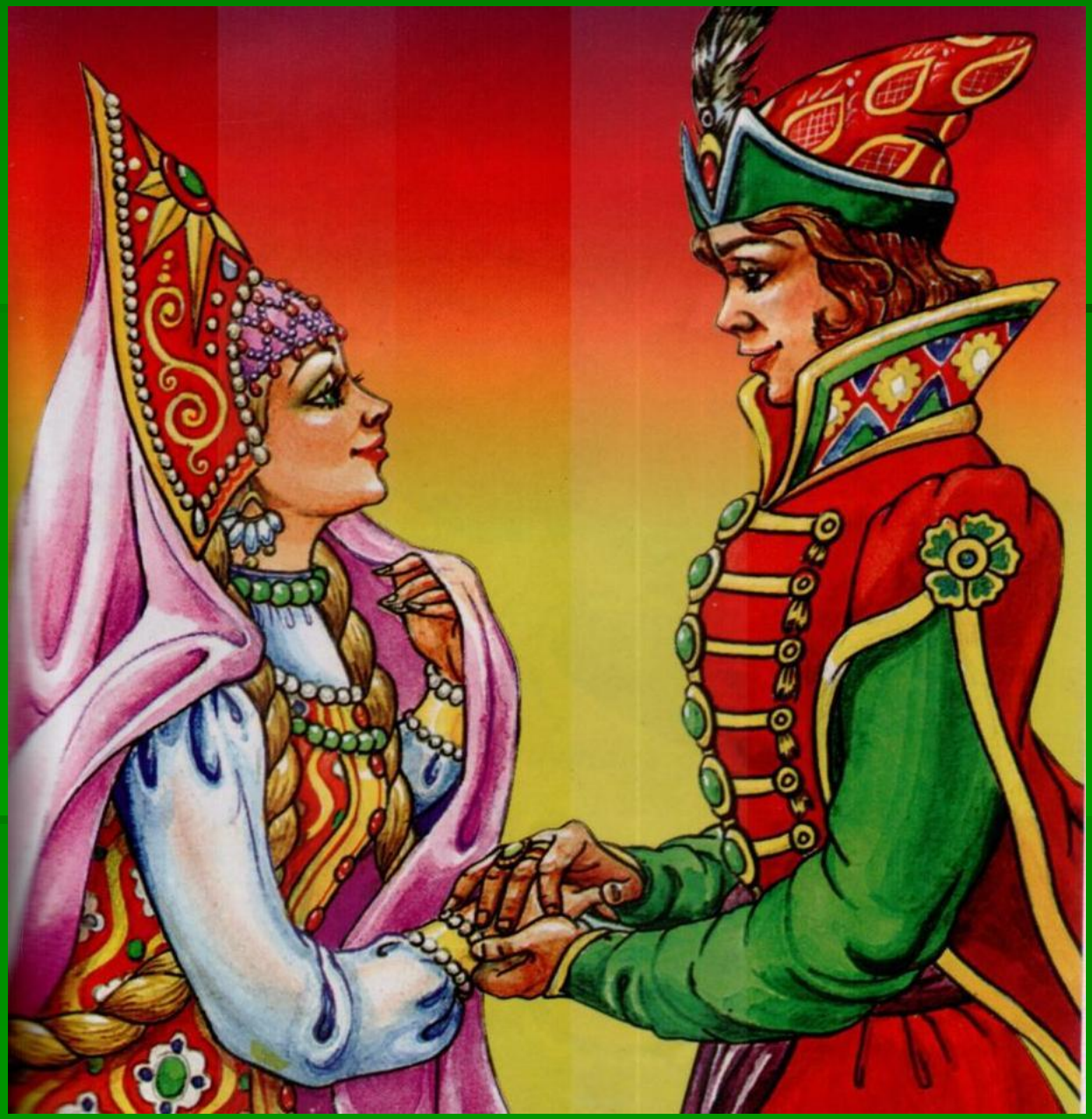