СЛОЖЕНИЕ И ВЫЧИТАНИЕ НАТУРАЛЬНЫХ ЧИСЕЛ. ОБОБЩАЮЩИЙ УРОК.

Вычислите

63

: 9

+ 23

: 6

•7

+15

50

Вычислите

72

: 9

+ 12

•5

: 10

+ 18

28

Свойства сложения и вычитания натуральных чисел

Свойства сложения	Свойства вычитания
1. Переместительное $a + b = b + a$	1. Вычитание суммы из числа $a - (b + c) = a - b - c = (a - b) - c$; $a > b + c$ $a - (b + c) = (a - c) - b$ $a = b + c$
2. Сочетательное $a + (b + c) = (a + b) + c$	2. Вычитание числа из суммы $(a + b) - c = (a - c) + b$; $a > c$ или $a = c$ $(a + b) - c = a + (b - c)$; $в > c$ или $в = c$
3. Свойство нуля $a + 0 = a$	3. свойство нуля $a - 0 = a$ $a - a = 0$

Вычислите, применяя удобный порядок действий:

265 + 41 + 35

937 - (137 + 793)

361 – (82 + 61)

(654 + 289) – 254

(227 + 358) - 258

Найдите значение выражения

28 + к + 72, если к = 87

У – 28 – 37, если у = 265

Учебник: № 393 (а) – самостоятельно

Решение

$(b + 179) - 89 = b + (179 - 89) = b + 90$

Если $b = 56$, то $56 + 90 = 146$

Как называются компоненты в выражении при

- сложении
- вычитании

натуральных чисел

Назовите уменьшаемое, вычитаемое, слагаемое в выражениях:

$(18 - 7) + 14$

$(a + 56) - 32$

$(x - y) + (k - b)$

$16 + (x - 75)$

$(m + 99) - (38 + 5)$

Что называют уравнением?
Что называют корнем уравнения?
Что значит решить уравнение?

Решите уравнение (устно)

$c + 10 = 90$

$9 + x = 16$

$a - 25 = 45$

$24 - a = 12$

$63 - y = 0$

Учебник: № 396 (а) – решить уравнение самостоятельно

Решение – 1 способ

$$(x - 87) - 27 = 36$$

$$X - (87 + 27) = 36$$

$$X - 114 = 36$$

$$X = 36 + 114$$

$$X = 150$$

Попробуем решить 2 – м способом:
(x – 87) – 27 = 36

- Назовите компоненты левой и правой части уравнения.
- Какой компонент является неизвестным?
- Как найти неизвестное уменьшаемое?
- Назовите компоненты в получившемся уравнении.
- Какой компонент является неизвестным?
- Как найти неизвестное уменьшаемое.

Составьте по условию задачи уравнение:

В одной корзине было несколько яиц, а в другой на 5 штук больше. Всего в двух корзинах было 37 штук яиц.

В одном альбоме было у марок, во втором на 7 меньше, а в третьем на 15 марок больше, чем в первом альбоме. В третьем альбоме марок столько, сколько в первом и втором вместе.

Один токарь выточил x деталей, другой на 7 деталей больше, чем первый, а третий на 9 деталей меньше, чем второй. Вместе они сделали 87 деталей.

Спасибо за урок.