ИССЛЕДОВАНИЕ?

ИССЛЕДОВАНИЕ…

ИССЛЕДОВАНИ

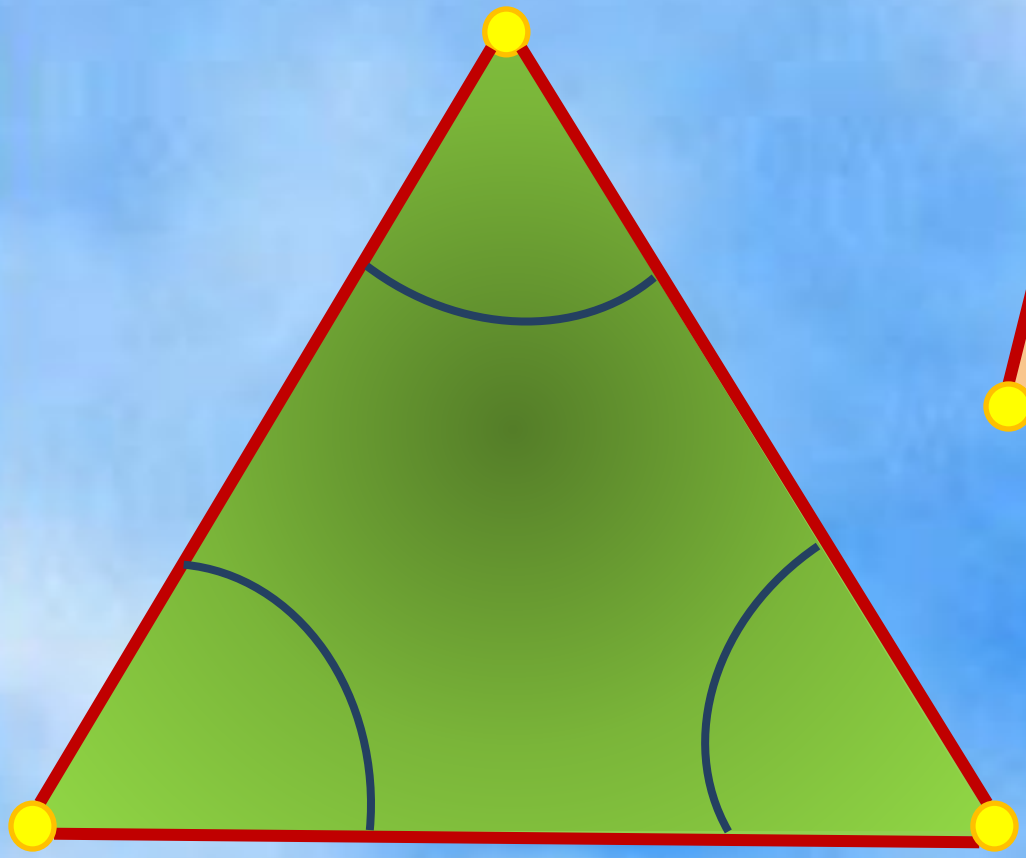

ВЕРШИНЫ

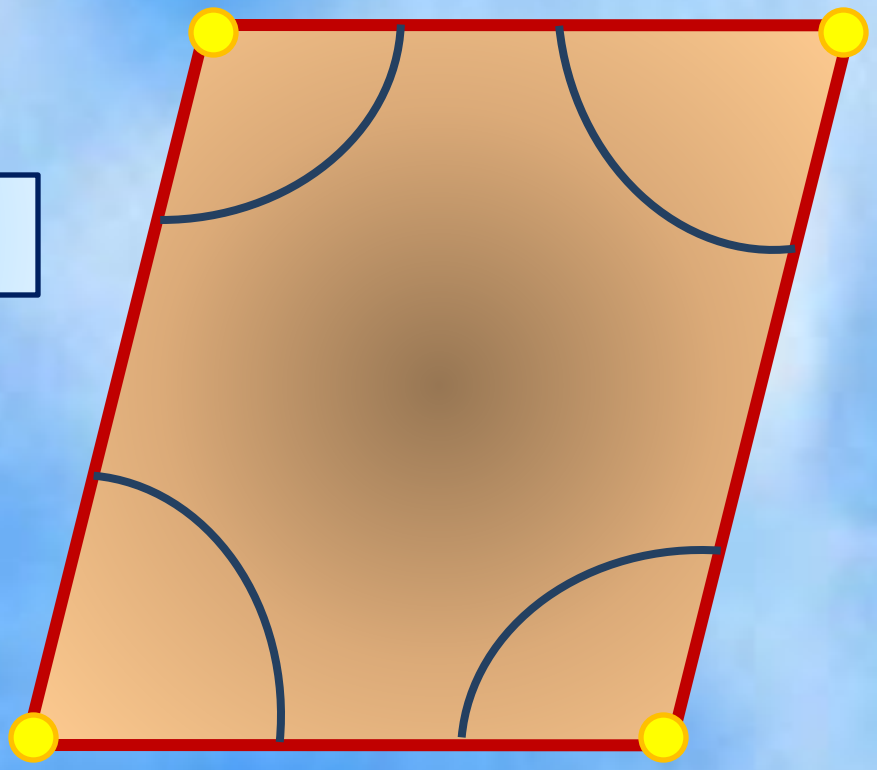

СТОРОНЫ

УГЛЫ

ИЗМЕРЯЕМ	НАХОДИМ
Длины сторон	Сумму длин сторон
Градусную меру углов	Сумму углов

Сумма углов треугольника и четырехугольника

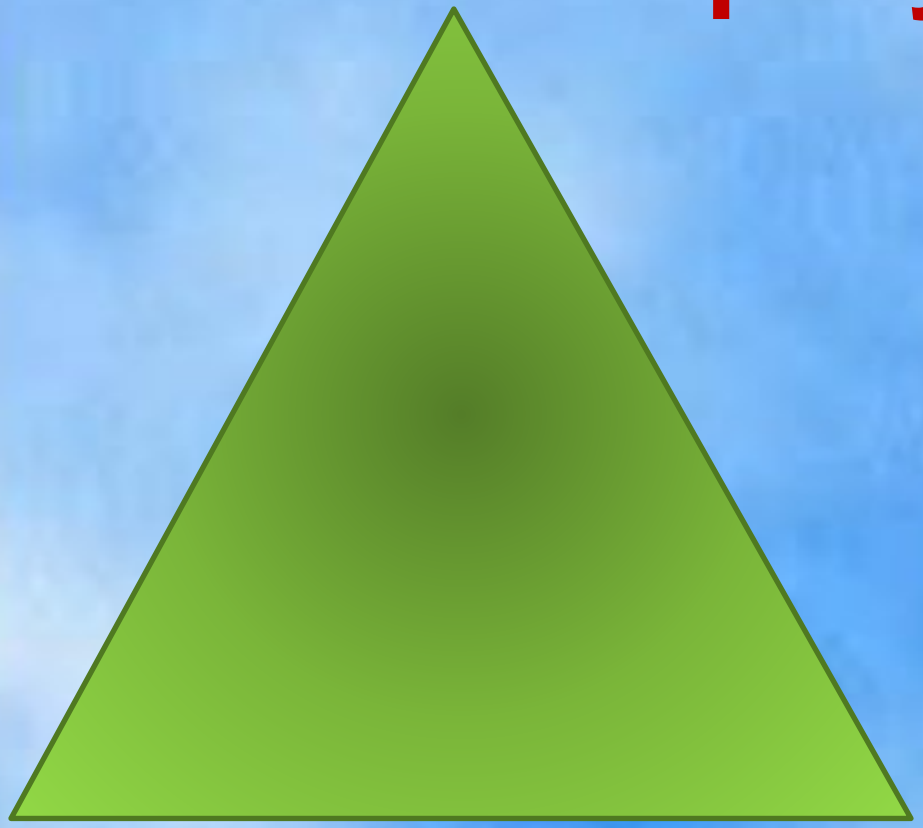

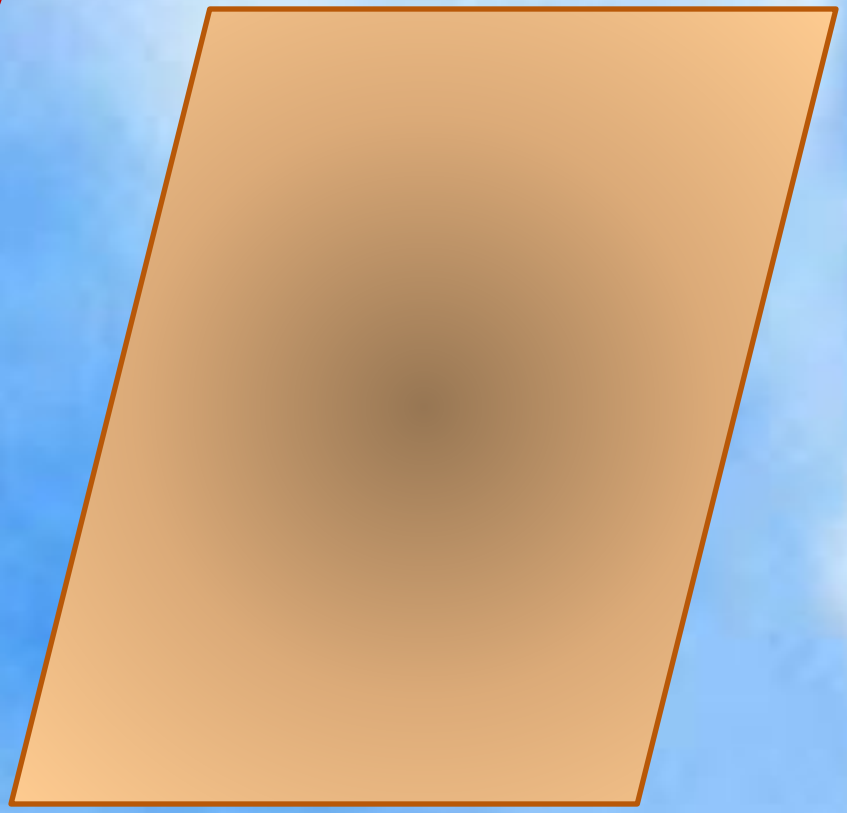

УЧЕБНЫЕ ЗАДАЧИ

1. НАУЧИТЬСЯ ИЗМЕРЯТЬ УГЛЫ В МНОГОУГОЛЬНИКАХ

2. НАХОДИТЬ СУММУ УГЛОВ ТРЕУГОЛЬНИКА И ЧЕТЫРЕХУГОЛЬНИКА

АЛГОРИТМ ИЗМЕРЕНИЯ УГЛОВ

1. СОВМЕСТИТЬ ВЕРШИНУ УГЛА С ЦЕНТРОМ ТРАНСПОРТИРА
2. РАСПОЛОЖИТЕ ТРАНСПОРТИР ТАК, ЧТОБЫ СТОРОНА УГЛА ПРОХОДИЛА ЧЕРЕЗ НАЧАЛО ОТСЧЕТА НА ШКАЛЕ ТРАНСПОРТИРА.
3. НАЙТИ ШТРИХ НА ШКАЛЕ ЧЕРЕЗ КОТОРЫЙ ПРОХОДИТ ВТОРАЯ СТОРОНА УГЛА

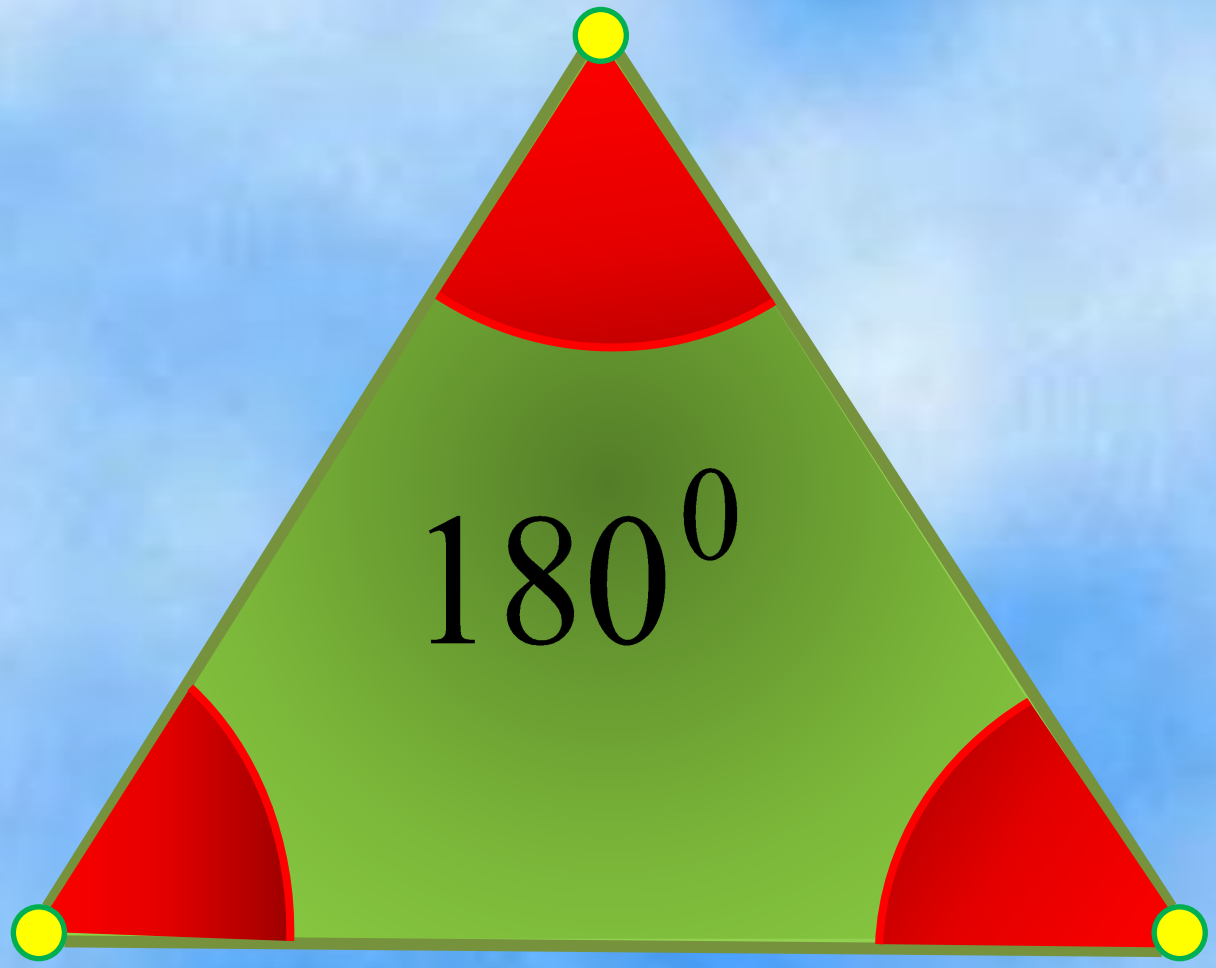
180^0

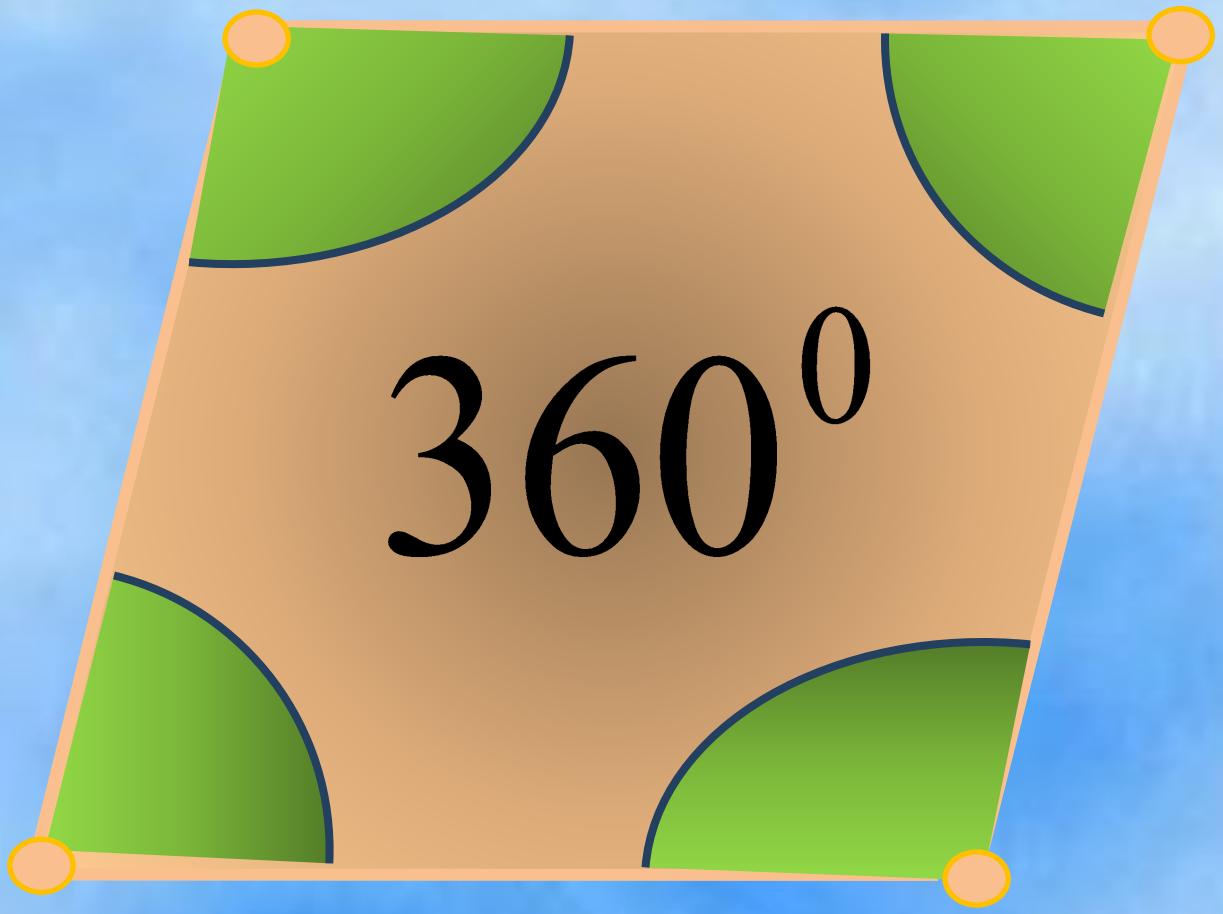
360^0

УЧЕБНЫЕ ЗАДАЧИ

1. НАУЧИТЬСЯ ИЗМЕРЯТЬ УГЛЫ В МНОГОУГОЛЬНИКАХ

2. НАХОДИТЬ СУММУ УГЛОВ ТРЕУГОЛЬНИКА И ЧЕТЫРЕХУГОЛЬНИКА

НА КАКОМ УРОВНЕ Я РАЗОБРАЛСЯ В ИССЛЕДОВАНИИ

Я ВСЕ ПОНЯЛ И МОГУ ОБЬЯСНИТЬ ДРУГОМУ

Я ВСЕ ПОНЯЛ, НО ОБЬЯСНИТЬ ДРУГОМУ НЕ МОГУ

У МЕНЯ МНОГО ВОПРОСОВ, МНЕ ТРЕБУЕТСЯ ПОМОЩЬ

ЖЕЛАЮ УДАЧИ!