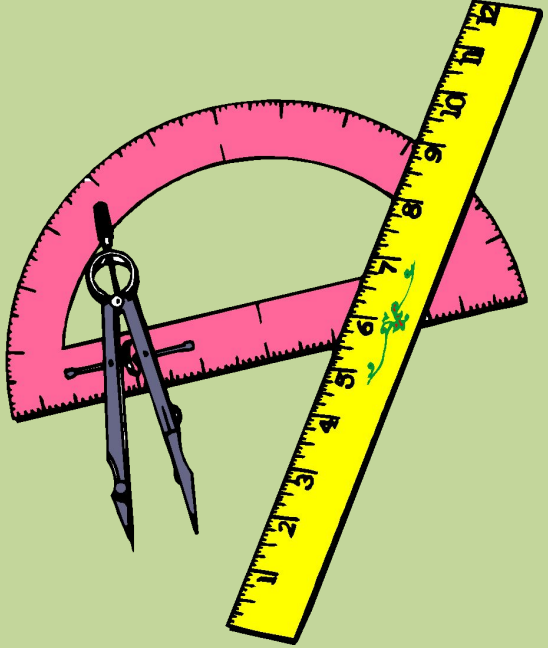

Числа от 1 до 100

Составила
учитель начальных классов
Богатова И.С.

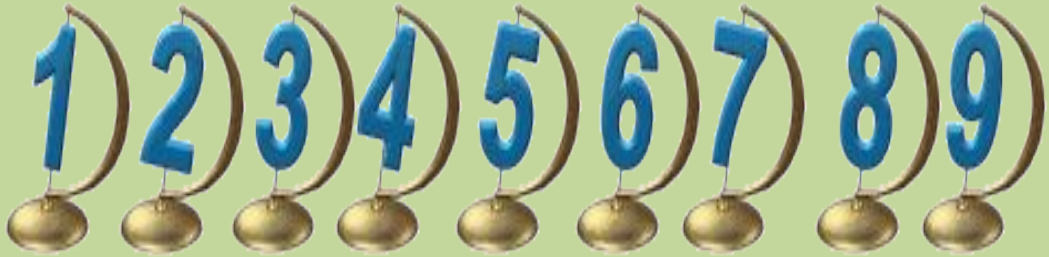

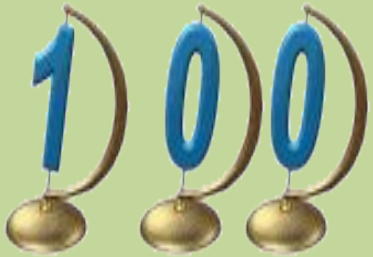

урок математики во 2 классе

Урок - путешествие

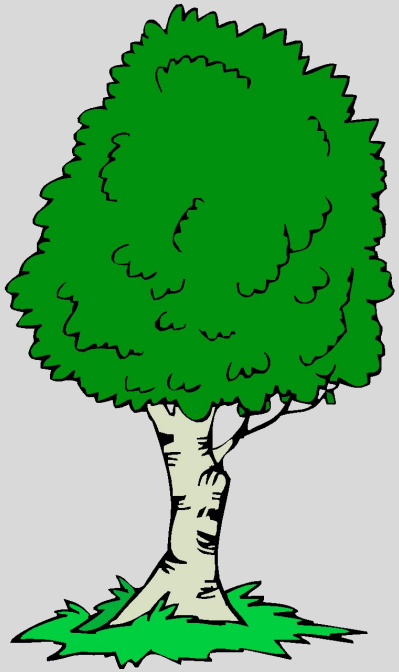

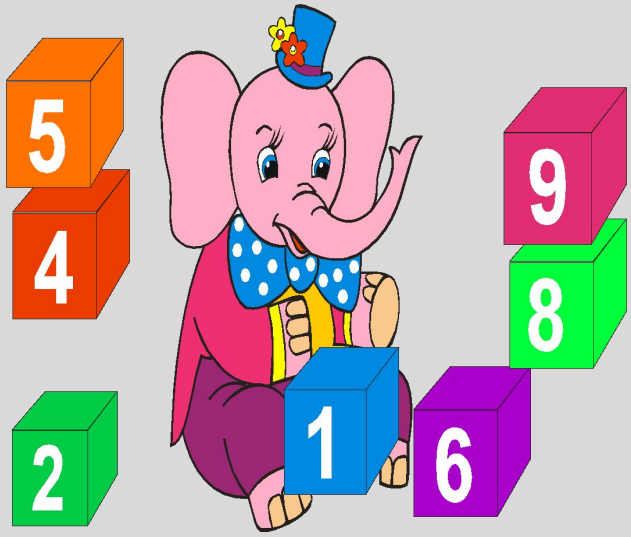

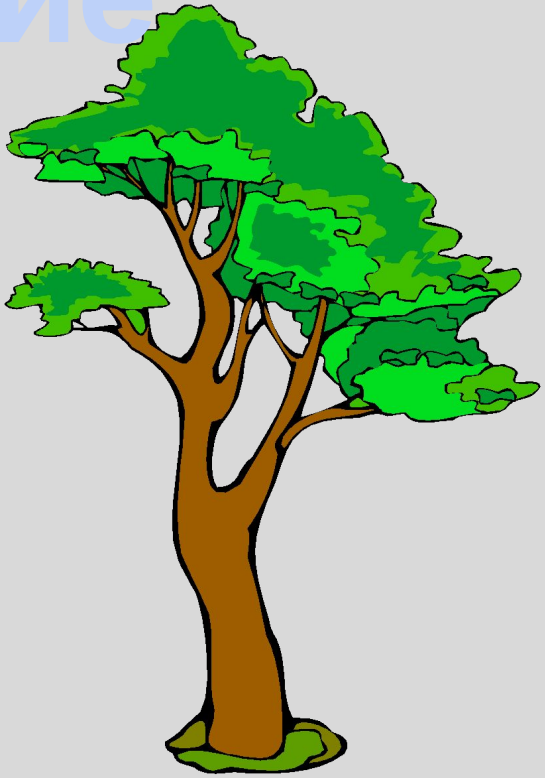

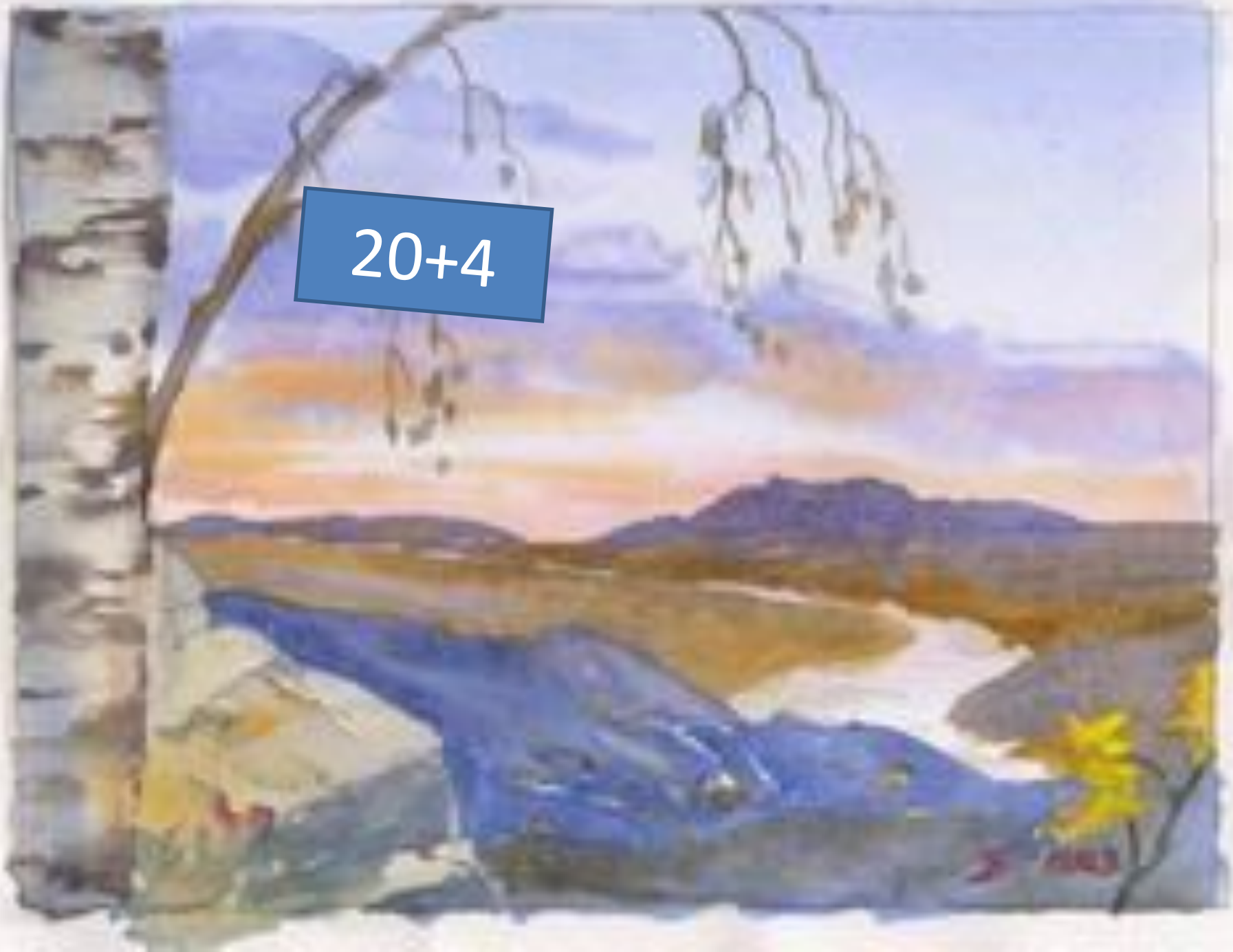
20+4

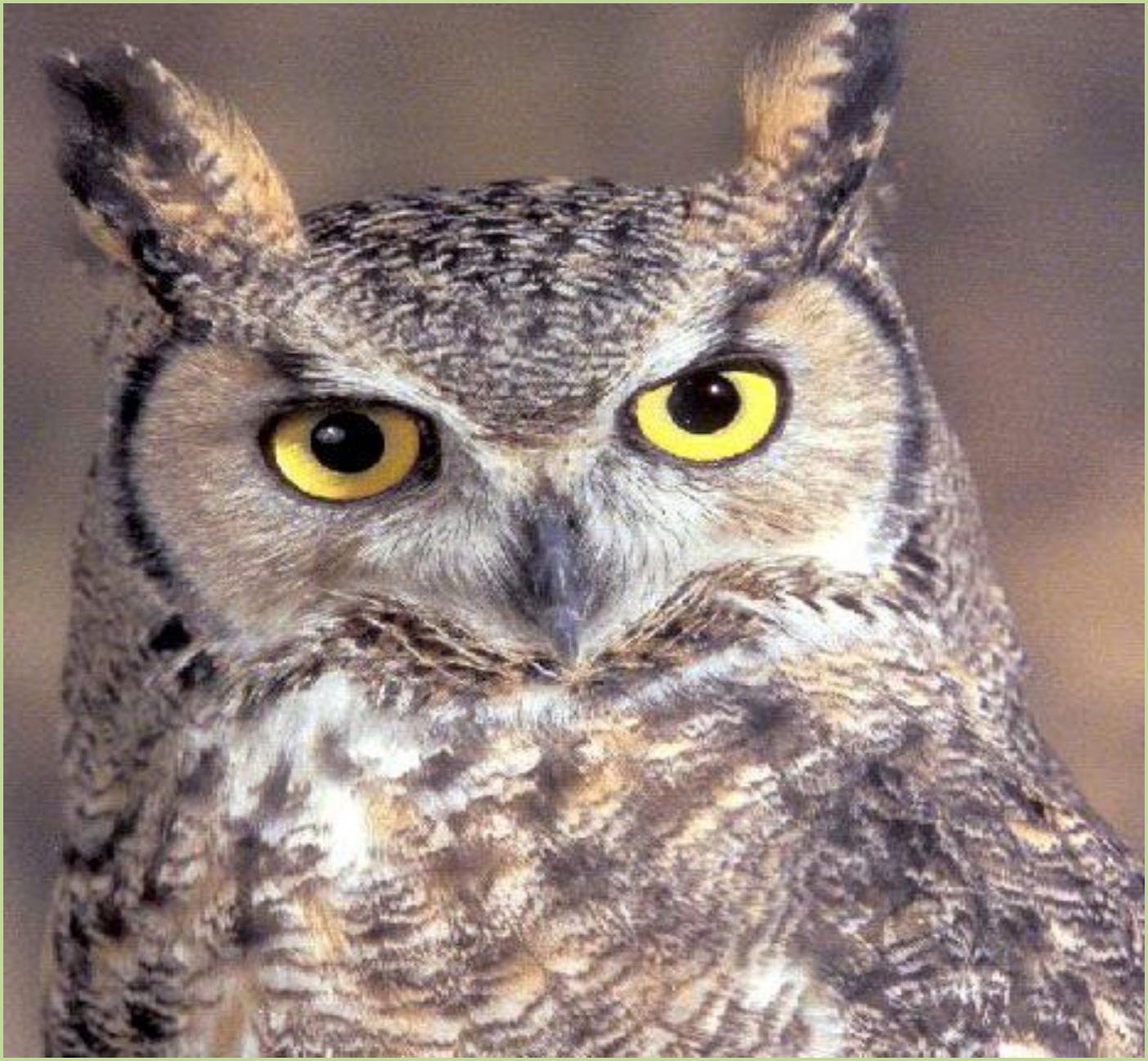

ФИГУРЫ

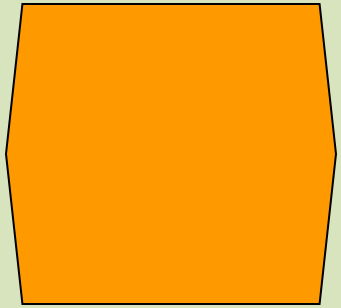

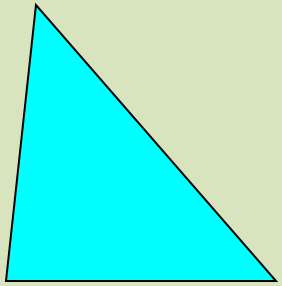

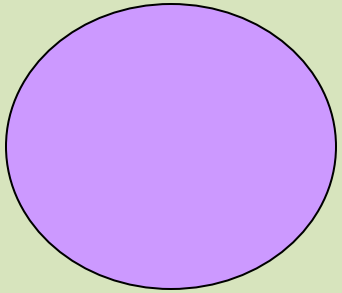

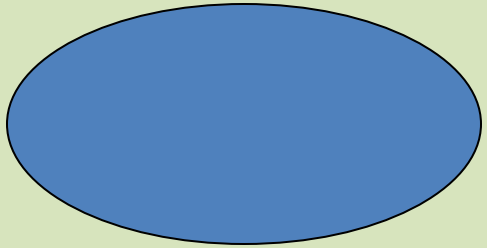

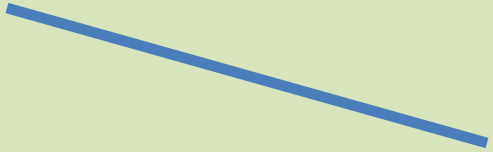

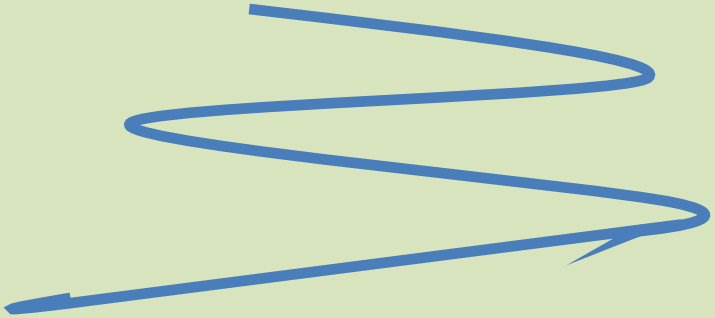

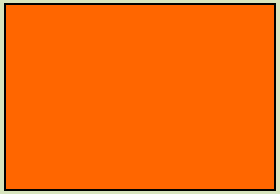

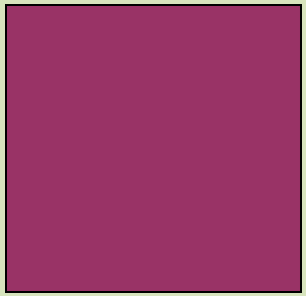

НАЙДИ ЗАКОНОМЕРНОСТЬ, НАЗОВИ СЛЕДУЮЩЕЕ ЧИСЛО.

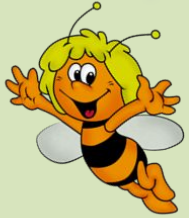

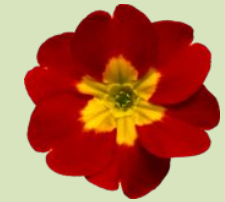

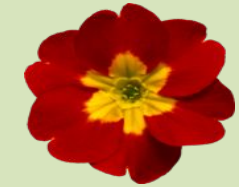

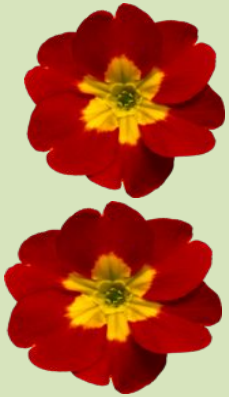

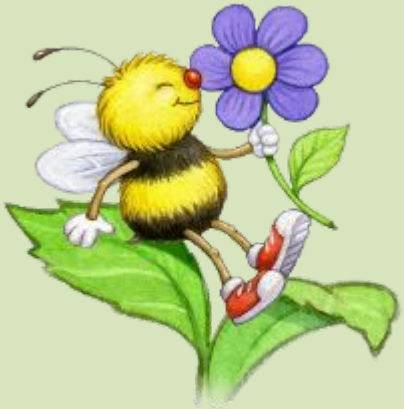

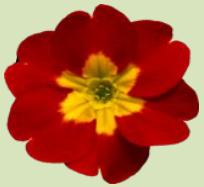

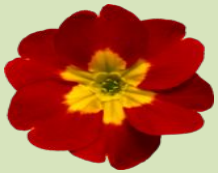

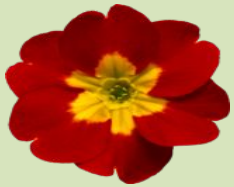

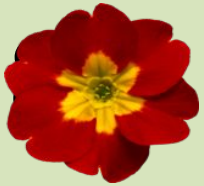

НАЙДИ ЗАКОНОМЕРНОСТЬ, НАЗОВИ ПРЕДШЕСТВУЮЩЕЕ ЧИСЛО.

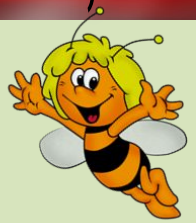

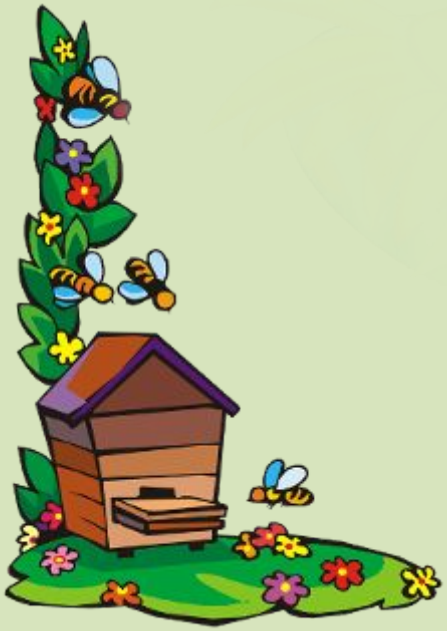

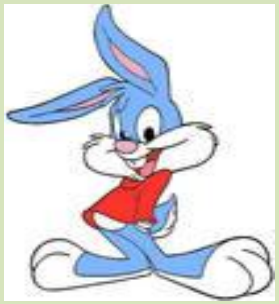

Вставь нужный знак >, < или =.

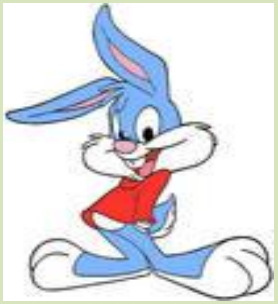

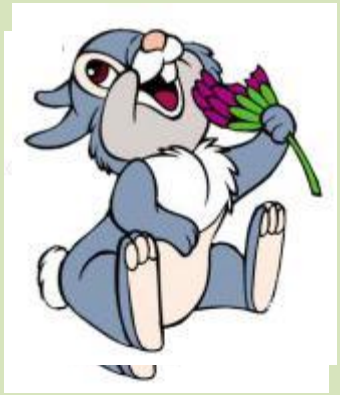

40 < 46	49 = 60 - 11
60 > 25	0 = 19 - 19
28 < 82	68 + 1 > 68
96 > 69	8 + 6 < 15
40 - 1 > 36	50 > 100 - 80
69 +1 < 84	49 > 49 - 49

Впиши нужный знак >, < или =.

15 15

9+6 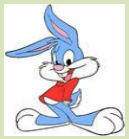 6+9

15 15

8+7 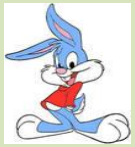 9+6

5 7

12- 7 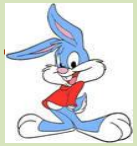 12 – 5

6 3

14-8 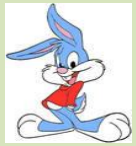 11 -8

47

50 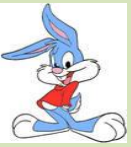 45+2

67

64+3 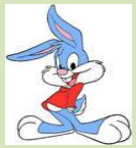 70

Цвет, форма, размер

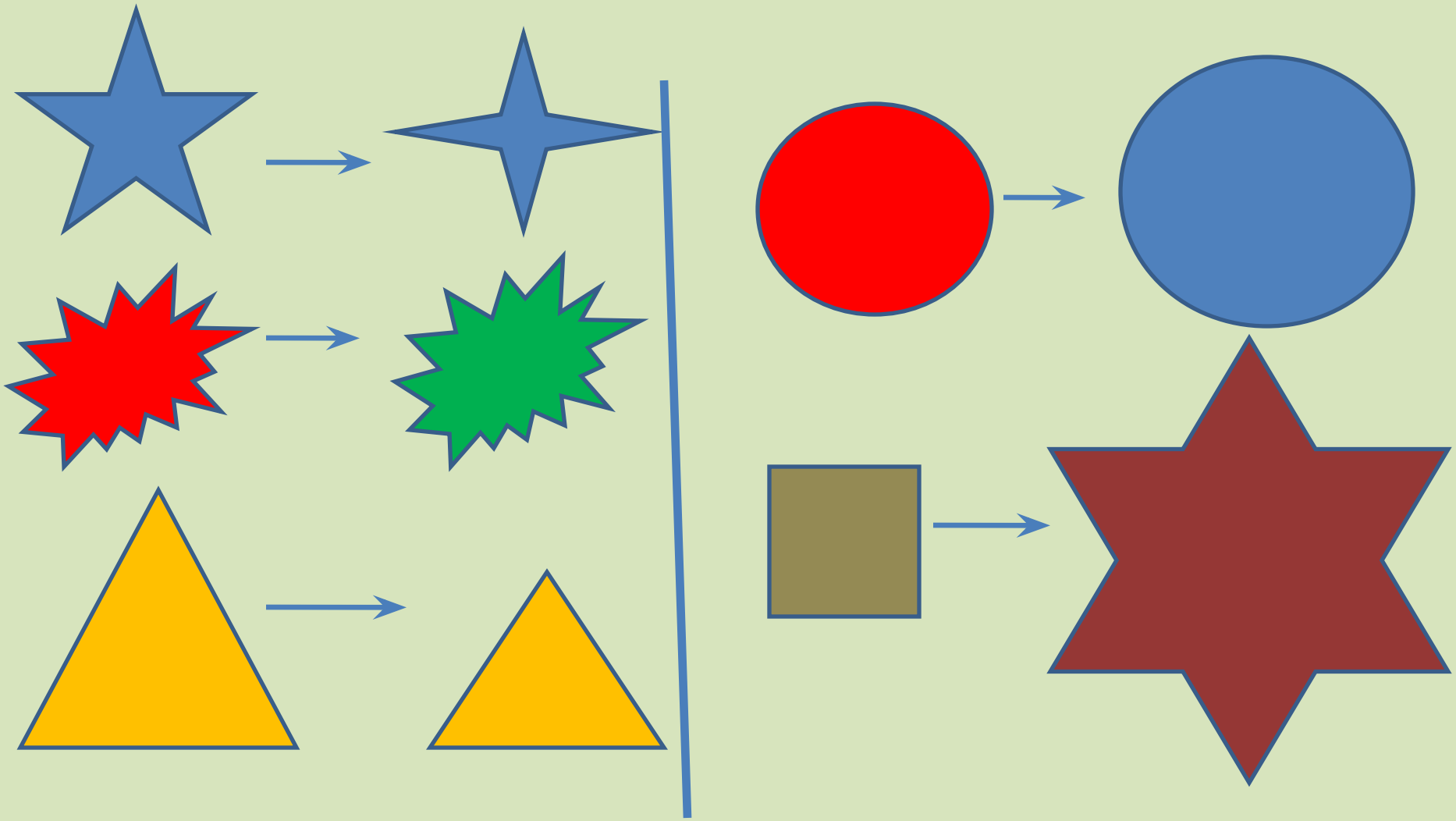

Цвет, форма, размер

Изменить форму

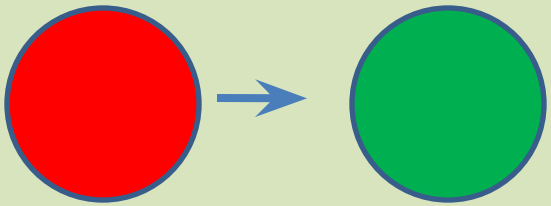

Изменить форму и размер

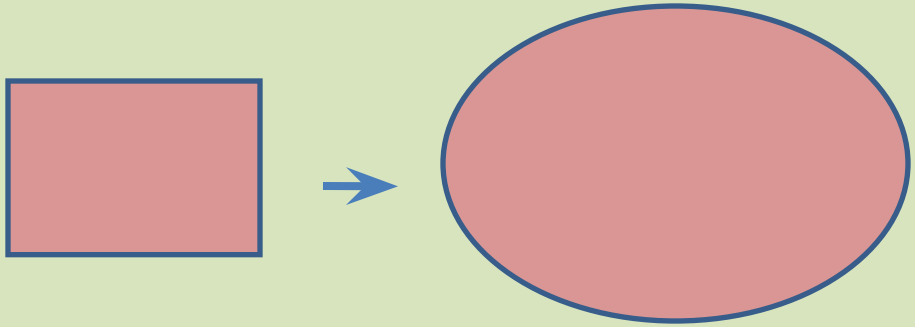

Изменить цвет и размер

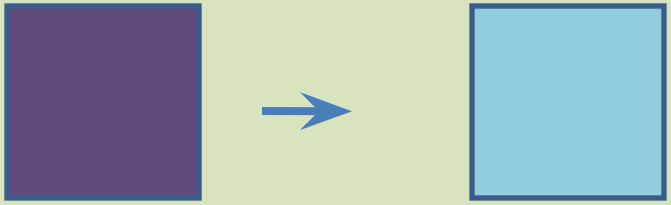

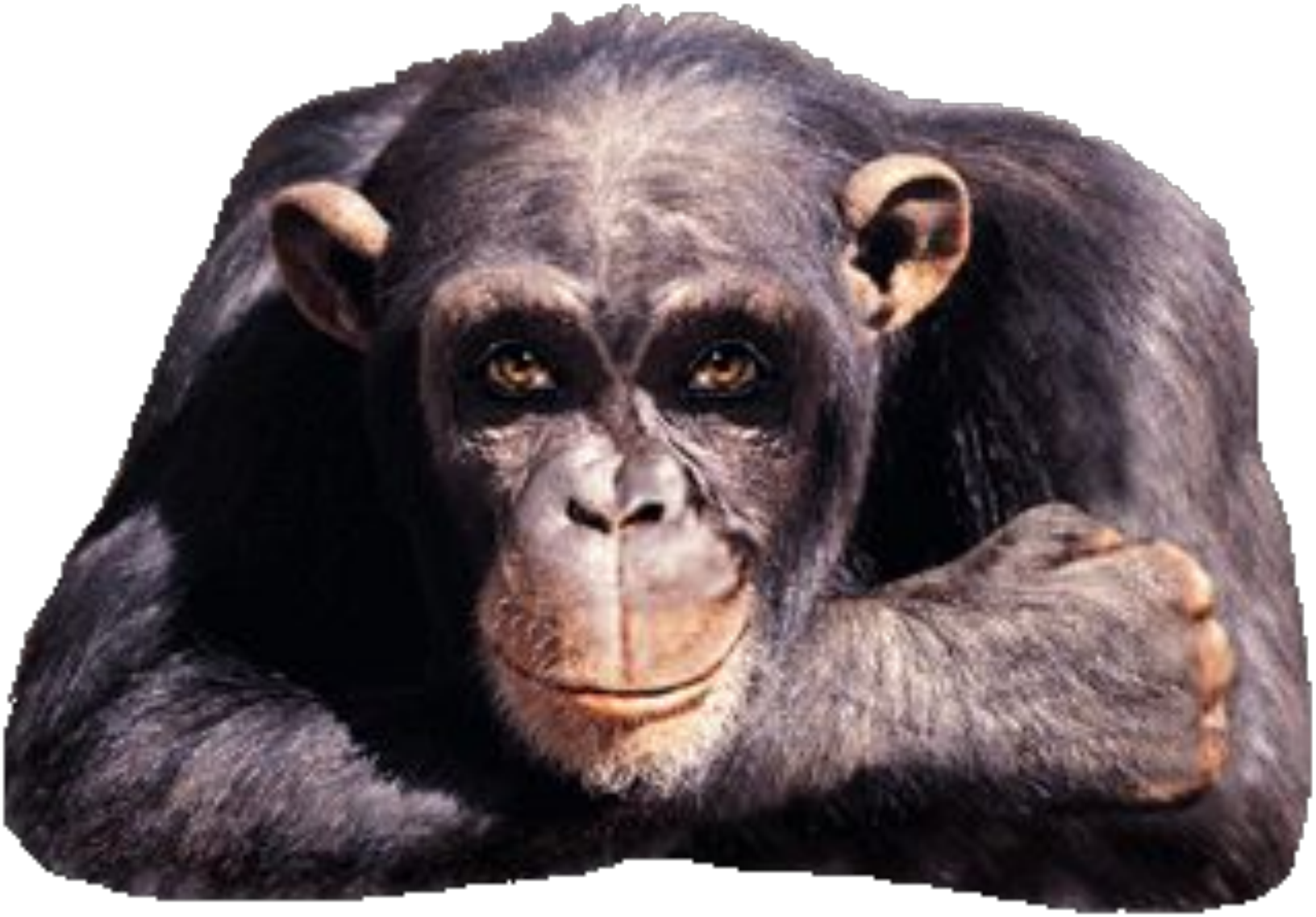

2+5 5-2

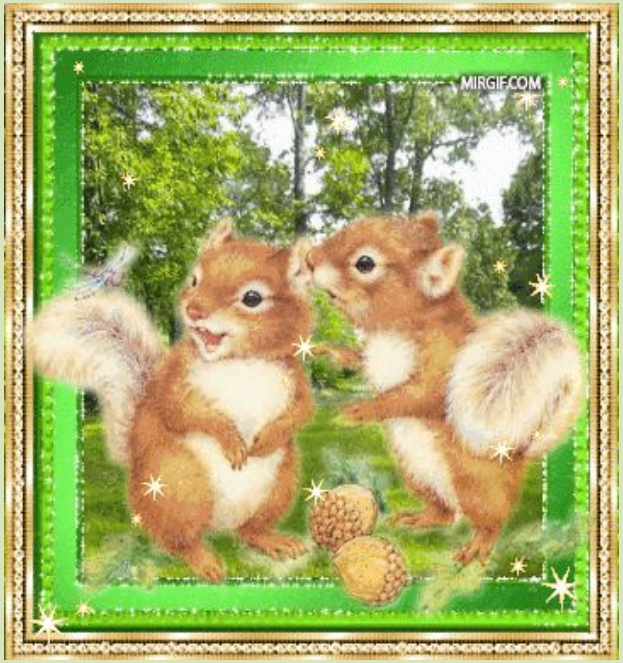

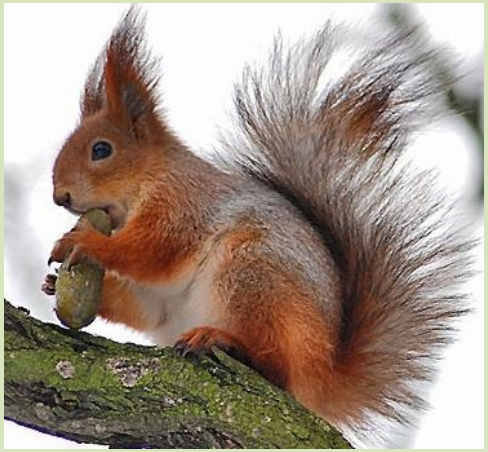

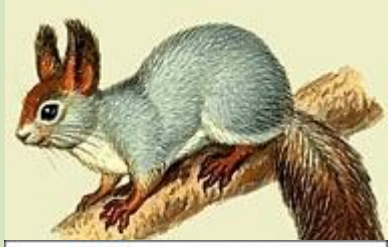

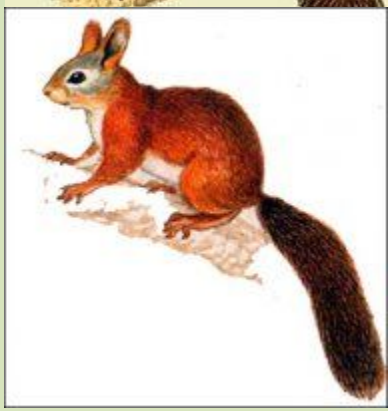

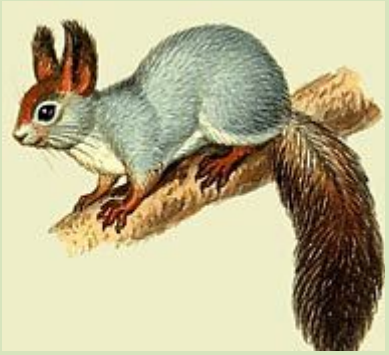

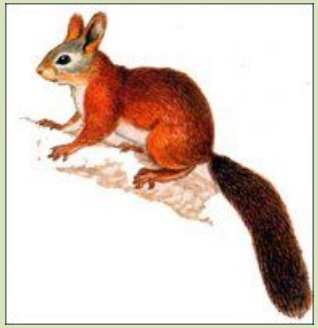

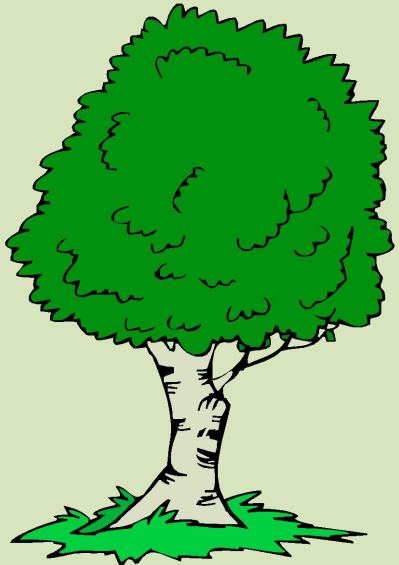

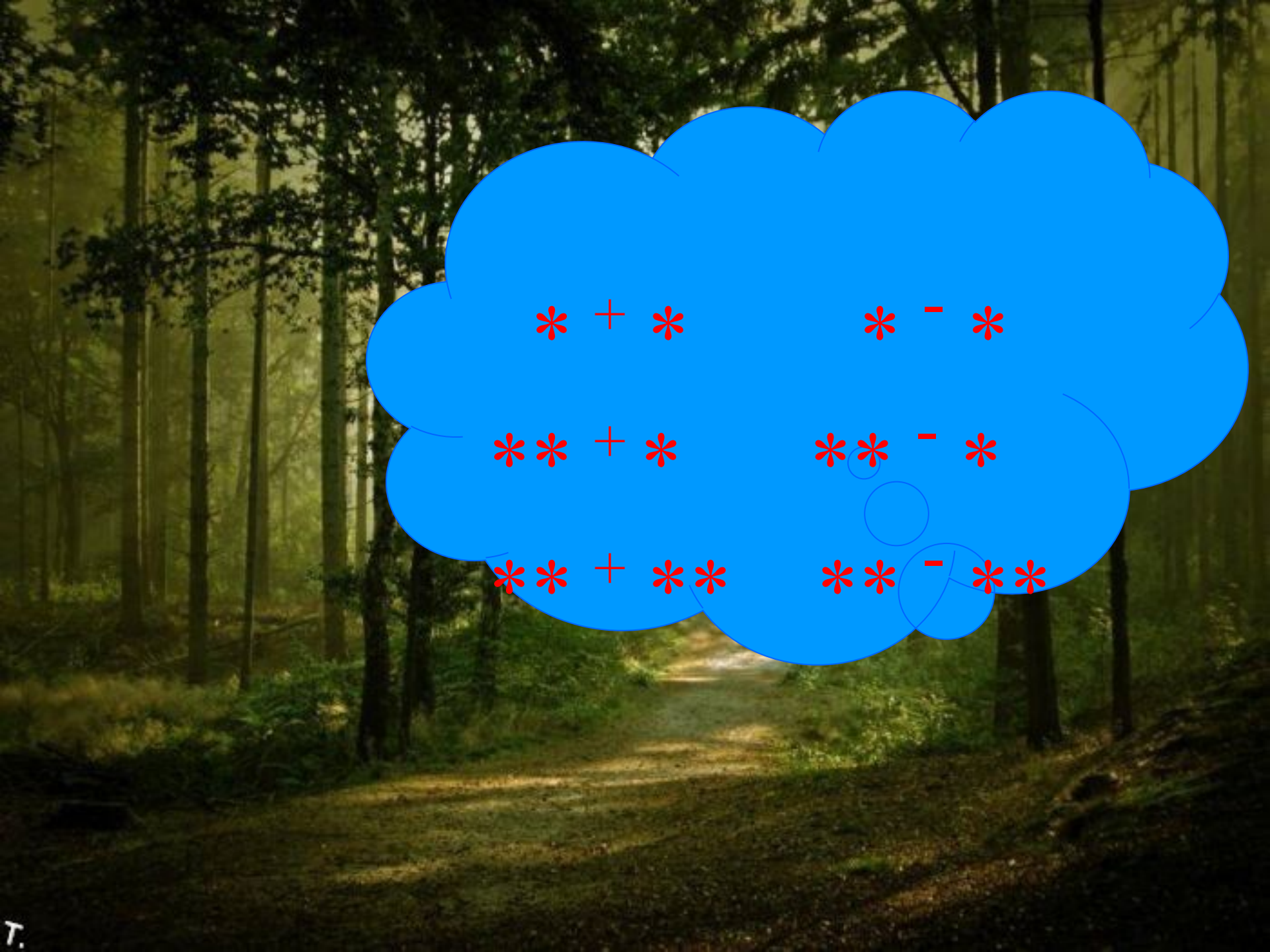