Урок математики во 2 классе по теме:
«Длина ломаной. Периметр»

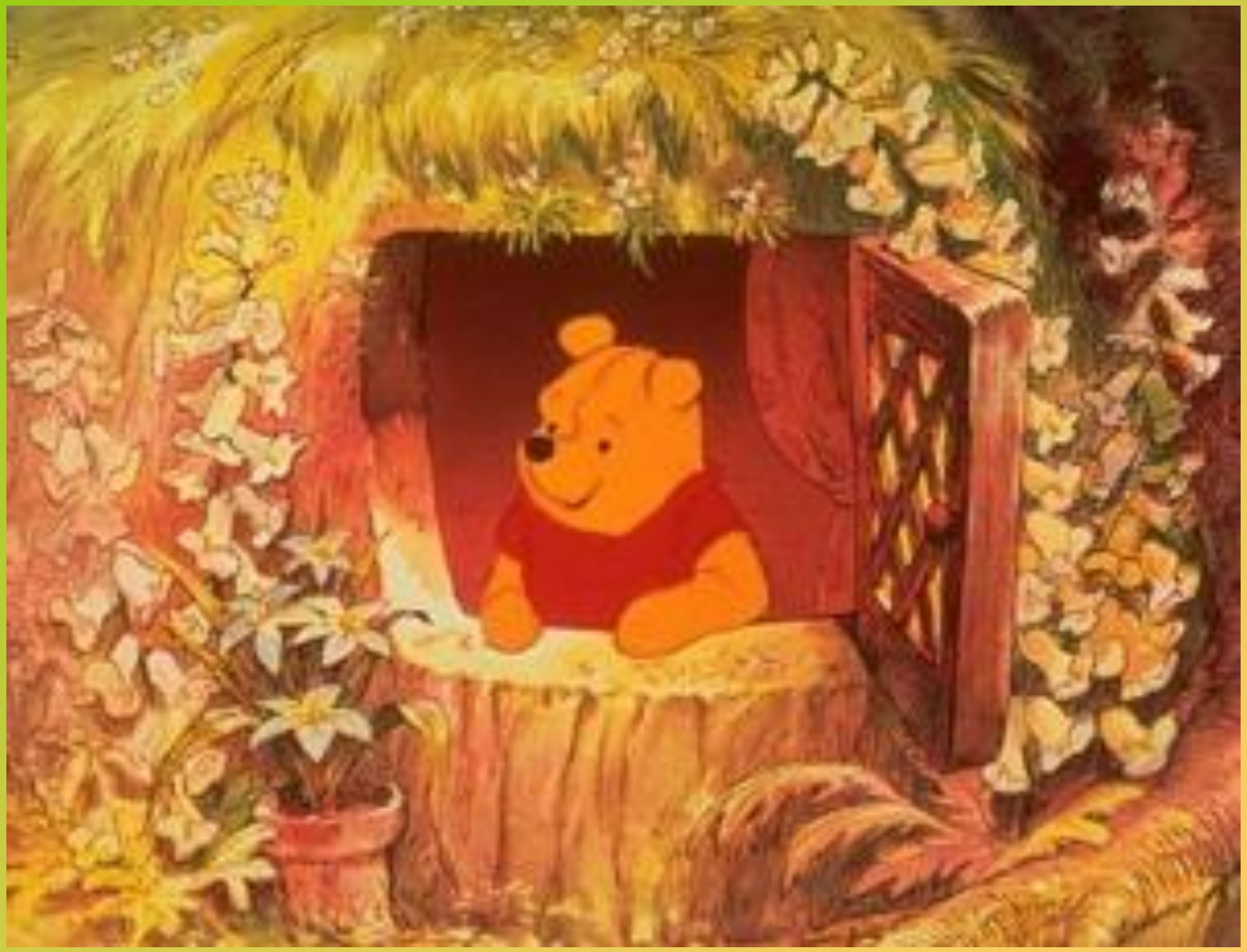

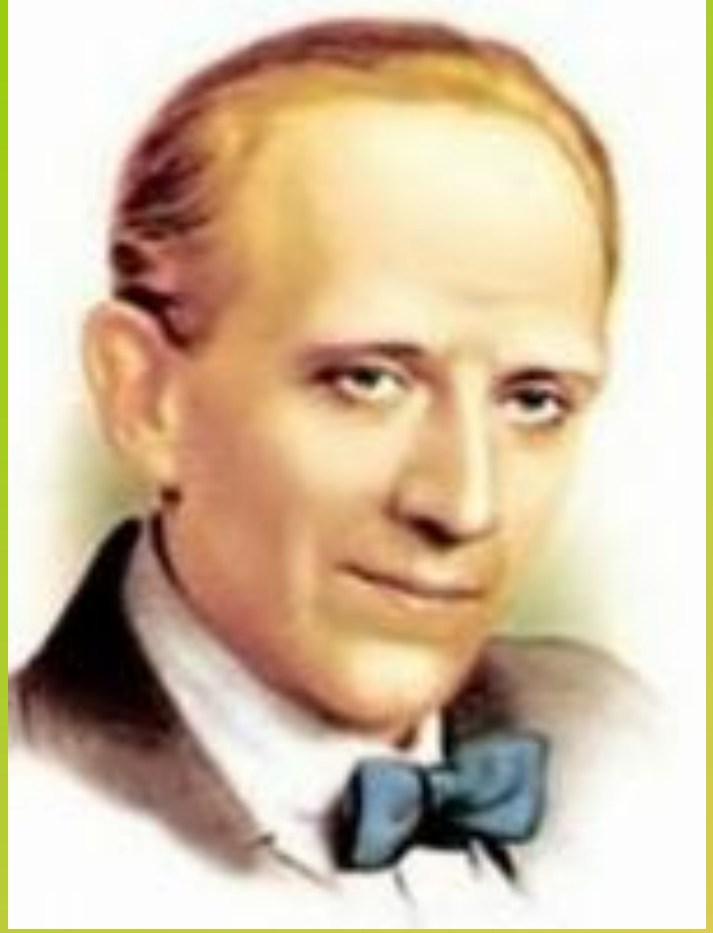

Алан Милн

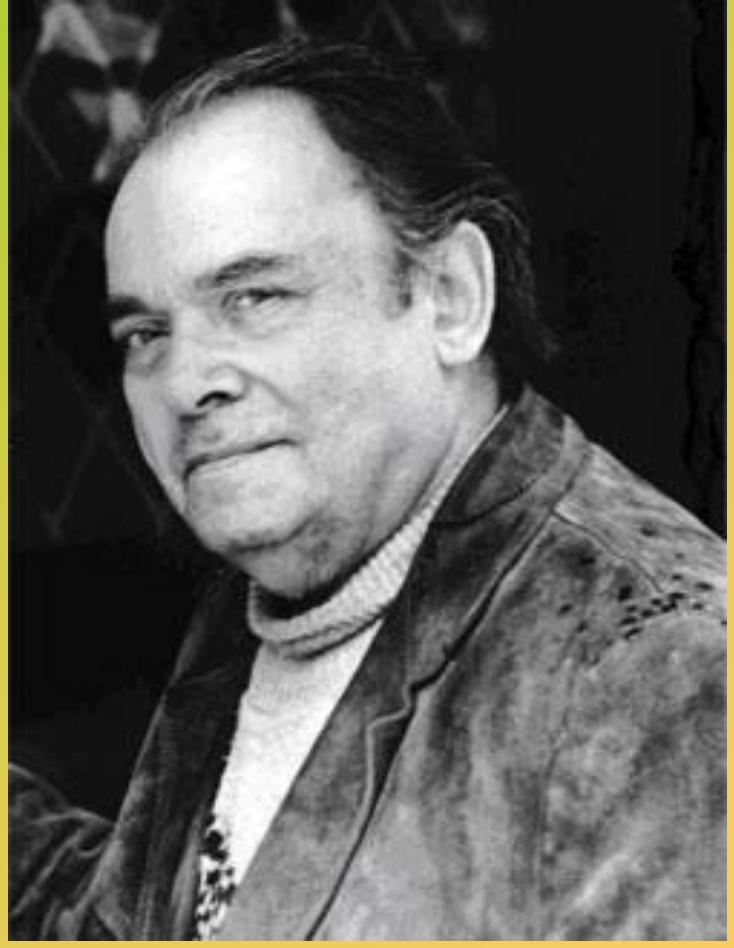

Борис Заходер

Устный счет «Игра в мяч»

71 60 50 38 6 23 83 71

81

73

44

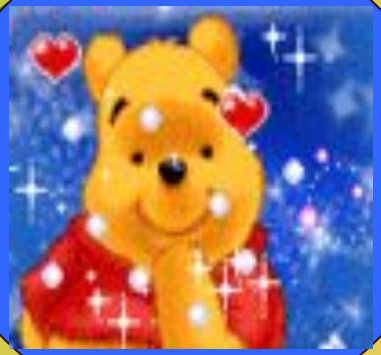

71

70

МОЛОДЦЫ!

16

23

Выполни программу действий
Считай без ошибок

48 —(+30)→ 78 —(+9)→ 87 —(-30)→ 57 —(-8)→ 49 —(+26)→ 75

МОЛОДЦЫ!

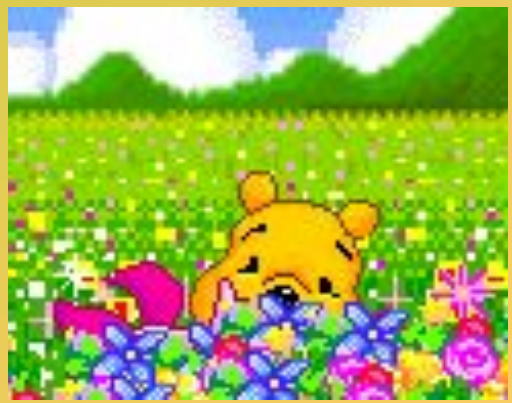

Игра «Четвёртый лишний»

Разделим фигуры на две группы

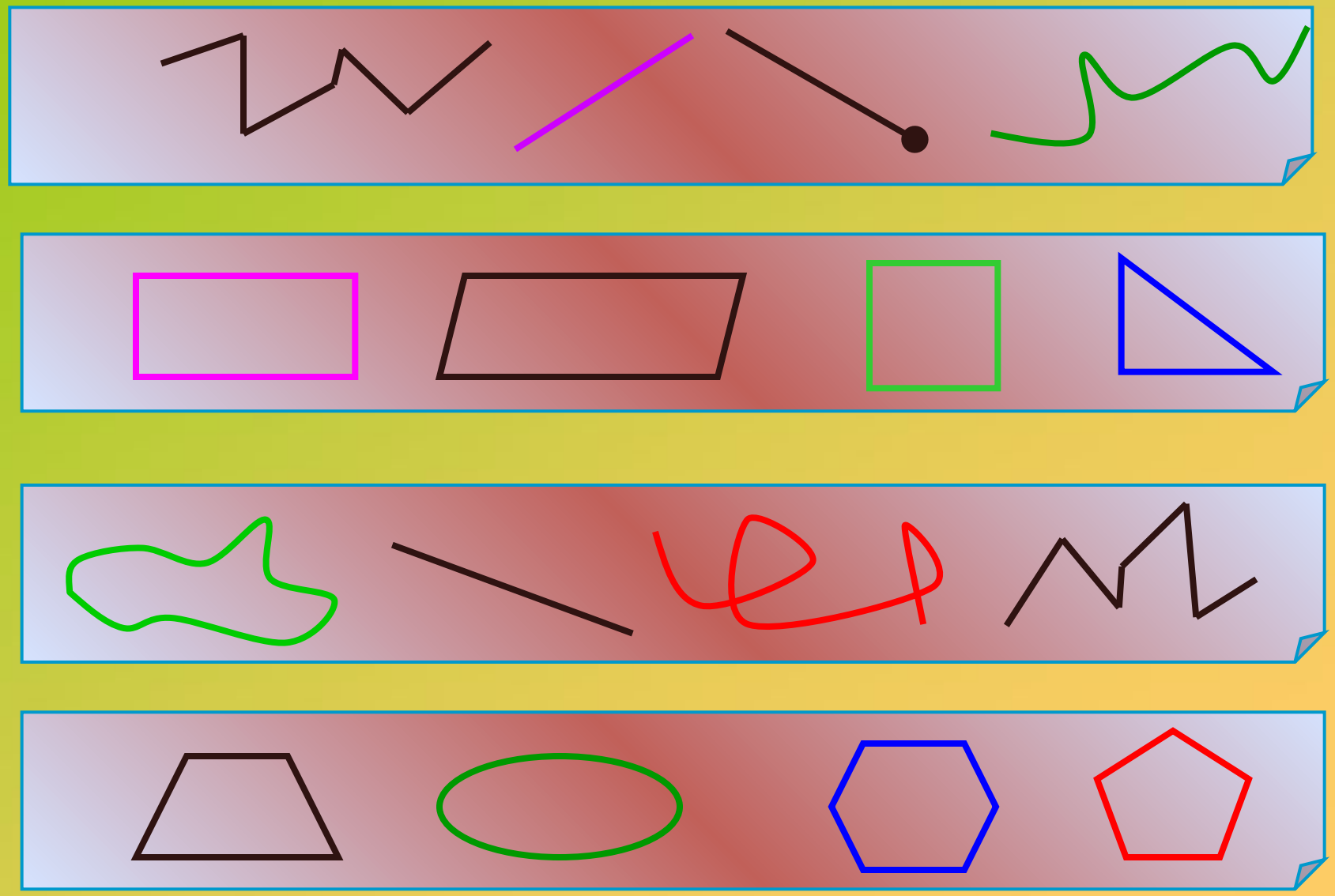

Линии

Молодцы!

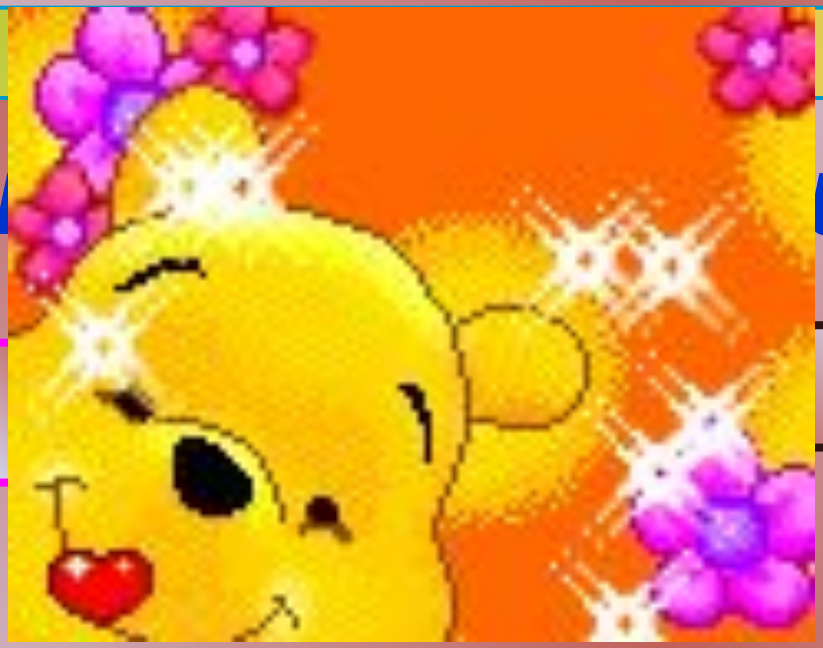

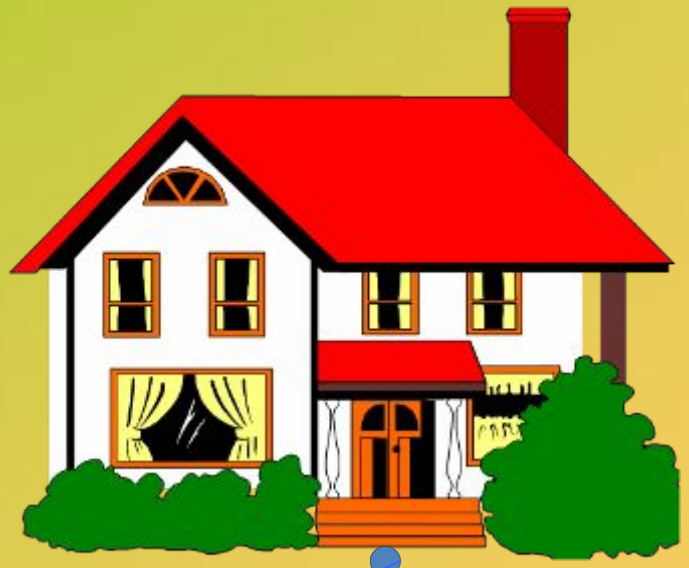

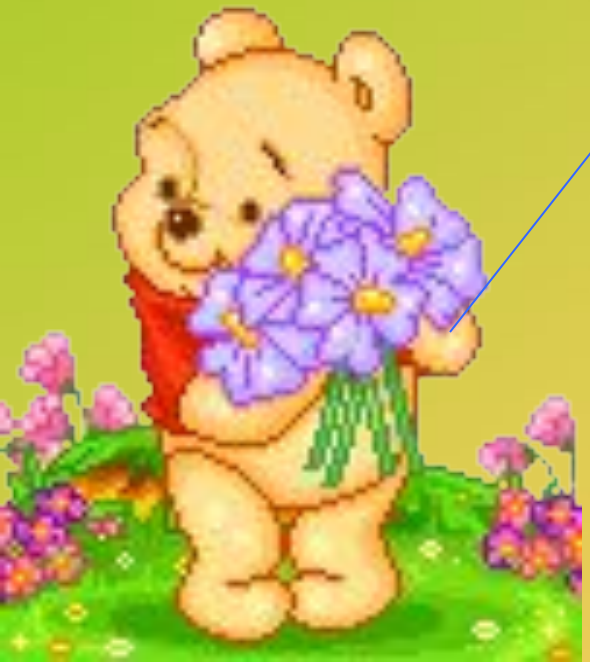

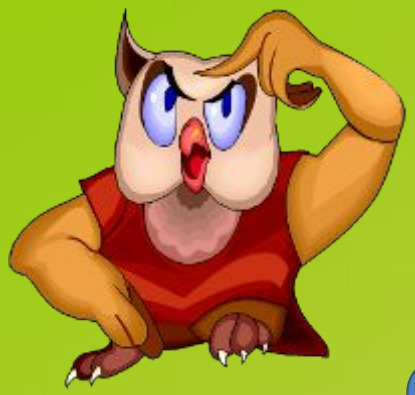

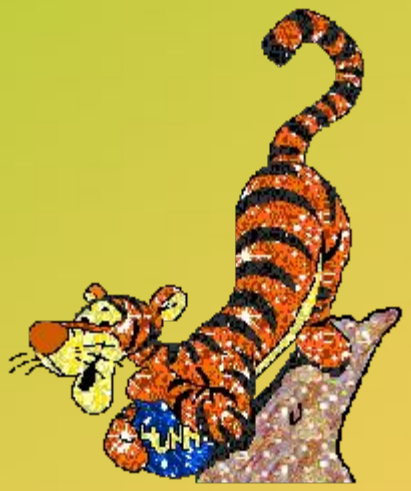

6м

5м

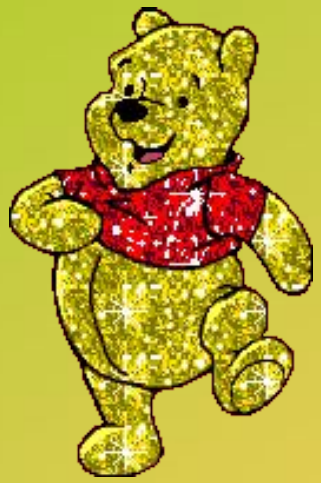

7м

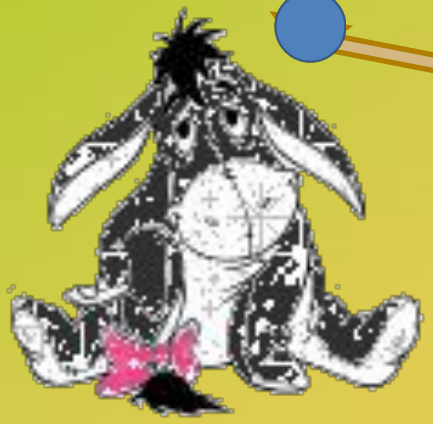

9м

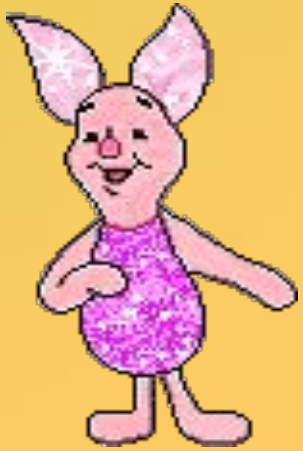

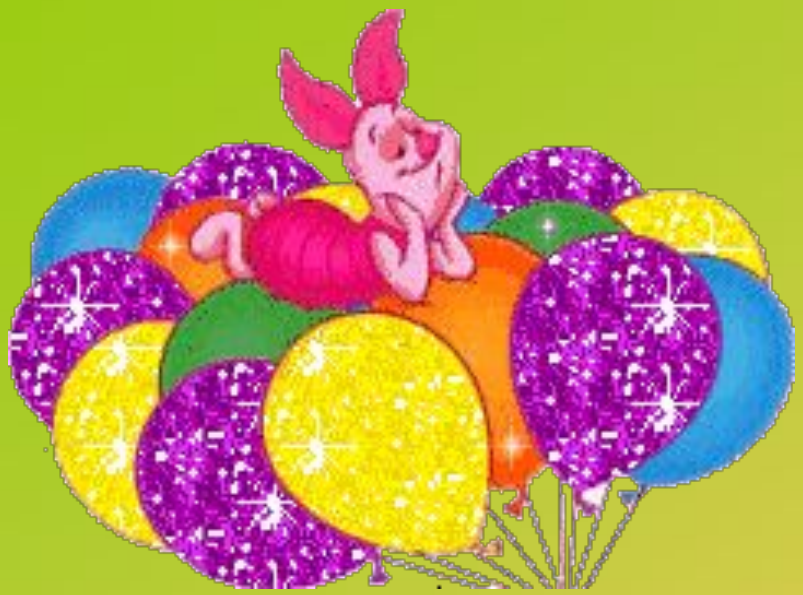

Молодцы!

6+7+9+5= 27(м)-Р

Что такое периметр многоугольника?

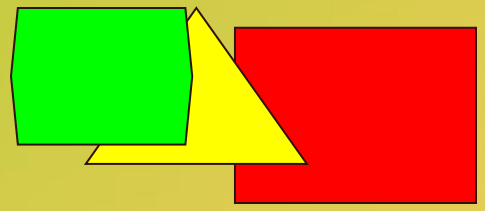

Сумма длин всех сторон многоугольника называется периметром.

Периметр многоугольника обозначается заглавной буквой Р латинского алфавита.

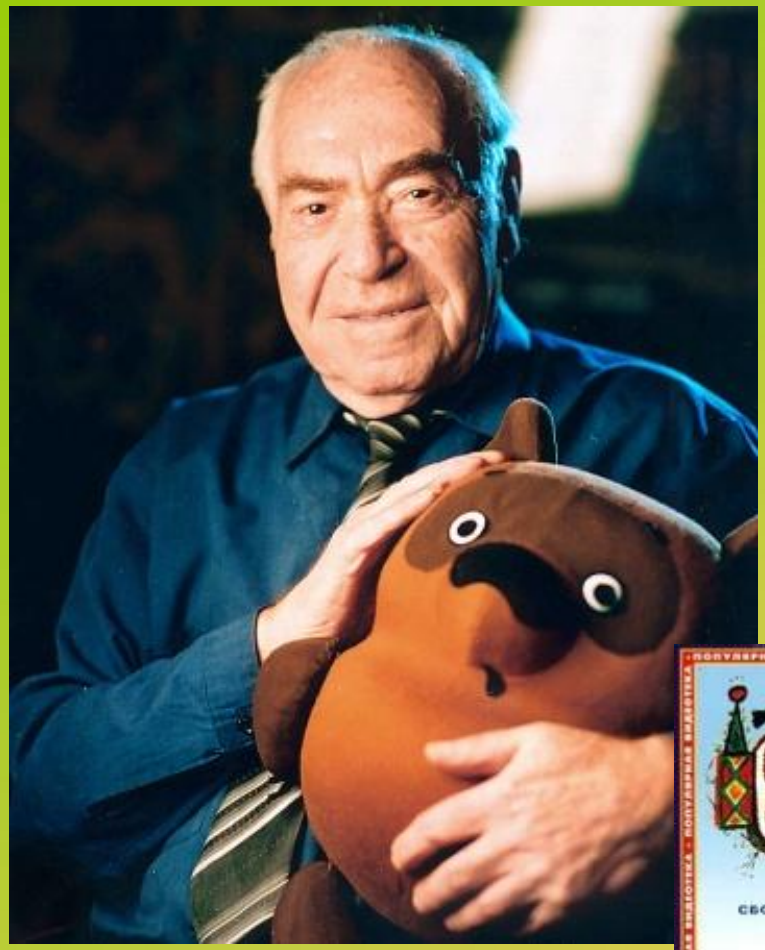

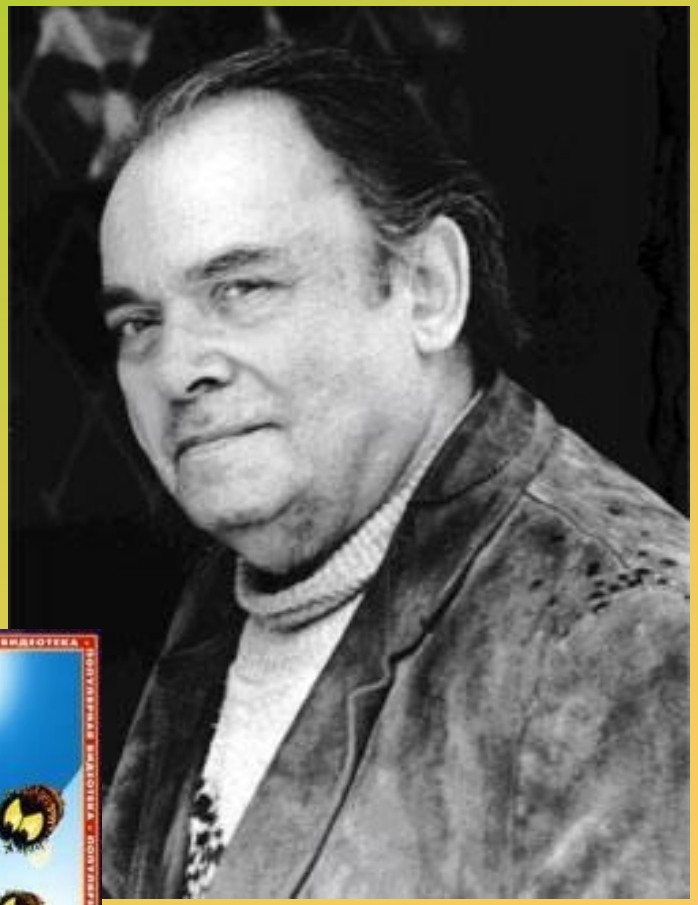

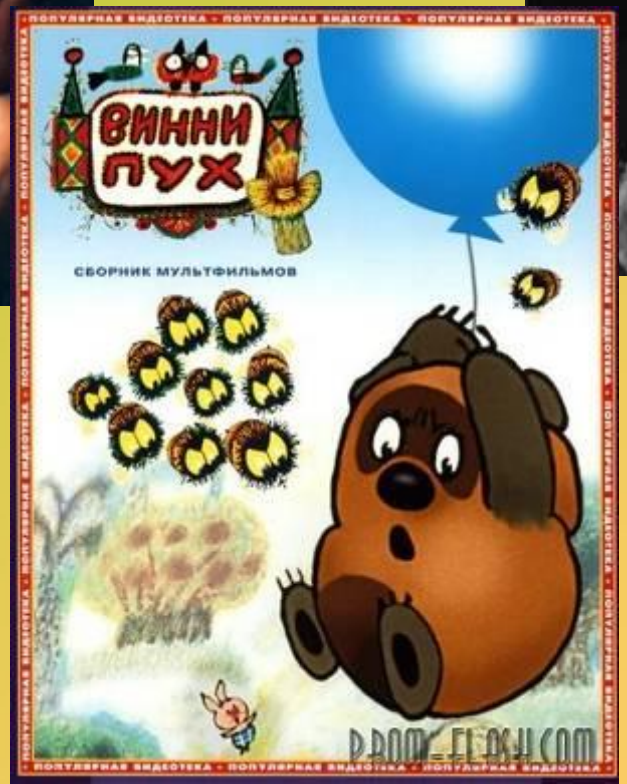

Ф. Хитрук

Б. Заходер

1.

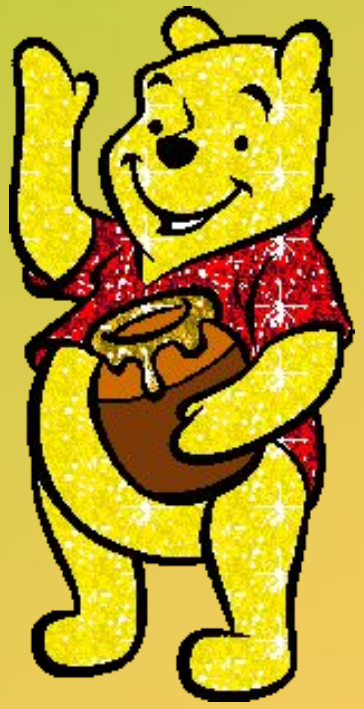

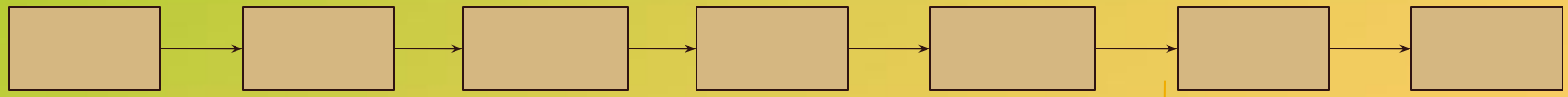

Вымой лапы.
2. *Открой кран*
3. *Сядь за стол*
4. *Закрой кран*
5. *Вытри лапы полотенцем.*
6. *Съешь мёд.*
7. *Возьми ложку*

УЗЕЛОК НА ПАМЯТЬ

- ***Как найти длину ломаной?***

Измерить длины звеньев

и результаты сложить.

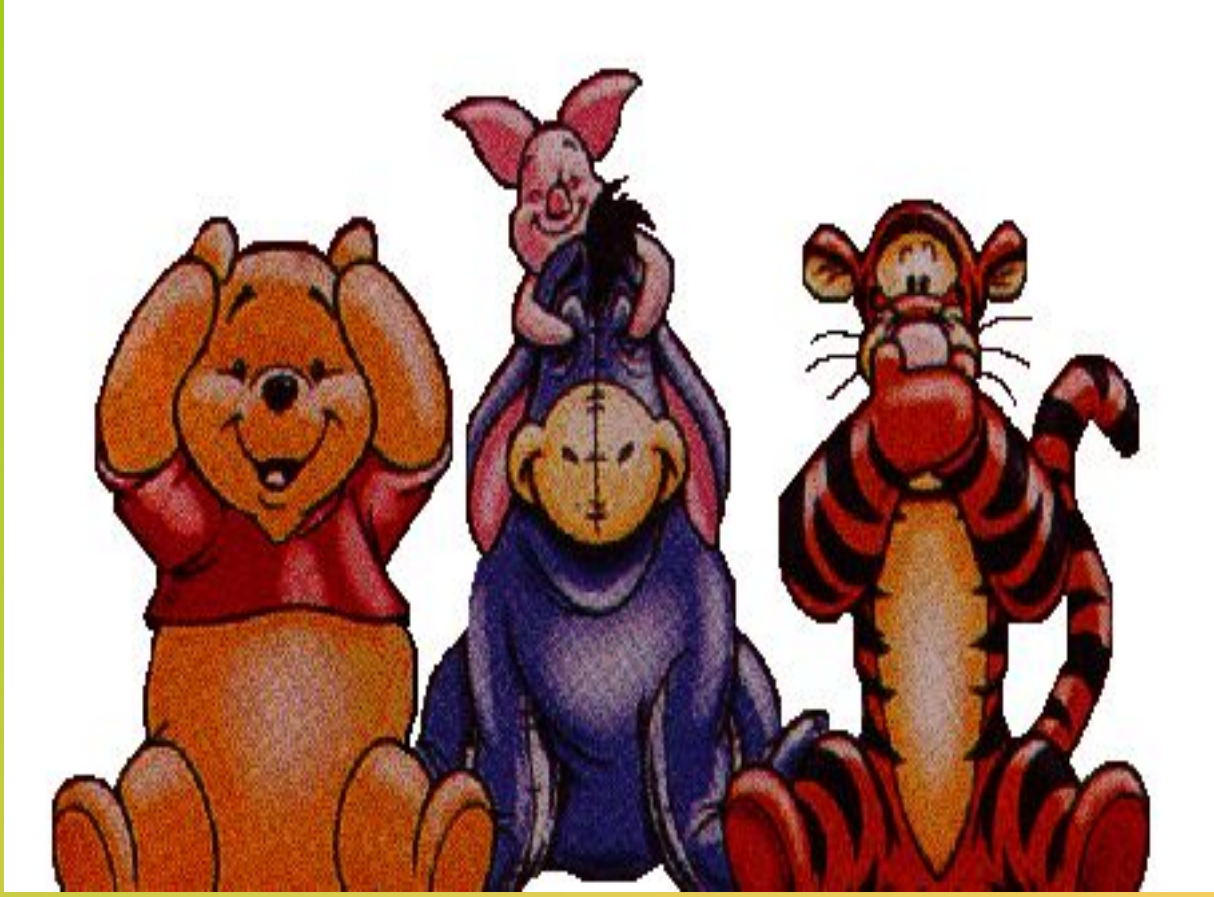

- ***Что такое периметр?***

Сумма длин всех сторон многоугольника.

Молодцы, ребята!

Спасибо за урок!