Урок - сказка

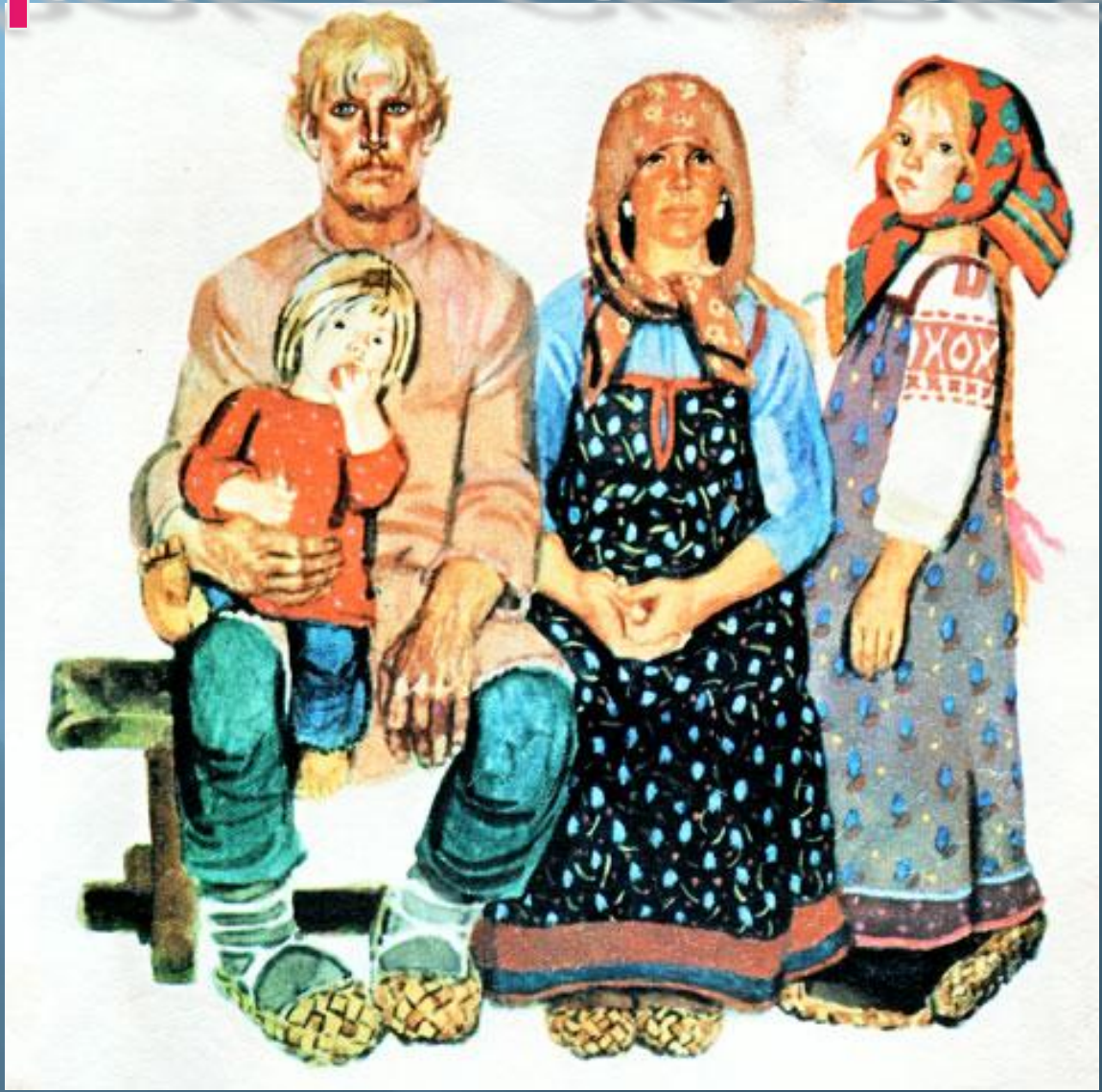

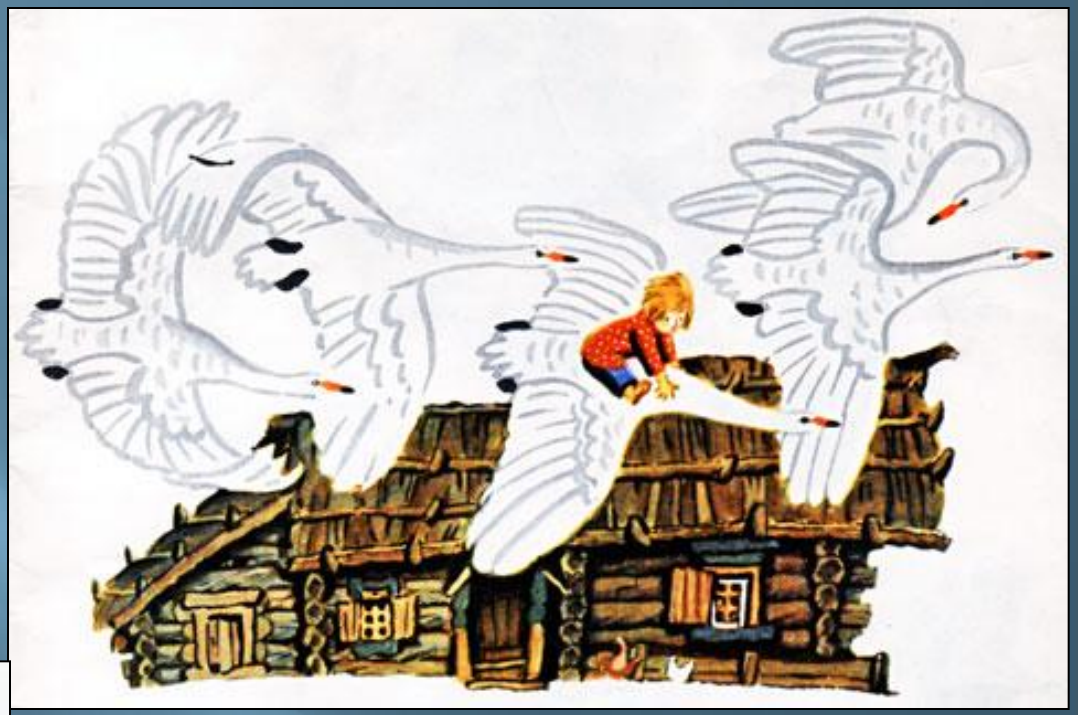

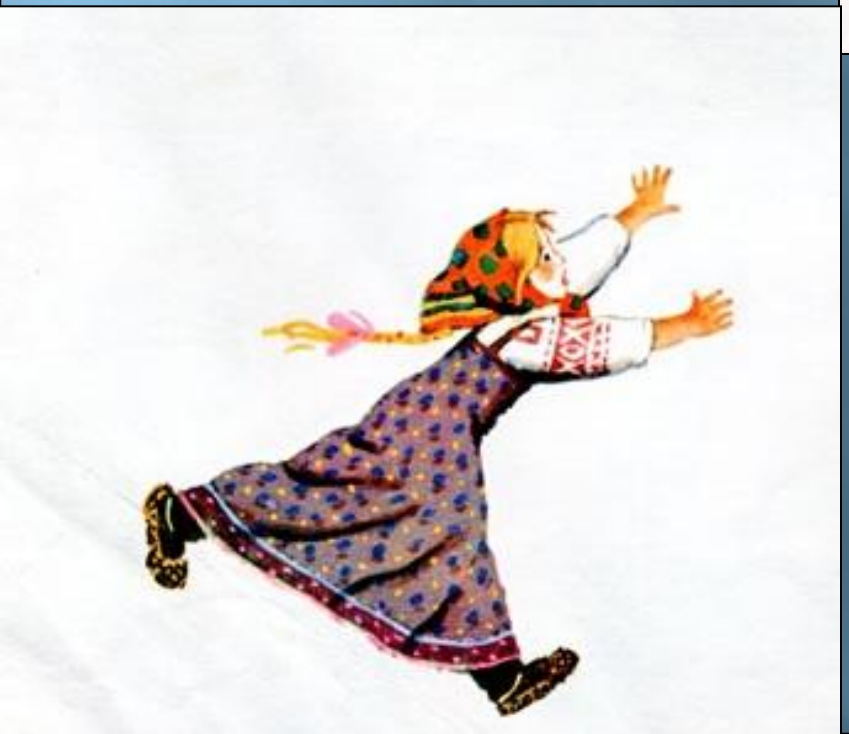

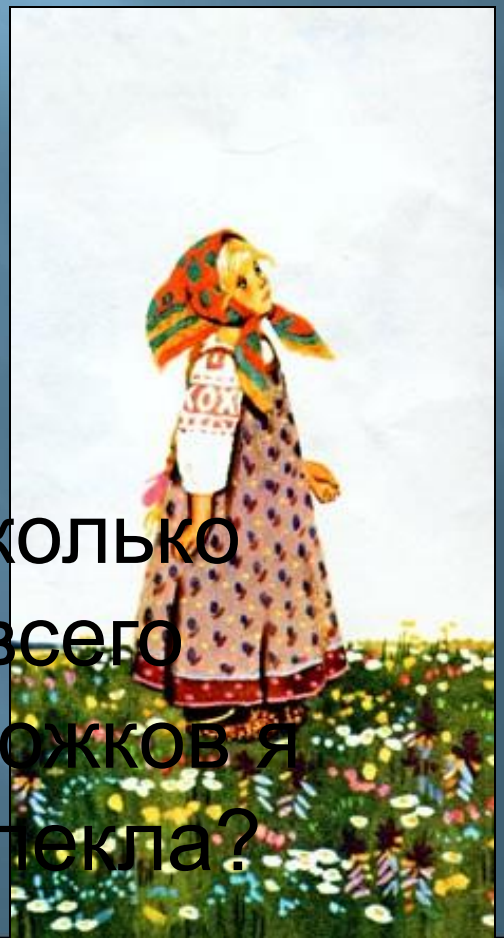

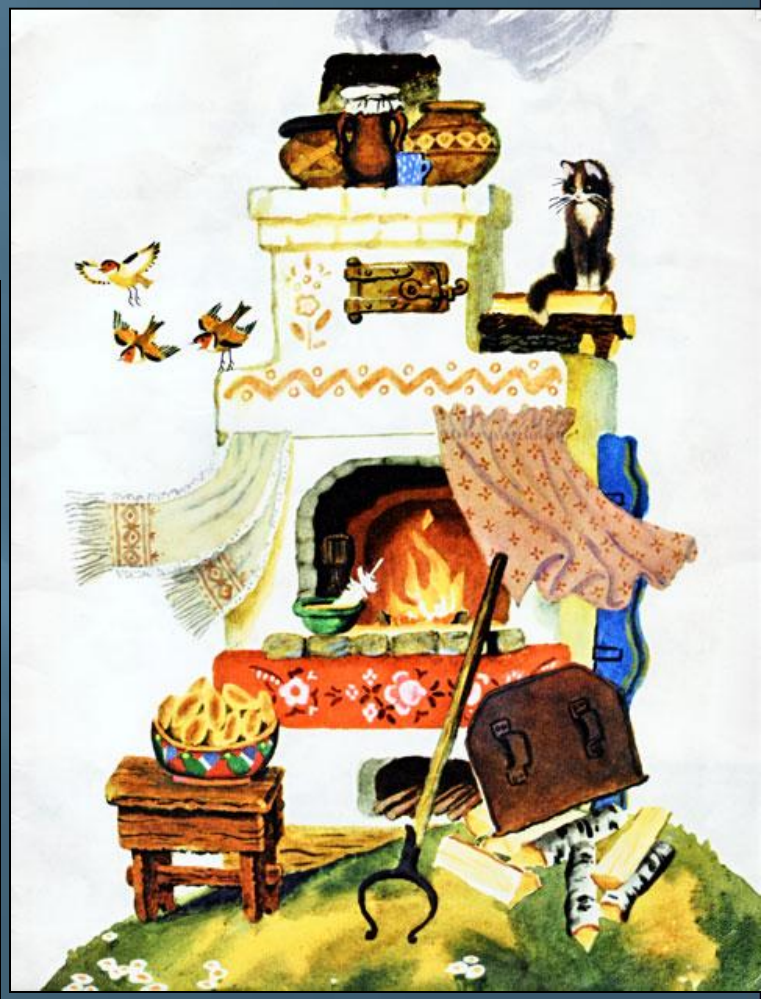

Испекла я 6 ржаных пирожков, а пшеничных в 3 раза больше? Сколько пшеничных пирожков я испекла?

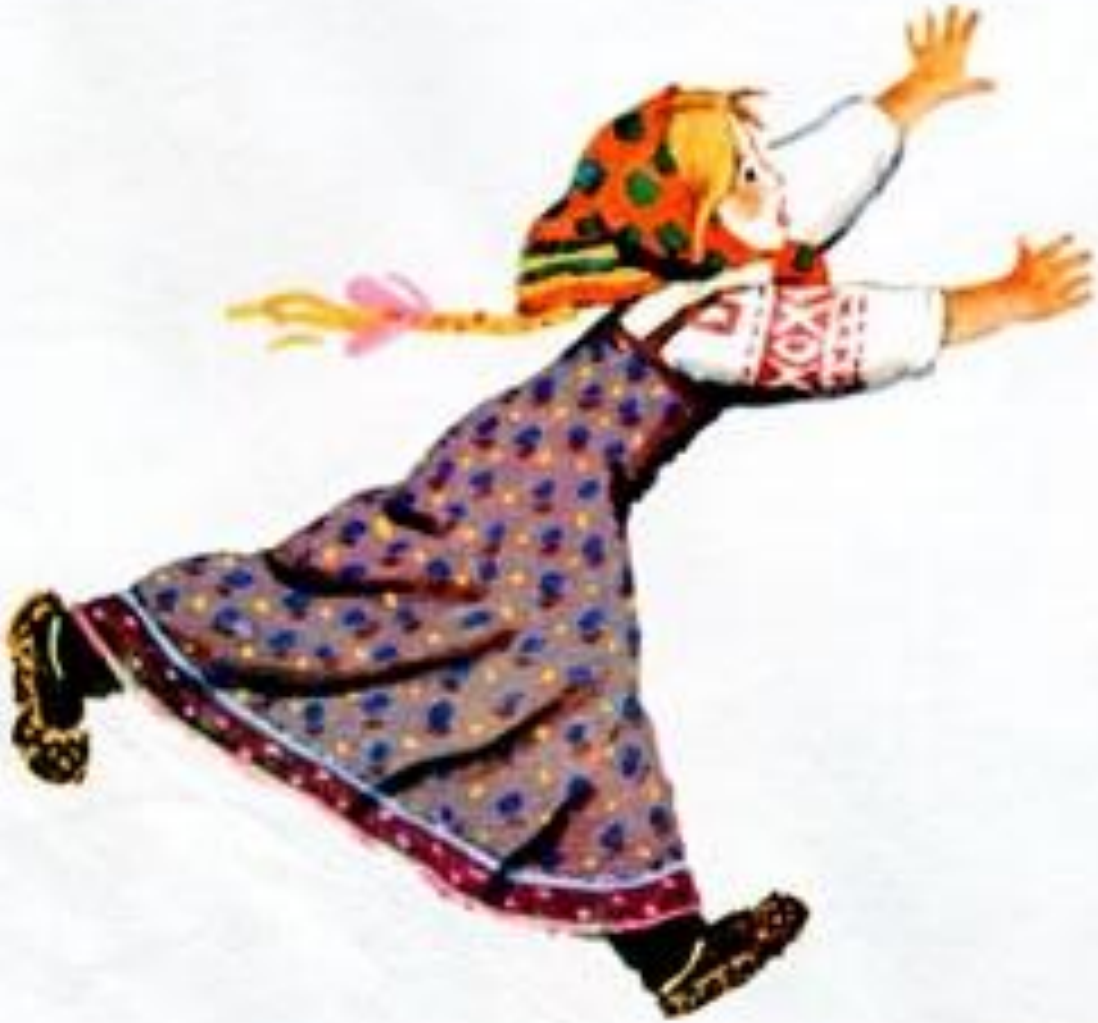

Сколько всего пирожков я испекла?

24:4=

13x0=

40:10=

9x4=

27:9=

30:3=

4x6=

15:5=

32:4=

9x1=

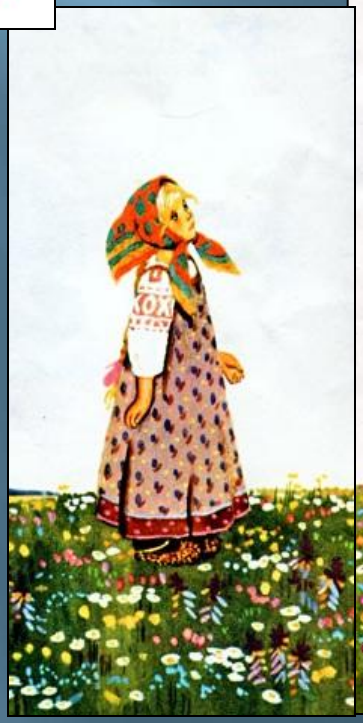

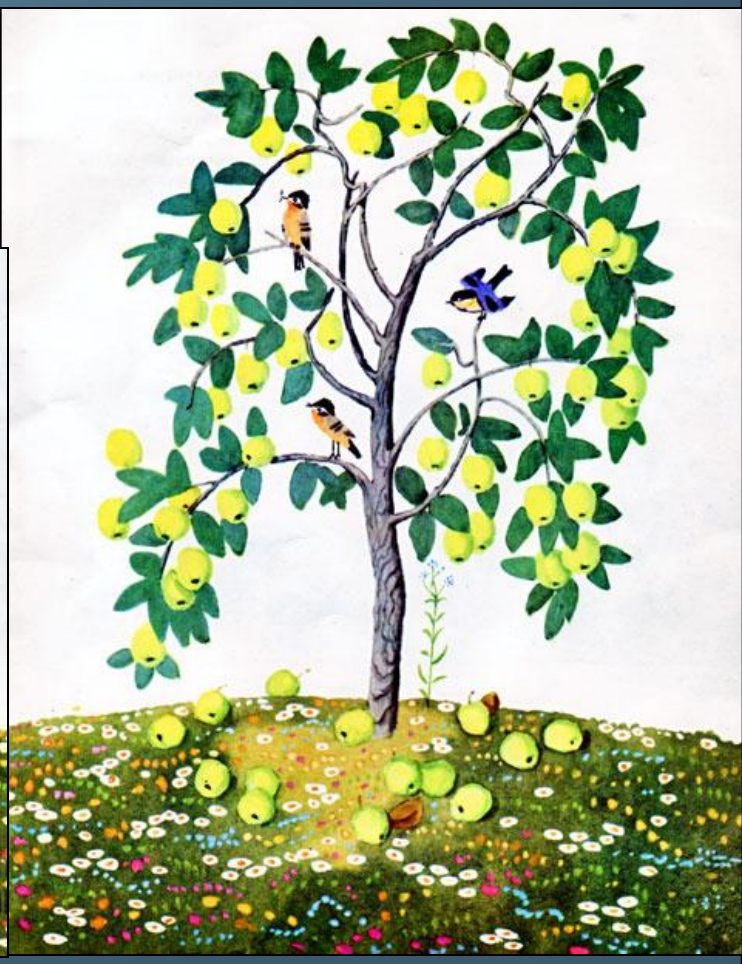

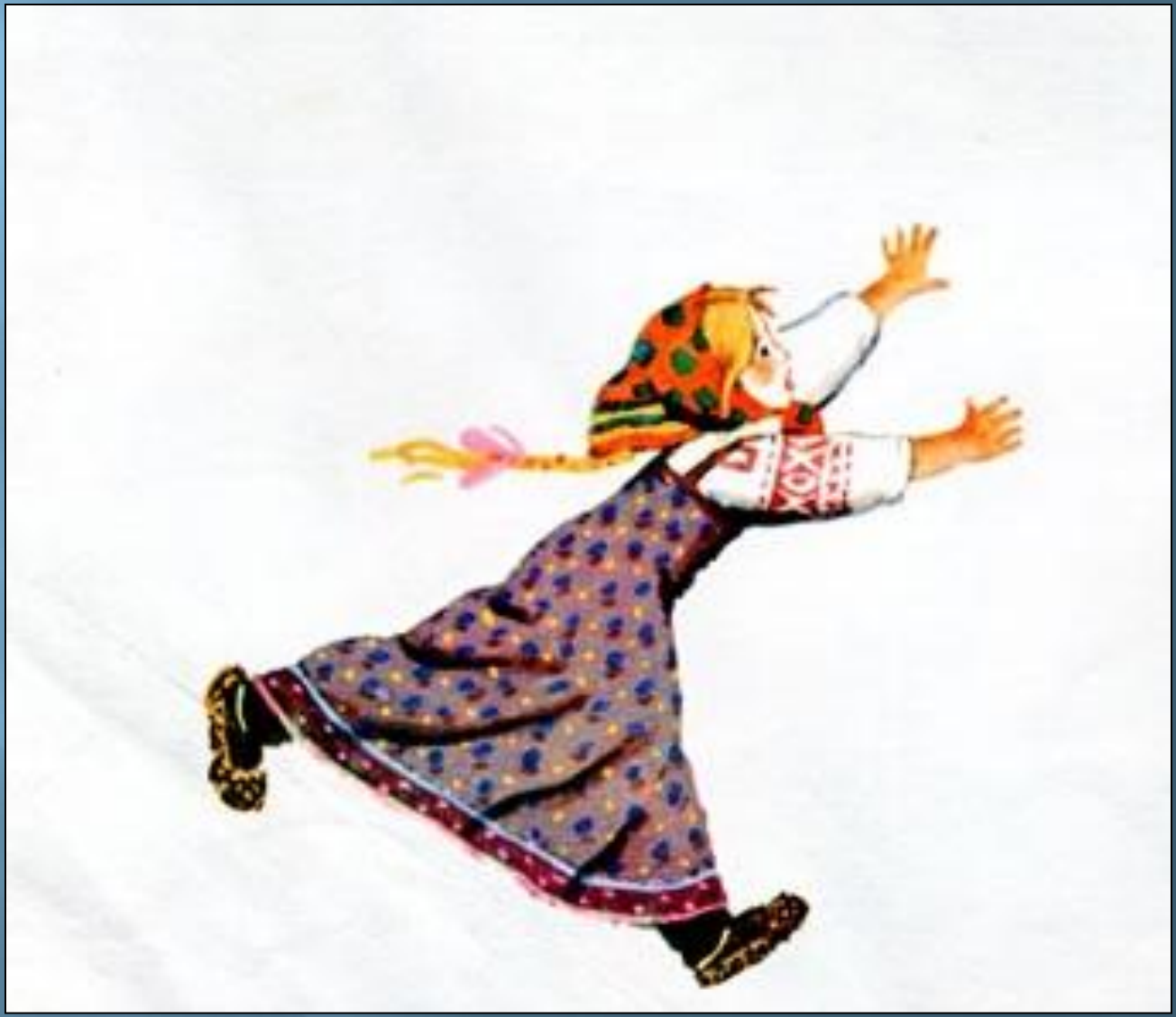

Дети 3А класса в столовой за завтраком выпили 8 стаканов молока, а киселя на 12 стаканов больше. Сколько всего стаканов молока и киселя выпили дети?

Выберите правильное решение

(8 + 12) - 8=

(8 + 12) + 8=

(12– 8) + 8=

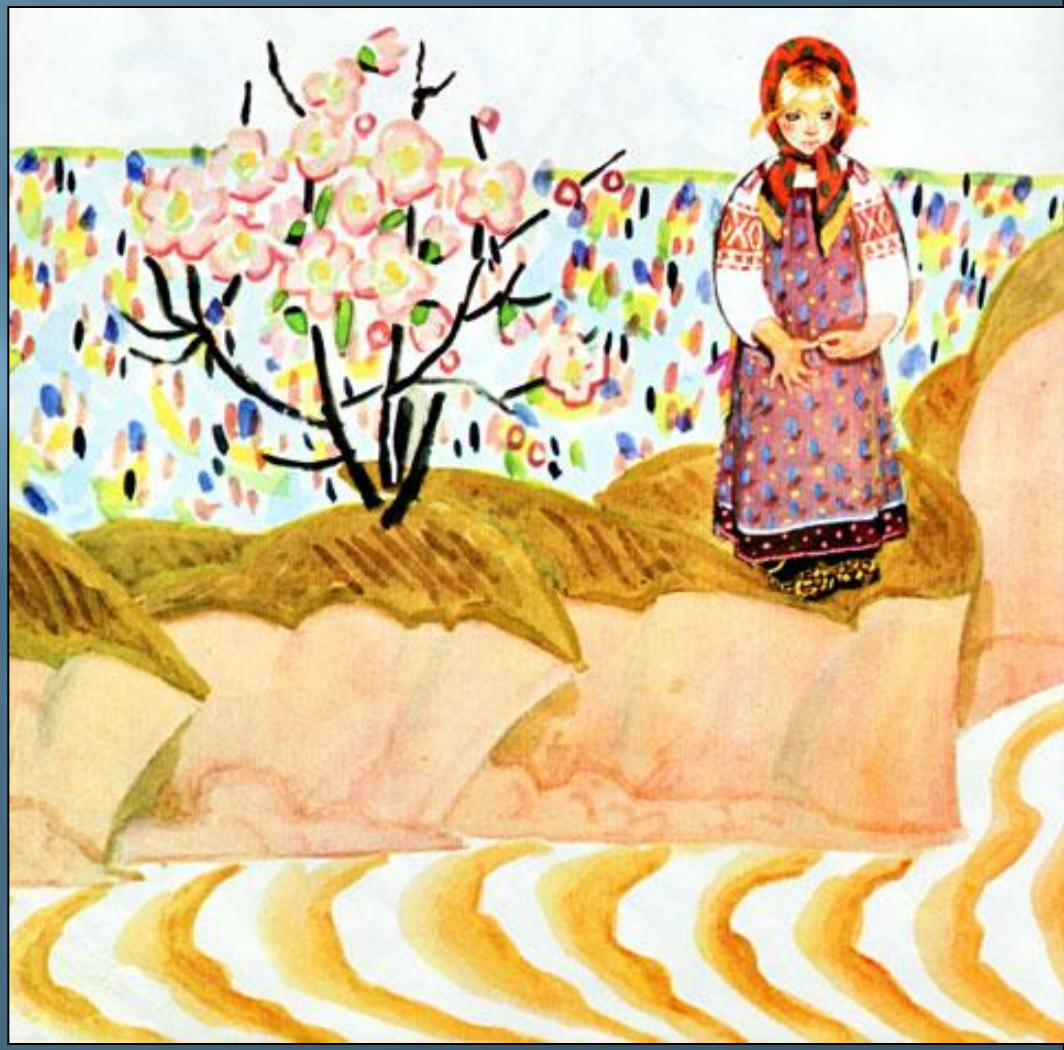

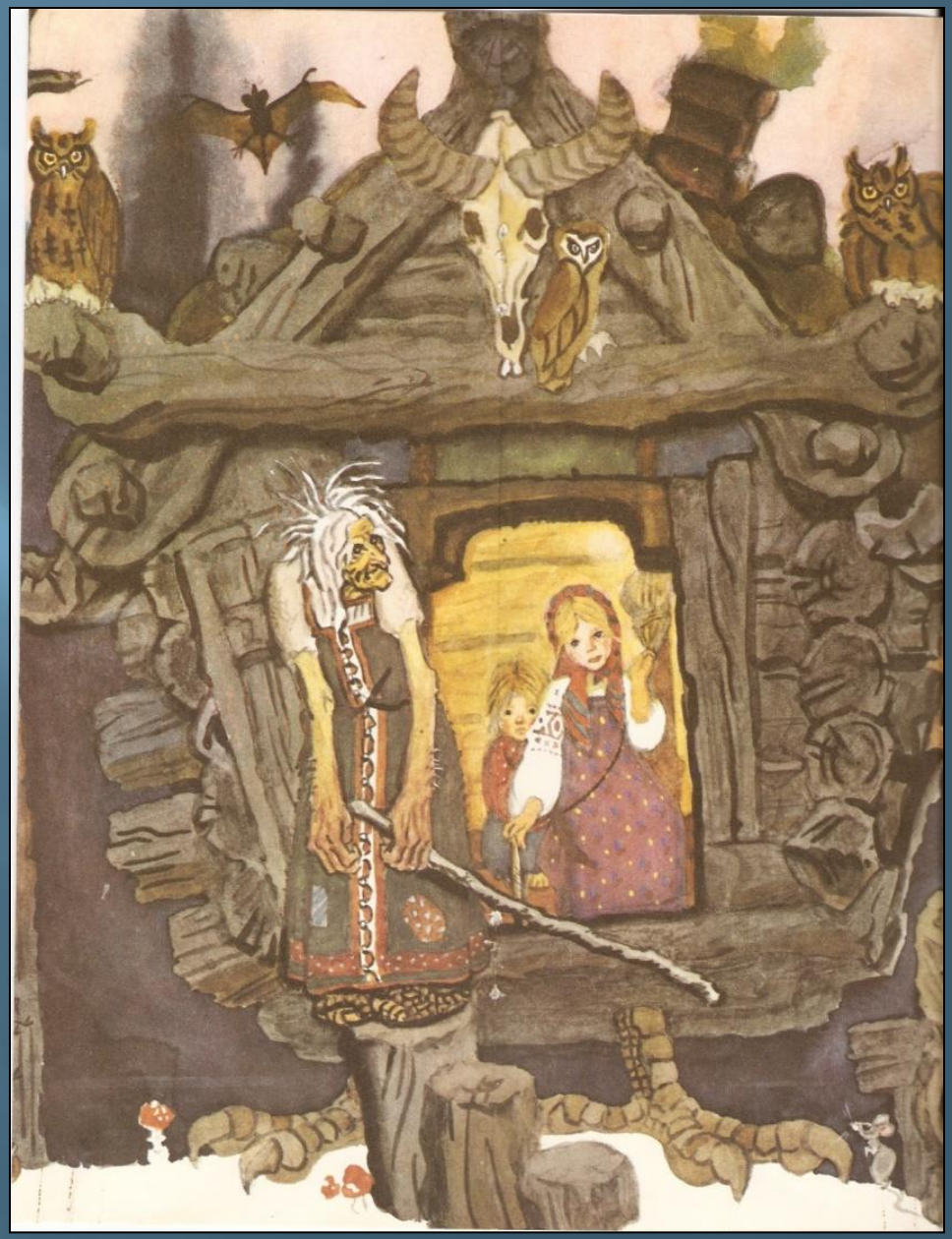

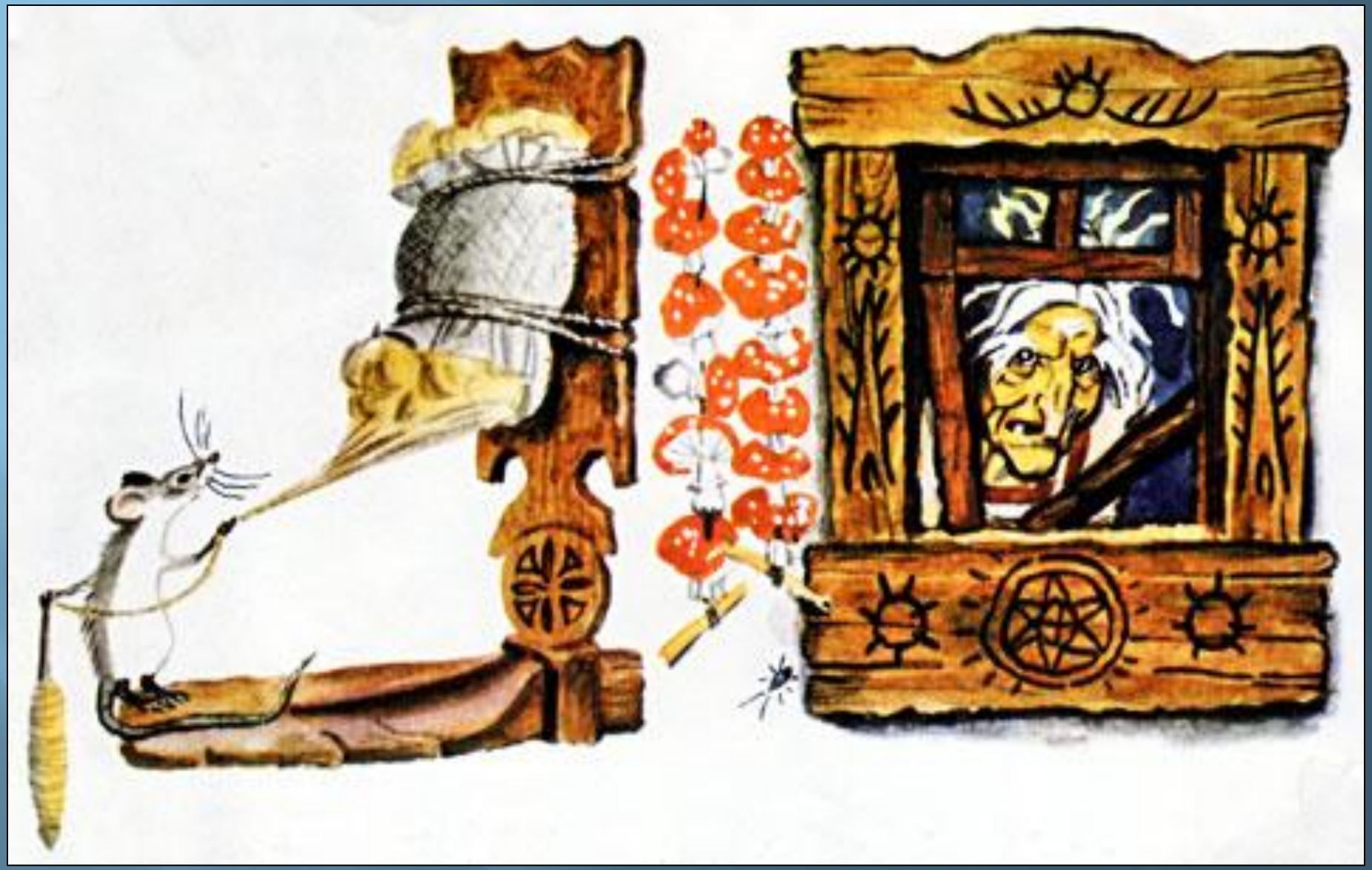

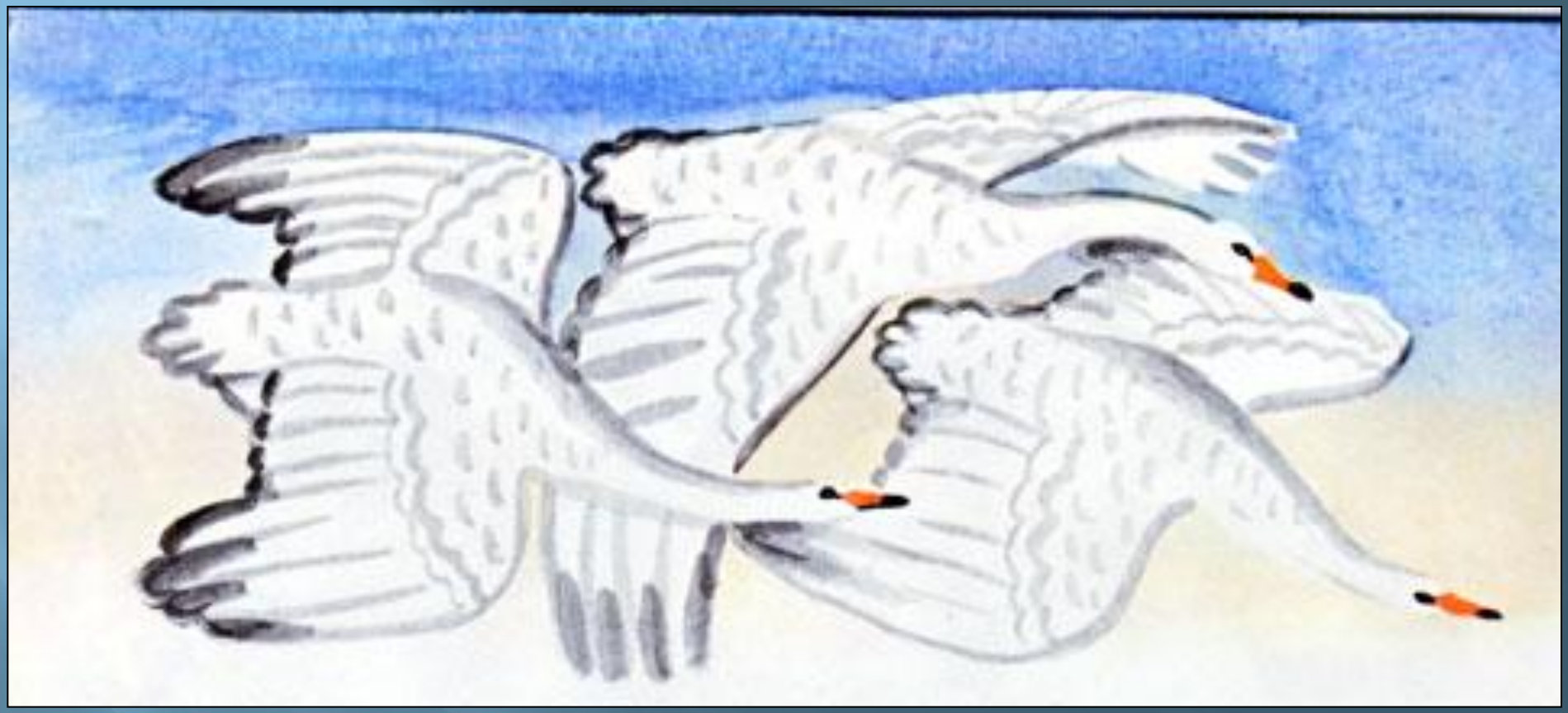

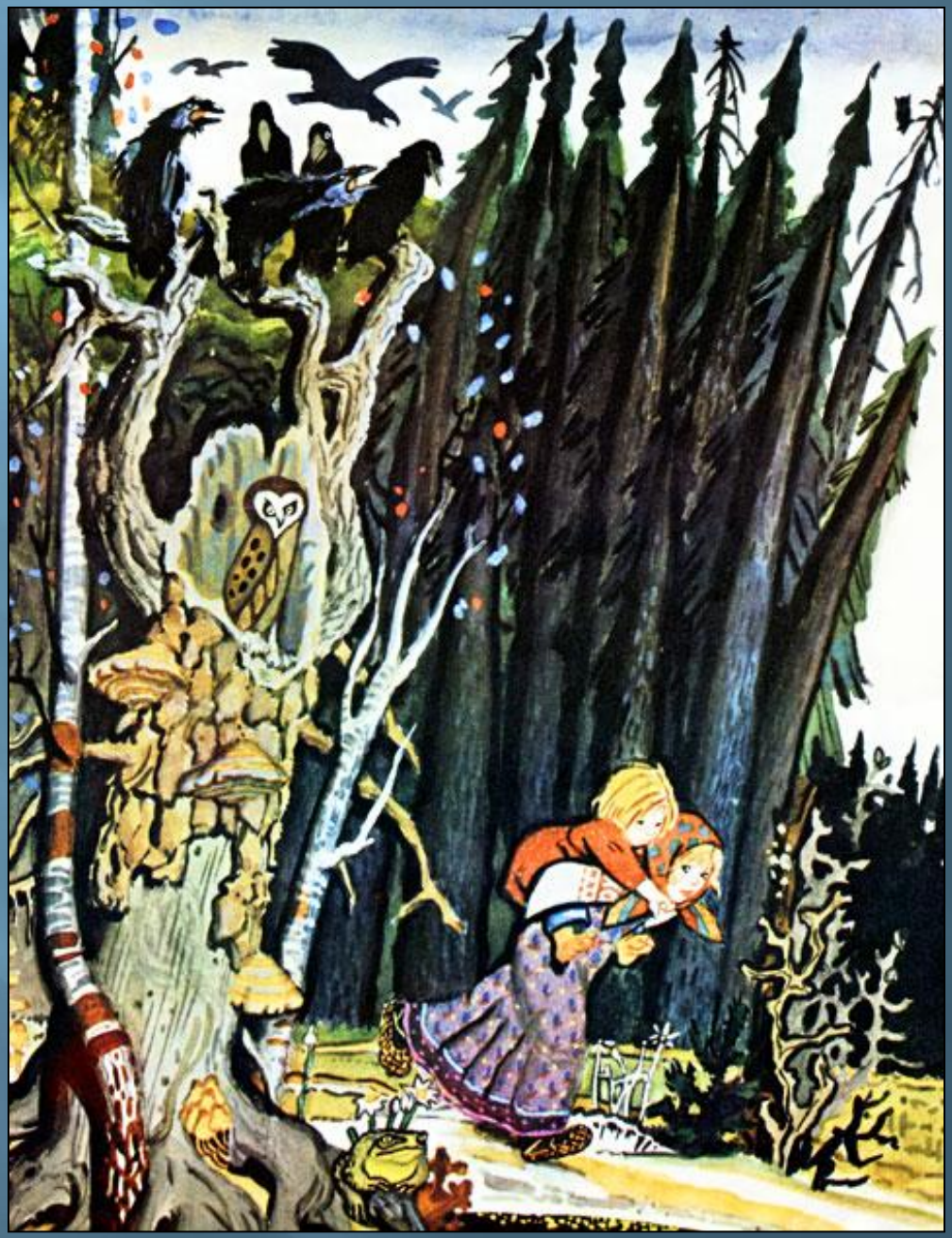

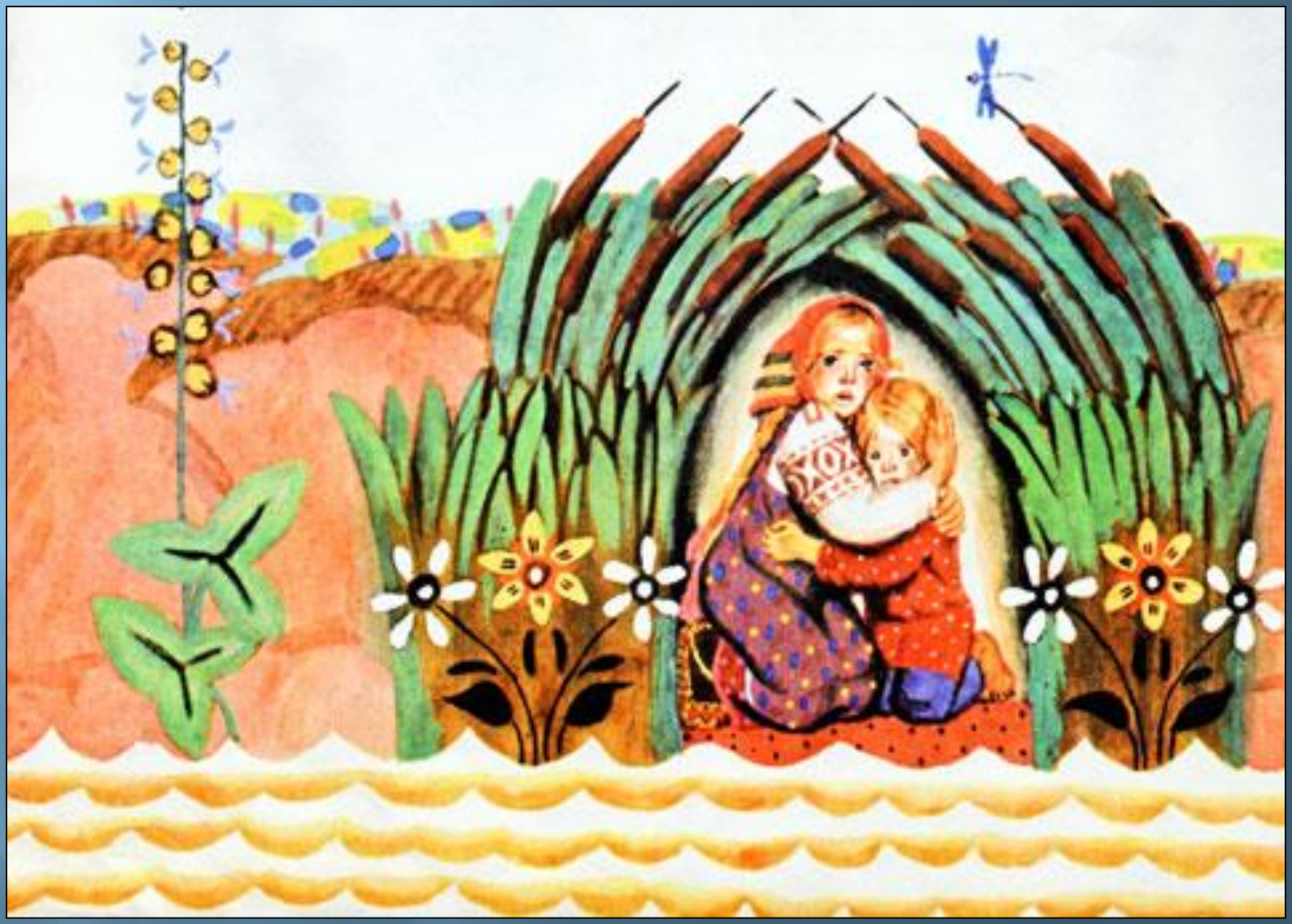

Спряди нить длиною 96 дециметров

А сколько это будет метров и дециметров?

В двухлитровой банке помещается 10 стаканов киселя. Сколько стаканов поместится в литровой банке?

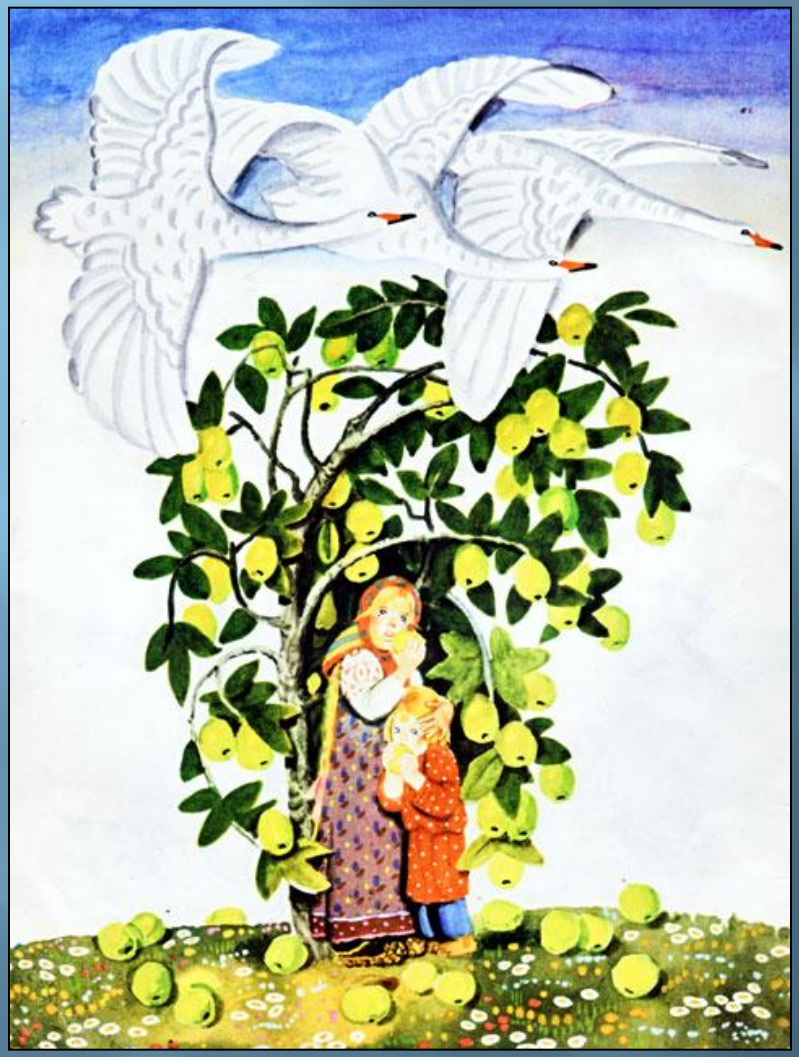

$$X - 12 = 25$$

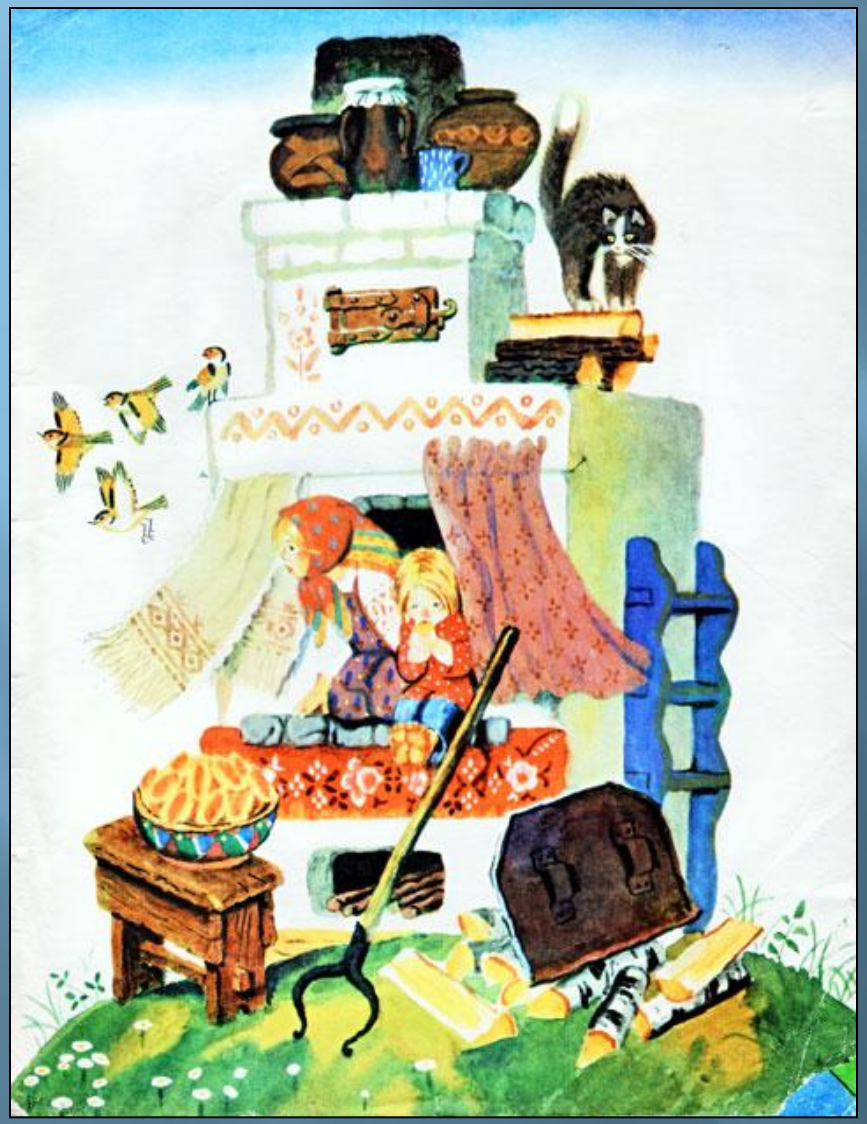

Если на один противень входит 9 пирожков, то сколько пирожков войдет на 4 таких противня?

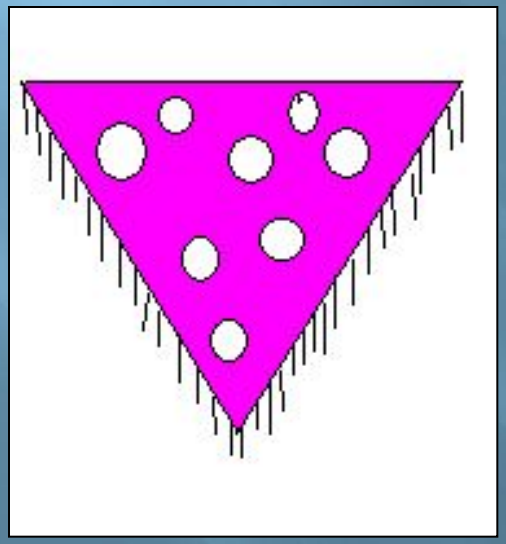

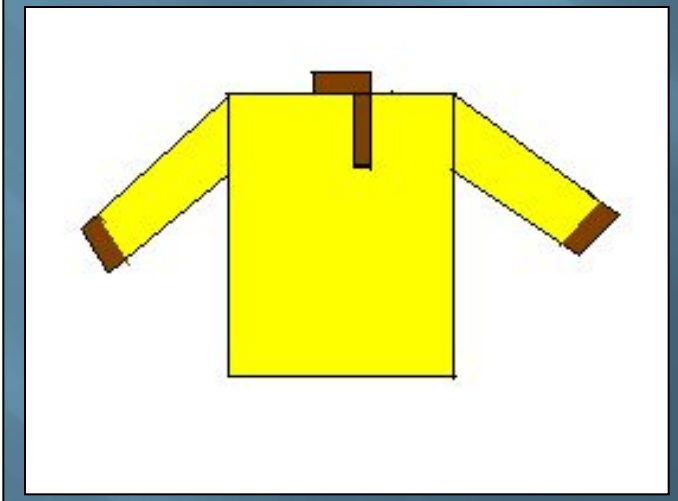

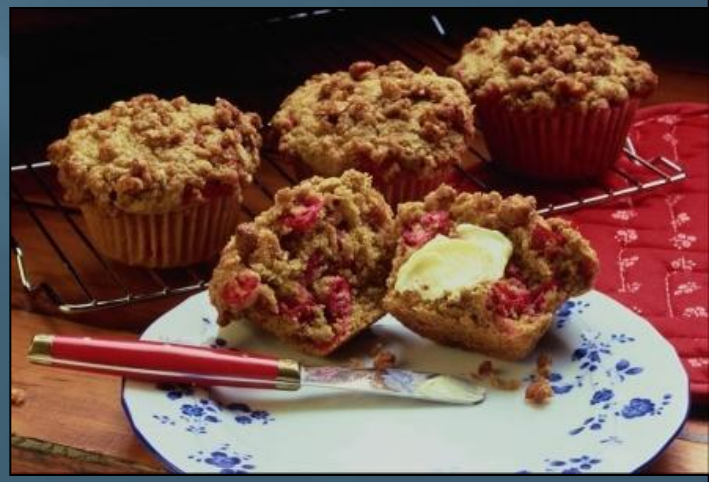

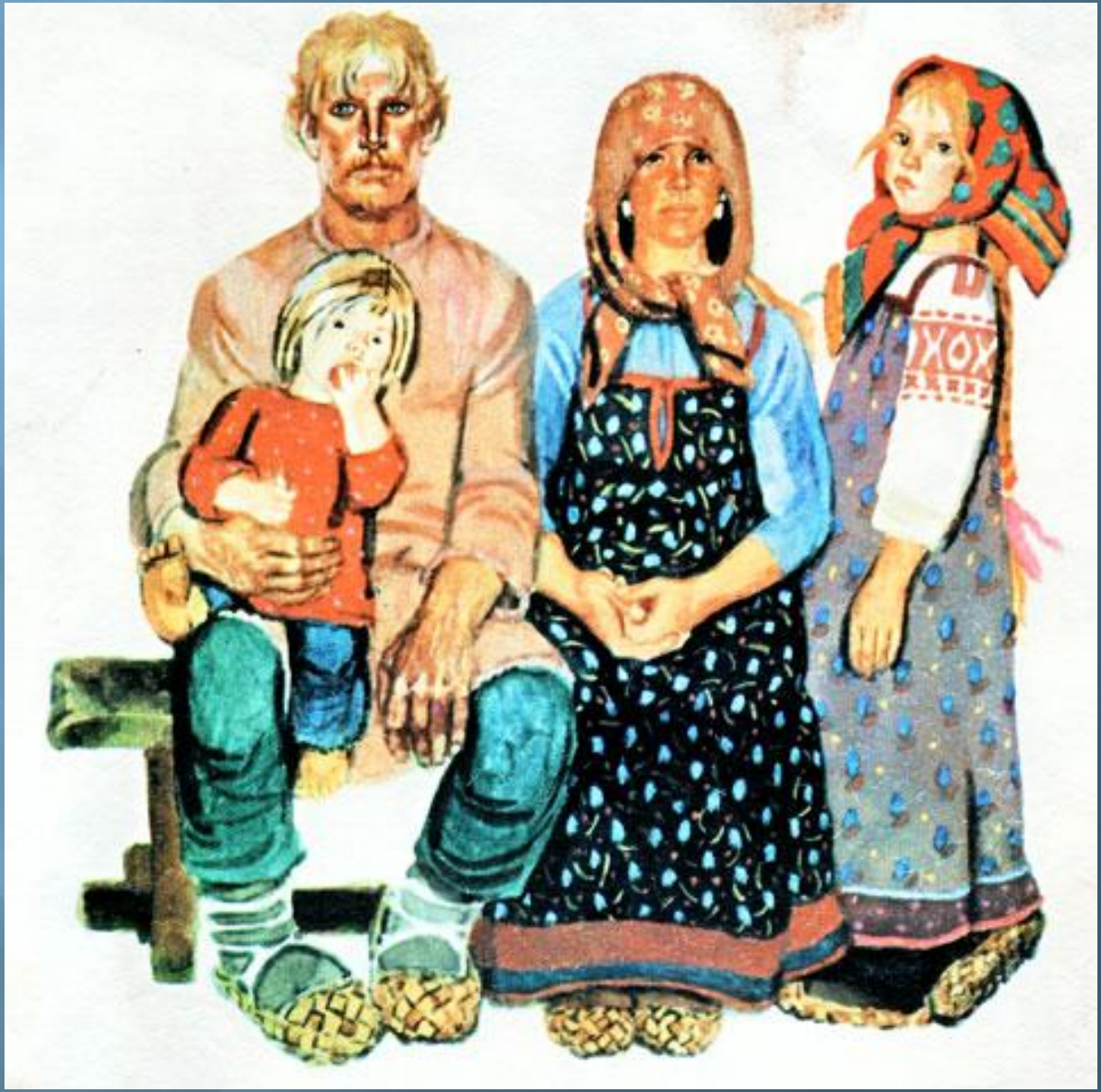

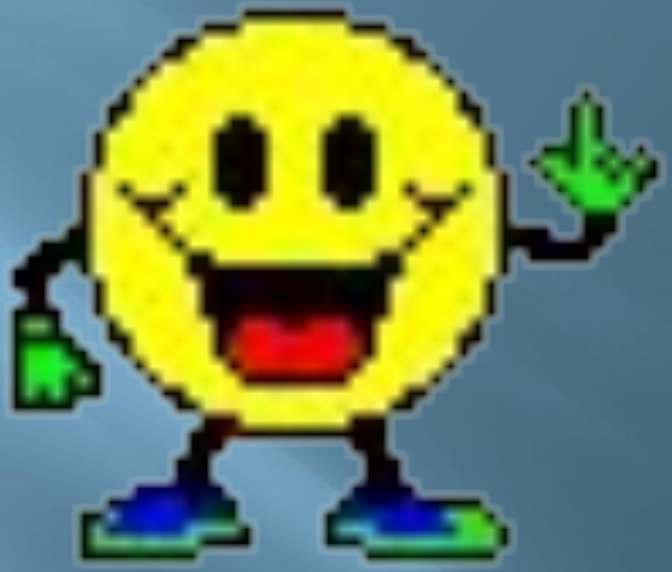

«Машеньке купили платочек за 9 рублей, Ванюшке рубашку – в 3 раза дороже платка и сладостей на 34 рубля. Сколько денег заплатили родители за всю покупку?»

Платочек - 9

Рубашка - ? рублей в 3 раза больше чем ?

Сладости - 34 рубля

Спасибо за внимание!!!